Математика · 2 класс · УМК «Гармония»

Урок №39(120)
Тест «Подготовка к усвоению табличных случаев умножения»

Автор презентации
Коровина Ирина Николаевна
учитель начальных классов
МБОУ «СОШ №9»
г.Сафоново Смоленской области

№ 1

Выбери сумму, которую можно заменить изведением

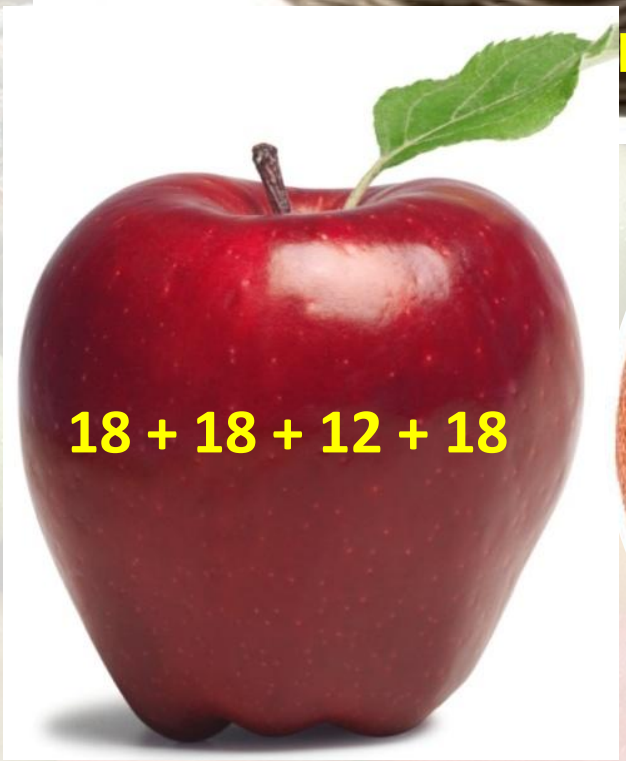

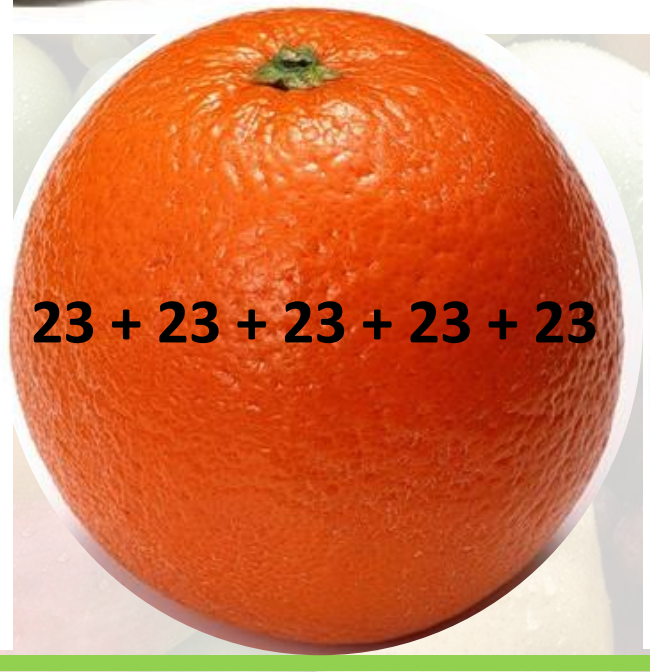

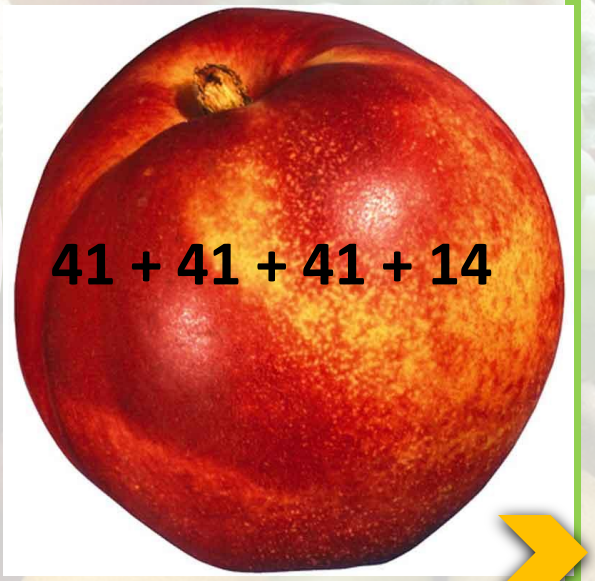

№ 2

Увеличь 13 в 3 раза. Какое число получится?

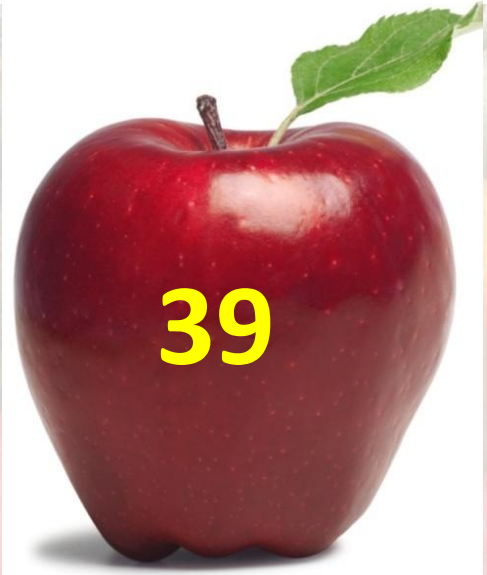

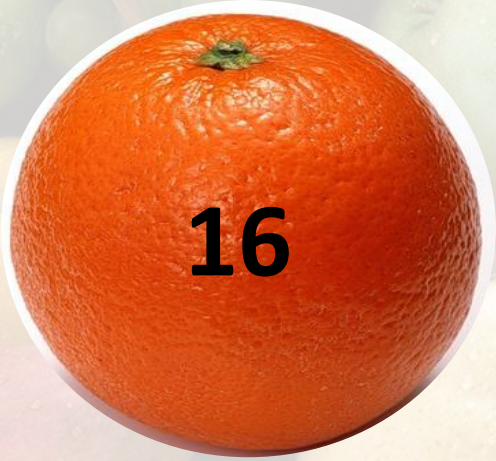

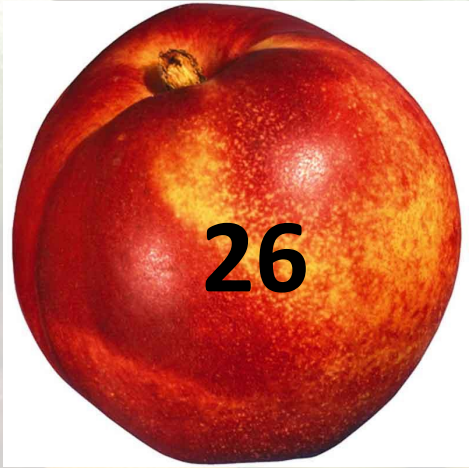

№ 3

Найди произведение чисел 20 и 4.

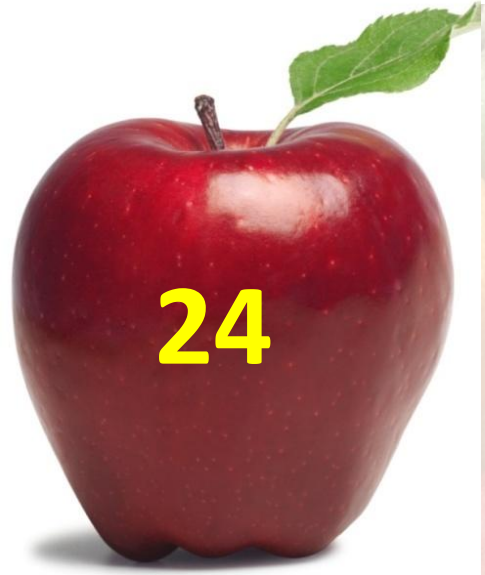

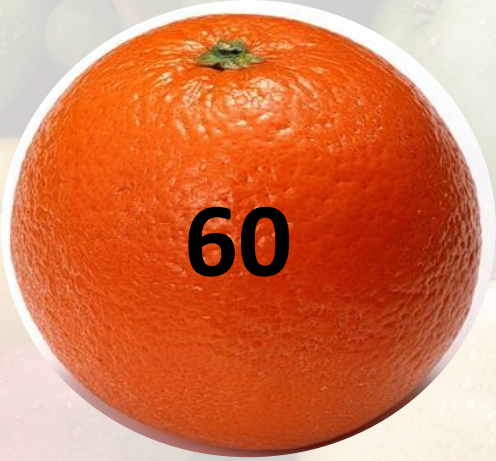

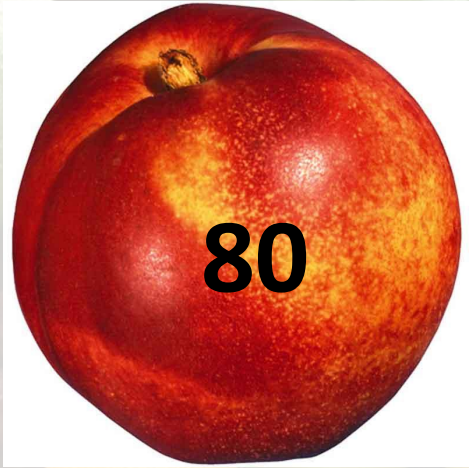

№ 4

Выбери выражение, значение которого равно нулю.

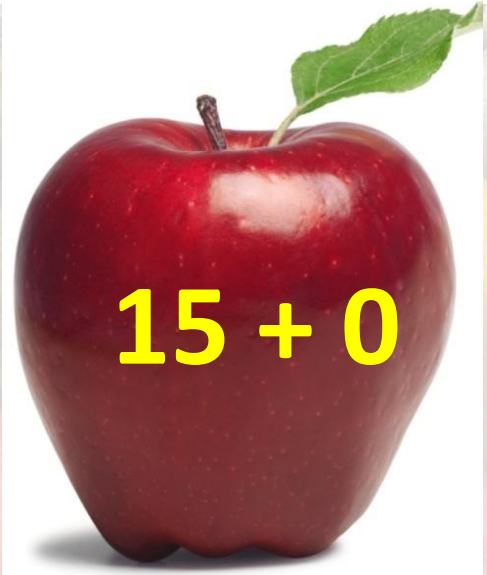

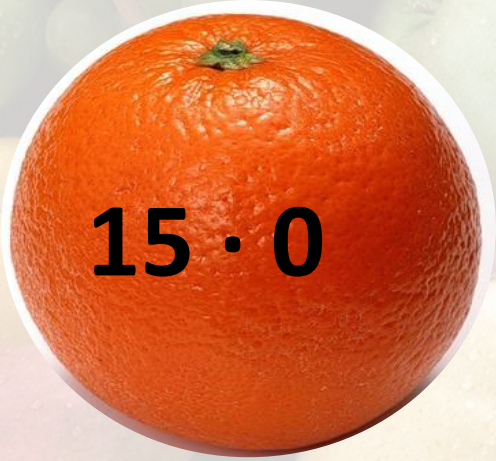

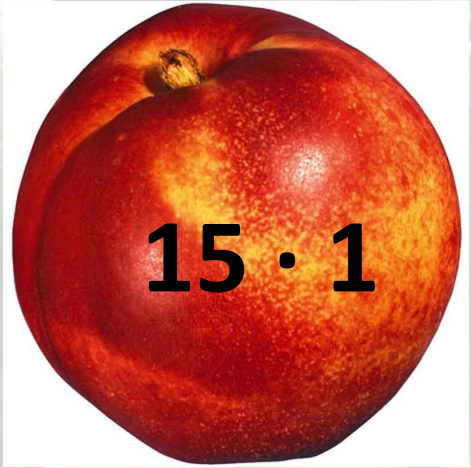

№ 5

Выбери знак, пропущенный в записи: 43 · 1 … 1 · 15

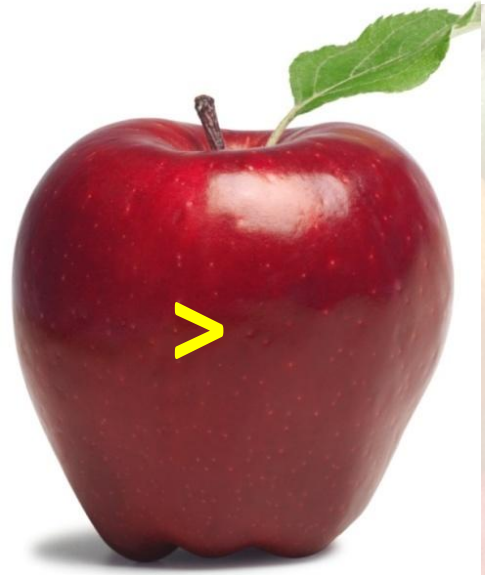

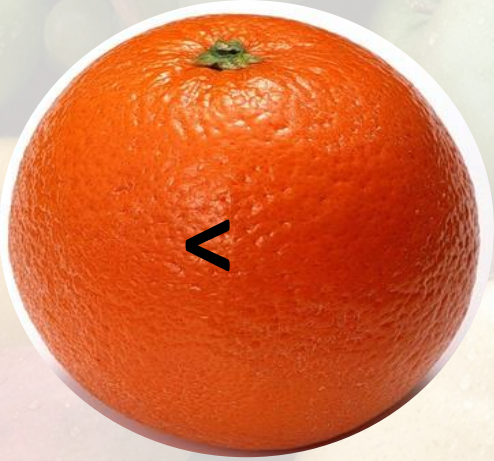

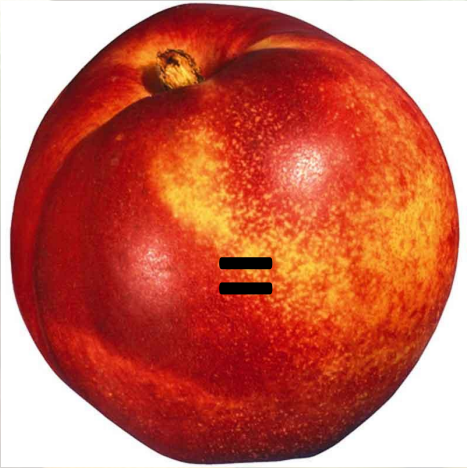

№ 6

Выбери число, пропущенное в записи: $9 \cdot 4 = 9 + 9 + 9 + \ldots$

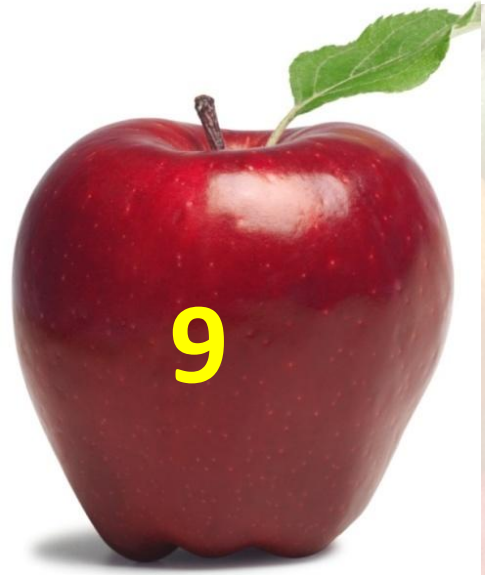

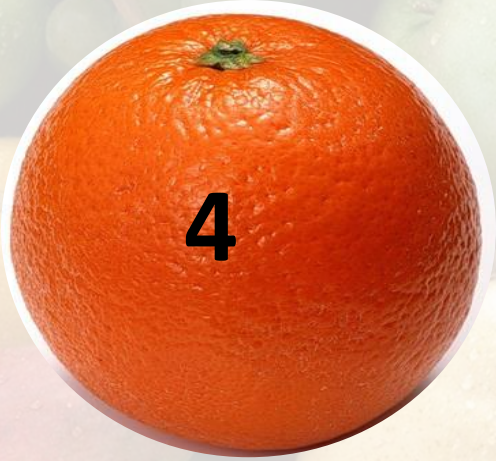

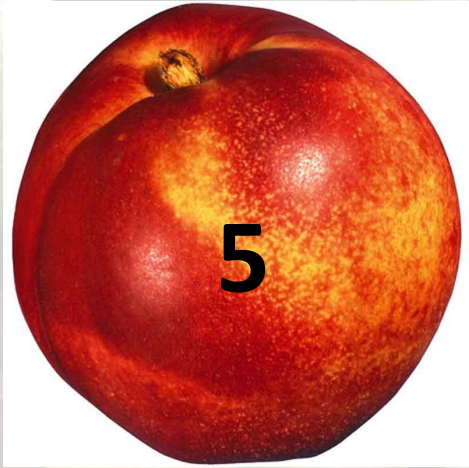

№ 7

Выбери знак арифметического действия, пропущенный в записи:

9 · 4 = 9 · 5 … 9

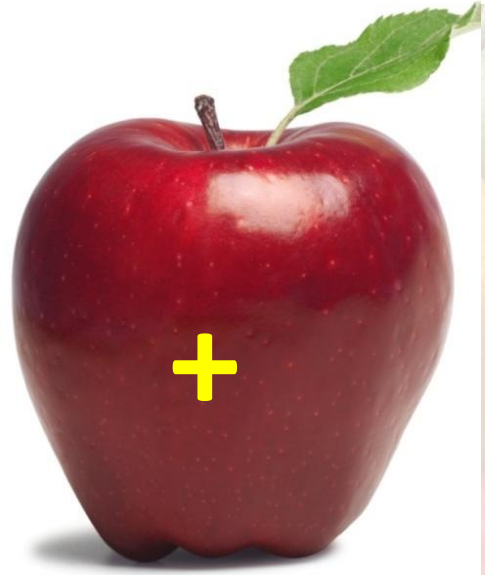

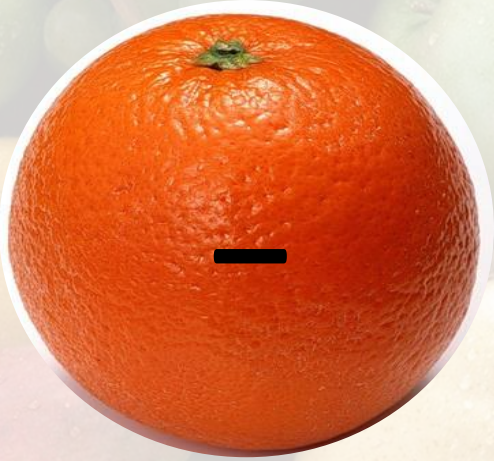

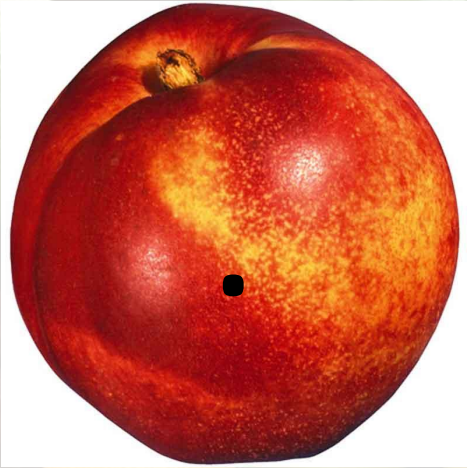

№ 8

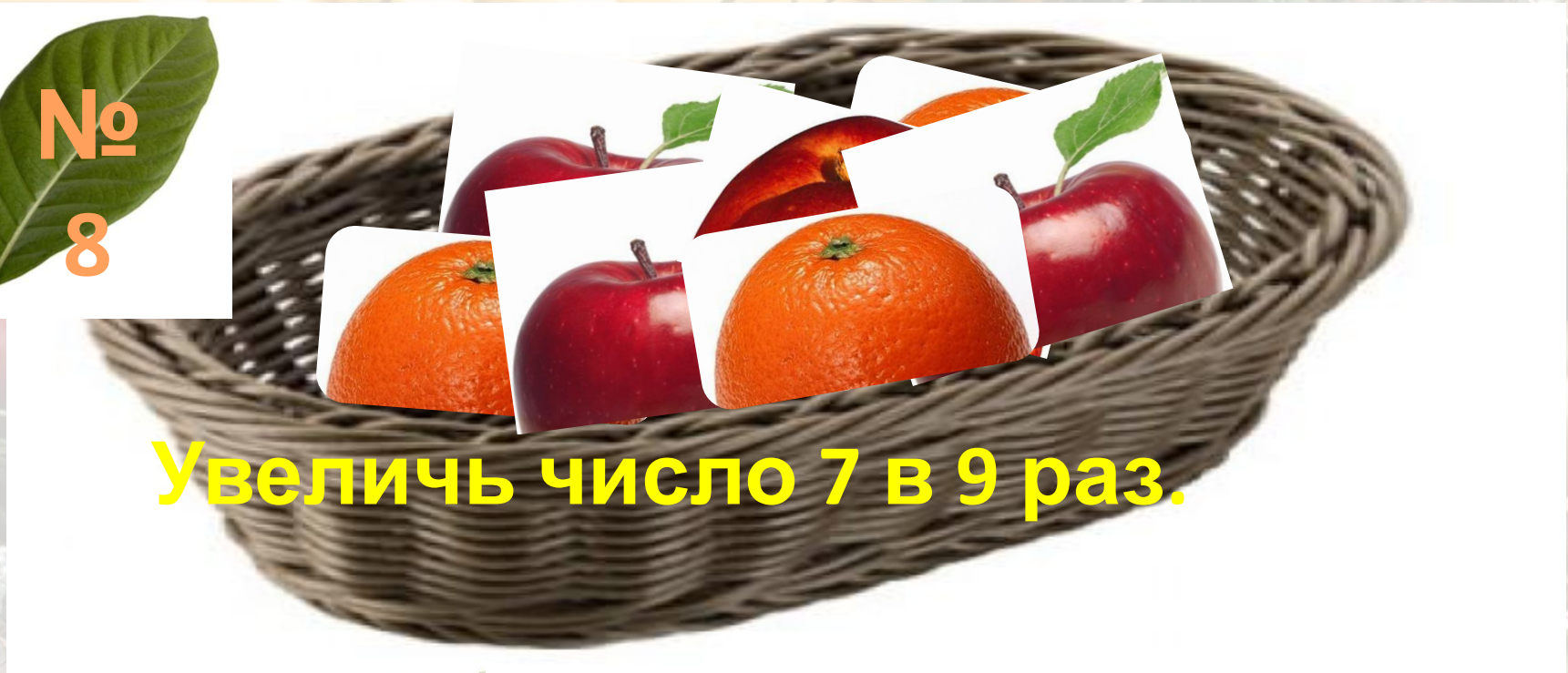

Увеличь число 7 в 9 раз.

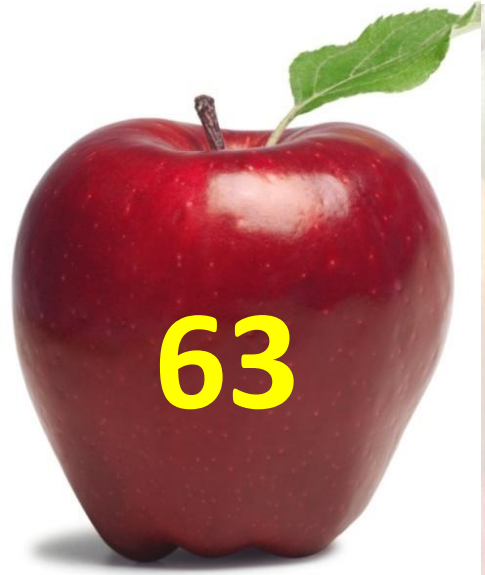

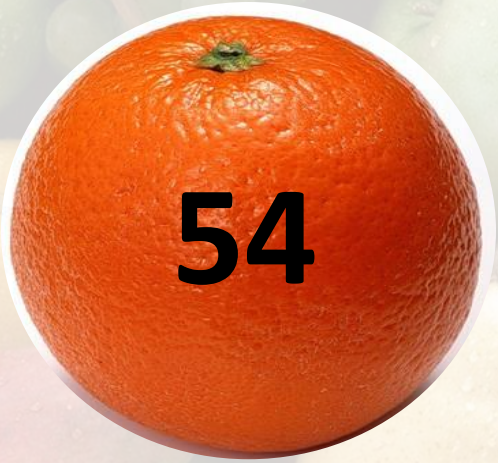

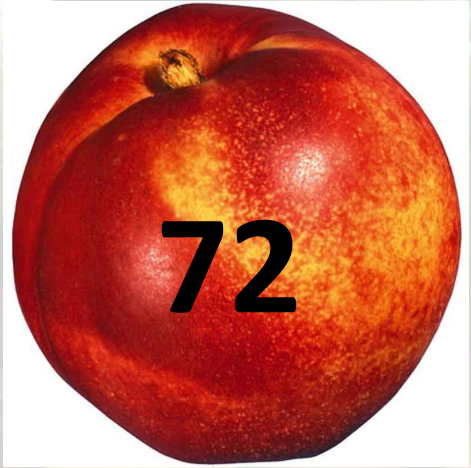

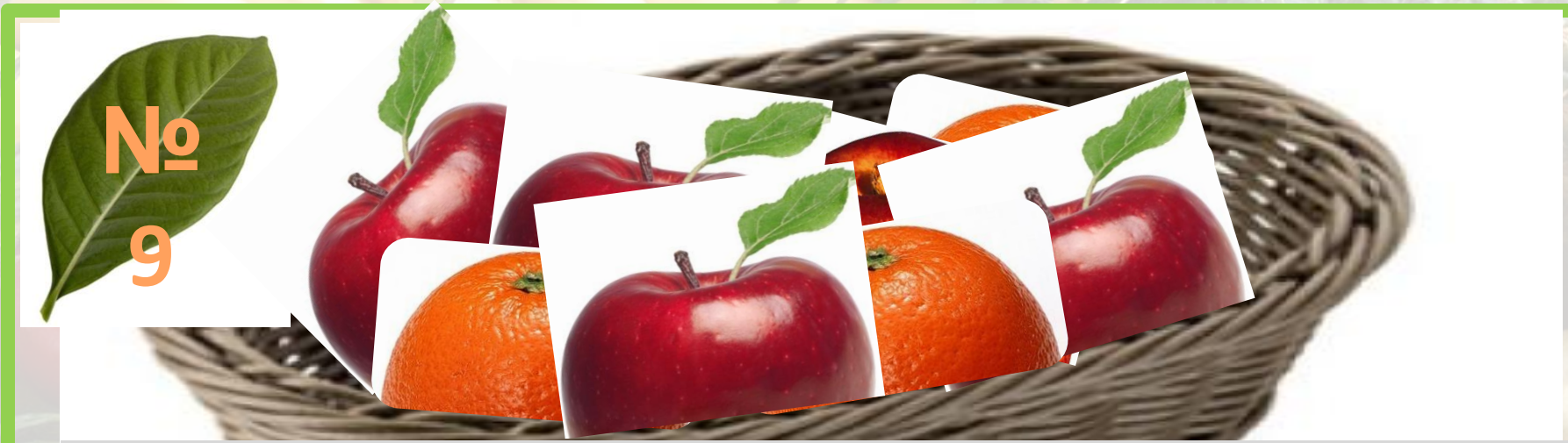

Разгадай правило, по которому составлен ряд чисел: 9, 18, 27, 36, 45, … . Выбери число , которым нужно продолжить этот ряд.

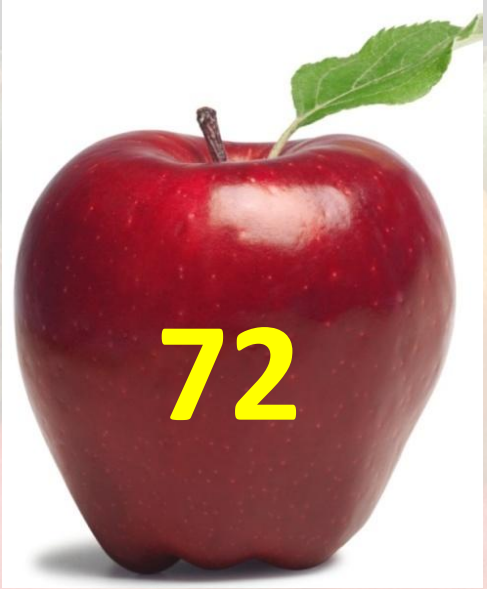

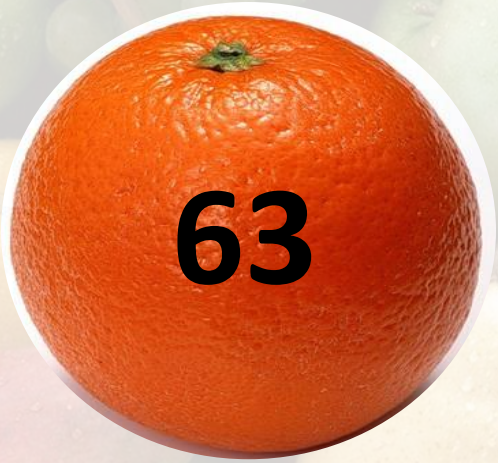

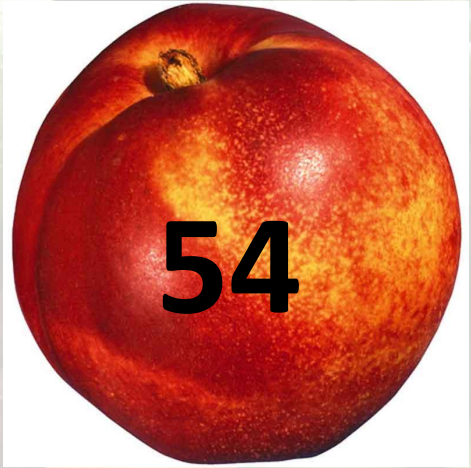

№10

Выбери значение выражения: 9 · 5 - 5

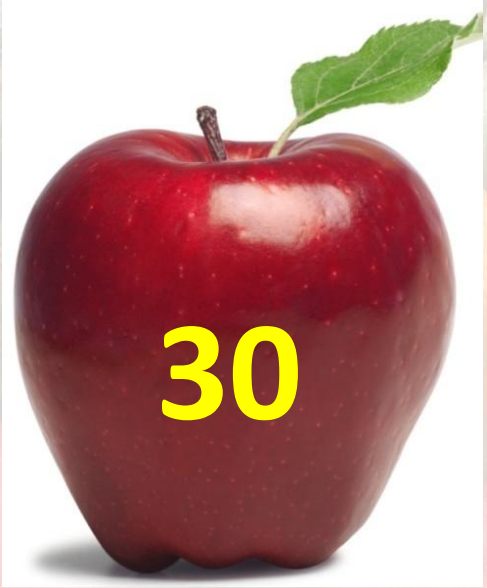

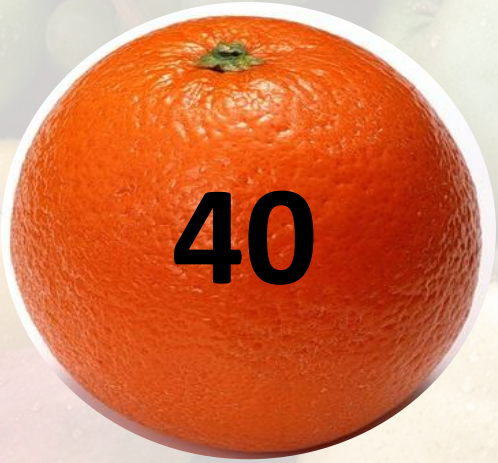

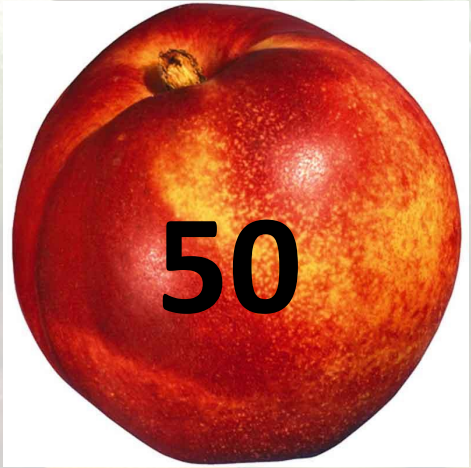

Молодцы!

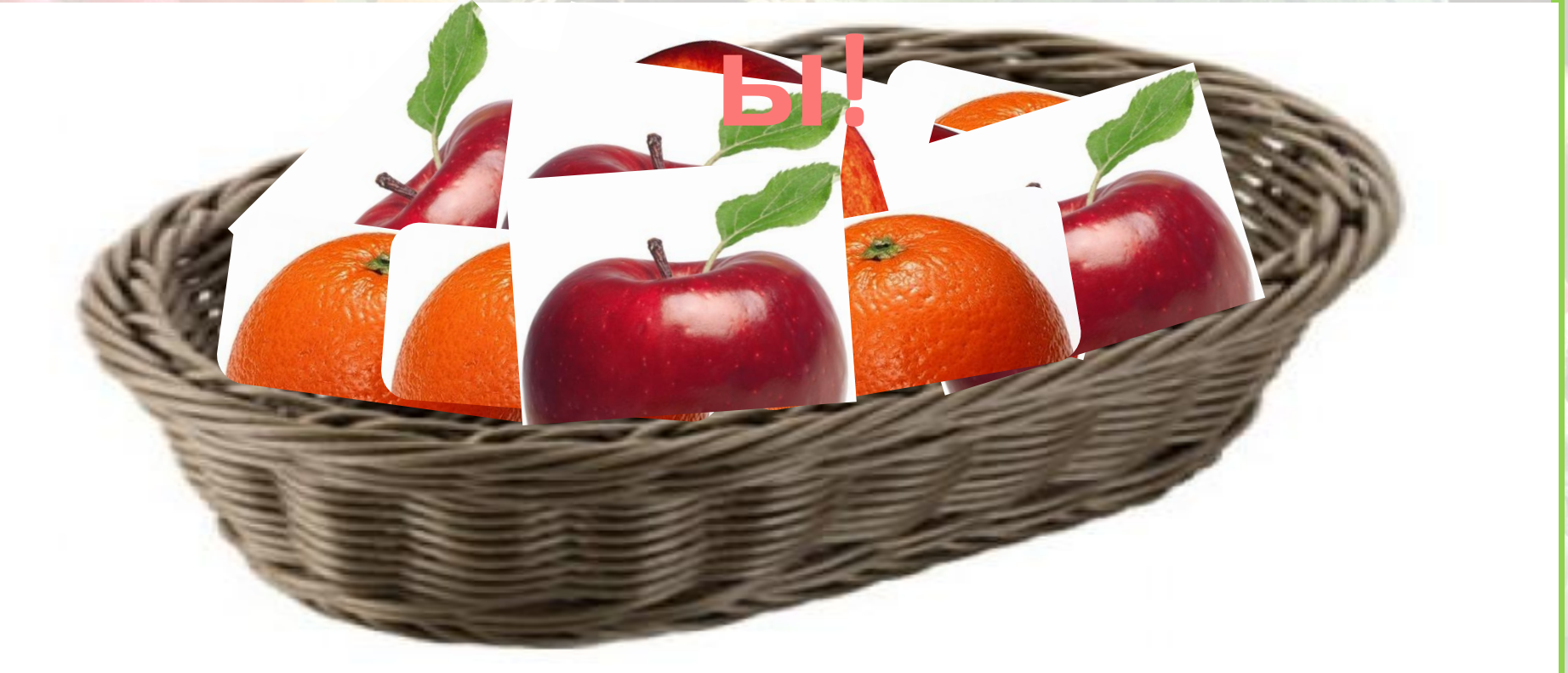

Ресурсы:

Для шаблона:
Фрукты
http://gallsource.com/wp-content/uploads/2014/09/Fruits-Basket-Album-Funjunktion-Wallpapers-Full-Size.jpg

Для презентации:
Персик http://www.dekomaster74.ru/images/upload/N_food_054_70x70.jpg
Апельсин
http://img.nnov.org/data/myupload/1/405/1405049/0-50681-cc61b0d3-xl.jpeg
Яблоко http://hwalls.com/upload/apple_wallpaper93.jpg
Корзинка
http://kumir-posuda.ru/image/cache/data/kumir/product/665036-500x500.jpg
Листок
http://mastergraf.net/lessons_photoshop/kollaj/2123-kollazh-devushki-v-policejskoj-forme.html

Н.Б.Истомина, О.П.Горина Математика. Тестовые задания. 2 класс. Смоленск, изд. «Ассоциация XXI век» 2013г.