# Урок математики, 2 класс

«Проверка вычитания»

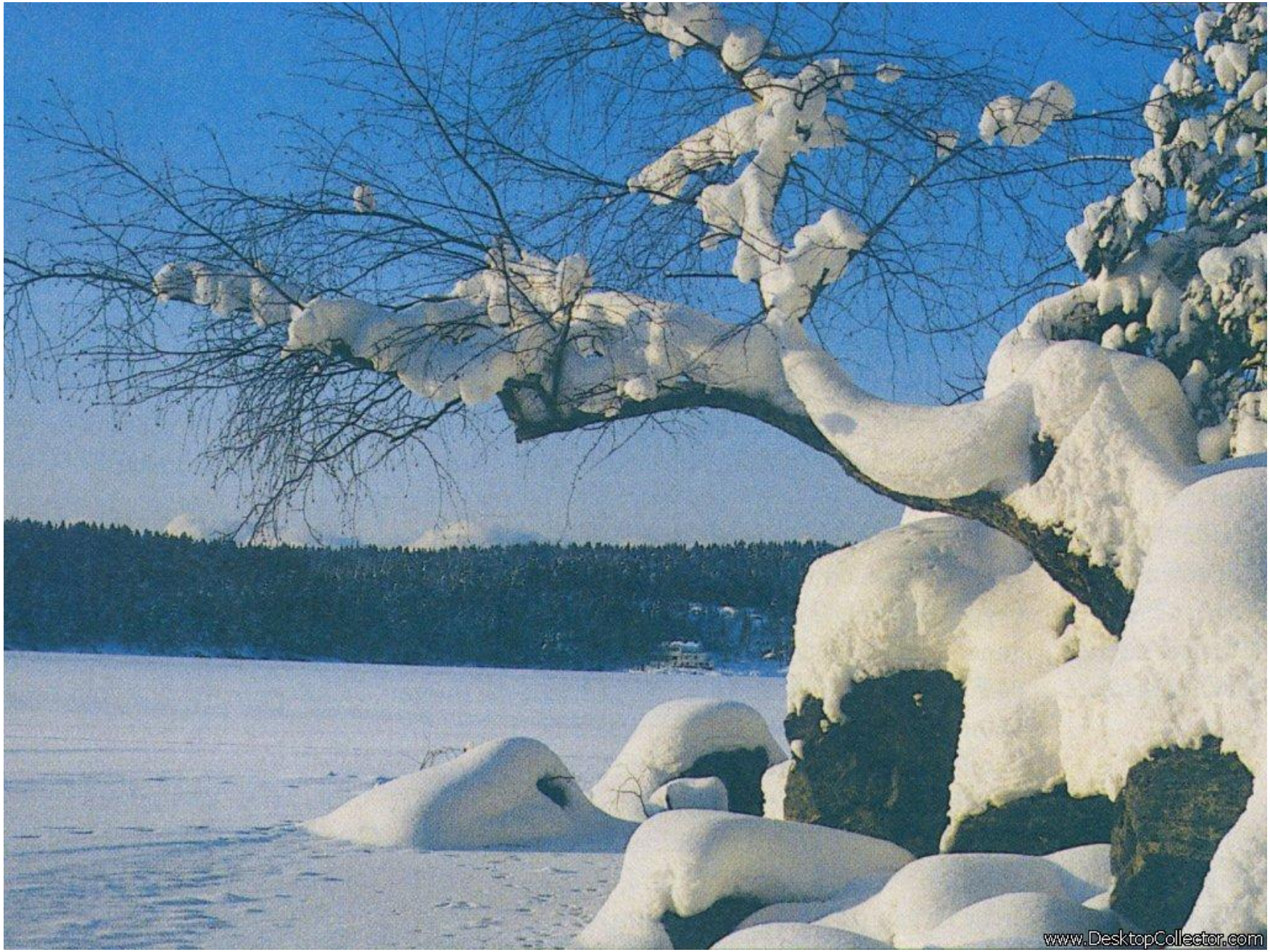
www.DesktopCollector.com

80 –

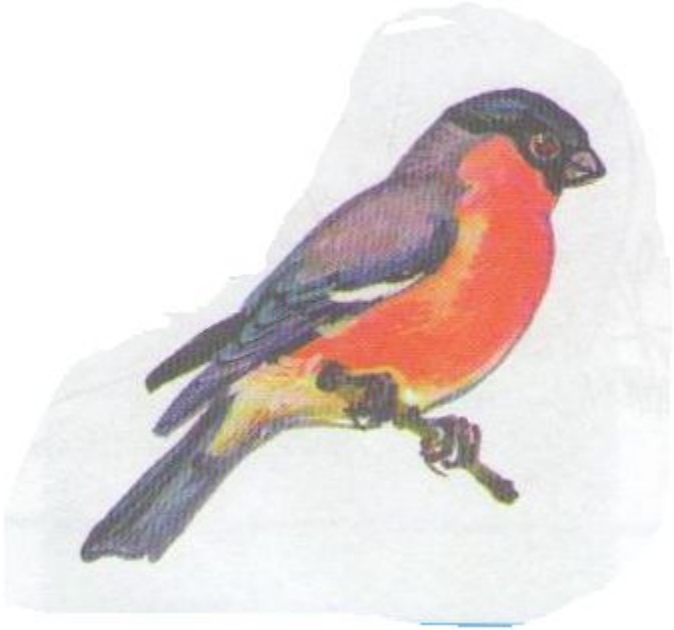

30 + 40 – 20 – 50 + 75 =

**105 – синица**

**95 – снегирь**

**85 - ласточка**

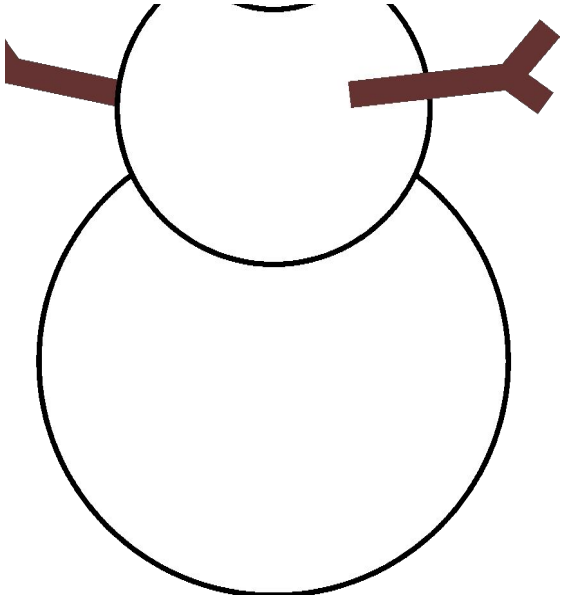

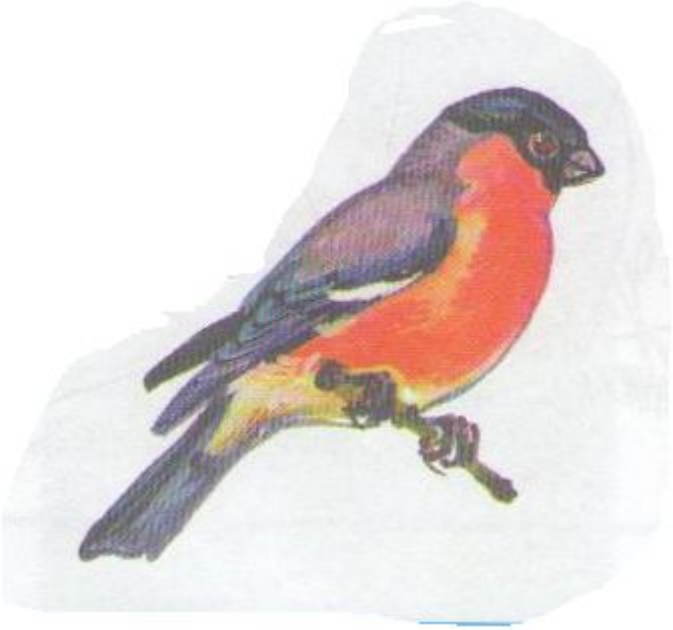

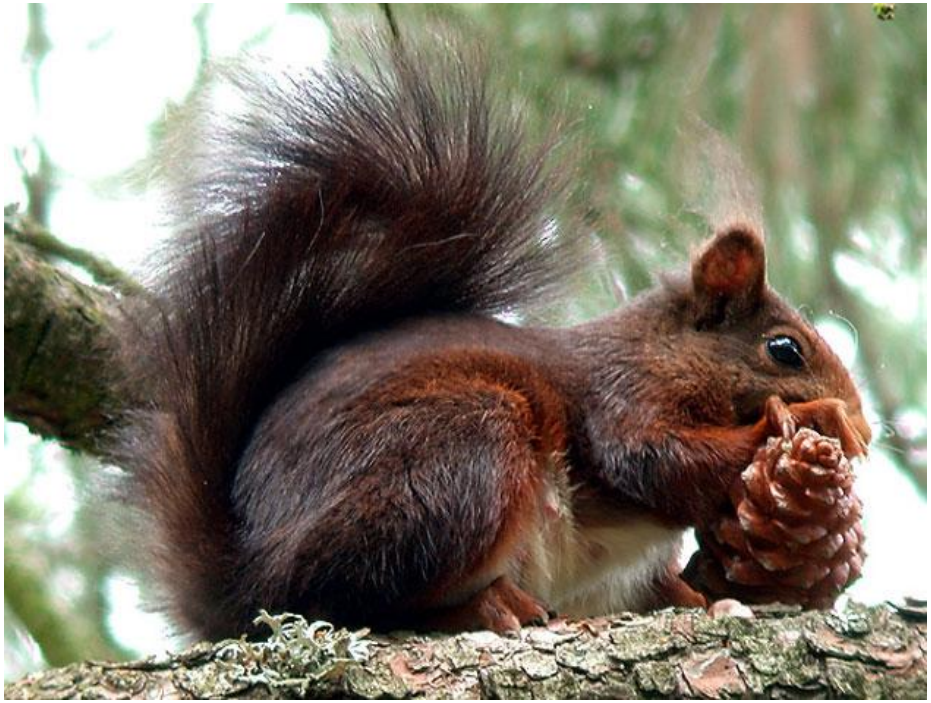

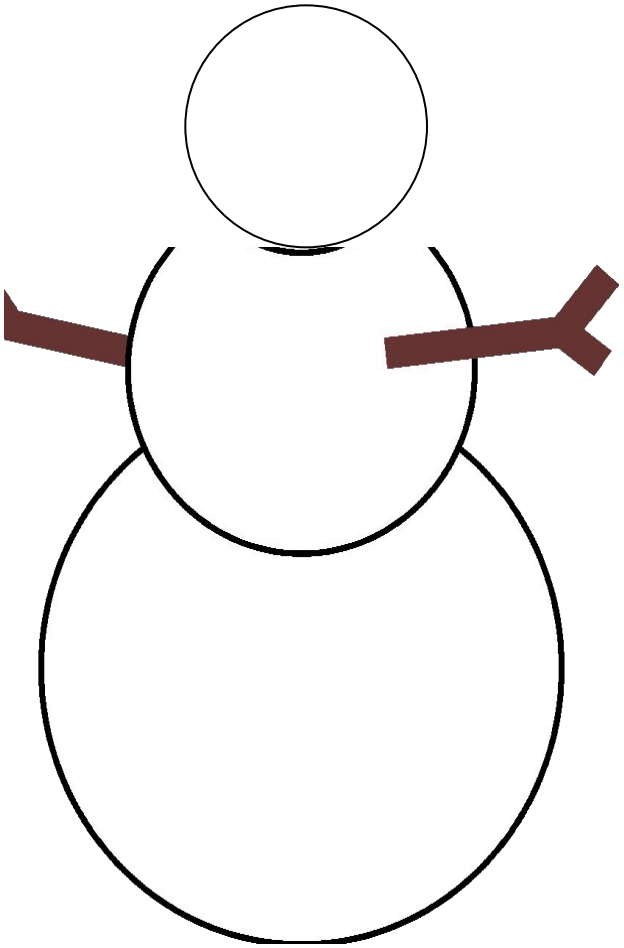

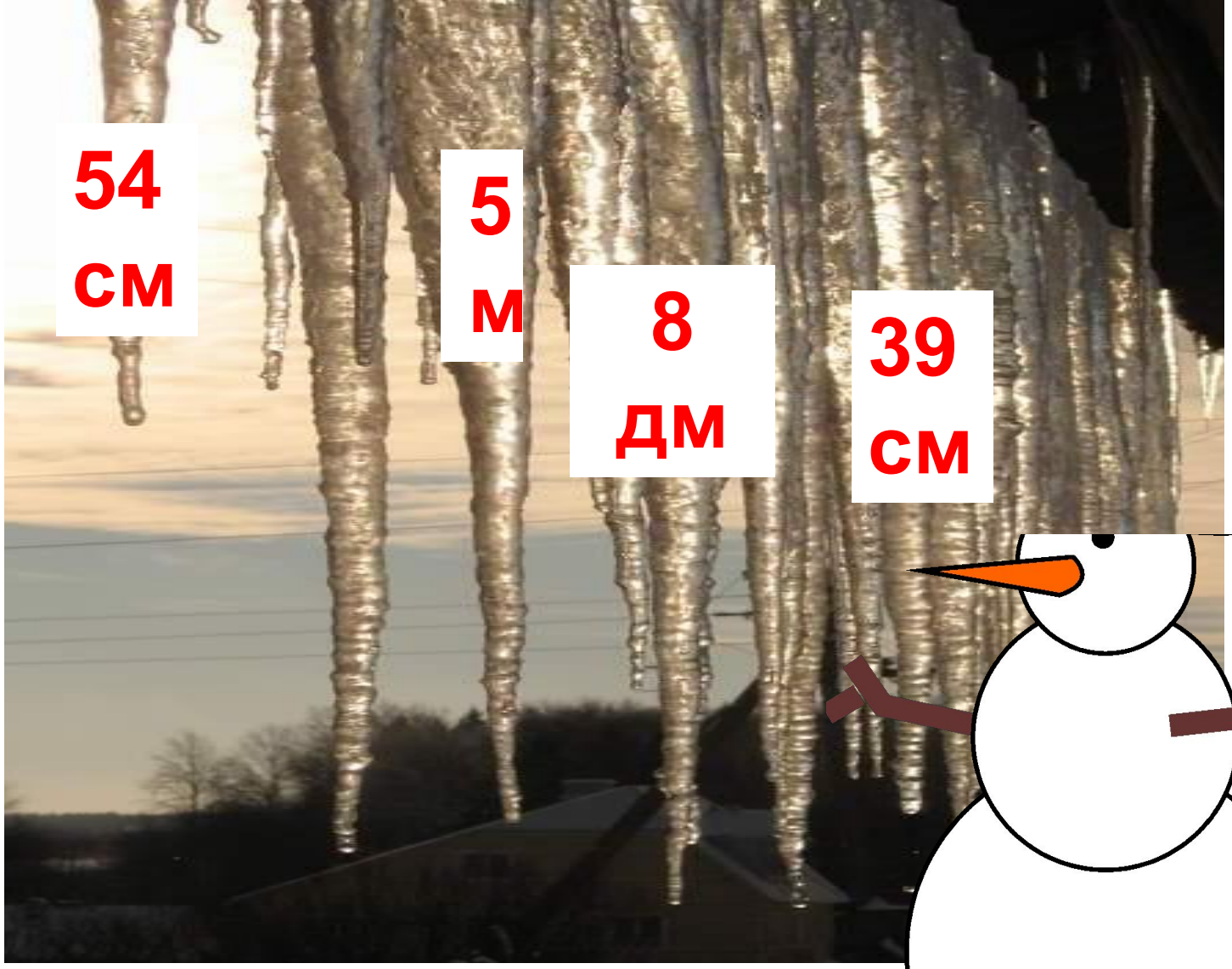

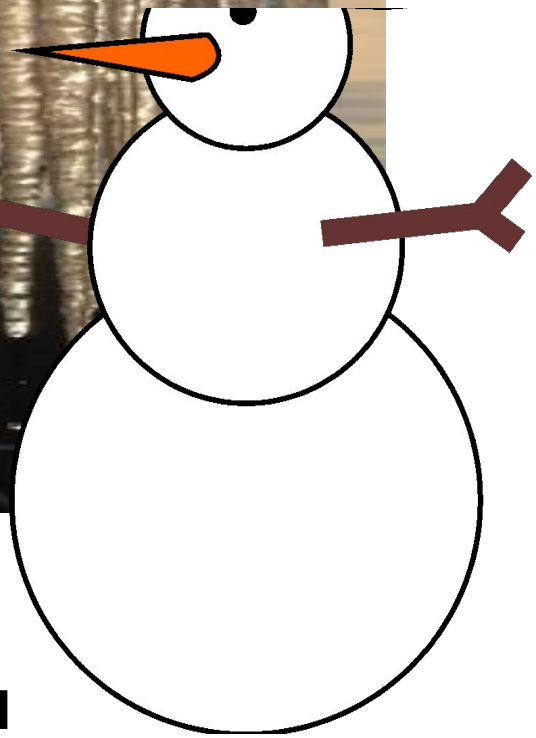

10 20 30 40 55 60

1 2 31 4 5 6 7

24 11 13 15 17 19 12

5 м =€ дм 8 дм =€ см

54 см = € дм € см 39 см = € дм € см

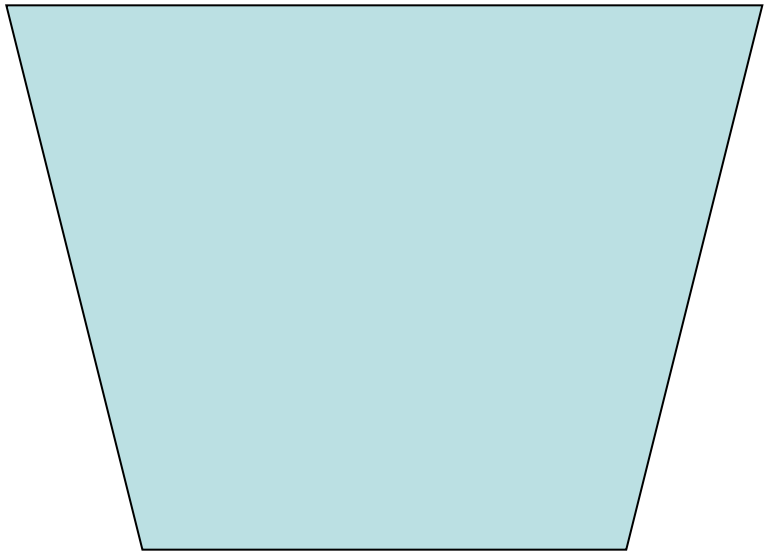

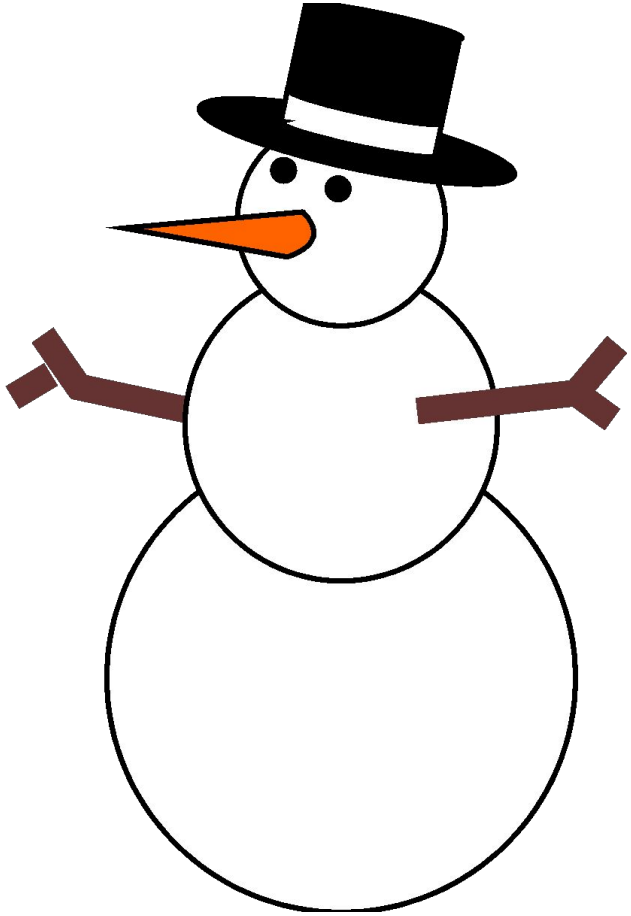

10 см + 15 см  + 15 см + 18 см

58 см

# Найди значения выражений и выполни проверку

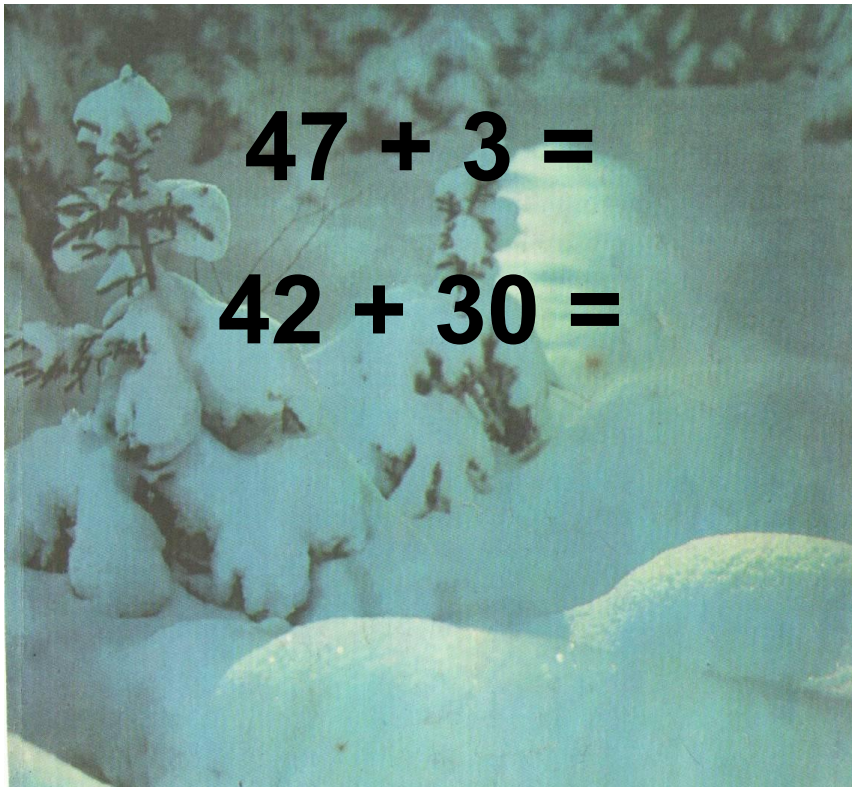


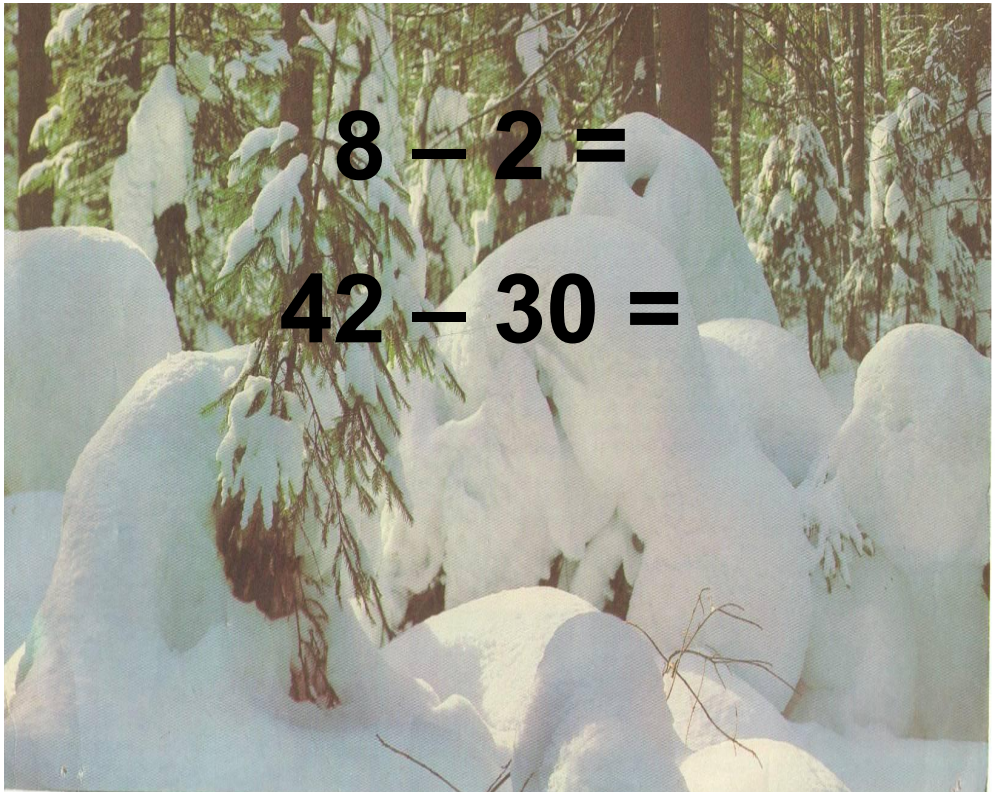

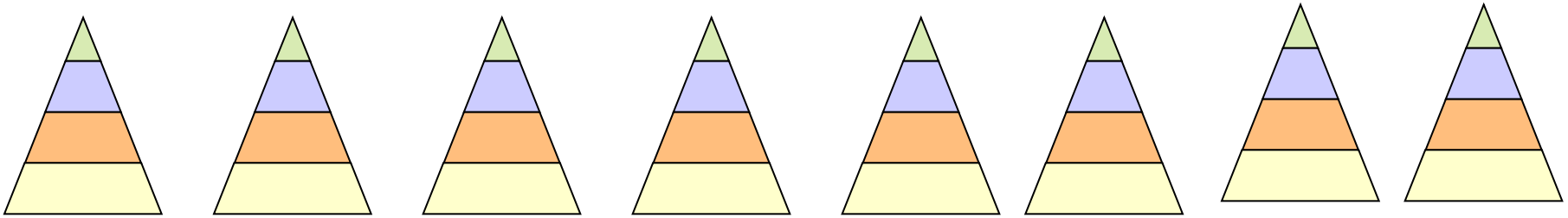

**8 – 2 = 6**

**€ - 2 = 6**

**<u>6 + 2 = 8</u>**

# Проверка вычитания

Вычитание можно проверить **сложением:**

**60 – 20 = 40**

Для проверки к **разности прибавляют вычитаемое:**

**40 + 20 = 60**

Если получится **уменьшаемое**, значит, вычисления выполнено верно.

# Физкультминутка

10 – 5

7 – 3

8 – 5

6 + 2

9 – 4

9 +11 =

35 + 10 =

8 + 8 =

19 - 5 =

23 - 2 =

6 + 4 =

60 + 18

20 - 4

100 – 20 =

9 + 7 =

19 - 9

| | | | | | | | |
|---|---|---|---|---|---|---|---|
| 14 | 16 | 20 | 21 | 30 | 45 | 78 | 80 |
| В | О | С | Ы | М | Н | Г | Д |

# С Новым годом

# Спасибо за урок!