Геометрия 11 класс

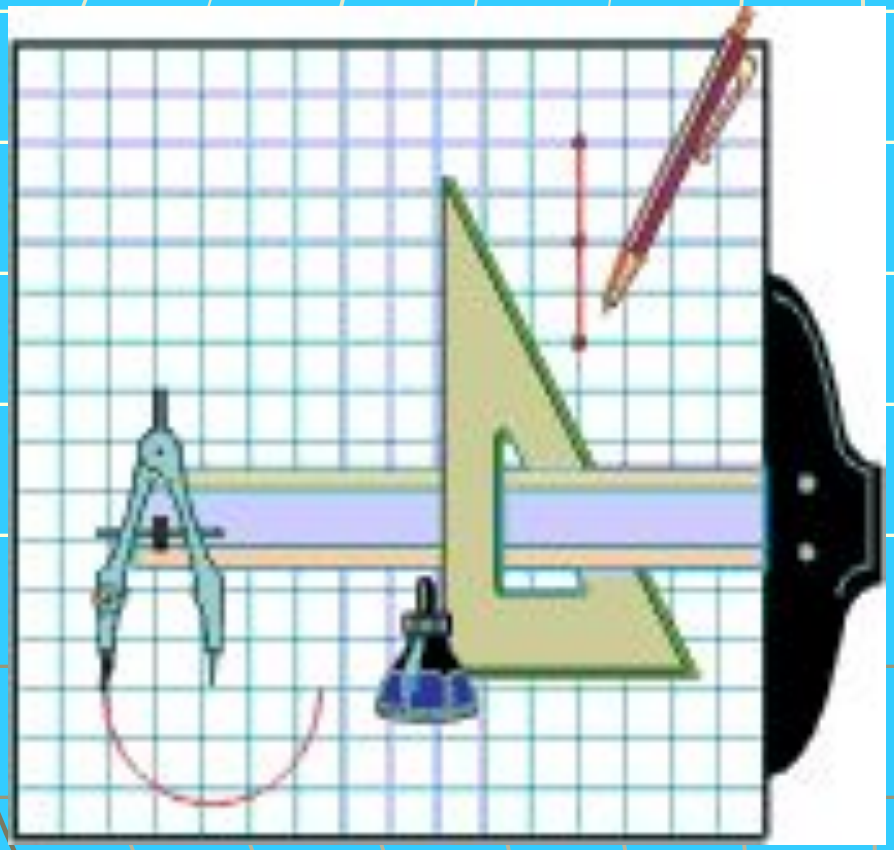

1.Разработка урока

2.Материалы к уроку

Геометрия 11 класс

Тема: *Цилиндр*

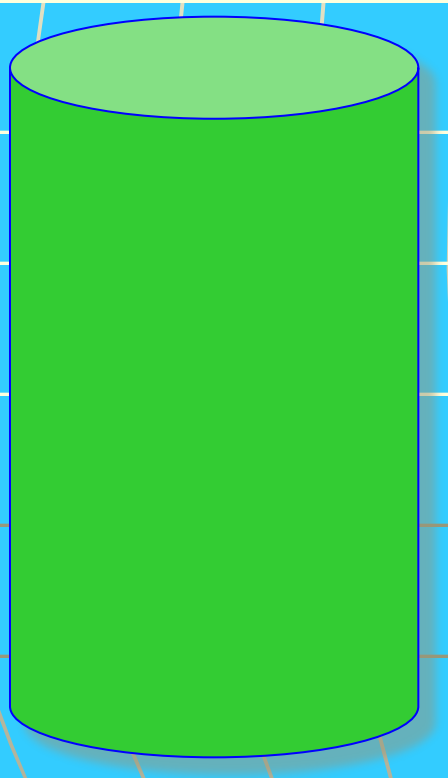

- Теоретический материал
- Задачи

Тема: *Цилиндр*

1.

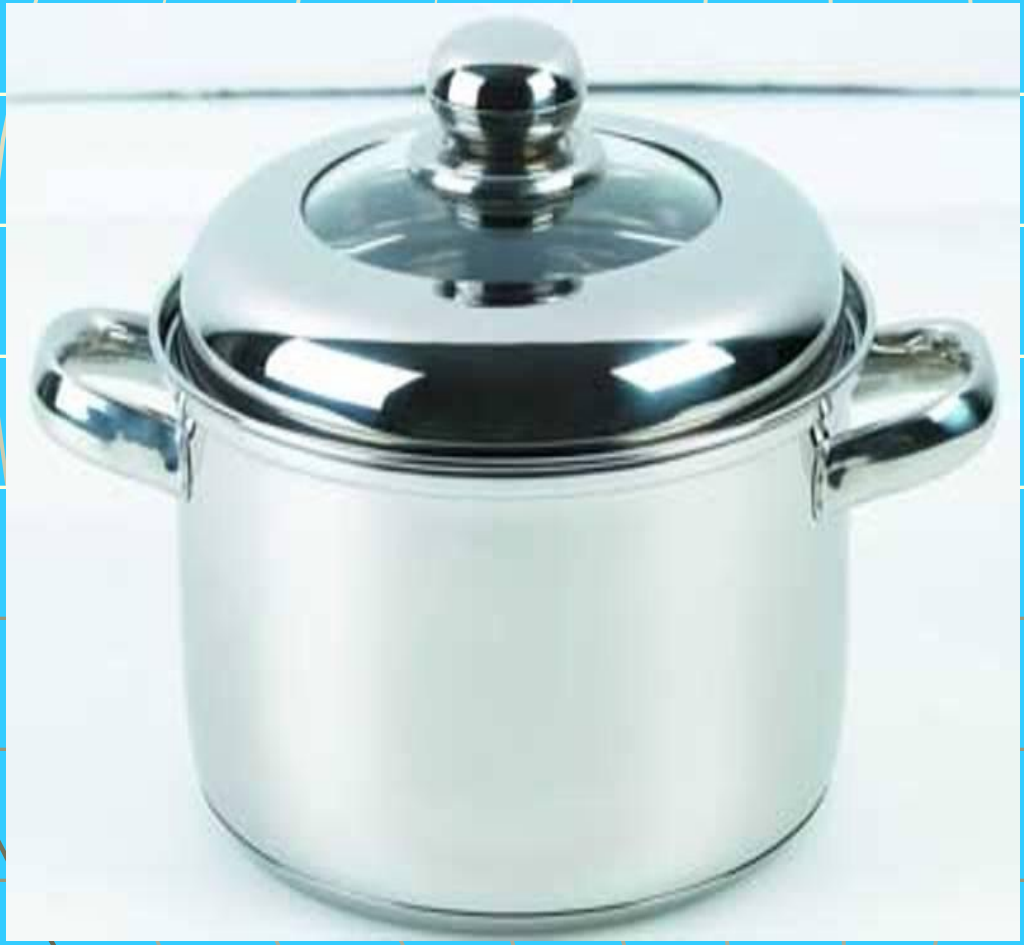

Примеры цилиндров

Тема: *Цилиндр*

2.

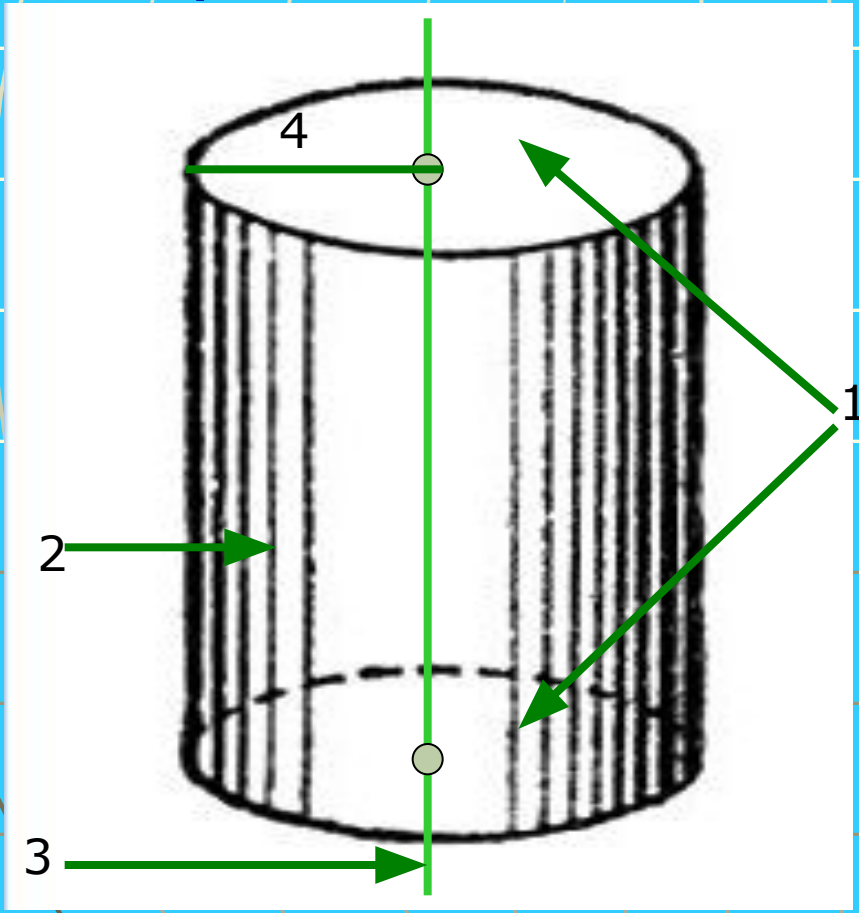

Понятие цилиндрической поверхности

1. Основание цилиндр

2. Образующие

3.Ось цилиндра

4. Радиус основания

Тема: *Цилиндр*

3.

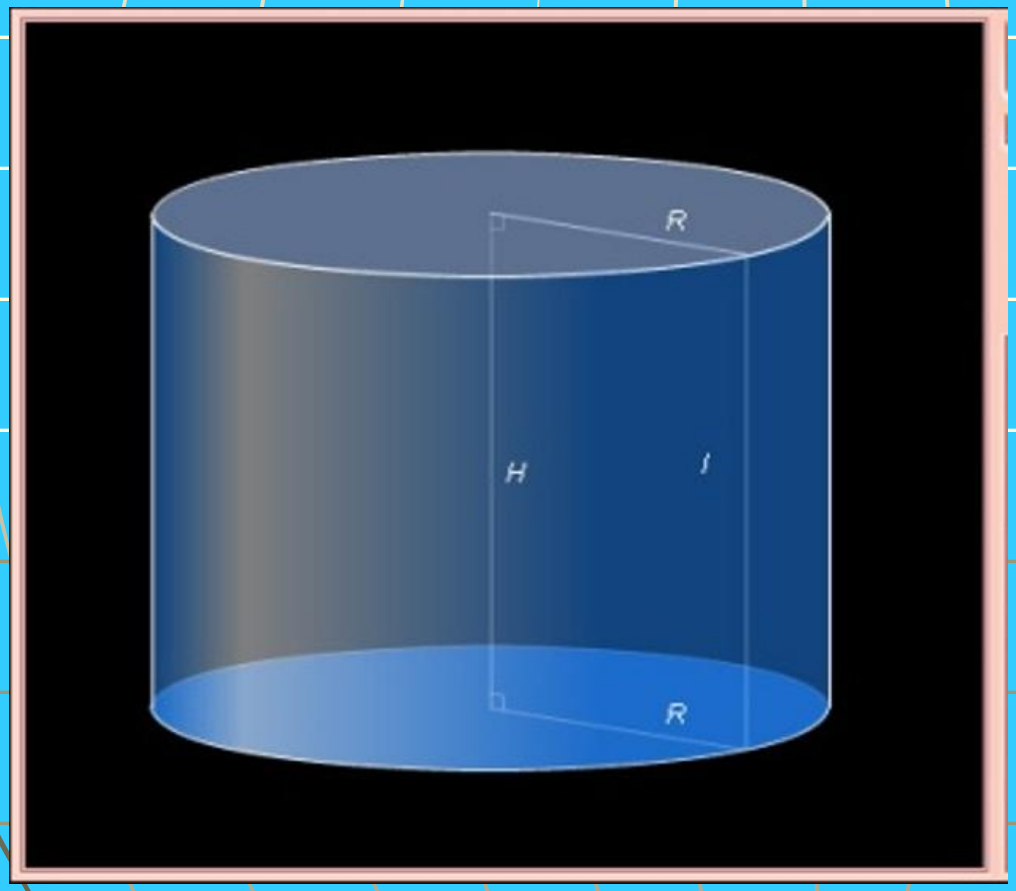

Получение цилиндра

Вращением прямоугольника вокруг одной из его сторон, где

H-высота цилиндра

R-радиус цилиндра

Тема: *Цилиндр*

4.Сечения цилиндра

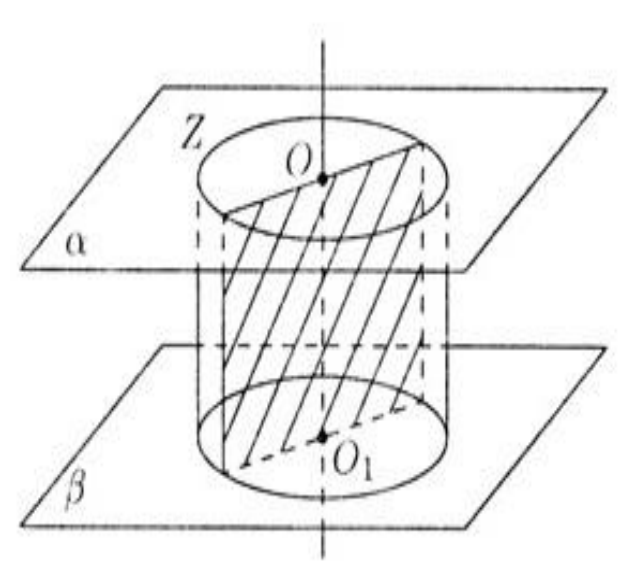

Осевое сечение

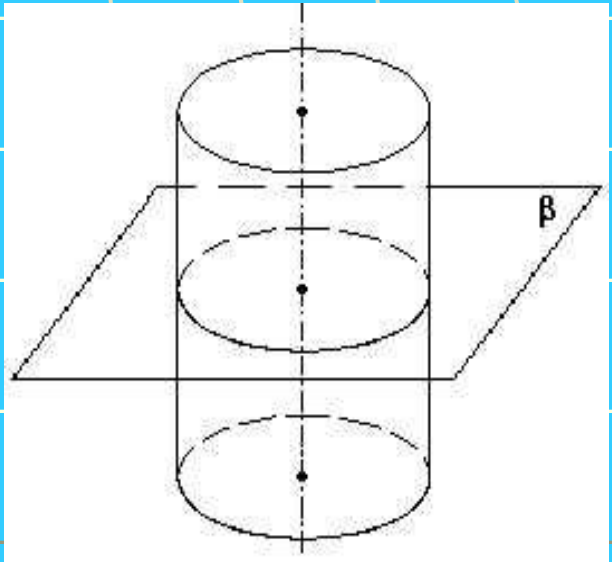

Сечение плоскостью, перпендикулярной к оси

Тема: *Цилиндр*

5.Касательная плоскость цилиндра

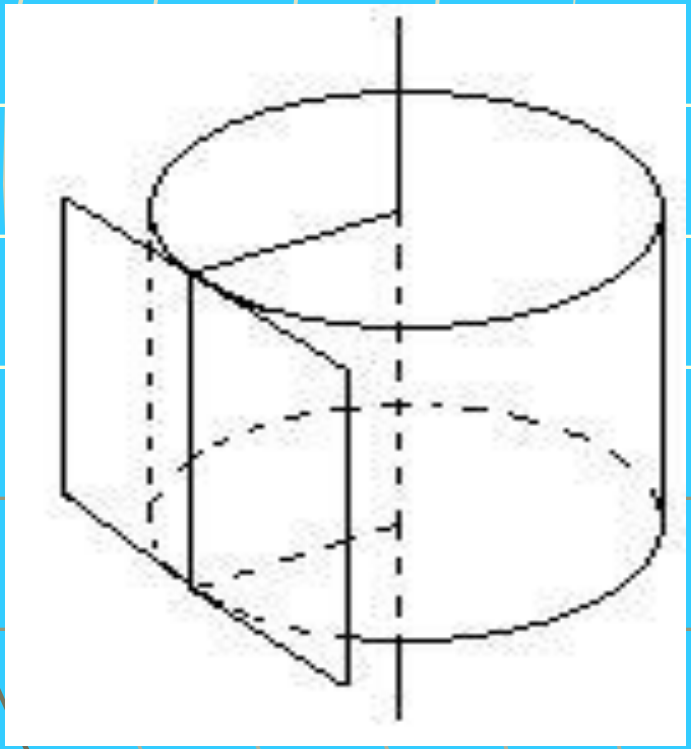

Касательной плоскостью к цилиндру называется плоскость проходящая через образующую цилиндра и перпендикулярная плоскости осевого сечения, содержащей эту образующую

Тема: *Цилиндр*

6.Площадь поверхности цилиндра

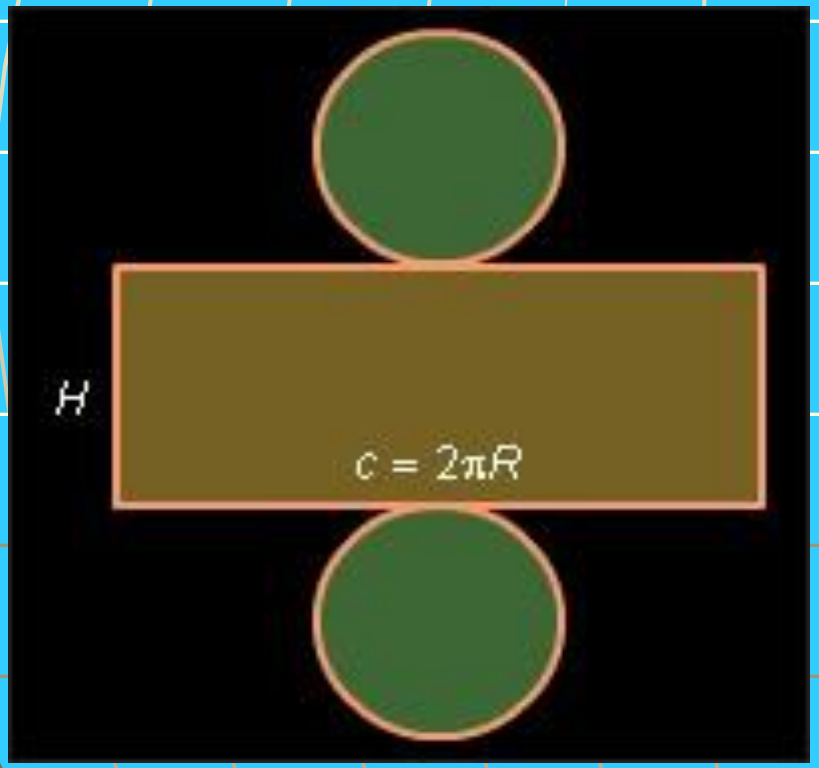

Полная поверхность $S_{Полн} = 2\pi R(R+h)$

Боковая поверхность $S_{Бок} = 2\pi Rh$

Площадь основания $S_{Осн} = \pi R^2$

Тема: *Цилиндр*

Задачи

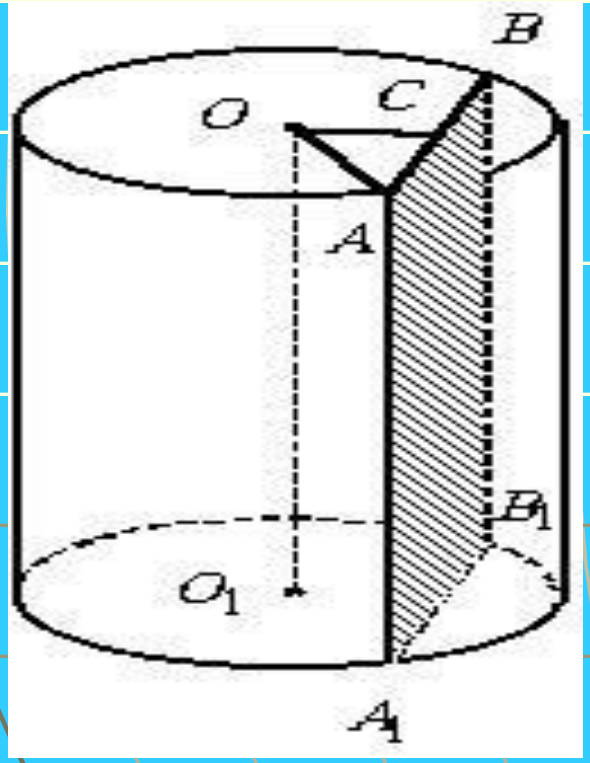

1.Высота цилиндра *H*, радиус основания *R*. Сечение плоскостью, параллельной оси цилиндра, – квадрат. Найти расстояние этого сечения от оси.

2. Высота цилиндра равна 8 см, радиус равен 5 см. Найдите площадь сечения цилиндра плоскостью параллельной его оси, если расстояние между этой плоскостью и осью цилиндра равно 3 см.

Тема: *Цилиндр*

Задачи

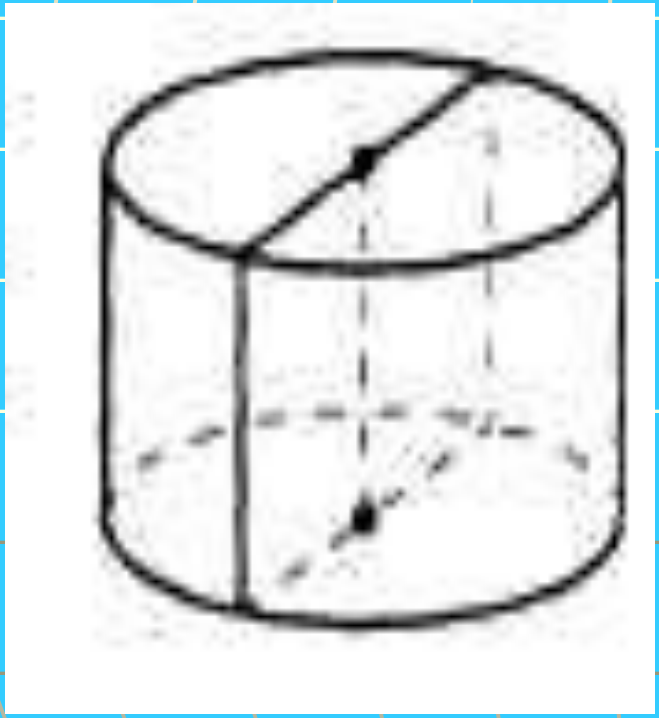

Площадь боковой поверхности цилиндра равна Q. Найдите площадь осевого сечения.