Тест по теме «Размножение и развитие растений»

FokinaLida.75@mail.ru

Инструкция:

1. Прочитай внимательно вопрос.
2. Прочитай внимательно все ответы. Помни, что ответов может быть несколько.
3. Выбери геометрическую фигуру (или фигуры , , соответствующую вашему ответу.
4. Нарисуй на своём контрольном листе.

FokinaLida.75@mail.ru

1. Какие насекомые не опыляют цветы?

△ муравьи

□ шмели, пчёлы

○ бабочки

FokinaLida.75@mail.ru

2. Что переносят насекомые – опылители с цветов?

△ нектар

□ семена

○ пыльцу

FokinaLida.75@mail.ru

3. Что образуется на месте цветков после опыления?

△ цветок

□ плод

○ нектар

FokinaLida.75@mail.ru

4. Какая часть растения развивается из семени первой?

△ лист

□ стебель

○ корень

FokinaLida.75@mail.ru

5. Почему семена в пакетиках не прорастают зимой?

△ нет почвы

□ не получают солнечного света

○ не получают воды и тепла

FokinaLida.75@mail.ru

6. В каком порядке развиваются части растений из семени?

△ корень, стебель, лист, цветок

□ лист, корень, стебель, цветок

○ плод, стебель, лист, цветок

FokinaLida.75@mail.ru

7. Что такое опыление?

△ развитие растения из семени

□ образование цветков

○ перенос пыльцы с одного цветка на другой

FokinaLida.75@mail.ru

8. Что не требуется для прорастания семян?

△ тепло

□ вода

○ свет

FokinaLida.75@mail.ru

9. Для распространения ветром у плодов имеются:

△ крылышки

□ зубчики

○ парашютики

FokinaLida.75@mail.ru

10. Какие растения распространяются с помощью человека и животных?

△ репейник

□ череда

○ одуванчик

FokinaLida.75@mail.ru

Ключ к ответам

1. △
2. ○
3. □
4. ○
5. ○
6. △
7. ○
8. ○
9. △ ○
10. △ □

FokinaLida.75@mail.ru

Используемые источники:

Плешаков А. А., Гара Н. Н., Назарова З.Д Окружающий мир: тесты, 3 класс. Пособие для учащихся общеобразовательных учреждений. М.: «Просвещение», 2011

Яценко И. Ф. Контрольно-измерительные материалы. Окружающий мир: 3 класс. М.: ВАКО, 2010

Презентация опубликована на сайте - viki.rdf.ru

FokinaLida.75@mail.ru