Щеглова Надежда Ивановна
Лицей № 35 открытого акционерного общества «Российские железные дороги»
г. Ржев
учитель начальных классов,
высшая квалификационная категория

Что сначала? Что потом?

Урок по математике в 1 классе
УМК « Перспектива»
авторы учебника
Г.В. Дорофеев, Т.Н. Миракова

Что сначала? Что потом?

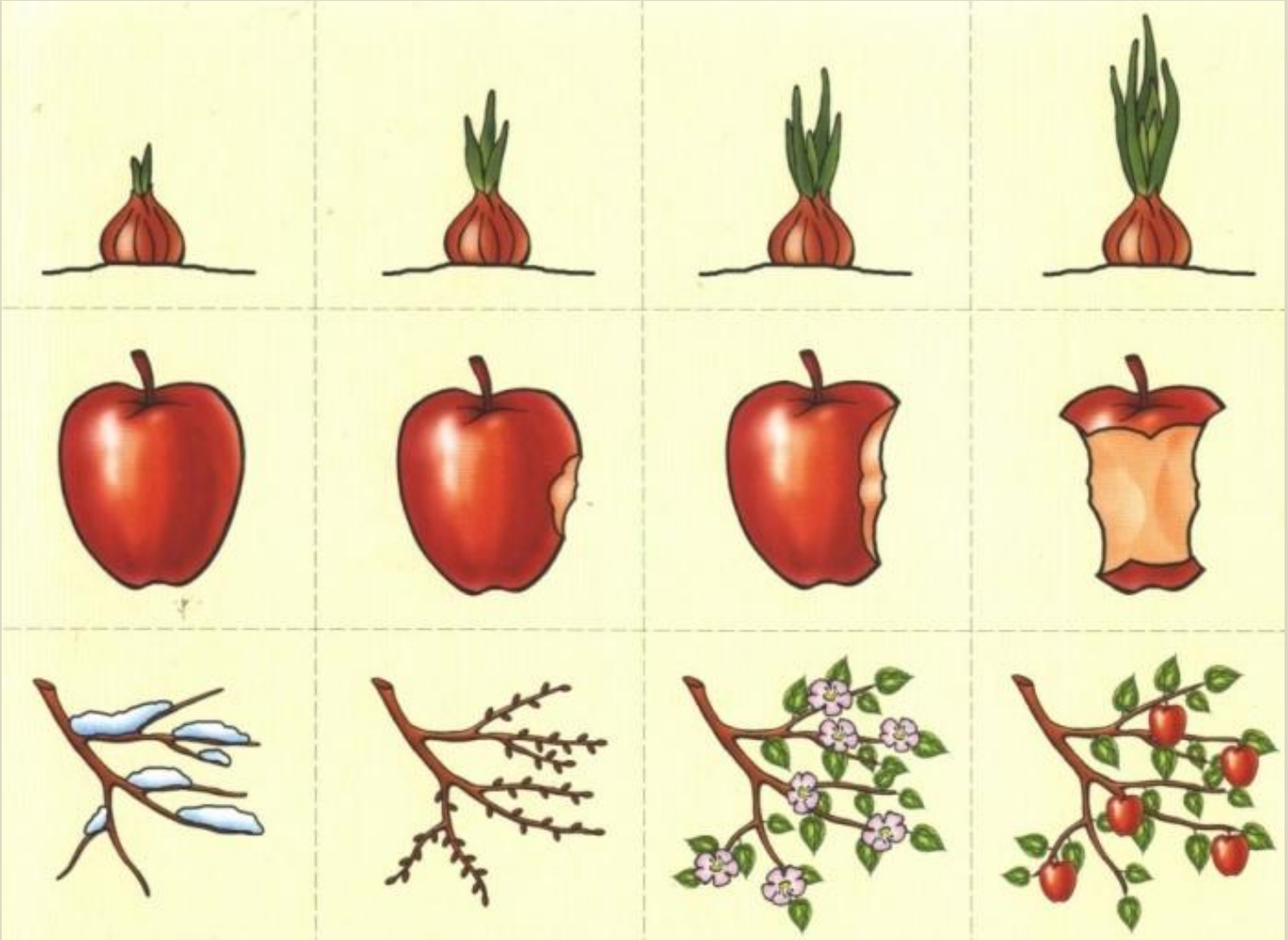

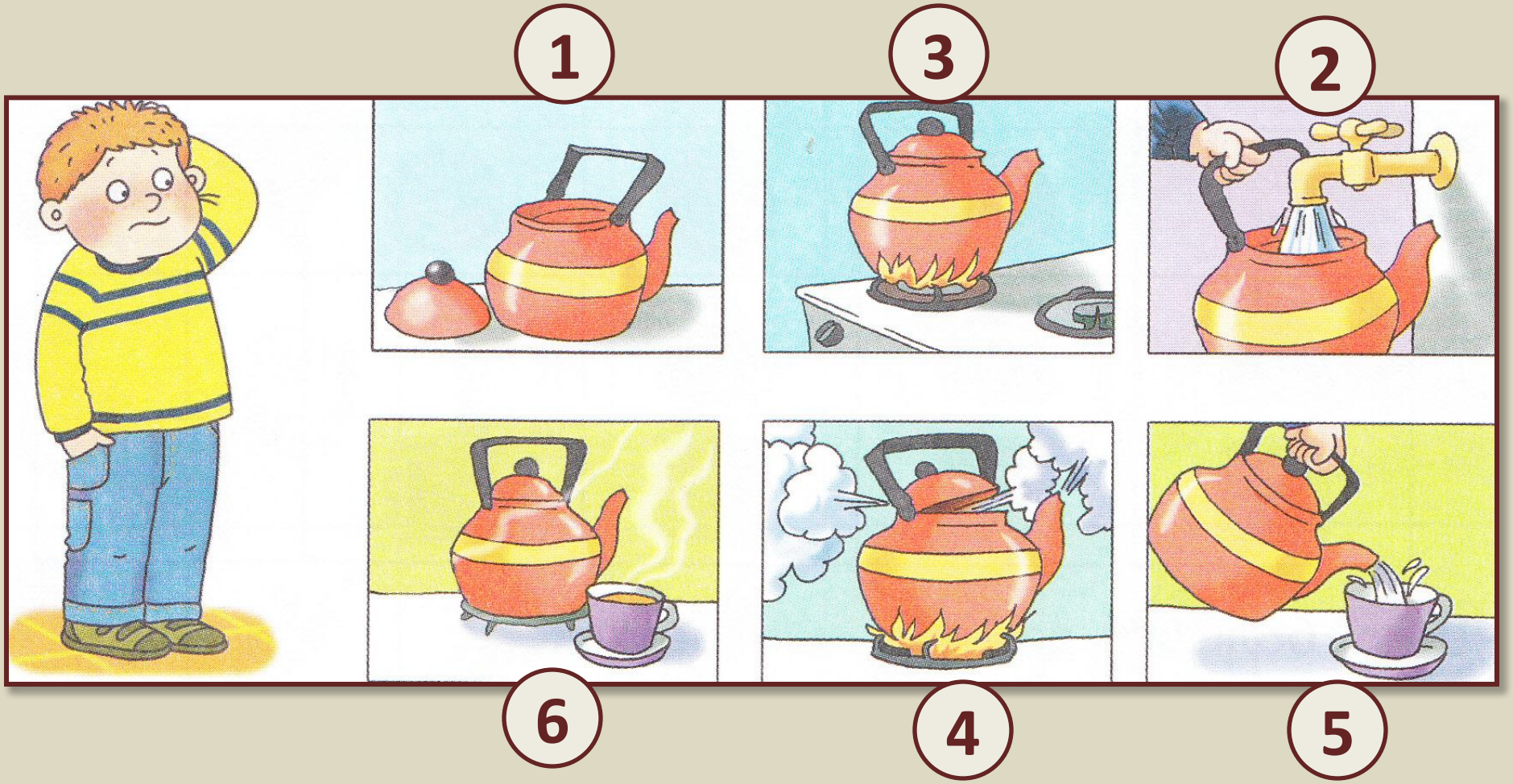

Бабушка объяснила внуку, как она утром готовит чай. Расскажи по рисункам, что надо сделать сначала, а что потом.

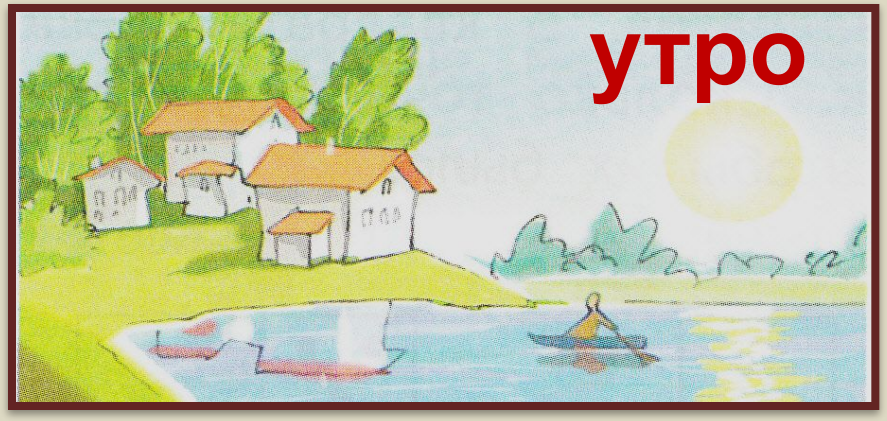

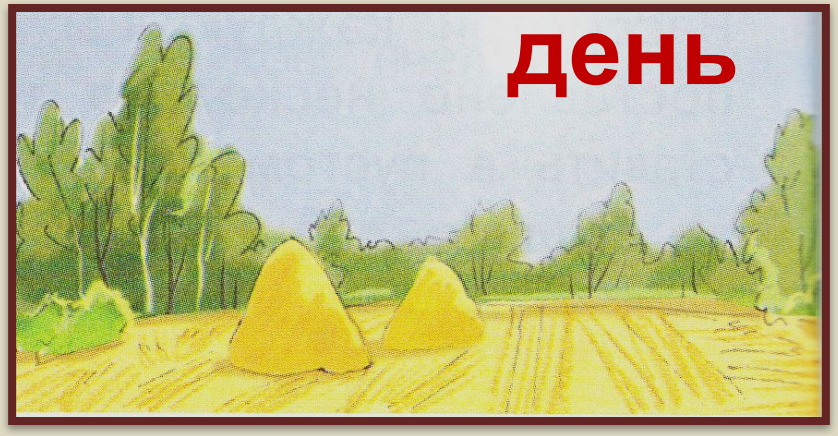

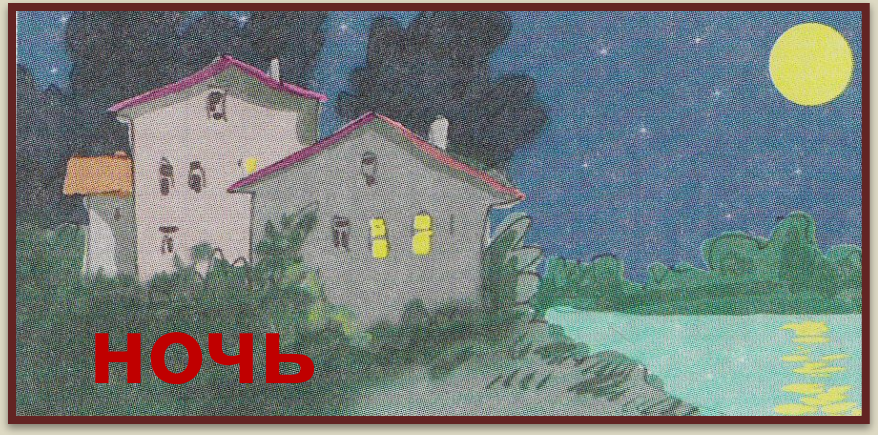

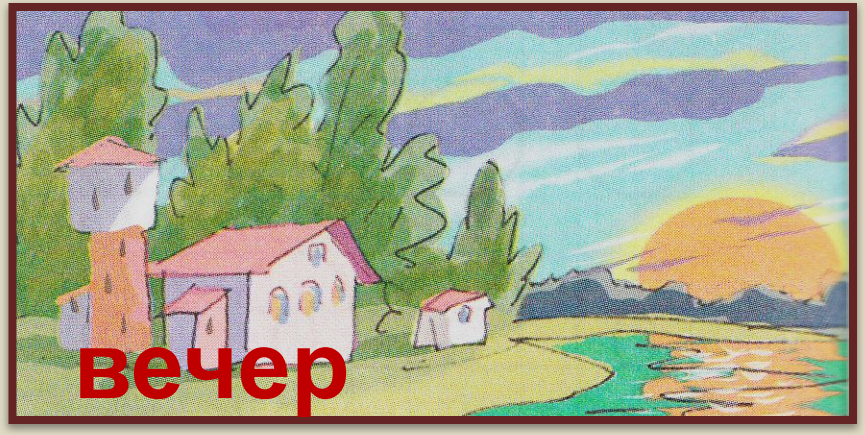

Рассмотри рисунки и скажи, на каком из них изображено утро, на каком – день, на каком – вечер, на каком – ночь?

Что бывает раньше: день или ночь?

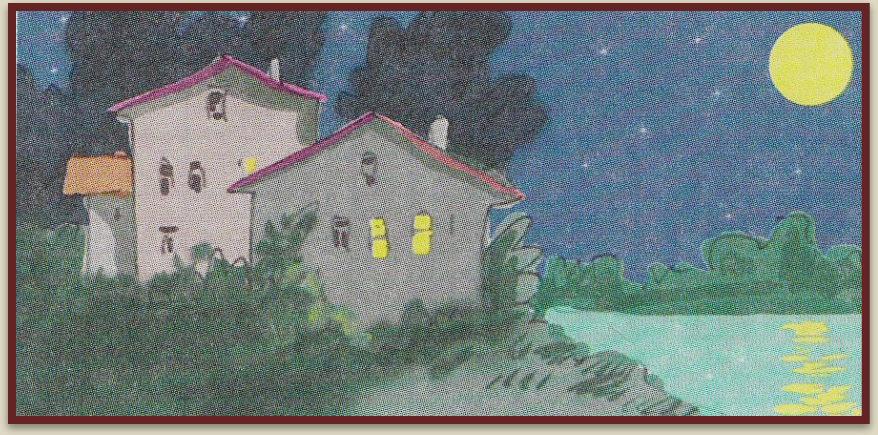

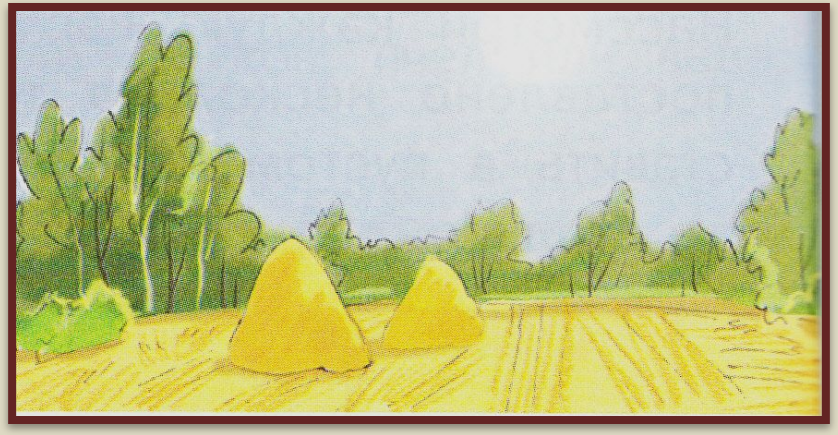

Что бывает раньше: утро или вечер?

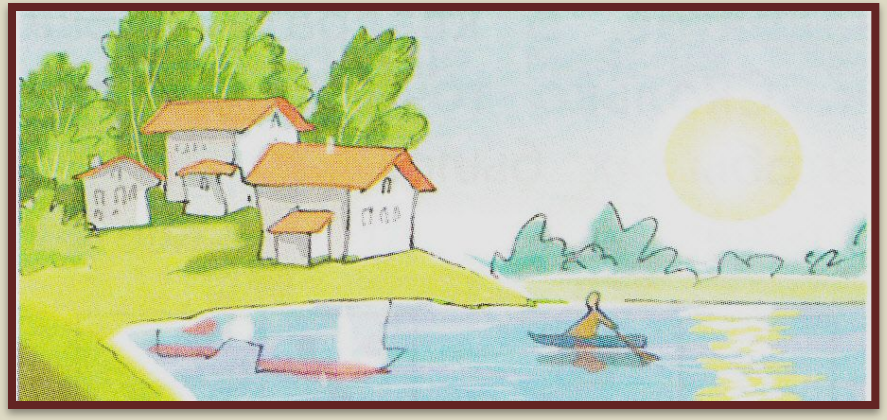

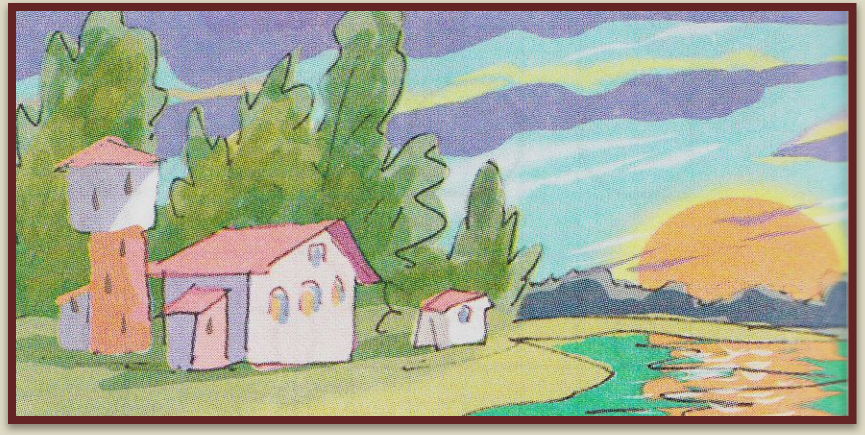

Что бывает позже: день или утро?

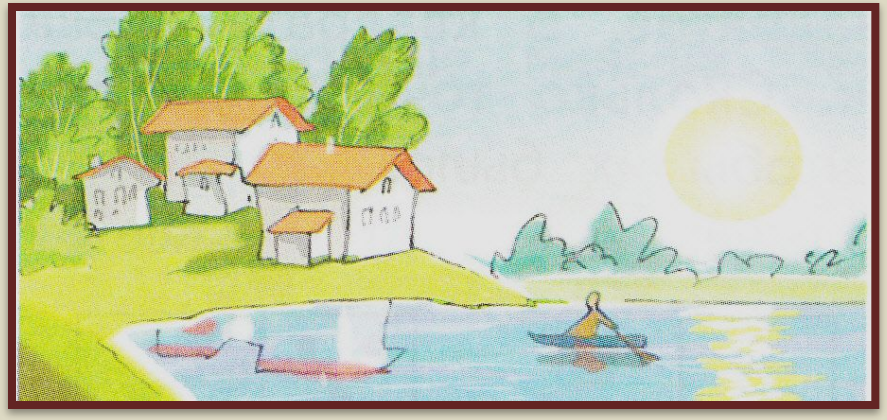

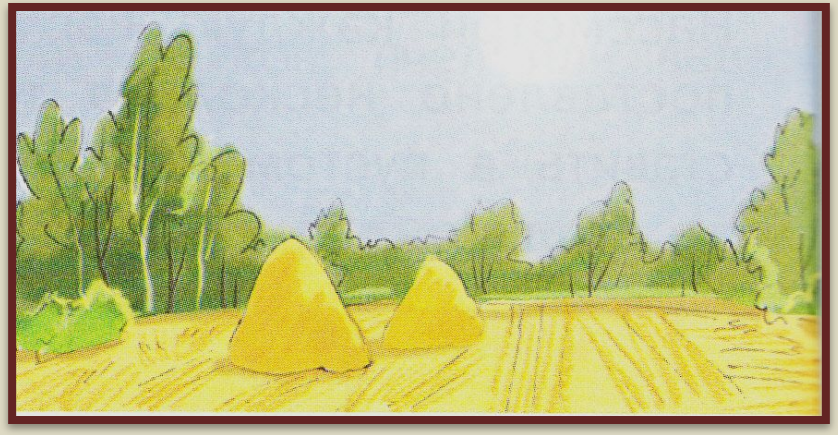

Что бывает позже: вечер или ночь?

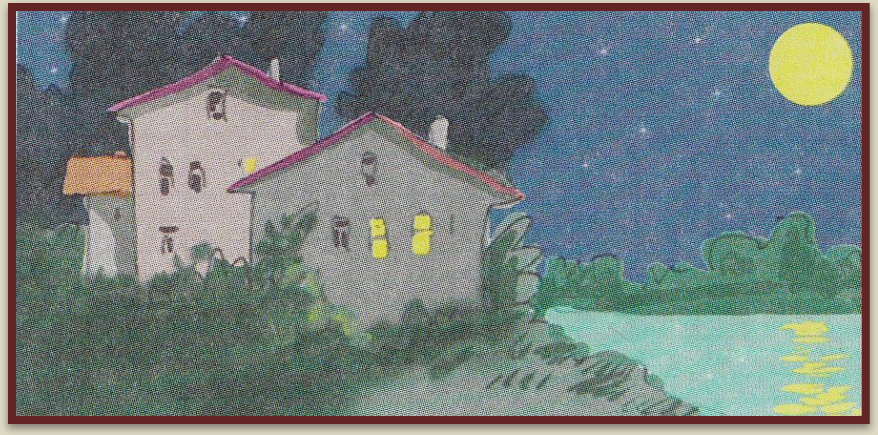

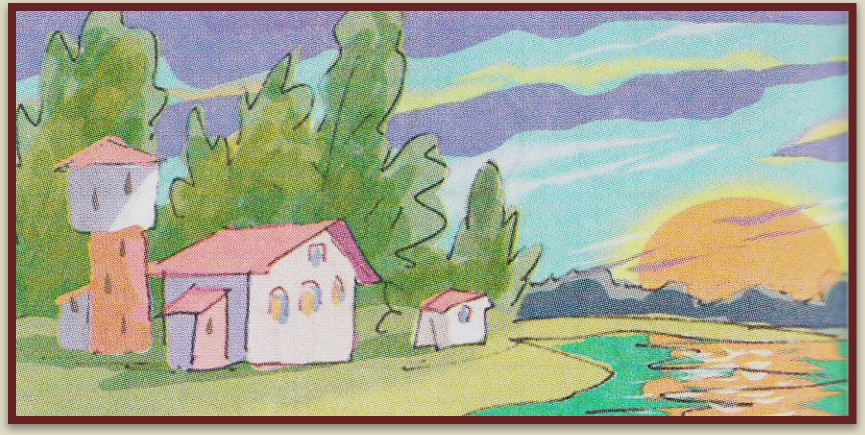

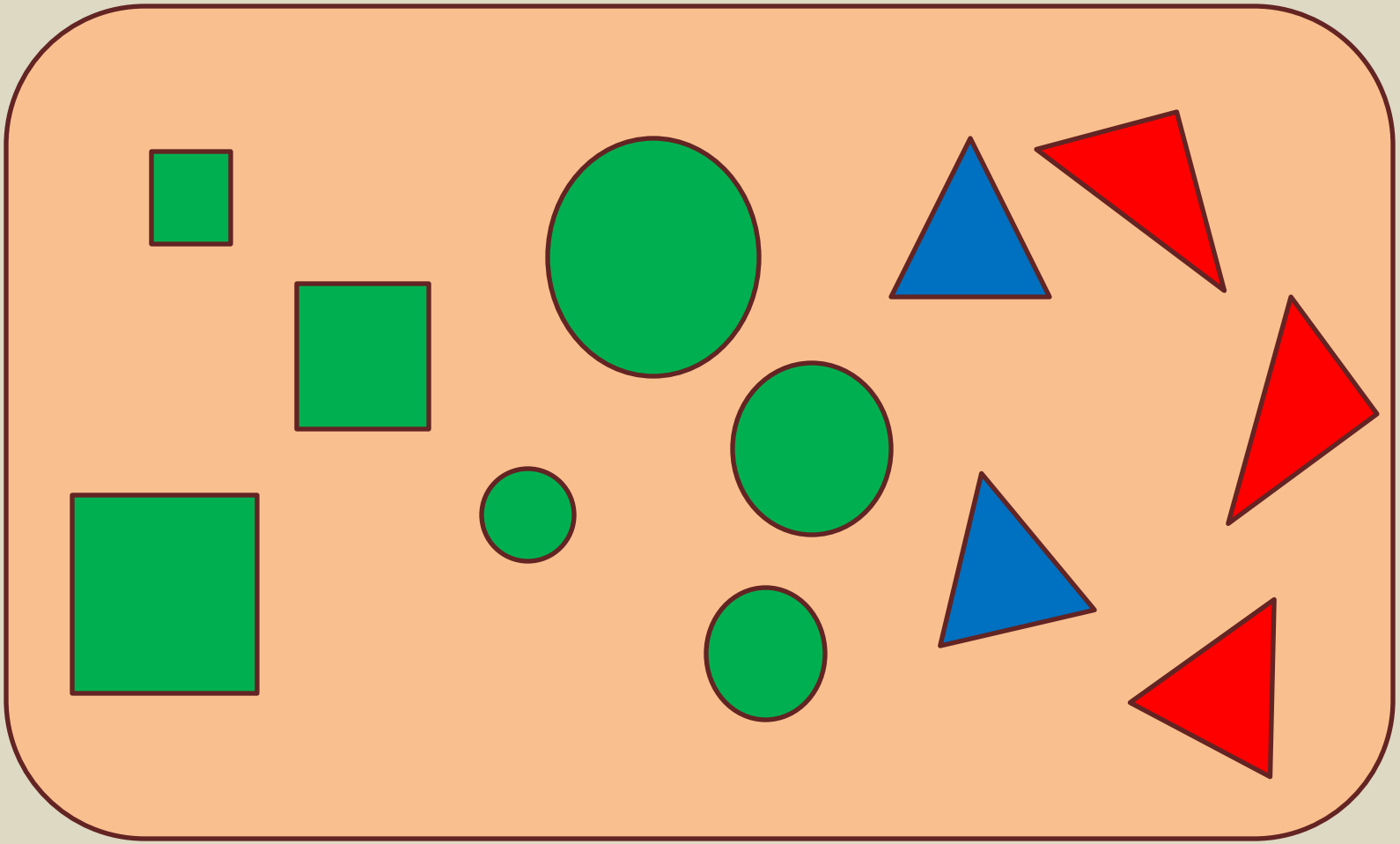

Чего больше: квадратов или кругов?
Чего меньше: красных треугольников или синих?
Чего поровну?

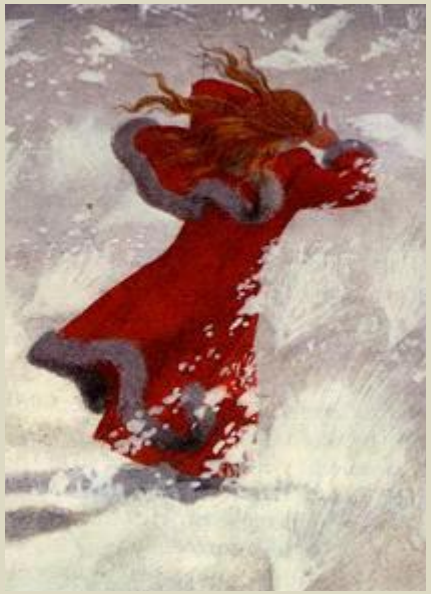

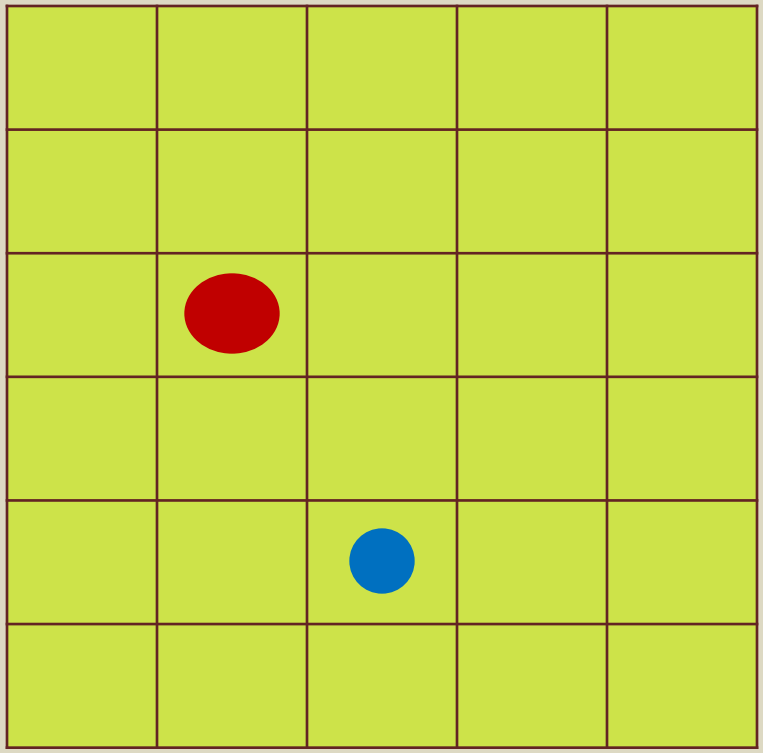

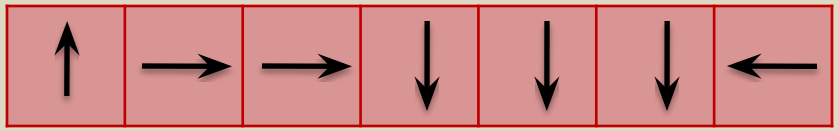

Перед тобой маршрут, по которому Герда идёт к дворцу Снежной королевы. Каждая стрелка означает передвижение на одну клетку в указанном направлении. Помоги Герде добраться до дворца. Его расположение отмечено синим кружком.

Попробуй составить более короткий маршрут.

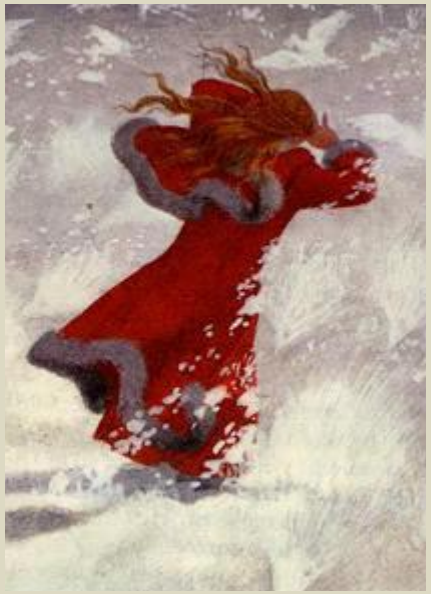

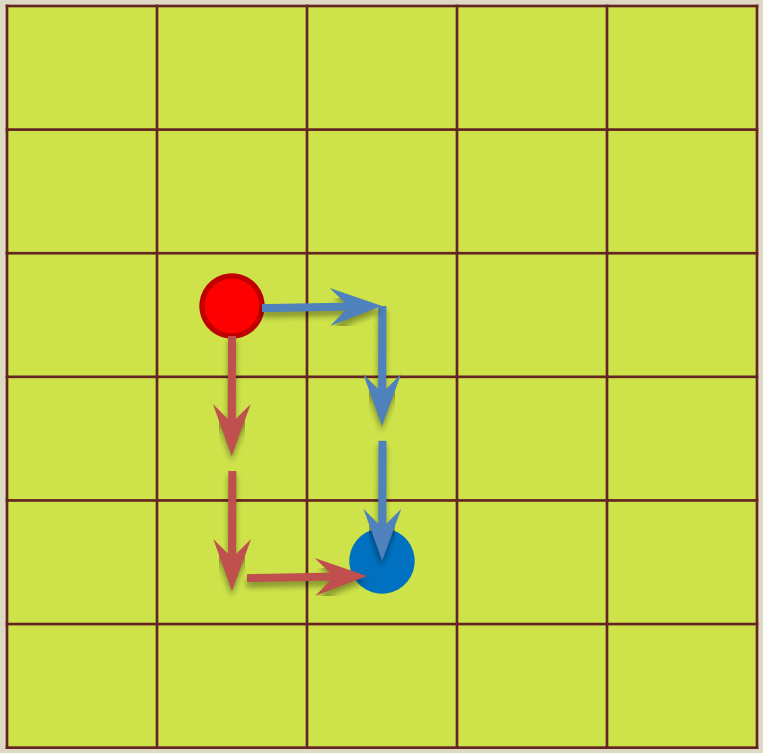

http://strana-detctva.narod.ru/index.files/ar4.jpg Герда

Копии страниц из учебника «Математика» автор Дорофеев

http://3.bp.blogspot.com/-qQNHjXrQflc/TlFIRKCydDI/AAAAAAAAAYc/Th1YI-DhAMk/s1600/%252525D1%25252581%252525D0%252525BB%252525D0%252525B0%252525D0%252525B9%252525D0%252525B4%252525D1%2525258B.%25252B%252525D1%25252580%252525D0%252525B8%252525D1%25252581%252525D0%252525BE%252525D0%252525B2%252525D0%252525B0%252525D0%252525BD%252525D0%252525B8%252525D0%252525B5.jpg фон