# Функции

# и их графики

*Урок обобщения и повторения*

***Учитель математики***
***МОУ СОШ №4 г. Будённовска***
***Пиценко Е.А.***

# Линейная функция **y=kx+b**

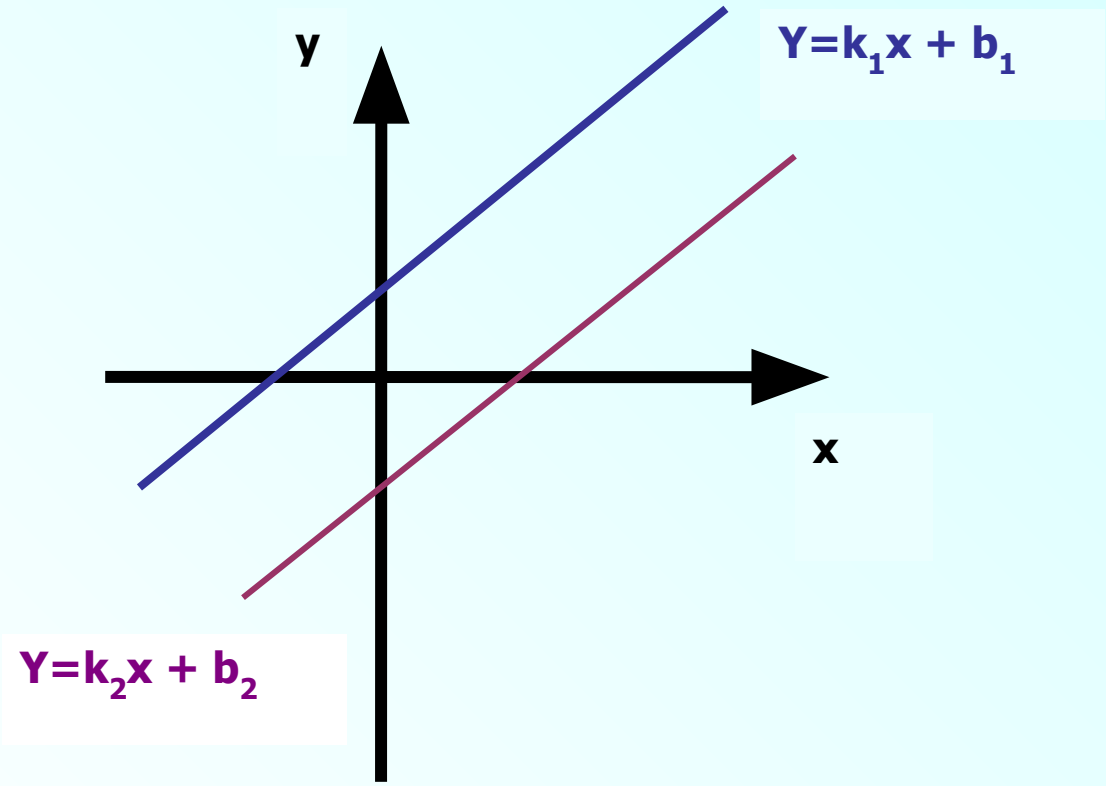

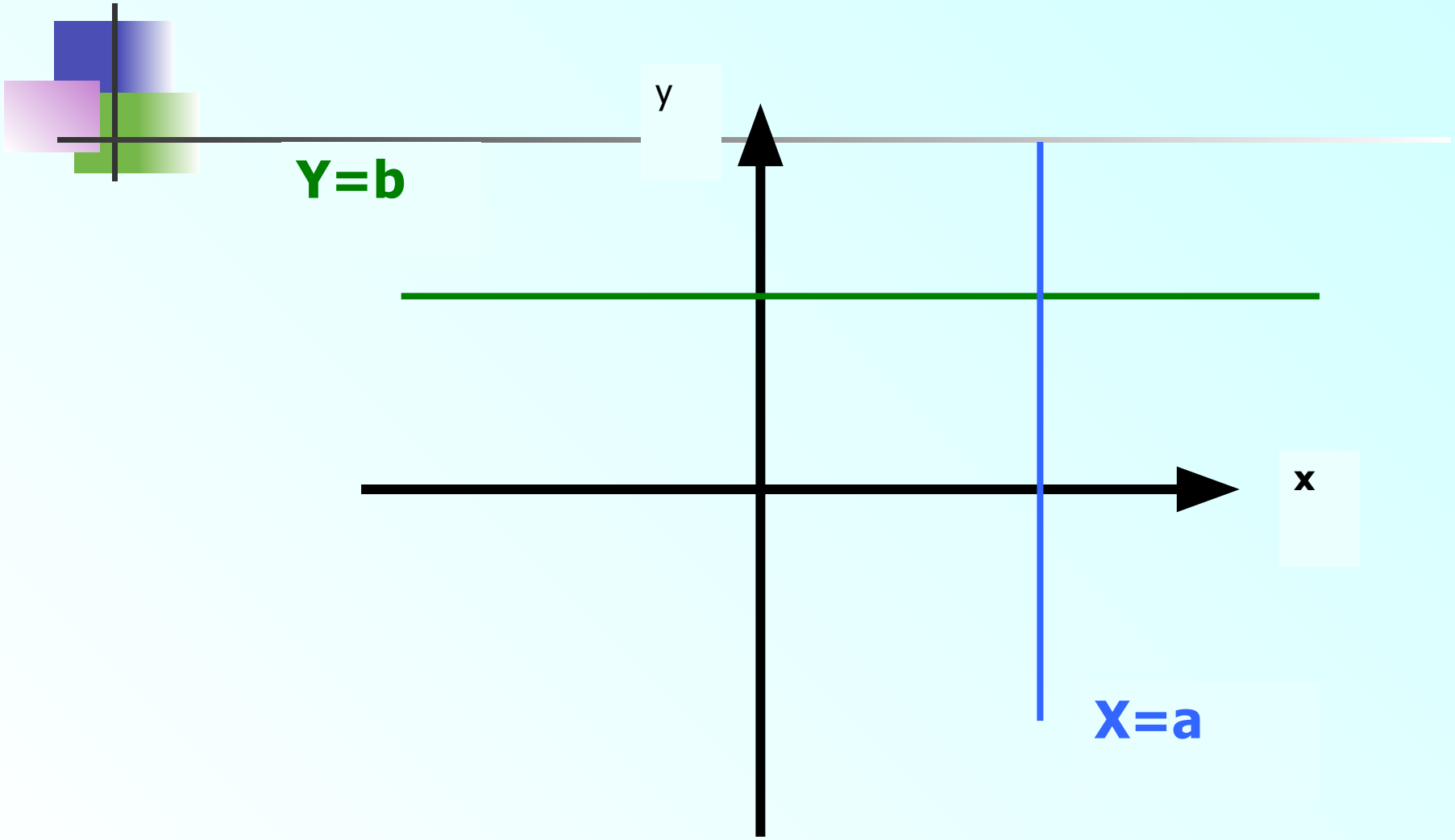
y
Y=b
x
X=a

# Прямая пропорциональность

# y=kx

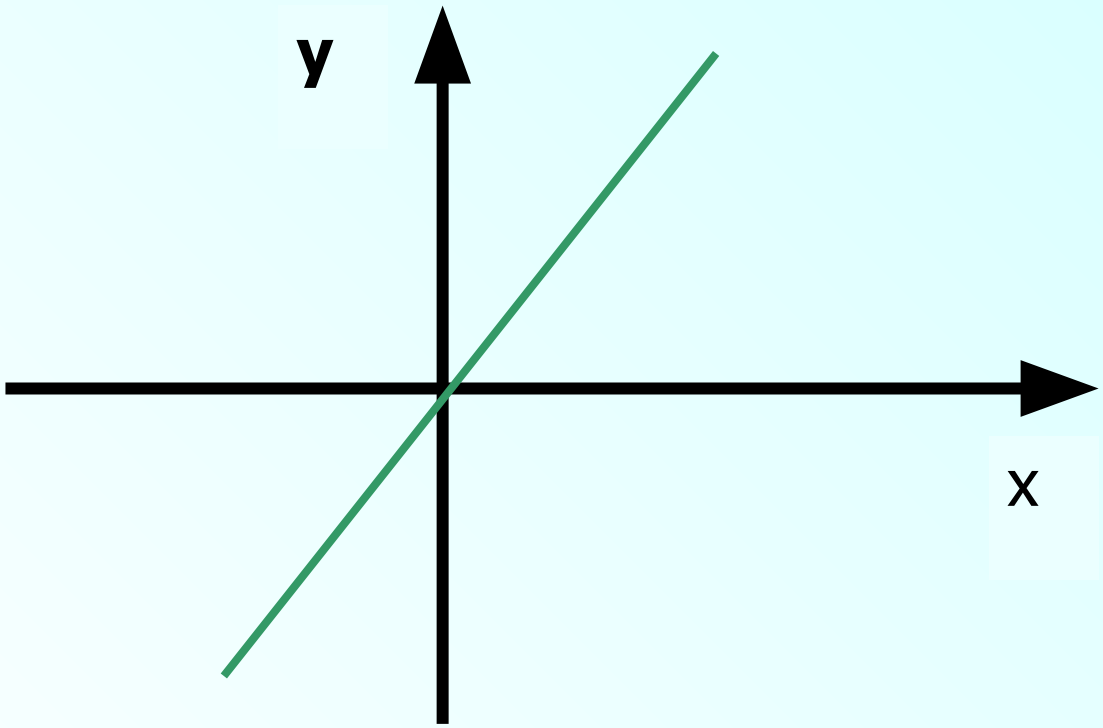

# Обратная пропорциональность **y** = $\frac{k}{x}$

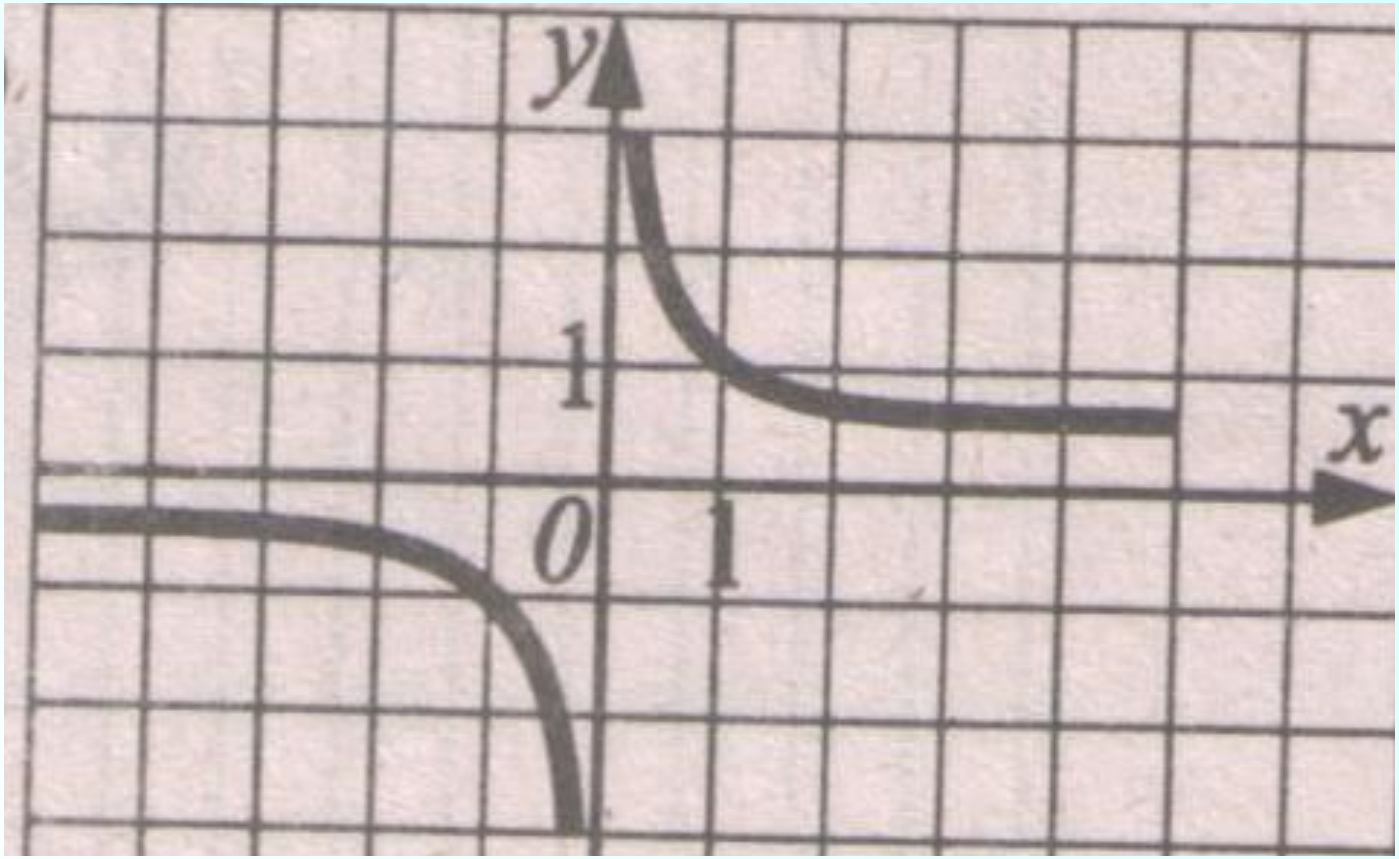

# Квадратичная функция

## $y=ax^2+bx+c$, $a \neq 0$

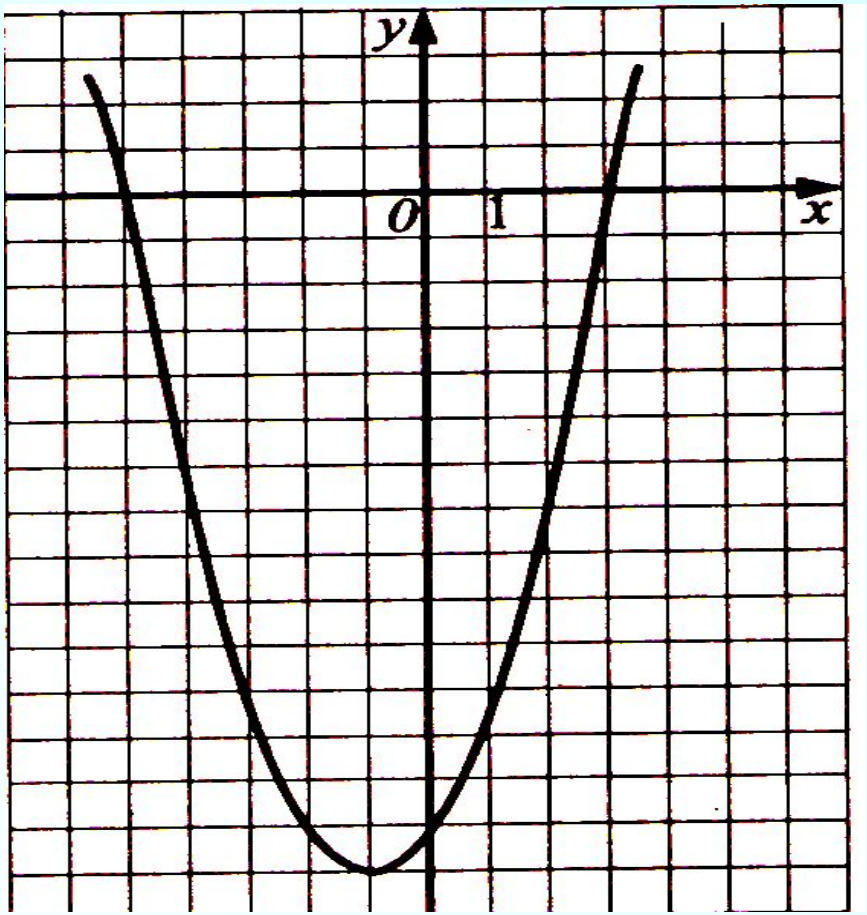

# Выберите уравнение, соответствующее графику линейной функции

- а) $y = \frac{1}{x}$;
- б) $y = \frac{x+1}{x}$;
- в) y = -x;
- г) y = x.

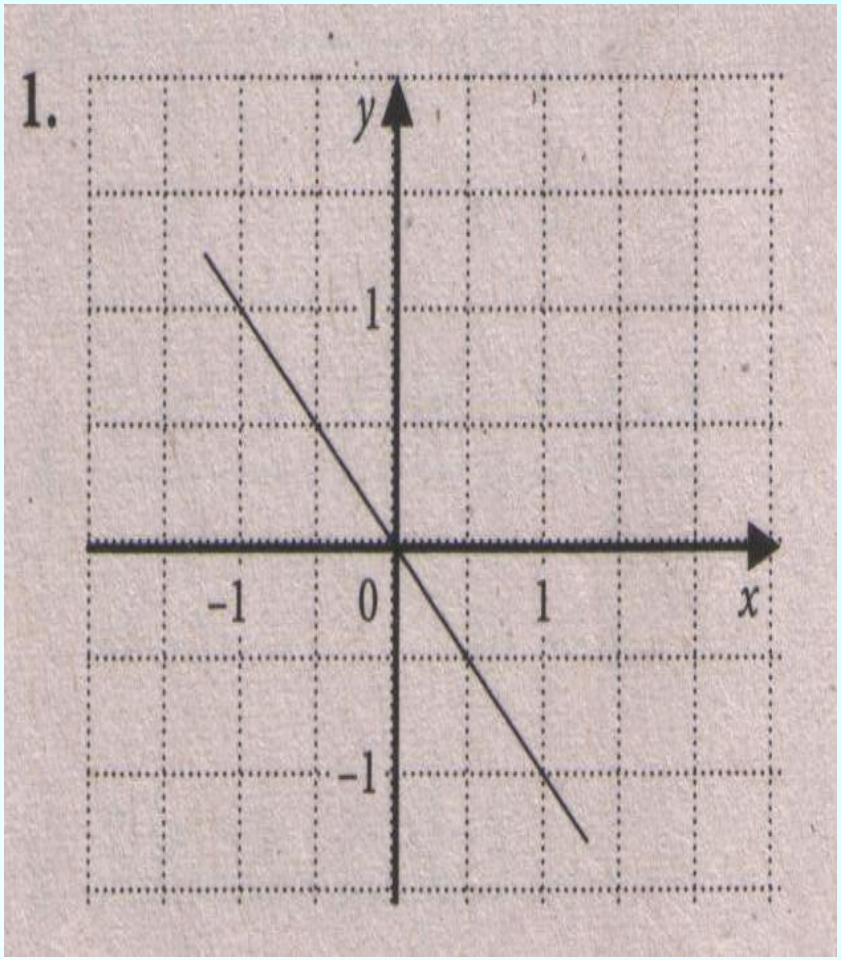

- а)

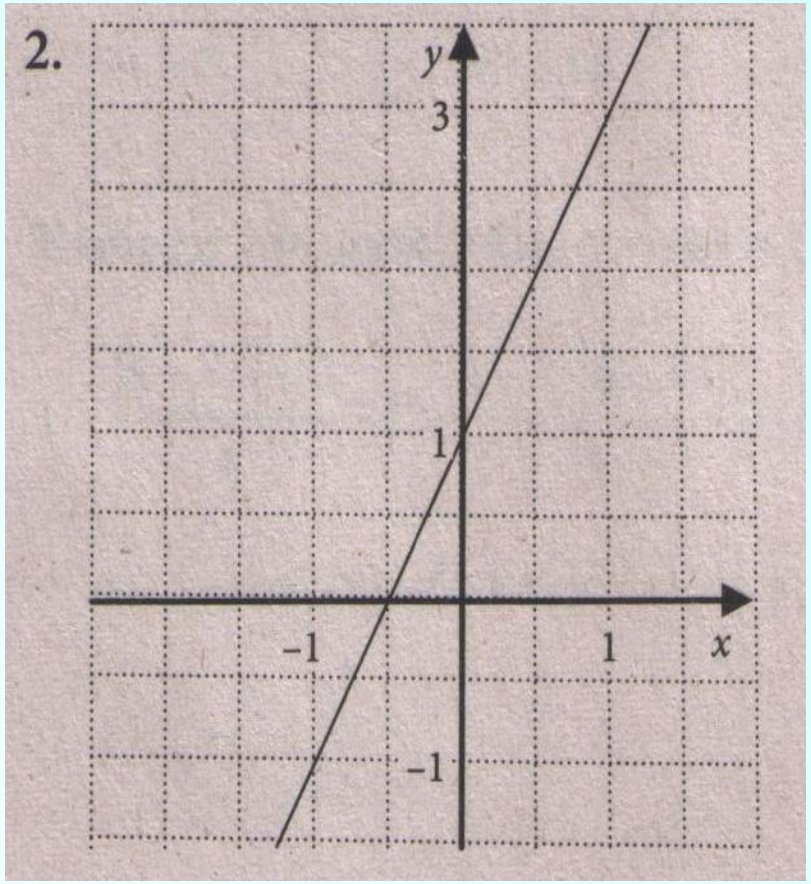

y = x+1;
- б) y = x-0,5;
- в) y = -x+1
- г) y = 2x+1.

**2. Определите точку, которая принадлежит графику функции, заданной уравнением y = 3x-2**

а) A(3; 8); б) B(-2;10); в) C(0;0); г)D(1;1).

**3. Линейная функция, заданная уравнением y = -5x+12, имеет угловой коэффициент, равный**

а) 5; б) -5; в) 12; г)-12.

- **4. График функции, заданной уравнением y = -5x+7,4, параллелен графику функции, заданной уравнением**

а) y = 5x+2; б) y = -5x-8;

в) y = 3x+7,4; г) y = 7,4x-5.

# 5.

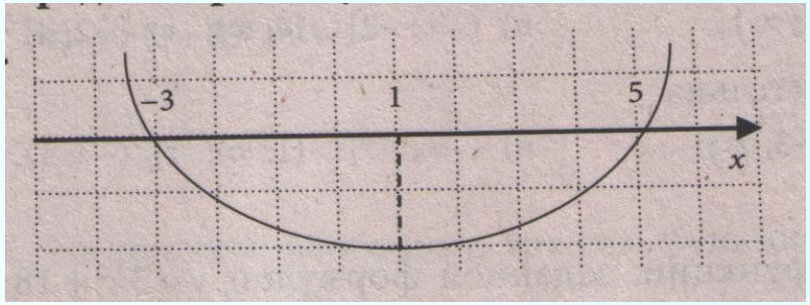

Определите промежутки, на которых квадратичные функции возрастают

а) (-6;∞)U(5;∞);

б) (-∞;1];

в) [1;∞);

г) [1;5].

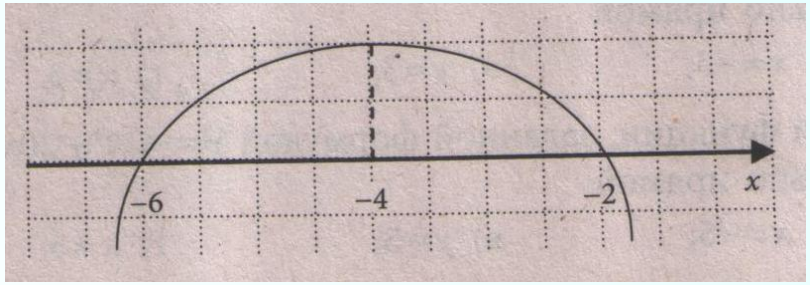


- а) [-6;-4];
- б) (-∞;-4];
- в) [-4;∞);
- г) [1;5].

- а) [8;11];
- б) (-∞;5]U[11;∞);
- в) [11;∞);
- г) [8;∞).

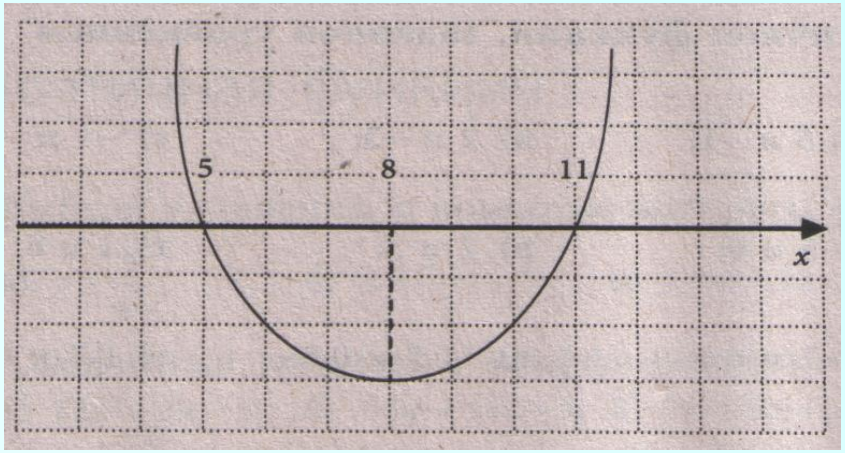


а) (- ∞;-4]U[0;∞);

б) [-2;0);

в) [-2;∞);

г) [0;∞).

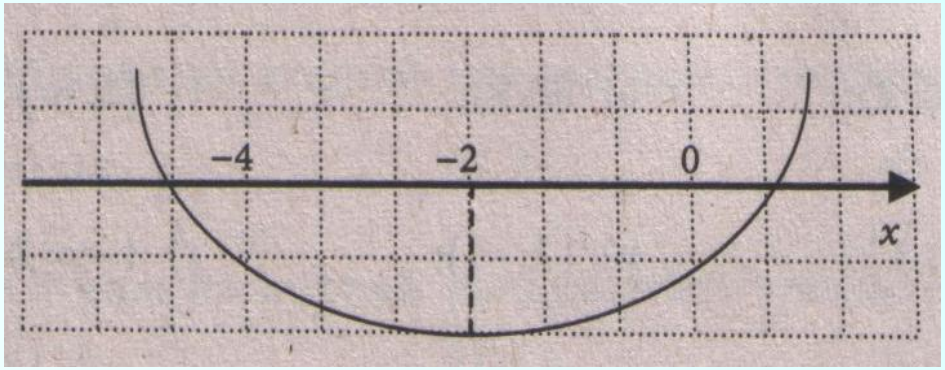

# 6.

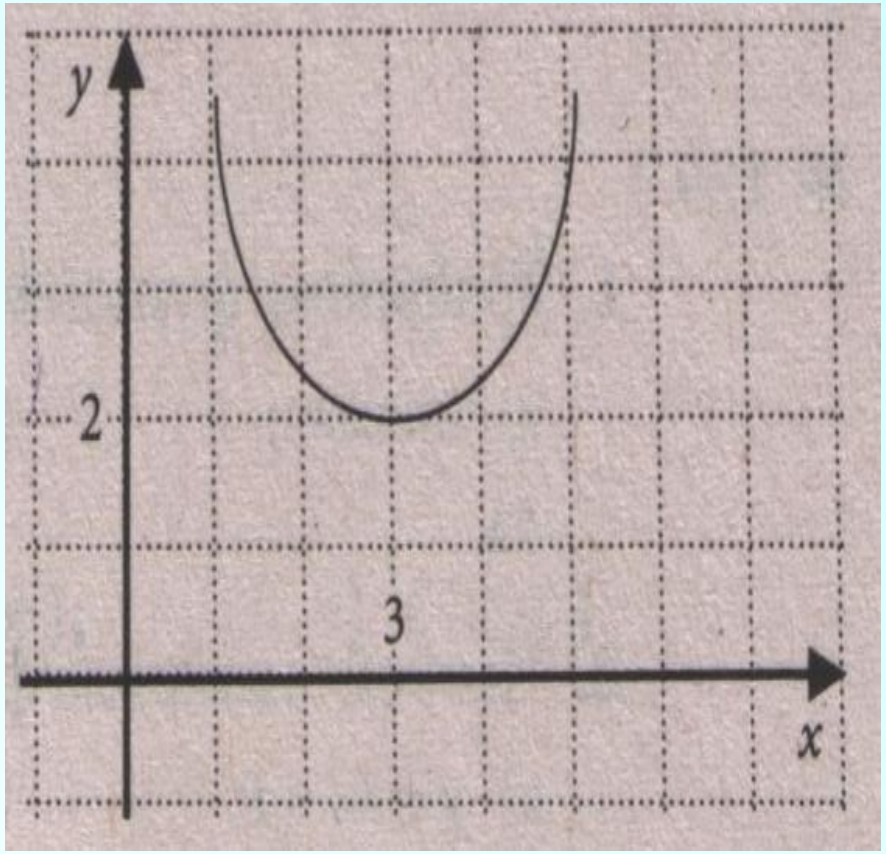

На рисунке изображен график функции

а) $y = (x-2)^2 + 3$;

б) $y = (x-3)^2 - 2$;

в) $y = (x+2)^2 + 3$;

г) $y = (x-3)^2 + 2$.

## 7. Графиком функции $y=x^3$ является

- а) прямая;
- б) парабола;
- в) кубическая парабола;
- г) гипербола.

# 8. Четной является функция

- а) $y=3x-1$;
- б) $y=x^4+4x$;
- в) $y=3x^8$;
- г) $y=\frac{2x}{x^2}$

# 9. Нечетной является функция

- а) $y=3x^2$;
- б) $y=x^4-x^2$;
- в) $y=(-x^2)^3$;
- г) $y=x^5$.

- Функция $y=4x+2$ принимает положительные значения на промежутке

- а) $(2;\infty)$;
- б) $(-2;\infty)$;
- в) $(0,5;\infty)$;
- г) $(-0,5;\infty)$.

Функция $y=-3x+9$ принимает положительные значения на промежутке

- а) $(-\infty; \frac{1}{3})$;
- б) $(-\infty; -\frac{1}{3})$;
- в) $(-\infty; 3)$;
- г) $(-\infty;-3)$.

На каком промежутке функция $y=-x^2+8x-15$ принимает отрицательные значения

а) $(3;5)$; б) $(-\infty; 3)\cup(5;\infty)$;

в) $(-\infty; 4]$; г) $[4;\infty)$.

- Известно, что прямая, перпендикулярная прямой $y = 0,25x$, касается параболы $y=4x^2+8x+7$. Вычислите координаты точки касания.

(-1,5;4)

- Известно, что прямая, параллельная прямой $y = 3x-2$, касается параболы $y=2x^2-3x+5$. Вычислите координаты точки касания.

(1,5 ;5)

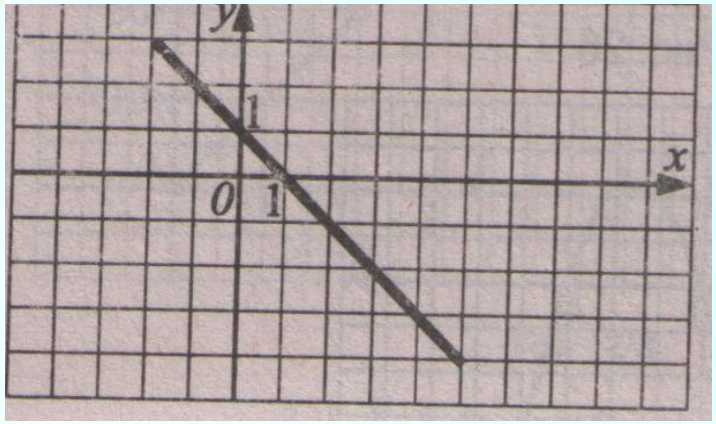

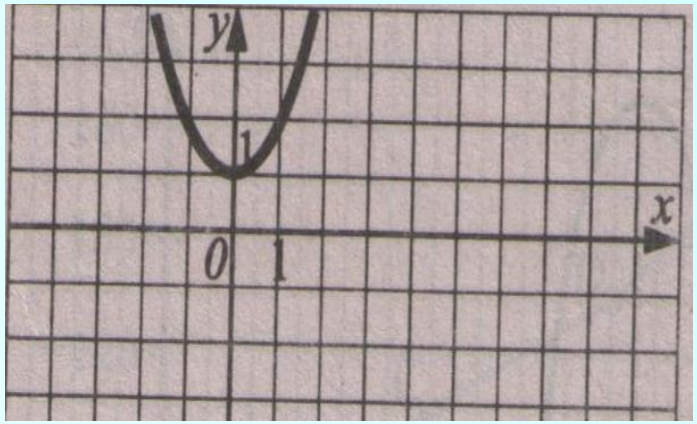

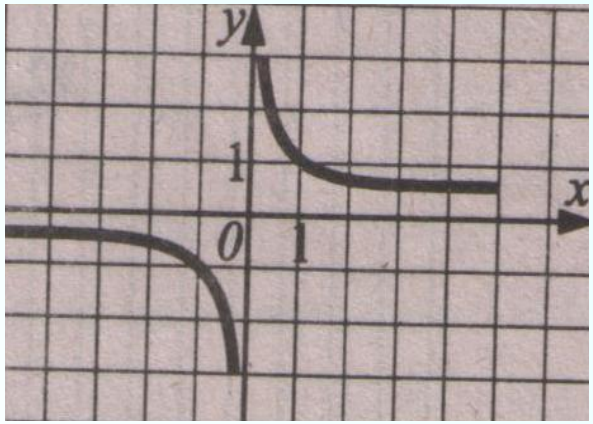

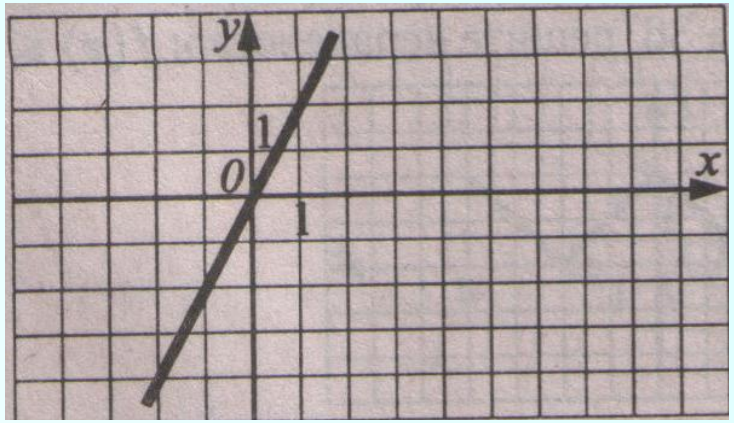

Соотнести функции, заданные формулами, и их графики.

1. $y= 1/x$ 2. $y=1-x$ 3. $y=x^2+1$ 4. $y=2x$

# Зонтик и очки

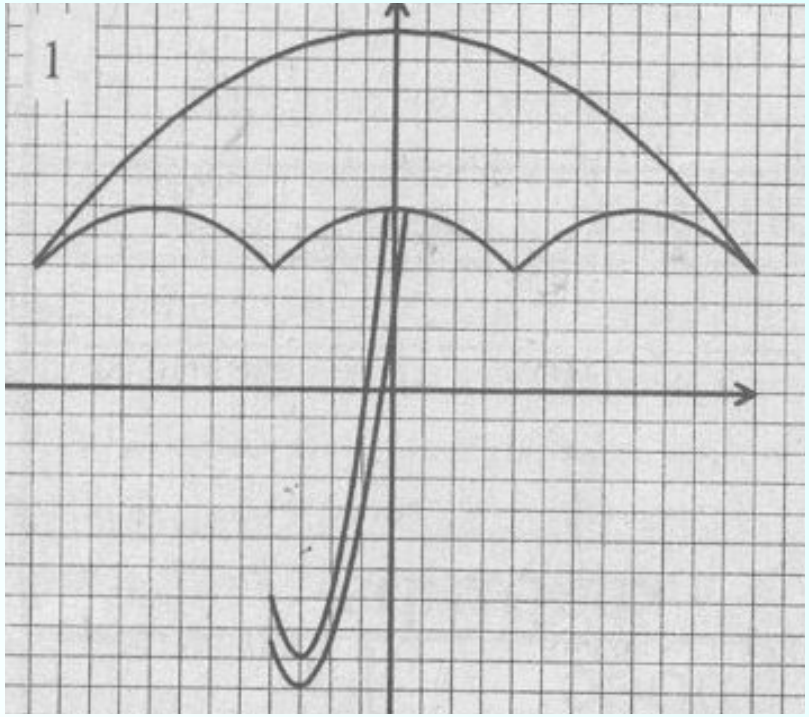


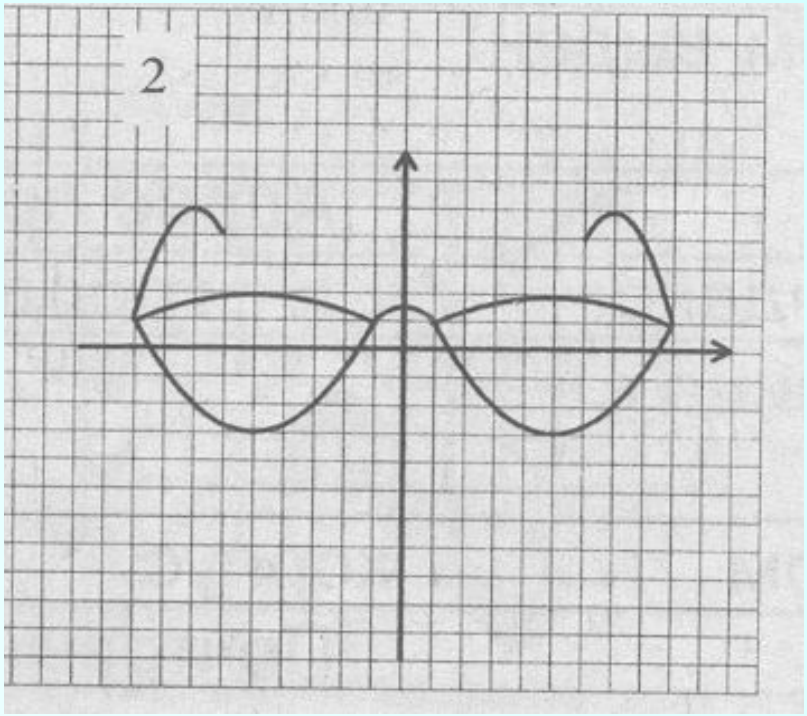

# Птица и кошка

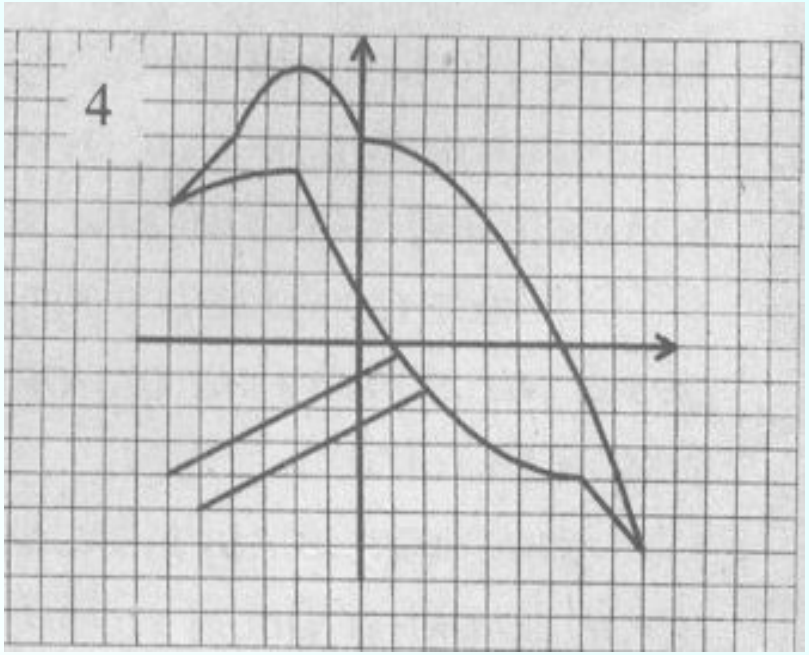


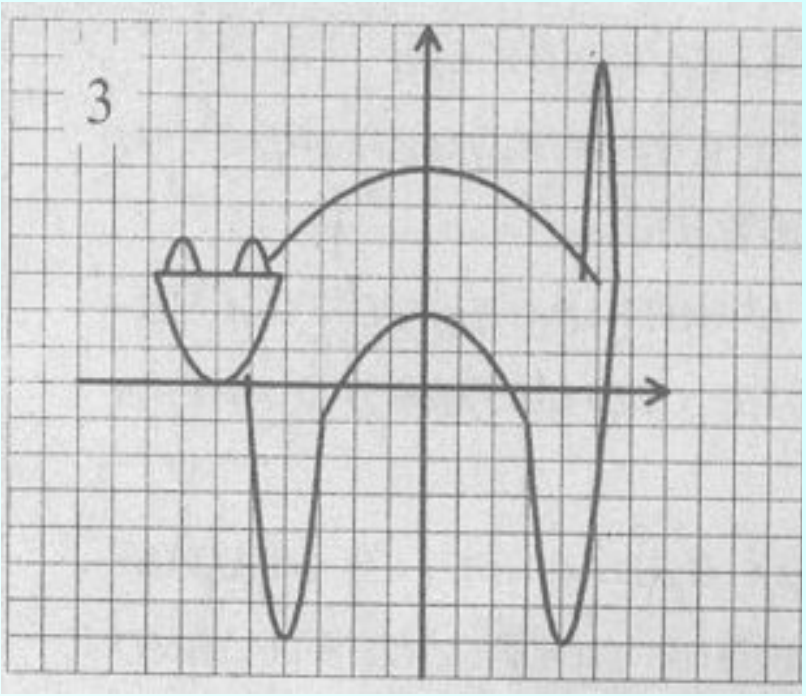

# Домашнее задание

**1 и 2 варианты.**

- 1. Постройте график функции y = -x2+2x+3. При каких значениях аргумента выполняется неравенство 3≤y≤4?
- 2. Постройте график функции y= - . Сколько целых значений принимает данная функция, если -5≤x≤4?

**3 вариант.**

- 1. При каких значениях b и c вершина параболы y = x2+ b x+ c находится в точке К(-4;7) ?
- 2. . При каких отрицательных значениях k прямая y=kx+10 и парабола y=-x2-3x+6 не имеют общих точек?

# Спасибо за урок