Тема урока:

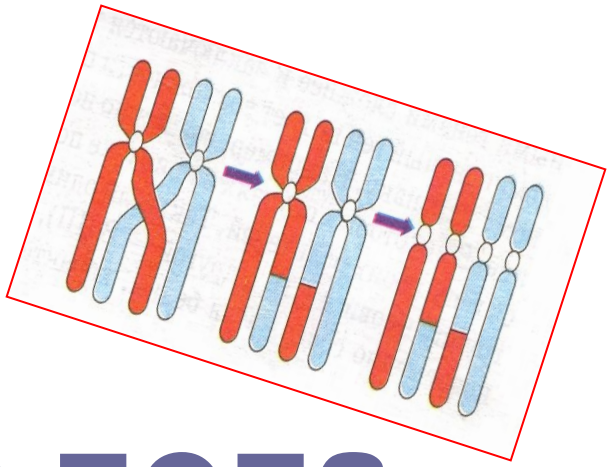

«Генетика пола. Наследование, сцепленное с полом»

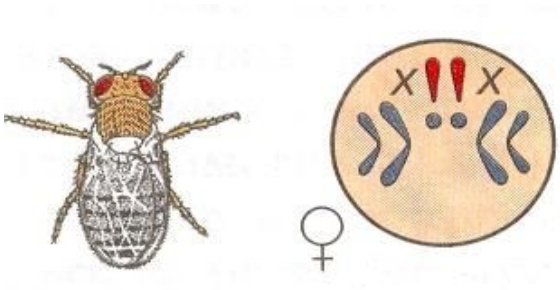

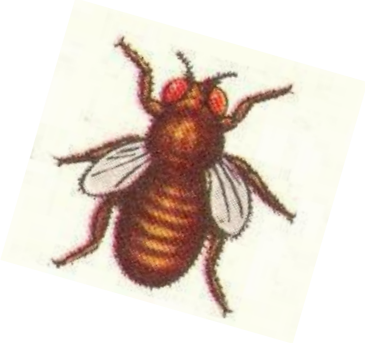

Цель урока:

Изучить сущность хромосомного определения пола и механизм наследования генов, сцепленных с полом.

Анализирующее скрещивание

<u>1-й случай</u>

P AA aa

Г A a

F Aa

Расщепления нет

<u>2- случай</u>

P Aa aa

Г A a a

F Aa : aa

Расщепление 1:1

Томас Хант Морган

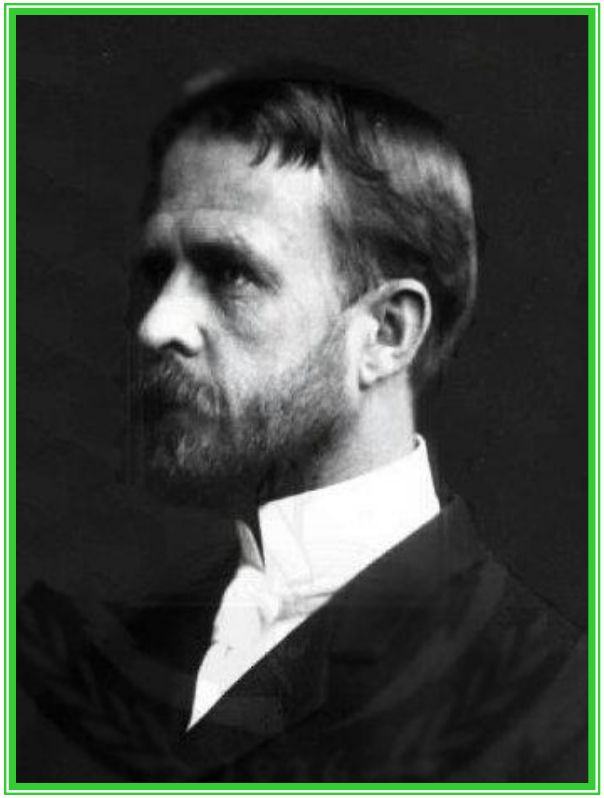

Американский биолог, один из основоположников генетики. Родился 25 сентября 1866г. в Лексингтоне. Лауреат Нобелевской премии по физиологии и медицине 1933 года «за открытия, связанные с ролью хромосом в наследственности».

Томас Морган и его ученики обосновали хромосомную теорию наследственности; установленные закономерности расположения генов в хромосомах способствовали выяснению цитологических механизмов законов Грегора Менделя и разработке генетических основ теории естественного отбора.

Классификация хромосом организма

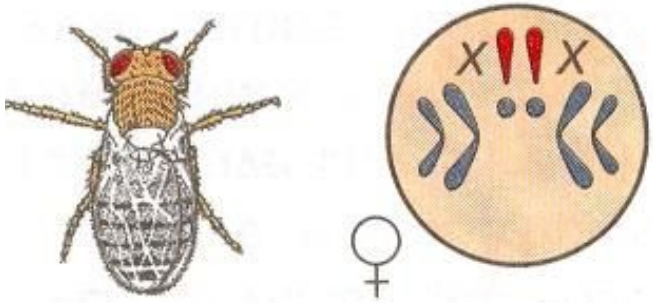

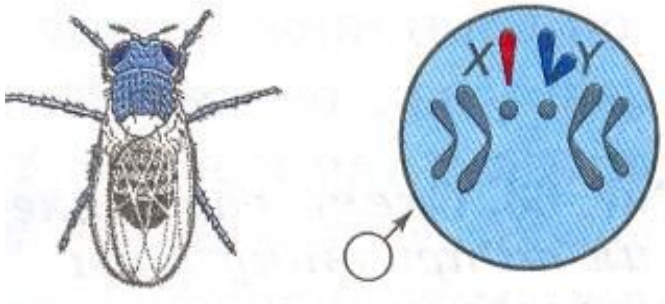

Хромосомы

Аутосомы

Половые хромосомы

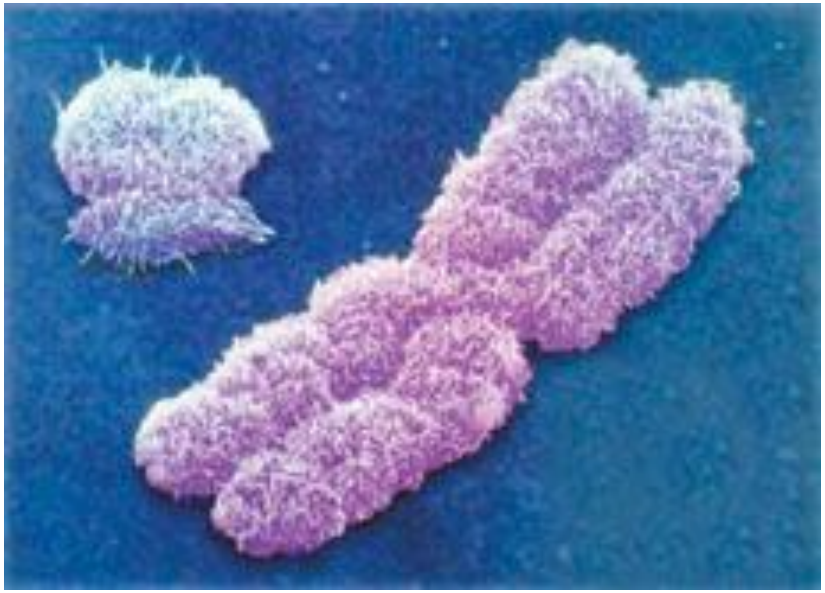

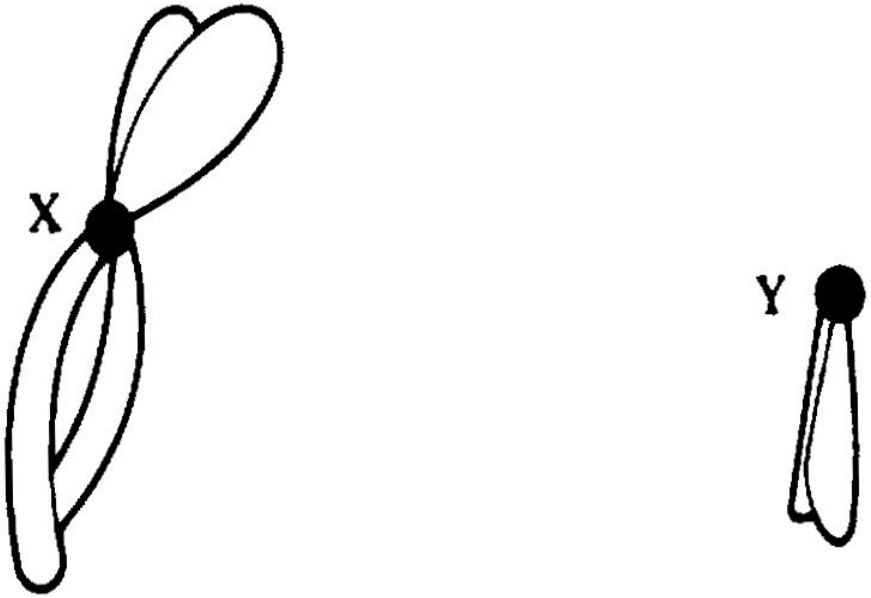
X
Y

Кариотип –

общее число, размер и форма хромосом.

От какого пола – гомозиготного или гетерозиготного – зависит пол будущей особи?

XX *или* Xy

Схема расщепления по признаку пола у дрозофилы

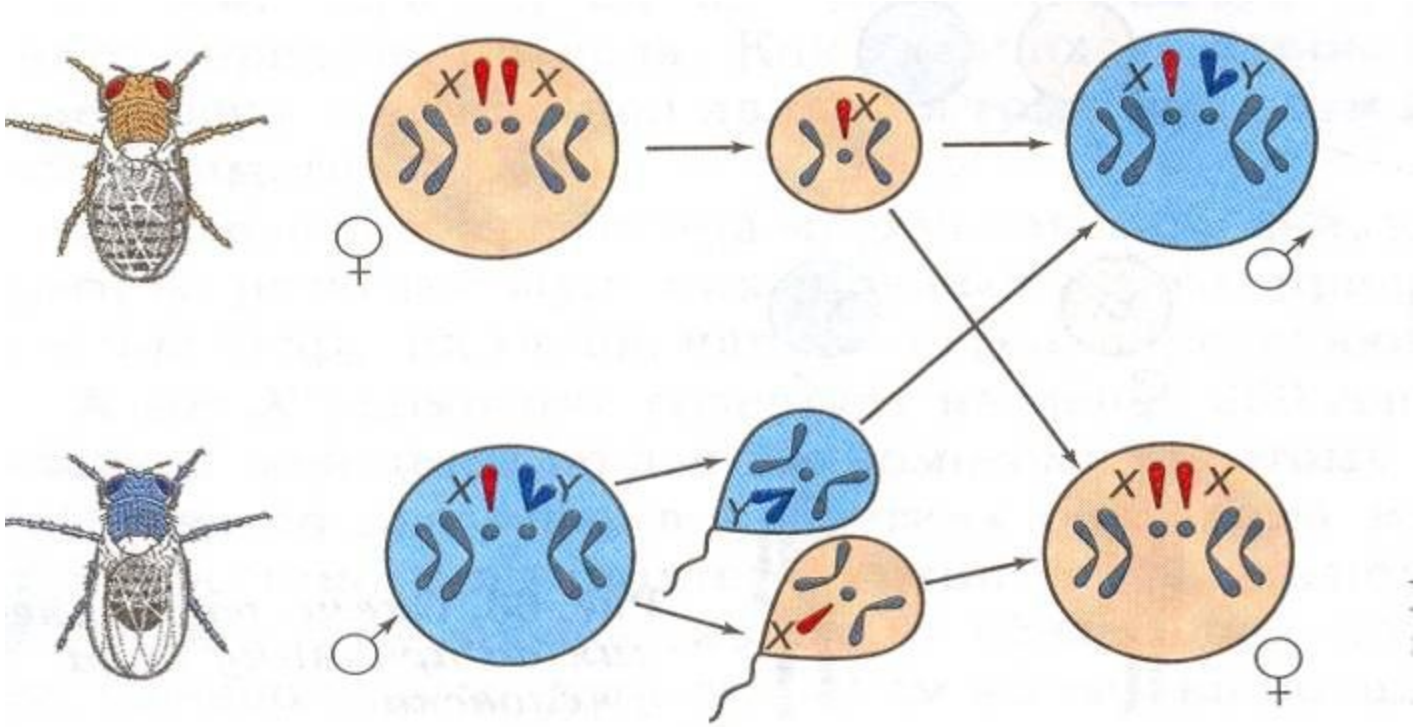

Гомогаметный пол

Гетерогаметный пол

Хромосомное определение пола

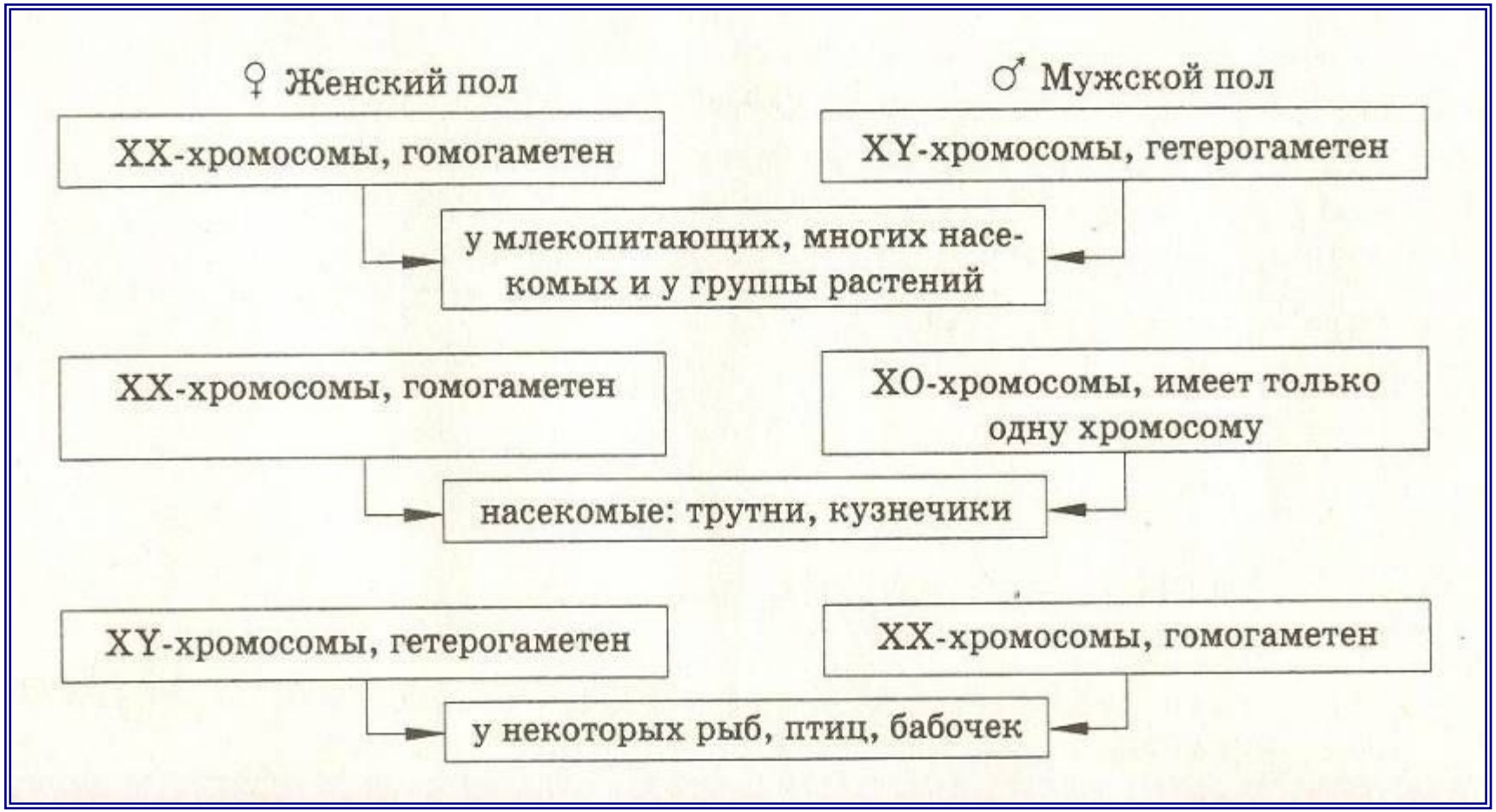

Девочка имеет одну Х хромосому от папы, а одну – от мамы

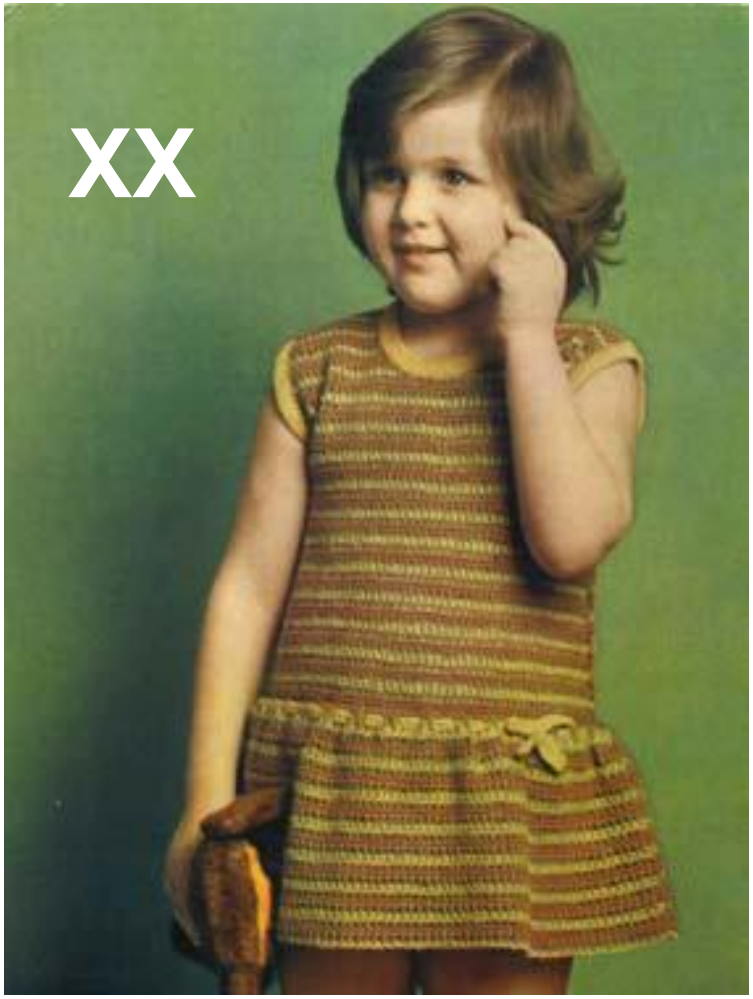

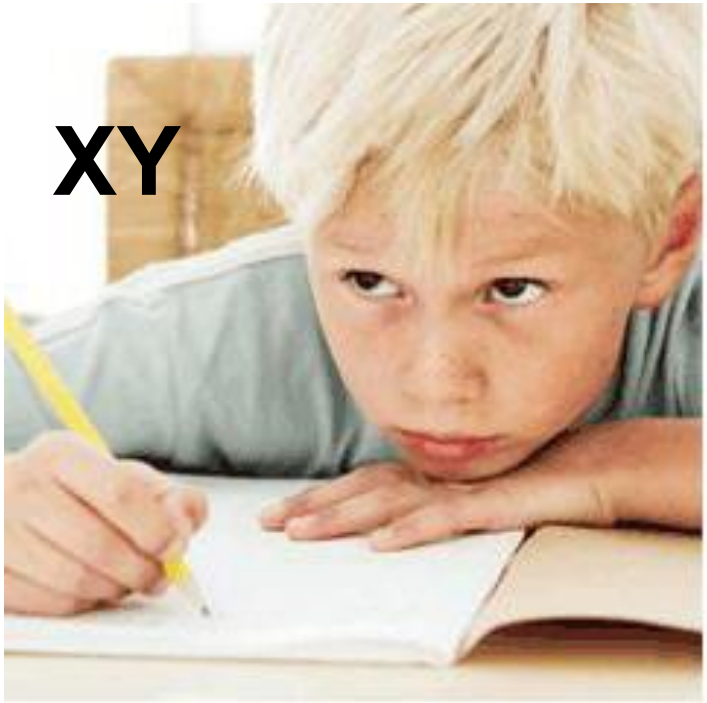

Мальчик получится, если от мамы придёт Х хромосома, а от папы –Y хромосома

Промежуточный контроль знаний

1. Кариотип
2. Половые хромосомы
3. Аутосомы
4. Гетерогаметный пол
5. Гомогаметный пол

1. Пара различающихся хромосом, неодинаковых у самца и самки.
2. Общее число, размер и форма хромосом.
3. Одинаковые по внешнему виду хромосомы в клетках раздельнополых организмов.
4. XY
5. XX

Сверьте свои ответы

1 – 2

2 – 1

3 – 3

4 – 4

5 - 5

Все ли гены, находящиеся в половых хромосомах определяют признаки, имеющие отношение в полу?

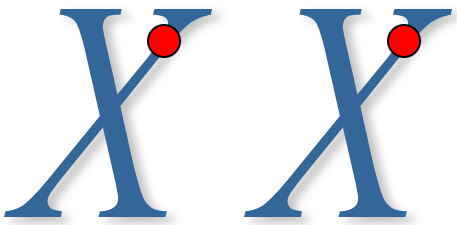

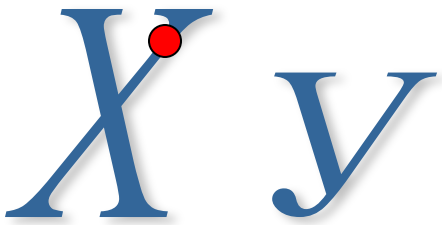

Наследование сцепленное с полом — вид наследования, при котором все гены исследуемых признаков находятся в половых хромосомах

Гены, находящиеся в половых хромосомах, называют сцепленными с полом.

В Х –хромосоме имеется участок, для которого в Y – хромосоме нет гомолога.

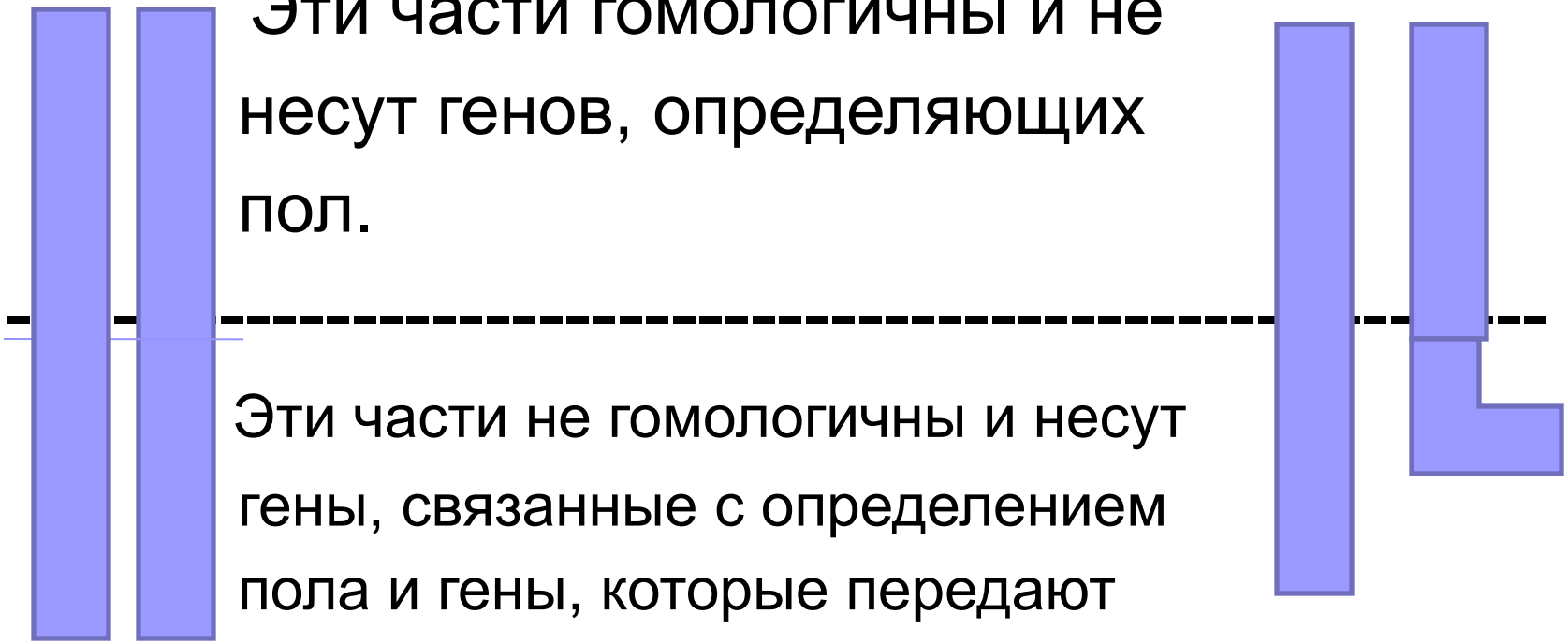

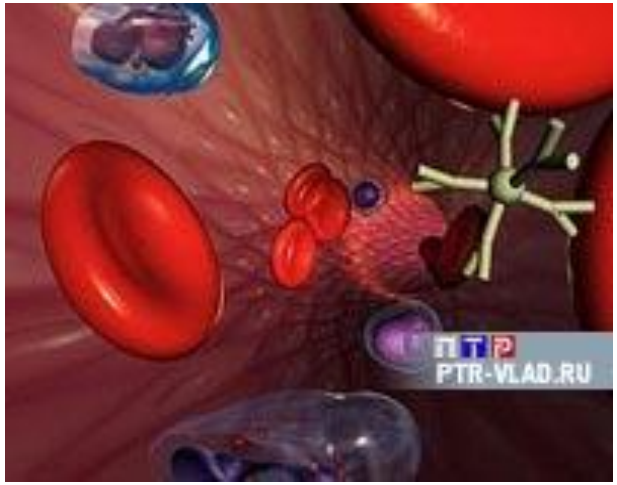

Гемофилия – сцепленный с полом рецессивный признак, при котором нарушается образование фактора VIII,ускоряющего свёртывание крови.

Один из наиболее хорошо документированных примеров наследования гемофилии мы находим в родословной потомков английской королевы Виктории. Предполагают, что ген гемофилии возник в результате мутации у самой королевы Виктории или у одного из её родителей.

Генеалогическое древо королевской семьи

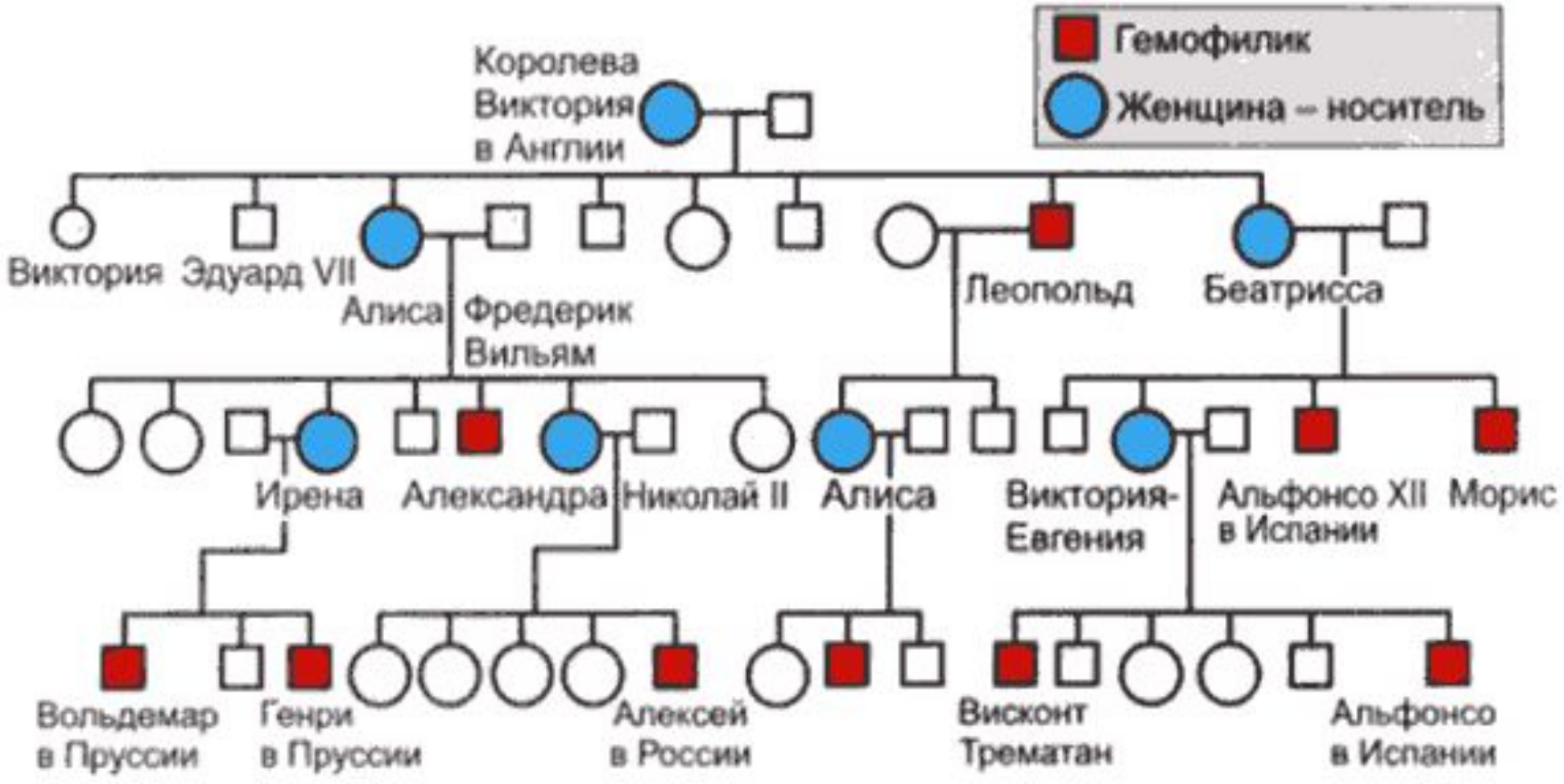

Семья Николая II

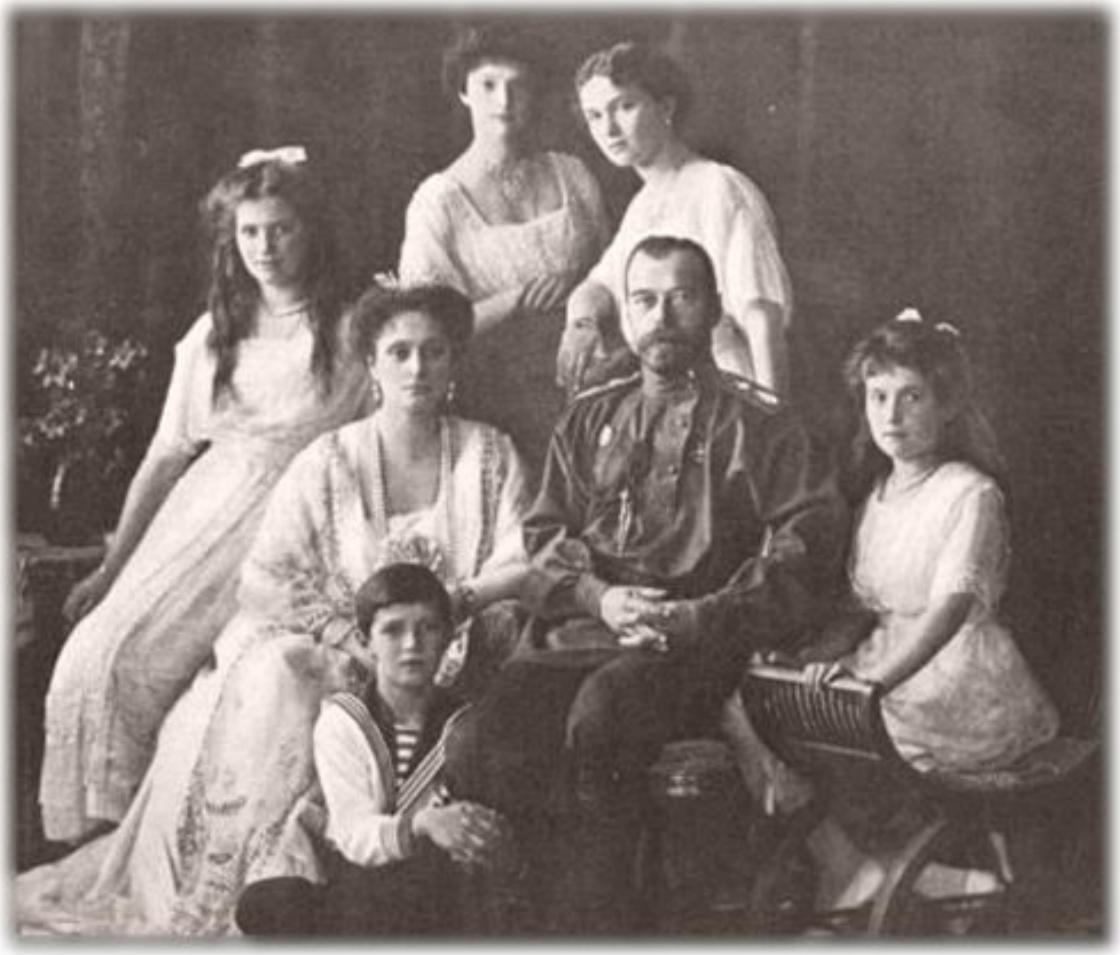

Цесаревич Алексей и царица Александра Фёдоровна

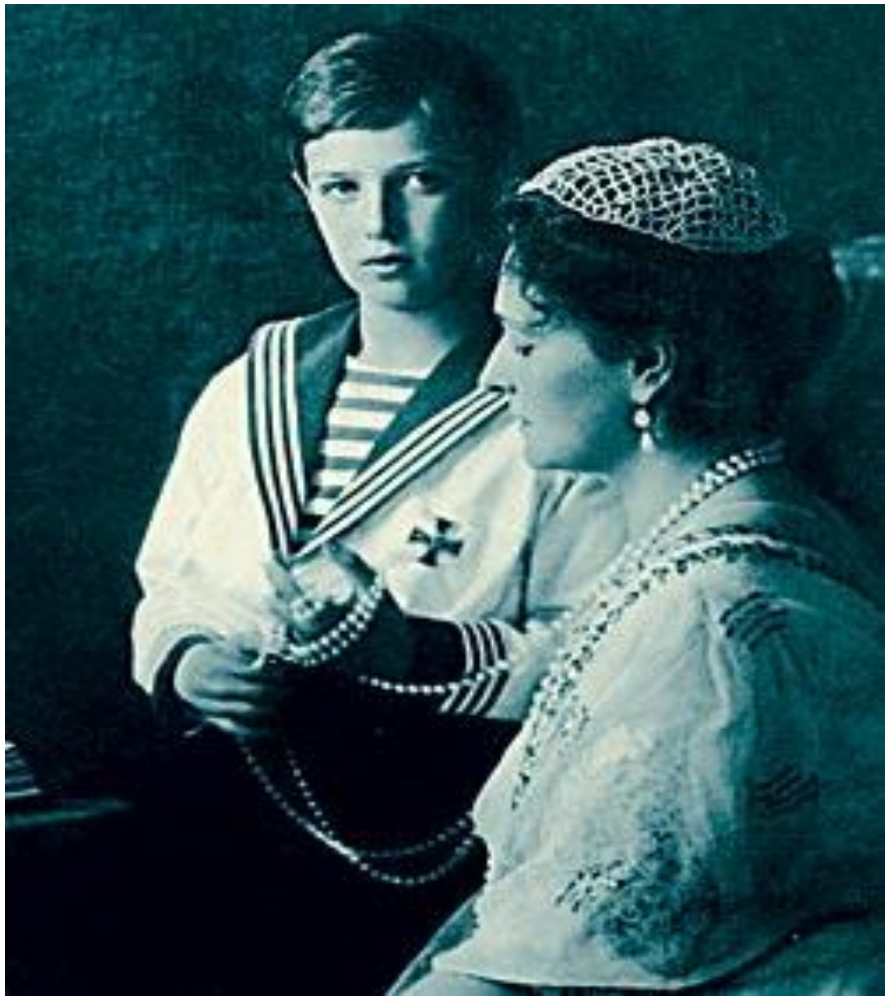

Варианты наследования гена гемофилии

Генотип	*Фенотип*
X^HX^H	Здоровая женщина
X^HX^h	Здоровая женщина (носитель)
X^HY	Здоровый мужчина
X^hY	Мужчина – гемофилик
X^hX^h	Ген гемофилии в гомозиготном состоянии-летален.

Гемофилия

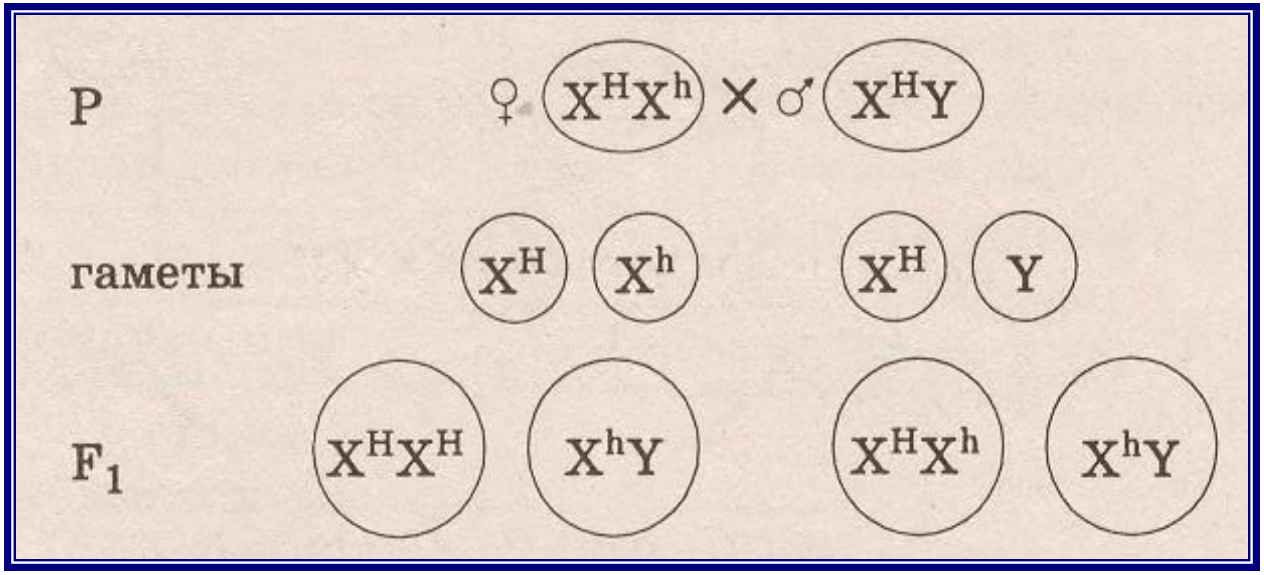

Обозначения:

X^H – нормальная свёртываемость крови

X^h – несвертываемость, гемофилия

Дальтонизм

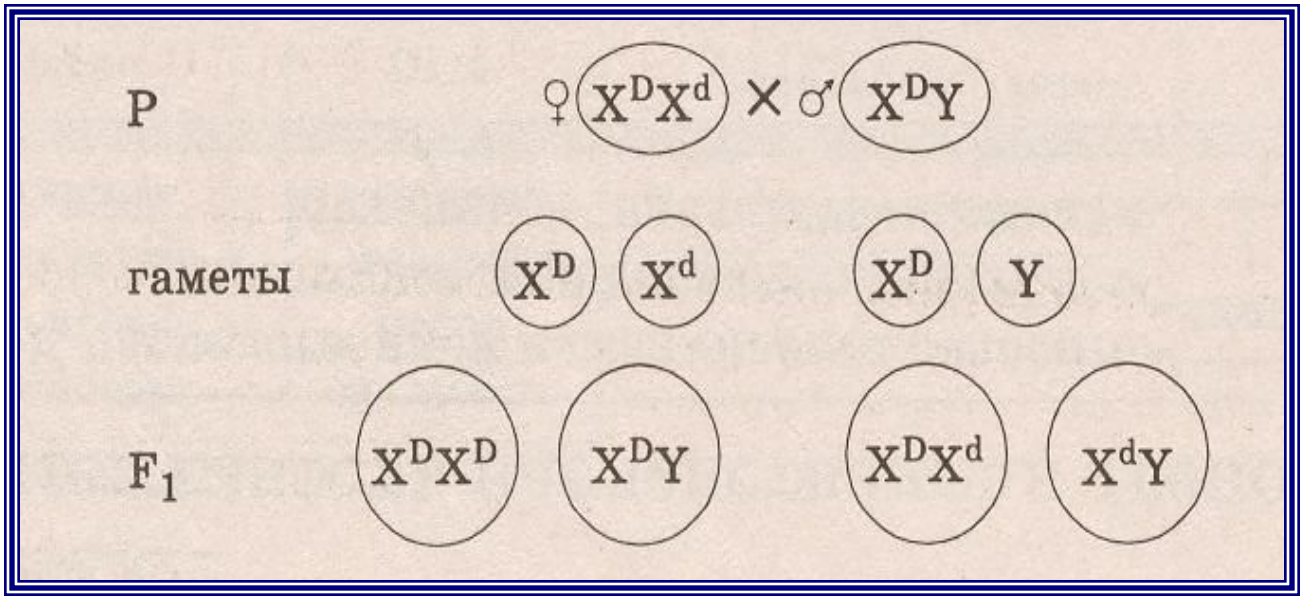

Обозначения:

X^D– нормальное зрение

X^d – дальтонизм

Решим задачу.

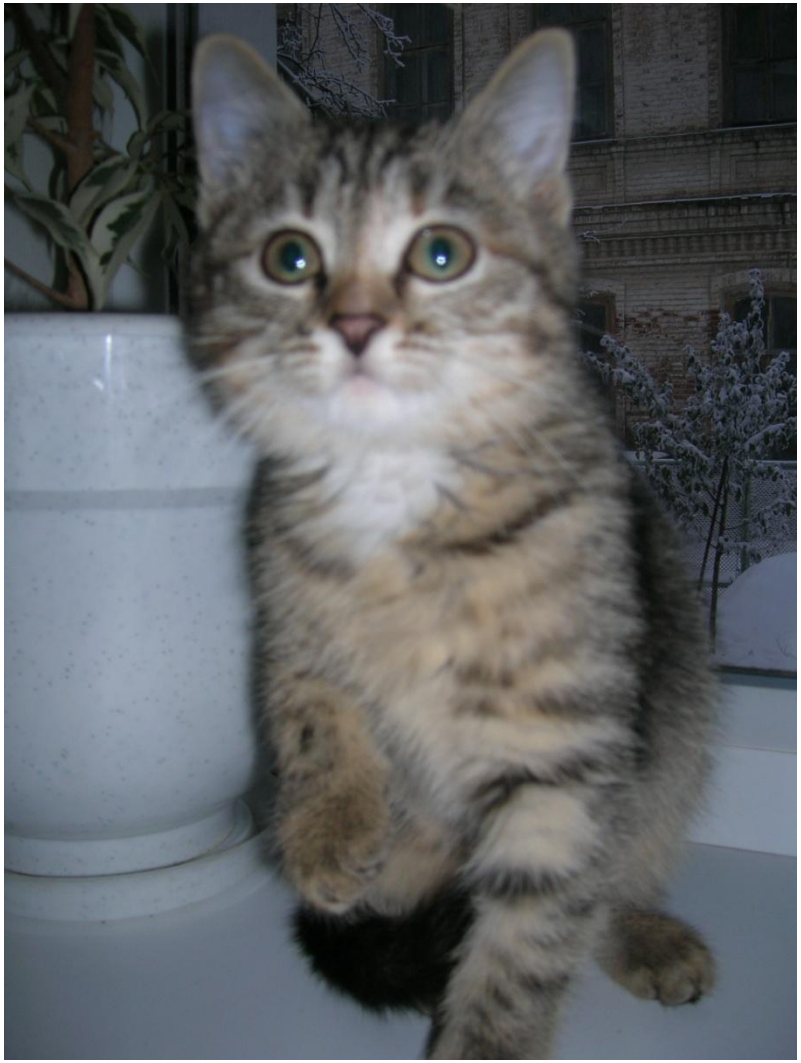

Вы подумайте немножко
Кто я -
Кот?!
А может кошка?

$X^{B}X^{B}$- черная кошка

$X^{в}X^{в}$ – рыжая кошка

$X^{B}У$- черный кот

$X^{в}У$- рыжий кот

? X X – черепаховая кошка ?

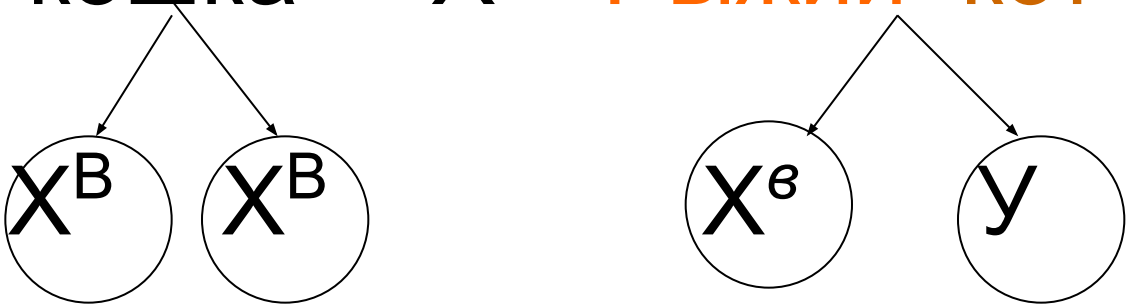

Черная кошка X Рыжий кот

$X^BX^в$ $X^BУ$

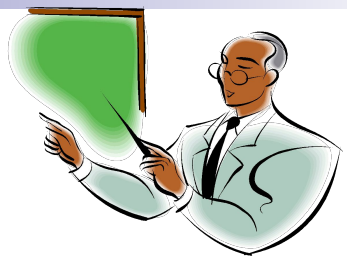

Черепахова я кошка **Черны й Кот**

Итоги урока:

1. Хромосомы у организмов делятся на аутосомы и половые хромосомы.
2. Наследование признаков организма, а также некоторых заболеваний у человека, происходит через половые хромосомы, т. е. сцепленно.
3. У многих видов расщепление по признаку пола происходит в соотношении 1:1
4. Хромосомная теория наследственности Т. Моргана дала точное и единое объяснение всех явлений наследственности при половом размножении.

Домашнее задание:

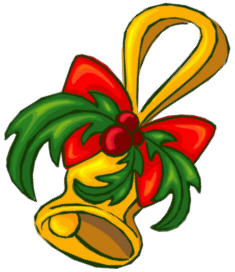

- Выучить §39, уметь отвечать на вопросы после параграфов.
  - Заполнить опорный конспект.

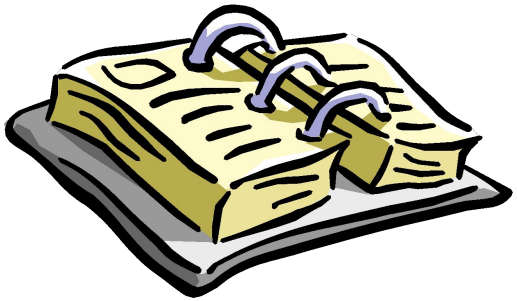