Тема урока:
« Человек и вода»

Автор
учитель МОУ гимназии №1 г. Липецка
Кочетова Елена Александровна

Географический диктант

- Задание 1:

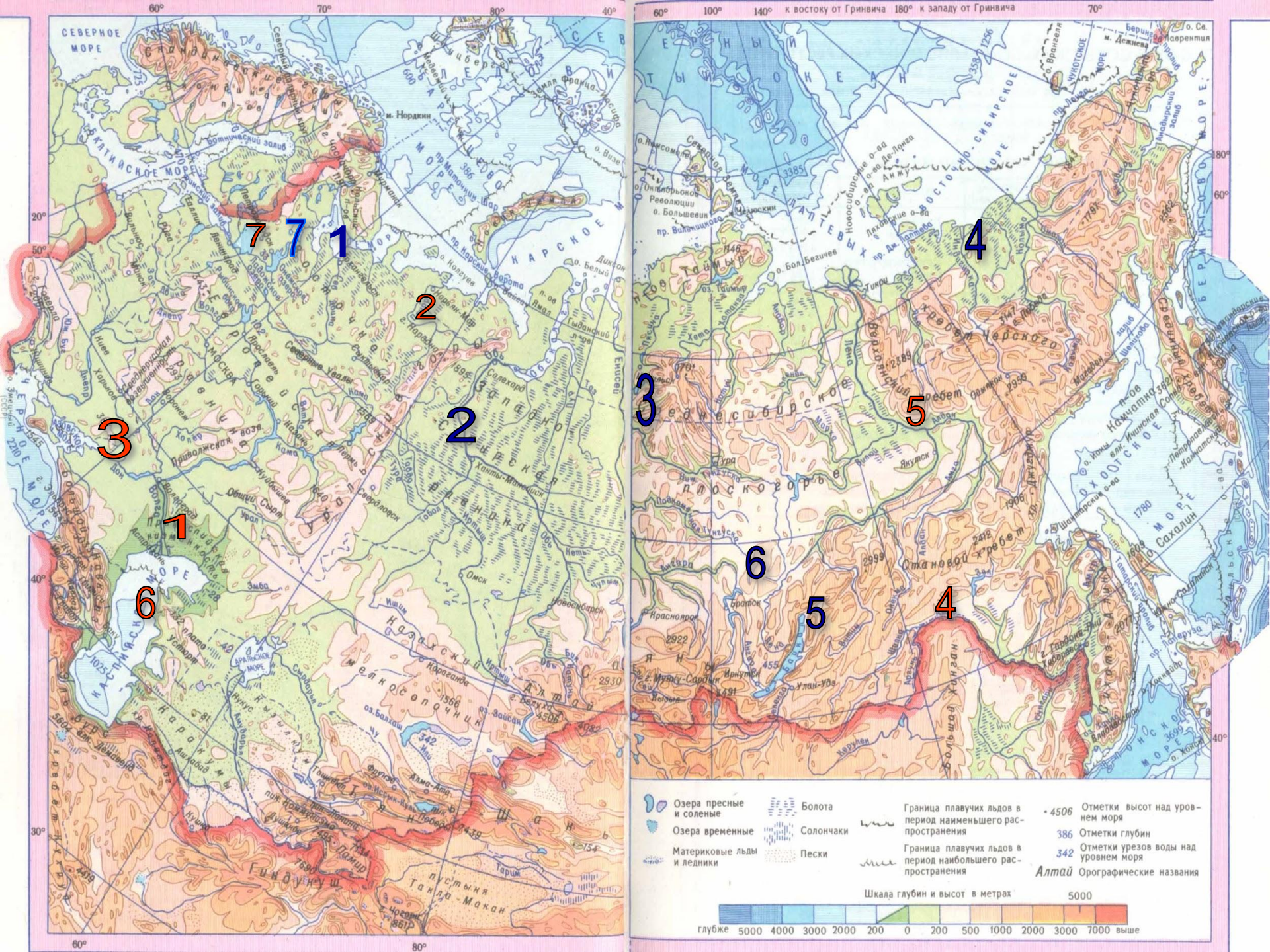

Выпишите в тетрадь название географического объекта, показанного на карте цифрами (I вариант – красным цветом, II вариант – синим цветом)

СЕВЕРНОЕ МОРЕ
БАЛТИЙСКОЕ МОРЕ
Ботнический залив
Финский залив
Рижский залив
КАСПИЙСКОЕ МОРЕ
АРАЛЬСКОЕ МОРЕ
БЕЛОЕ МОРЕ
КАРСКОЕ МОРЕ
ЛАПТЕВЫХ МОРЕ
ВОСТОЧНО-СИБИРСКОЕ МОРЕ
ЧУКОТСКОЕ МОРЕ
БЕРИНГОВО МОРЕ
ОХОТСКОЕ МОРЕ
ЯПОНСКОЕ МОРЕ
ЖЕЛТОЕ МОРЕ
ЧЕРНОЕ МОРЕ
Восточно-Европейская равнина
Западно-Сибирская равнина
Среднерусская возв.
Приволжская возв.
Общий Сырт
Урал
Мугоджары
Мелкосопочник
Казахский
Алтай
Тянь-Шань
Гиндукуш
Памир
Таклимакан
пустыня
Каракумы
Кызылкум
Кара-Кум
Тимыр
Плоскогорье
Средне-Сибирское
Хребет Черского
Верхоянский хребет
Становой хребет
Камчатка
Сахалин
Новосибирские о-ва
Новосибирские о-ва
Ледовитый океан
Тихий океан
Берингов пролив
Чукотское
Анадырский залив
Шелихова залив
Тугурский залив
Амурский залив
Ямал
Гыданский п-ов
Таймыр
Чукотский п-ов
Камчатка
Сахалин
Москва
Санкт-Петербург
Минск
Киев
Одесса
Ростов
Волгоград
Саратов
Казань
Пермь
Екатеринбург
Челябинск
Тобольск
Ханты-Мансийск
Салехард
Норильск
Дудинка
Якутск
Иркутск
Красноярск
Братск
Омск
Новосибирск
Барнаул
Кемерово
Караганда
Алма-Ата
Ташкент
Бишкек
Душанбе
Ашхабад
Тарим
Ереван
Тбилиси
Баку
Ереван

Задание 2:Дайте определение

I вариант

- Озеро
- Многолетняя мерзлота
- ледник

II вариант

- Болото
- Снеговая линия
- Подземные воды

Значение воды

1. Пресная вода, для питья
2. Транспортные пути
3. Источник электроэнергии
4. Рыболовство
5. Источник кислорода
6. Минеральные воды
7. Отопление геотермальными водами

Потребление воды

- Один человек (за сутки) — 300-400 литров
  110-150 м³ в год
- Производство 1 т. сахара — 100 м³
- Производство 1 т. бумаги — 900 м³
- Производство 1 т. резины — 1500 м³
- НЛМК(за сутки) — 1500 м³

Состав гидросферы

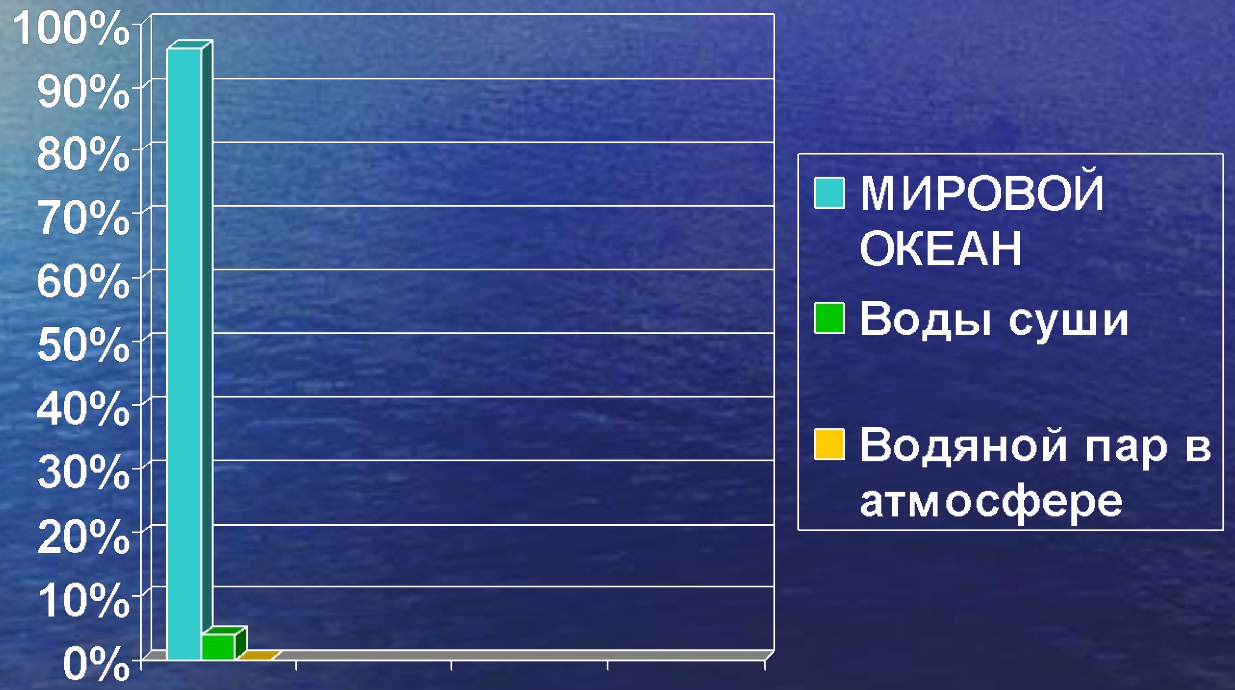

Воды суши

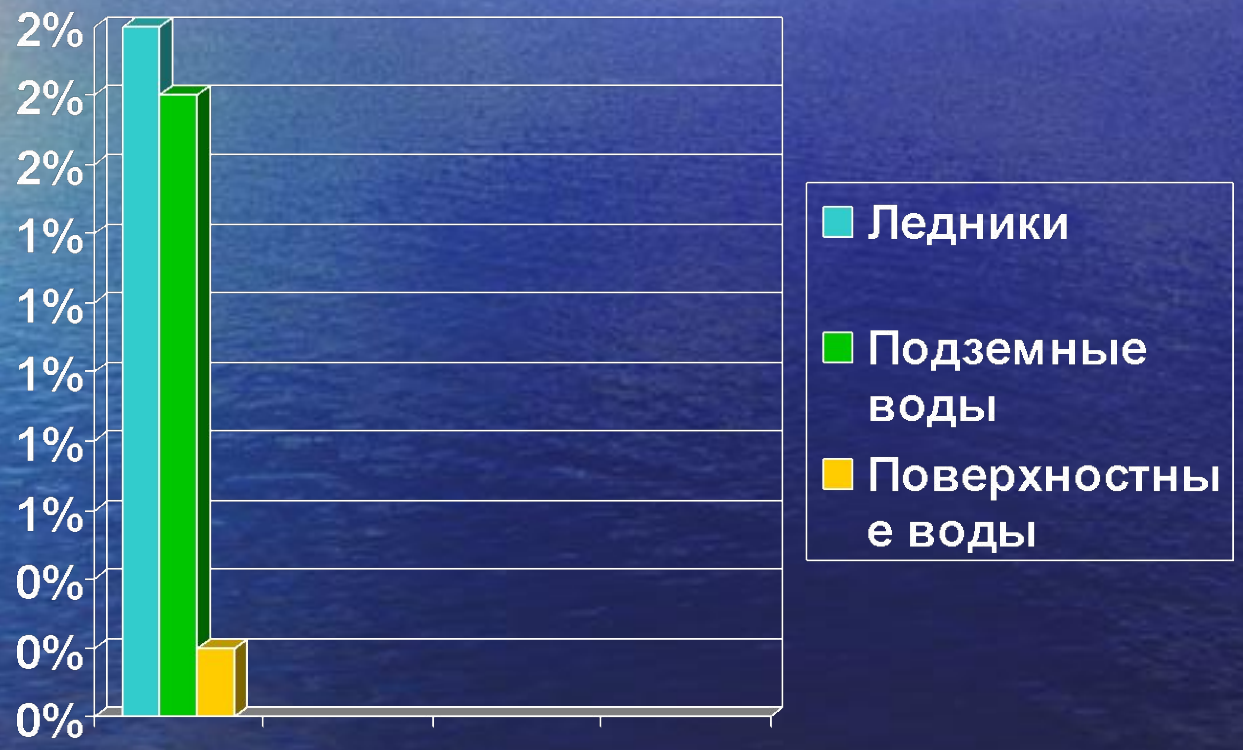

Водные ресурсы -

это поверхностные и подземные воды, которые человек использует в быту, промышленности и сельском хозяйстве

Водный кадастр -

государственный документ, содержащий сведения о водных ресурсах России

Задание: По учебнику стр.110-111 выпишите в тетрадь положительные и отрицательные стороны строительства гидротехнических сооружений. Результаты оформите в виде таблицы.

Положительное влияние	Отрицательное влияние
1. 2. 3.	1. 2. 3.

Единая глубоководная система

- Беломоро-Балтийский канал
- Волго-Балтийский канал
- Канал имени Москвы
- Волго-Донской канал

Липецкие минеральные воды

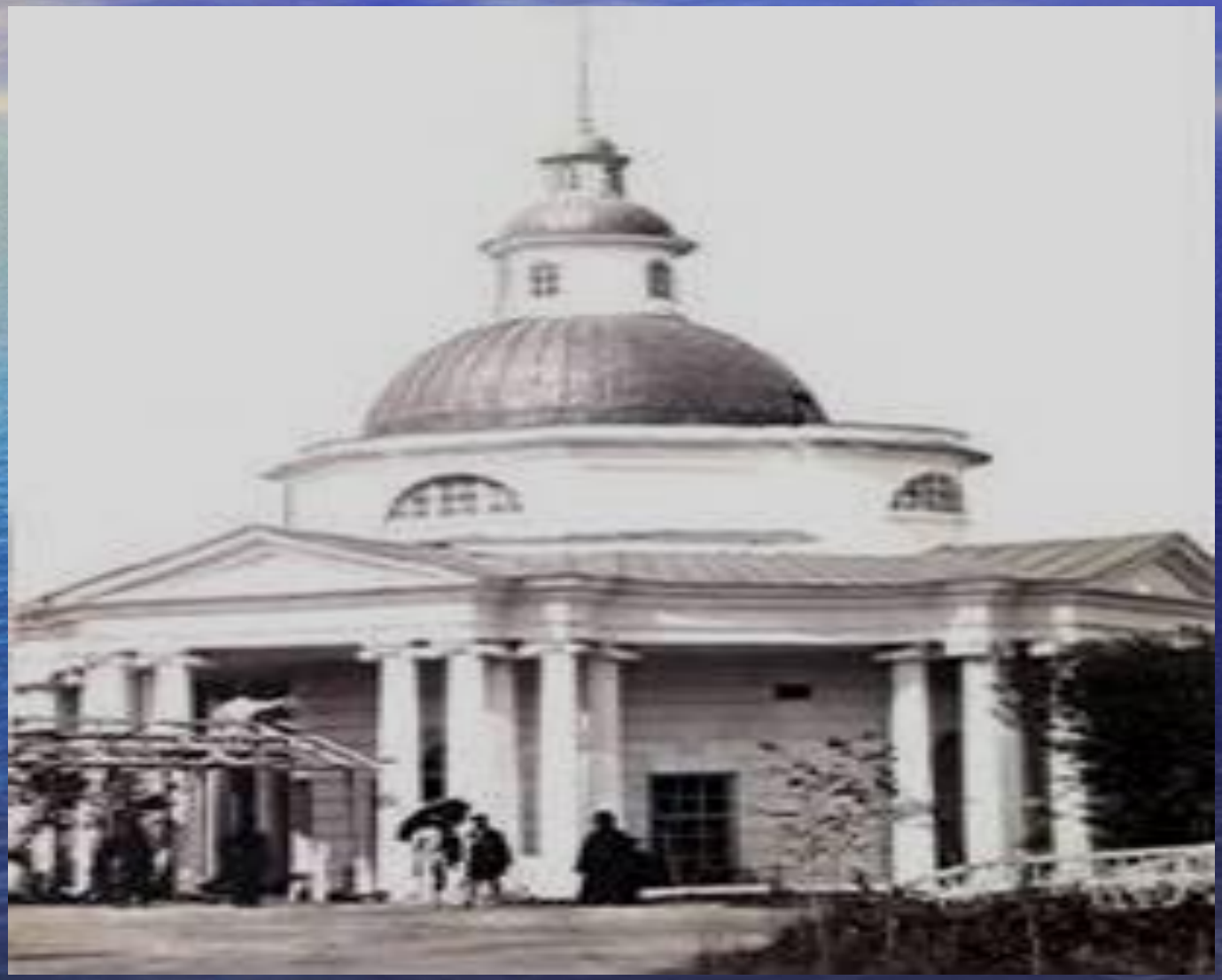

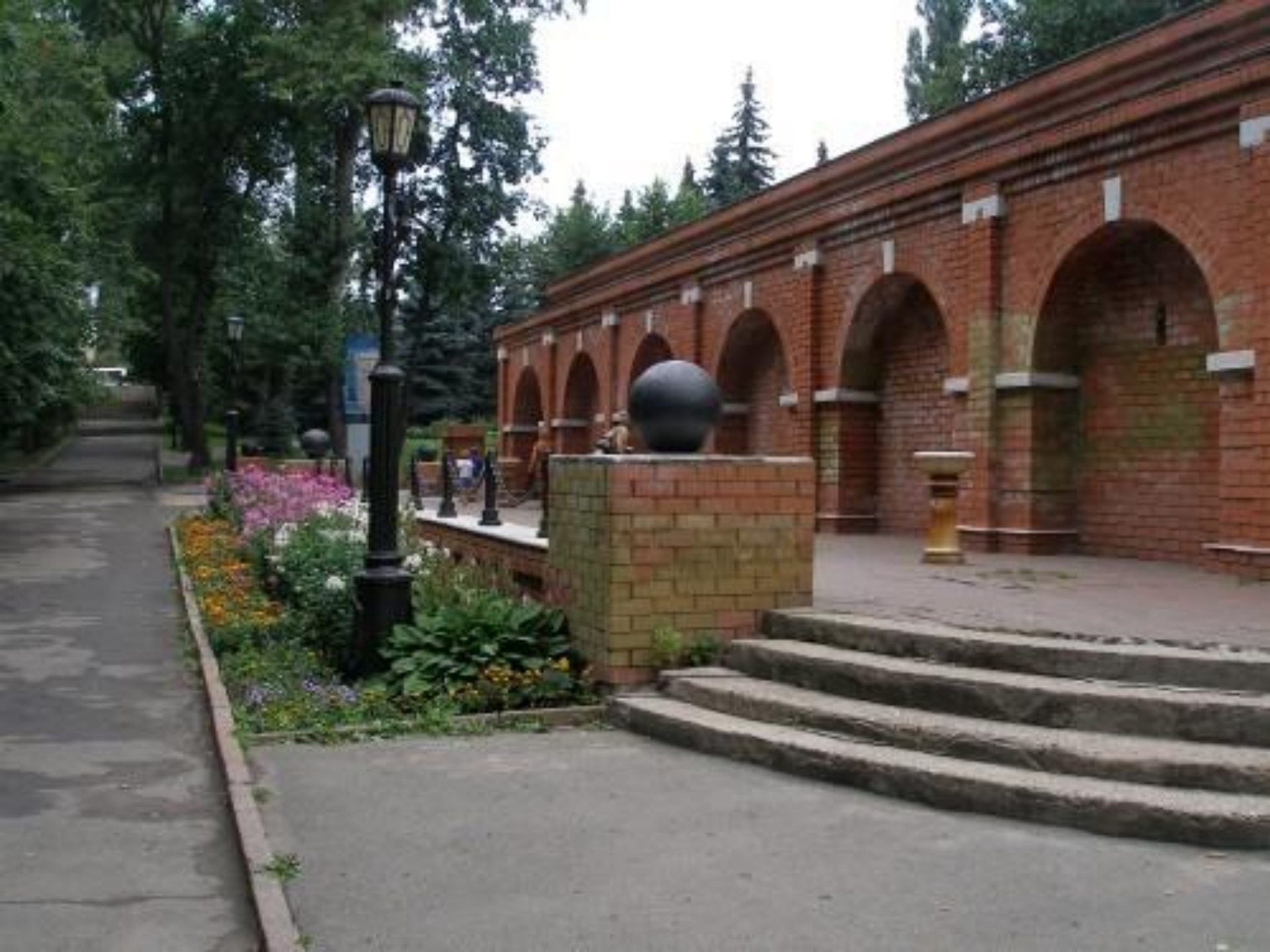

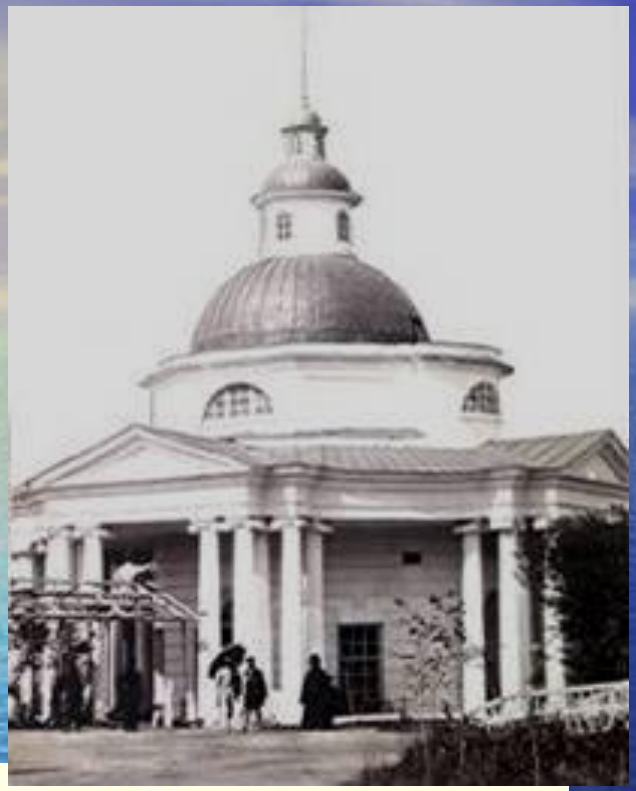

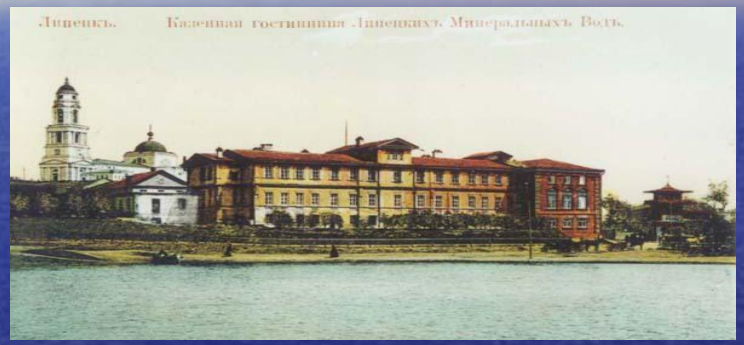
Липецкъ. Казенная гостинница Липецкихъ Минеральныхъ Водъ.

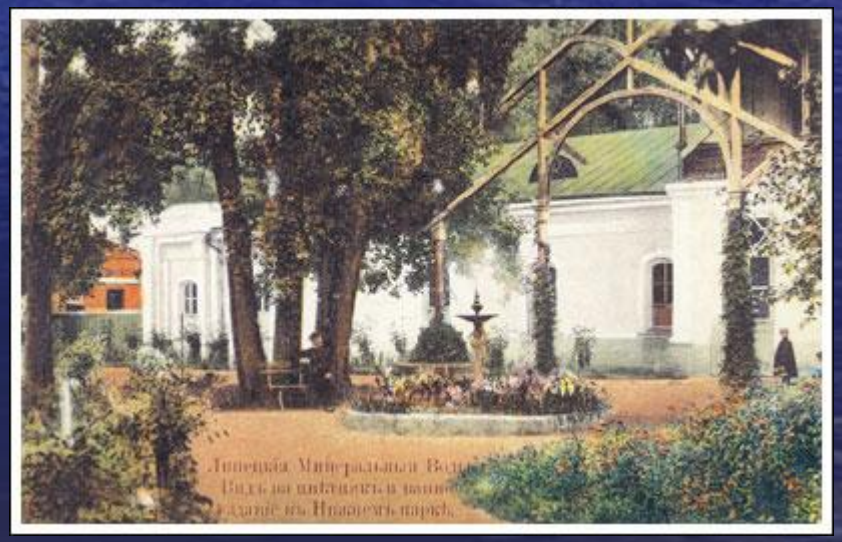

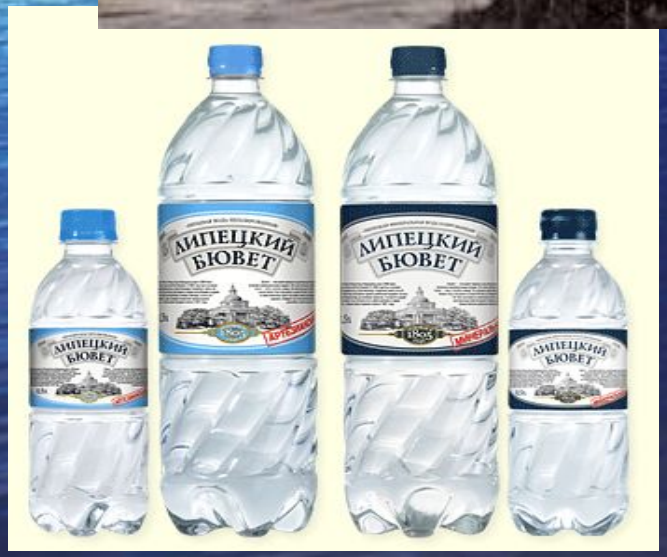
ЛИПЕЦКИЙ БЮВЕТ
ЛИПЕЦКИЙ БЮВЕТ
ЛИПЕЦКИЙ БЮВЕТ
ЛИПЕЦКИЙ БЮВЕТ

Паужетская ГеоТЭС

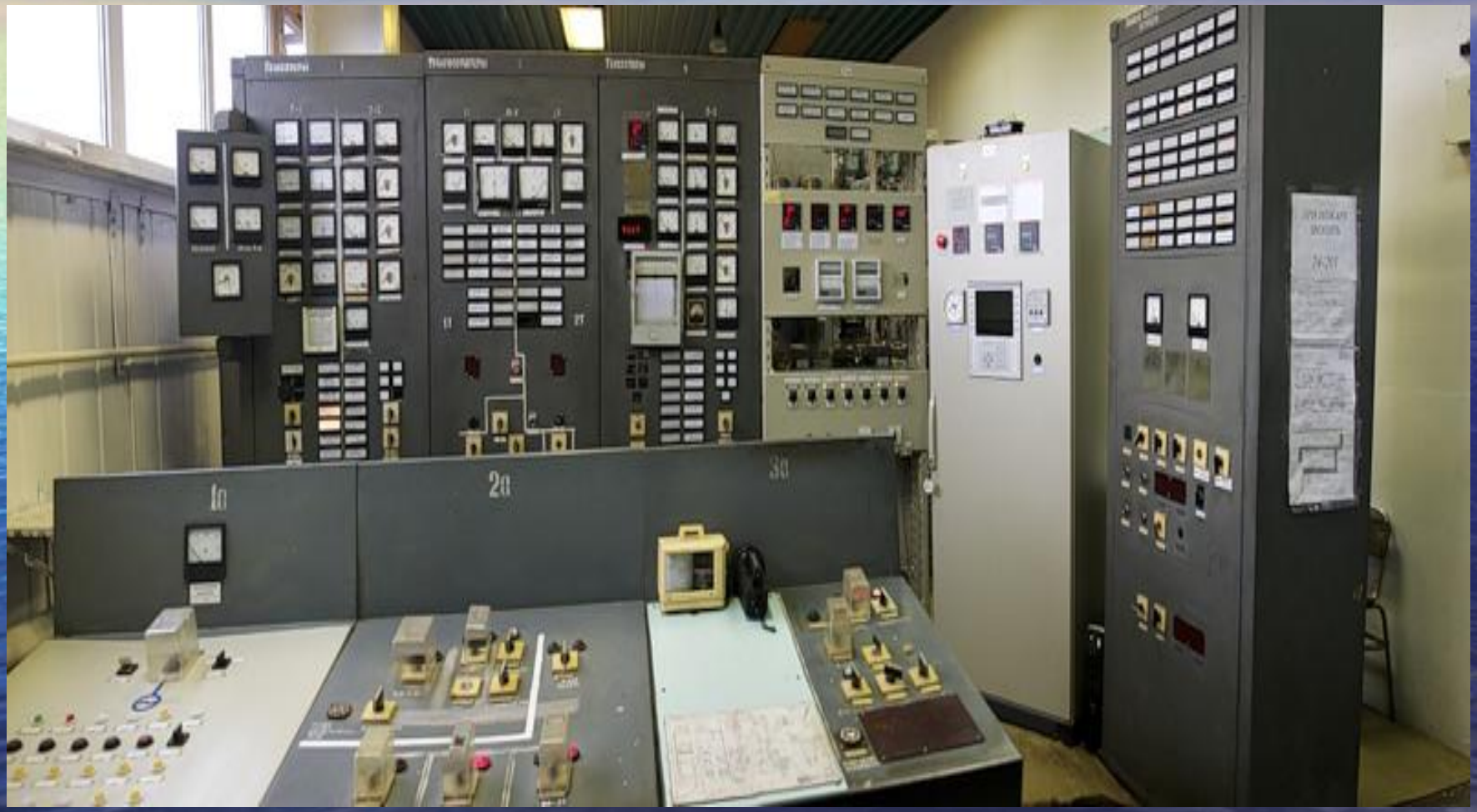

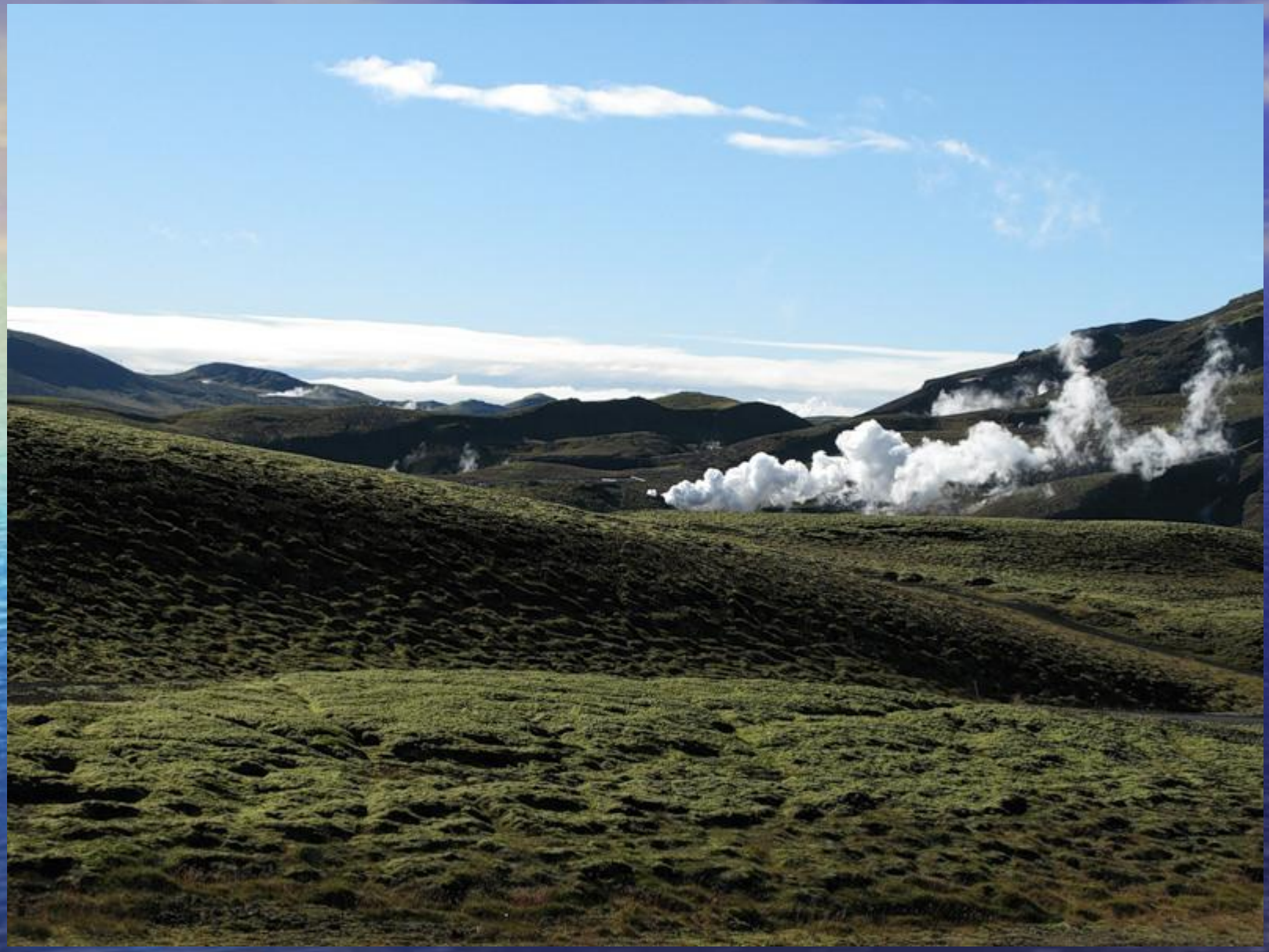

Паужетская ГеоТЭС

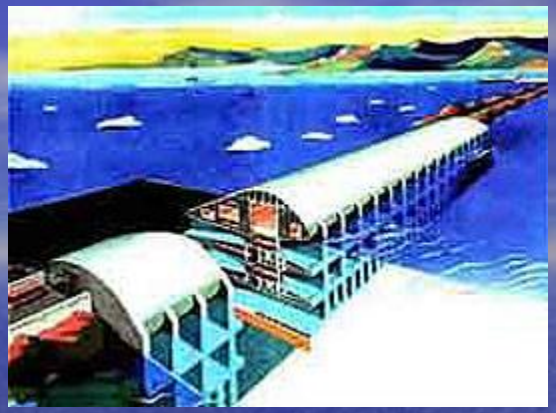

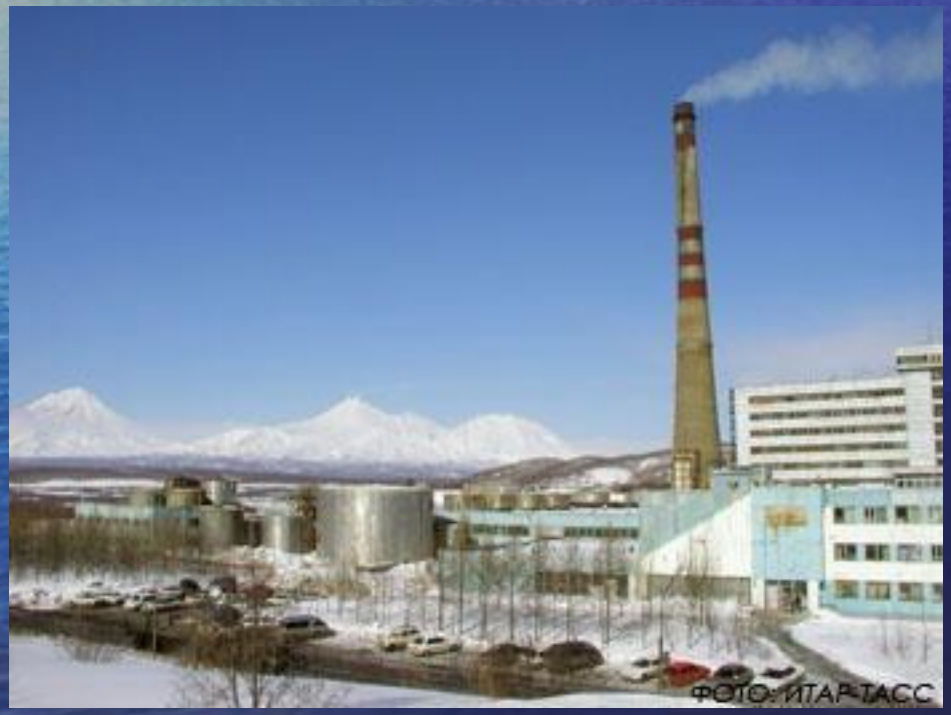

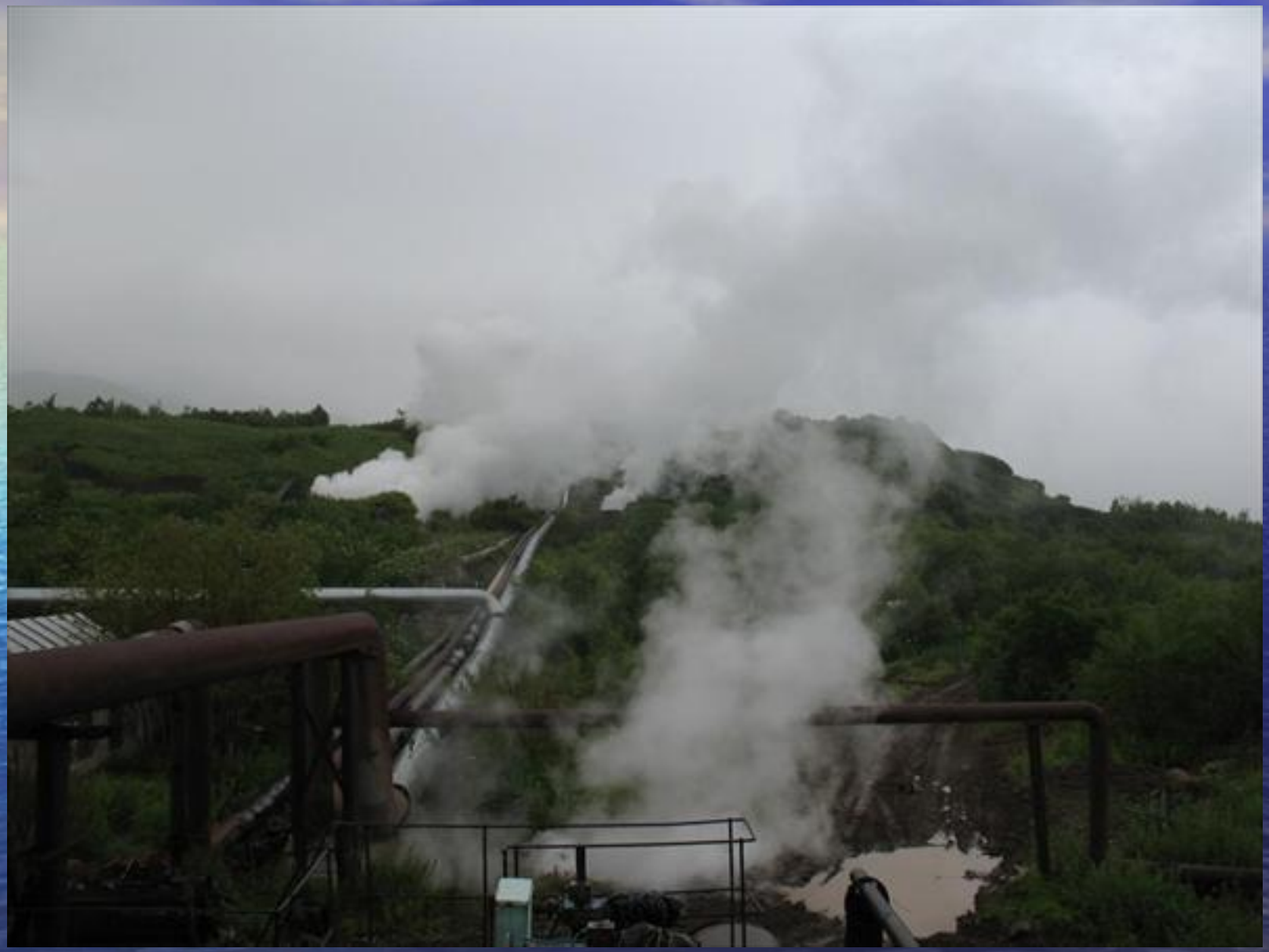

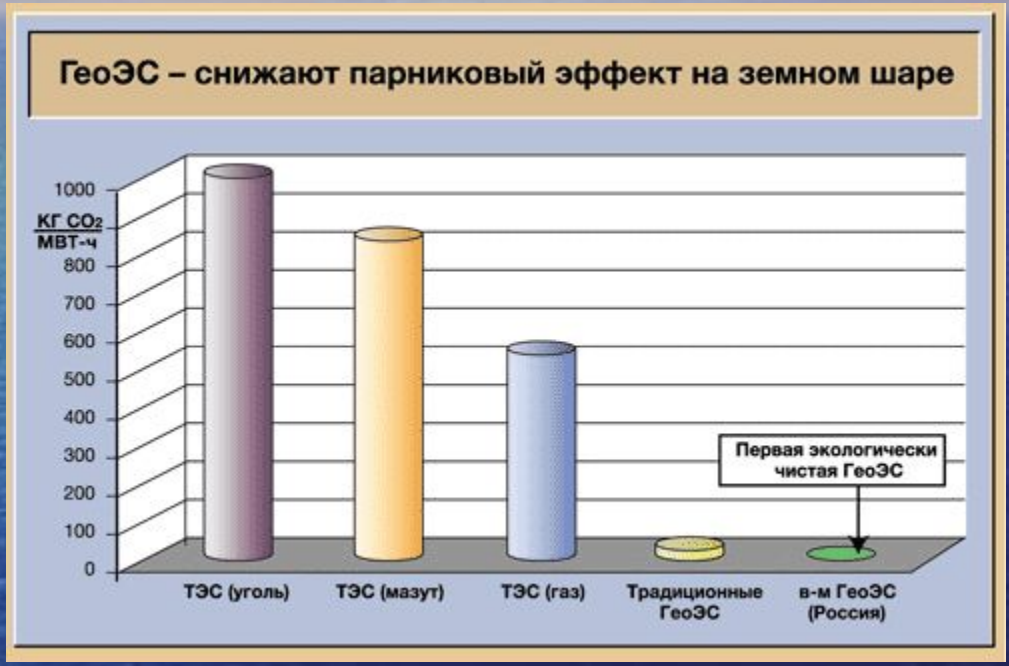
ГеоЭС – снижают парниковый эффект на земном шаре
1000
КГ CO2 / МВТ-ч
800
700
600
500
400
300
200
100
0
Первая экологически чистая ГеоЭС
ТЭС (уголь)
ТЭС (мазут)
ТЭС (газ)
Традиционные ГеоЭС
в-м ГеоЭС (Россия)

Задание: отметить на контурной карте

1. Каналы Единой глубоководной системы
2. Район Кавказских минеральных вод
3. Паужетскую ГеоТЭС

Домашнее задание:

- П. 17
- Подготовить сообщения о стихийных явлениях, связанных с водой