Обобщение по теме:

Океаны

Морской бой

	А	Б	В	Г
1	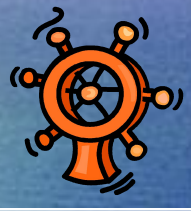	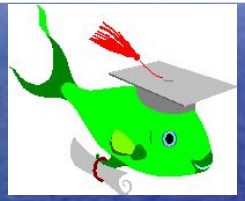	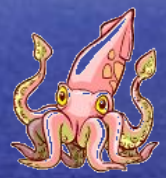	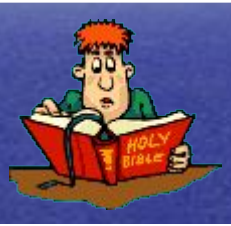
2	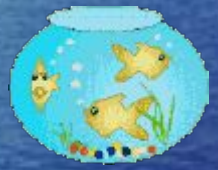	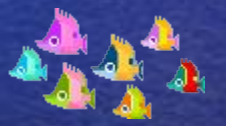	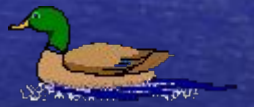	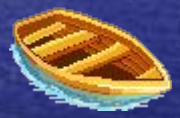
3	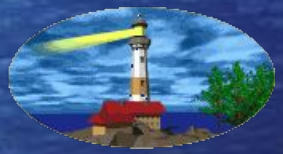	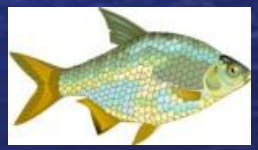	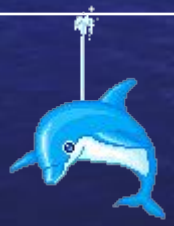	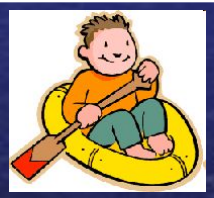
4	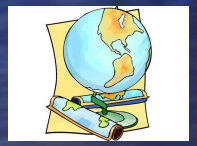	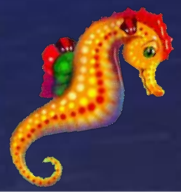	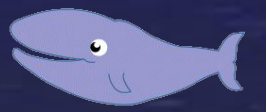	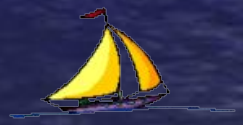

Назовите и покажите все океаны

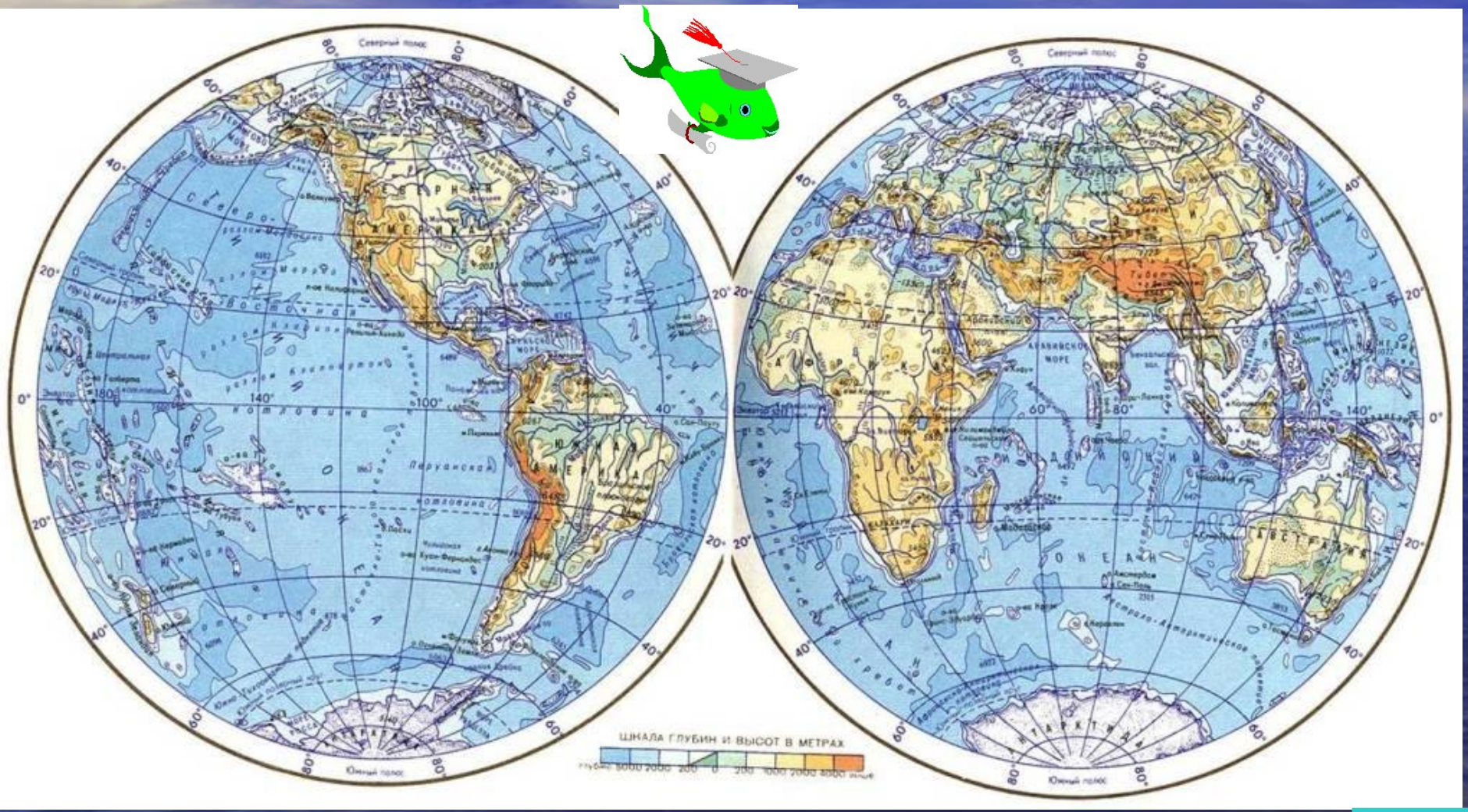

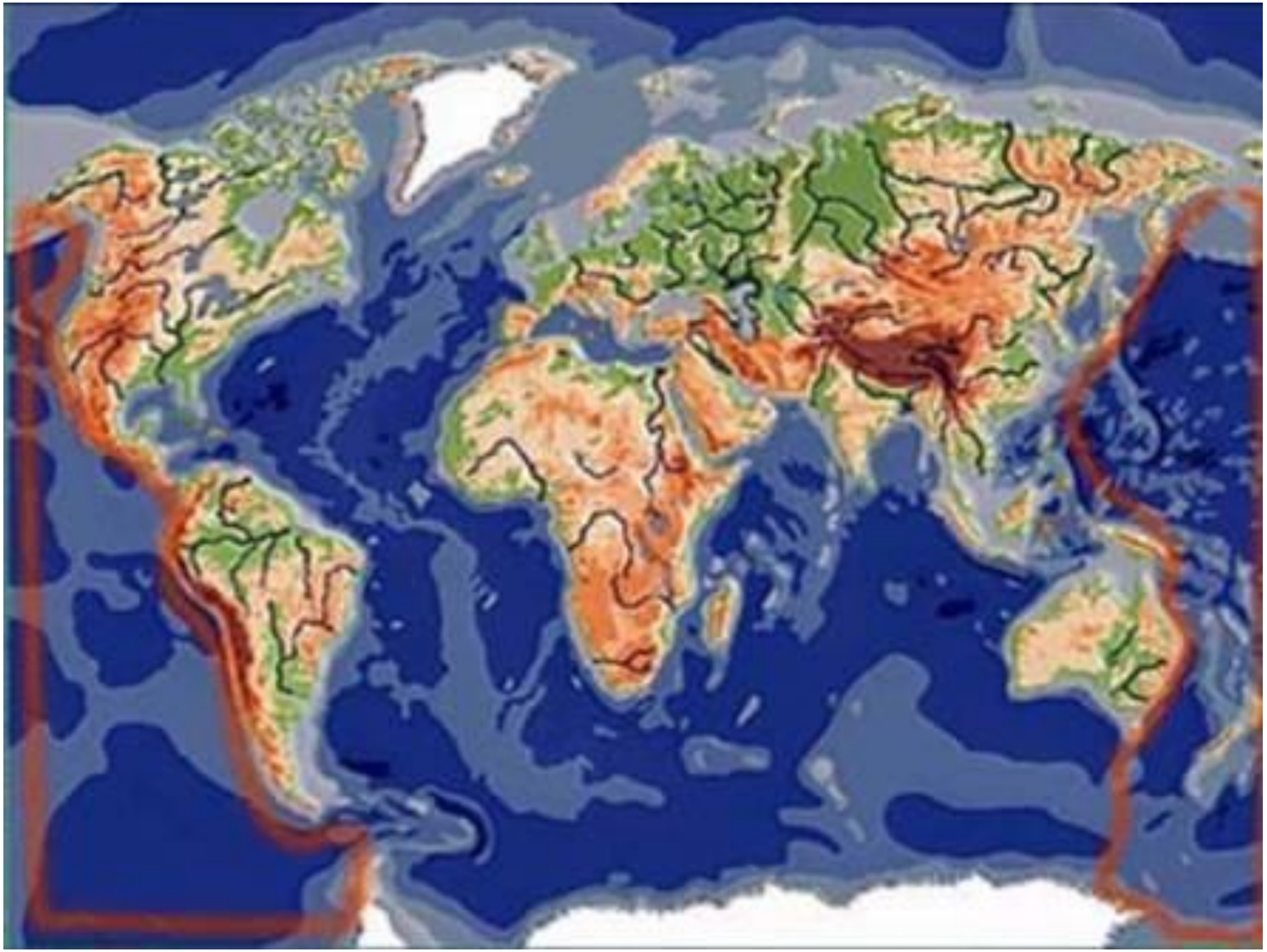

Атлантический океан. Назовите и покажите материки, омываемые океаном

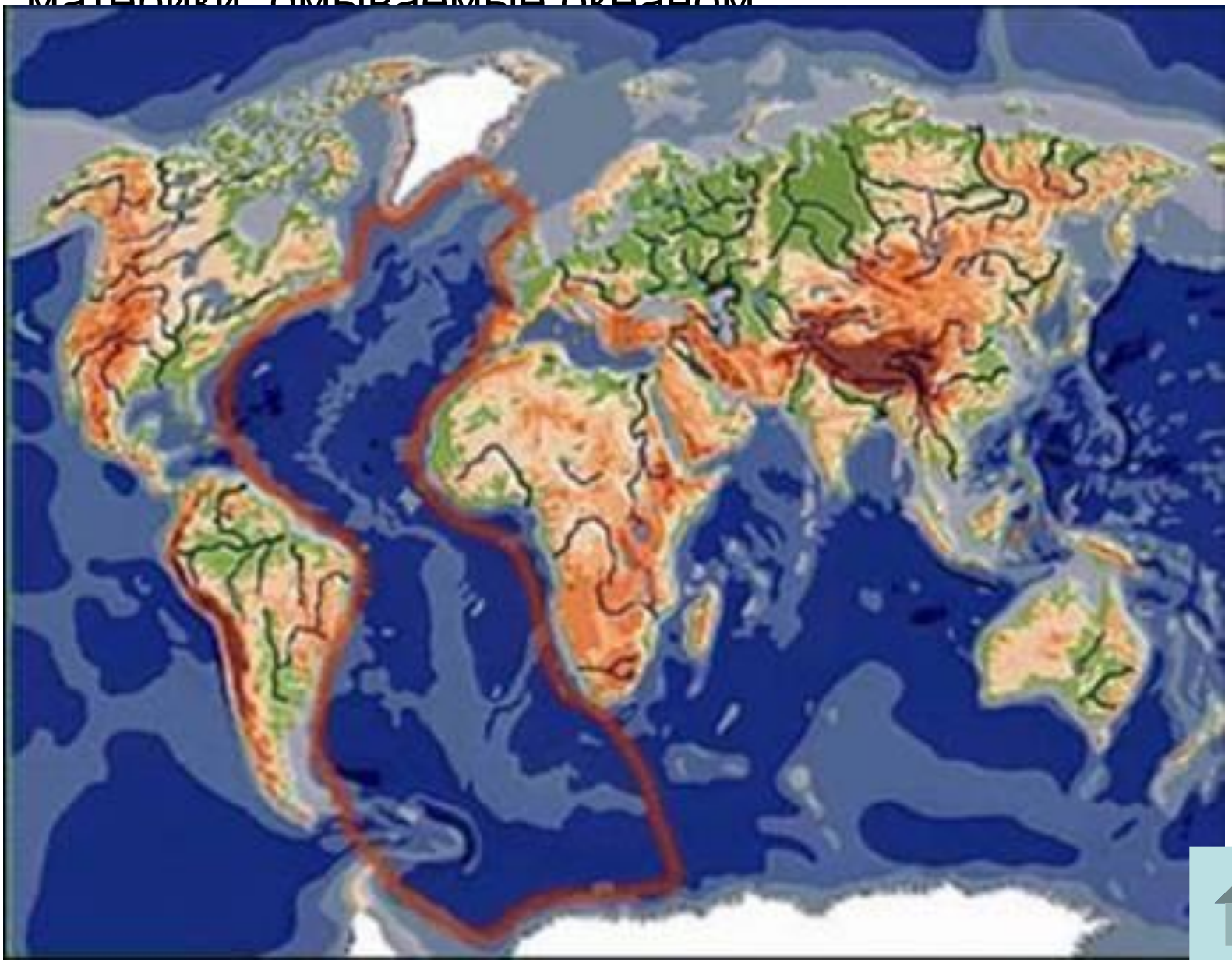

Индийский океан. Назовите и покажите материки, омываемые океаном.

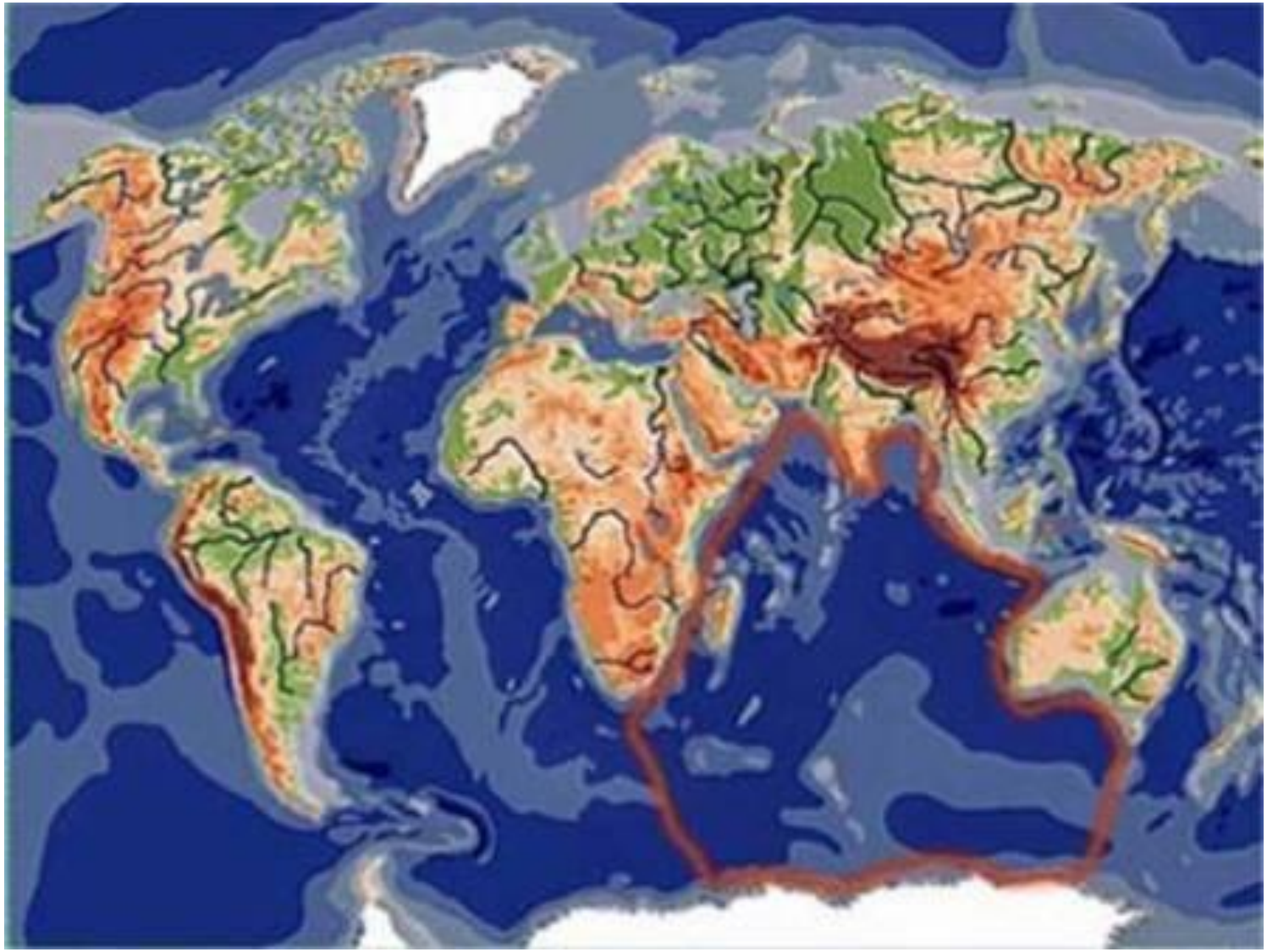

Северный Ледовитый океан. Назовите и покажите материки, омываемые океаном

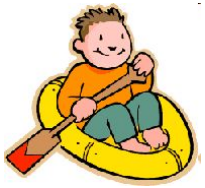

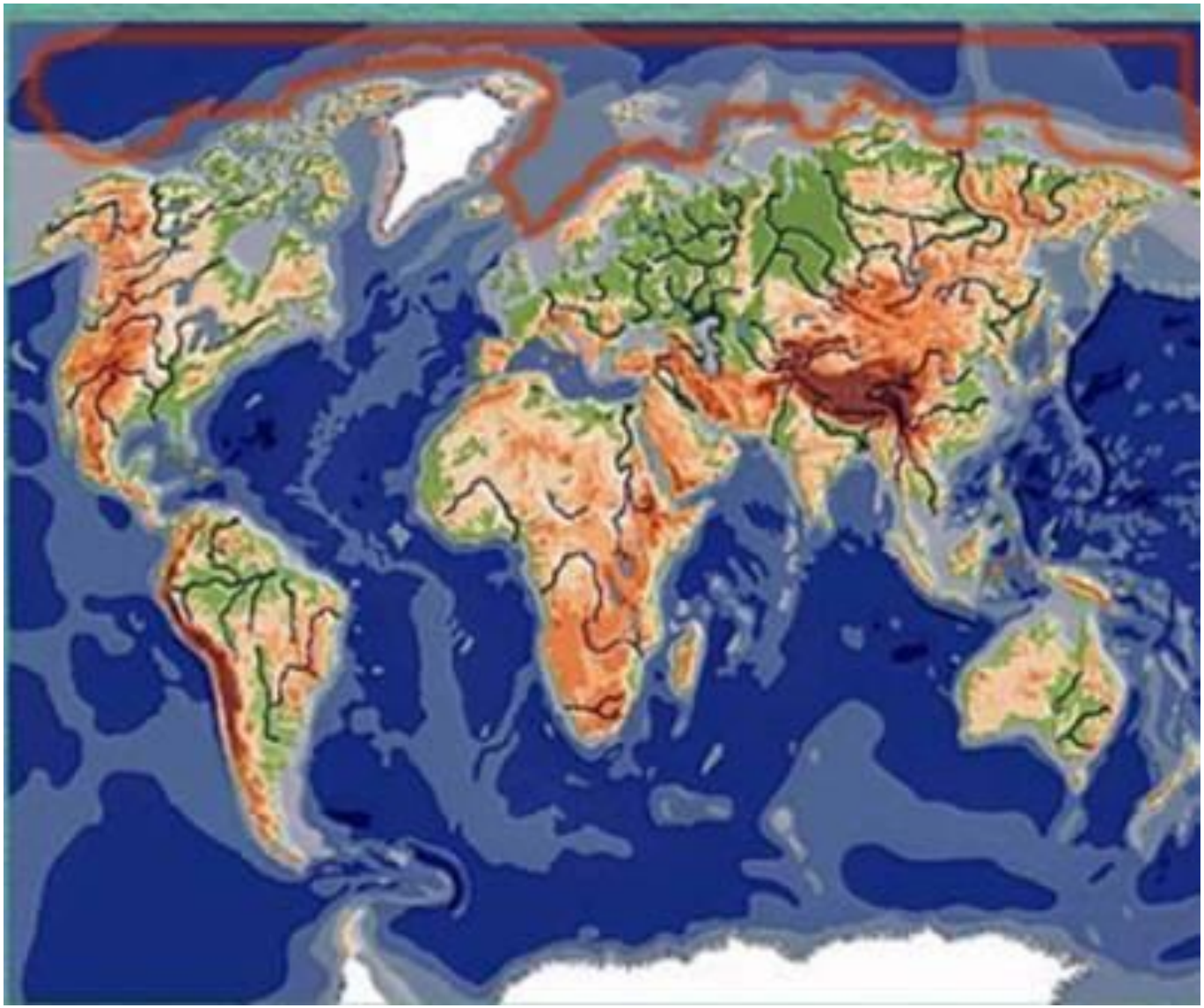

Рельеф

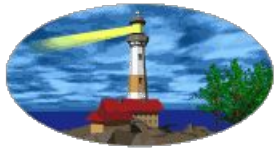

В акватории Тихого океана обнаружено большое количество желобов. Как вы можете объяснить этот факт?

В нем расположена знаменитая Марианская впадина.

Изучение океана затруднено суровыми климатическими условиями.

Плывучий осколок льда в океане.

Одно из течений в Атлантическом океане.

Используя иллюстрации, расскажите о роли океанов в жизни людей

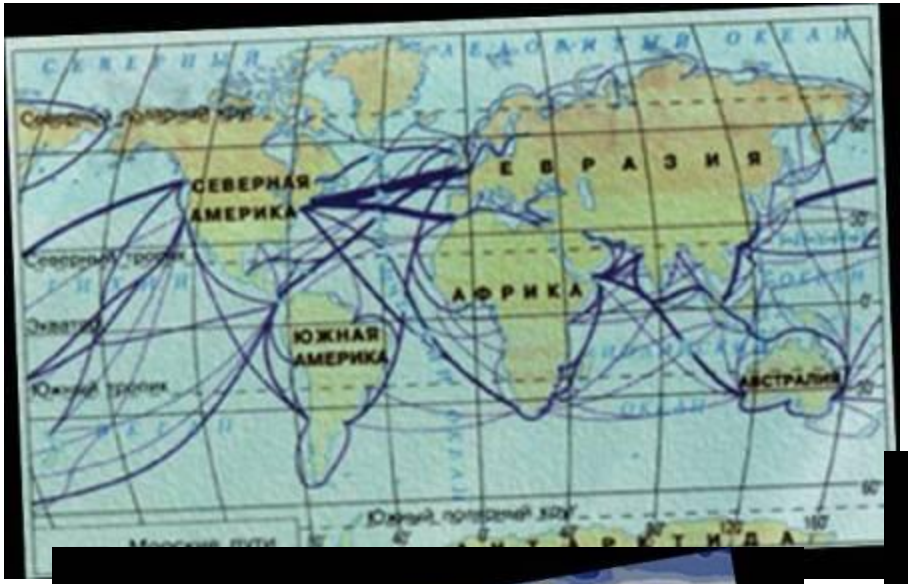

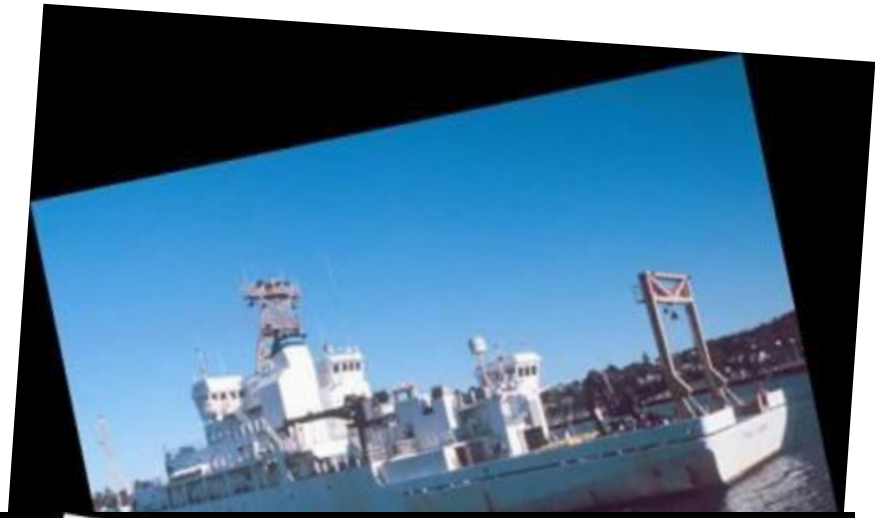

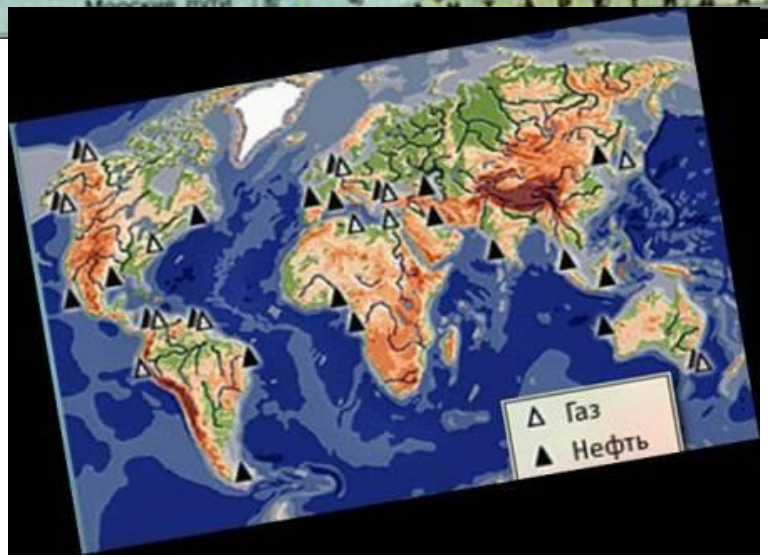

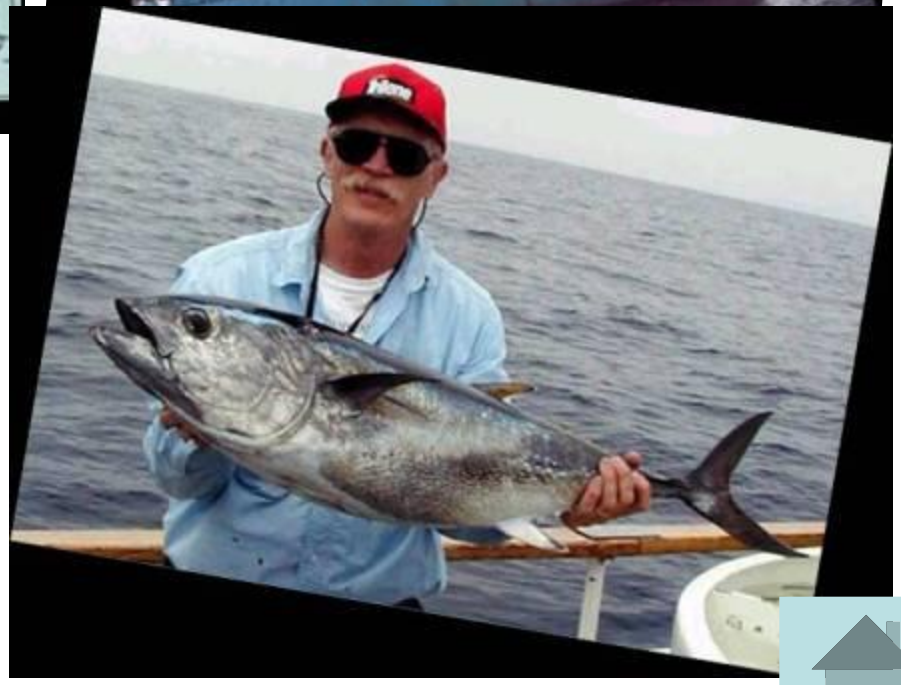

Что бы это значило?

11022

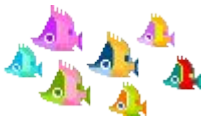

Чудеса из чудес

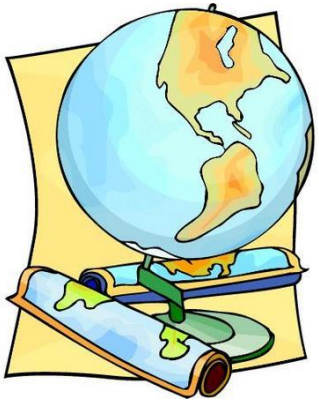

1. Красное море
2. Пролив Дрейка
3. Бенгальский залив
4. Срединно-Атлантический хребет
5. Течение Западных ветров
6. Саргассово море
7. Огненное кольцо
8. Остров Гренландия

“Найди меня”.

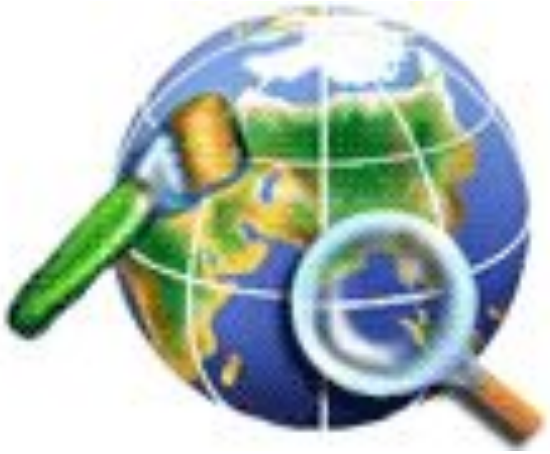

- 15°с.ш. и 65°в.д.
- 2°с.ш и 2°в.д.
- 51° ю.ш. и 75°з.д.
- 75°с.ш. и 30°в.д.

Найди ошибки ЮНГИ

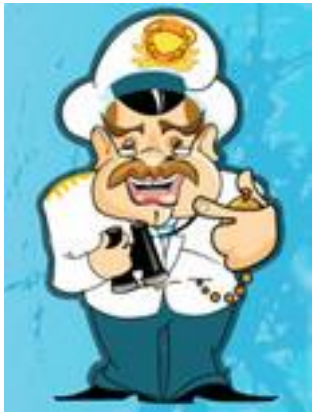

ТЕСТ

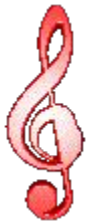