МОУ «СРЕДНЯЯ ОБЩЕОБРАЗОВАТЕЛЬНАЯ ШКОЛА №59»

«ЕГЭ ПО ГЕОГРАФИИ 2010 год: спецификация, проблемы, пути их решения».

ПОДГОТОВИЛА:
УЧИТЕЛЬ ГЕОГРАФИИ
КАПЫРИНА АНТОНИНА ВАСИЛЬЕВНА

КУРСК – 2010 г.

СПЕЦИФИКАЦИЯ
экзаменационной работы по географии единого государственного экзамена 2010 г.

Изменения в КИМ 2010 г. по сравнению с 2009 г

- Общее число заданий сокращается с 50 до 49.
- При этом количество заданий в Части 1 сокращается до 28, в Части 2 увеличивается до 14. Максимальный первичный балл за выполнение всех заданий работы (61) не изменяется.
- В 2010 году не проверяется умение с помощью топографического плана местности выбирать участок, наиболее подходящий для использования в тех или иных целях. В содержание проверки включены задания, проверяющие знание основных этапов геологической истории Земли и умение находить и анализировать информацию, представленную в форме статистических таблиц.

Темы и вопросы, вызывающие затруднения. Часть А.

А 2. *Географическая номенклатура.*

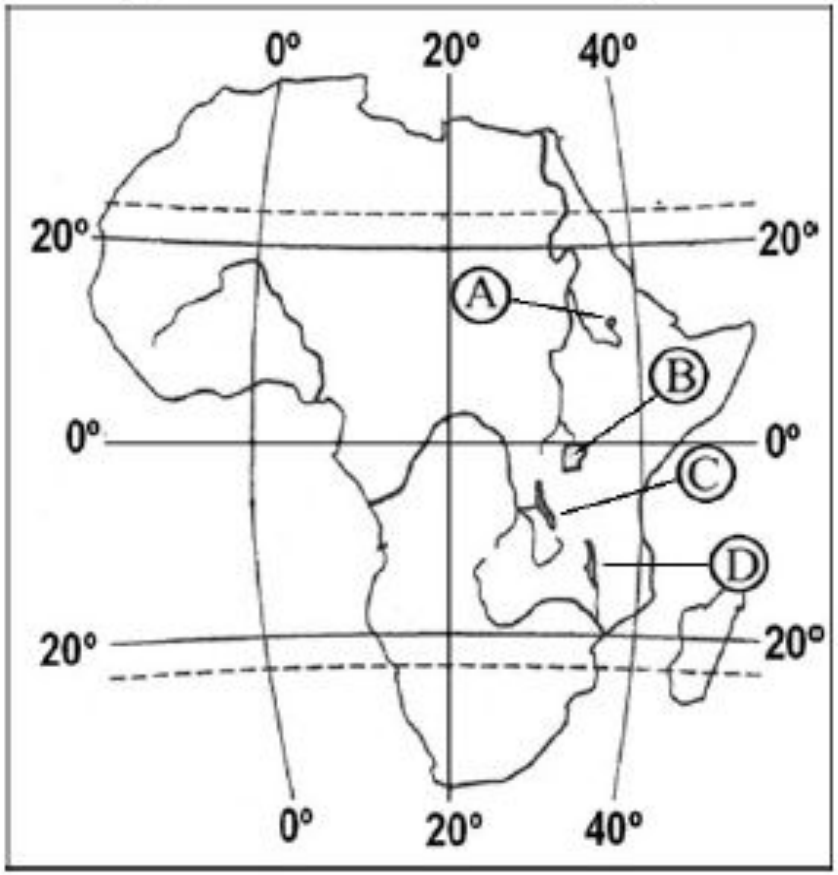

Какой буквой на карте Африки обозначено озеро Виктория?

1) A 2) B 3) C 4) D

- **А 7. Земля как планета Солнечной системы.**
- **А 8-10. Географические особенности полового и возрастного состава населения. География международных миграций.**
- **А 15. География основных отраслей сельского хозяйства и транспорта мира ;**
- **А 16-17. Государственный строй, формы правления стран мира;**
- **А 20. Размещение населения России.**
- **А22-24. Особенности природно-хозяйственного районирования России;**
- **А 28. Выдающиеся географические исследования, открытия и путешествия.**

Темы и вопросы, вызывающие затруднения: Часть В.

деление России и положение на карте субъектов РФ.

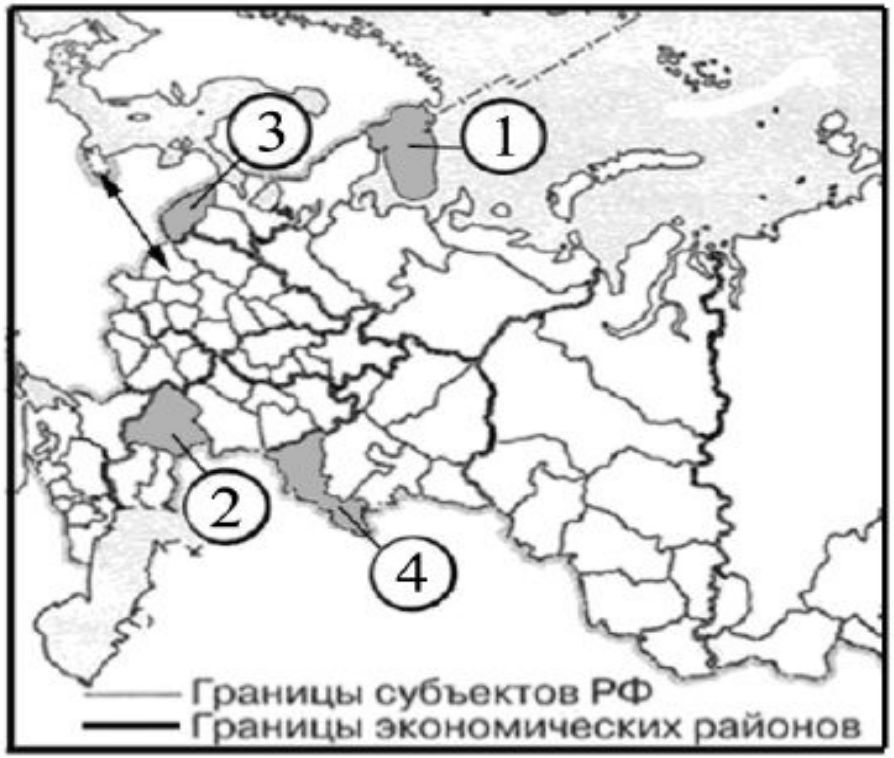

СУБЪЕКТ РФ	РАСПОЛОЖЕНИЕ НА КАРТЕ
А) Псковская область	1) 1
Б) Мурманская область	2) 2
В) Оренбургская область	3) 3
	4) 4

В4: География отраслевой структуры РФ.

Какие три из перечисленных городов являются центрами целлюлозно-бумажной промышленности? Обведите соответствующие цифры и запишите их в таблицу.

1) Кемерово
2) Сыктывкар
3) Невинномысск
4) Архангельск
5) Братск
6) Волгоград

В7: Воспроизводство населения мира.

Расположите страны в порядке возрастания в них естественного прирост
населения (на 1 тыс. жителей).

А) Судан
Б) Россия
В) США
Г) Бразилия

Запишите в таблицу получившуюся последовательность букв.

B9. *Используя данные таблицы, определите показатель естественного прироста населения в ‰ в 2007 г. для Ленинградской области.*

Численность и естественный прирост населения Ленинградской области

	2007 год	2008 год
Среднегодовая числ.	1635543	1632622
Естеств. прирост, значение показателя за год	–16079	Нет данных

- **<u>В10.</u> Расположите перечисленные периоды геологической истории Земли в хронологическом порядке, начиная с самого раннего.**

А) каменноугольный

Б) девонский

В) пермский

Запишите в таблицу получившуюся последовательность букв.

- **<u>В11.</u> Определение страны по краткому описанию.**
- **<u>В12.</u> Определите регион России по его краткому описанию.**
- **<u>Задания В13, В14 и С1</u> выполняются с использованием плана местности.**

В13, 14: Определение расстояния и азимута по карте.

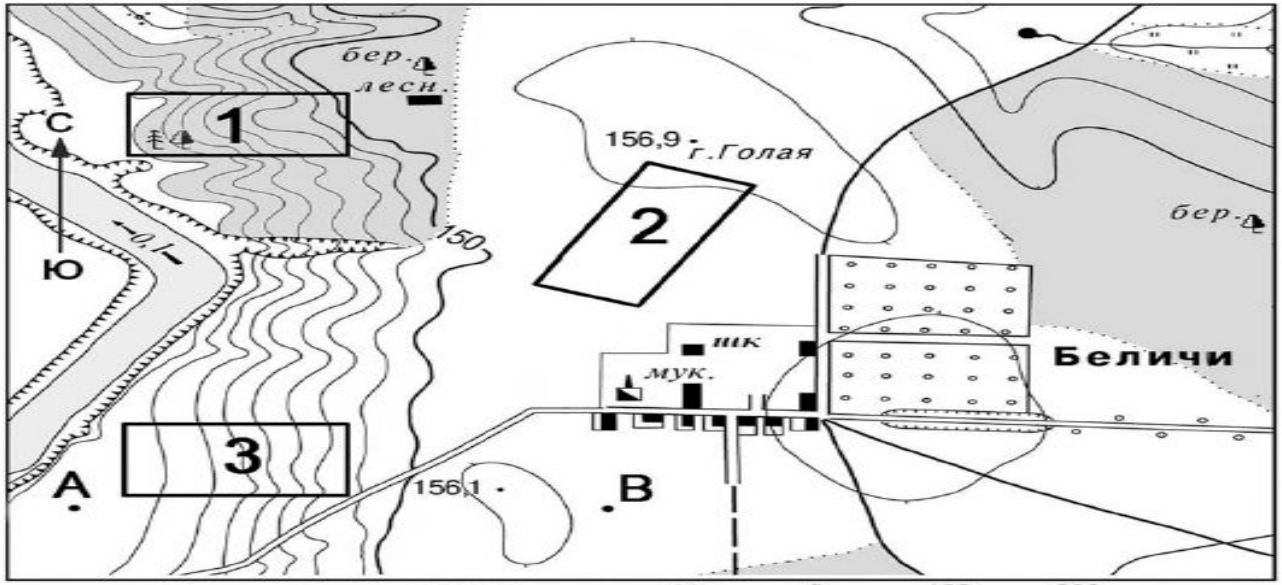

Ознакомьтесь с картой, показанной на рисунке.

Масштаб 1: 10 000
В 1 см 100 м

100 0 100 200

Горизонтали проведены через 5 метров

Определите по карте расстояние на местности по прямой от школы до избушки лесника. Полученный результат округлите до десятков метров. Ответ запишите цифрами.

Ответ: _____ м.

Определите по карте азимут, по которому надо идти от школы до избушки лесника. Ответ запишите цифрами.

Ответ: _____ градусов.

Темы и вопросы, вызывающие затруднения:
Часть С.

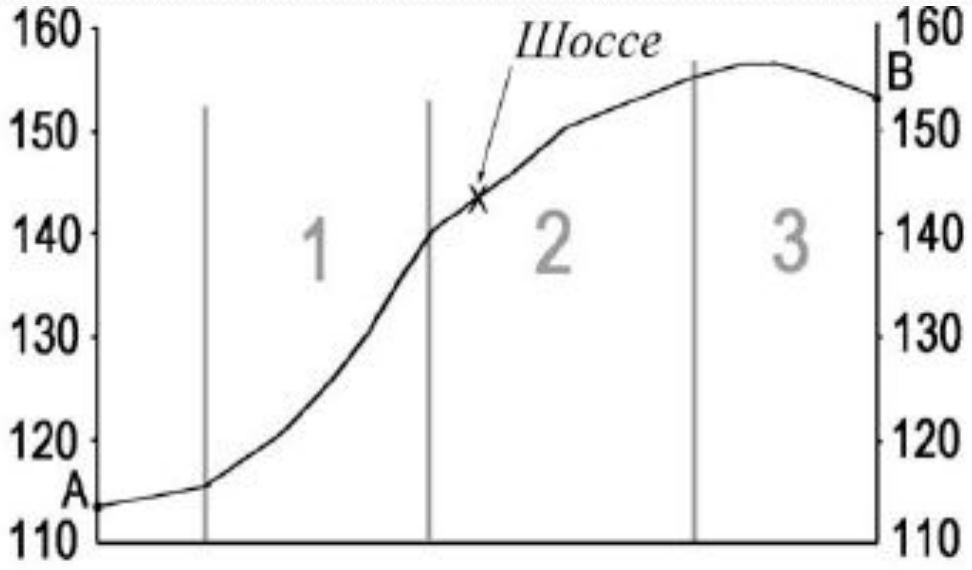

Постройте профиль рельефа местности по линии А–В. Для этого перенесите основу для построения профиля на бланк ответов № 2, используя горизонтальный масштаб – в 1 см 50 м и вертикальный масштаб – в 1 см 10 м. Укажите на профиле знаком «Х» положение шоссе.

С2. Проанализировав данные, подсчитать величину миграционного прироста (убыли) населения Ленинградской области в 2007 году.

- **Численность и естественный прирост населения Ленинградской области**

	2006	2007	2008
Числ.пост. нас. на 01.01., чел.	1643888	1637737	1633350
ЕП, чел., знач. показателя за год.	-18665	–16079	Нет данных

С3 Используя приведенные в таблице данные, определите, в какой из стран – Алжире, Чили или Италии – показатель смертности в расчете на 1 тыс. жителей наибольший. Для обоснования своего ответа запишите необходимые числовые данные или рассуждения. Объясните, почему в этой стране показатель смертности наибольший.

Демографические показатели Алжира, Чили и Италии

ПОКАЗАТЕЛИ	АЛЖИР	ЧИЛИ	ИТАЛИЯ
Общая численность населения, млн чел.	33,3	16,3	58,1
Доля населения в возрасте до 15 лет, %	35	25	14
Доля населения старше 65 лет, %	5	8	19
Рождаемость, ‰	17,1	15,0	8,5
Естественный прирост, ‰	12,1	9,1	-2,0
Ожидаемая продолжительность жизни, лет	73,5	76,9	80,0
Доля городского населения, %	49	87	90

Анализ и объяснение взаимосвязей географических процессов и явлений в природе.

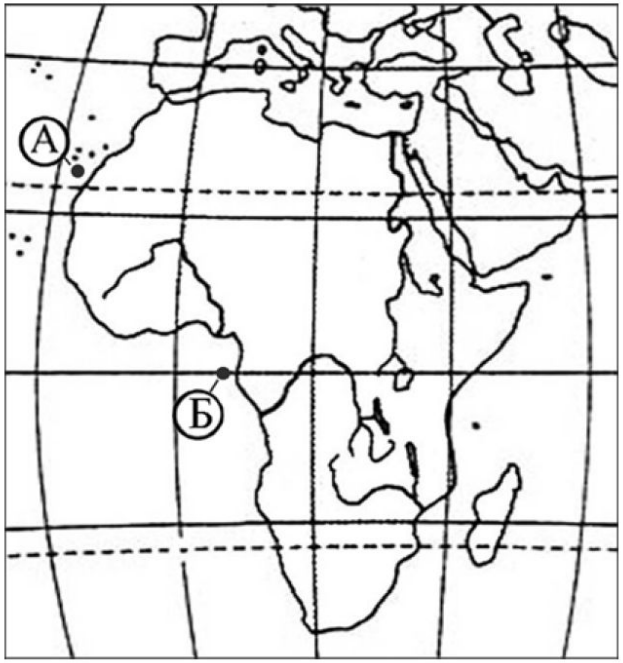

С4 Считается, что средняя соленость поверхностных вод Атлантического океана наибольшая по сравнению с другими океанами. Однако у берегов Африки в точке Б она существенно ниже, чем в точке А. Объясните, с чем это связано, указав две причины.

С5.Объяснение факторов размещения предприятий. Основные страны-экспортёры.

С5 Какие особенности ЭГП и природно-ресурсного потенциала Норвегии способствовали развитию в этой стране металлургии алюминия, ориентированной на экспорт? Укажите одну особенность ЭГП и одну особенность природно-ресурсного потенциала.

умения в практической деятельности и повседневной жизни для анализа и оценки разных территорий с точки зрения взаимосвязей природных, социально-экономических, техногенных объектов и процессов исходя из пространственно-временного .

Уровень сложности – высокий.

С6 Объясните, почему опасность образования смога в крупных городах резко возрастает при антициклональных погодных условиях. Укажите две причины.

С7: Применение географических знаний о Земле как планете для решения задач.

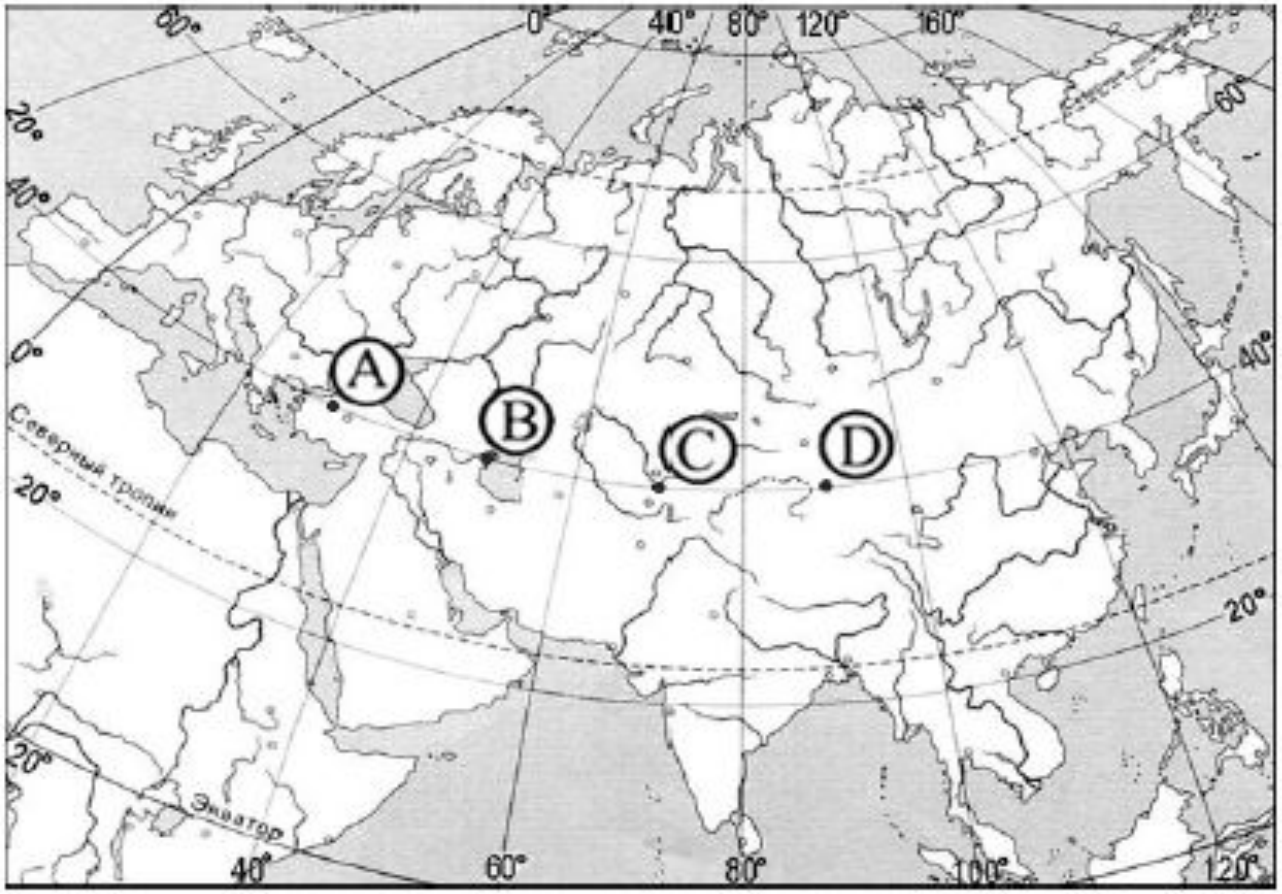

Определите, в каком из пунктов, обозначенных буквами на карте Евразии, 1 августа Солнце будет находиться ниже всего над горизонтом в 9 часов по солнечному времени Гринвичского меридиана. Запишите обоснование своего ответа.

Основные ошибки:

1. Неумение четко географически грамотно излагать свои мысли, с использованием географических терминов и понятий.
2. Затруднения в отборе только необходимой информации из предложенных источников знаний.