8 класс

Тема урока:

"Атмосферные фронты, циклоны и антициклоны"

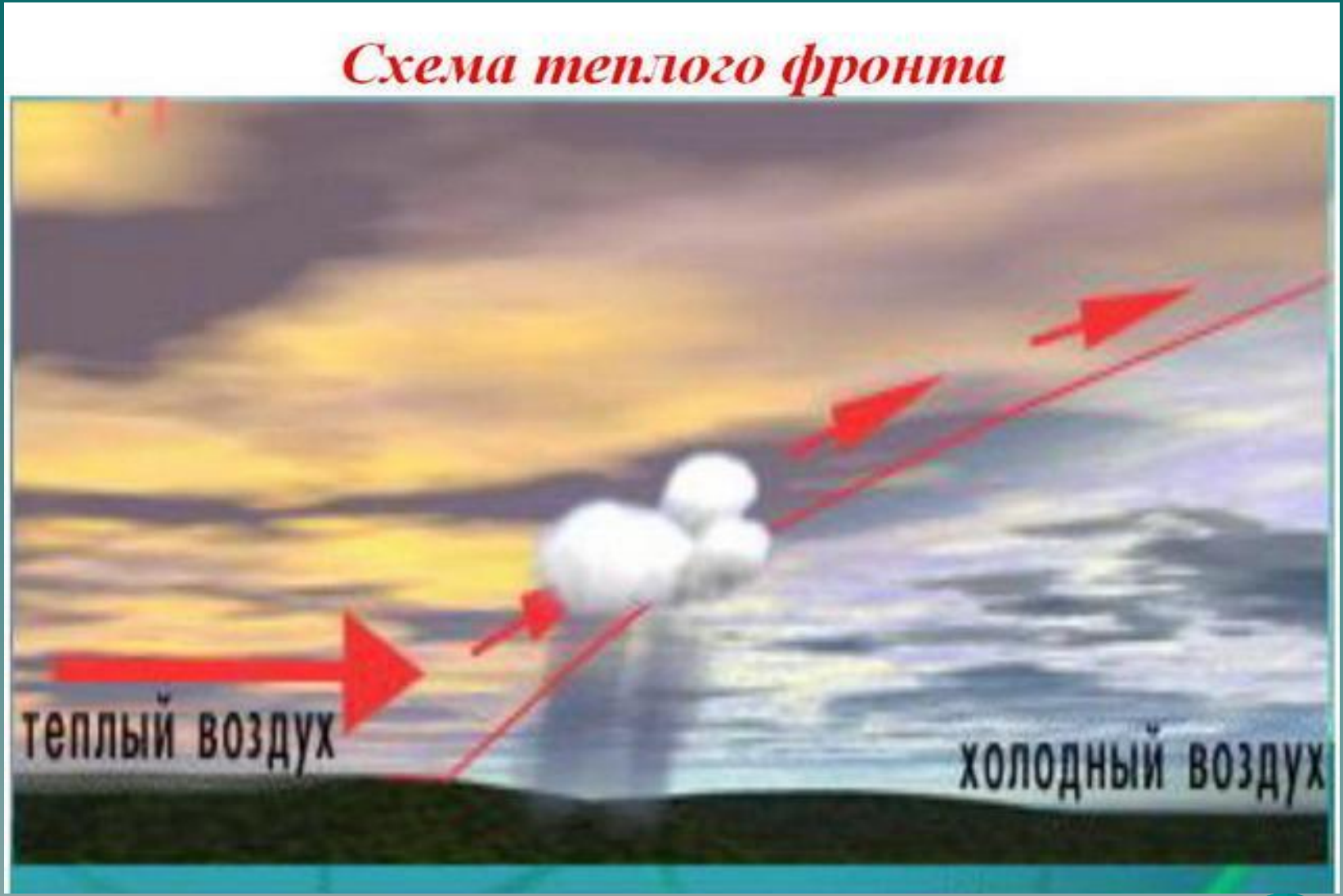

Атмосферный фронт – это полоса, разделяющая разные по своим свойствам воздушные массы. Ширина фронтов достигает нескольких десятков километров. На фронтах всегда происходит смена температуры, облачности, давления воздуха – смена погоды. Атмосферные фронты разделяются на ***теплые*** и ***холодные***.

Теплый фронт образуется, когда теплый воздух движется в сторону холодного, оттесняя его.

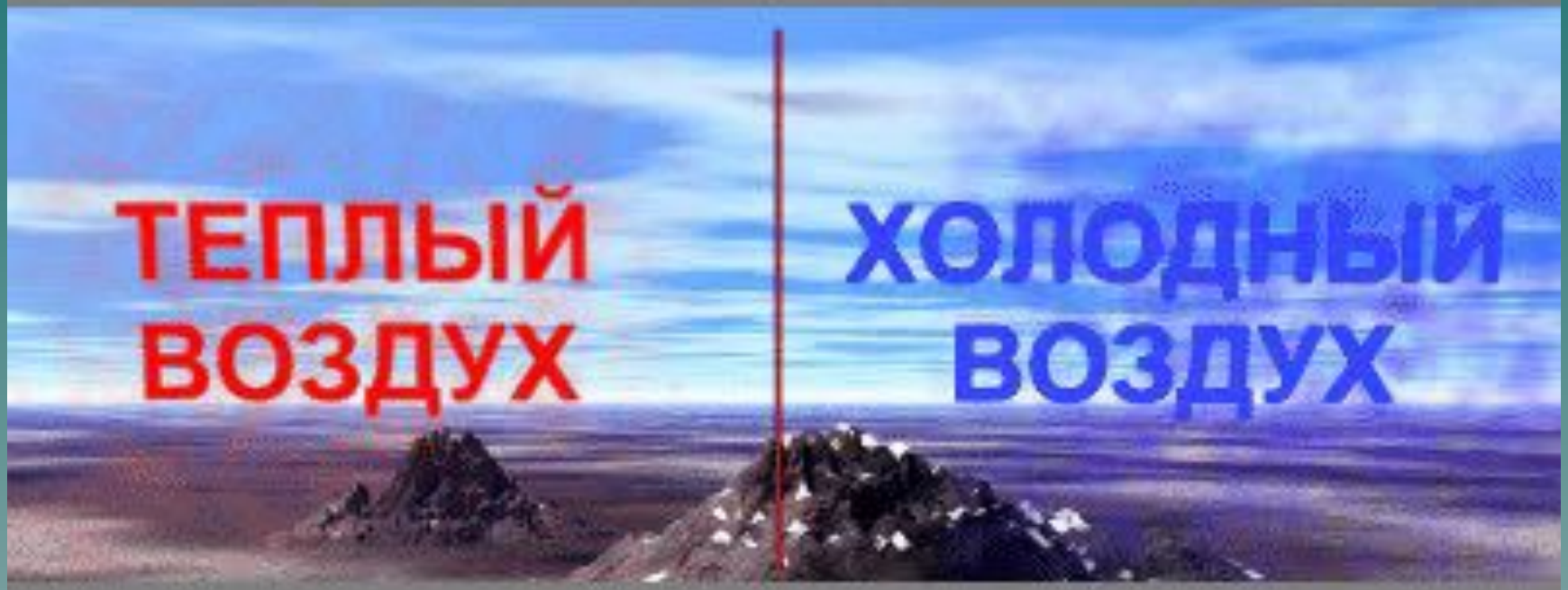
ТЕПЛЫЙ
ВОЗДУХ
ХОЛОДНЫЙ
ВОЗДУХ

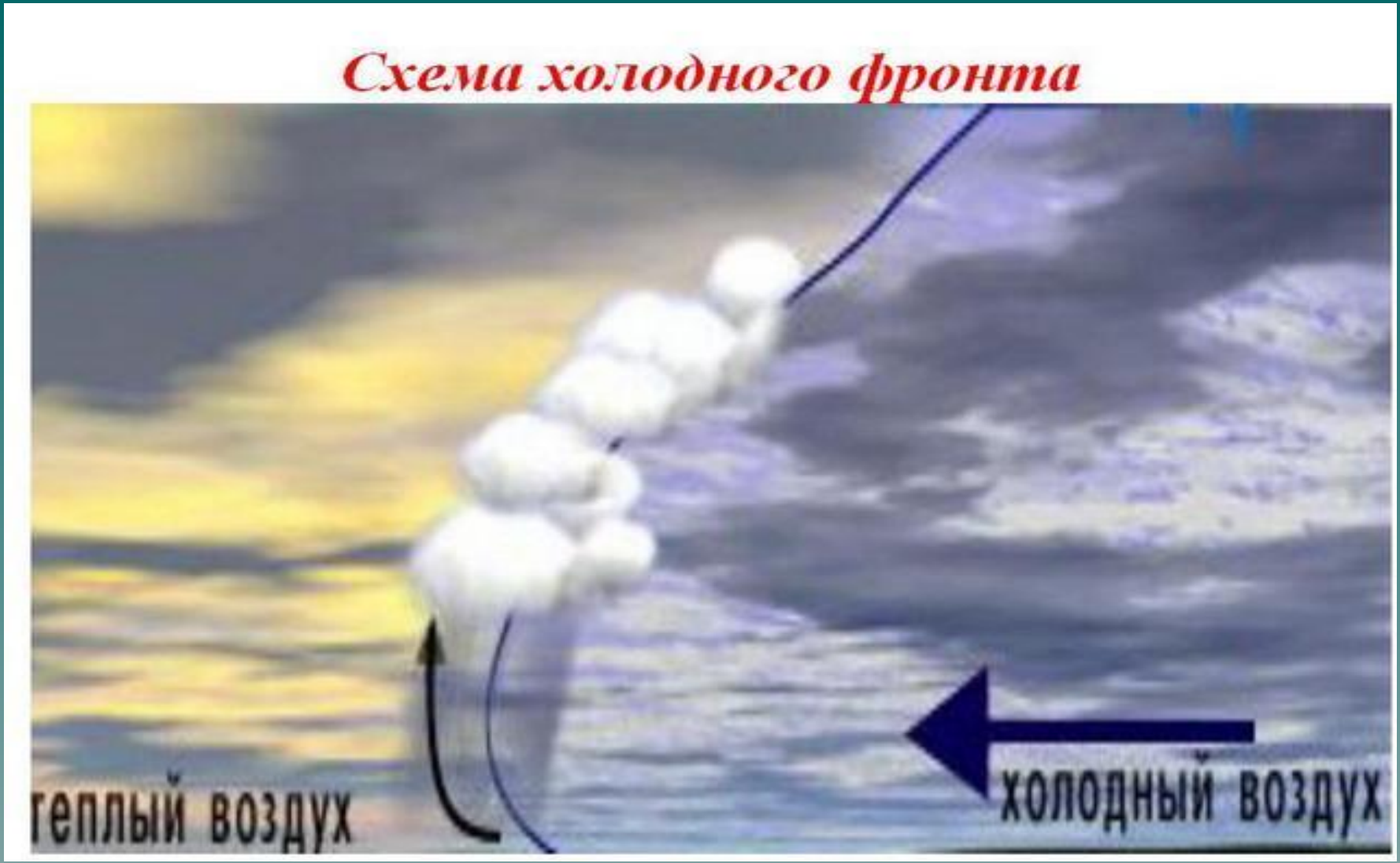

Холодный фронт образуется при перемещении холодного воздуха в сторону теплого.

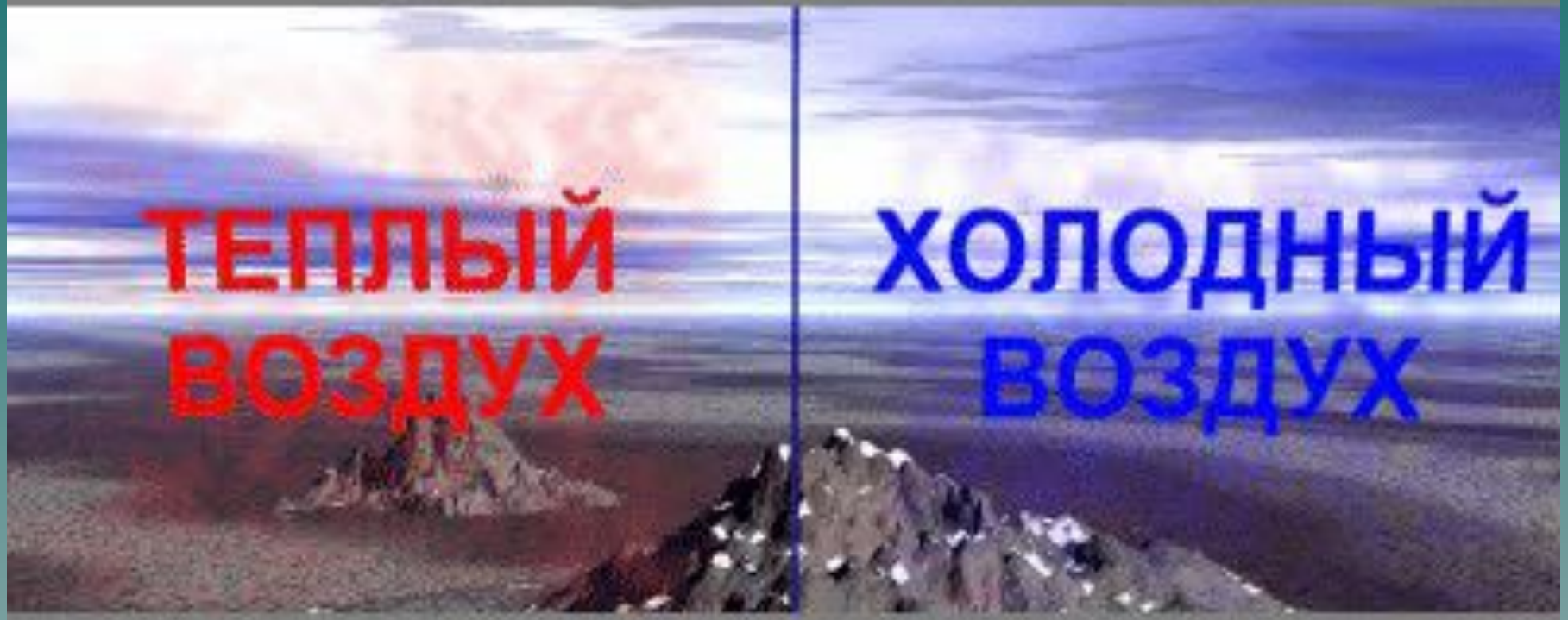
ТЕПЛЫЙ
ВОЗДУХ
ХОЛОДНЫЙ
ВОЗДУХ

Холодный фронт	Тёплый фронт
1. Образуется при вторжении холодного воздуха в область, занятую тёплым. 2. Проникает клином, выталкивая ТВ вверх. 3. Погода меняется быстро. Ливень, гроза, шквалистый ветер. 4. После прохождения фронта похолодание.	1. Образуется при вторжении тёплого воздуха в область, занятую холодным. 2. Поднимается плавно над ХВ, оттесняя его. 3. Погода меняется постепенно, идут затяжные дожди. 4. После прохождения фронта -- медленное потепление.

Циклоны и антициклоны.

Циклоны и антициклоны - это крупные атмосферные вихри, переносящие воздушные массы. На картах они выделяются замкнутыми концентрическими изобарами (линиями равного давления).

Циклон

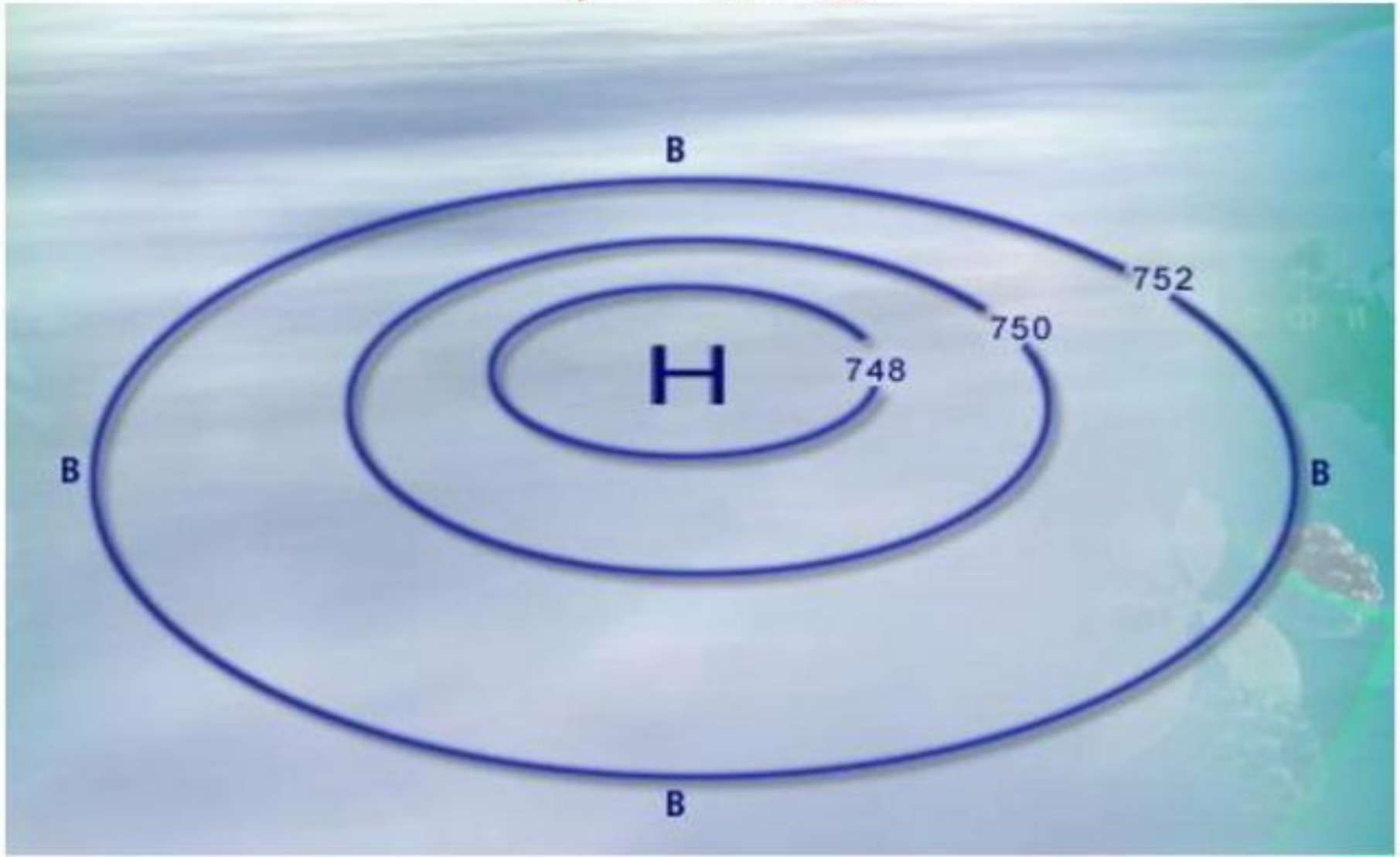

В центре циклона давление самое низкое.

Циклон

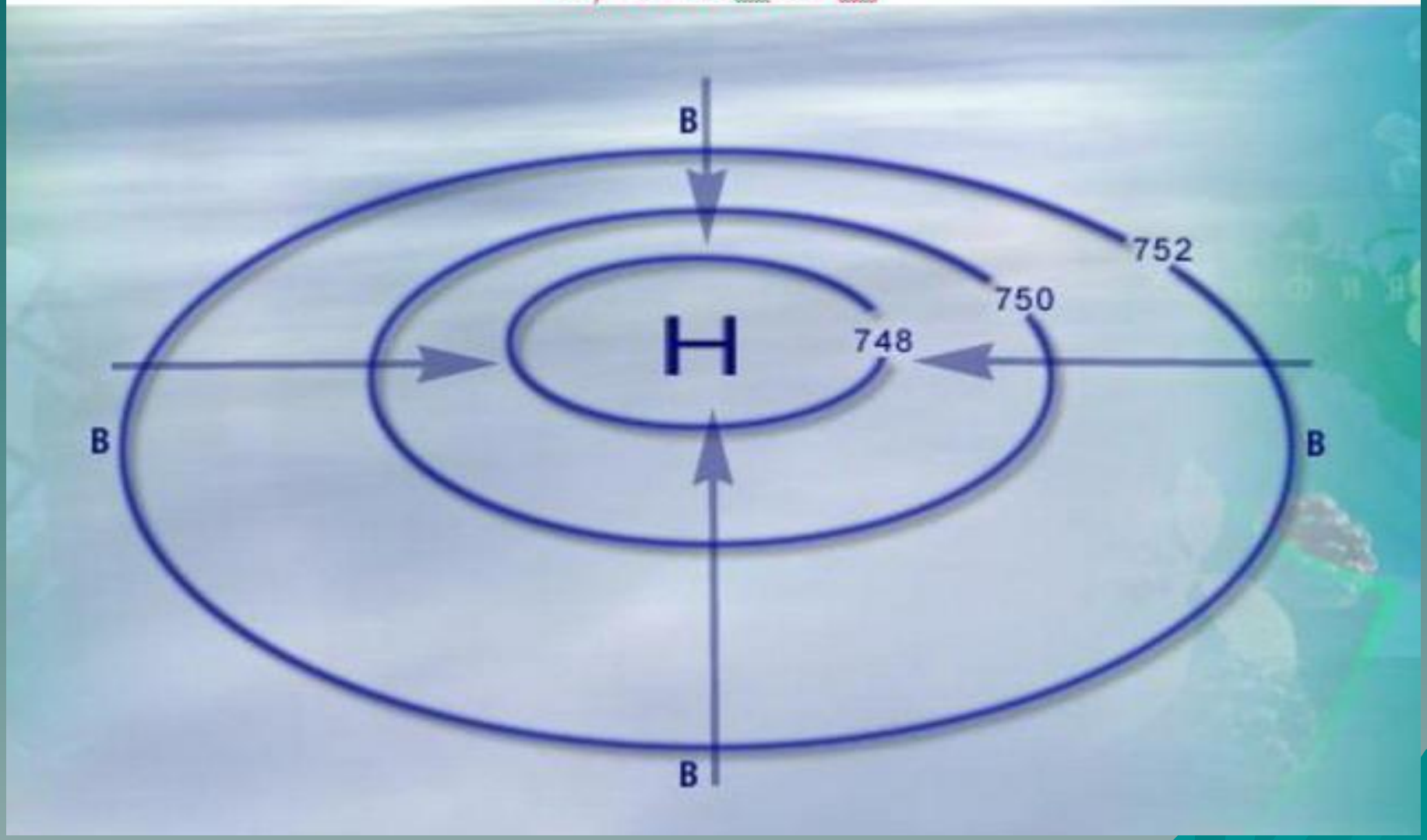

Воздух начинает движение от краев к центру.

Циклон

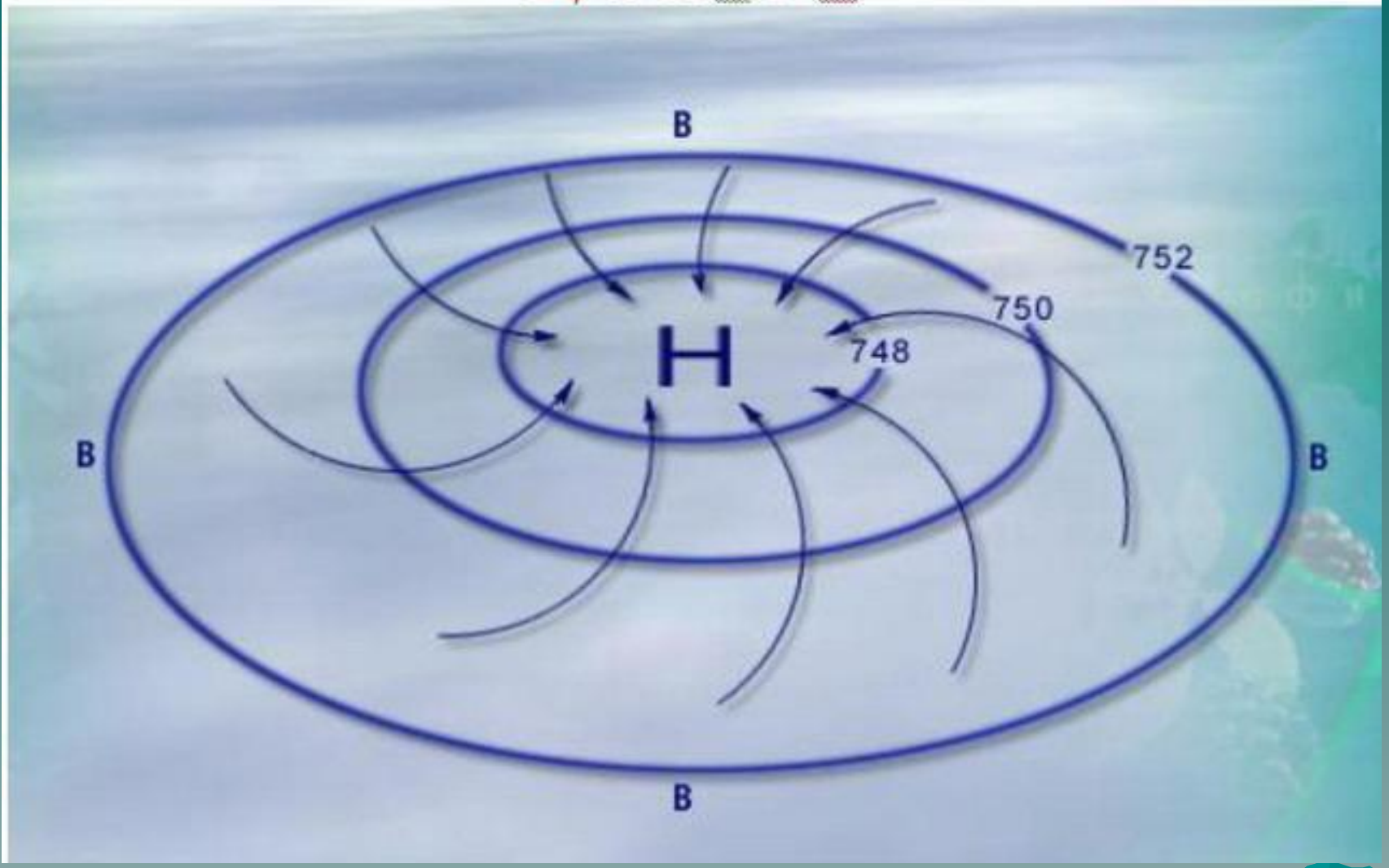

Из-за отклоняющего действия вращения Земли воздух закручивается против часовой стрелки.

Циклон

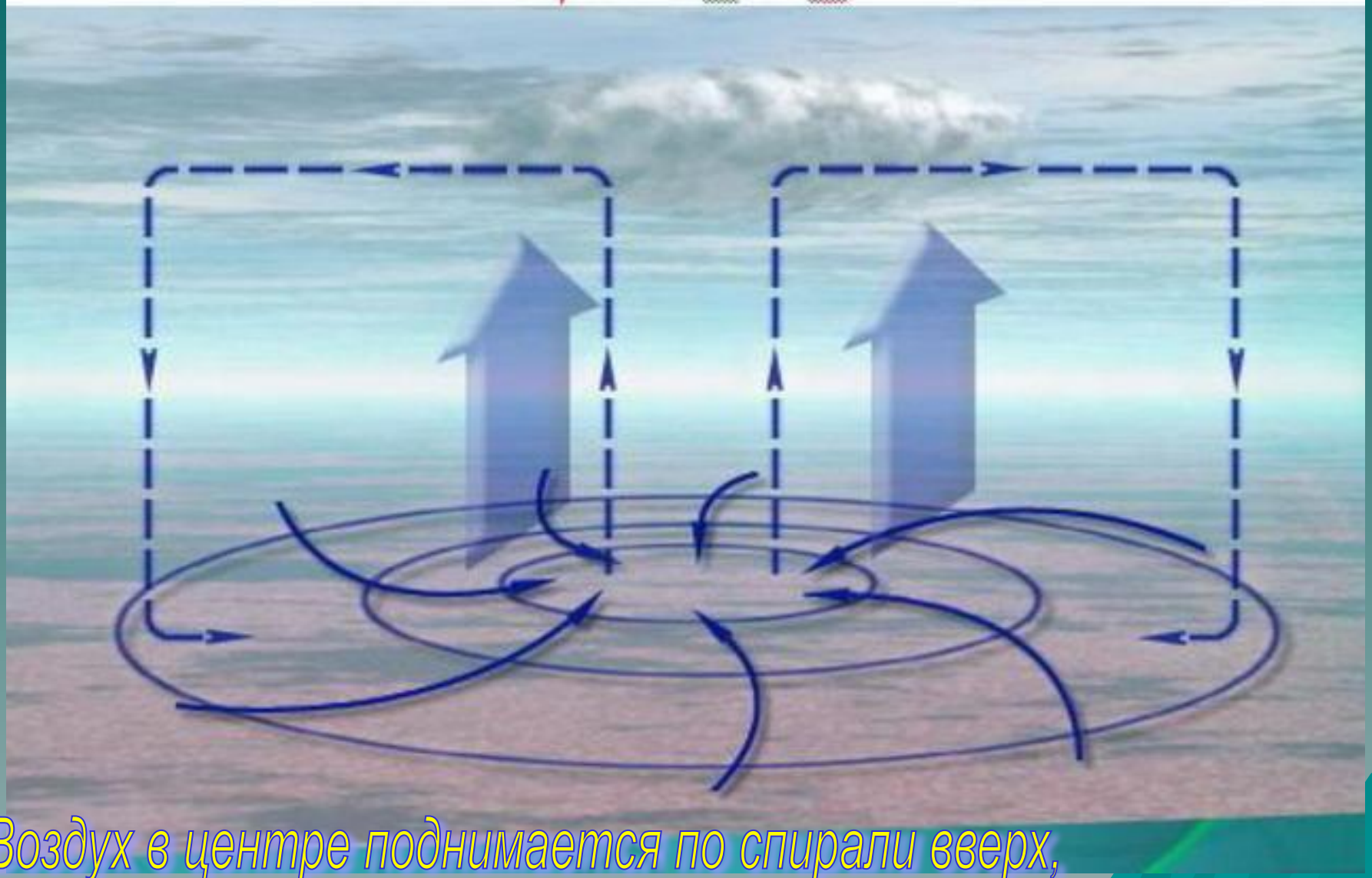

Воздух в центре поднимается по спирали вверх, растекается по краям и вновь начинает движение к центру.

Циклон

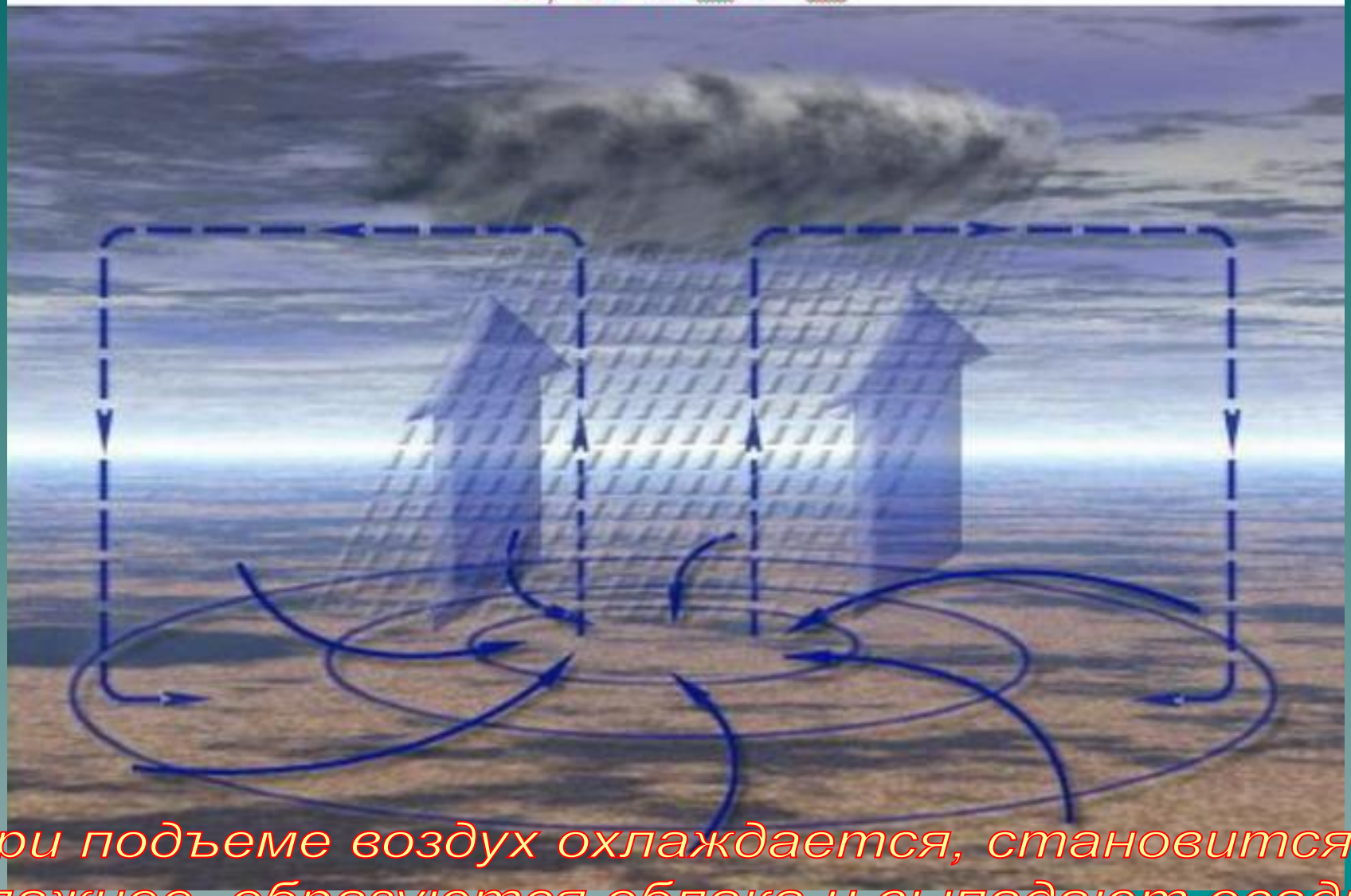

При подъеме воздух охлаждается, становится влажнее, образуются облака и выпадают осадки. С циклонами связана неустойчивая, ветреная погода с осадками.

Антициклон

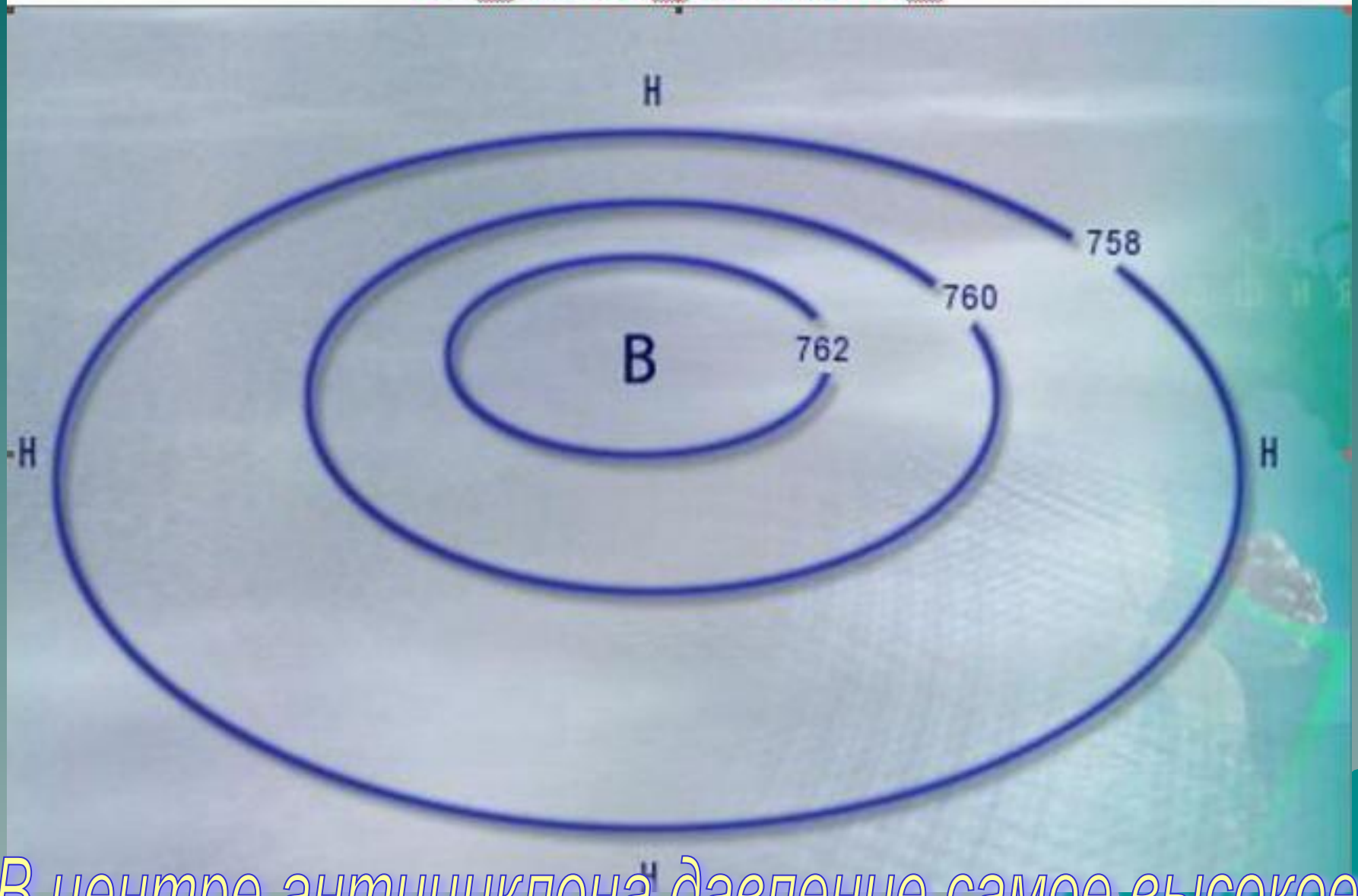

В центре антициклона давление самое высокое.

Антициклон

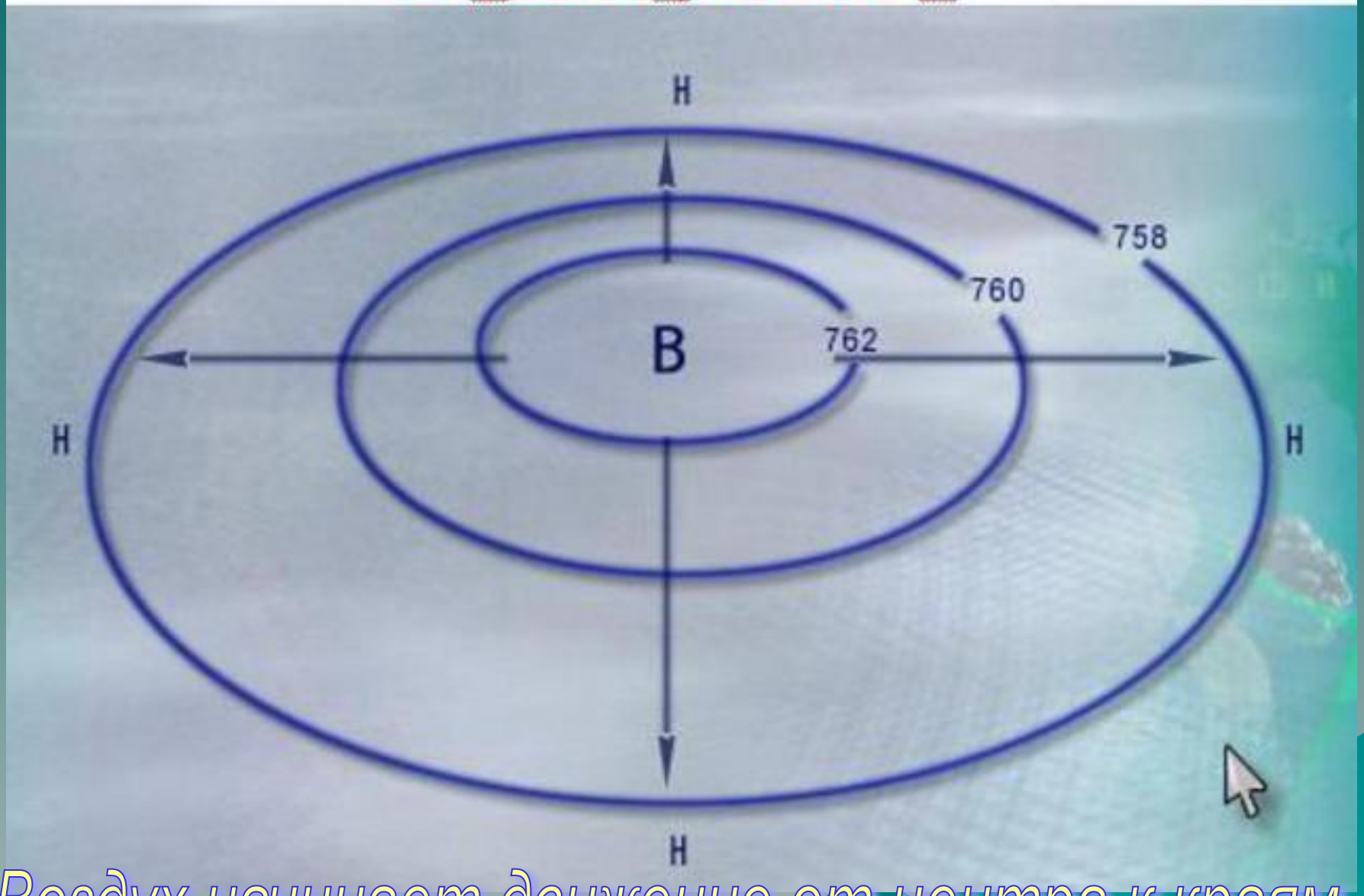

Воздух начинает движение от центра к краям.

Антициклон

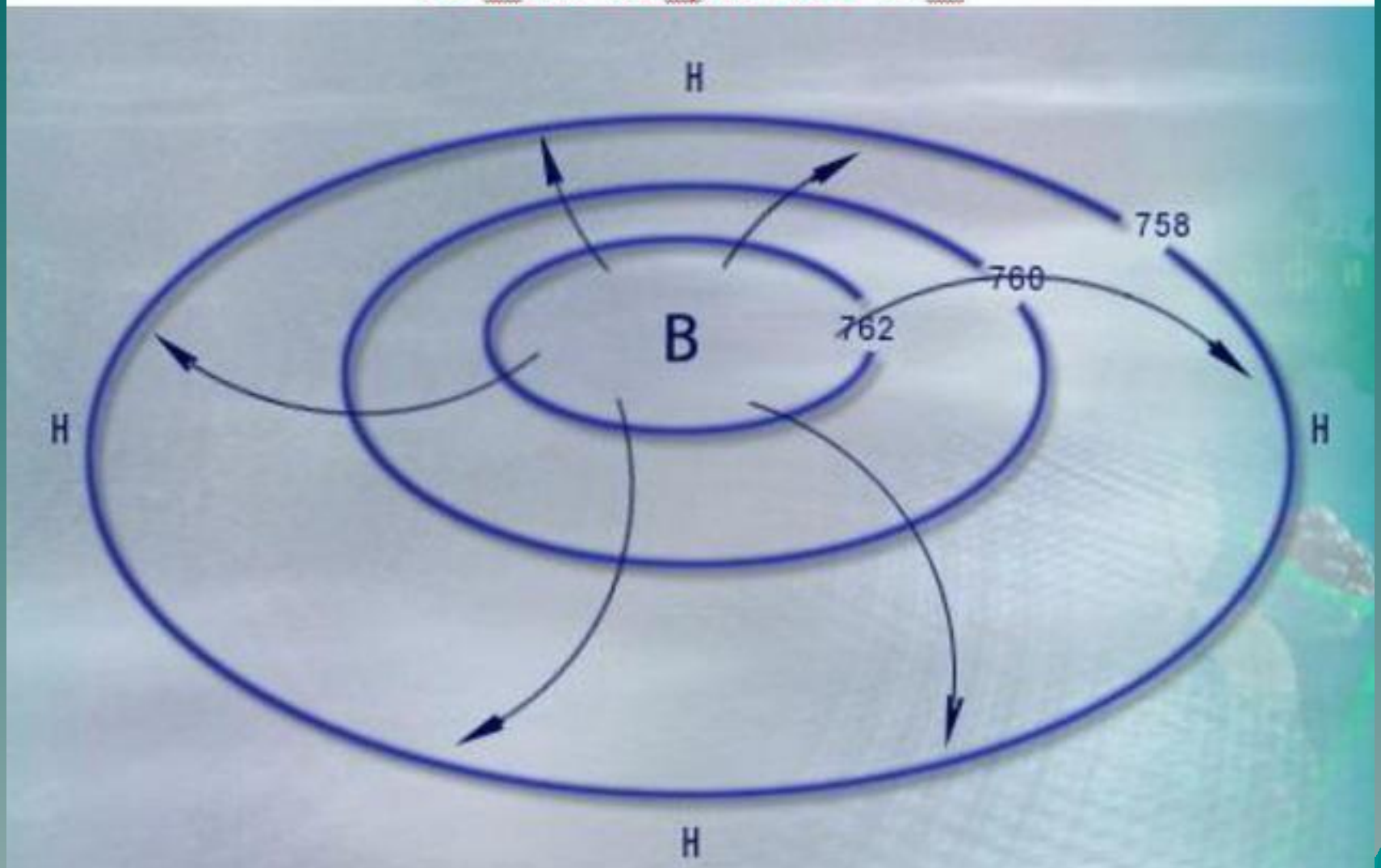

Из-за отклоняющего действия вращения Земли воздух закручивается по часовой стрелке.

Антициклон

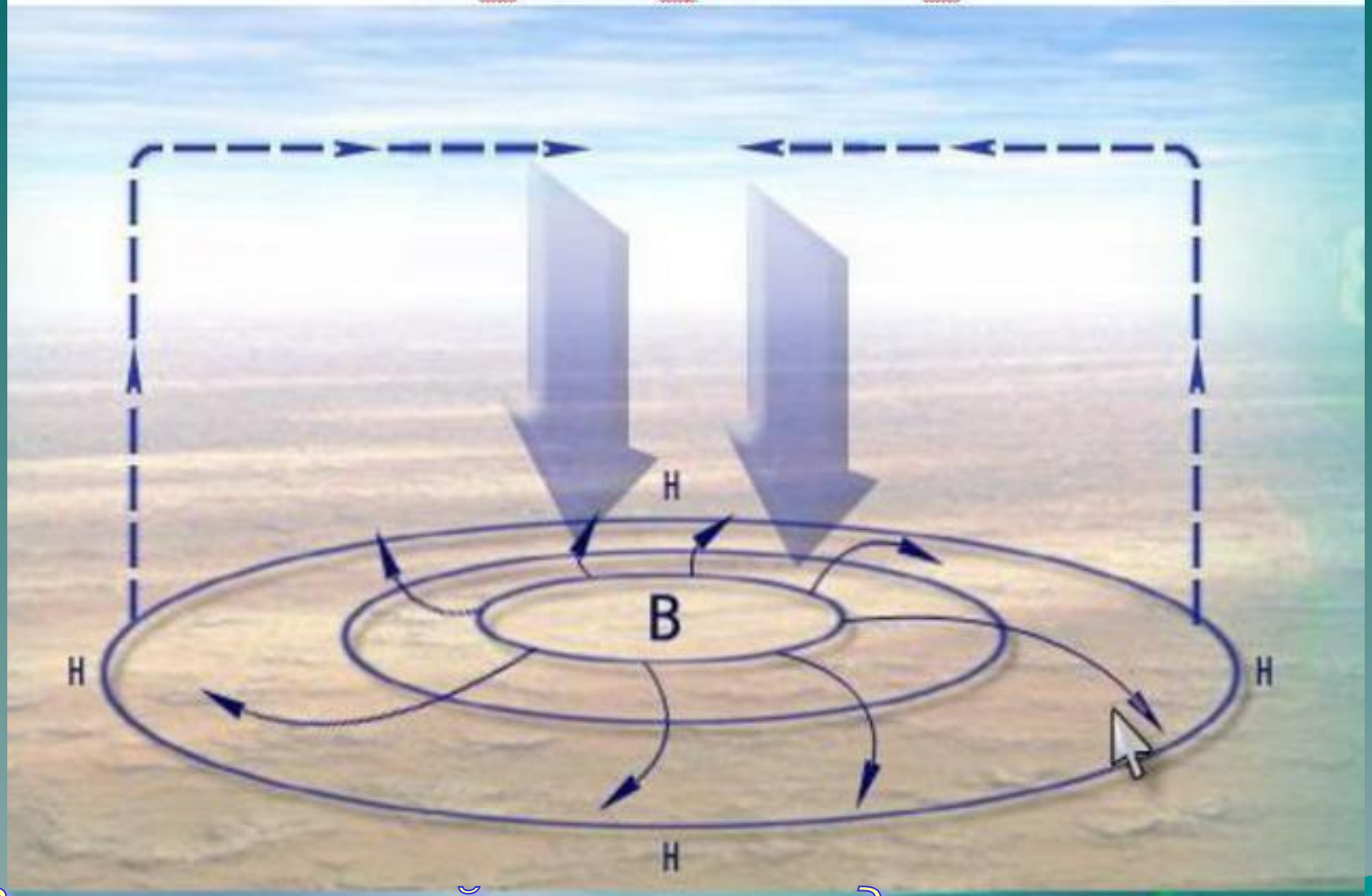

В центральной части воздух опускается, растекается по краям, поднимается и начинает движение к центру.

Антициклон

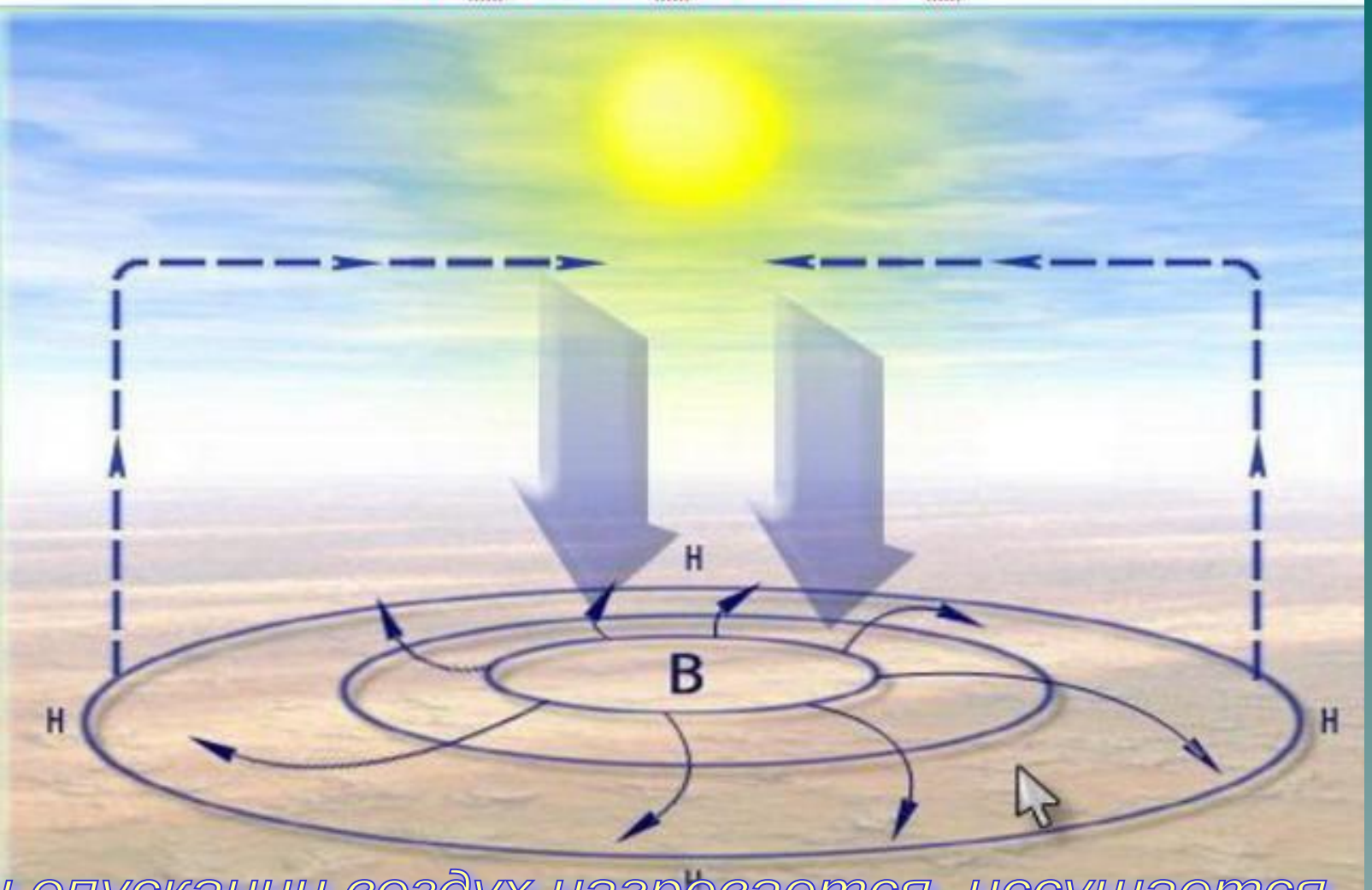

При опускании воздух нагревается, иссушается. Облака отсутствуют, небо ясное. С антициклоном связана солнечная погода без осадков, при этом летом - жаркая, а зимой - холодная.

Циклоны	Антициклоны
Атмосферный вихрь с низким давлением в центре	Атмосферный вихрь с высоким давлением в центре
Движение воздуха от окраин к центру против часовой стрелки	Движение воздуха от центра к окраинам по часовой стрелке
В центре—восходящее движение воздуха	В центре—нисходящее движение воздуха
Погода изменчивая, ветреная, облачная, с осадками.	Погода устойчивая, безветренная, безоблачная, без осадков. Летом -тёплая, зимой - морозная.

Синоптическая карта

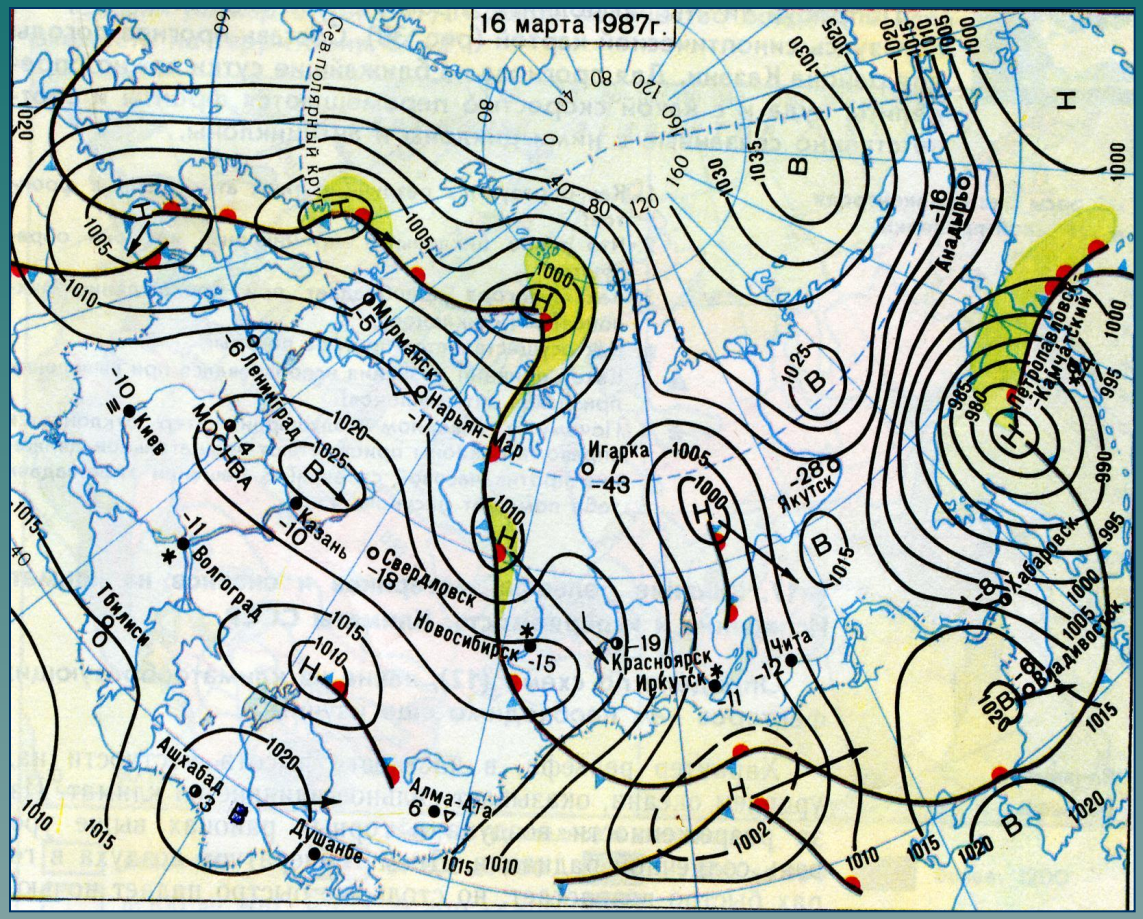

1.Какое время года изображено на карте?
2. Где на территории страны самое низкое давление?
3. Сколько циклонов (антициклонов) зафиксировано на карте?
4. Где отмечается наиболее низкая температура и чему она равна?
5. Какое состояние неба преобладает над страной?

6. Где над территорией страны отмечается безоблачное небо?
7. Для чего составляются синоптические карты?

Домашнее задание:

параграф 15.