Введение в геометрию

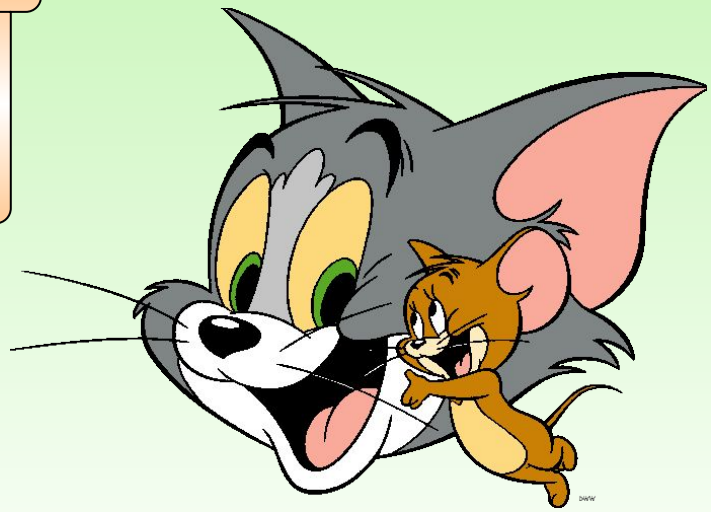

Занятие 13

Площади комбинированных фигур

Каратанова Марина Николаевна
МКОУ СОШ №256 ГО ЗАТО г.Фокино
Приморский край

6 класс.

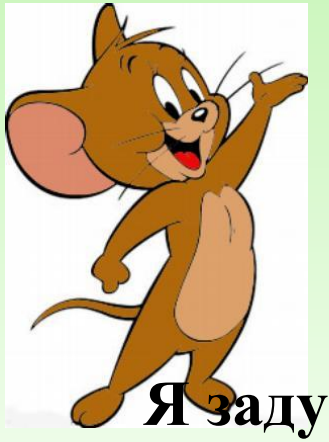

Разминка

№1

Я задумал число. Если к половине этого числа прибавить четверть его, то получится 18.
какое число я задумал?

18

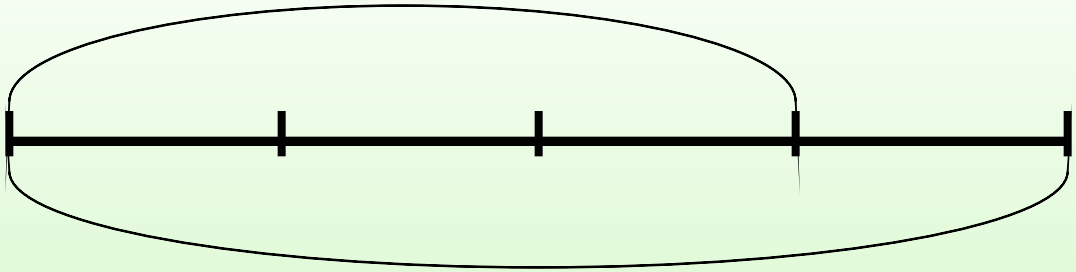

24

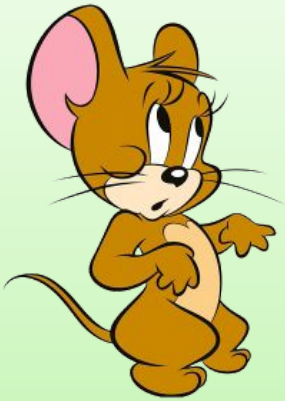

Решение

Разминка

№2

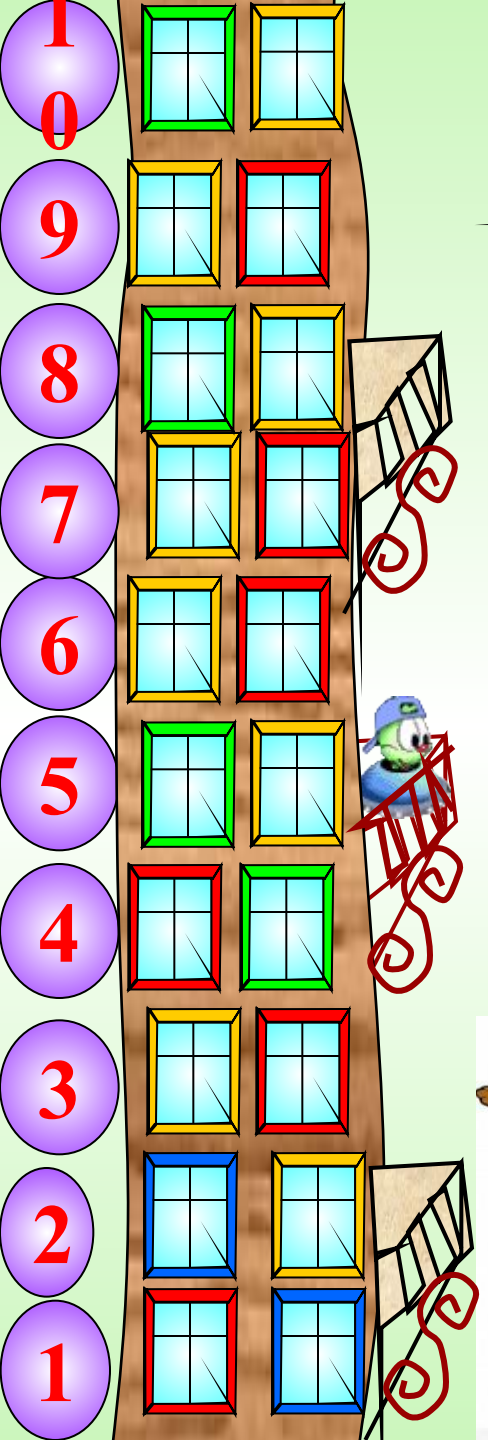

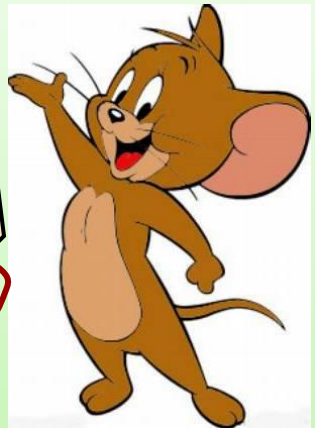

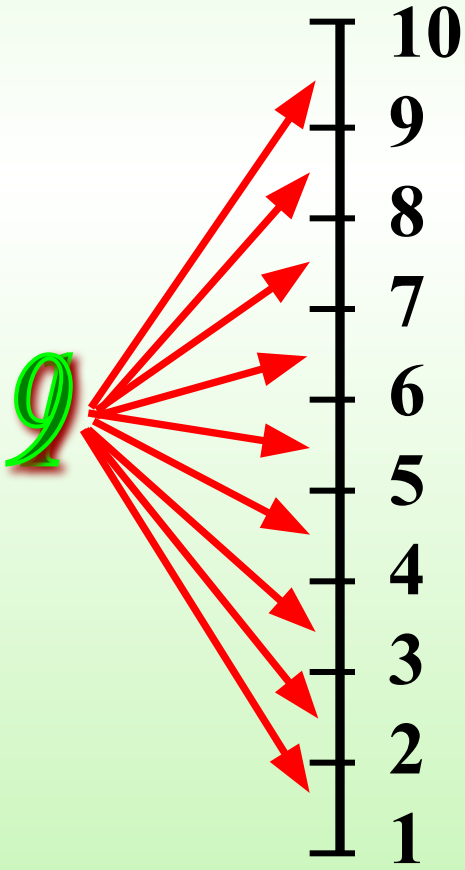

В доме 10 этажей одинаковой высоты. Во сколько раз лестница на 10 этаж длиннее, чем на 2-й?

9 в 9 раз

Решение

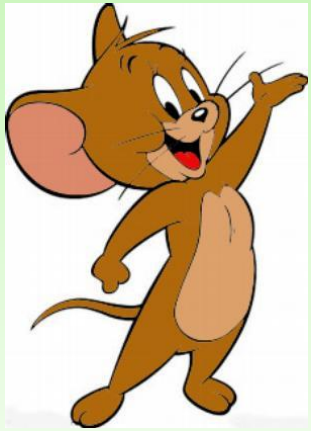

Разминка

№3

Как написать число 100 пятью единицами?

100

111 -

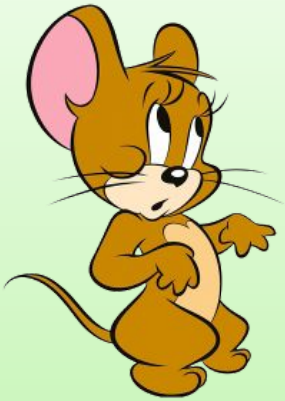

11 = 100

Ответ

№1-1

Решение задач

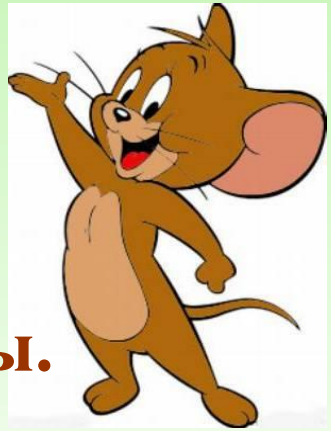

Вычислить площадь закрашенной фигуры. Нет ли здесь лишних данных?

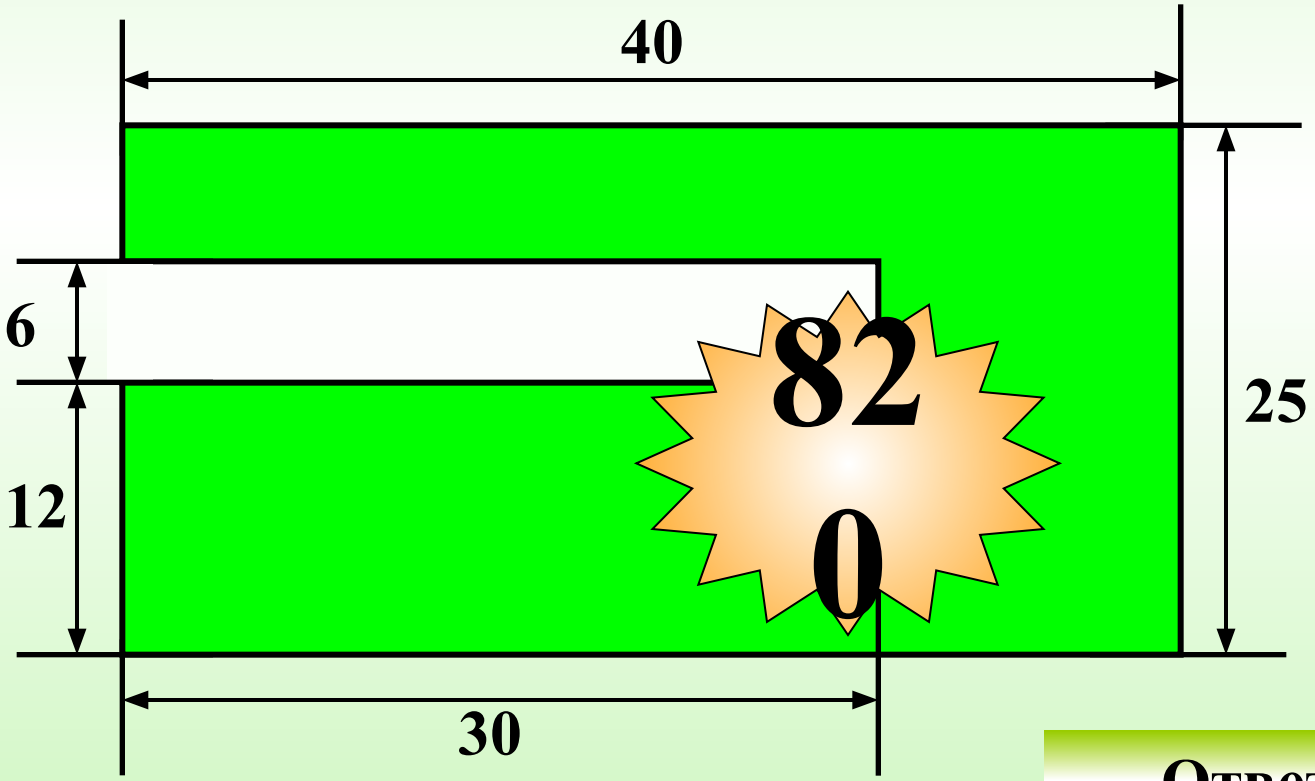

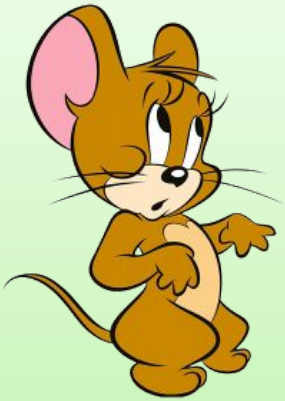

Ответ

№1-2

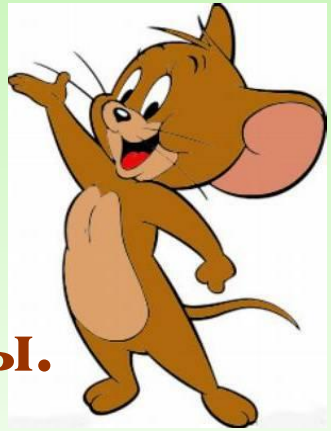

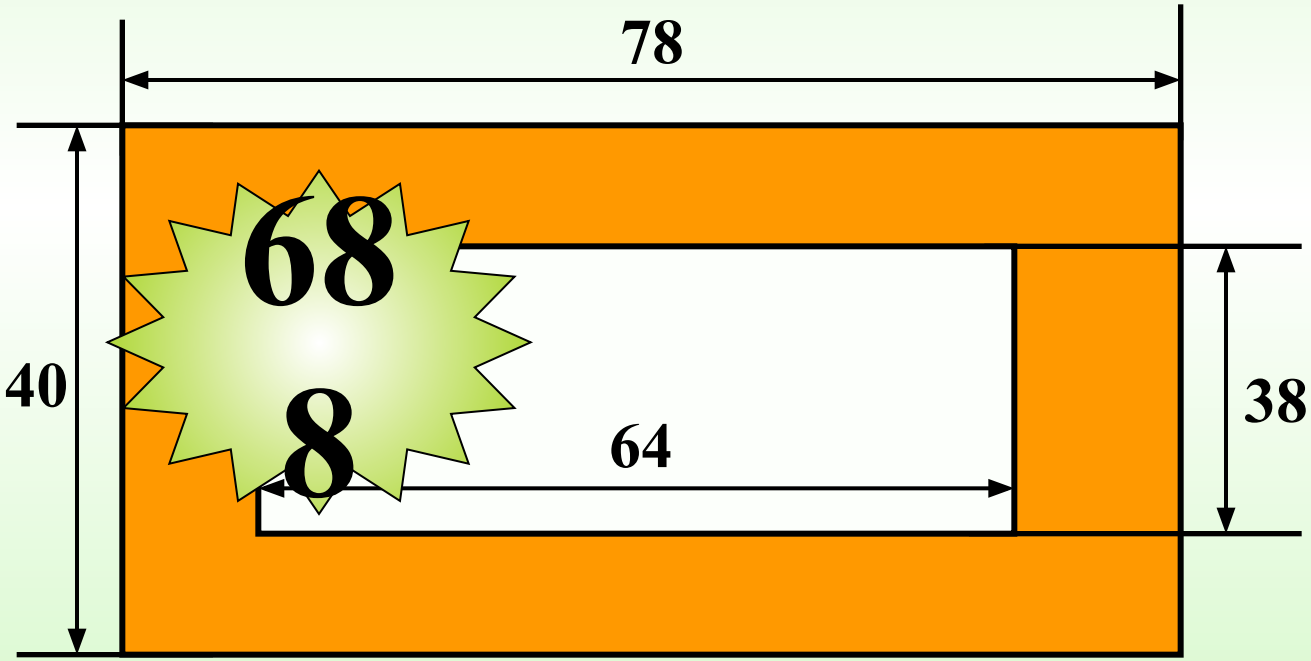

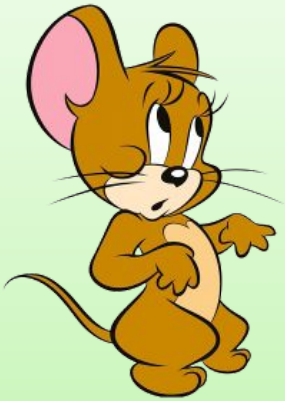

Решение задач

Вычислить площадь закрашенной фигуры.
Нет ли здесь лишних данных?

Ответ

№2

Решение задач

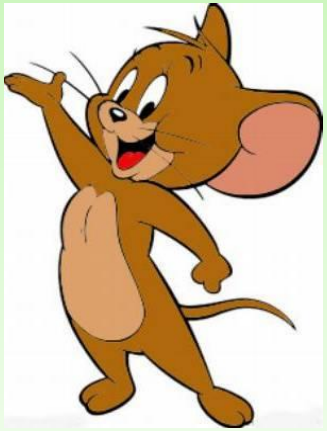

Какова площадь заштрихованной части?

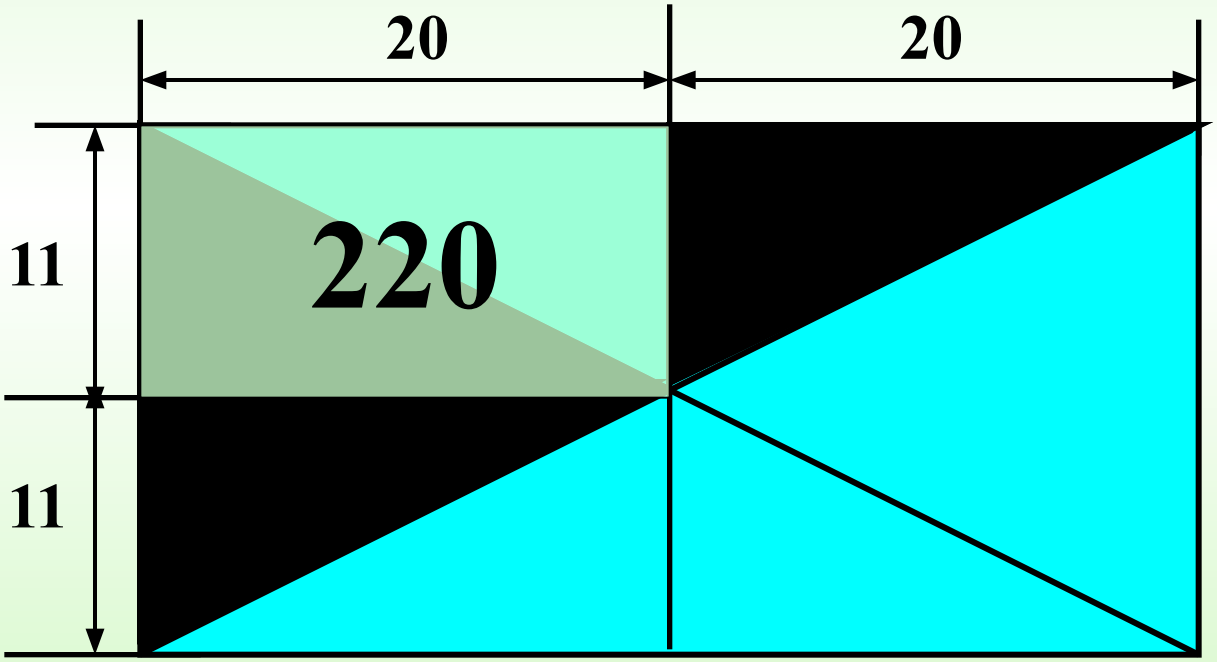

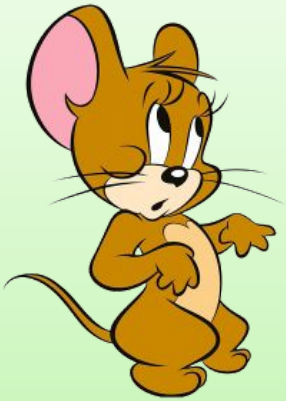

220 : 2 · 3 =
330

Ответ

№3

Решение задач

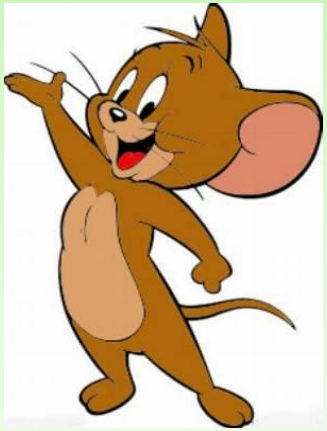

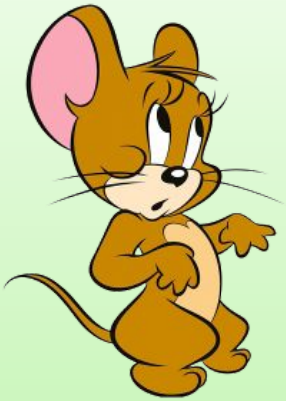

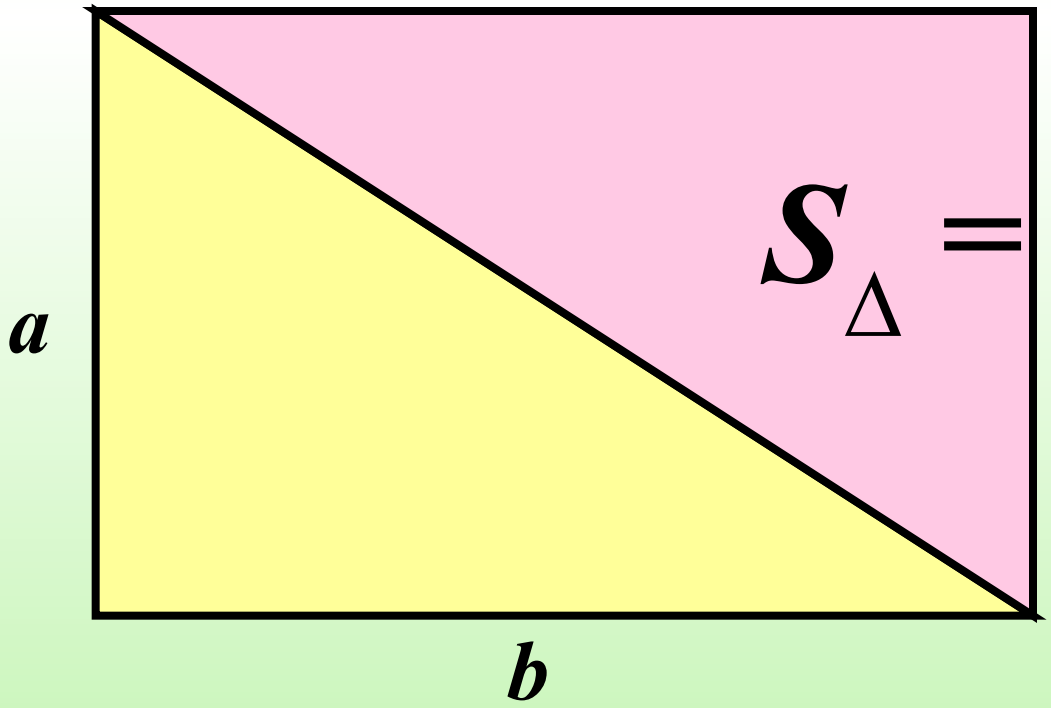

Вычислить площадь треугольника. Придумать способ вычисления площади прямоугольного треугольника.

$$S = a \cdot b$$

$$S_{\Delta} = a \cdot b : 2$$

Ответ (3)

№4

Решение задач

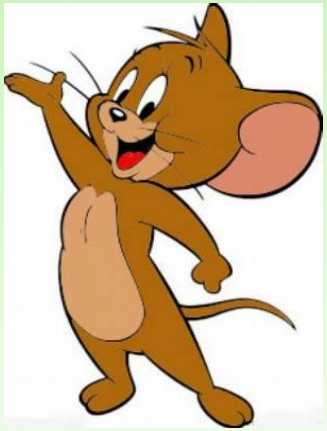

Найдите площадь треугольника, если площадь каждой клетки 1 см^2?

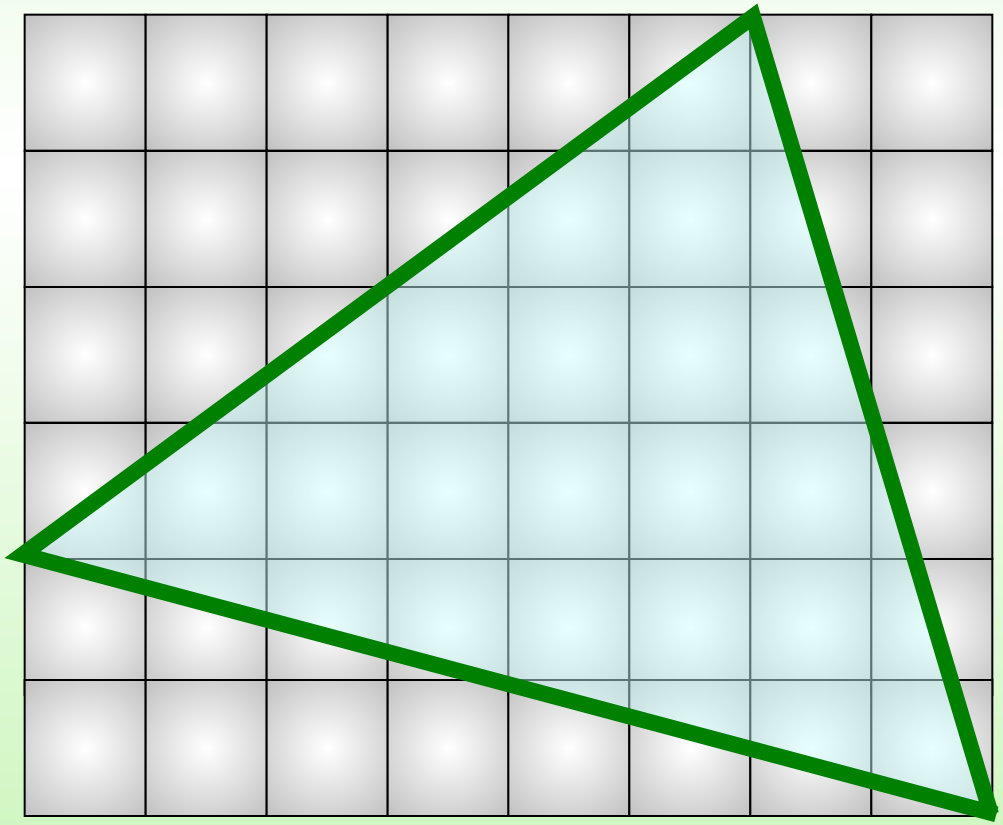

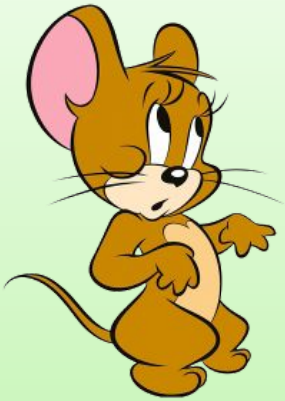

Ответ

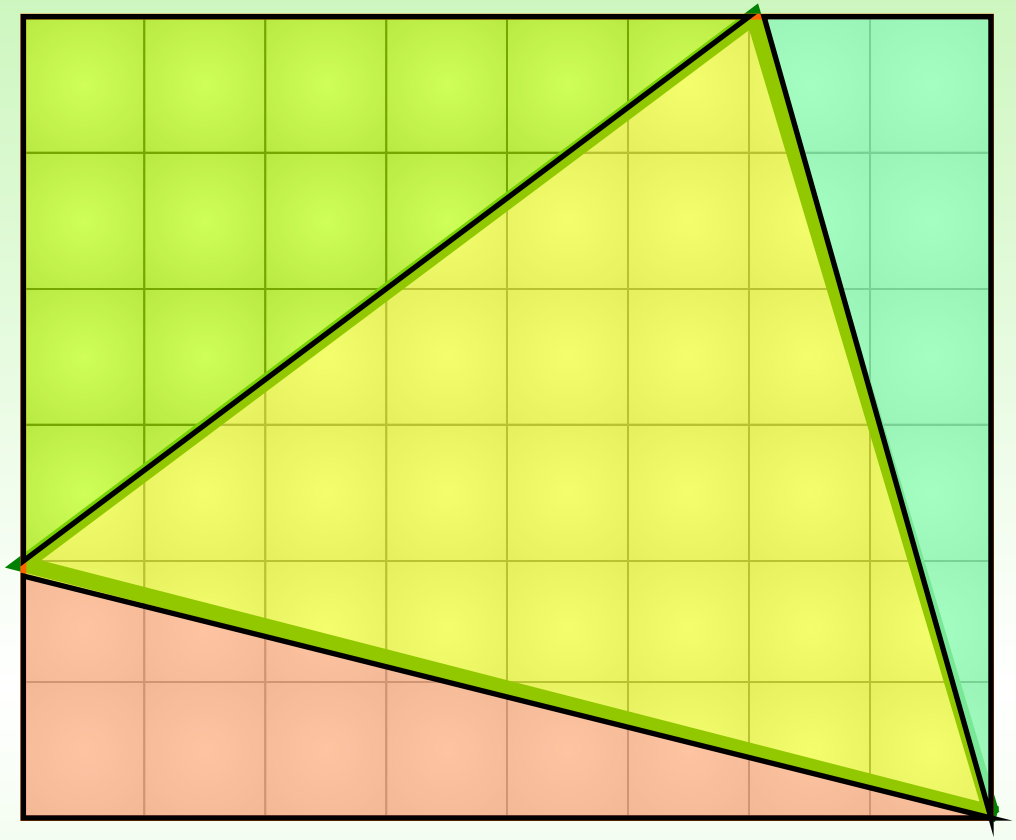

1. $6 \cdot 8 = 48$
2. $2 \cdot 8 : 2 = 8$
3. $4 \cdot 6 : 2 = 12$
4. $2 \cdot 6 : 2 = 6$

$$S_{\Delta} = 48 - 8 - 12 - 6$$

$$S_{\Delta} = 22$$

№5

Решение задач

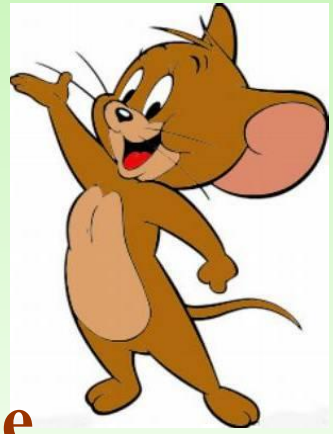

Начертите прямоугольник со сторонами 9 см и 4 см. Вырежьте его. Затем разрежьте этот прямоугольник на 3 прямоугольника так, чтобы из них можно было составить квадрат.

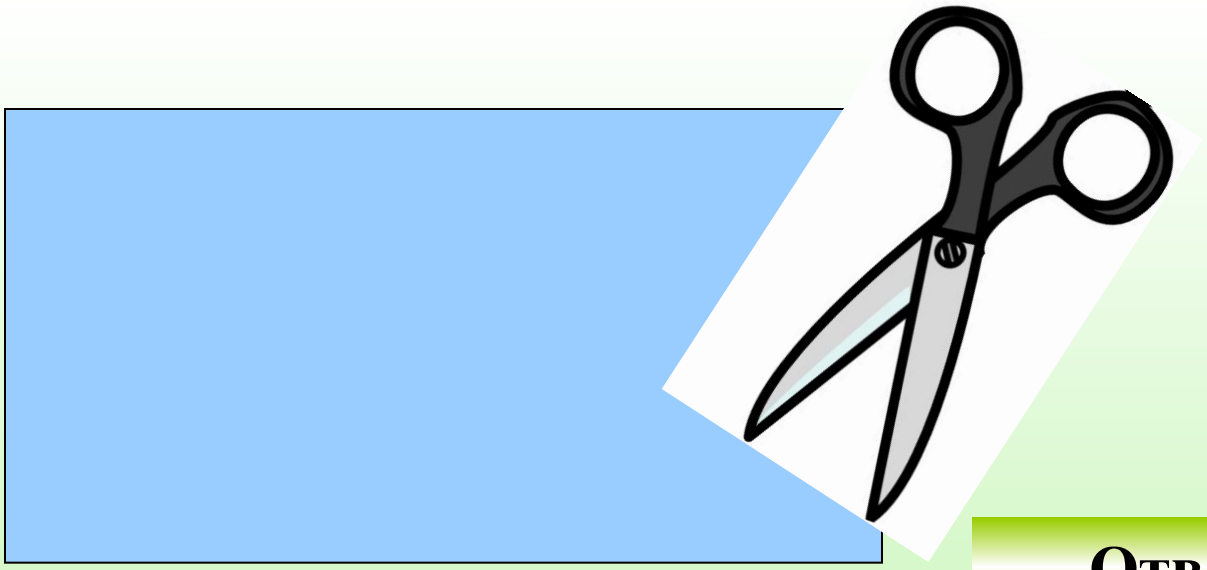

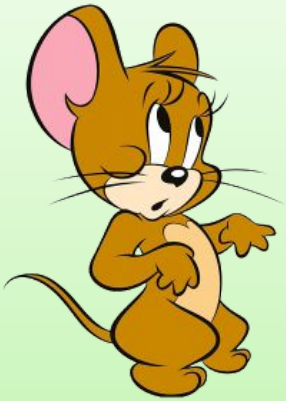

Ответ

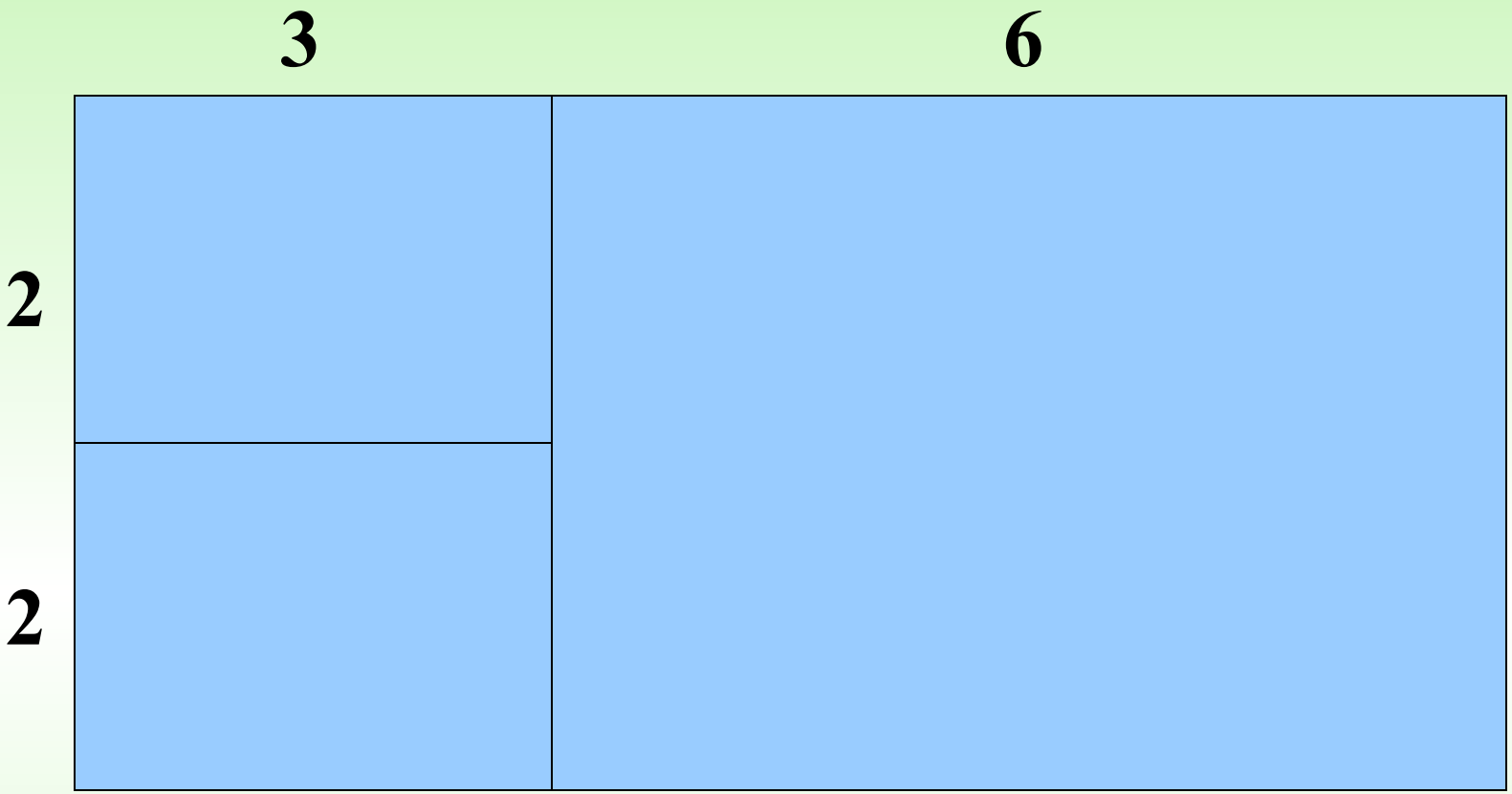

3

Методическое пособие

Введение в геометрию. 6 класс: планирование, конспекты занятий / авт.-сост. И.В.Фотина. – Волгоград: Учитель, 2010.

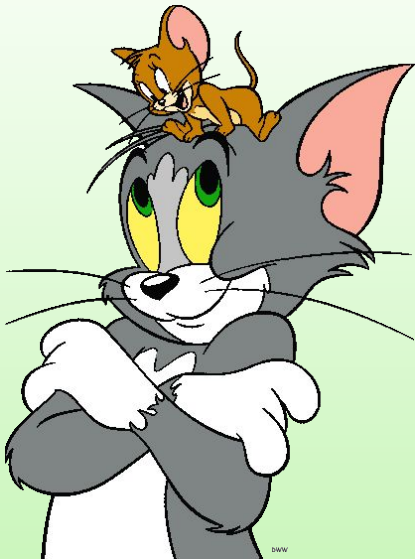

Ножницы:

http://etftrends.typepad.com/photos/uncategorized/2008/04/30/scissors_2.png