Аксиомы стереометрии . Следствия из аксиом.

Курсовая работа слушателя курсов «Информационно - коммуникационное сопровождение обучения математике»

Савицкой Галины Ивановны

Преподавателя ГБОУ НПО ПЛ №80.

СТЕРЕОМЕТРИЯ

РАЗДЕЛ ГЕОМЕТРИИ, В КОТОРОМ ИЗУЧАЮТСЯ СВОЙСТВА ФИГУР В ПРОСТРАНСТВЕ.

Основные фигуры в пространстве:

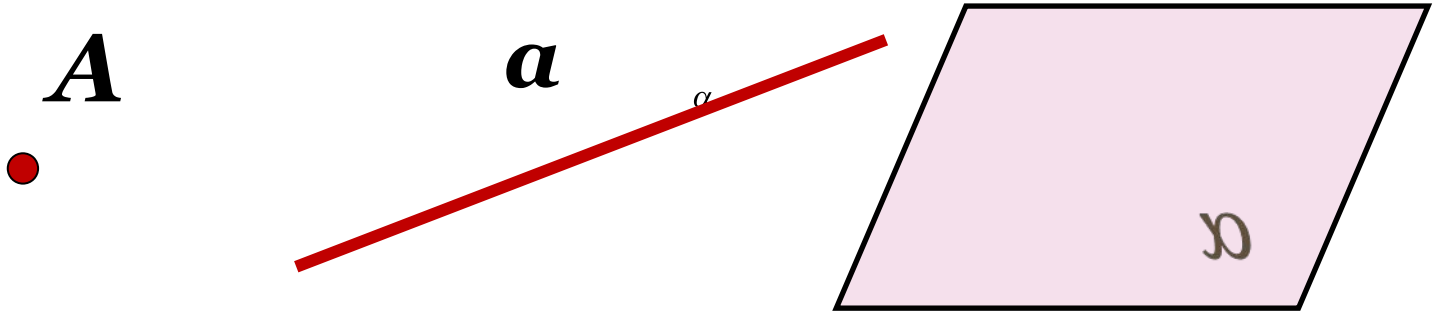

Точка

A, B, C, …

Прямая

a, b, c,

AB, BC,

CD,

Плоскость

$\alpha; \beta; \gamma$

ГЕОМЕТРИЧЕСКИЕ ТЕЛА:

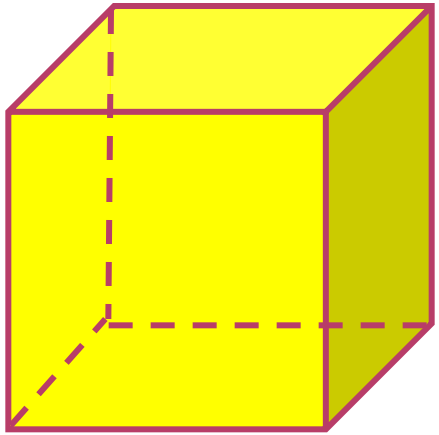

Куб

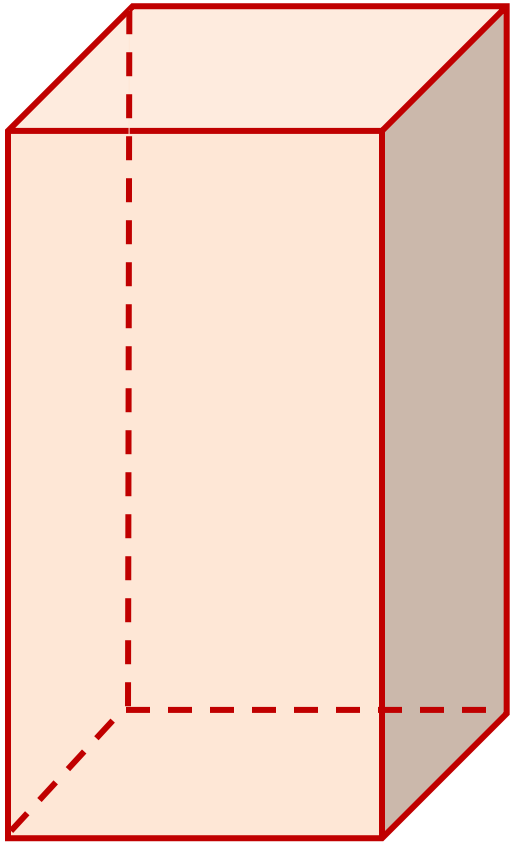

Параллелепипед

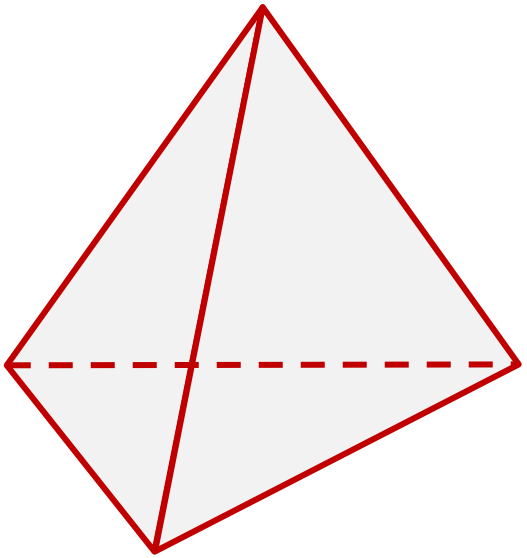

Тетраэдр

Геометрические понятия

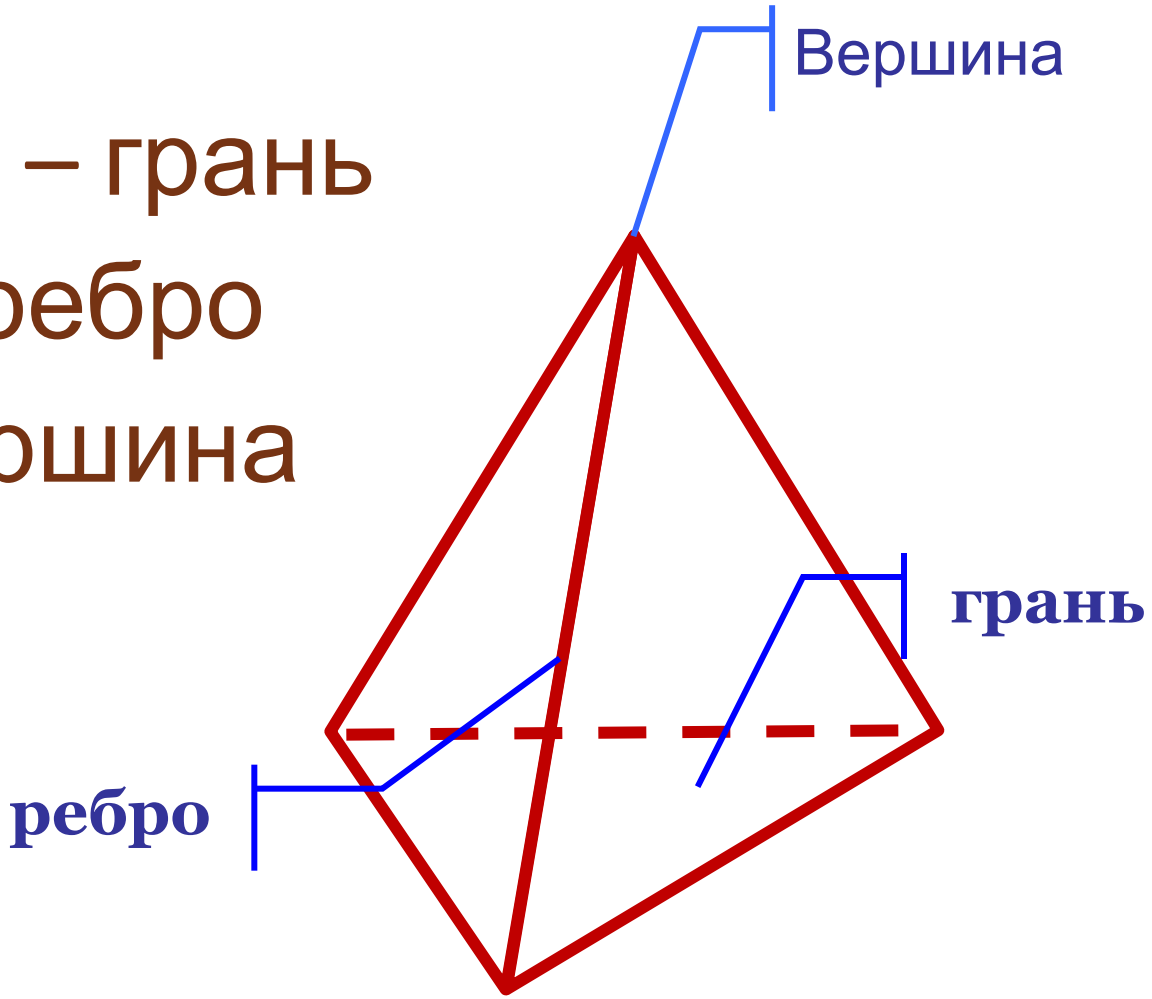

- Плоскость – грань
- Прямая – ребро
- Точка – вершина

Аксиома

(от греческого axíõma – принятие положения)

Исходное положение научной теории, принимаемое без доказательства.

АКСИОМЫ стереометрии

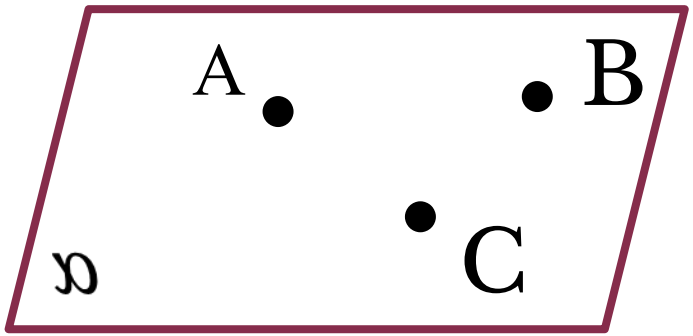

А1. Через любые три точки, не лежащие на одной прямой, проходит плоскость, и притом только одна.

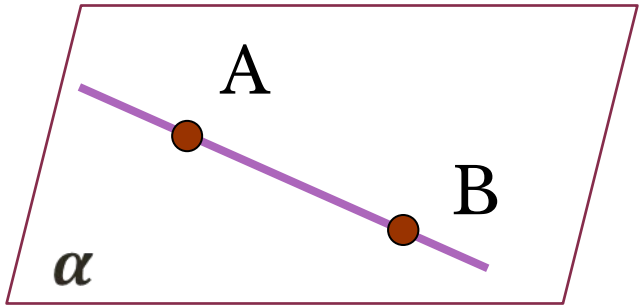

А2. Если две точки прямой лежат в плоскости, то все точки прямой лежат в этой плоскости.

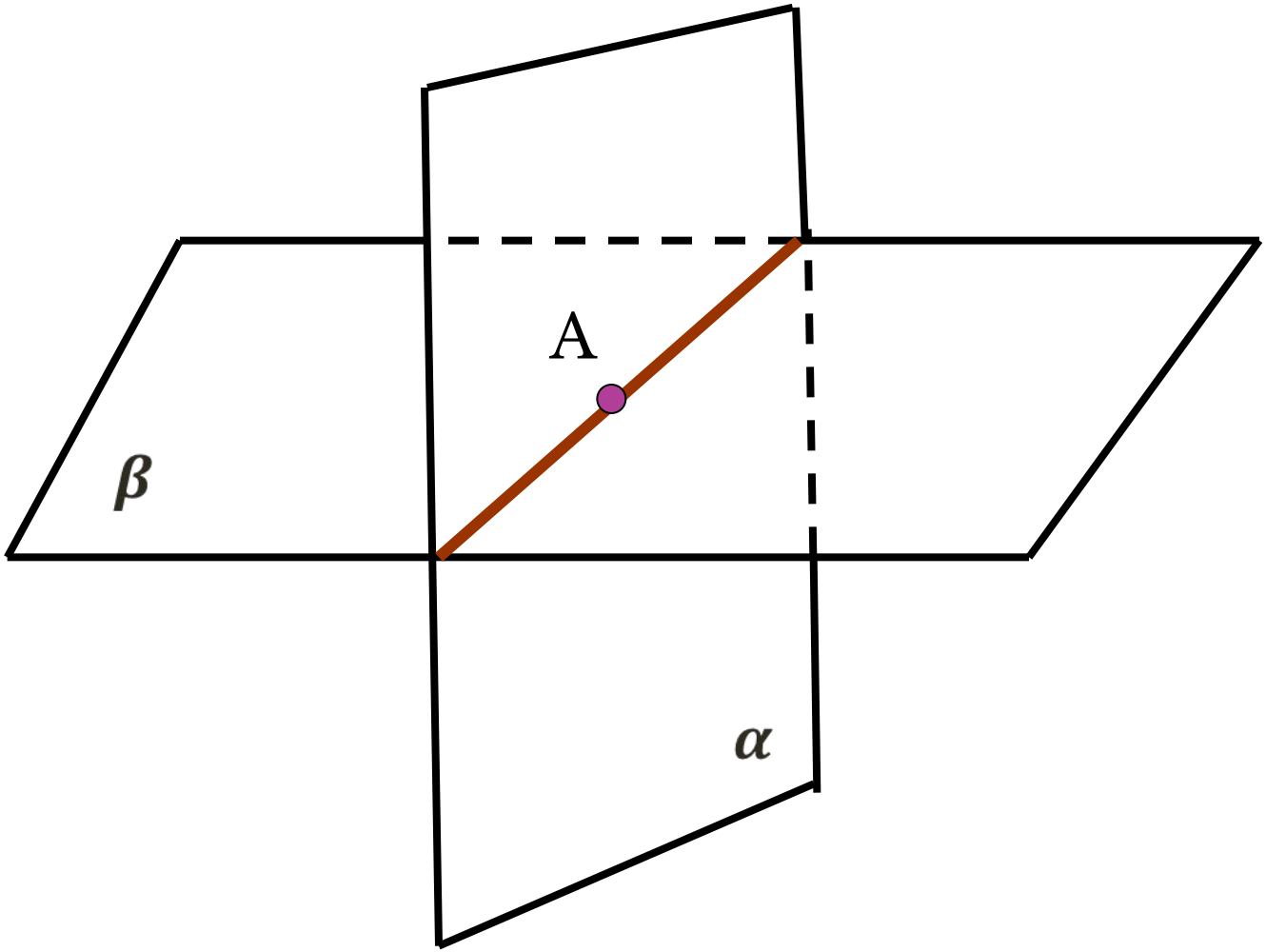

А3. Если две плоскости имеют общую точку, то они имеют общую прямую, на которой лежат все общие точки этих плоскостей.

Аксиомы стереометрии описывают:

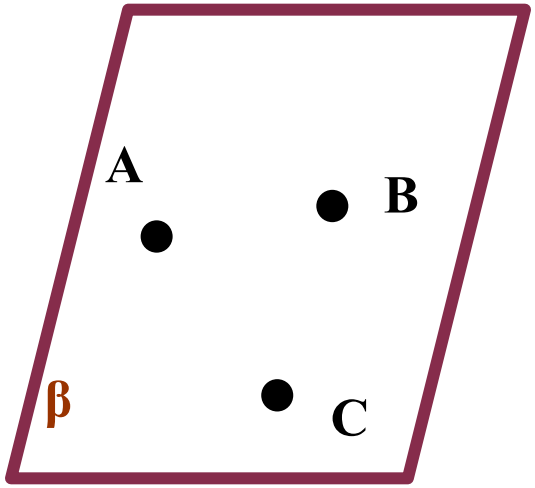

A1

Способ задания плоскости

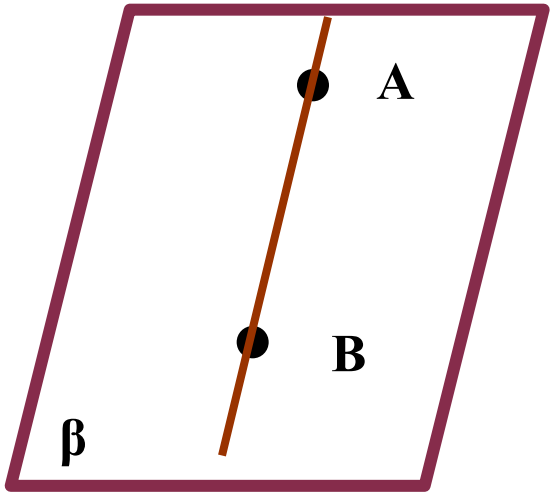

A2

Взаимное расположение прямой и плоскости

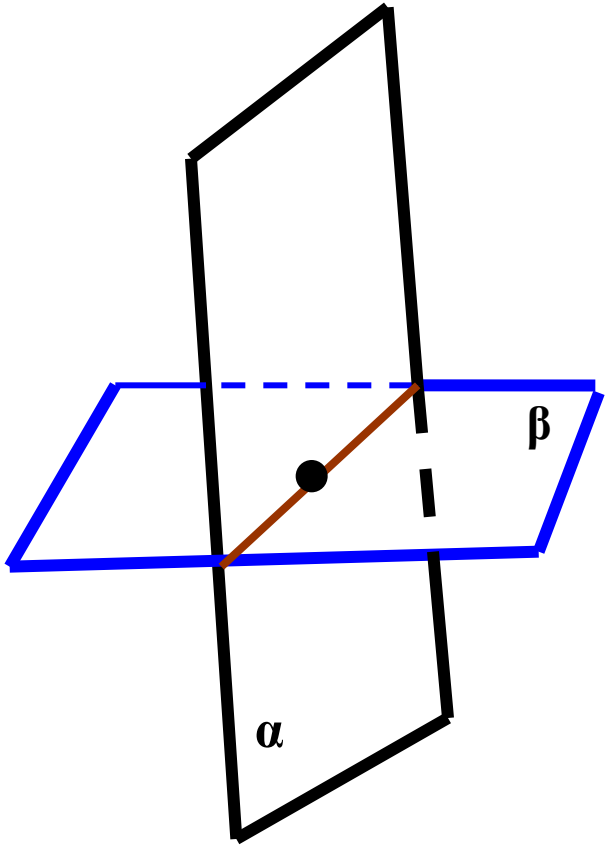

A3

Взаимное расположение плоскостей

Способы задания плоскости

1.

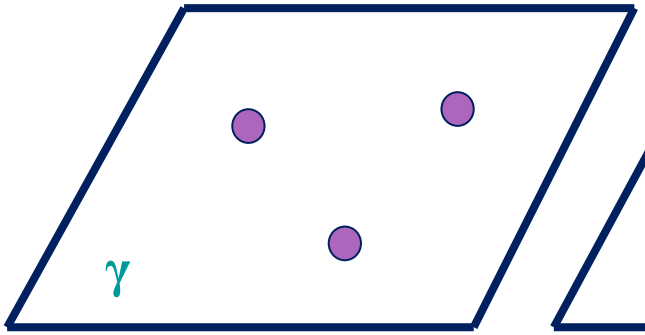

Плоскость можно провести через три точки

Аксиома 1

2.

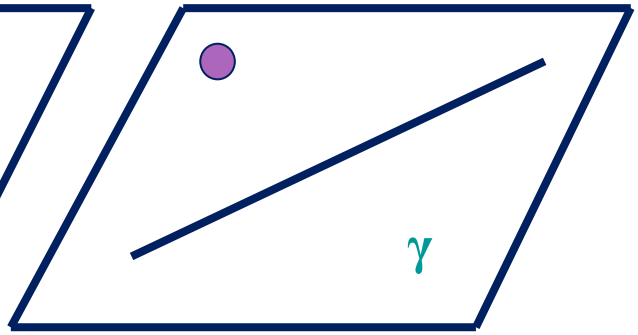

Можно провести через прямую и не лежащую на ней точку

Теорема 1

3.

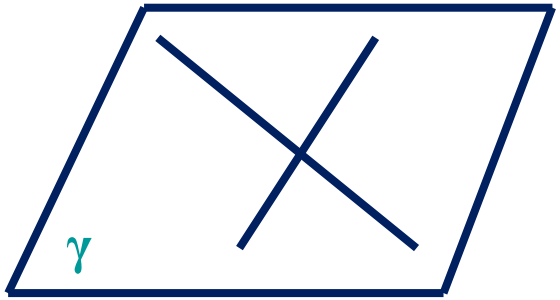

Можно провести через две пересекающиеся прямые

Теорема 2

Взаимное расположение прямой и плоскости

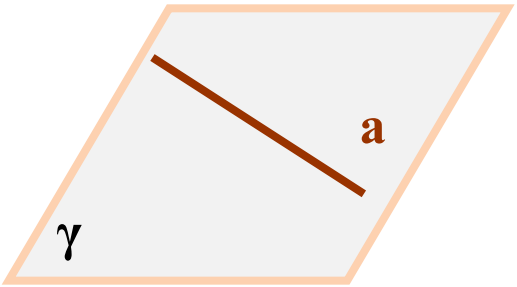

Прямая лежит в плоскости

Множество общих точек

$a \in \gamma$

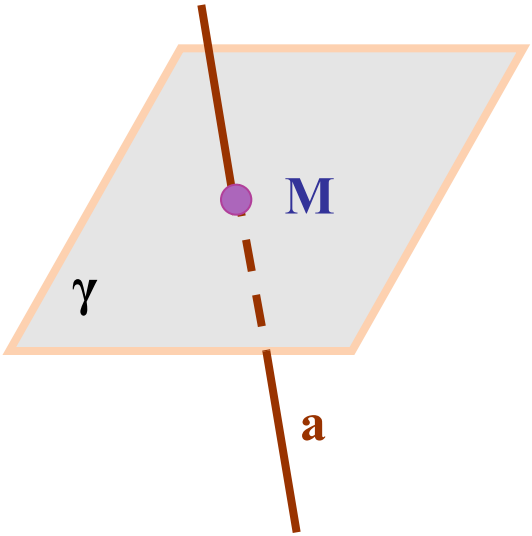

Прямая пересекает плоскость

Единственная общая точка

$\alpha \cap \gamma = M$

Прямая и плоскость

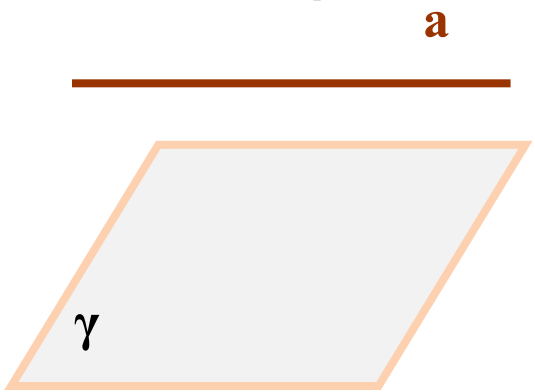

Не имеют общих точек

Нет общих точек

$a \notin \gamma$

Следствия из аксиом стереометрии

Т 1	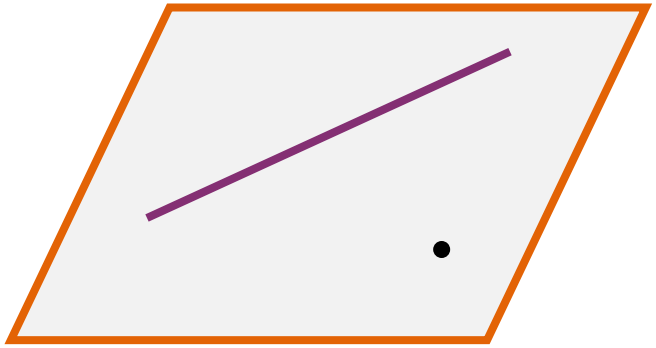	**Через прямую и не лежащую на ней точку проходит плоскость, и притом только одна.**
Т 2	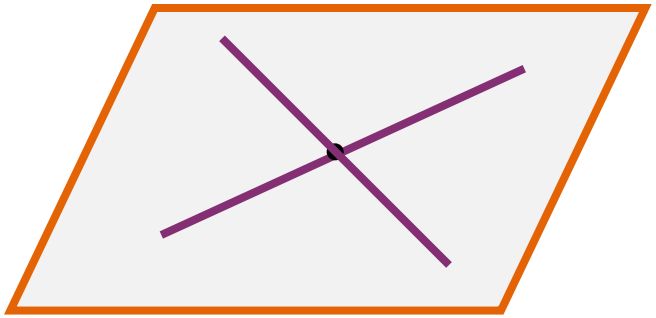	**Через две пересекающиеся прямые проходит плоскость, и притом только одна.**

Прочти чертеж

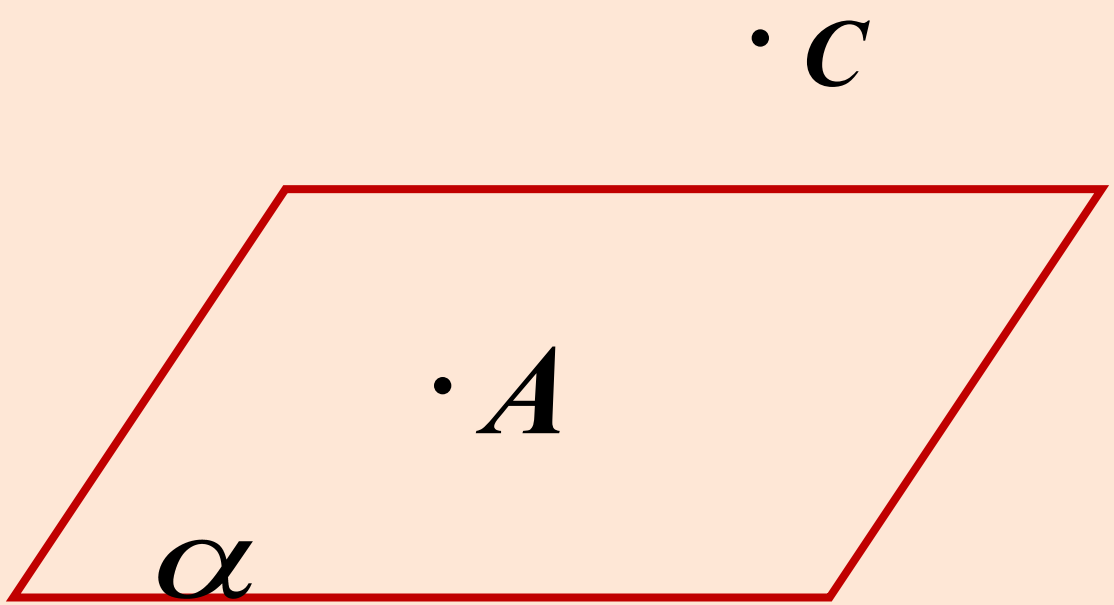

$A \in \alpha \quad C \notin \alpha$

Прочти чертеж

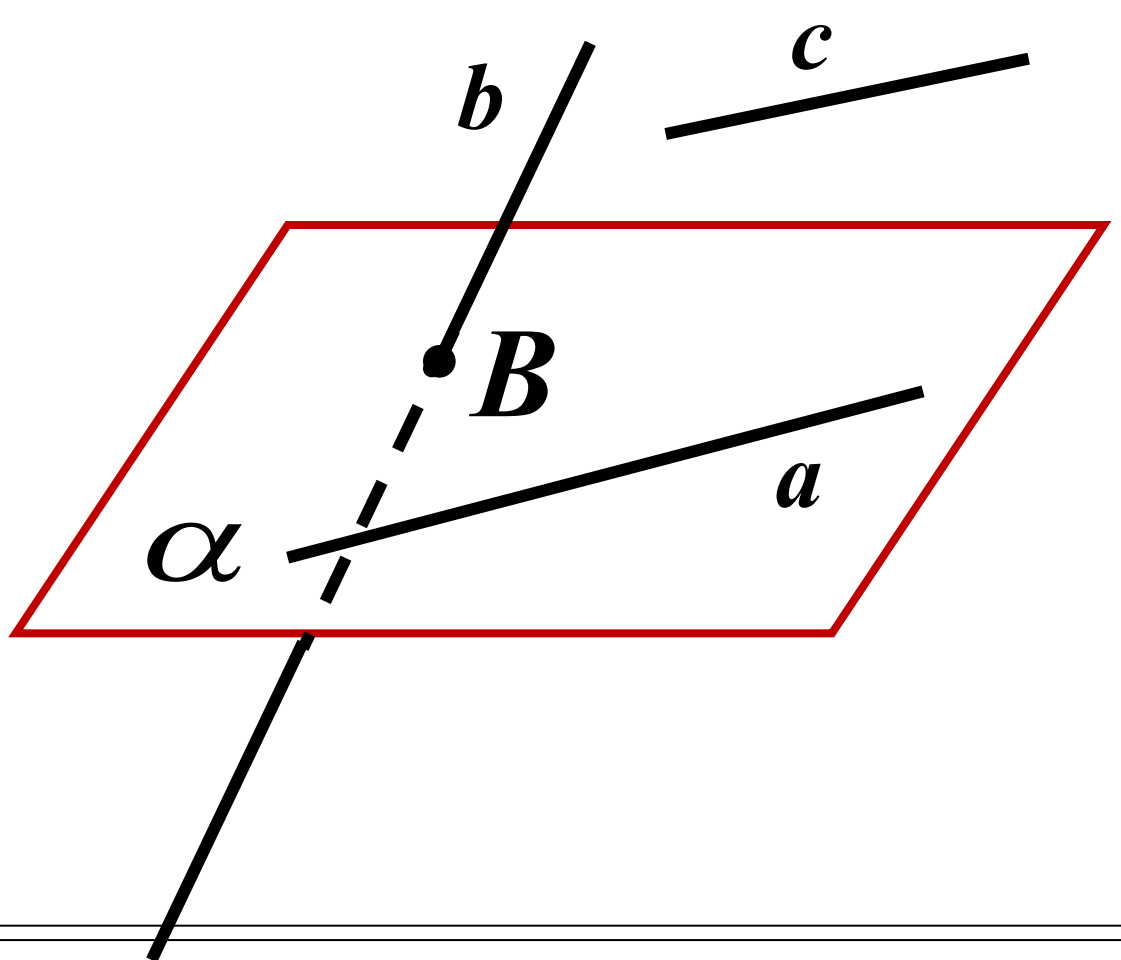

$a \in \alpha$

$b \cap \alpha = B$

$c \notin \alpha$

Прочти чертеж

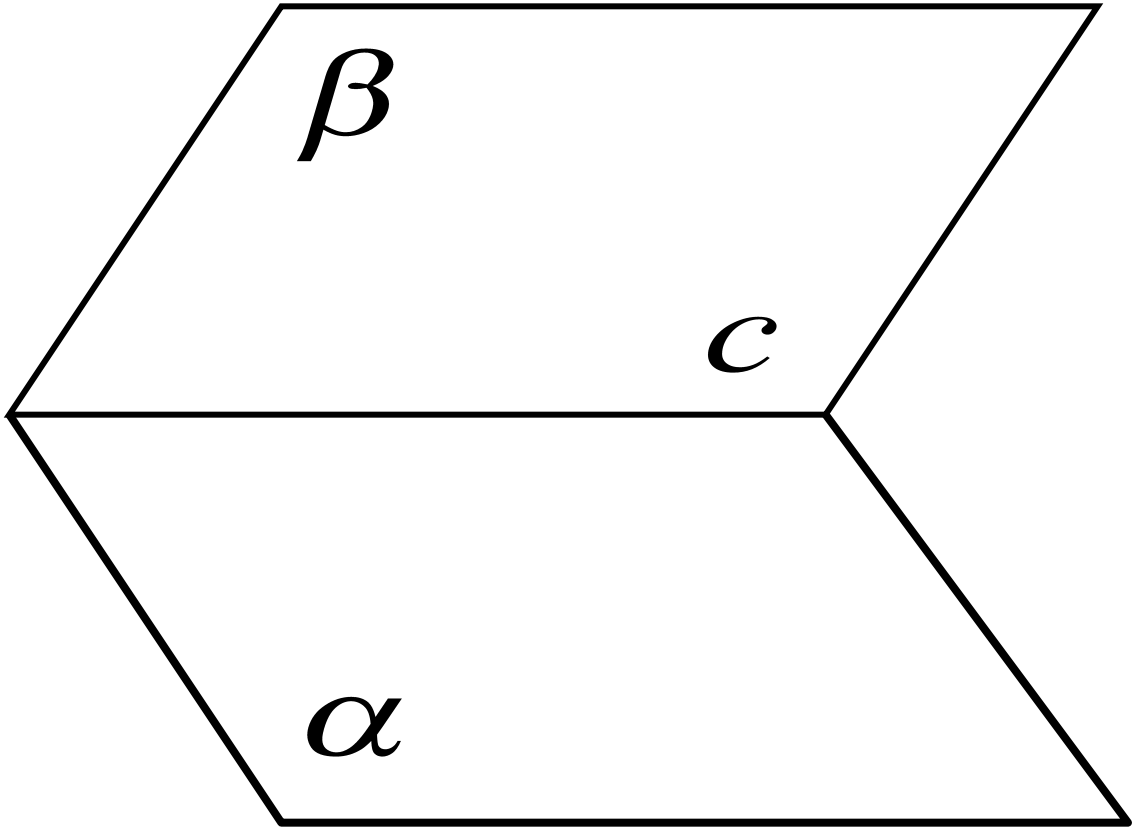

$\alpha \cap \beta = c$

Самостоятельная работа

1 вариант.	2 вариант
1. Назовите основные фигуры на плоскости.	1. Назовите основные фигуры в пространстве.
2. Сформулируйте аксиому A_2	2. Сформулируйте аксиому A_1
3. Могут ли прямая и плоскость иметь две общие точки?	3. Сколько плоскостей можно провести через прямую и не лежащую на ней точку?
4. Сколько плоскостей можно провести через три точки?	4. Сформулируйте аксиому A_3
5. Сколько может быть общих точек у прямой и плоскости?	5. Могут ли прямая и плоскость иметь одну общую точку?