Объём прямоугольного параллелепипеда

ФИЛИН Павел Владимирович
МБОУ СОШ № 46 г. Брянска

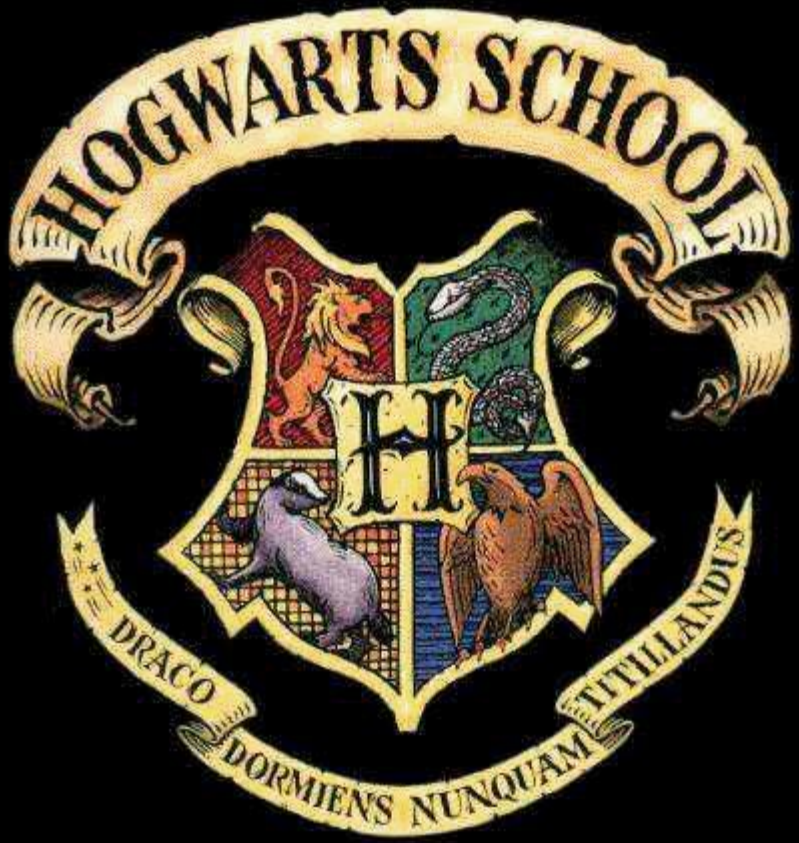
HOGWARTS SCHOOL
DRACO DORMIENS NUNQUAM TITILLANDUS

«Дорогой Хагрид!

Оставляю под Вашим присмотром

Цель урока – помочь спасти редкое животное!

аквариум, так как на суше его можно держать максимум два дня, после чего он неизбежно погибнет. Сегодня на закате истекают вторые сутки, которые дракон проводит в пагубной для него обстановке, поэтому Вам следует поторопиться с поиском нужного аквариума. Он должен быть в форме прямоугольного параллелепипеда, вместимостью не менее 500 литров, но и не более 800, его рёбра должны быть сделаны из жёлтого золота, а грани из зелёного изумруда. Умоляю Вас – не дайте дракону умереть!»

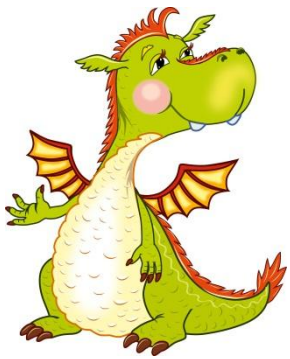

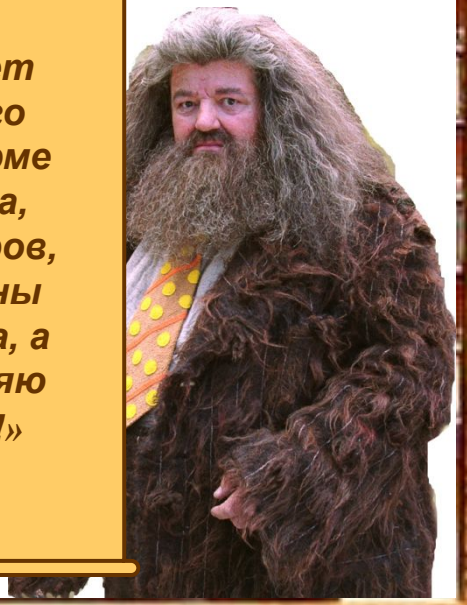

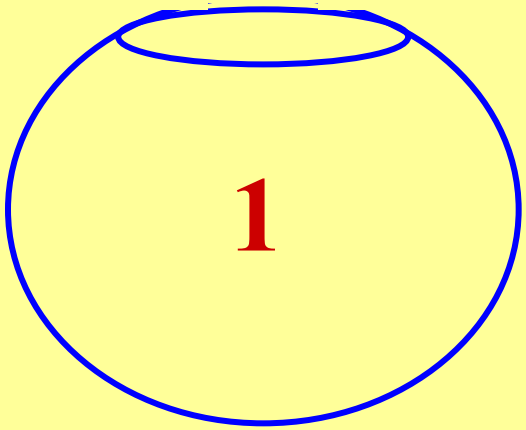
1

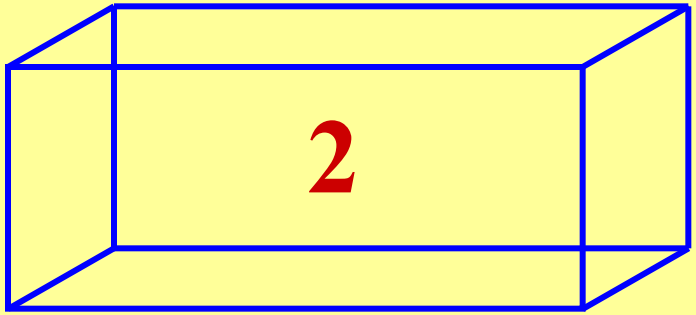
2

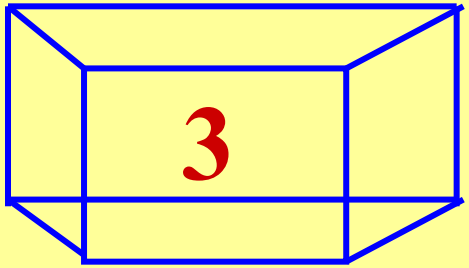
3

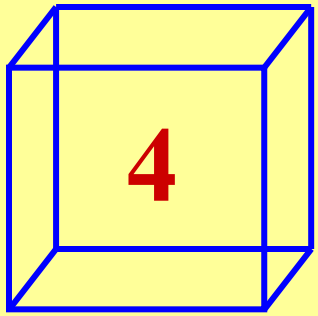
4

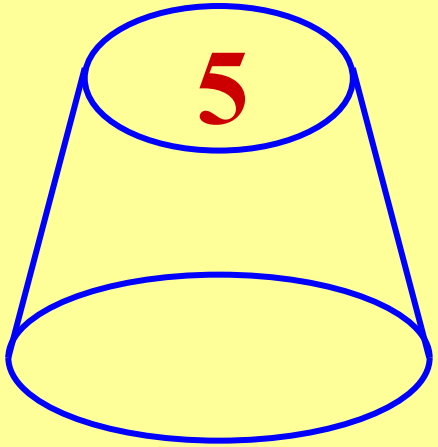
5

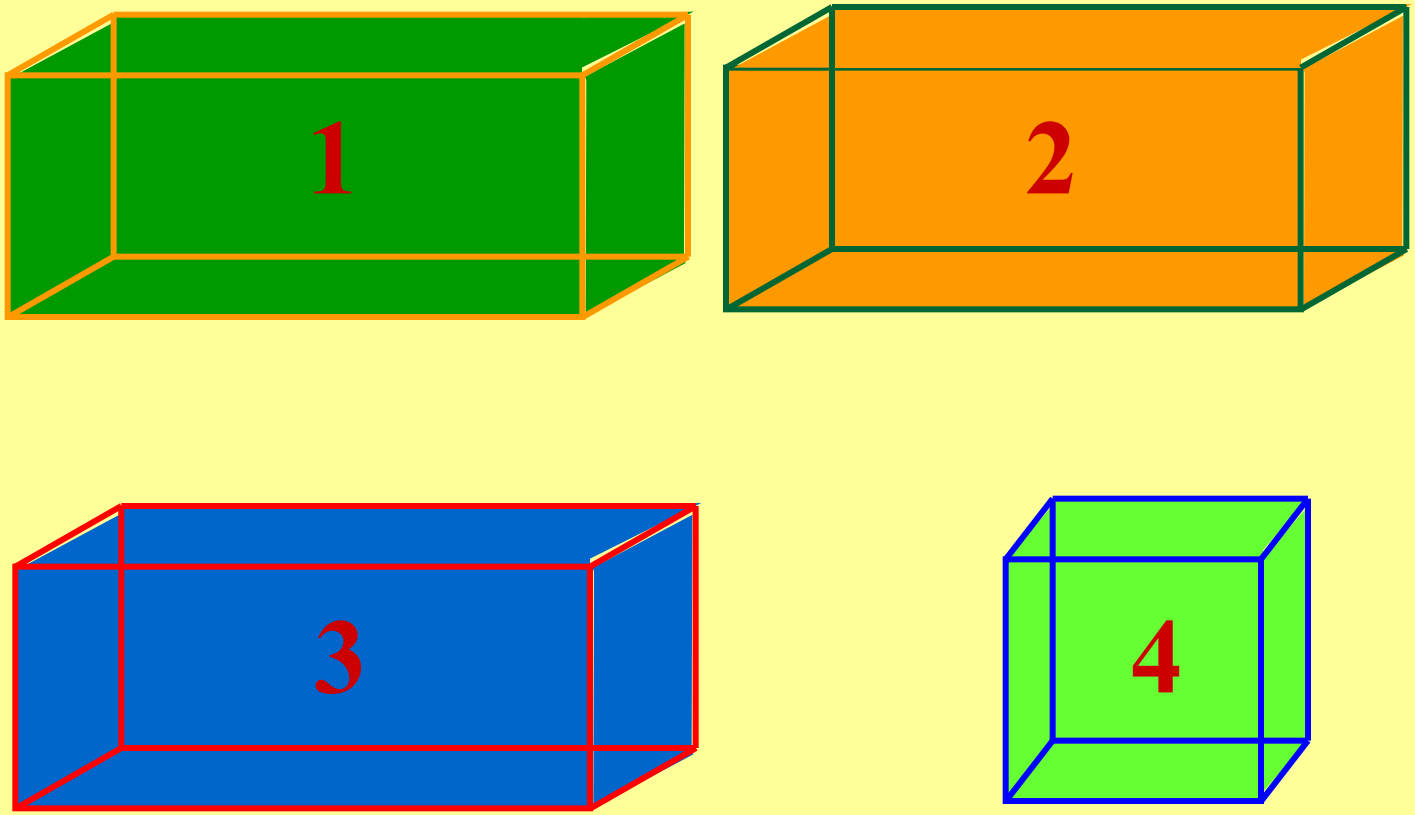
1
2
3
4

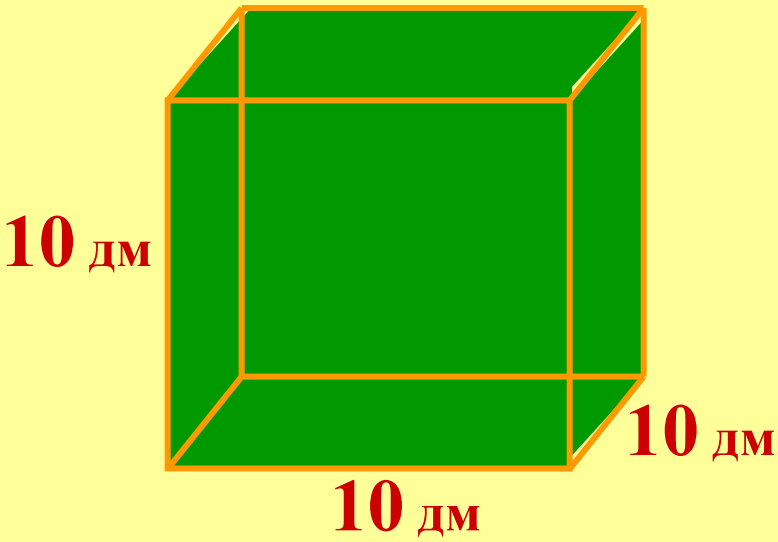
10 дм
10 дм
10 дм

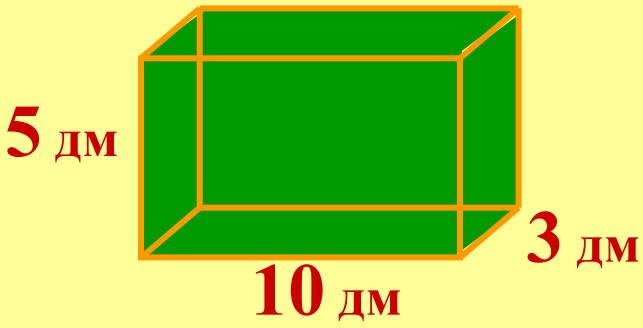
5 дм
3 дм
10 дм

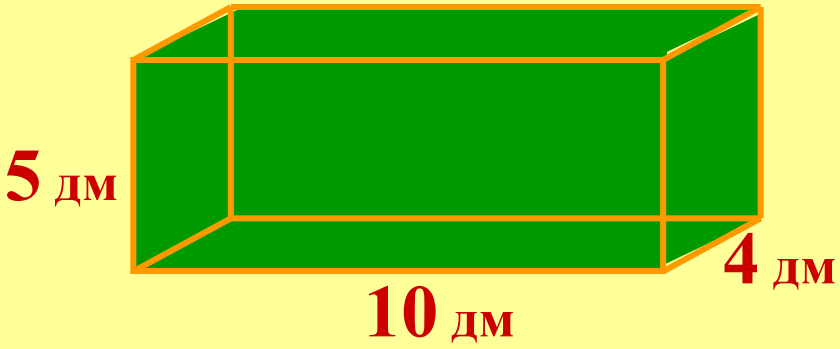
5 дм
4 дм
10 дм

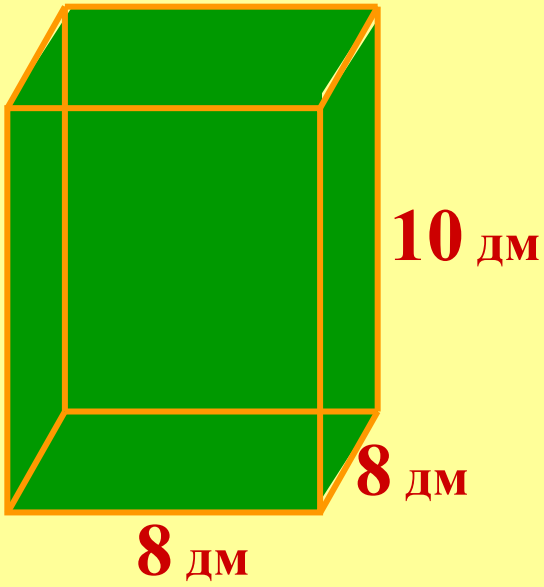
10 дм
8 дм
8 дм

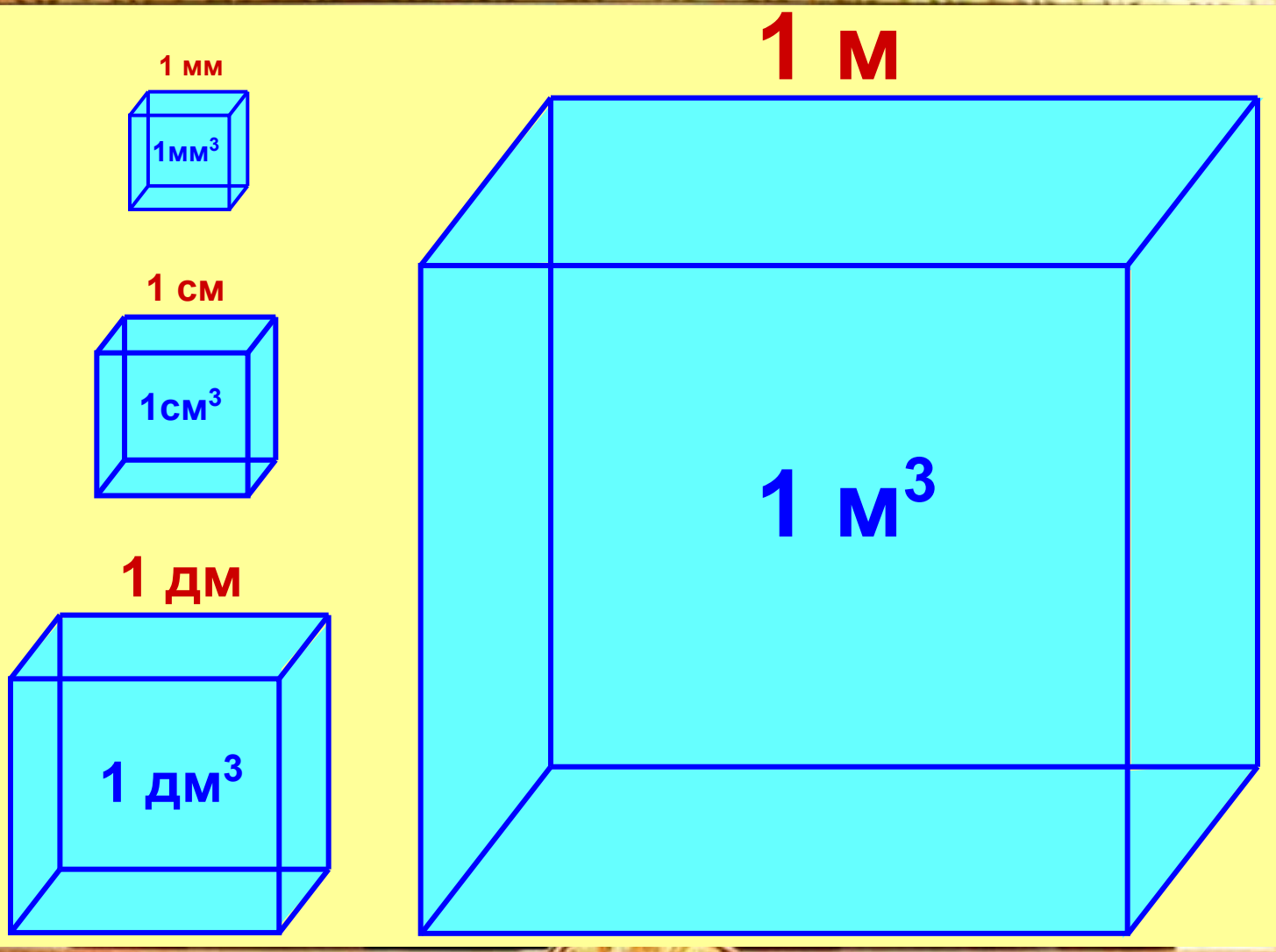
1 мм
1мм³
1 см
1см³
1 дм
1 дм³
1 м
1 м³

Объём прямоугольного параллелепипеда

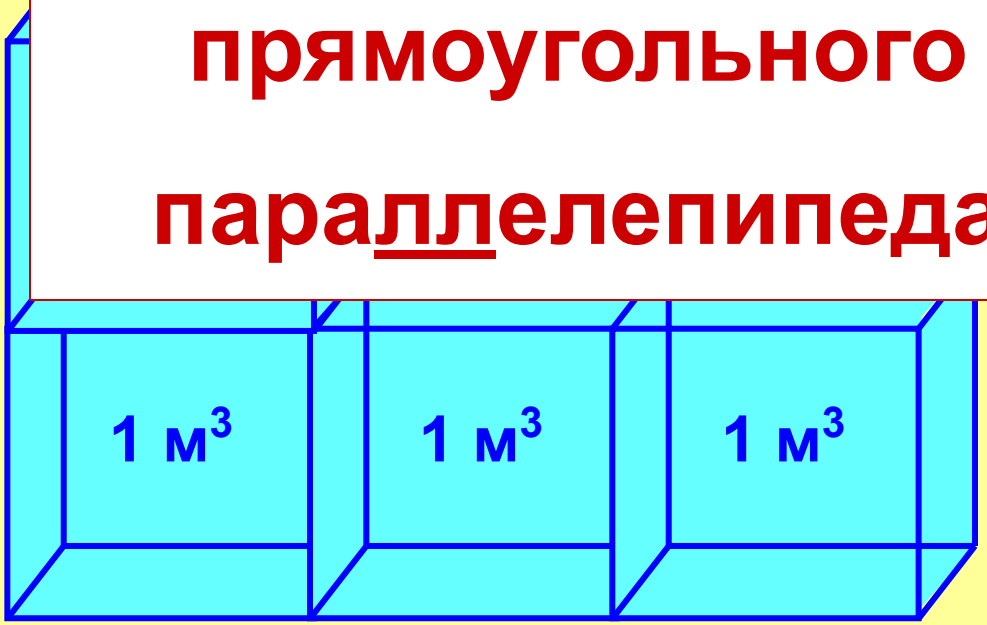

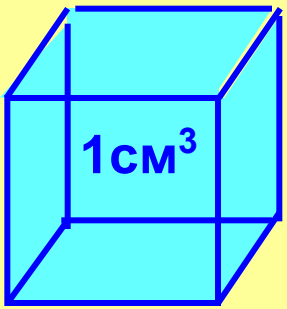

= 4м^3

Volume(лат.) - *объём*

$$V = abc$$

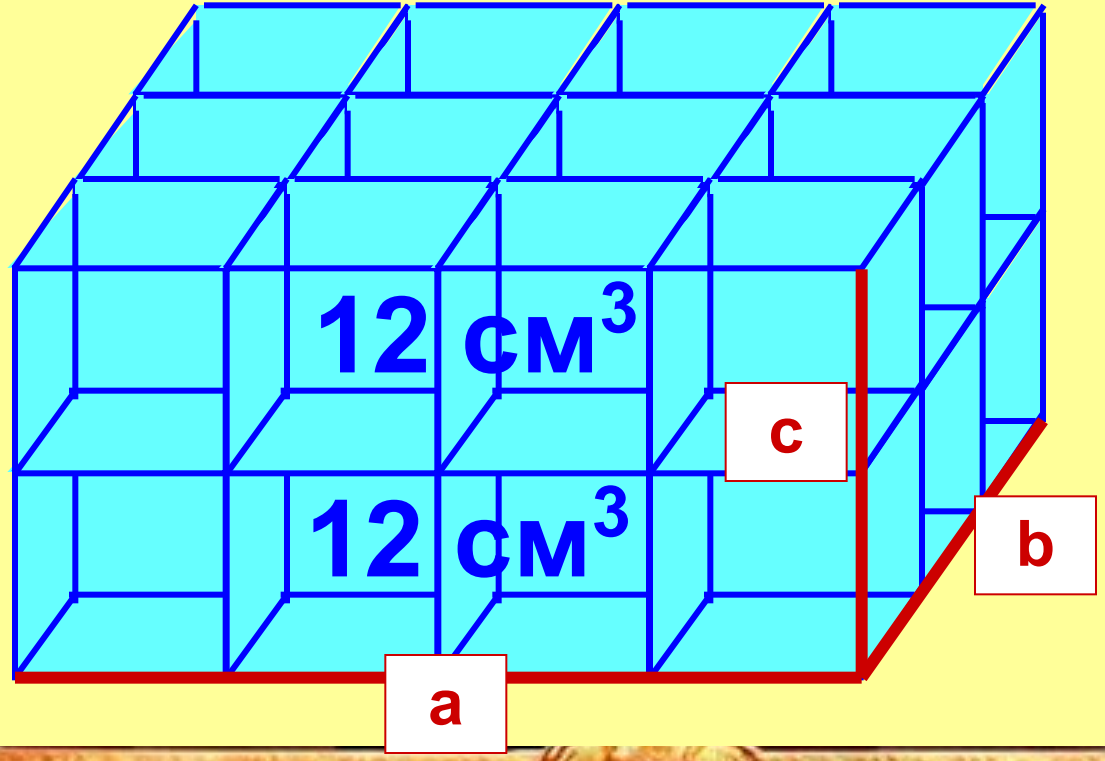

$10 \cdot 10 \cdot 10 = 1000$ см^3

$1 \cdot 1 \cdot 1 = 1$ дм^3

1 дм^3 = 1000 см^3

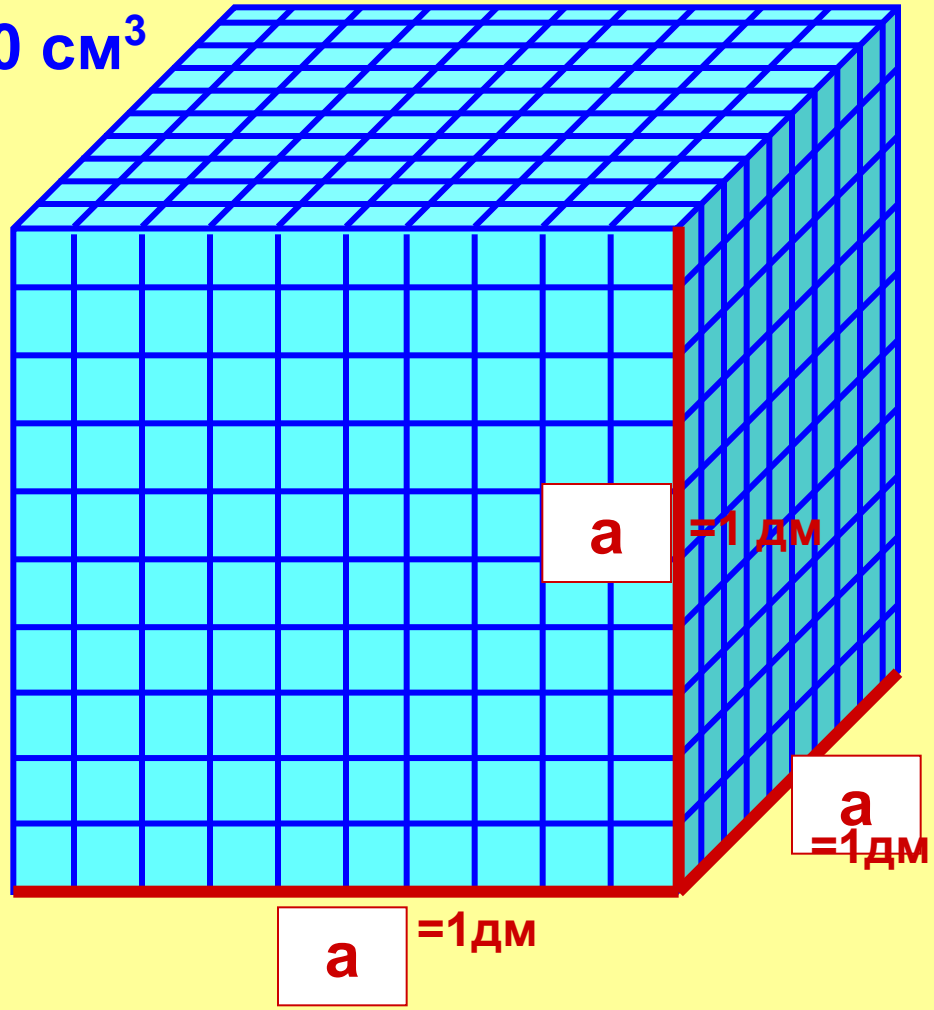

$V_к = ааа$

или

$V_к = a^3$

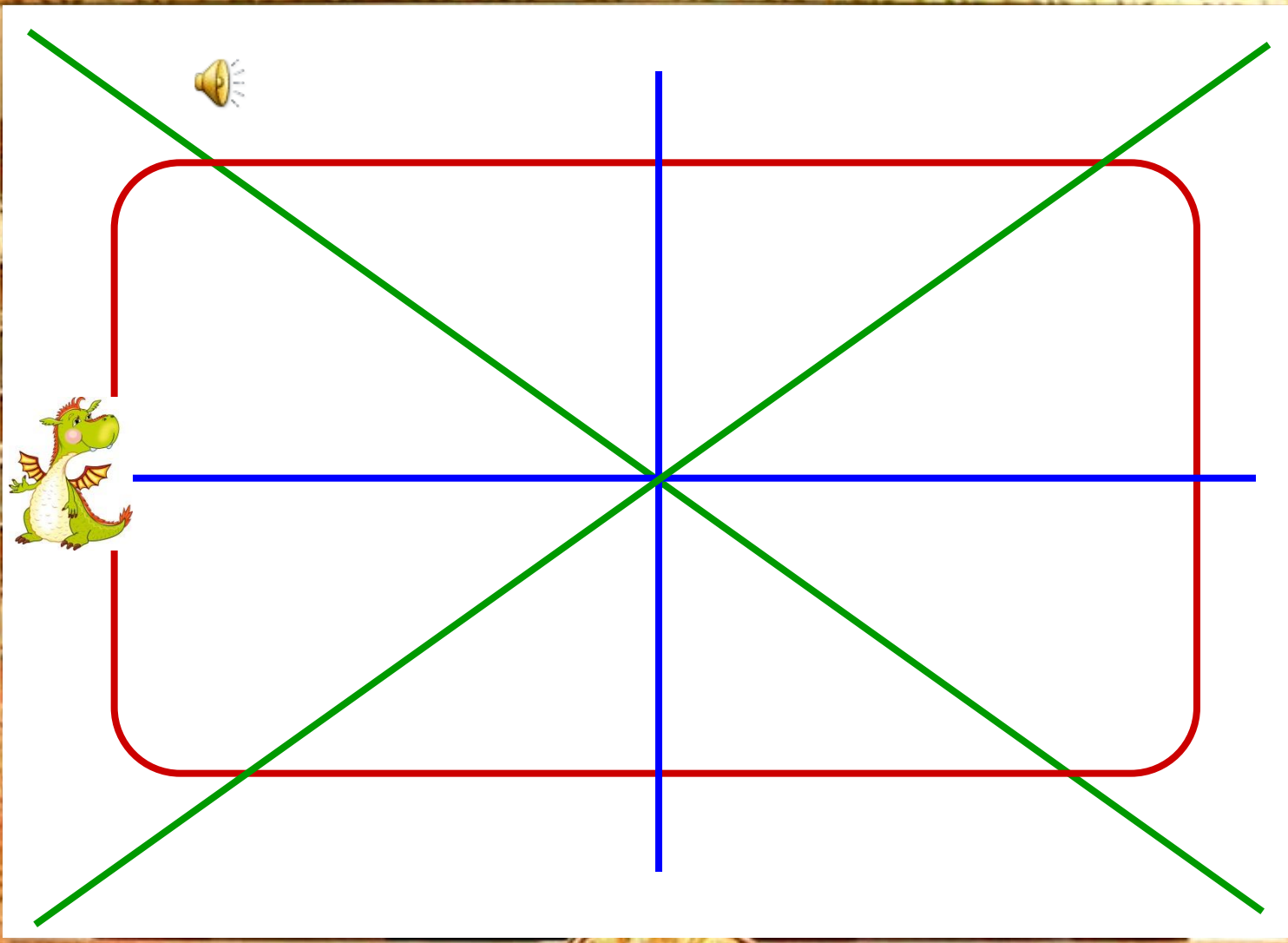

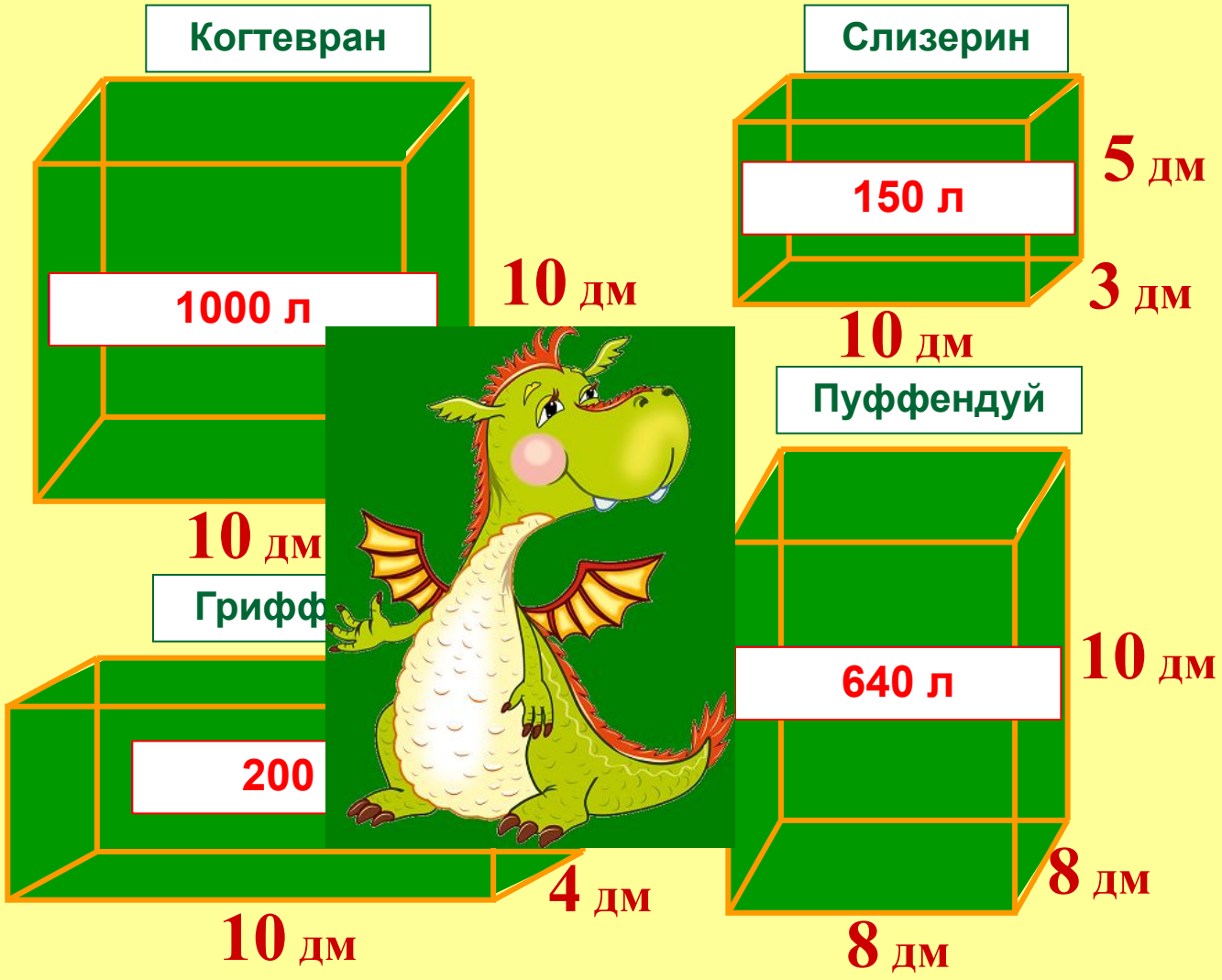
Когтевран
1000 л
10 дм
10 дм
Слизерин
150 л
5 дм
3 дм
10 дм
Пуффендуй
640 л
10 дм
8 дм
8 дм
Гриффф
200
4 дм
10 дм

№	Объём, V	Длина, a	Ширина, b	Высота, h
1	560 дм^3	7 дм	20 дм	
2	720 дм^3	8 дм	9 дм	
3	540 дм^3	10 дм	6 дм	
4	600 дм^3	12 дм	10 дм	
5	630 дм^3	9 дм	10 дм	

$V=abh$

$S=ab$

$S=ab=7\cdot20=140$ дм^2

$h=V:S$

$h=V:S=560:140=4$ дм

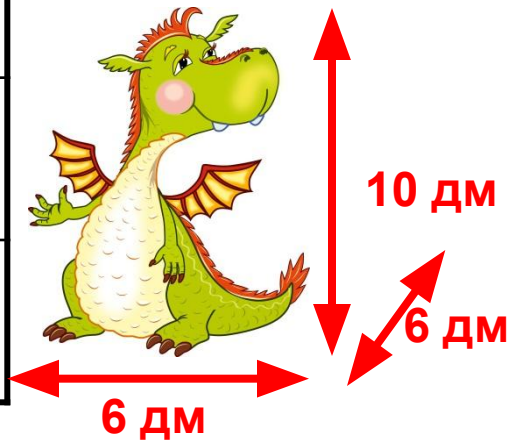

Полумна

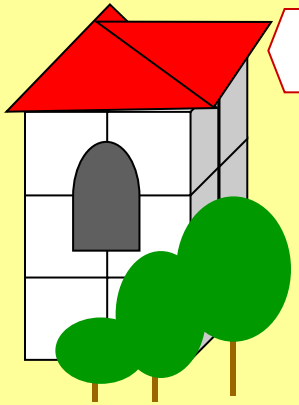

$V=4\cdot4\cdot6=96м^3$

Гермиона

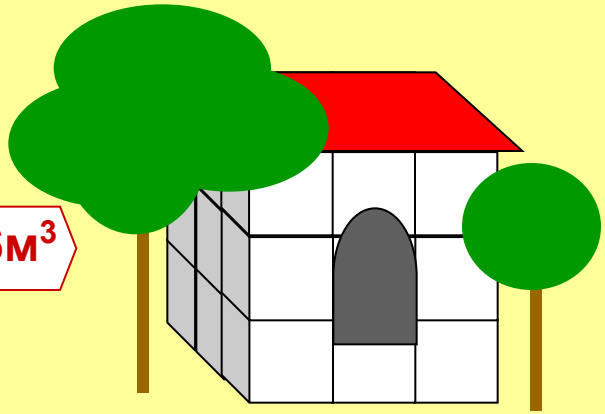

$V=6\cdot6\cdot6=216м^3$

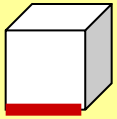

2м

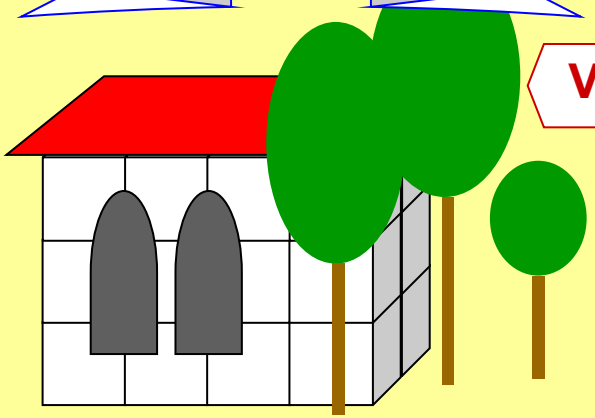

Уизли

$V=8\cdot4\cdot6=192м^3$

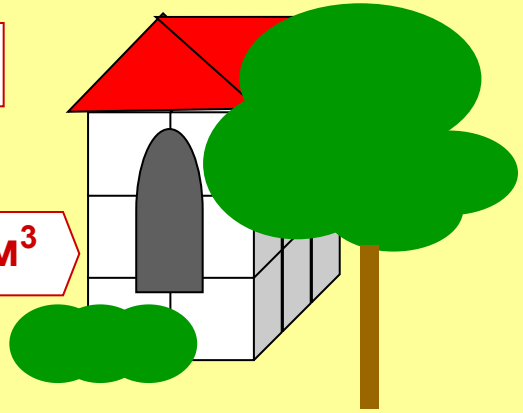

Долгопупс

$V=4\cdot6\cdot6=144м^3$

Задание на дом:

1) выучить правило и формулы из учебника п.21;
2) найти единицы измерения объёма в древней Руси и в других странах.

3) № 820(а, в), 821, 823.

3) № 821, длина 1 локоть, ширина 4 метра, высота 20 дюймов, найти объём в галлонах.

4) Из ЕГЭ: во сколько увеличится объём прямоугольного параллелепипеда, если его измерения увеличатся в два раза?

Сегодня на уроке я узнал, что…

Сегодня на уроке я научился…