Математика - 6

Путешествие в город обыкновенных дробей на проспект Умножения

Баталова О.В.,
учитель математики
НРМОУ «Сингапайская СОШ»

Действия над обыкновенными дробями

Сложение

Вычитание

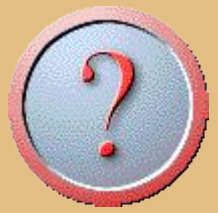

?

Город обыкновенных дробей

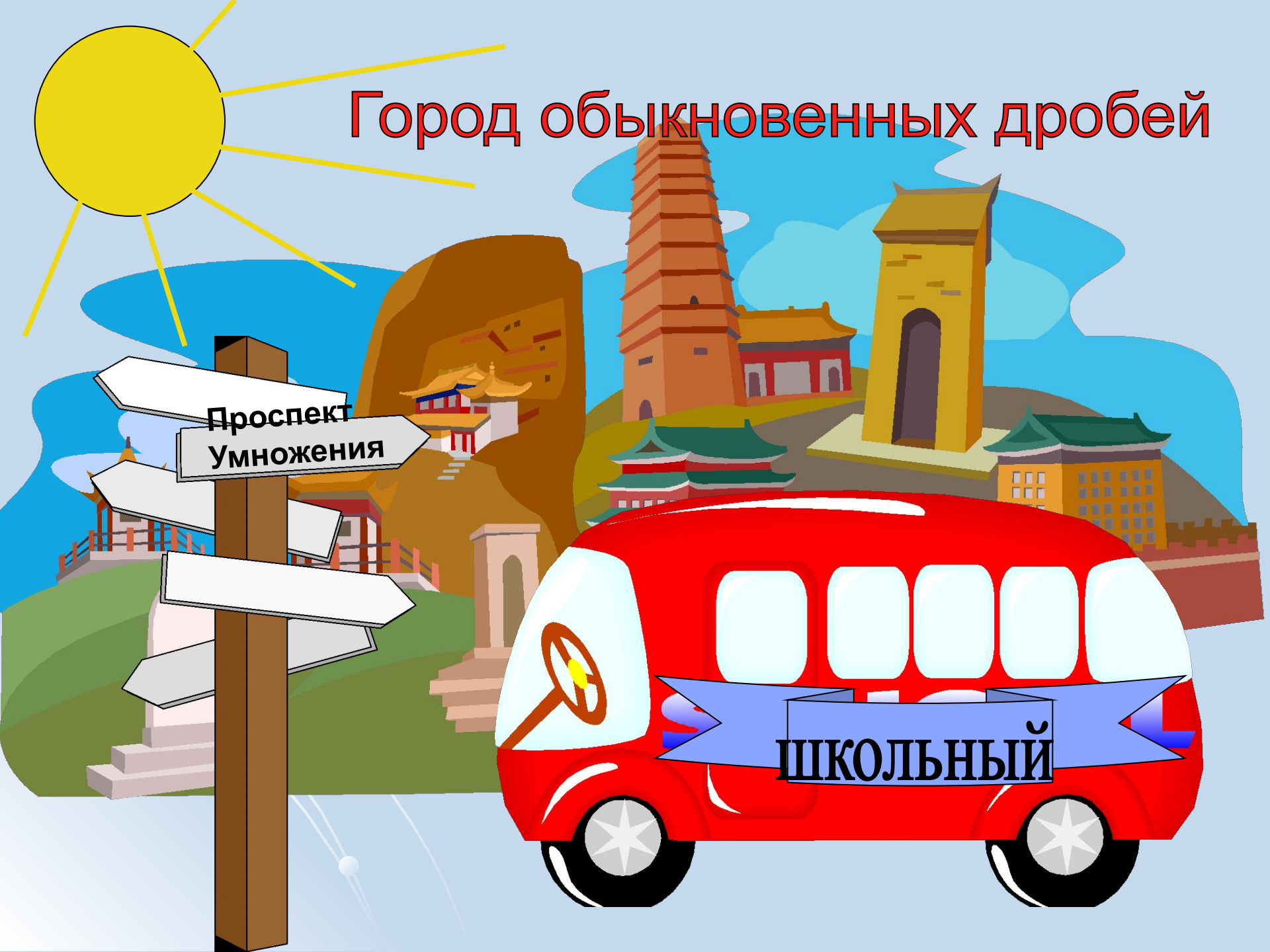

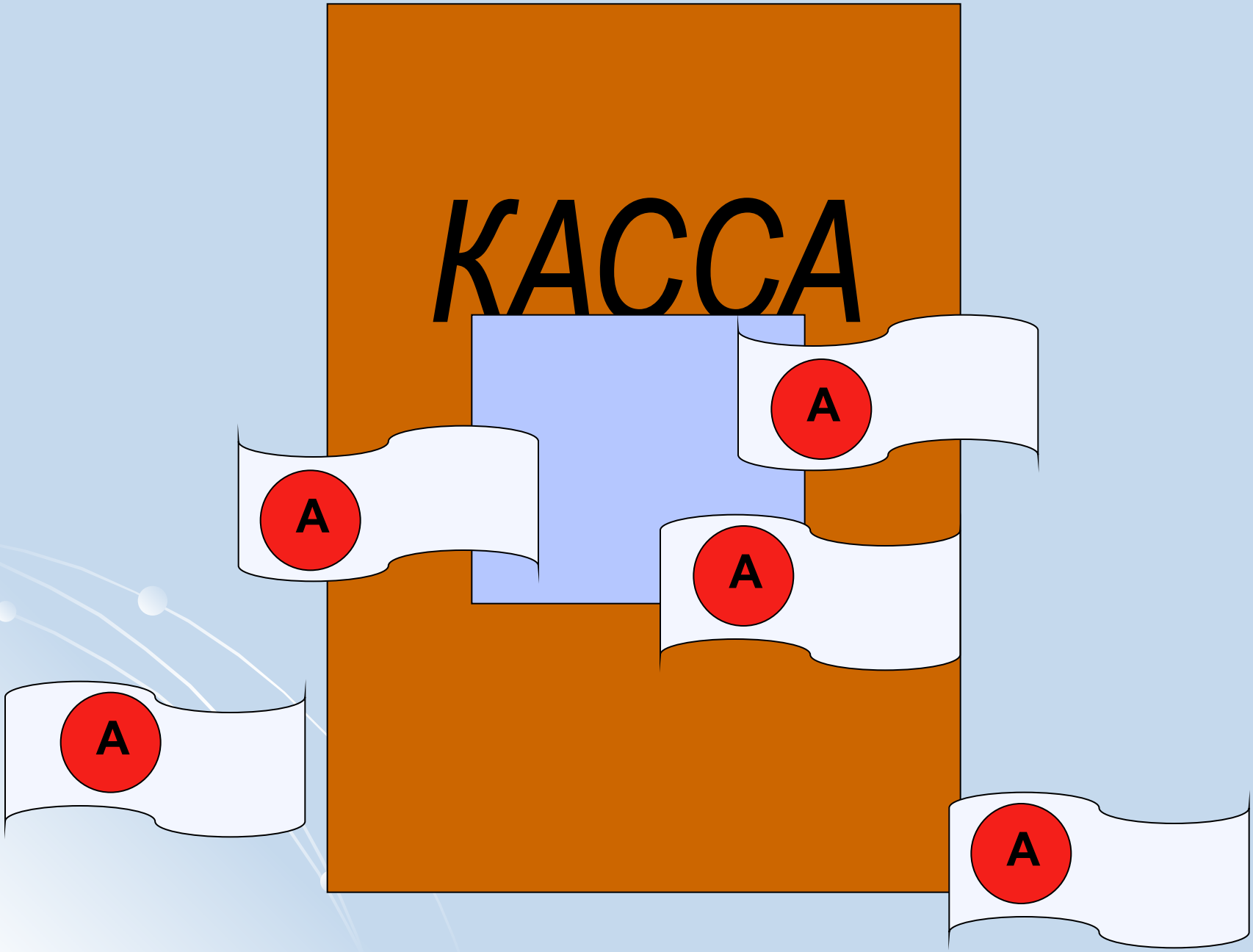
КАССА
А
А
А
А
А

Игра "Дополни предложения"

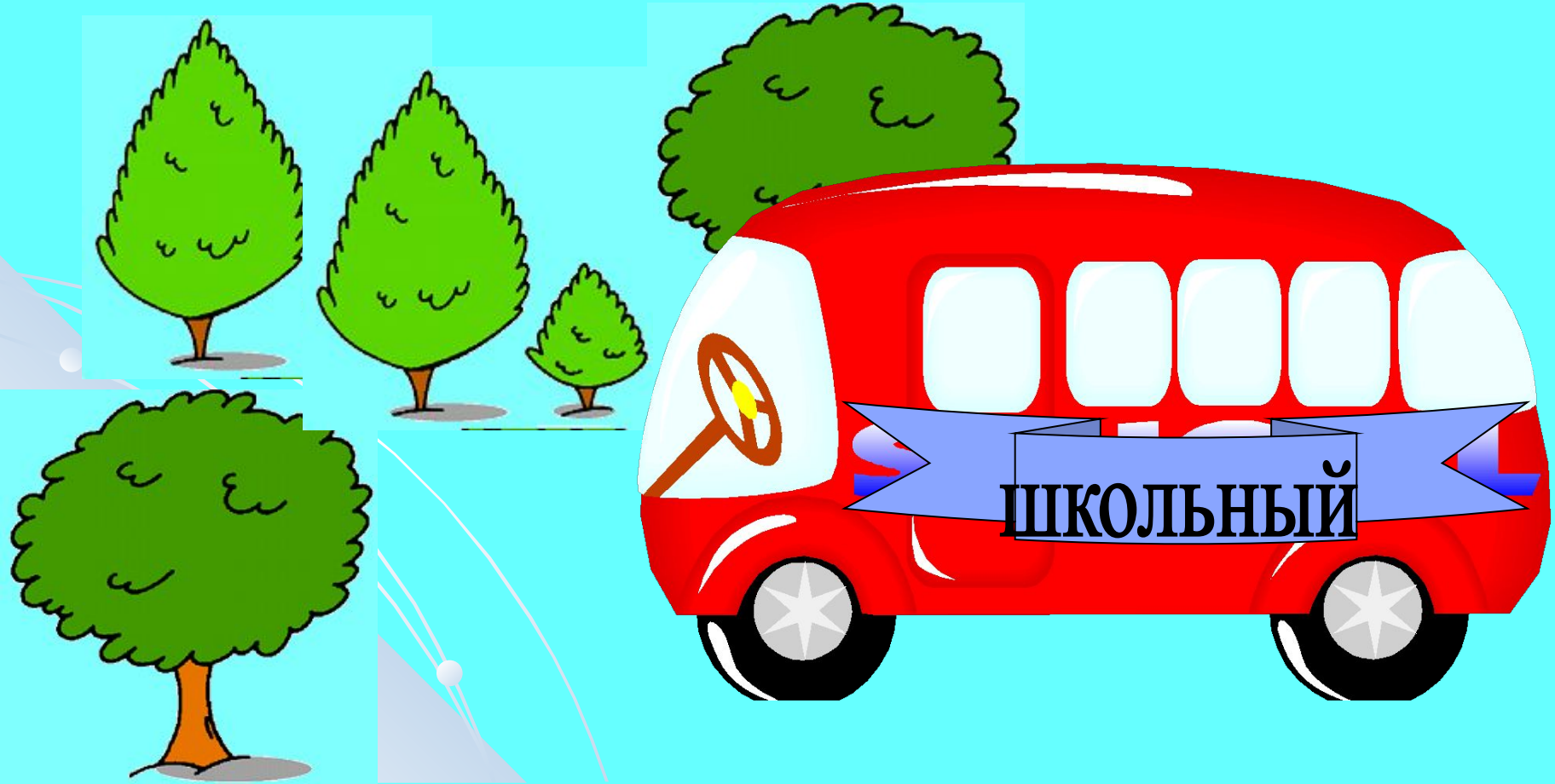

Проблемная

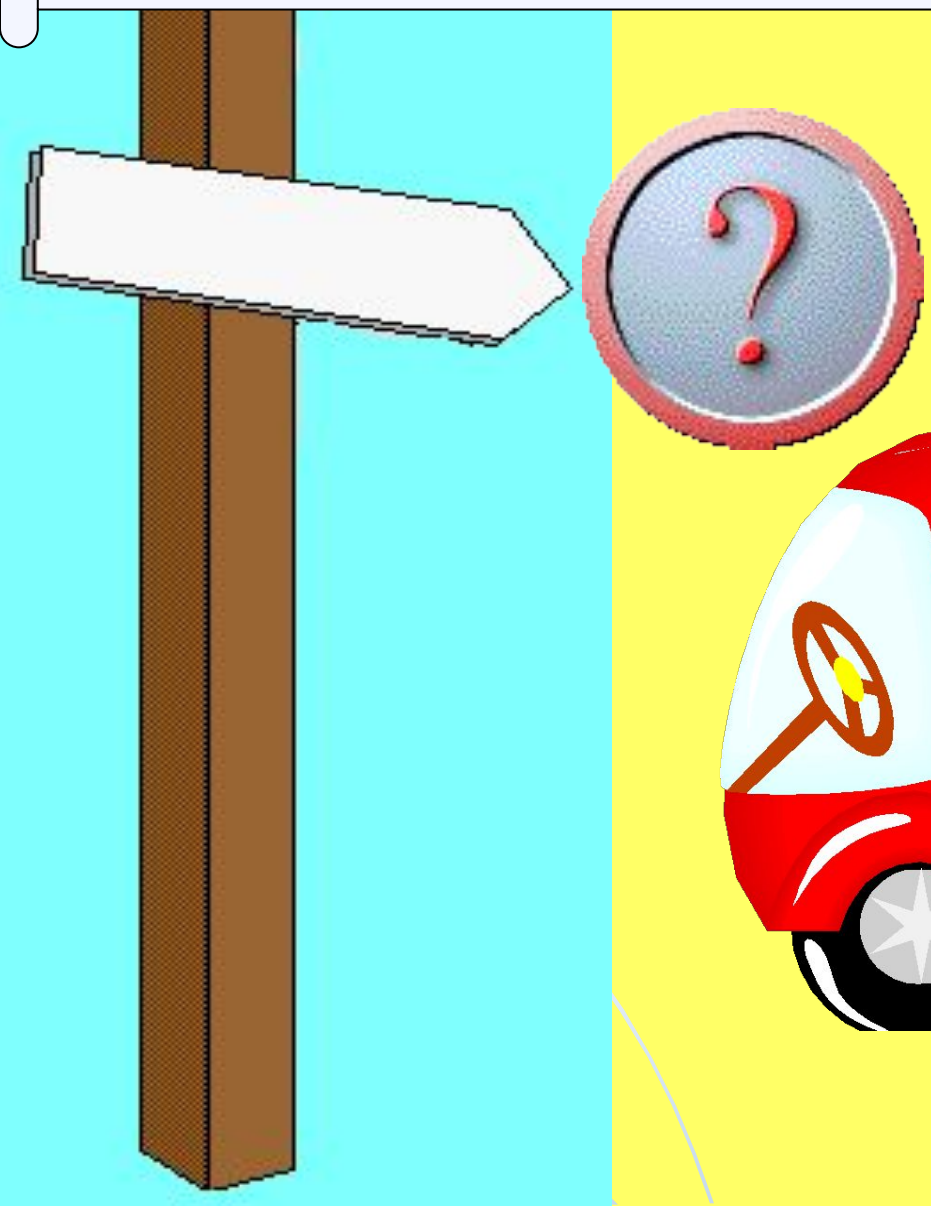

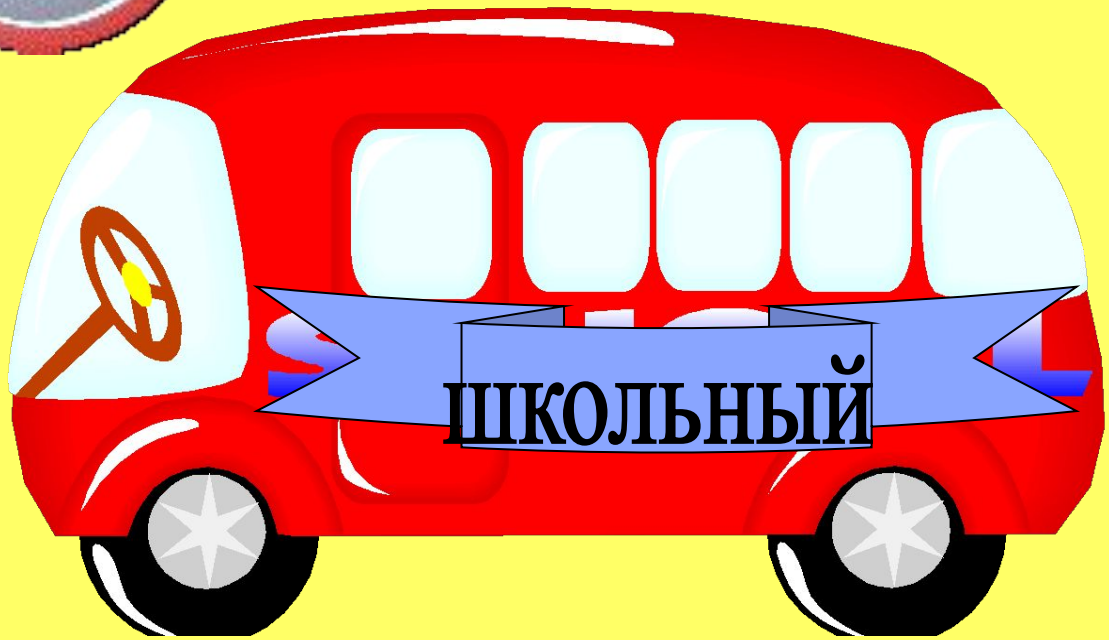

Алгоритмическая

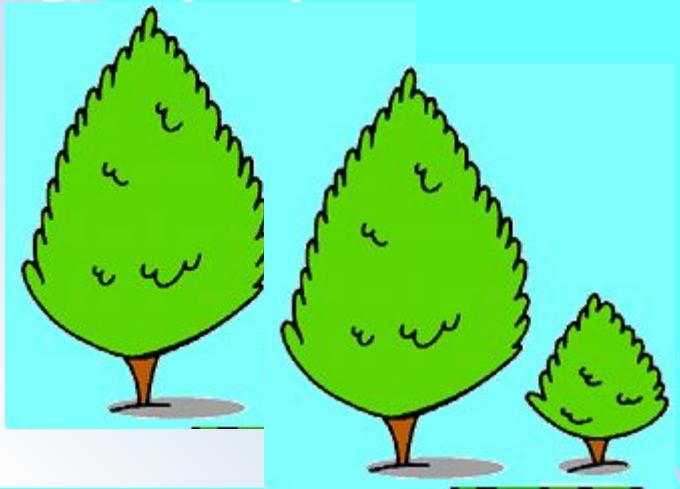

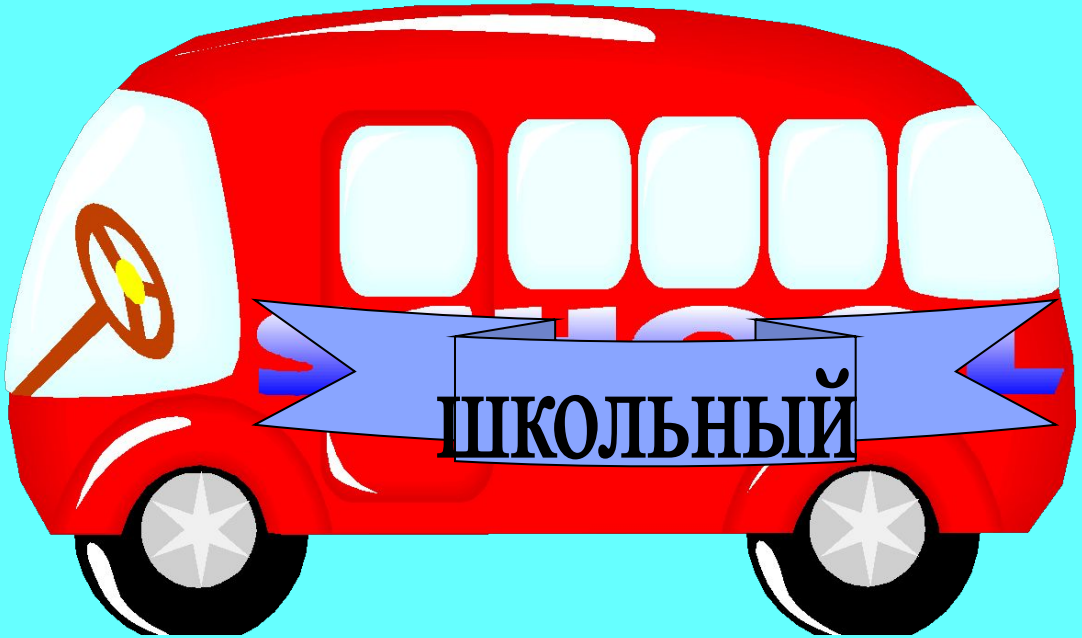

Создайте алгоритм умножения обыкновенных дробей

Графическая

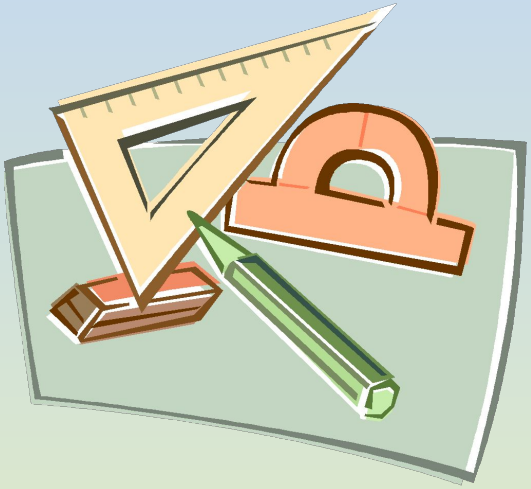

1) $\frac{5}{7} \cdot \frac{3}{4} = \frac{5 \cdot 3}{7 \cdot 4} = \frac{15}{28}$

2) $\frac{2}{3} \cdot \frac{4}{9} = \frac{2 \cdot 4}{3 \cdot 9} = \frac{6 : 3}{27 : 3} = \frac{2}{9}$

3)

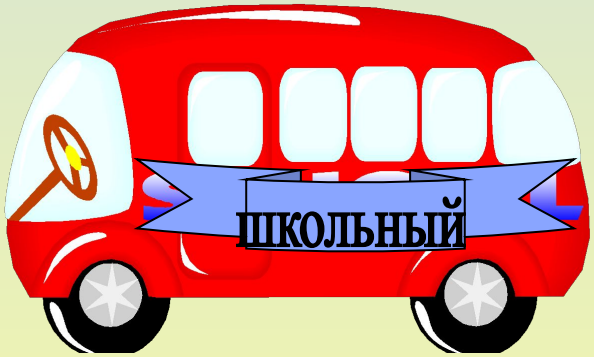

$\frac{10}{9} \cdot \frac{3}{100} = \frac{10 \cdot 3}{9 \cdot 100} = \frac{1}{30}$

4) $\frac{3}{4} \cdot 5 = \frac{3}{4} \cdot \frac{5}{5} = \frac{3 \cdot 5}{4 \cdot 5} = \frac{3}{4}$

5) $\frac{12}{25} \cdot \frac{9}{16} = \frac{12 \cdot 9}{25 \cdot 16} = \frac{3 \cdot 9}{25 \cdot 4} = \frac{27}{100} = 0{,}27$

Ответ ★ ● ★ ● ★

Вычислительная

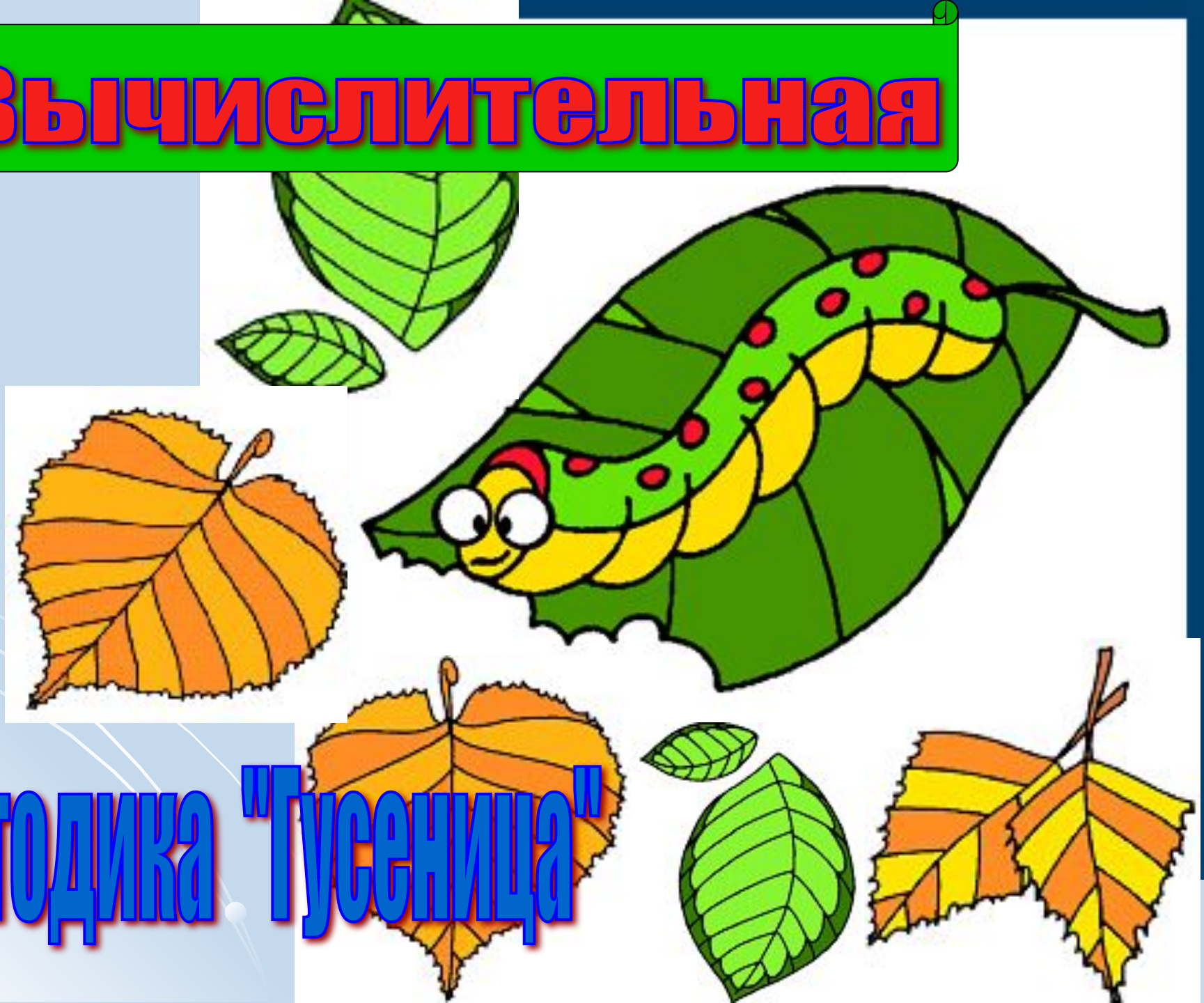

Методика "Гусеница"

Задачная

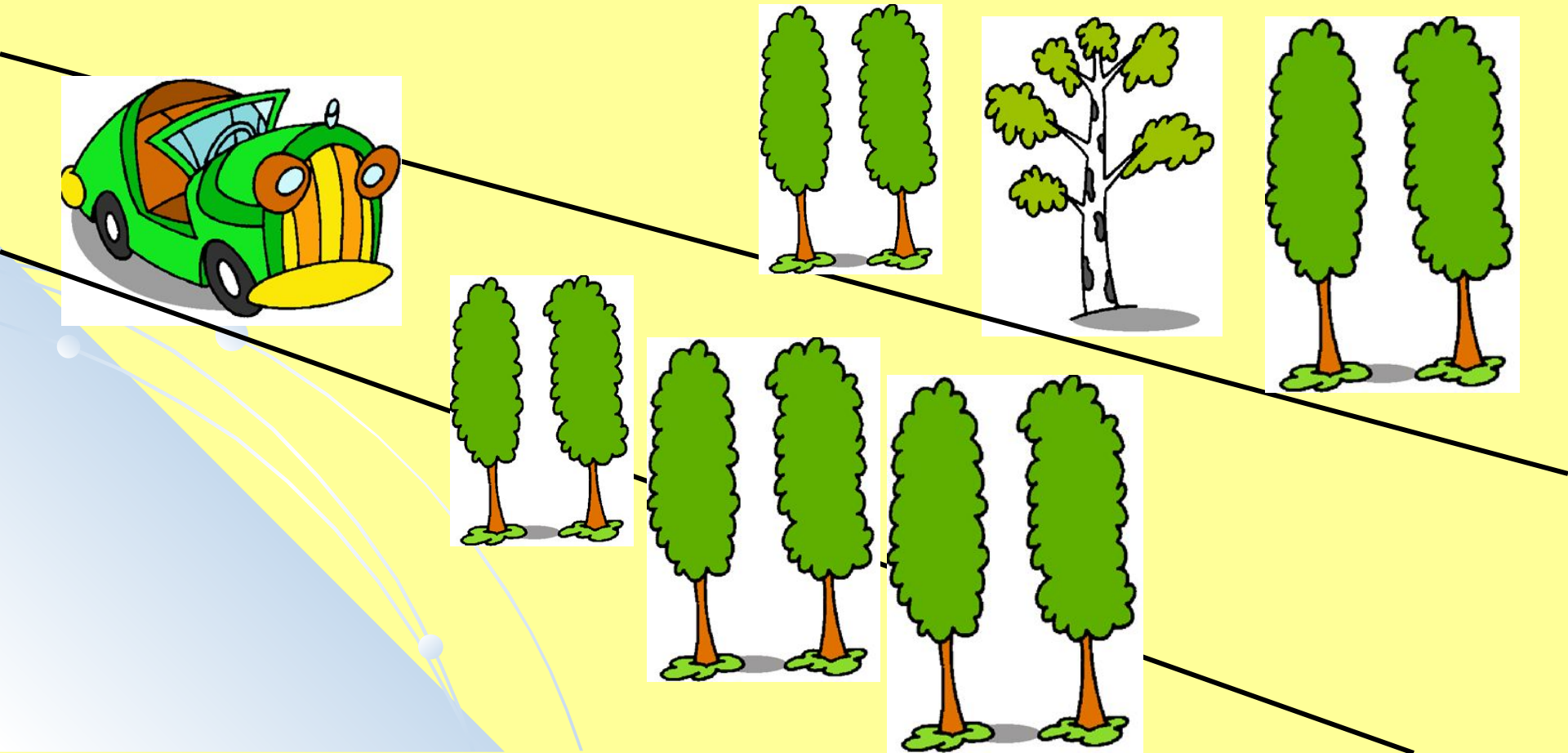

Автомашина движется со скоростью 70 км/ч. Какой путь прошла автомашина за 2ч? За 3ч?

Задачная

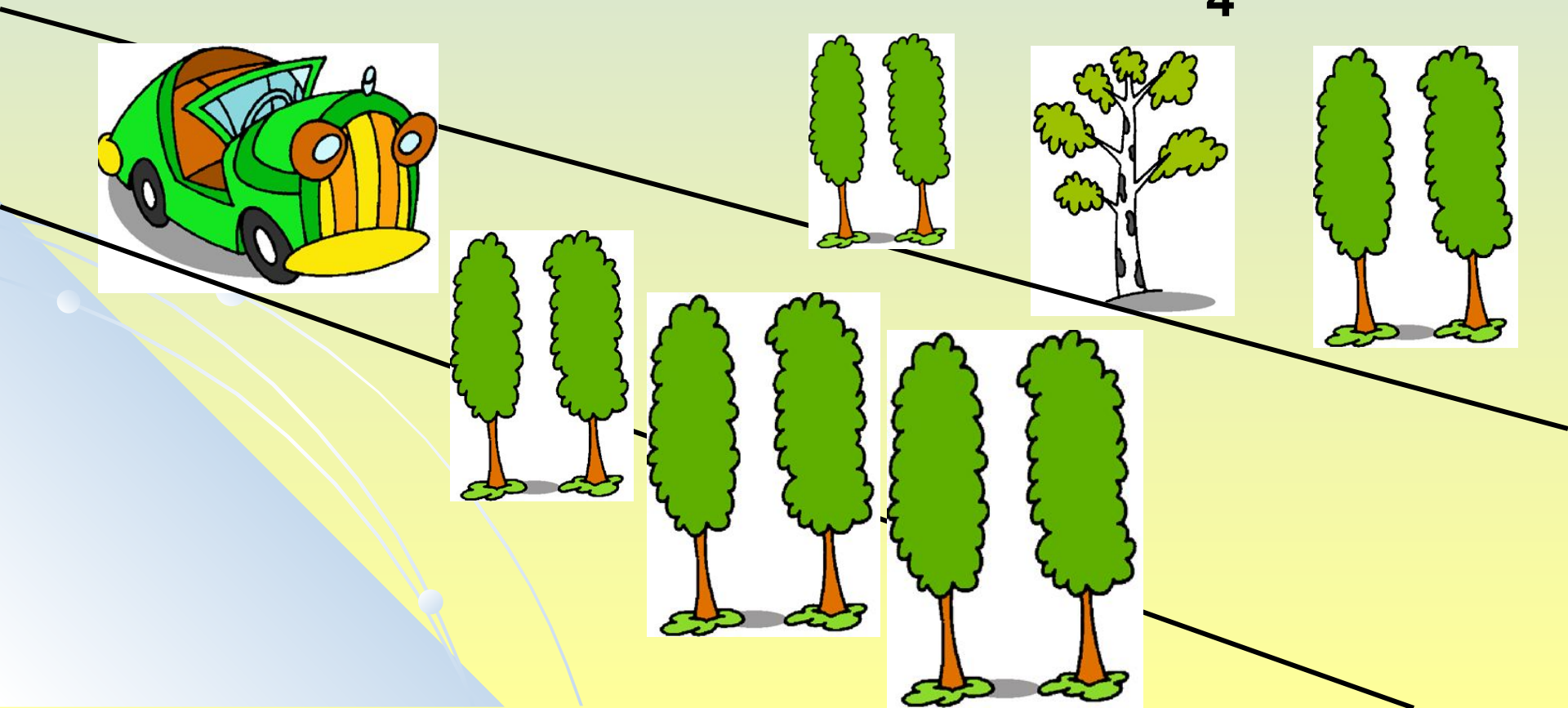

Автомашина движется со скоростью $\frac{172}{3}$ км/ч. Какой путь прошла автомашина за 9ч? За $\frac{1}{4}$ ч?

Ответ к задаче

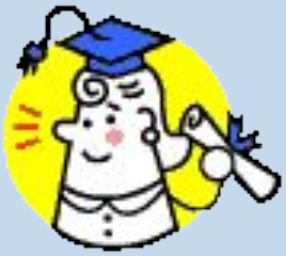

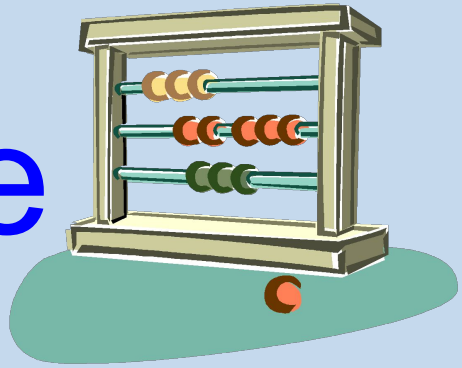

$$\frac{172}{3} \cdot 9 = \frac{172 \cdot \cancel{9}^{3}}{\cancel{3}^{1}} = \frac{172 \cdot 3}{1} = 516 \text{ (км)}$$

$$\frac{172}{3} \cdot \frac{1}{4} = \frac{\cancel{172}^{43} \cdot 1}{3 \cdot \cancel{4}^{1}} = \frac{43}{3} = 14\frac{1}{3} \text{ (км)}$$

Ответ: *машина пройдёт 516 км и* $14\frac{1}{3}$ *км.*

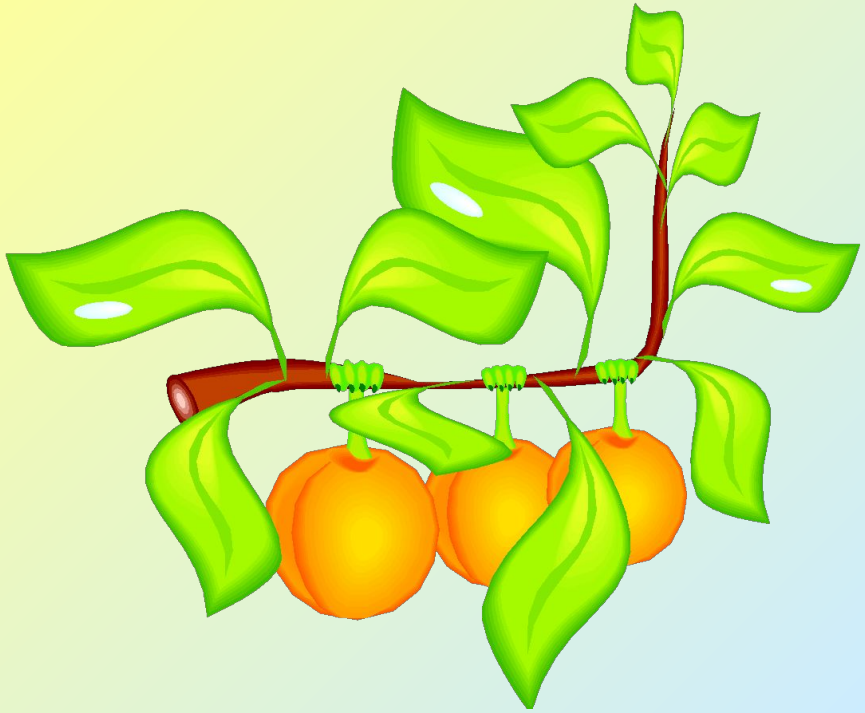

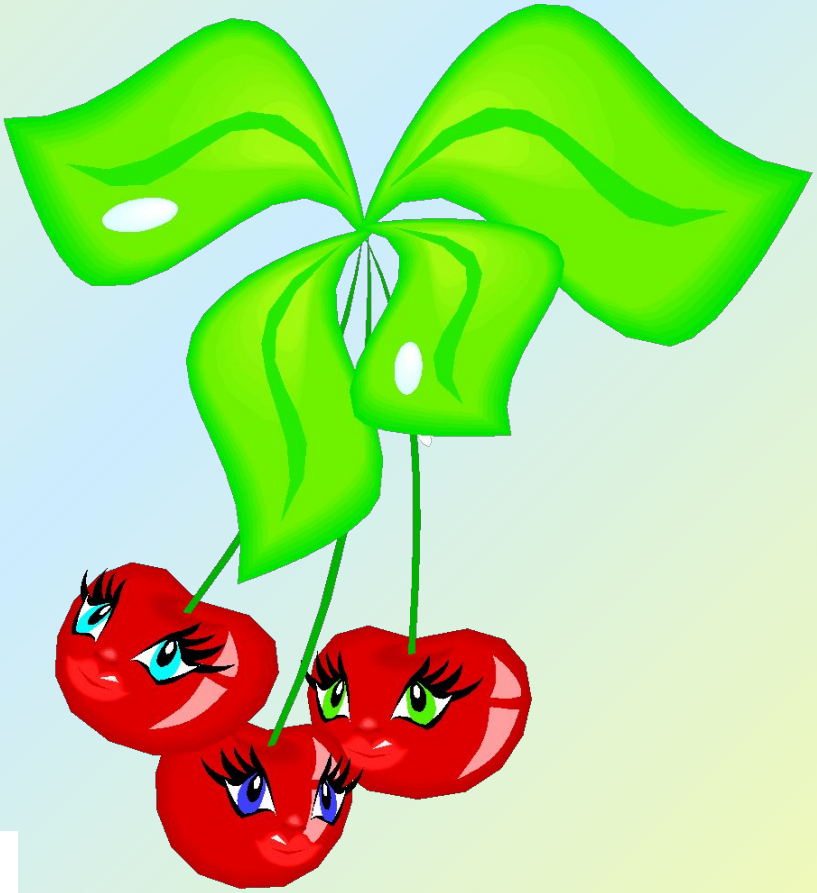

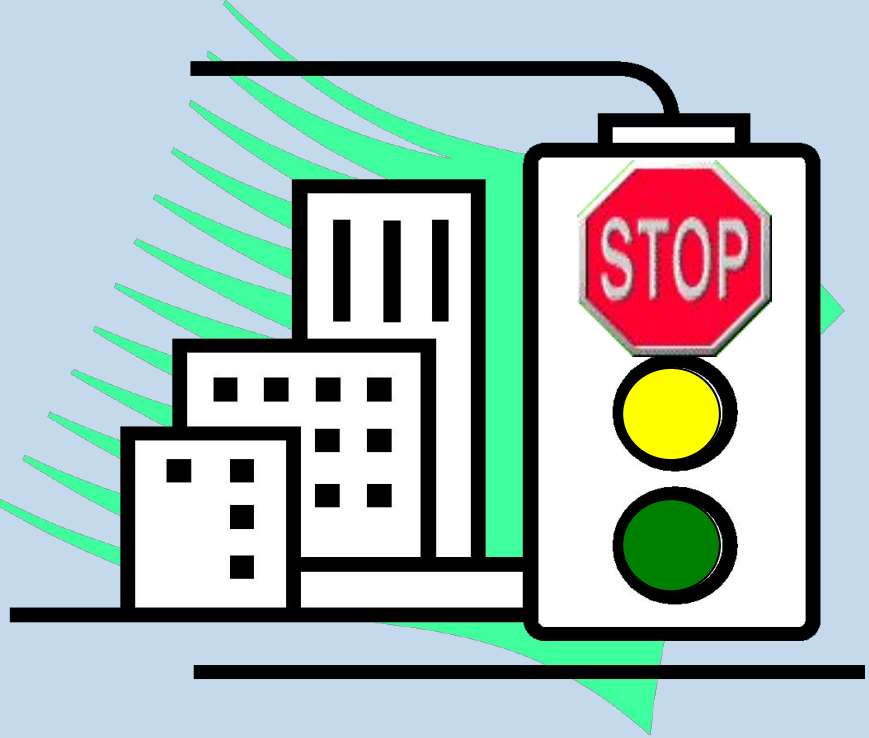

Цена 1 кг черешни $\frac{7}{6}$ сотни рублей.
Персики **в** $\frac{3}{8}$ **раза дороже**.

Поставь вопросы к задаче.

Светофор

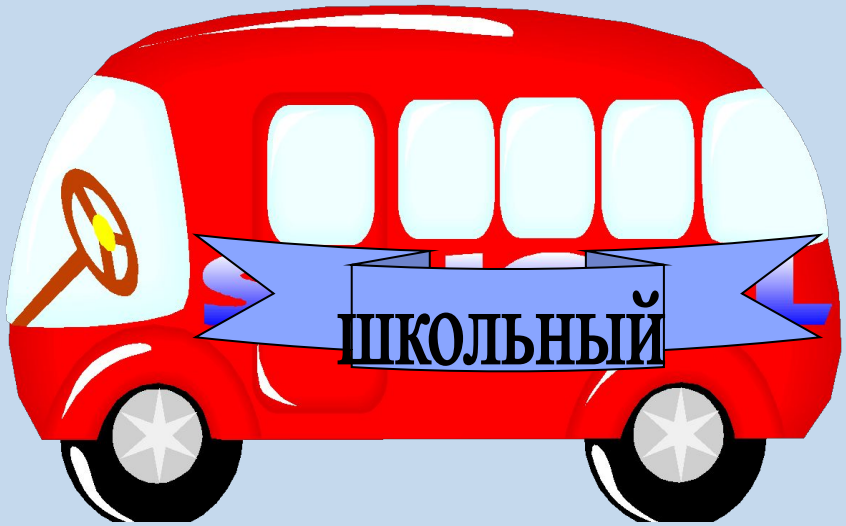

Домашнее задание

На «3»№ 457 а-г),

на «4» №463 а),

на «5» Составить задачу

Конечная

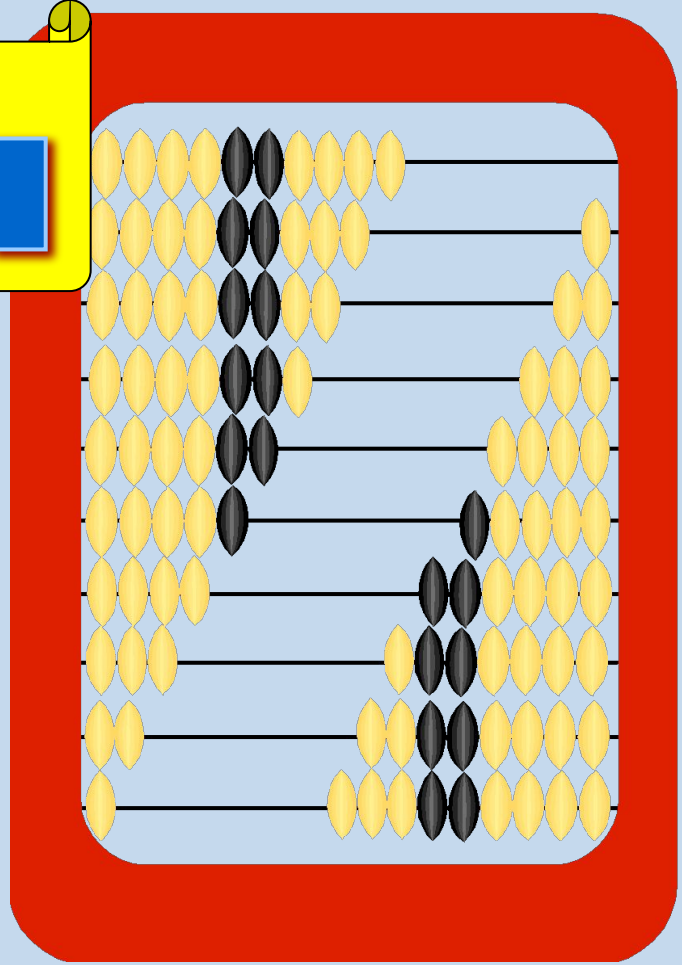

$$\frac{4}{7} \cdot \frac{7}{4}$$

$$\frac{2}{3} \cdot \frac{1}{5}$$

$$\frac{5}{1} \cdot \frac{4}{7}$$

$$\frac{3}{2} \cdot \frac{1}{3}$$

$$\frac{5}{6} \cdot \frac{9}{4} \cdot \frac{1}{3}$$

$$\frac{a}{b} \cdot \frac{c}{d} \cdot 2$$

$$\frac{3}{4} \cdot \frac{4}{5}$$

Список литературы

Учебник: Виленкин Н.Я. и др. Математика. Учебник для 6 класса. М., «Русское слово», 2007.

Все картинки предоставлены руководителем курсов «Интернет-технологии для преподавателей» Дубыниной Е.В., которые проходили в п. Пойковский Нефтеюганского района ХМАО-Югры в 2001 году.

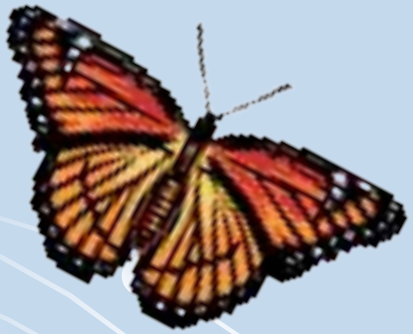

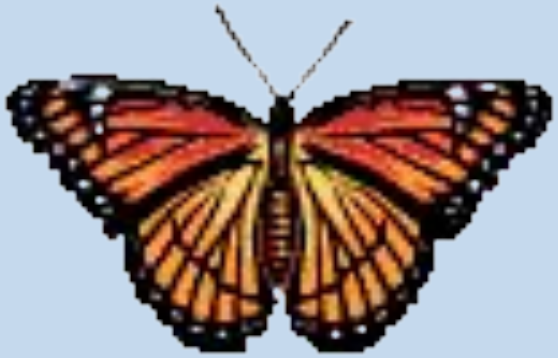

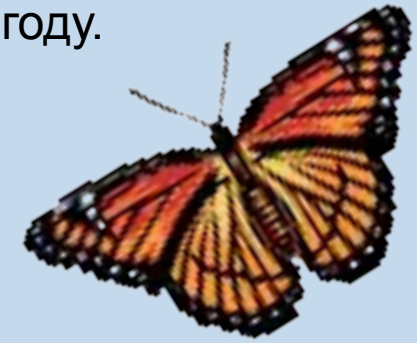

Желаю удачи