ЧИСЛО И ЦИФРА 6.

(стр. 48 – 49 . Моро)

FUTURU.RU

МАТЕМАТИЧЕСКИЙ ДИКТАНТ.

Запиши ответы в строчку.

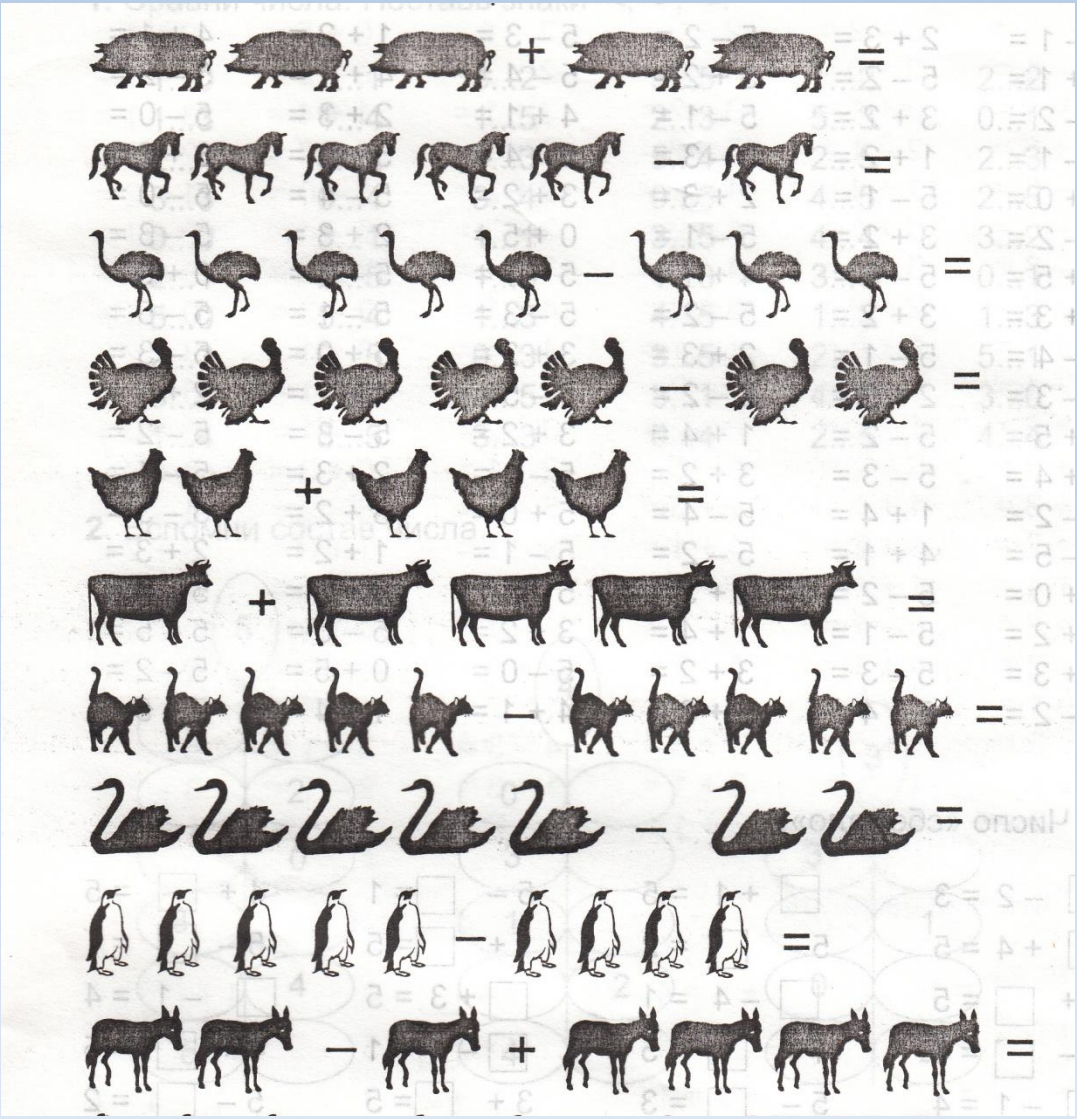

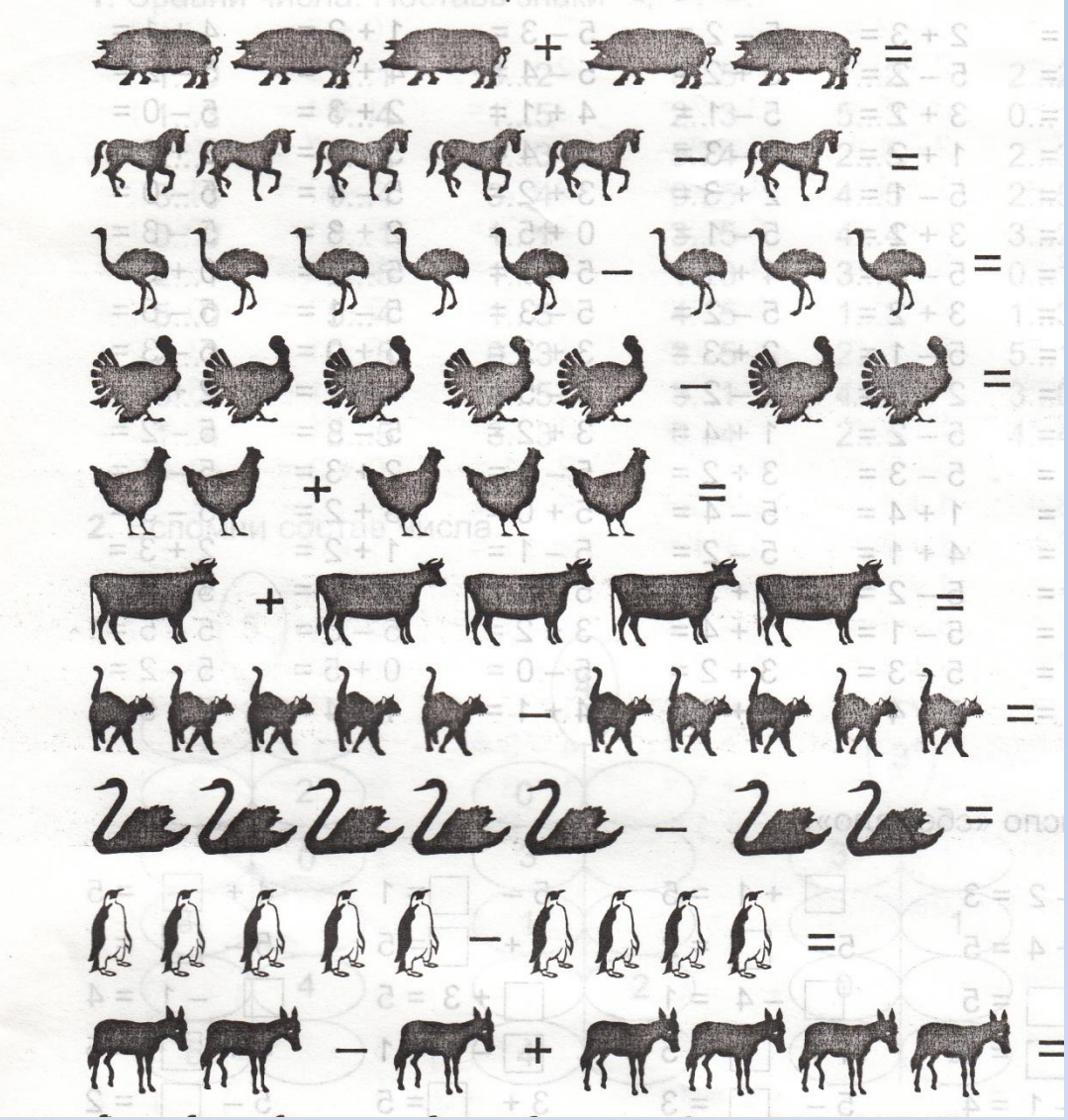

ПРОВЕРЬ СЕБЯ: **5, 4, 2, 3, 5, 5, 0, 3, 1, 5.**

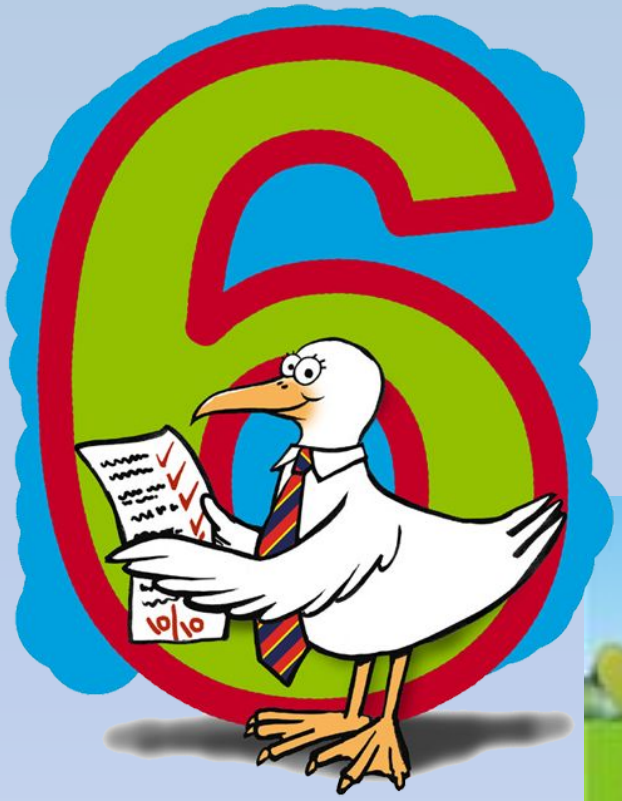

Почему мы сейчас вспомнили сказку «Репка»? Назови её героев по порядку.

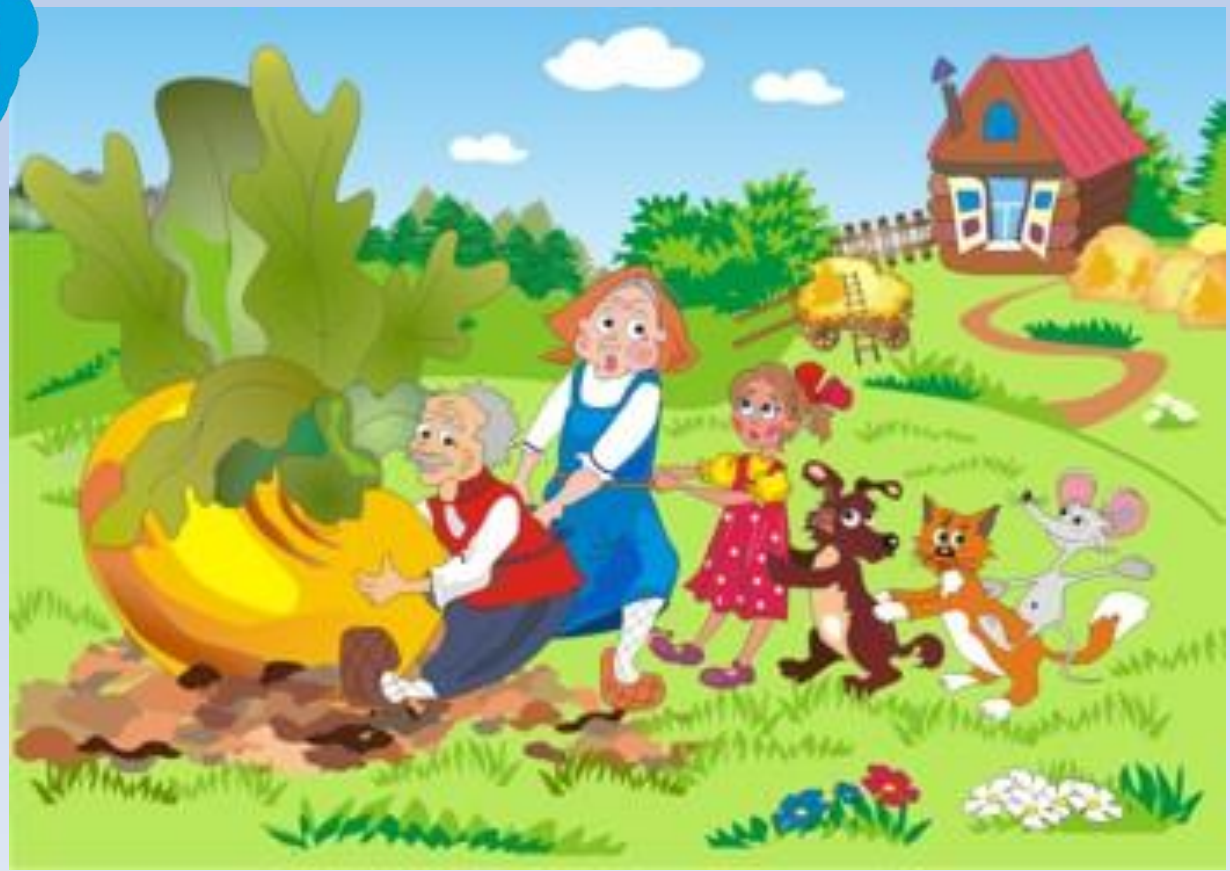

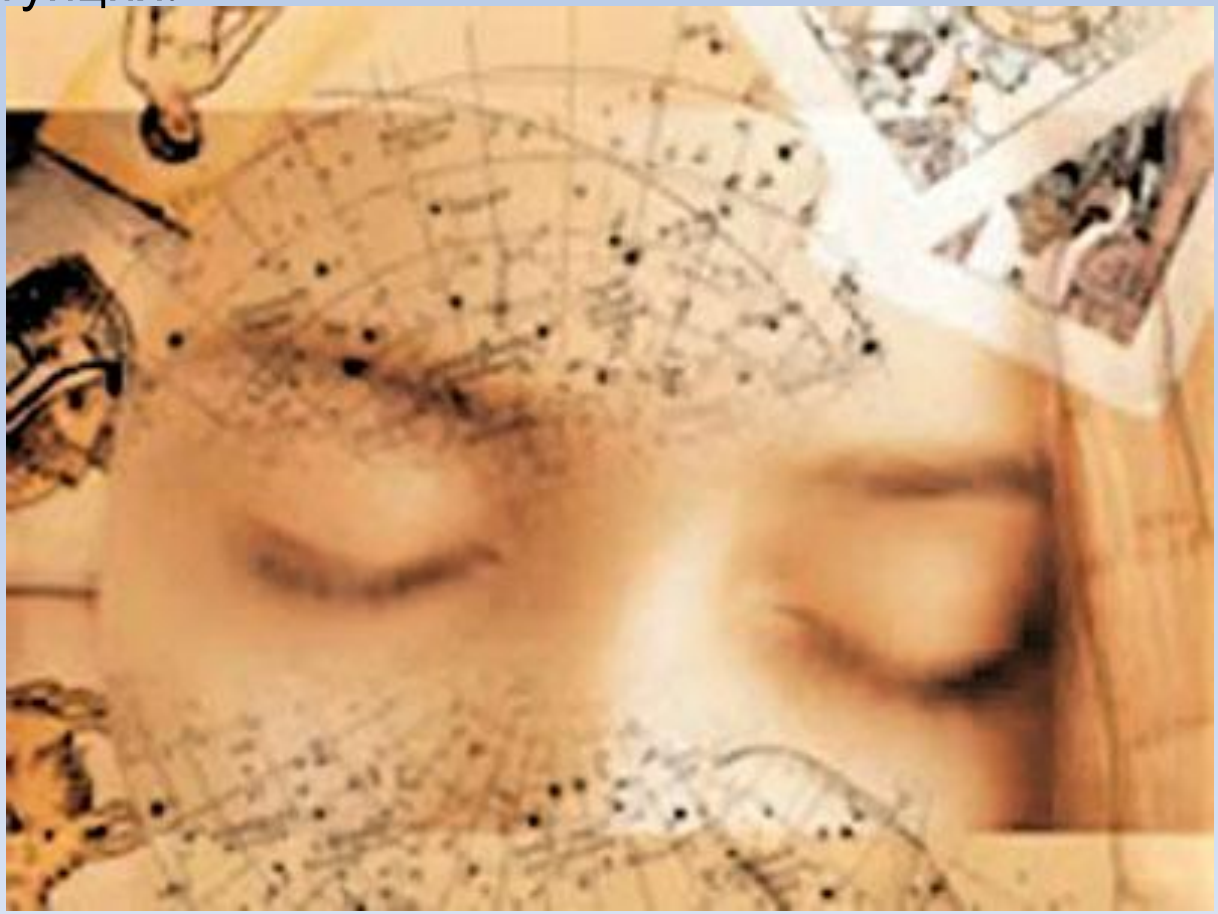

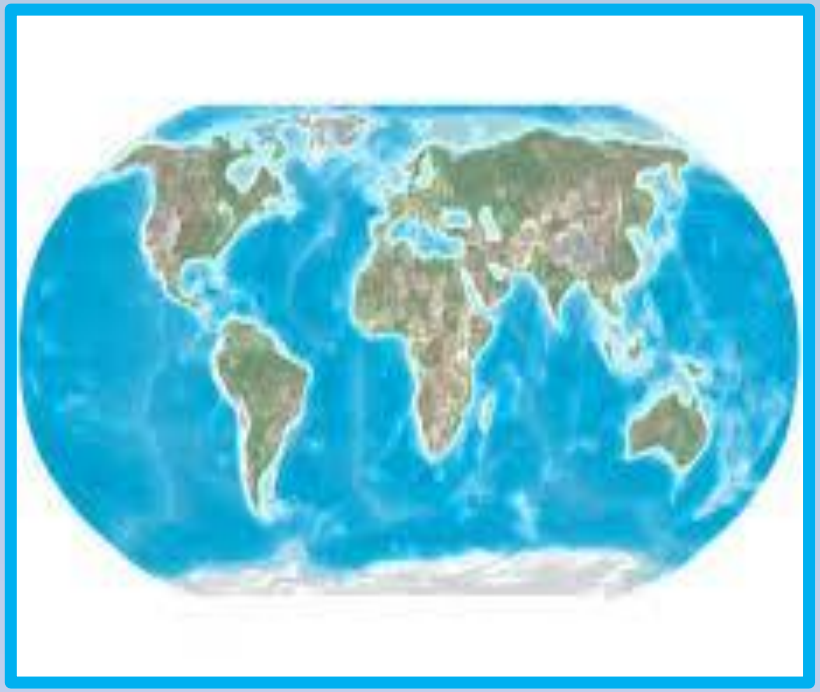

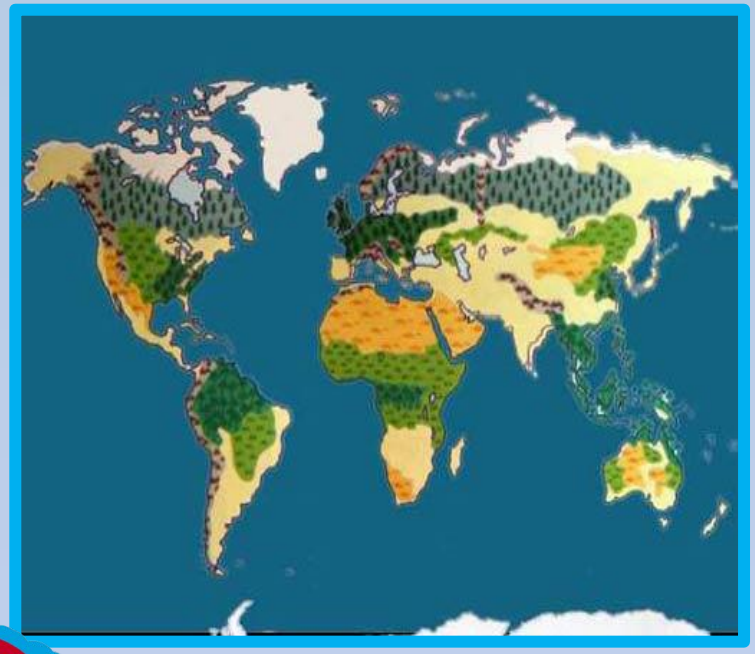

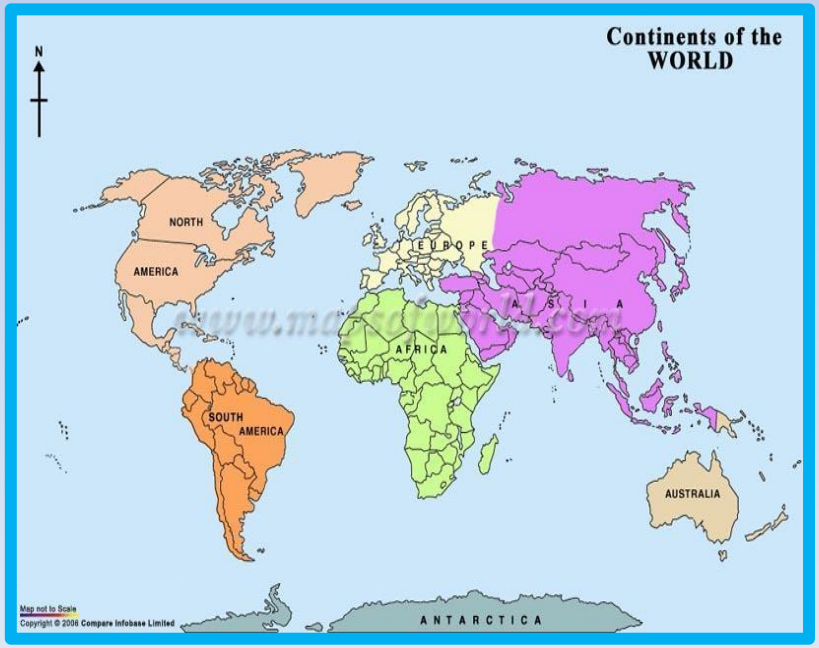

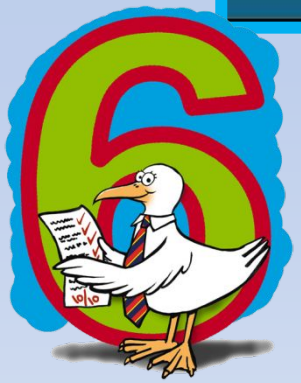

Сколько у человека органов чувств? Назови их.

Конечно, их 5 : глаза, уши, нос, язык, кожа.

А с числом 6 связано « шестое чувство» - интуиция.

На Земле 6 МАТЕРИКОВ.

А ты знаешь их?

1.

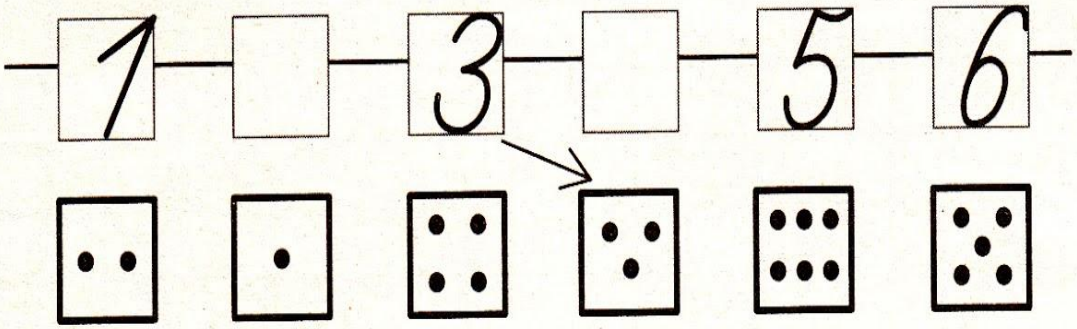

Заполни пропуски. Соедини цифры и карточки с точками.

2. Запиши равенства.

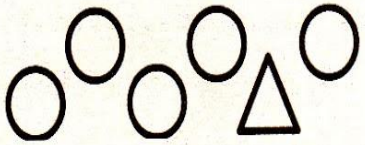

□ + □ = 6

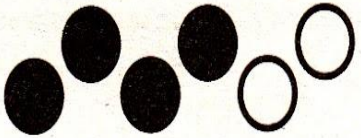

□ + □ = 6

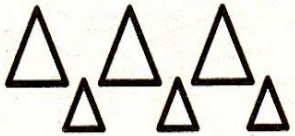

□ + □ = 6

3. Раскрась рисунки в соответствии с математическими записями.

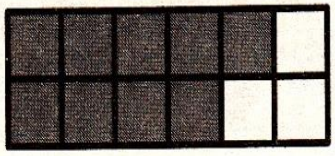

5 > 4

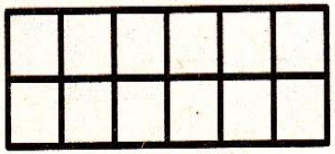

3 < 5

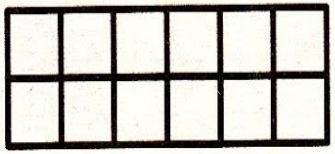

6 > 3

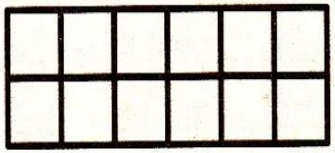

6 = 6

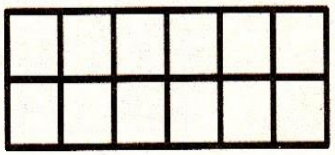

5 < 6

1 2 3 4 5 6 7

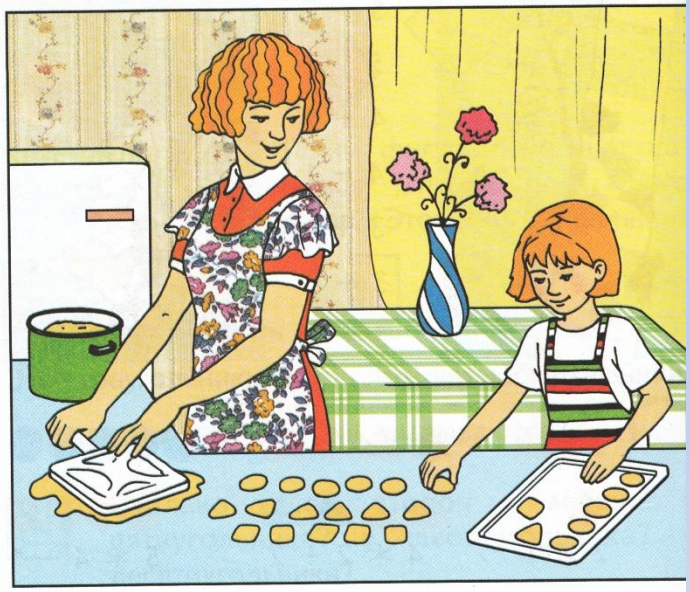

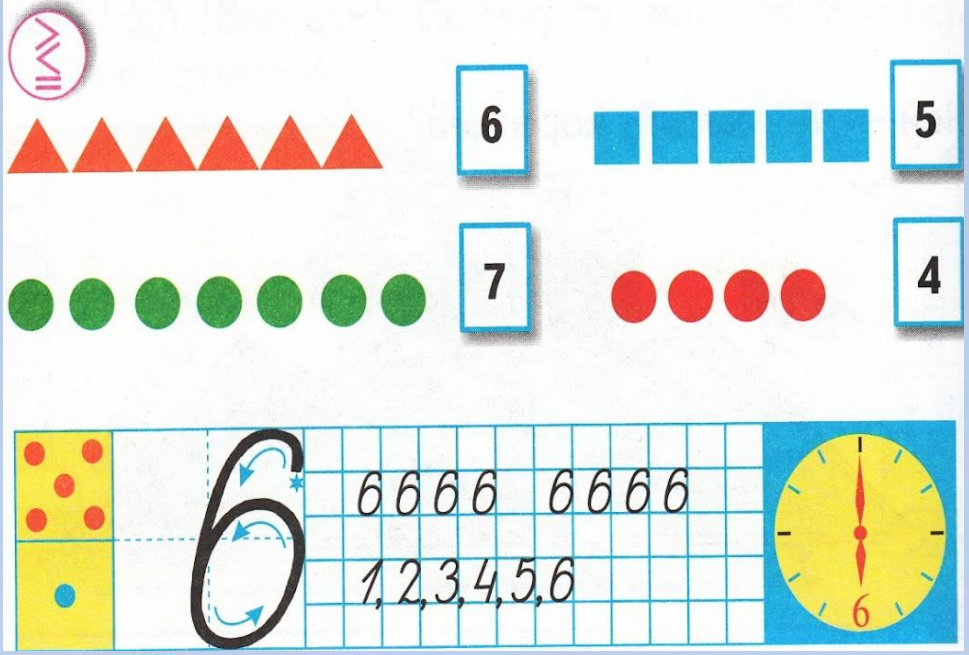

Как можно получить число 6? число 7?

5 + 1 = 6
6 + 1 = 7

6 − 1 = 5
7 − 1 = 6

6
5
7
4
6666 6666
1,2,3,4,5,6
6

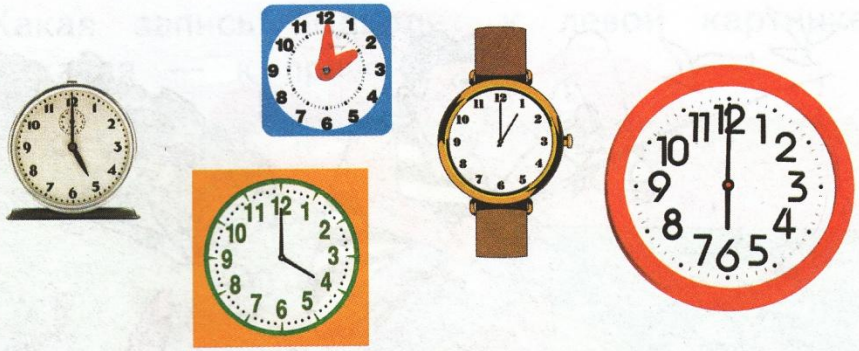

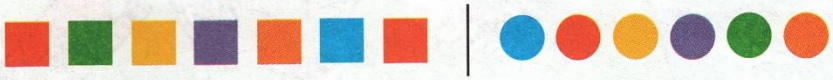

Какое время показывают каждые часы?

Которым по счёту будет красный квадрат, если считать справа налево? А синий квадрат? Сколько всего квадратов?

Которым по счёту будет зелёный кружок, если считать слева направо?

1...0	2...1	3...2	5...5	1...2
1...3	1...4	1...5	2...3	5...3
2...4	0...2	4...3	5...4	2...5
3...3	0...4	3...4	0...5	4...5

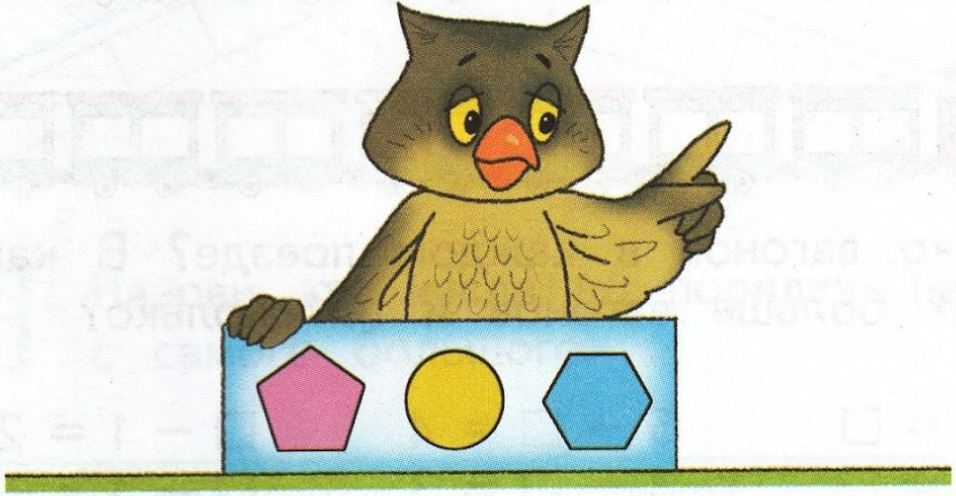

В лесной школе белочка и заяц начертили по одной фигуре каждый. Все эти фигуры были разными.

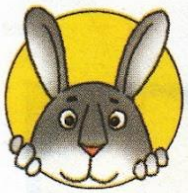 не стал чертить 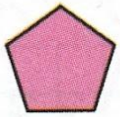 . 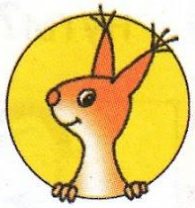 не стала чертить 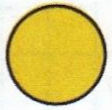 и 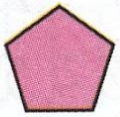 . Кто какую фигуру начертил?