Сравнение десятичных дробей.

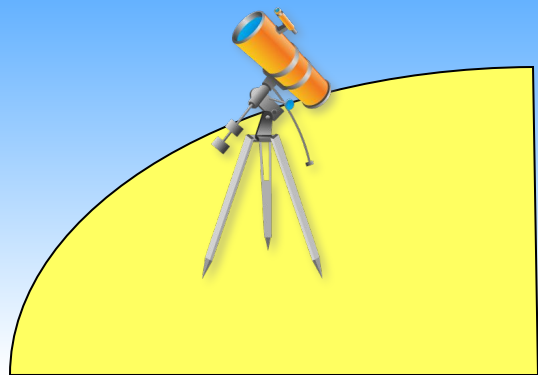

- Цель урока: учиться сравнивать десятичные дроби, уметь читать и записывать десятичные дроби.

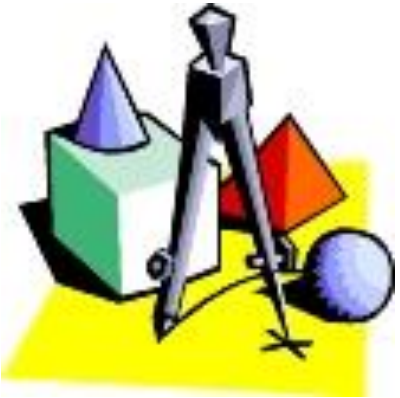

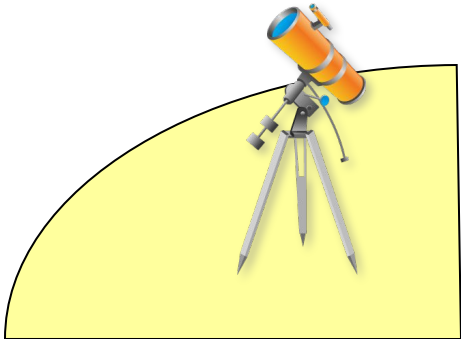

Повторение

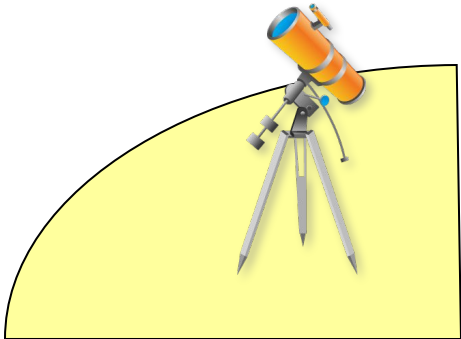

- Выразите:
- а) в килограммах: 5 кг 25г, 652г,5т 25кг 149г
- б) в метрах и сантиметрах: 5,85м, 20,15 м, 11,05м.
- в) в метрах и дециметрах: 7,5м, 5,4м.

Правило

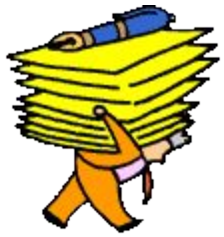

- Чтобы сравнить две десятичные дроби, надо сначала уравнять у них число десятичных знаков, приписав к одной из них справа нуль, а потом, отбросив запятую, сравнить получившиеся натуральные числа.

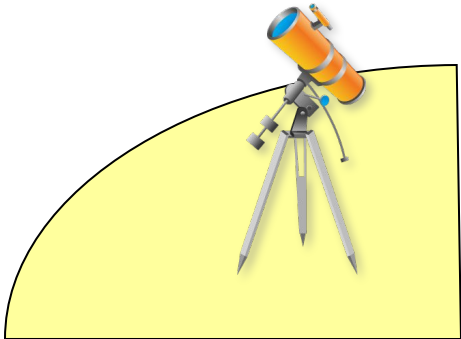

Напишите десятичную дробь

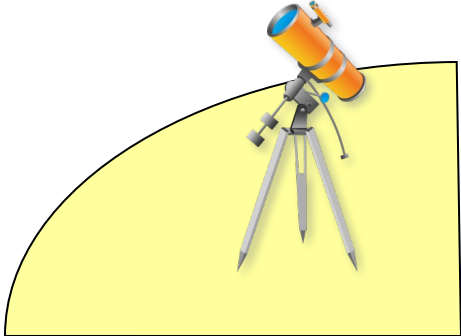

- а) с четырьмя знаками после запятой, равную 0,87
- б) с пятью знаками после запятой, равную 0,541
- в) с тремя знаками после запятой, равную 35
- г) с двумя знаками после запятой, равную 8,40000

Проверь свои знания

- а) 0,87=0,8700
- б) 0,541=0,54100
- в) 35=35,000
- г) 8,40000=8,40

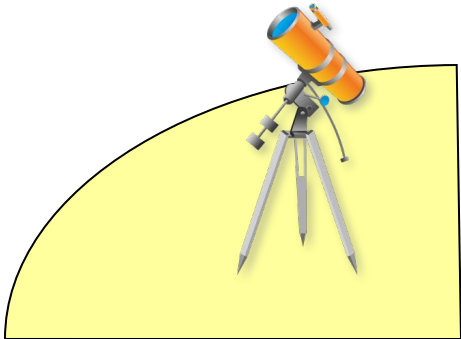

Сравните числа

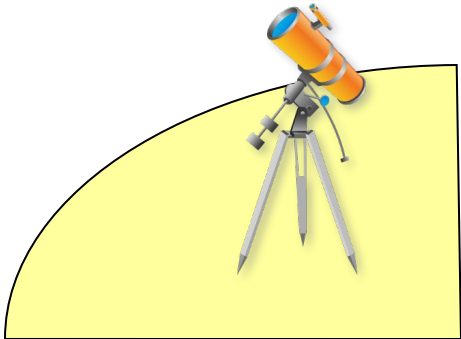

85,09 и 67,99; 55,7 и 55,7000; 0,5 и 0,724; 0,908 и 0,918; 7,6431 и 7,6429; 0,0025 и 0,00247.

3,573 и 0,368; 0,256 и 2,369; 0,2 и 0,20; 0,300 и 0,3; 0,3600 и 0,360; 15,32 и 25,360.

Проверь свои знания

85,09 > 67,99; 55,7 = 55,7000; 0,5 < 0,724;
0,908 < 0,918; 7,6431 > 7,6429;

0,0025 > 0,00247. 3,573 > 0,368;

0,256 < 2,369; 0,2 = 0,20; 0,300 = 0,3;

0,3600 = 0,360; 15,32 < 25,360.

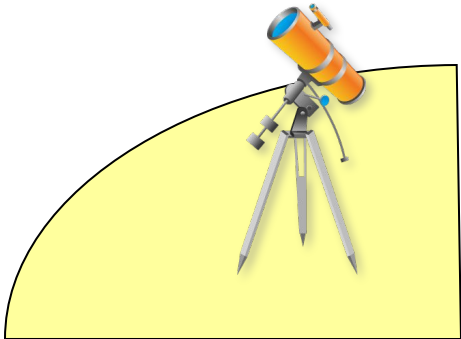

СРАВНИТЕ ВЕЛИЧИНЫ

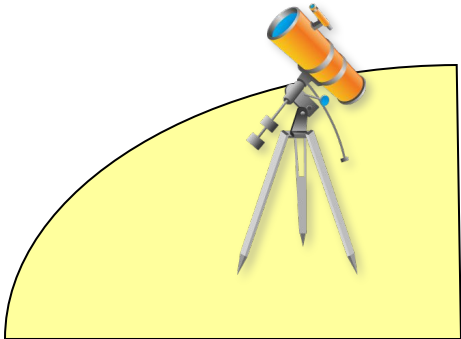

- 98,52 м и 65,39м 149,63 кг и 150,08кг
- 3,55°С и 3,61°С 6,781 ч и 6,718 ч
- 0,605 м и 691,3м 4,30 км и 4,3 км
- 3,835 а и 383,7 а 7,531 л и 7,53 л

Проверь свои знания.

- 98,52 м > 65,39м 149,63 кг < 150,08кг
- 3,55°С < 3,61°С 6,781ч > 6,718 ч
- 0,605м < 691,3м 4,30 км = 4,3 км
- 3,835а < 383,7 а 7,531 л > 7,53 л

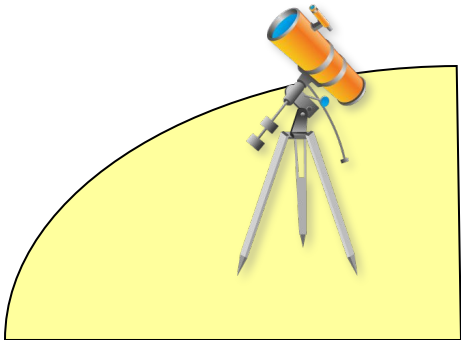

Равные десятичные дроби изображаются на координатном луче одной и той же точкой

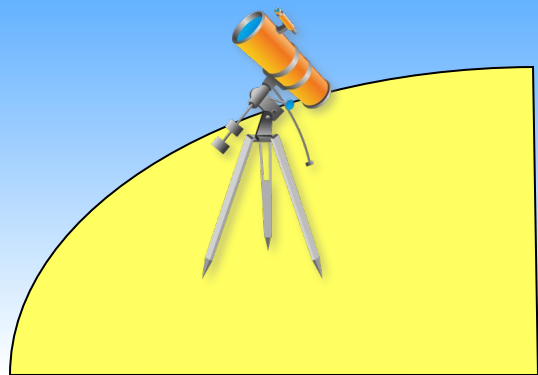

Какая из точек лежит левее на координатном луче:

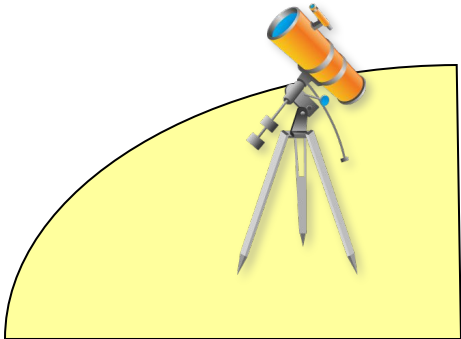

- а) A(2,8) или B(2,5)
- б) C(0,31) или D(0,35)
- в) E(7,58) или K(7,9)
- г) M(2,3) или P (8,3)
- д)W(25,36) или R(2,30)

Какая из точек лежит правее на координатном луче:

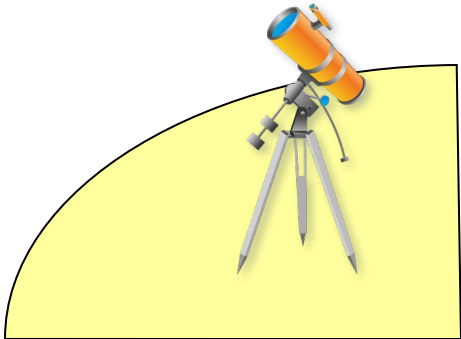

- а) A(2,8) или B(2,4)
- б) C(0,45) или D(0,49)
- в) E(0,14) или K(0,36)
- г) X(1,36) или V(8,21)
- д) N(9,32) или L(4,38)

Самостоятельная работа.

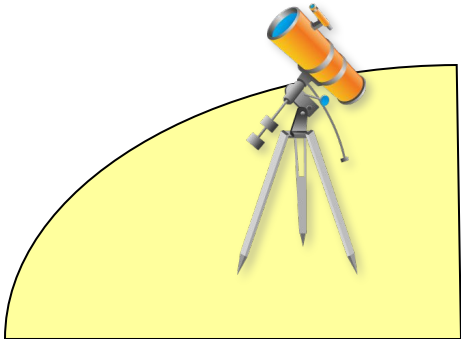

Вариант 1.

- 1.Сравните.

  а)14,2 и 14,20

  б) 8,7 и 8,608
- 2. Что больше:

  а)8,547 или 8,474

  б) 14,13 или 12,13

  3. Что меньше:

  а)72,03 или 72,18

  б) 37,24 или 38,24

Вариант 2.

- 1. Сравните

  а)10,72

  б) 0,095 и 0,1
- 2.Что больше:

  а) 3,7 или 3,666

  б) 0,37 или 0,368

  3. Что меньше:

  а) 1,3 или 1,237

  б) 5,603 или 5,6

Итог урока.

- Что нового узнали?
- Чему научились?
- Трудно? Легко?
- Как бы вы оценили свою работу на уроке?

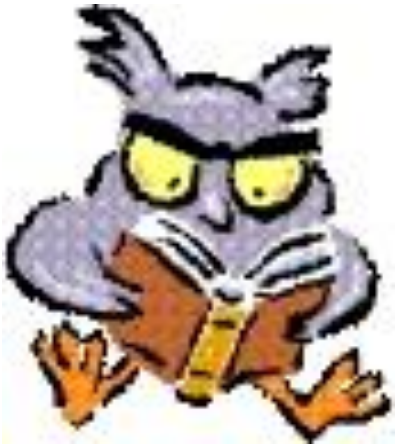

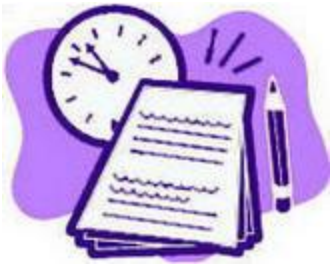

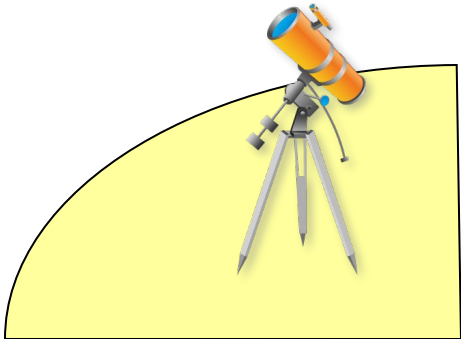

СПАСИБО ЗА УРОК.

Подготовила презентацию ученица 5 класса МОУ СОШ № 4 им. В. Чикмезова
Кореновского района Краснодарского края
Галаган Татьяна

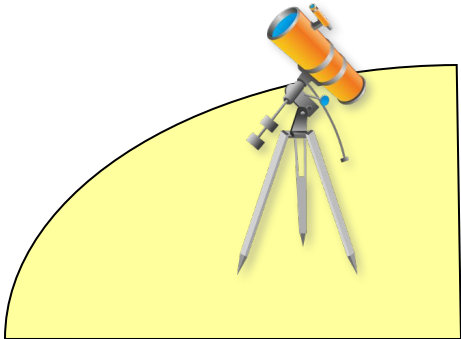