Архитектура Древней Греции АКРОПОЛЬ

4.

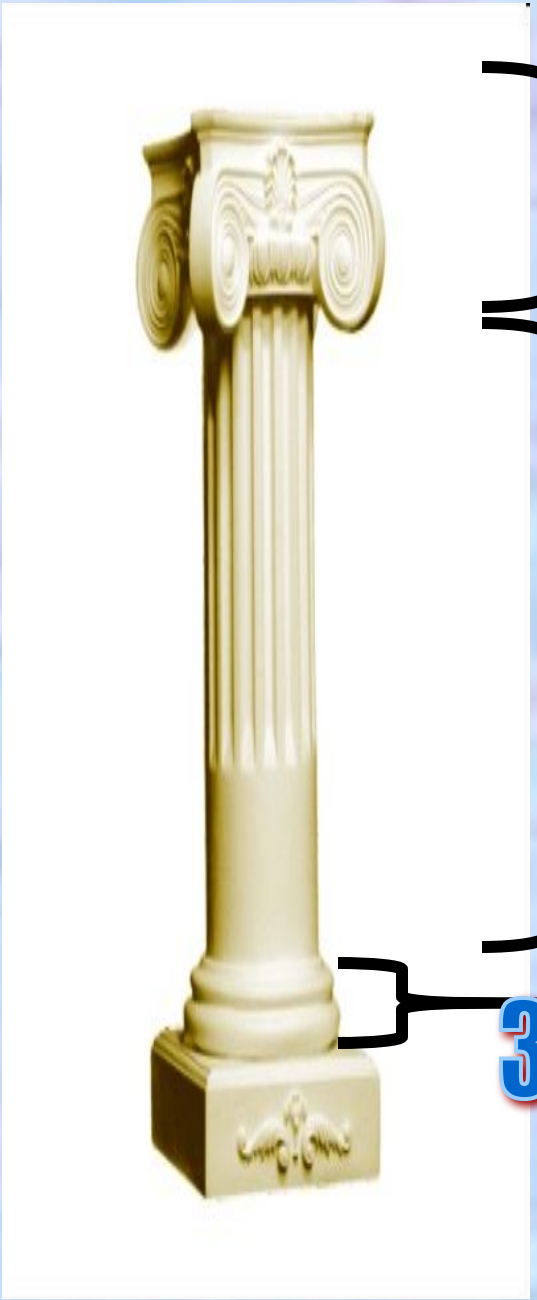

Назовите части колонны

1 капитель

2 ствол (фуст)

3 база

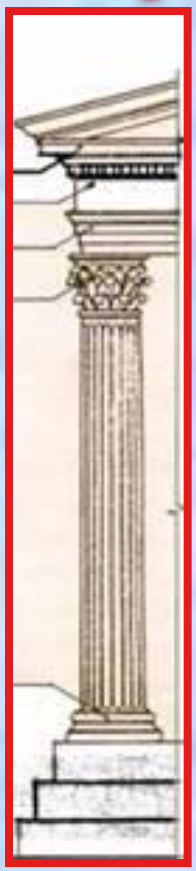

утонченная

изысканная

изящная

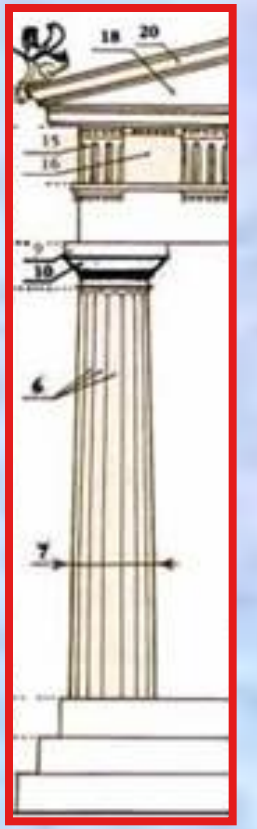

монолитная

мощная

кряжистая

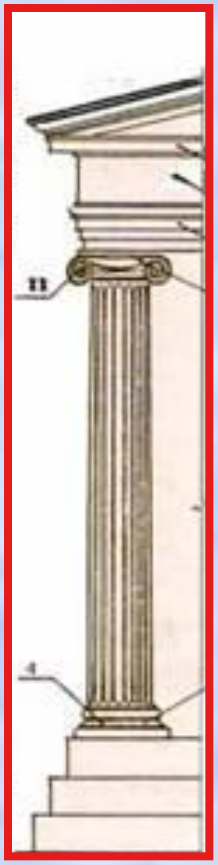

стройная

женственная

приподнятая

Чем красив Афинский акрополь?

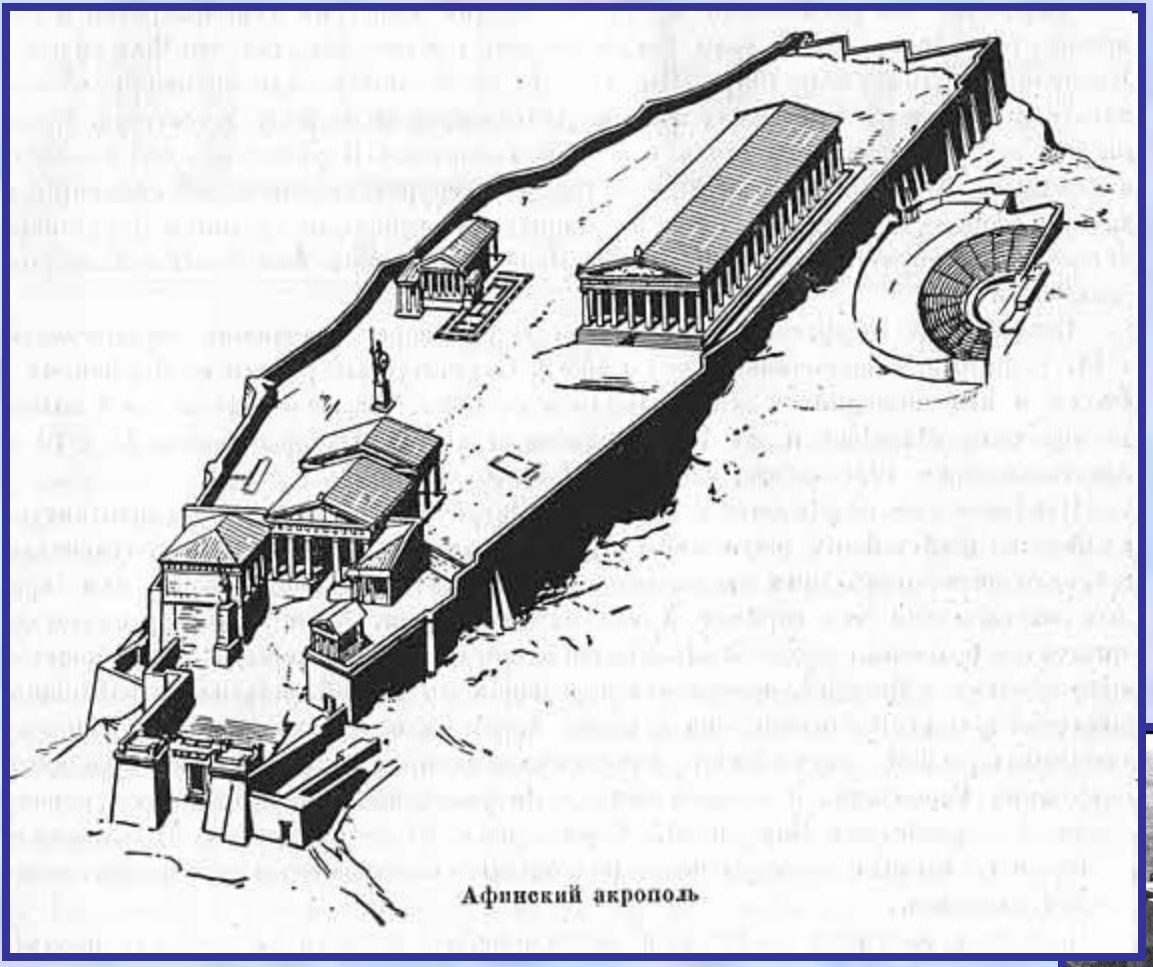

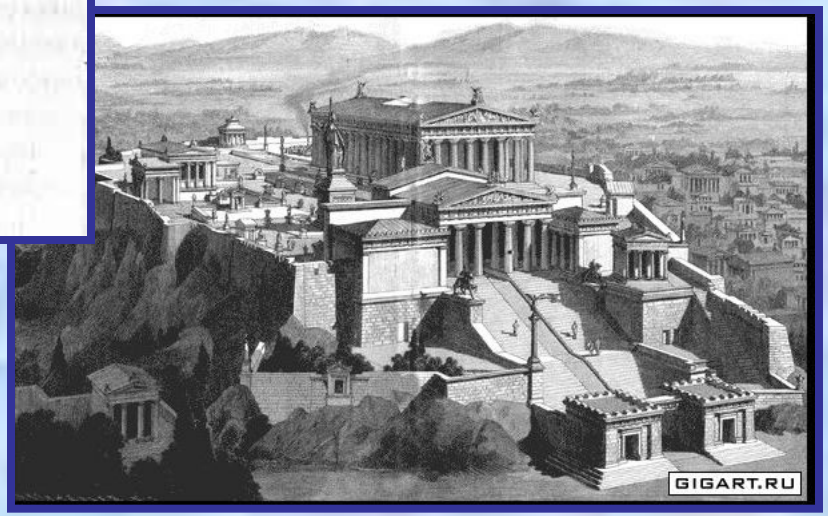

Основные особенности:

1. Простота и ясность

2. Нет математически точной симметрии, но весь ансамбль смотрится гармонично в природном окружении.

Акрополь Афин

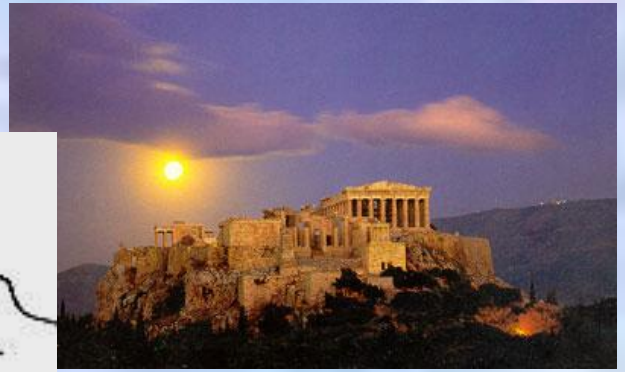

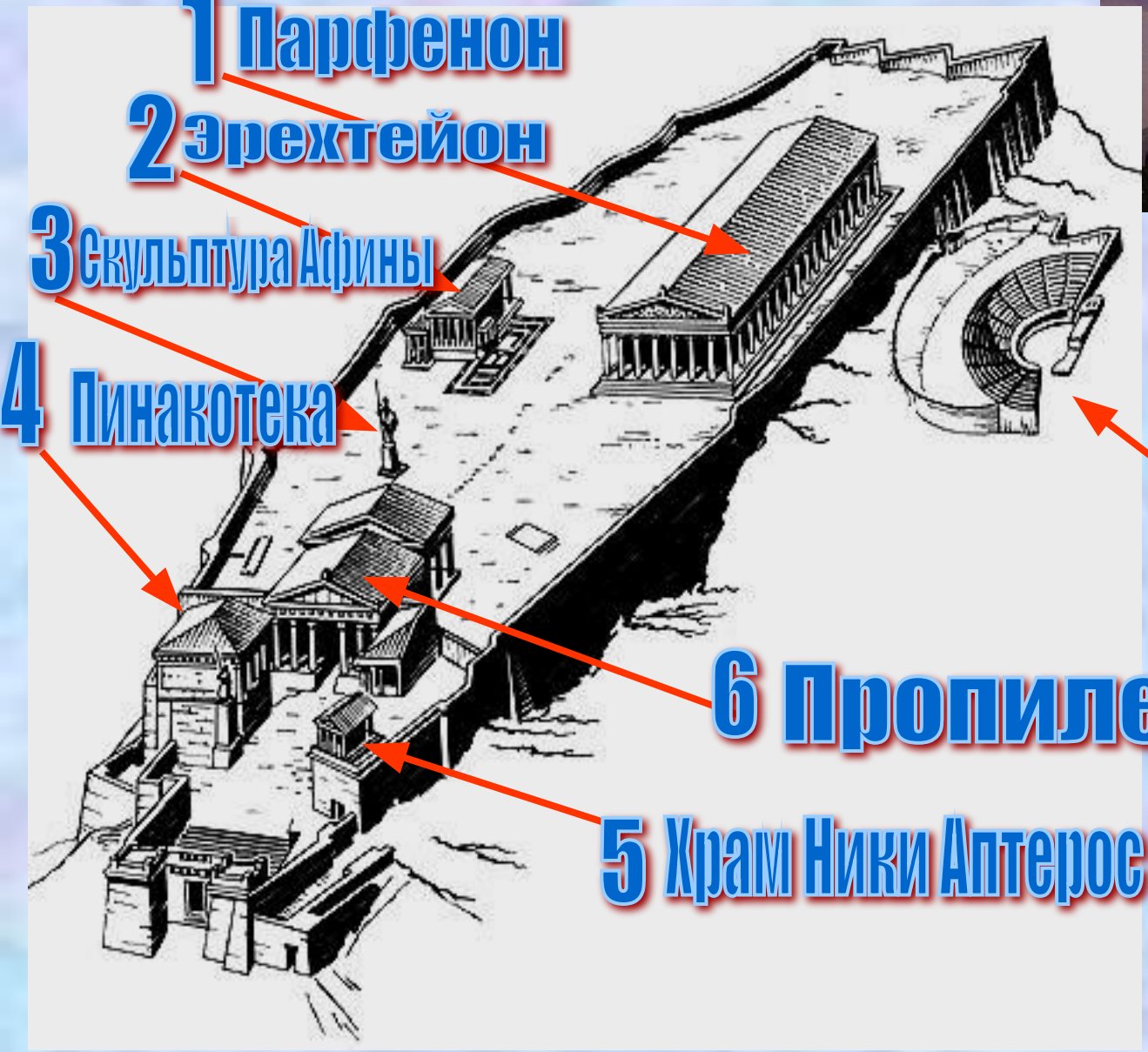

Шествие на Великие Панафинеи можно увидеть на мраморном фризе Парфенона.

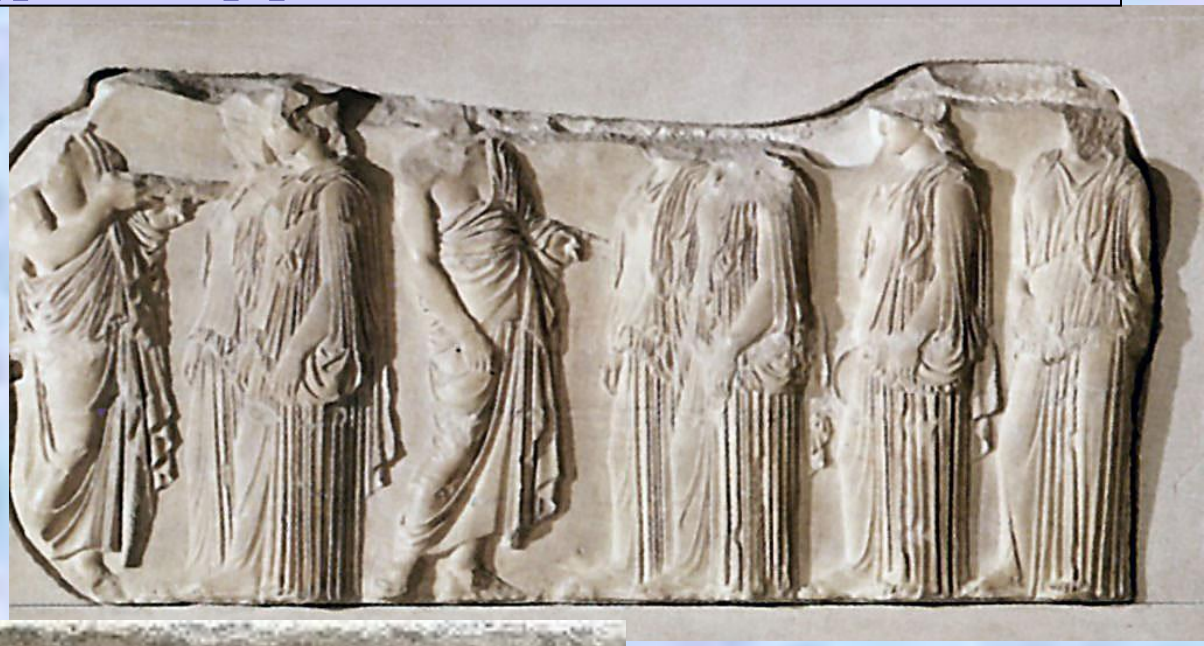

Несение пеплоса

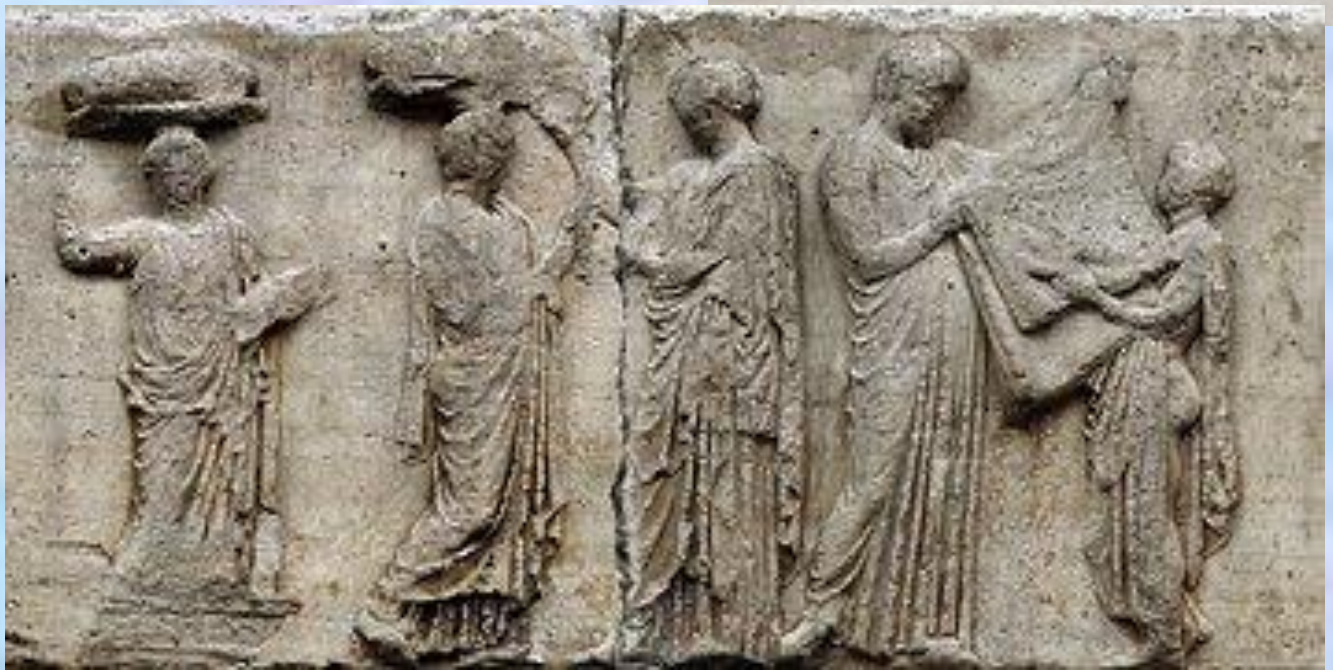

Акрополь Афин

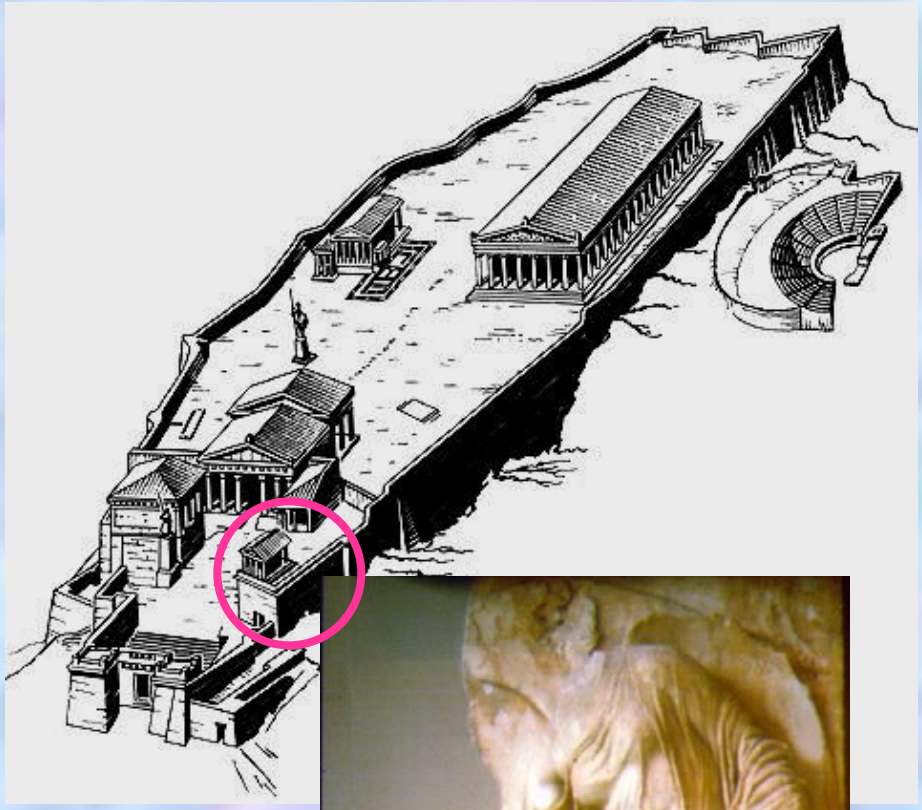

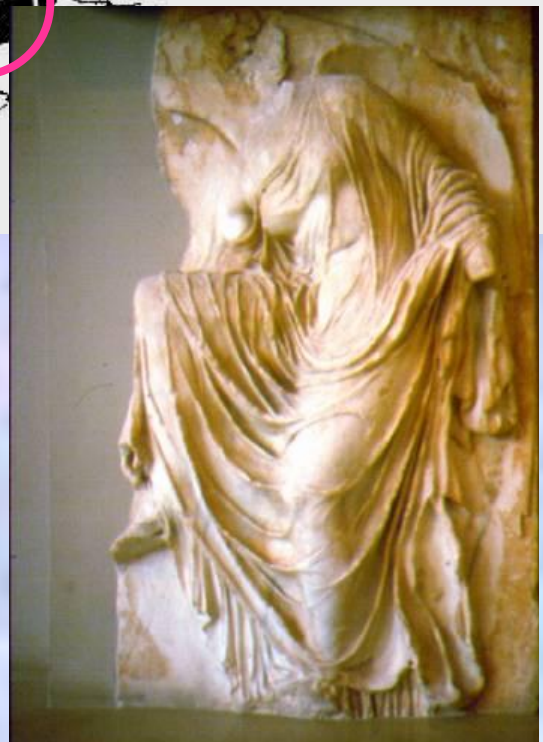

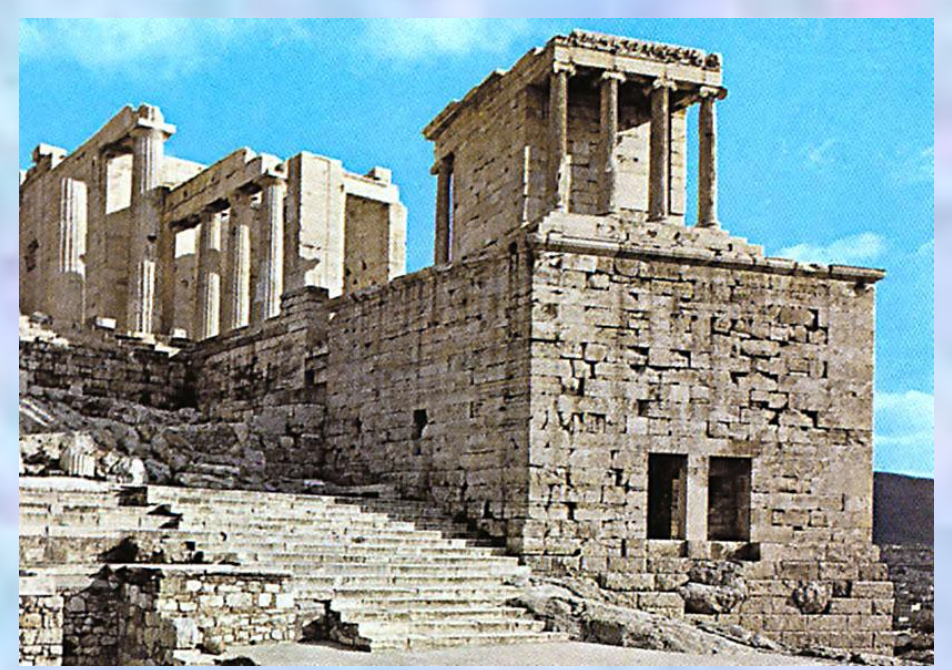

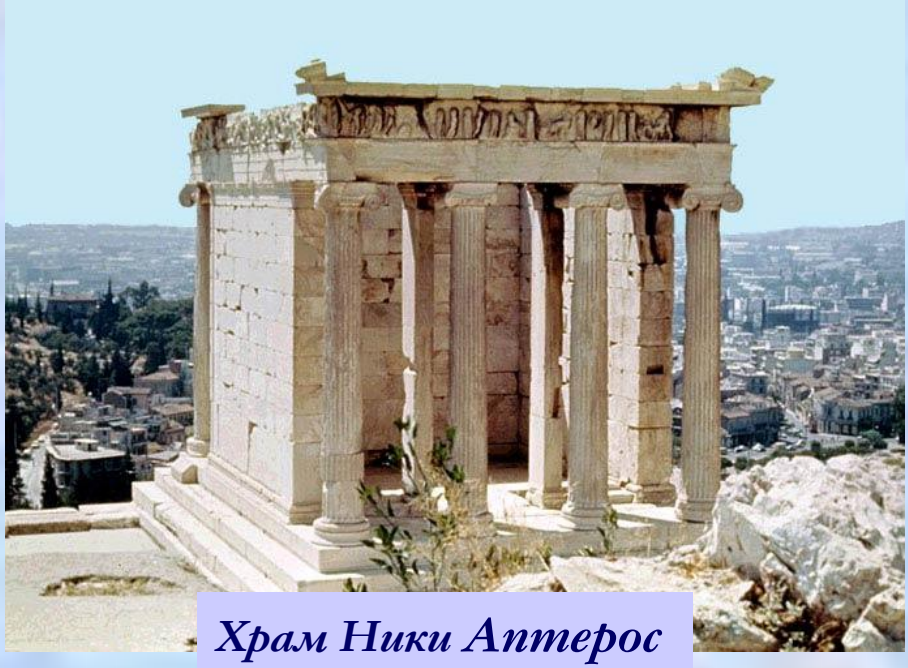

Храм Ники Аптерос

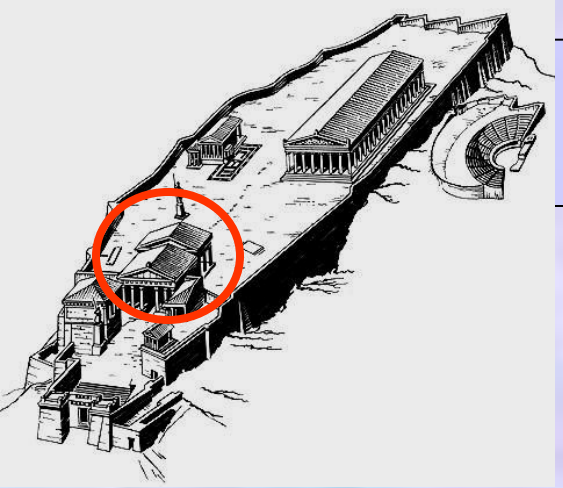

Мимо храма Ники процессия поднималась по ступеням к Пропилеям

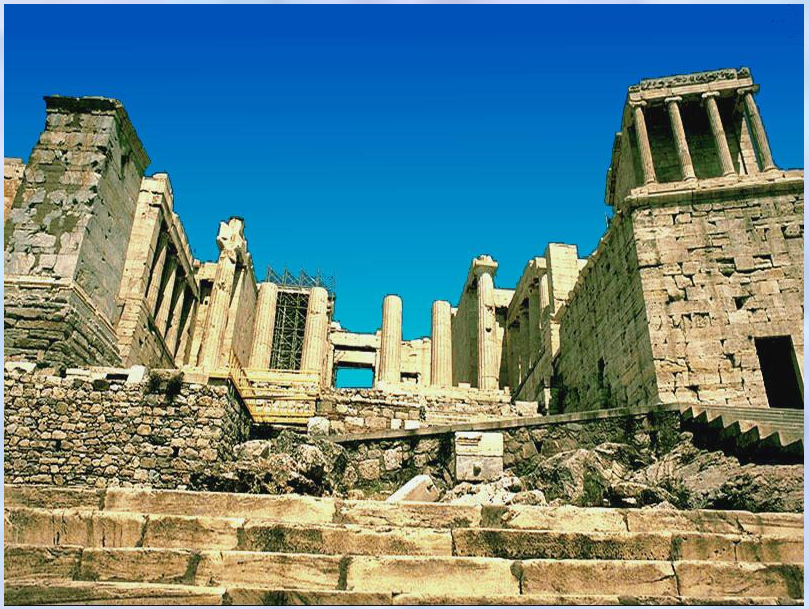

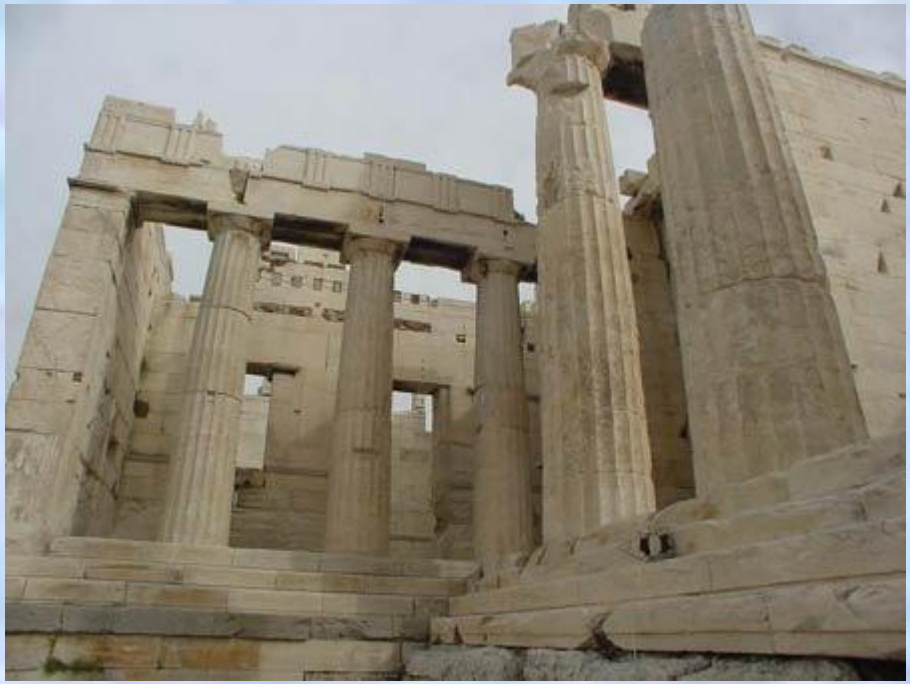

<u>Пропилеи</u> (от греч. propulaion – преддверие, вход) – парадный проход, проезд, образованный симметричными портиками и колоннадами, расположенными по оси движения

Мюнхен, Пропилеи, XIX век

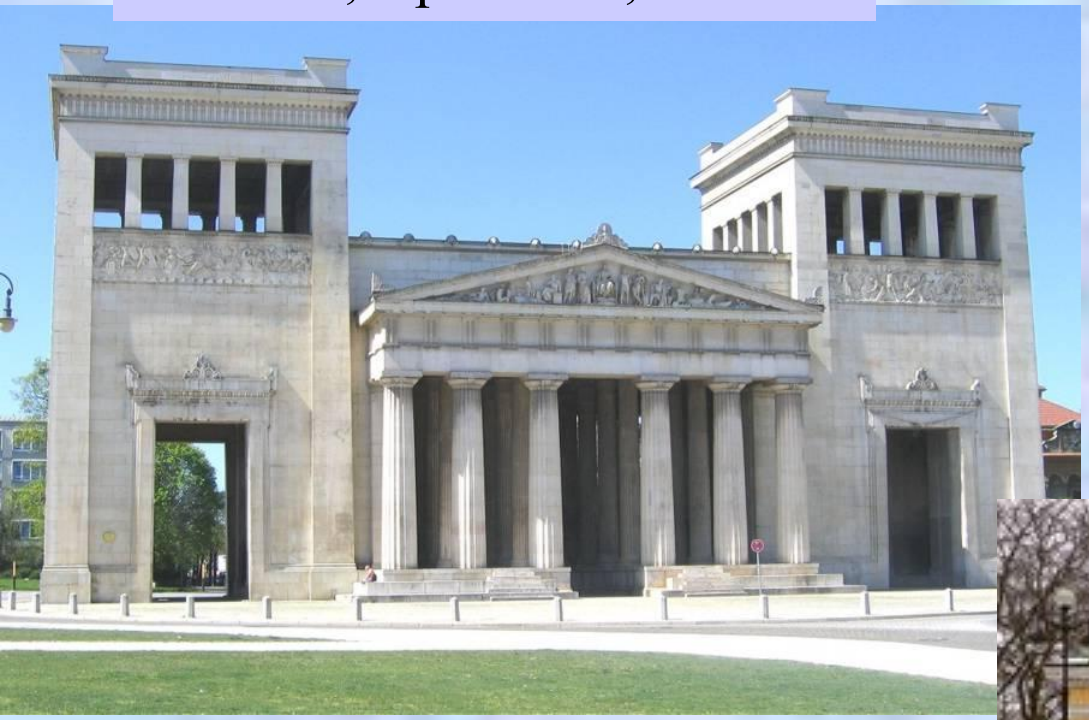

Санкт-Петербург, Смольный, Пропилеи, XX век

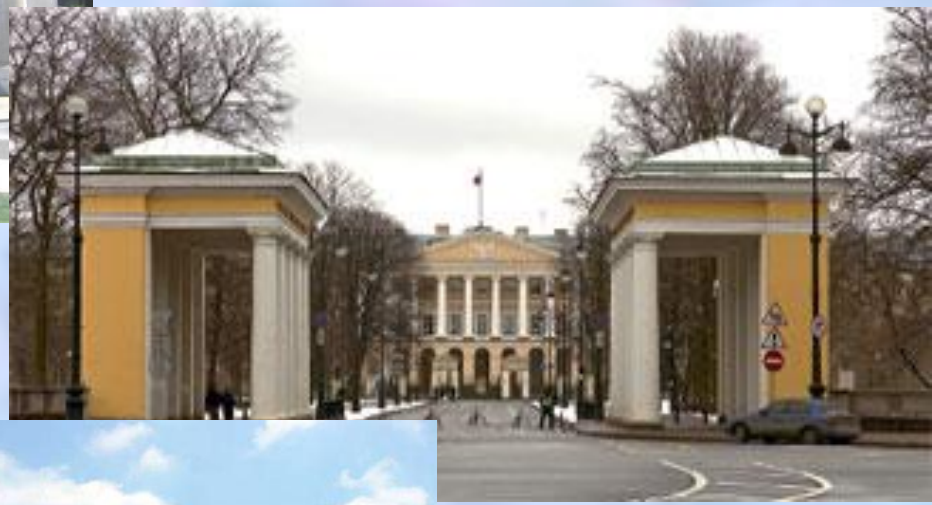

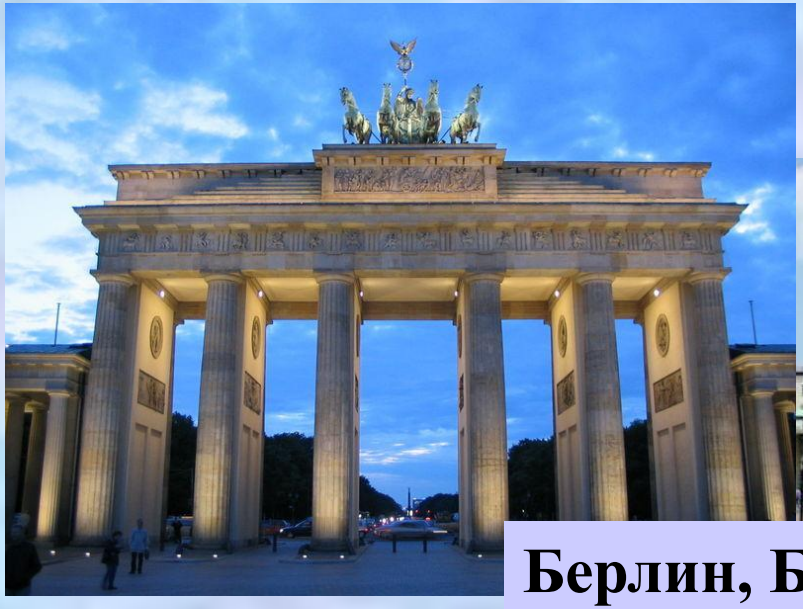

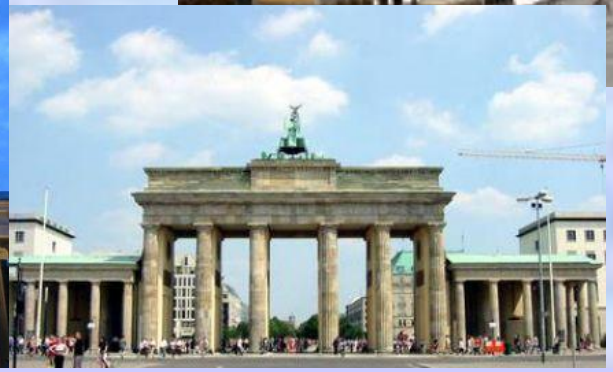

Берлин, Бранденбургские ворота, XVIII век

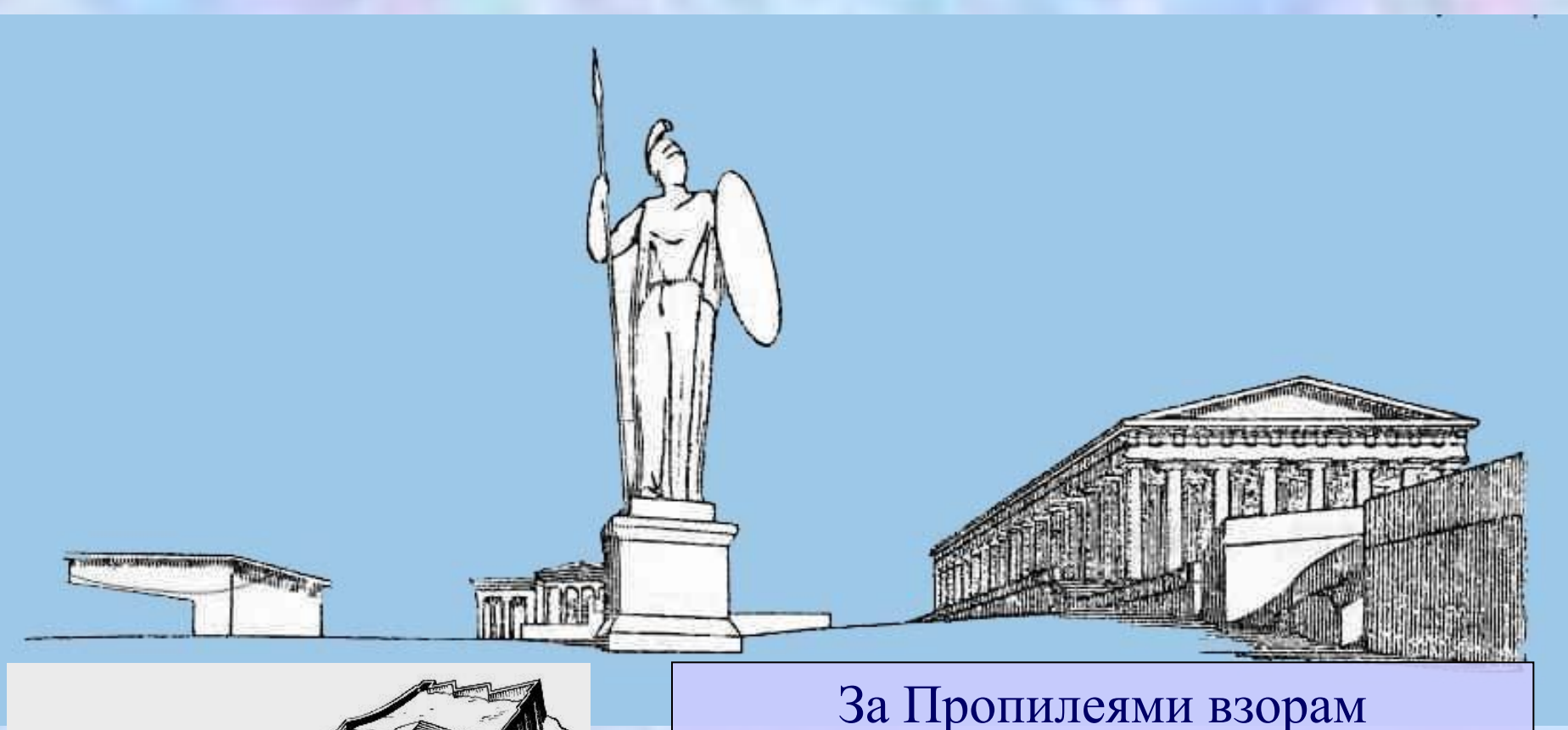

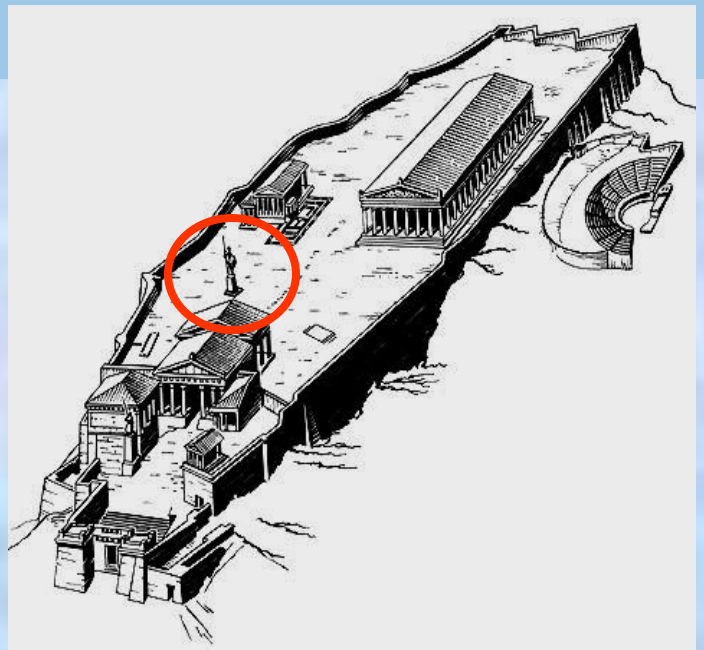

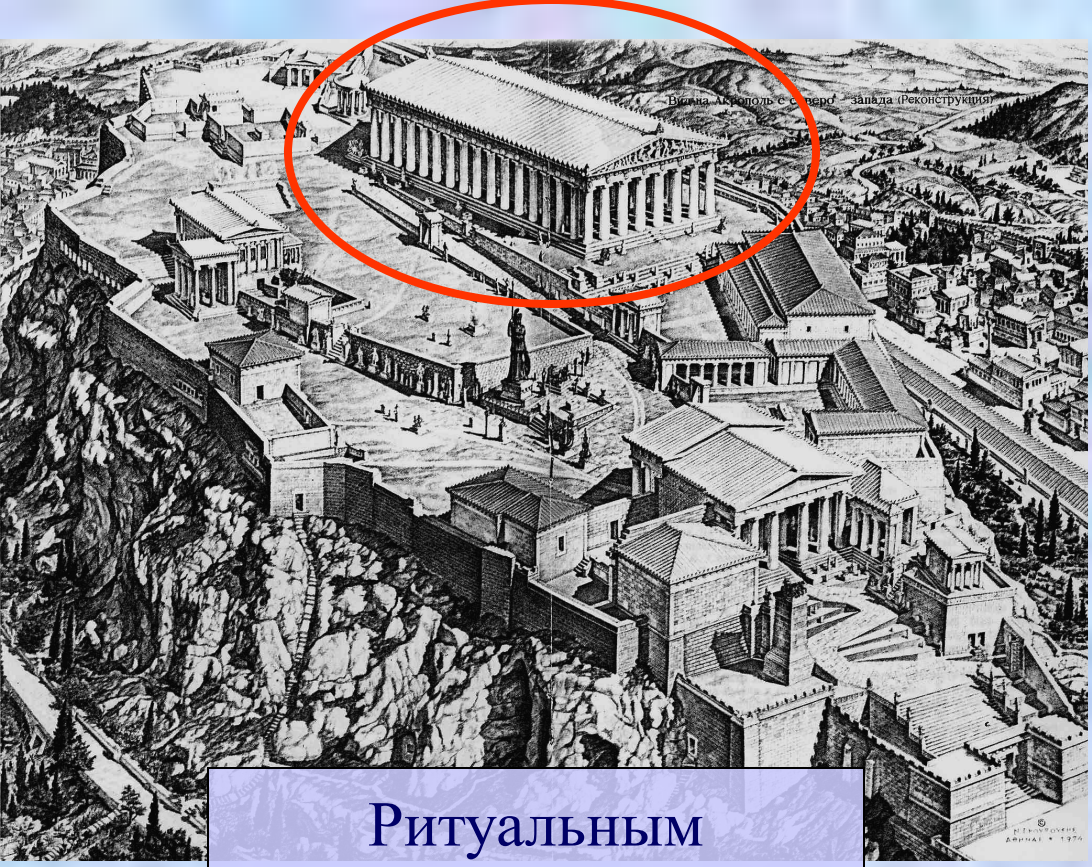

За Пропилеями взорам
открывалась
гигантская
бронзовая статуя
Афины Промахос (Воительницы),
созданной Фидием.
Ее копье было самой высокой
точкой Афин.

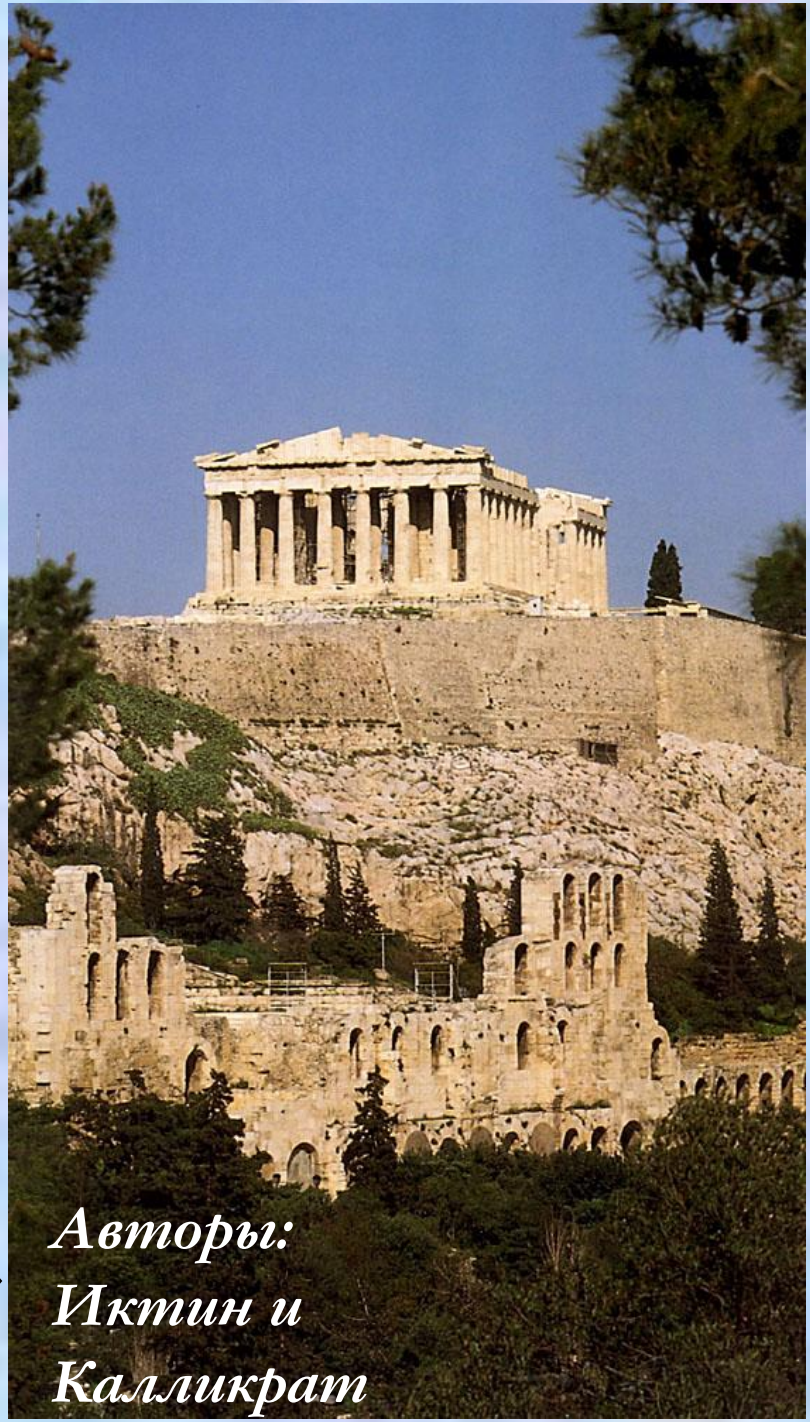

Ритуальным
и композиционным
центром
Афинского акрополя
является
храм
Афины Парфенос
(Парфенон).

Авторы:
Иктин и
Калликрат

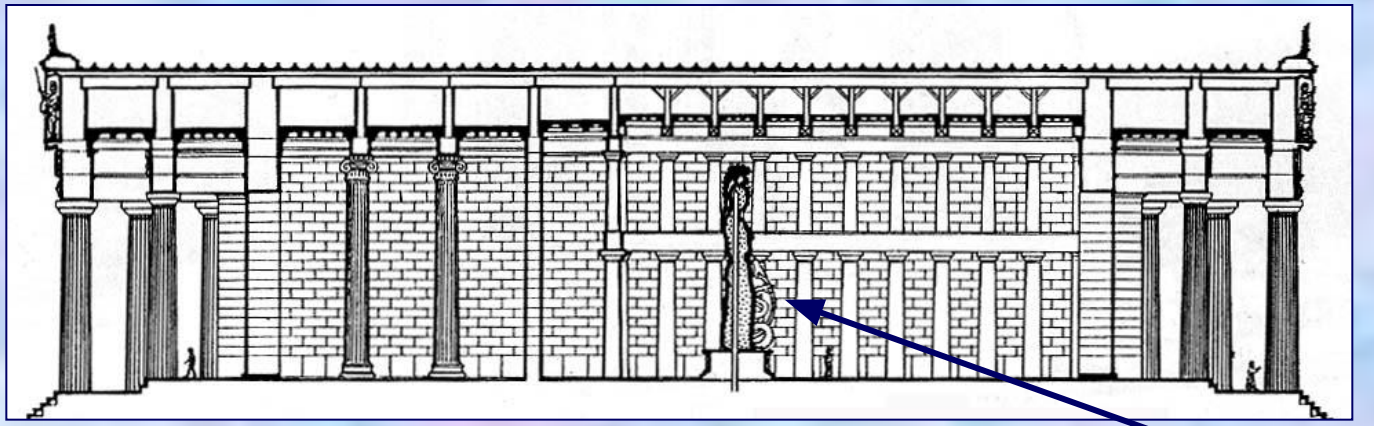

В центре Парфенона, в святилище, помещалась огромная статуя Афины Парфенос (Девы)

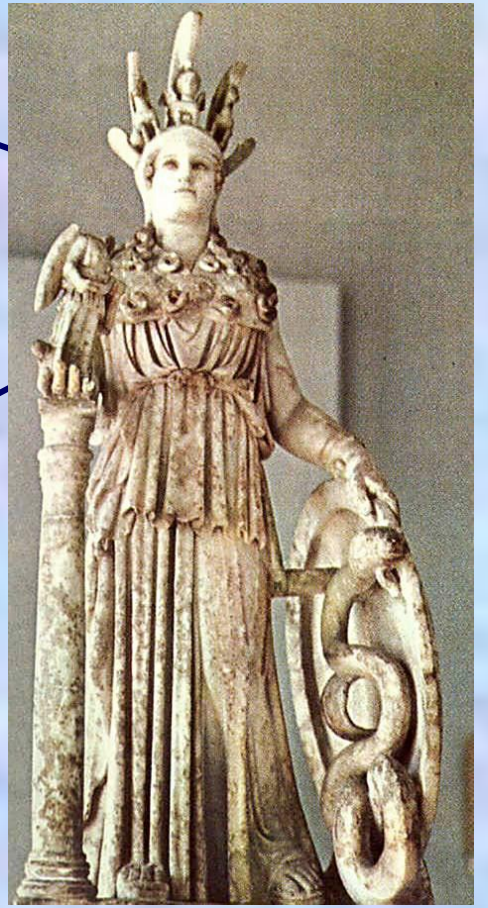

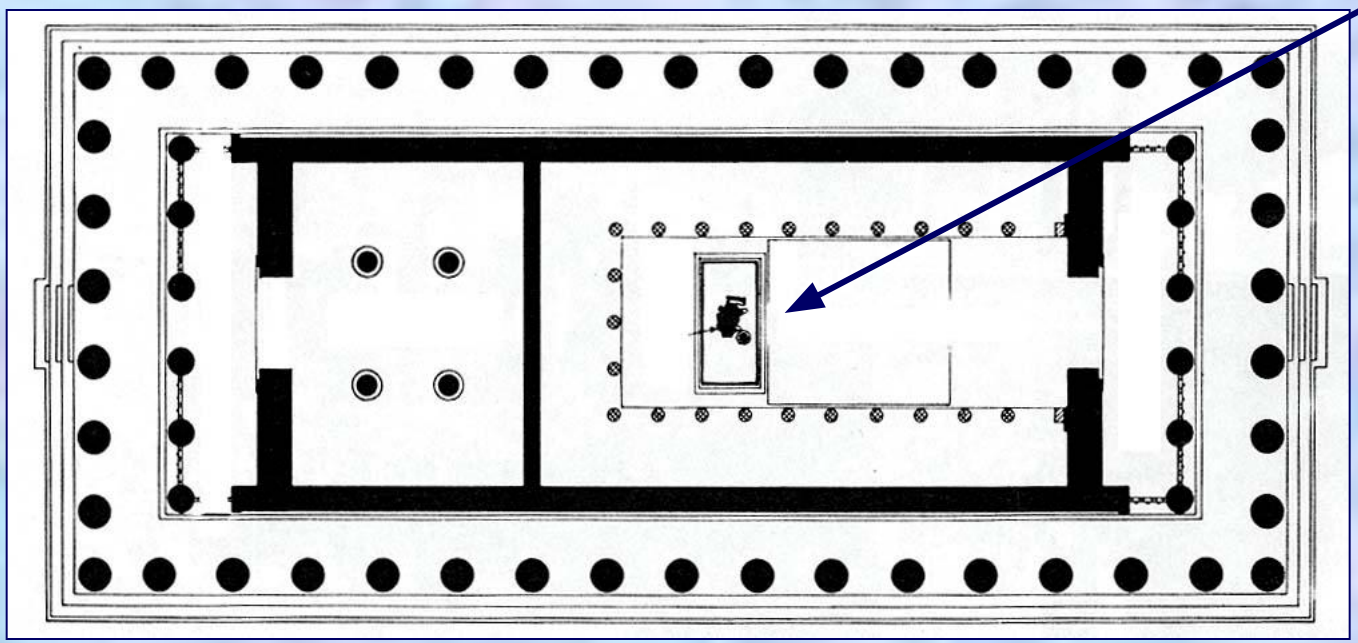

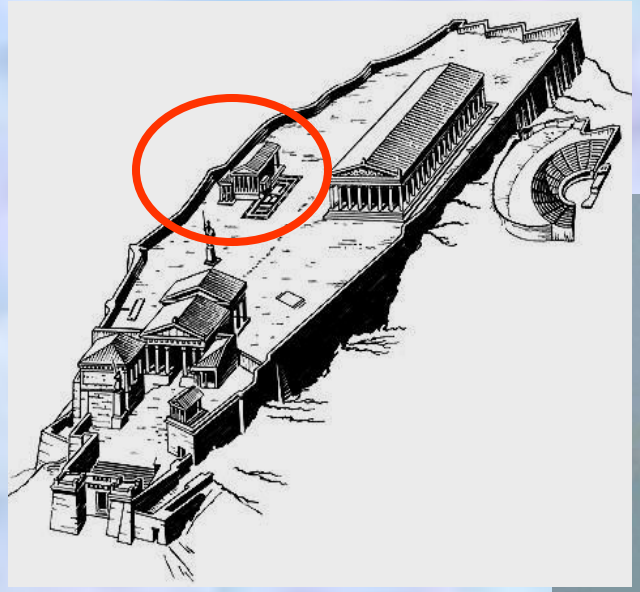

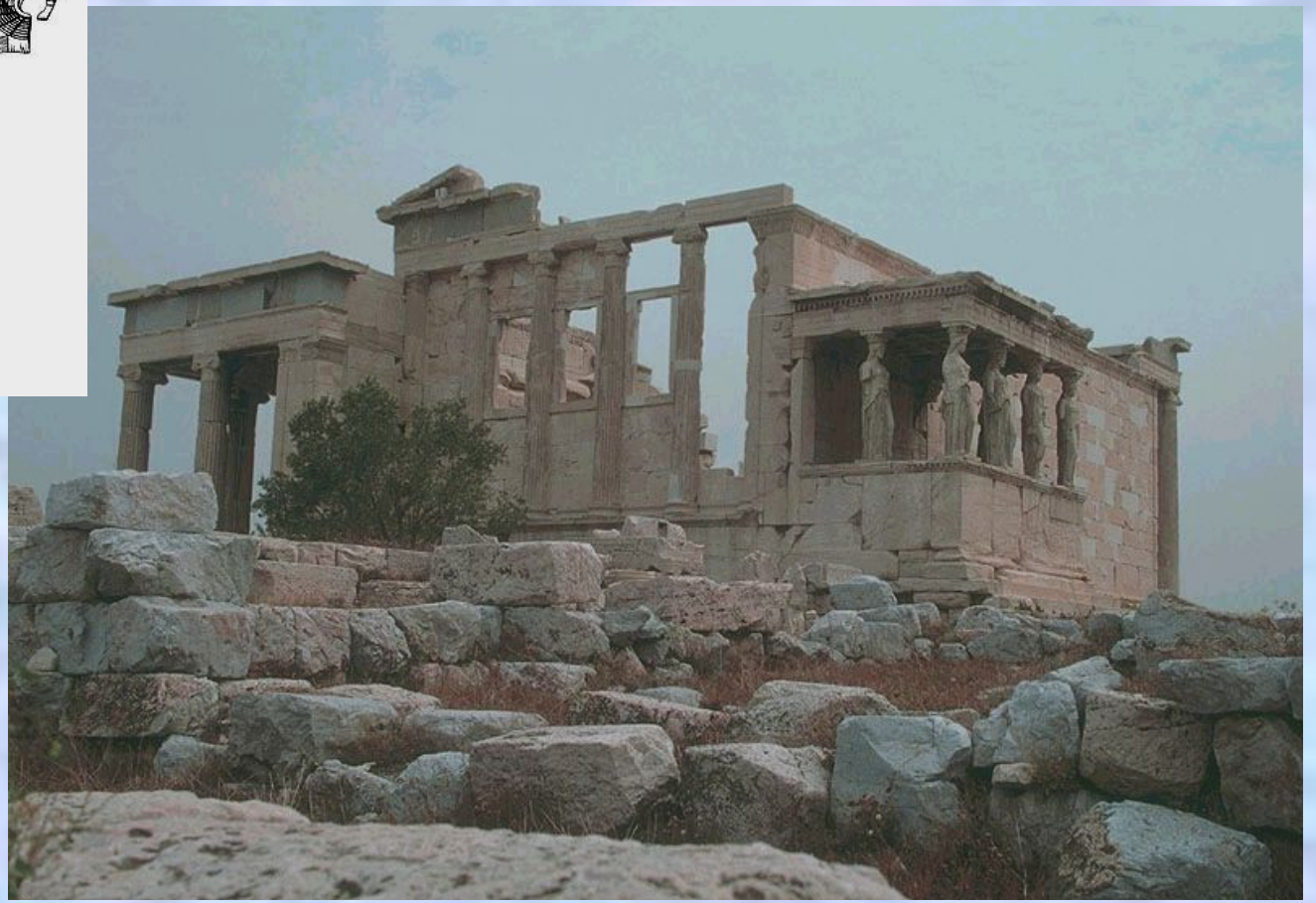

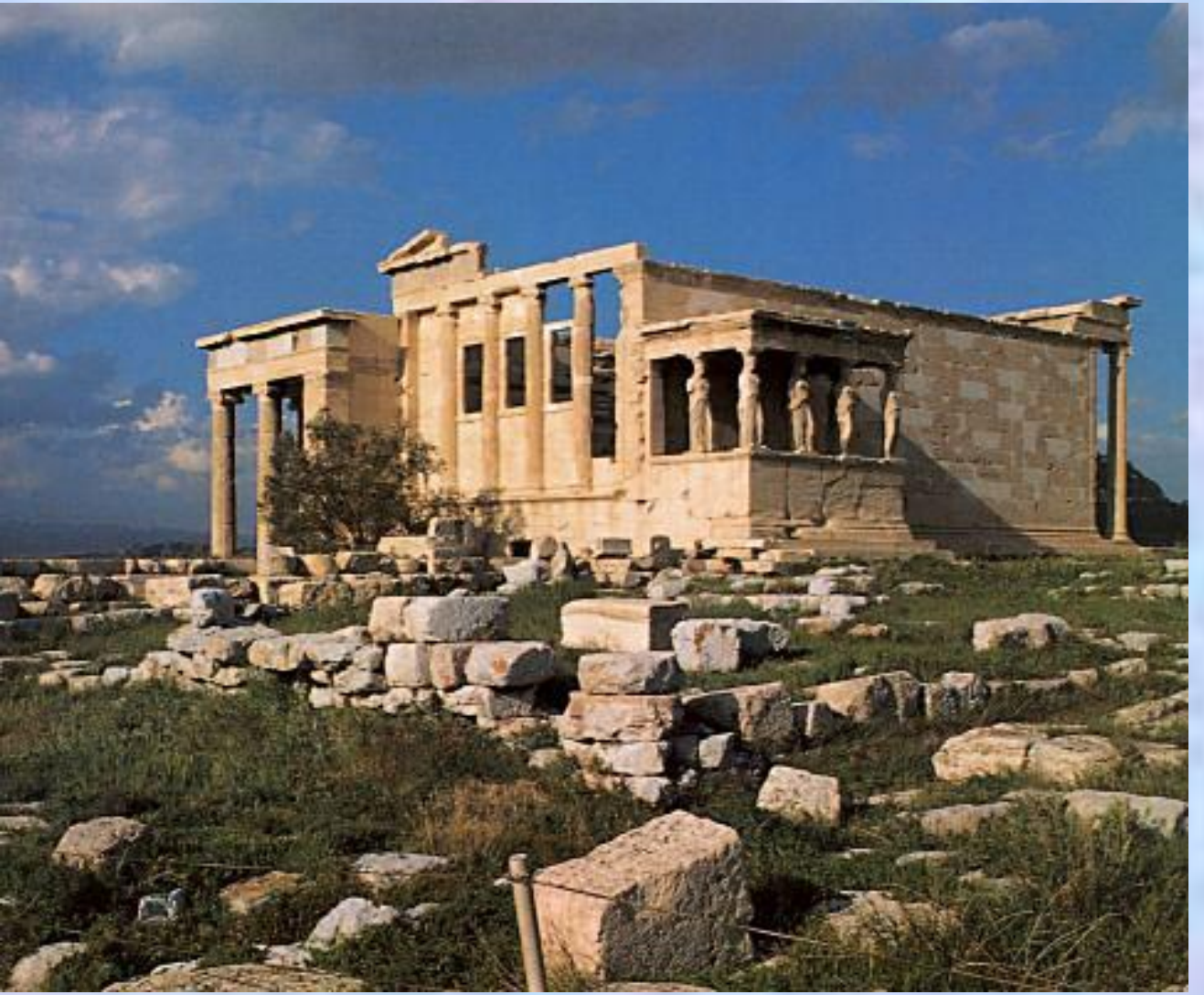

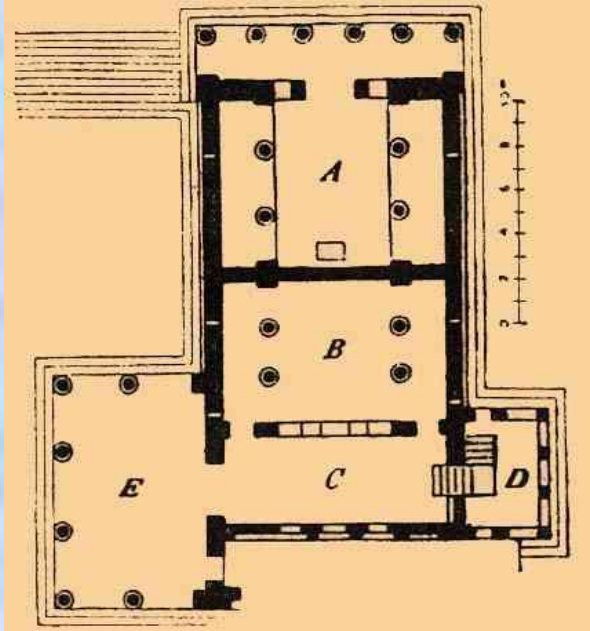

«Жемчужиной акрополя» называют небольшой храм **Эрехтейон**.
Он посвящен Афине и Посейдону, которые мифические времена спорили за главенство над городом.

2.

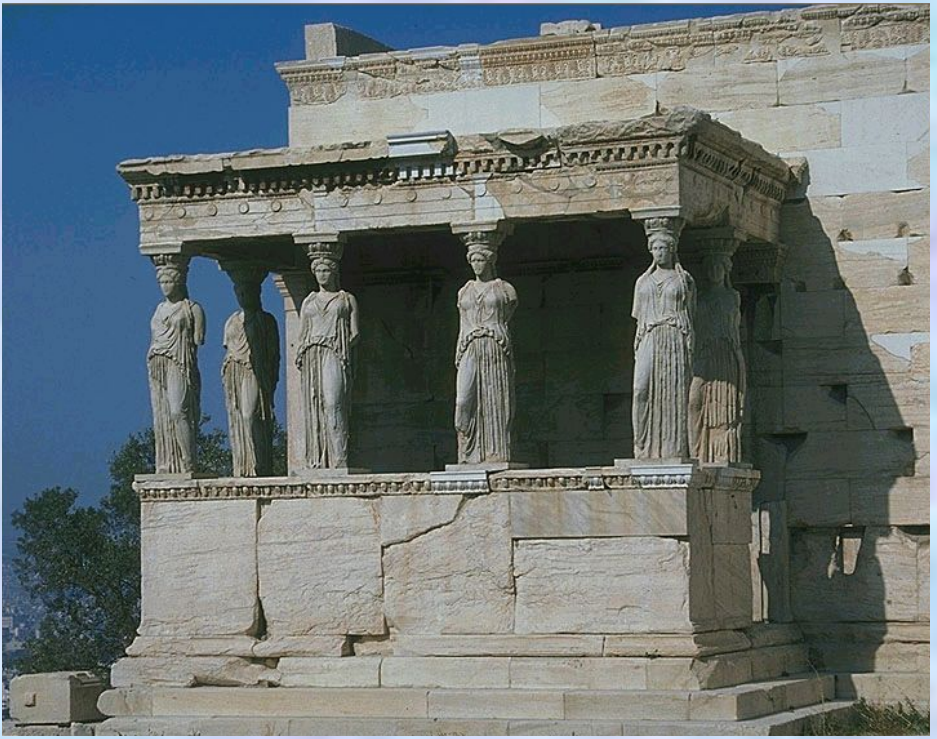

Планъ Эрехеейона.

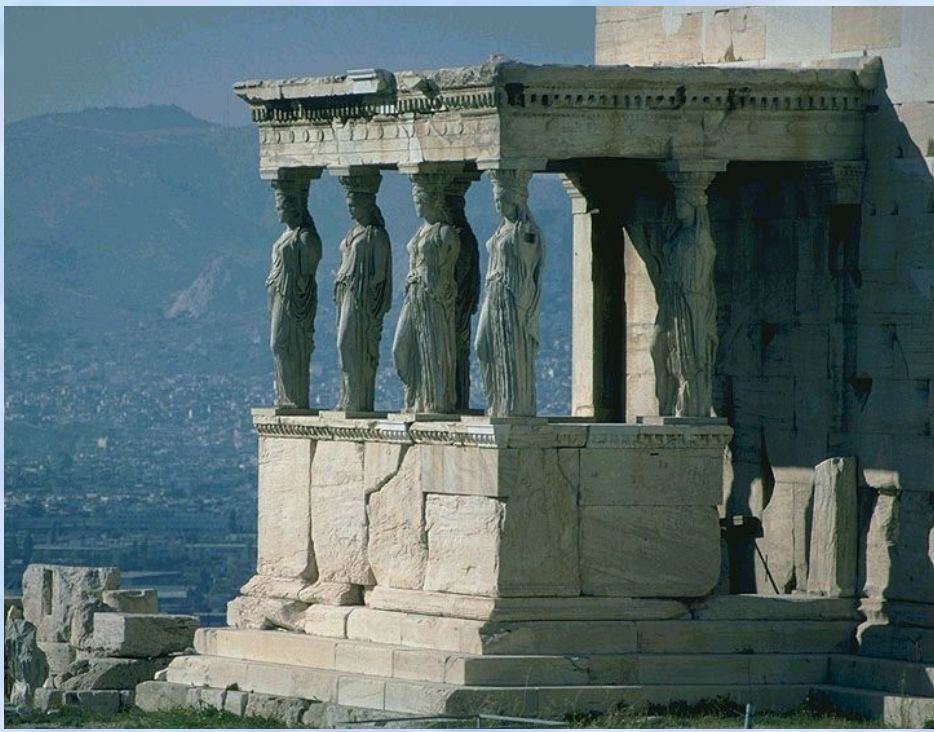

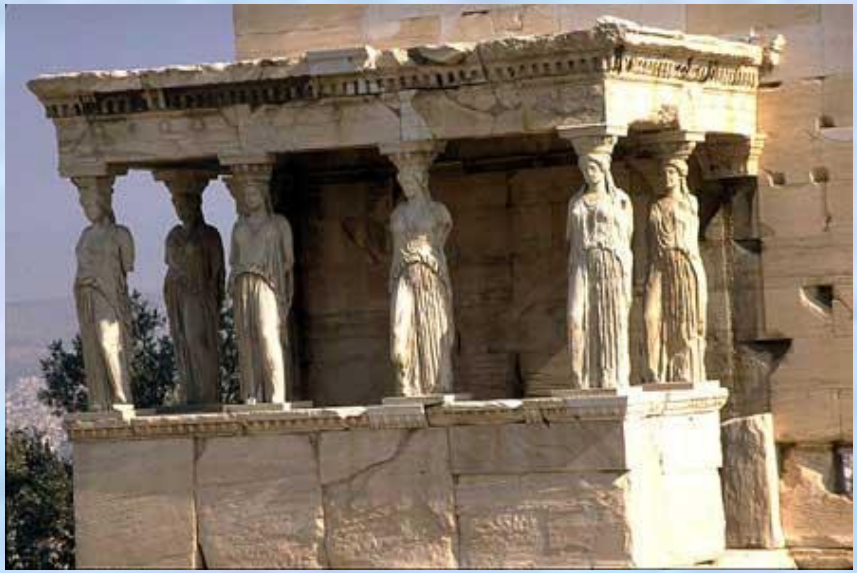

Удивительно асимметричный храм с разных сторон производит разное впечатление.

Постарайтесь правильно назвать цифры

Акрополь строили …..лет 8 лет

Расстояние от горы, где добывали мрамор до места постройки составляло ….км. 16 км

Перевозили мраморные блоки, отделяемые от породы вручную, на …..

бычьих повозках

Общий вес мраморных блоков составляет …

25 000 тонн.

Высота холма, на которую надо было поднять мрамор, составляет…м. 92 м.

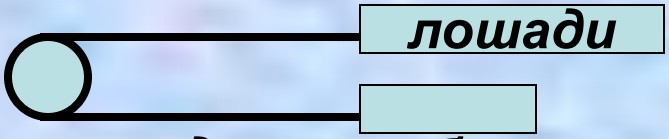

Для поднятия мрамора использовали …. деревянных кранов

8 кранов

Колонны состояли из отдельных блоков, подогнанных так плотно, что между ними нельзя было…. просунуть лист бумаги

Акрополь Афин

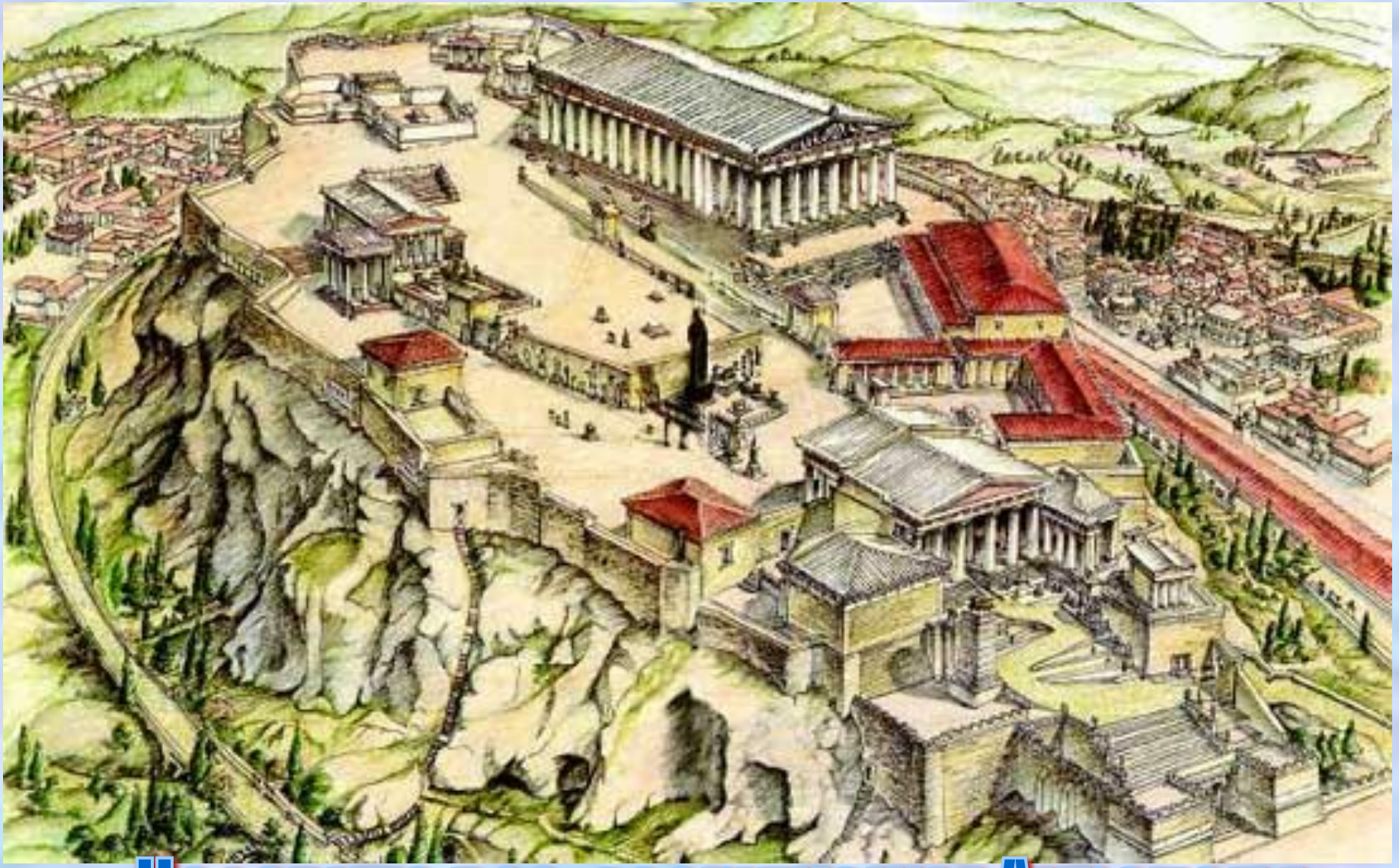

Назовите все сооружения Акрополя

Подпиши названия

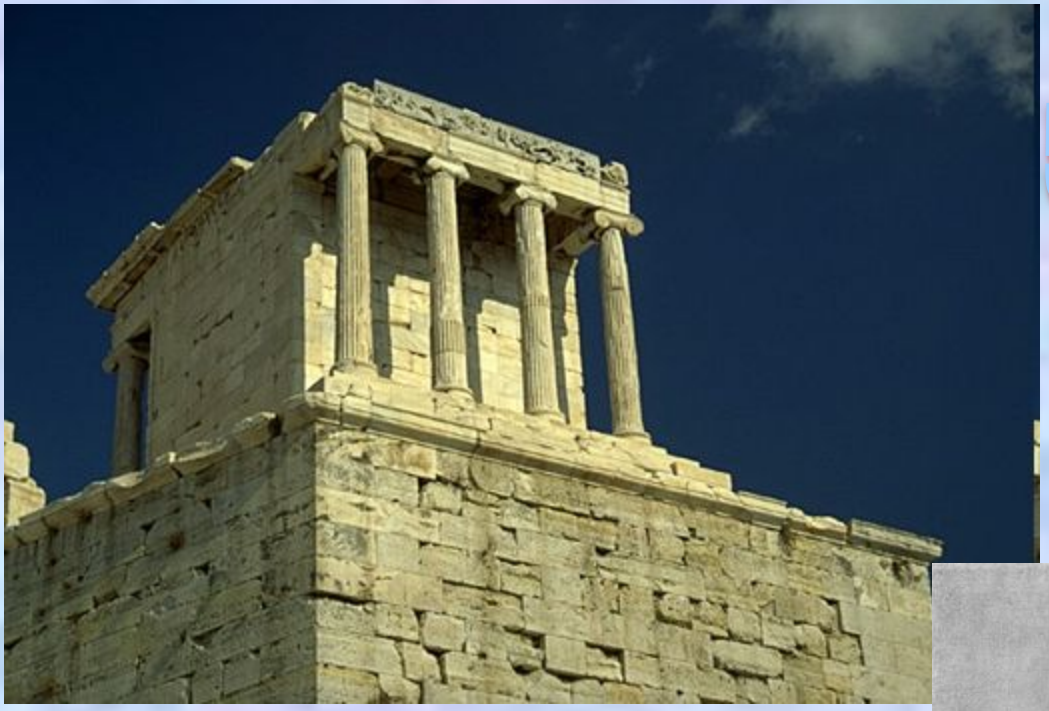

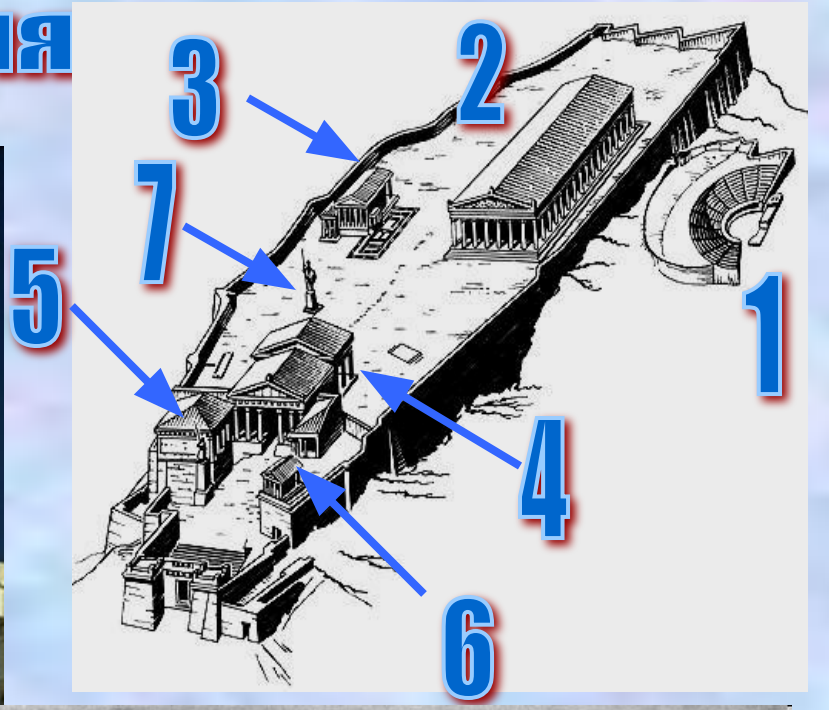

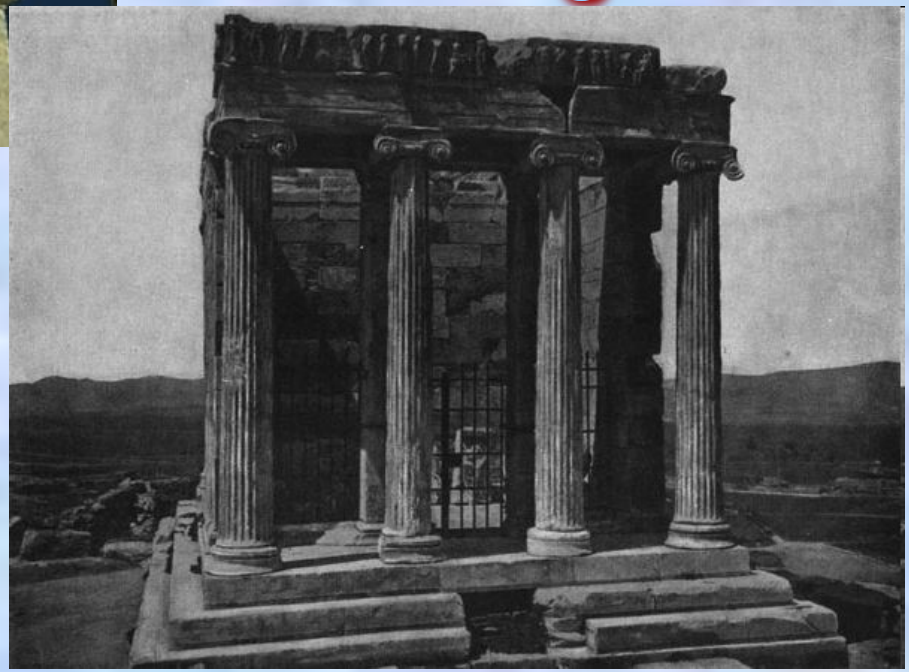