Тема:

Сантиметр и миллиметр

Цель

- Знать соотношения между единицами длины
- Уметь измерять и вычислять, используя изученные единицы длины

Утром солнышко
проснулось
Всем ребятам
улыбнулось.
Лучик тёплый, золотой,
Будет он нас согревать
И в учёбе помогать.

Загадка

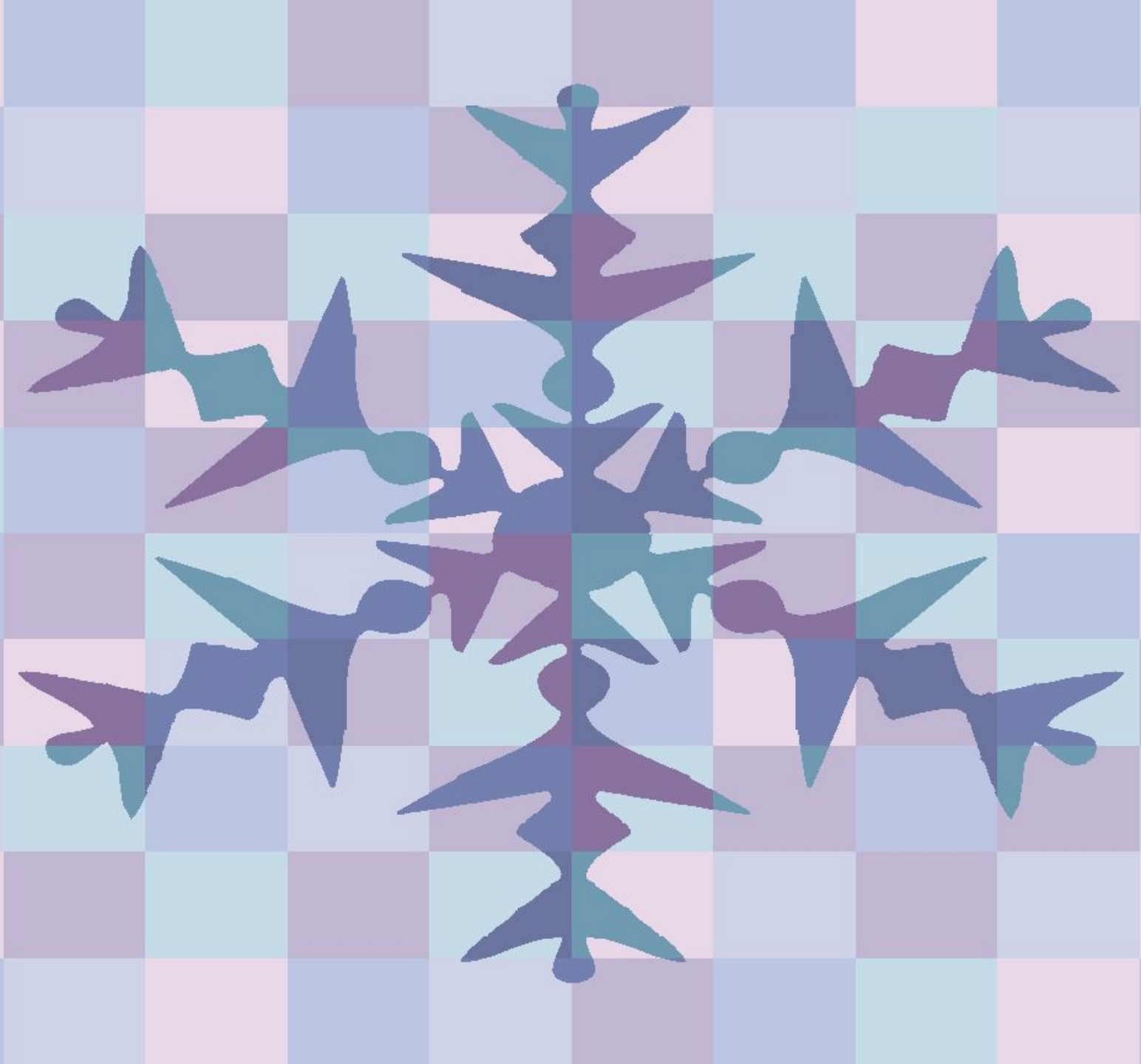

- С неба звёзды падают,

Лягут на поля.
Пусть под ними скроется
Чёрная земля.
Много, много звёздочек,
Тонких, как стекло;
Звёздочки холодные,
А земле тепло!

Устный счёт

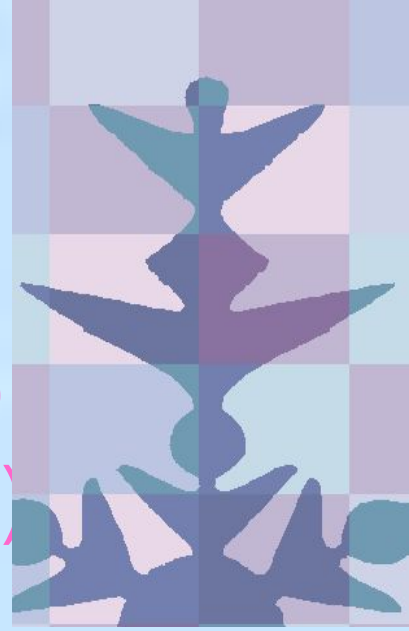

- Лотерея «Спринт» (задание № 7)
- Снежинки (самостоятельная раб.)
- «Посчитай-ка»

37+18=	74-43=	71+28=
64+26=	89-67=	64-38=
124+303=	650-230=	726+250=

Практическая работа

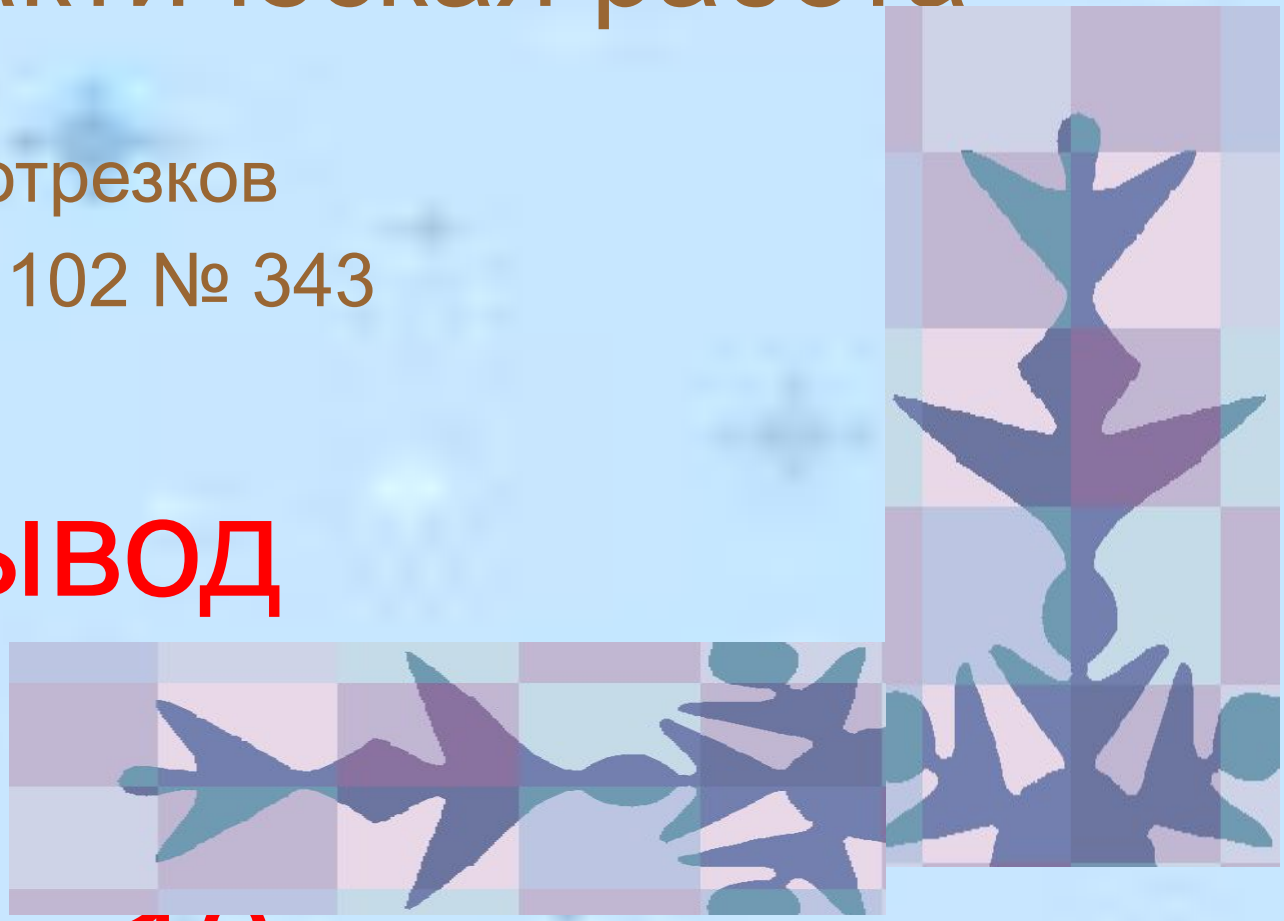

-Измерение отрезков

-Учебник стр.102 № 343

ВЫВОД

1см = 10 мм

Физминутка

- Будем прыгать, как лягушка,

Чемпионка- попрыгушка!

За прыжком, другой прыжок,

Выше прыгаем, дружок!

Математика в вопросах и заданиях

Работа в тетради

-стр.72

Задачи

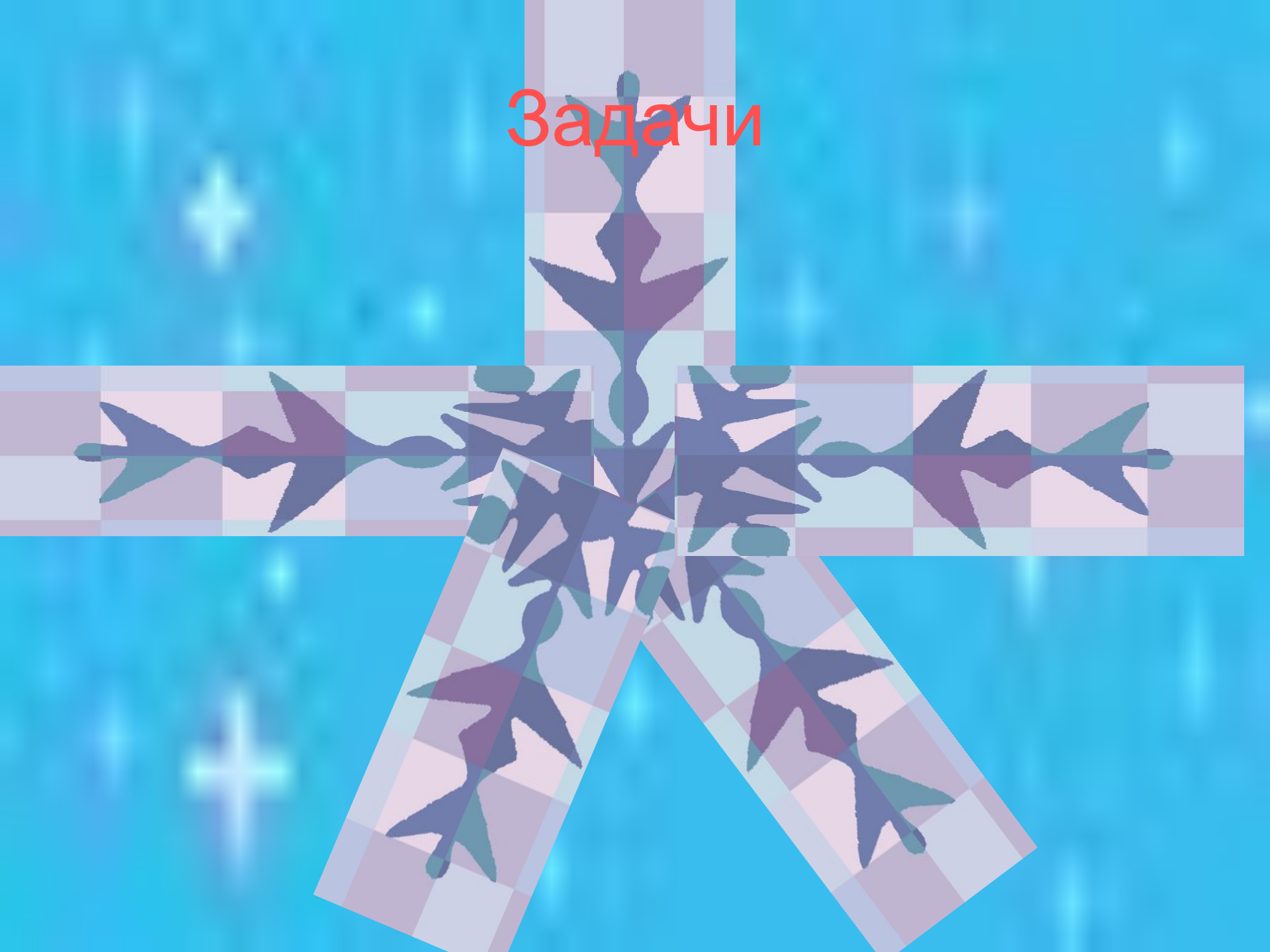

Задачи

- Наташа посадила 4 ряда луковиц, по 9 луковиц в ряду, а Толя посадил 2ряда по 15 луковиц. На сколько луковиц Наташа посадила больше, чем Толя?
- В цветочный киоск привезли 30 букетов гвоздик по 3 цветка в каждом и 2 букета роз по 5 цветов в каждом букете. Во сколько раз гвоздик привезли больше, чем роз?

Итог урока

- Чему учились на уроке?
- Что нового узнали?
- Самооценка.

Помни

- 1 см = 10 мм

Домашнее задание

- Тетрадь – стр.72 № 150
- Резерв- № 149 (в)