Урок физики в 7 классе

Лабораторная работа № 9

Тема: Выяснение условия равновесия рычага.

Подготовила
Учитель физики
Первой категории
МБОУ Светловская СОШ
Зиновьева Ольга Николаевна

Лабораторная работа № 9

Тема: Выяснение условия равновесия рычага.

Цель работы:

- Проверить на опыте, при каком соотношении сил и их плеч рычаг находится в равновесии.
- Проверить на опыте правило моментов.

Лабораторная работа № 9

Тема: Выяснение условия равновесия рычага.

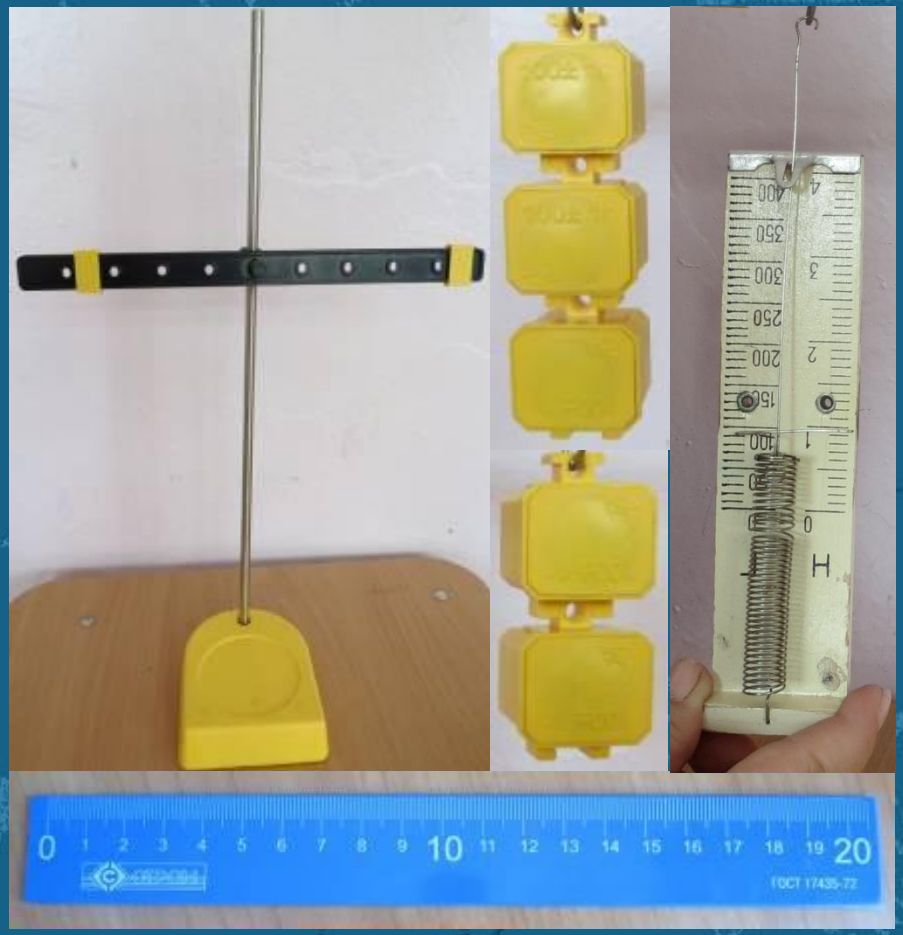

Приборы и материалы:

- Рычаг на штативе;
- Набор грузов;
- Динамометр.
- Линейка;

Лабораторная работа № 9

Тема: Выяснение условия равновесия рычага.

Повторение пройденного:

№ вопроса	Вопрос	Правильный ответ
1	Формула правила моментов.	$M_1=M_2$
2	Сформулируйте условие равновесия рычага.	Рычаг находится в равновесии тогда, когда силы, действующие на него, обратно пропорциональны плечам этих сил.
3	Какой буквой обозначается сила?	F
4	В каких единицах измеряется плечо силы?	м
5	Где применяются рычаги?	В технике, быту и природе.

№ вопроса	Вопрос	Правильный ответ
1	Сформулируйте условие равновесия рычага.	Рычаг находится в равновесии тогда, когда силы, действующие на него, обратно пропорциональны плечам этих сил.
2	Формула правила моментов.	$M_1=M_2$
3	Формула условия равновесия рычага.	$F_1 / F_2 = l_2 / l_1$
4	В каких единицах измеряется плечо силы?	м
5	Где применяются рычаги?	В технике, быту и природе.

№ вопроса	Вопрос	Правильный ответ
1	Что собой представляет рычаг?	Рычаг представляет собой твердое тело, которое может вращаться вокруг неподвижной опоры.
2	Что такое плечо силы?	Кратчайшее расстояние между точкой опоры и прямой, вдоль которой действует на рычаг сила.
3	Формула условия равновесия рычага.	$F_1 / F_2 = l_2 / l_1$
4	Запишите формулу момента силы.	$M = F \cdot l$
5	В каких единицах измеряется момент силы?	$Н \cdot м$

№ вопроса	Вопрос	Правильный ответ
1	Что такое момент силы?	Произведение модуля силы, вращающей тело, на ее плечо называется моментом силы.
2	Что такое плечо силы?	Кратчайшее расстояние между точкой опоры и прямой, вдоль которой действует на рычаг сила.
3	Сформулируйте правило моментов.	Рычаг находится в равновесии под действием двух сил, если момент силы, вращающей его по часовой стрелке, равен моменту силы, вращающей его против часовой стрелки.
4	Запишите формулу момента силы.	$M = F \cdot l$
5	В каких единицах измеряется момент силы?	$Н \cdot м$

Лабораторная работа № 9

Тема: Выяснение условия равновесия рычага.

Домашнее задание:

Закончить оформление лабораторной работы дома.

Лабораторная работа № 9

Тема: Выяснение условия равновесия рычага.

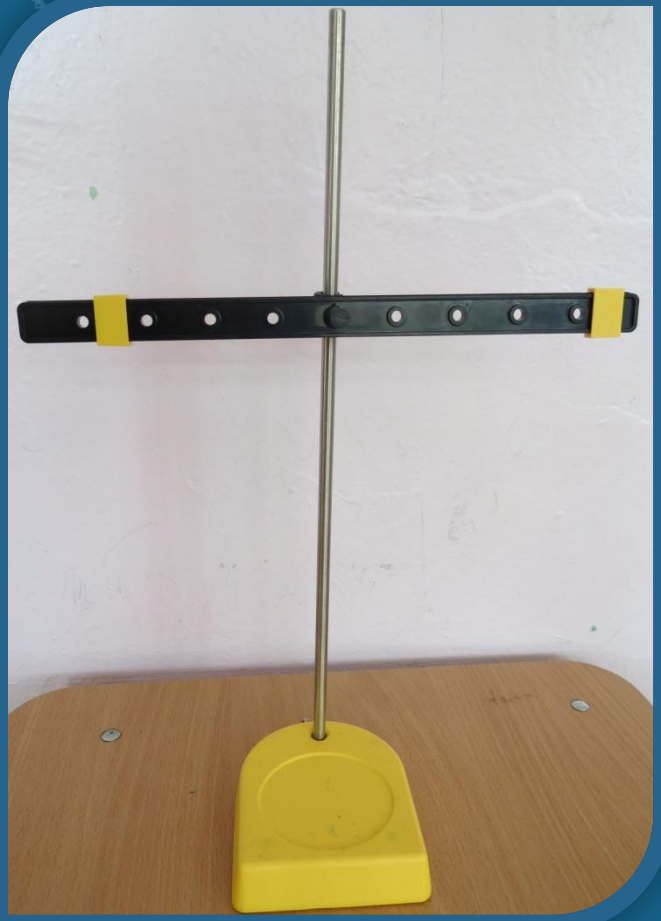

Ход работы:

1. Уравновесили рычаг.

Лабораторная работа № 9

Тема: Выяснение условия равновесия рычага.

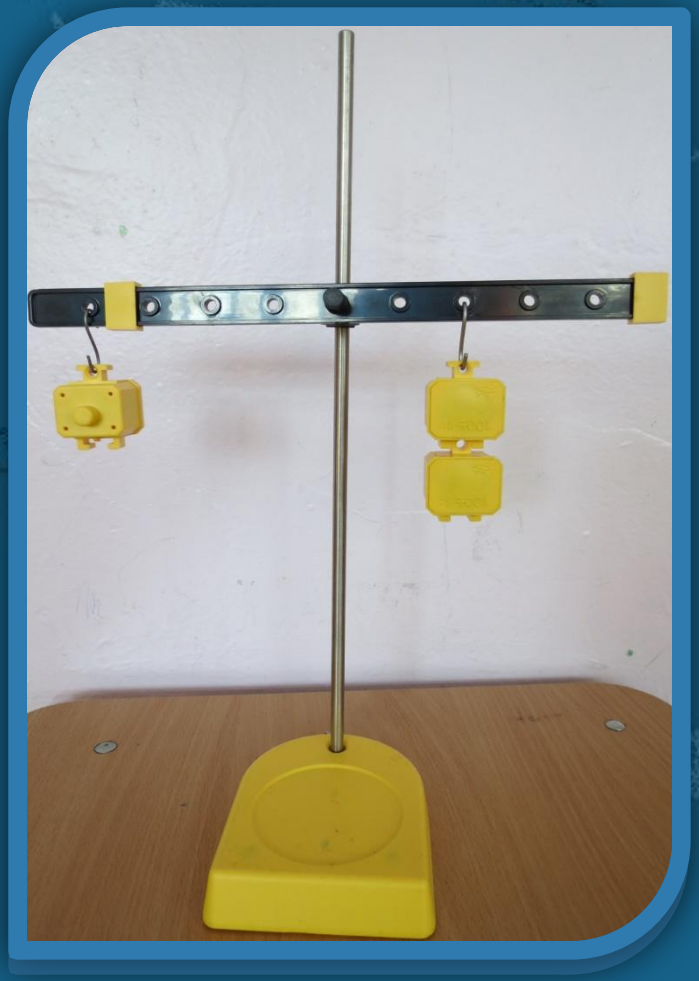

Ход работы:

2. Подвесили ДВА груза на левой части рычага на расстоянии, равном примерно 6 см от оси вращения.

Опытным путем установили, на каком расстоянии вправо от оси вращения надо подвесить ОДИН груз, чтобы рычаг пришел в равновесие.

F_1=2Н; l_1=6см; F_2=1Н; l_2=12см

Лабораторная работа № 9

Тема: Выяснение условия равновесия рычага.

ФИЗКУЛЬТМИНУТКА

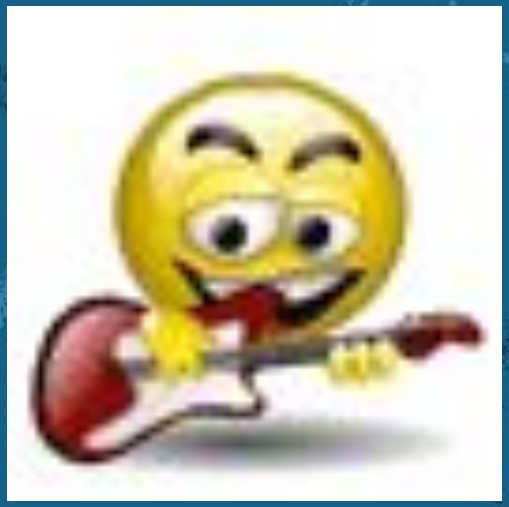

Лабораторная работа № 9

Тема: Выяснение условия равновесия рычага.

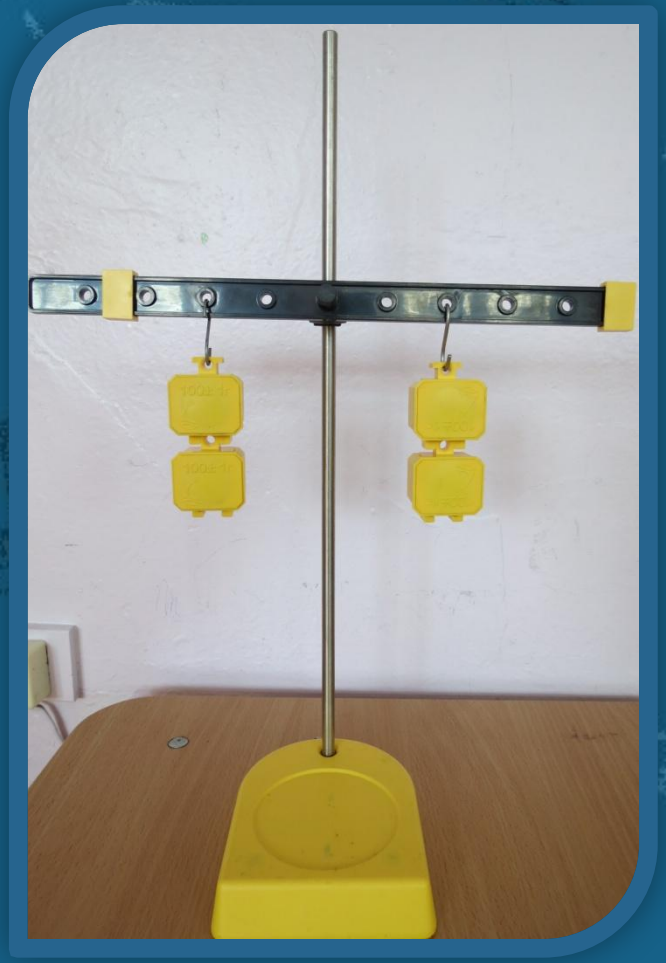

Ход работы:

3. Опытным путем установили, на каком расстоянии вправо от оси вращения надо подвесить ДВА груза, чтобы рычаг пришел в равновесие.

F_1=2Н; l_1=6см; F_2=2Н; l_2=6см

Лабораторная работа № 9

Тема: Выяснение условия равновесия рычага.

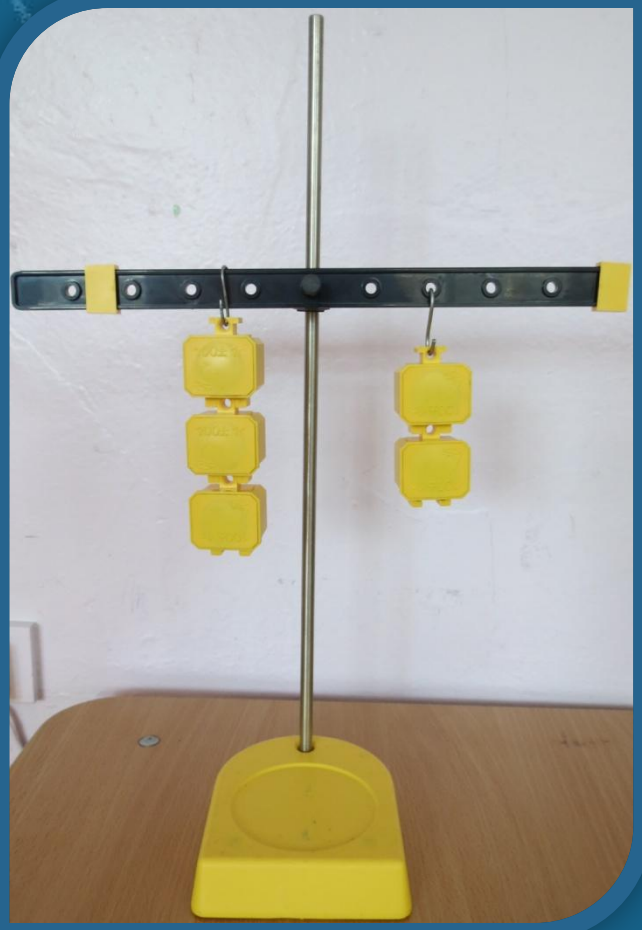

Ход работы:

4. Опытным путем установили, на каком расстоянии вправо от оси вращения надо подвесить ТРИ груза, чтобы рычаг пришел в равновесие.

F_1=2Н; l_1=6см; F_2=3Н; l_2=4см

Лабораторная работа № 9

Тема: Выяснение условия равновесия рычага.

Ход работы:

5. Вычислили отношение сил $\frac{F_1}{F_2}$

и отношение плеч $\frac{l_2}{l_1}$

для каждого из трех опытов.

Лабораторная работа № 9

Тема: Выяснение условия равновесия рычага.

Ход работы:

6. Считая, что каждый груз весит 1Н, записали данные и измеренные величины в таблицу.

№ Опыта	Сила F_1 на левой части рычага, Н	Плечо l_1, см	Сила F_2 на левой части рычага, Н	Плечо l_2, см	Отношение сил и плеч	
					$\frac{F_1}{F_2}$	$\frac{l_2}{l_1}$
1	2	6				
2	2	6				
3	2	6				

Лабораторная работа № 9

Тема: Выяснение условия равновесия рычага.

Ход работы:

Проверили, подтверждают ли результаты опытов условие равновесия рычага и правило моментов сил.

$$\frac{F_1}{F_2} = \frac{l_2}{l_1}$$

и

$$M_1 = M_2$$

Лабораторная работа № 9

Тема: Выяснение условия равновесия рычага.

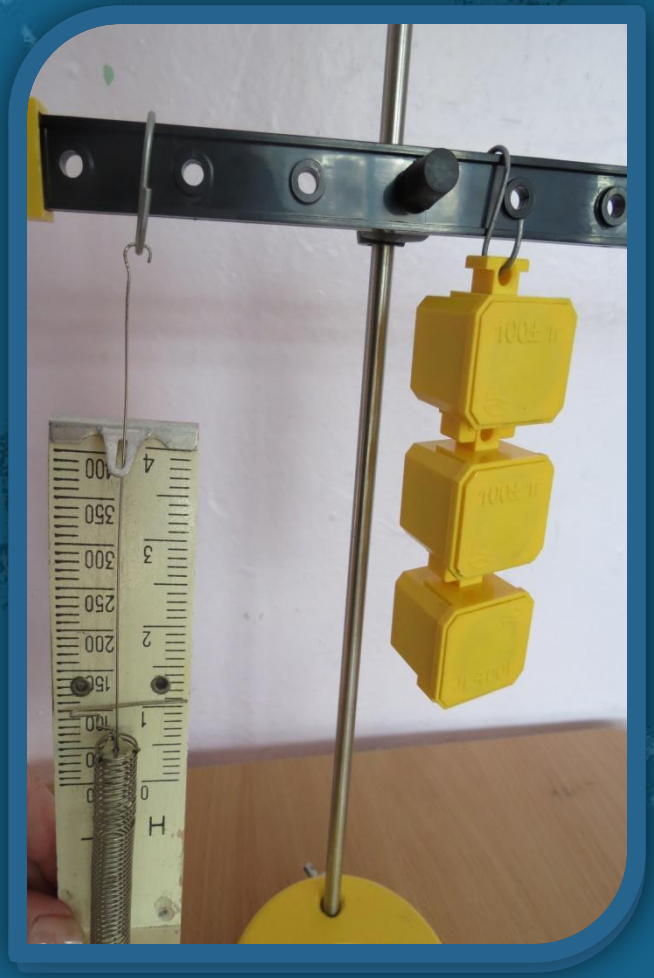

Ход работы:

8. **Дополнительное задание.**

Подвесили три груза справа от оси вращения рычага на расстоянии 2,5 см.

С помощью динамометра определили, какую силу надо приложить на расстоянии 7,5 см слева от оси вращения, чтобы удерживать рычаг в равновесии.

F_1=3Н; l_1=2,5см; F_2=1Н; l_2=7,5см

Лабораторная работа № 9

Тема: Выяснение условия равновесия рычага.

Сделайте вывод
о проделанной работе.