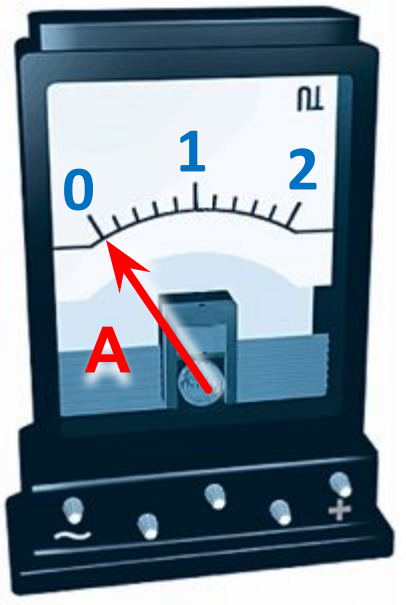
0
1
2
A

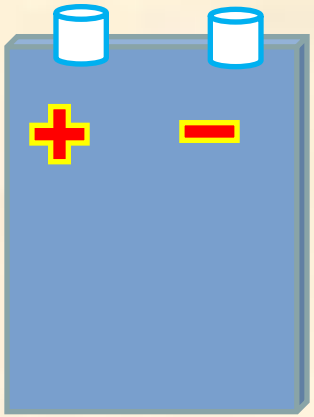
+
−

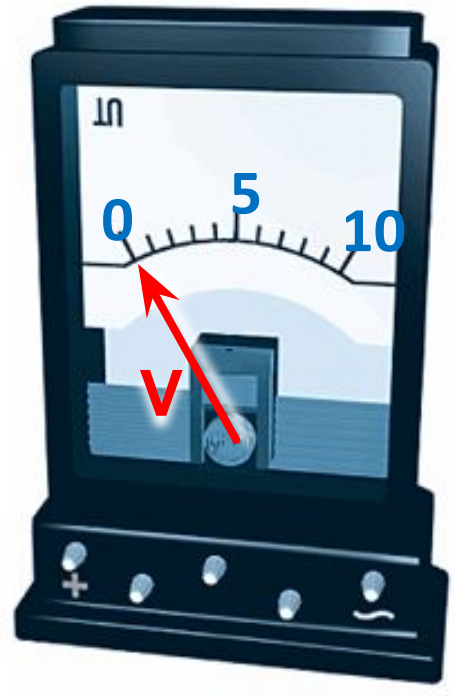
0
5
10
V

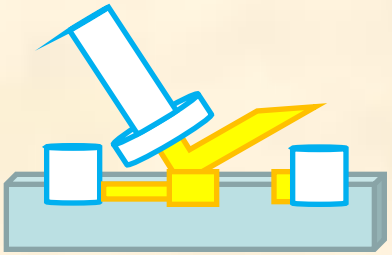

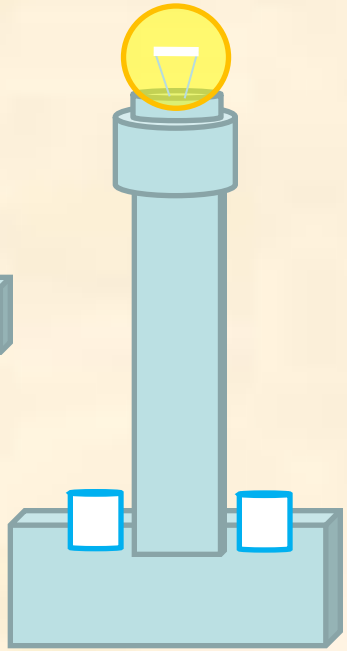

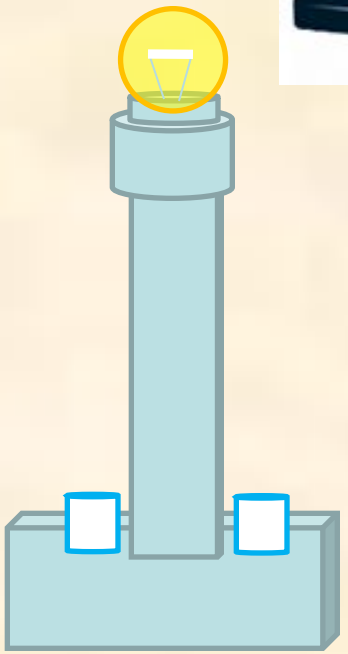

Последовательное соединенье проводников

мультимедийный урок по физике
8 класс

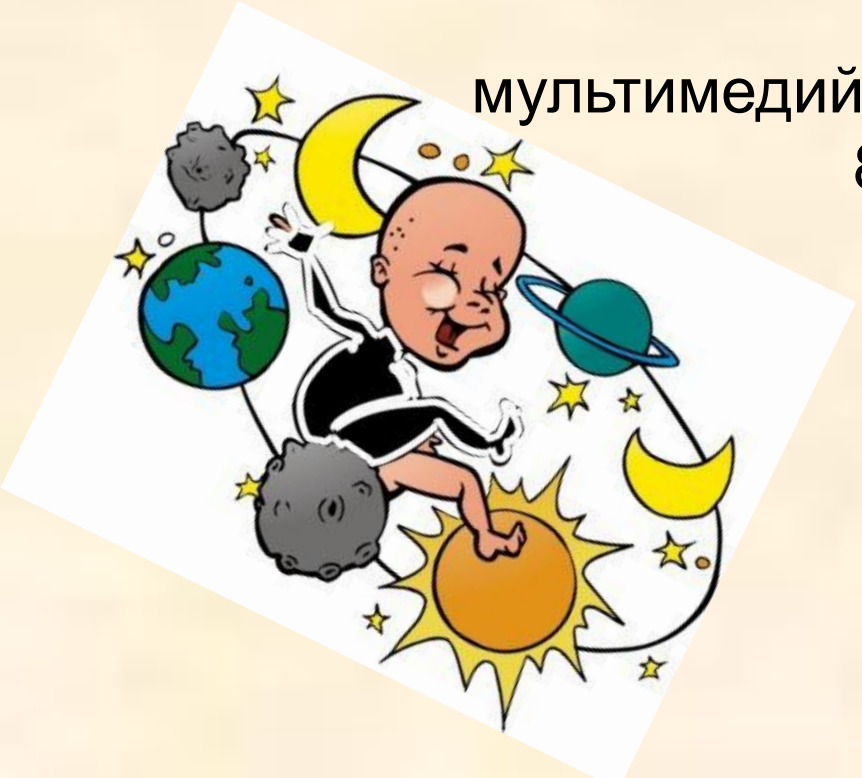

подготовила: Кулакова
Наталия Юрьевна
учитель физики
МСКОУ - V вида
г.Нолинска

Написать название условных обозначений компонентов электрической цепи

Условное обозначение	Название
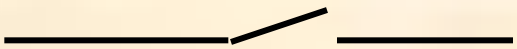	
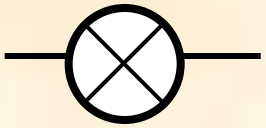	
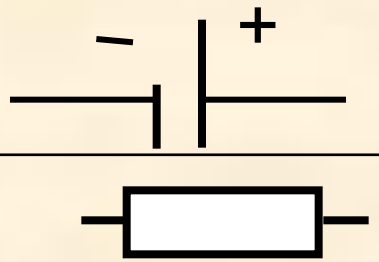	
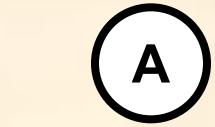	
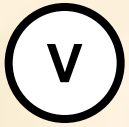	

Установить соответствие между физическими величинами, их буквенным обозначением.

Сила тока

Напряжение

Сопротивление

U

R

J

Установить соответствие между физическими величинами и их единицами измерения.

Сила тока	**Ом**
Напряжение	**Ампер**
Сопротивление	**Вольт**

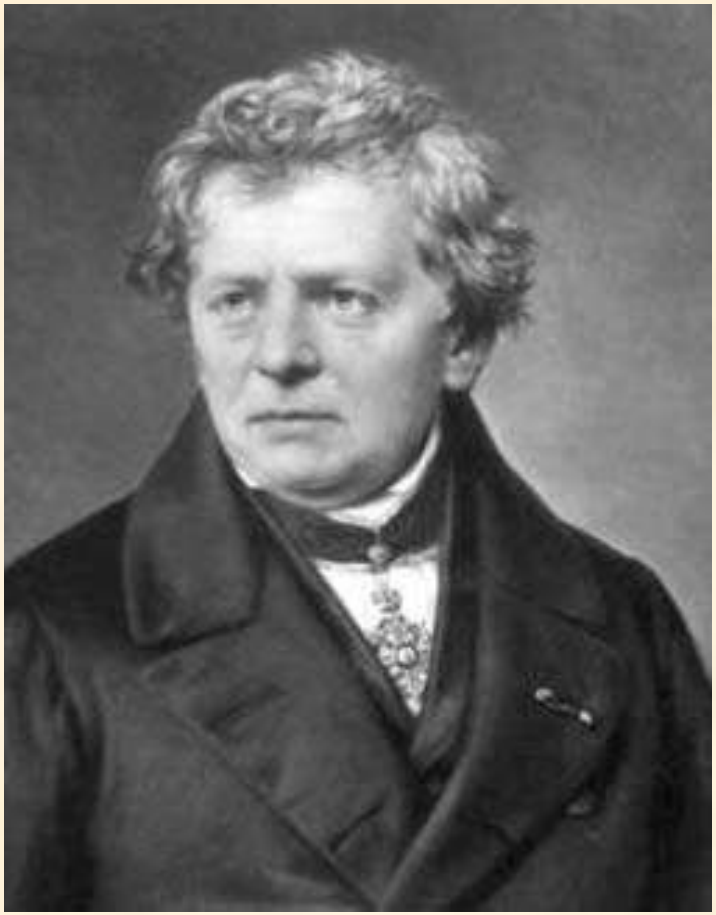

Установить соответствие между физическими величинами и приборами для их измерения.

Сила тока

Напряжение

Вольтметр

Амперметр

Георг Симон Ом

Знаменитый немецкий физик

(17 марта 1787-7 июля 1854)

$$I = \frac{U}{R}$$

$$U = I \cdot R$$

$$R = \frac{U}{I}$$

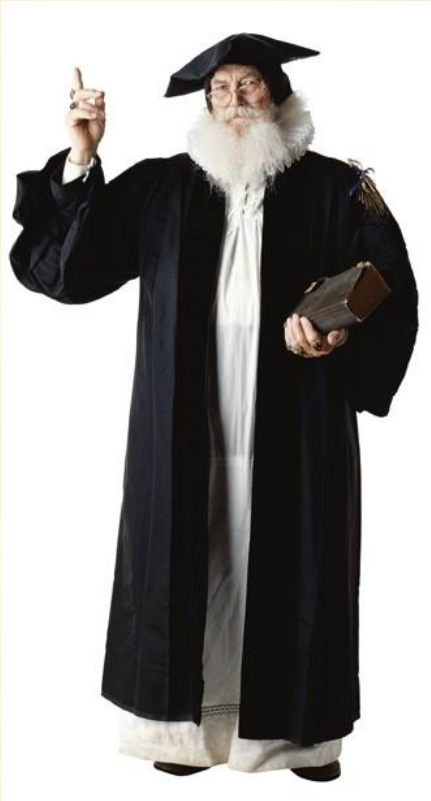

Сила тока (А)		
I_1	I_2	I

Напряжение (В)		
U_1	U_2	U

Сопротивление (Ом)		
R_1	R_2	R

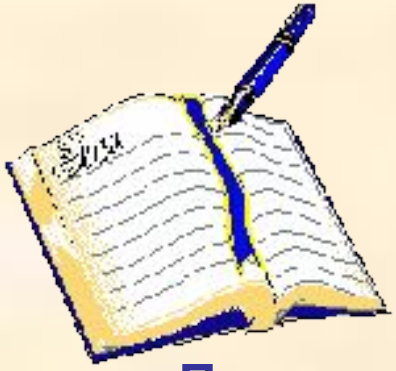

Выводы:

- При последовательном соединении сила тока в любых частях цепи одна и та же, т.е.

$$I = I_1 = I_2.$$

- Полное напряжение в цепи при последовательном соединении, или напряжение на полюсах источника тока, равно сумме напряжений на отдельных участках цепи:

$$U = U_1 + U_2$$

- Общее сопротивление цепи при последовательном соединении равно сумме сопротивлений отдельных проводников:

$$R = R_1 + R_2.$$

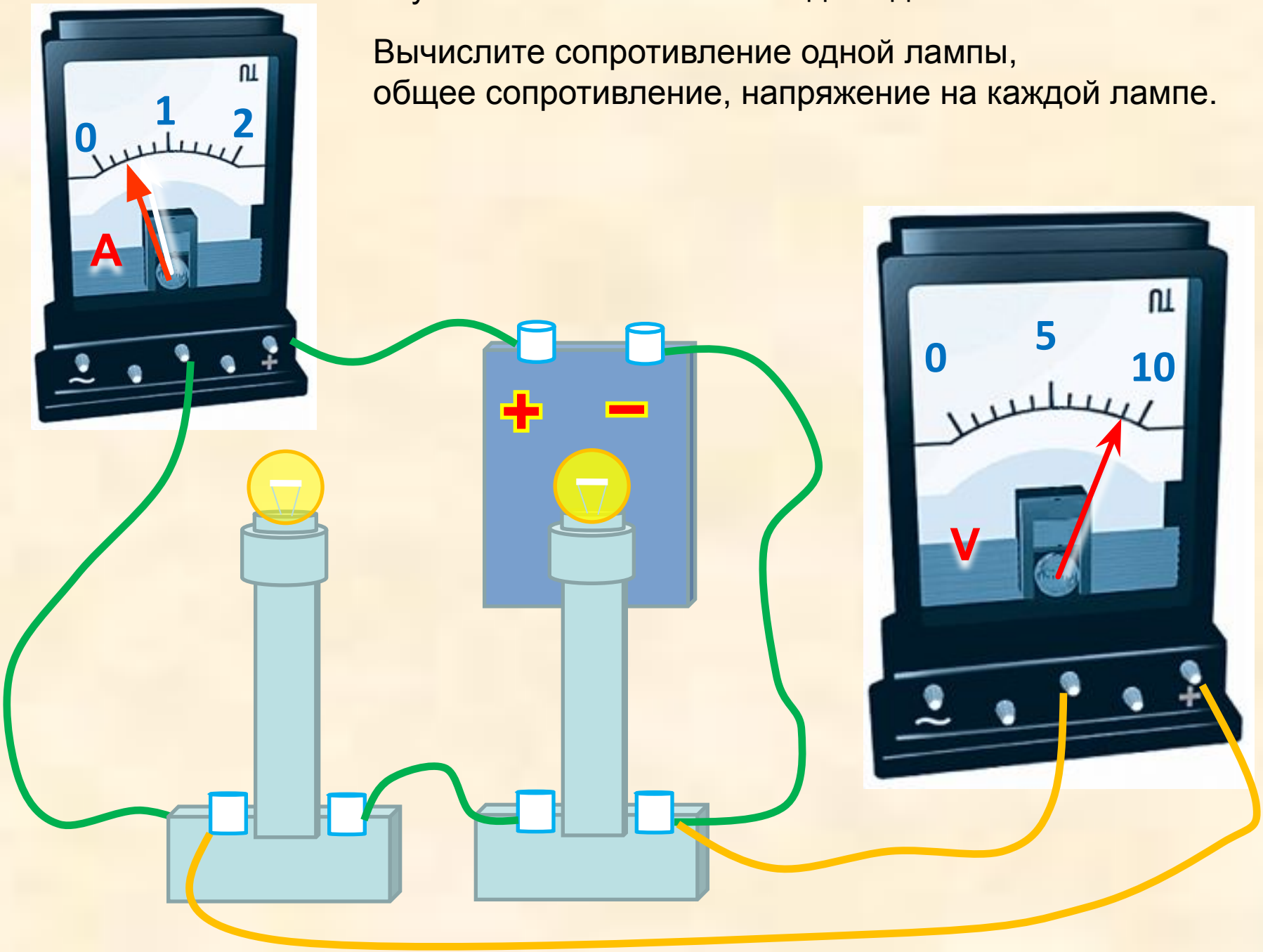

В установке использованы две одинаковые лампы.

Вычислите сопротивление одной лампы,
общее сопротивление, напряжение на каждой лампе.

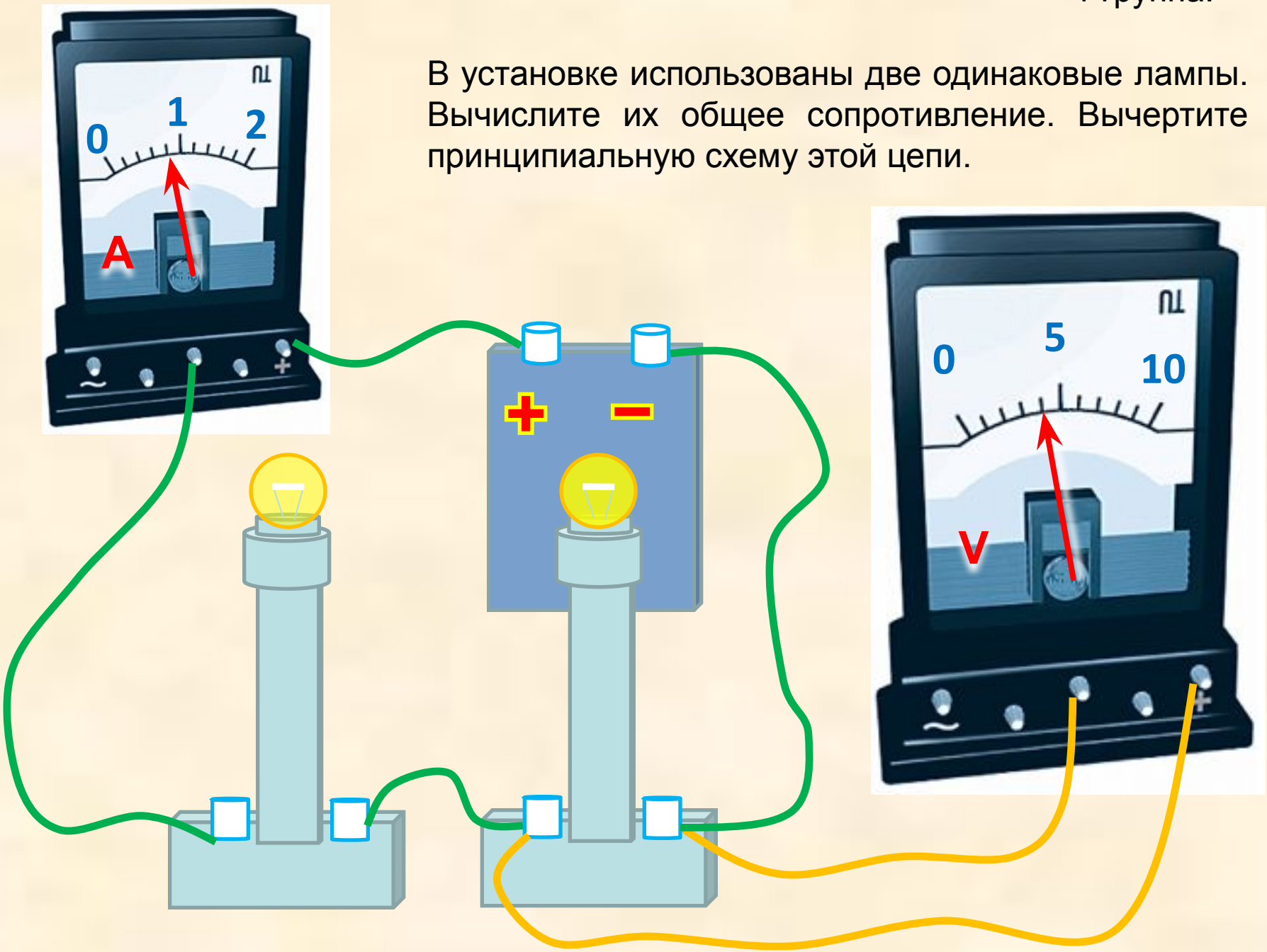

1 группа.

В установке использованы две одинаковые лампы. Вычислите их общее сопротивление. Вычертите принципиальную схему этой цепи.

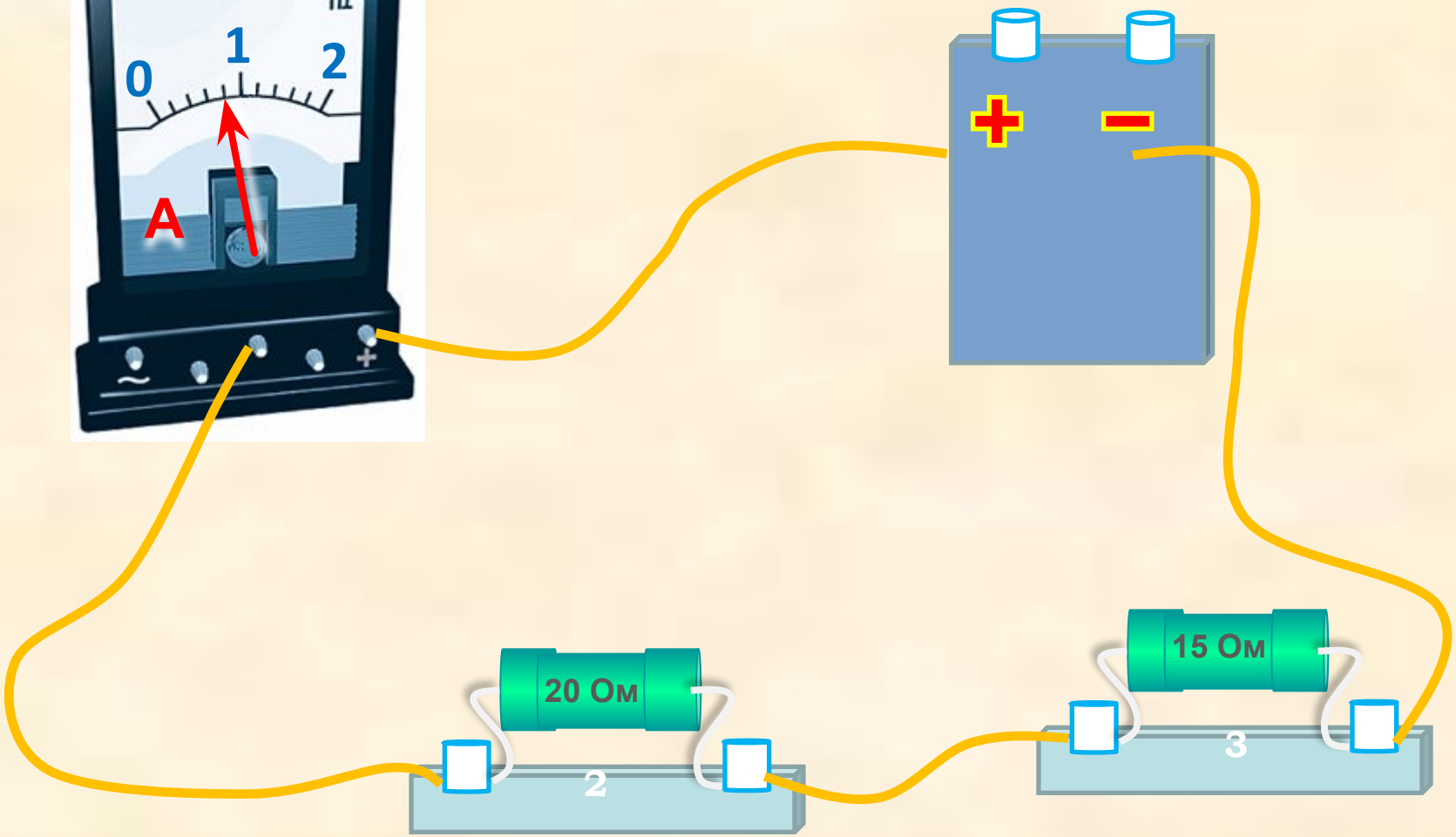

2 группа

Определите общее сопротивление резисторов, силу тока в каждом резисторе, и напряжение на каждом резисторе.

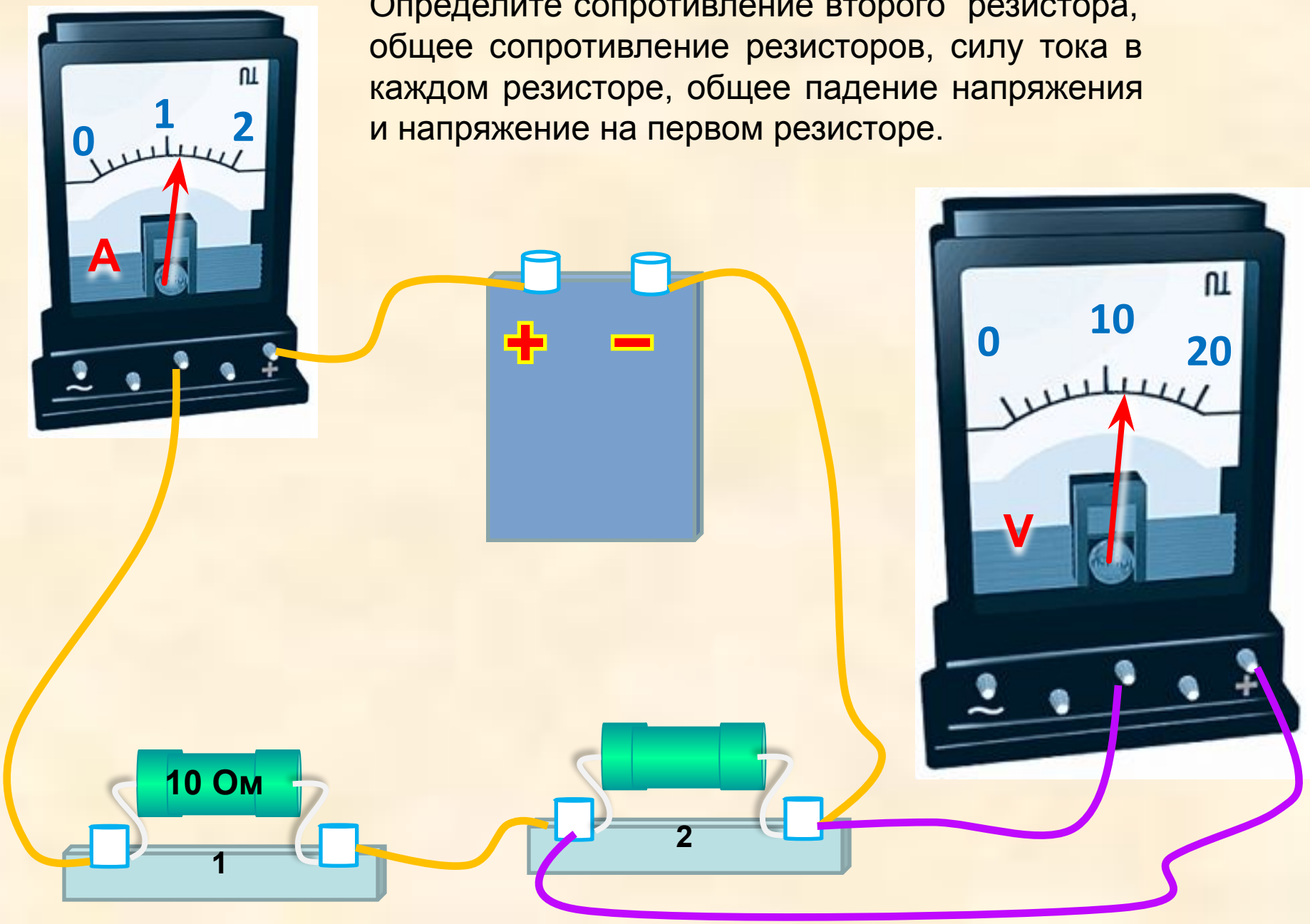

3 группа

В эту цепь включены два резистора. Определите сопротивление второго резистора, общее сопротивление резисторов, силу тока в каждом резисторе, общее падение напряжения и напряжение на первом резисторе.

1.

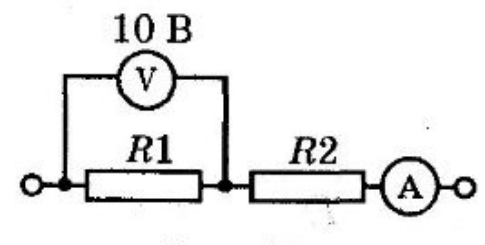

Рис. 17

По схеме, изображенной на рис. 17, определите показания амперметра и общее сопротивление в электрической цепи, если *R1* = 5 Ом, *R2* = 3 Ом.

2.

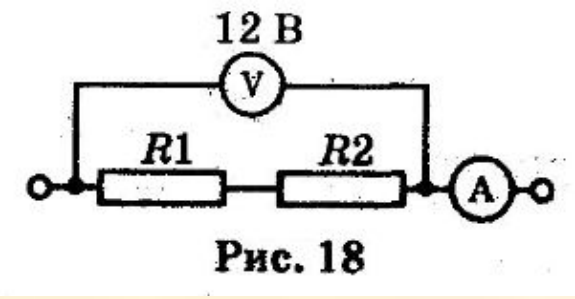

Рис. 18

Каковы показания амперметра и общее сопротивление электрической цепи, изображенной на рис. 18, если *R1* = 10 Ом, *R2* = 2 Ом?

3.

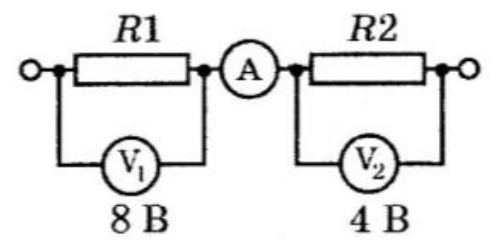

Рис. 21

По схеме, изображенной на рис. 21, определите показания амперметра и сопротивление R2, если R1 = 4 Ом.

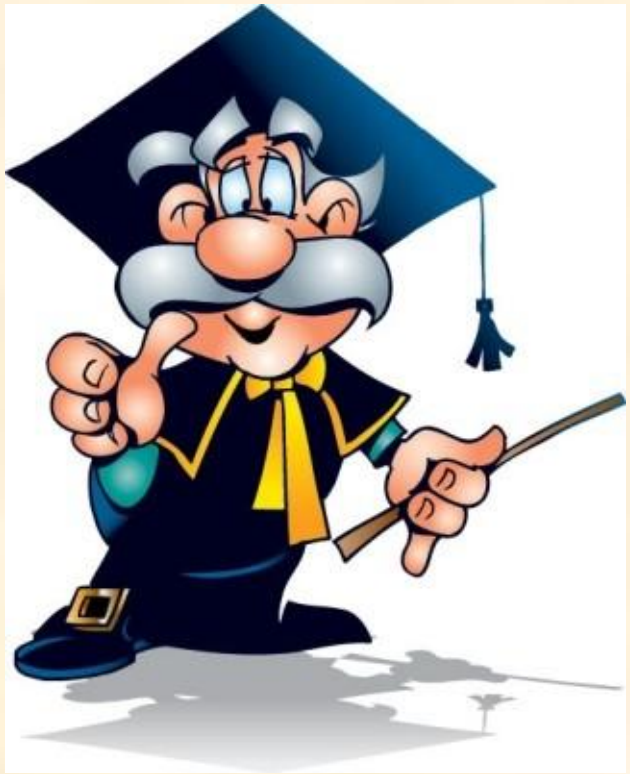

Применение последовательного соединения проводников

Недостатки последовательного соединения проводников

Рефлексия

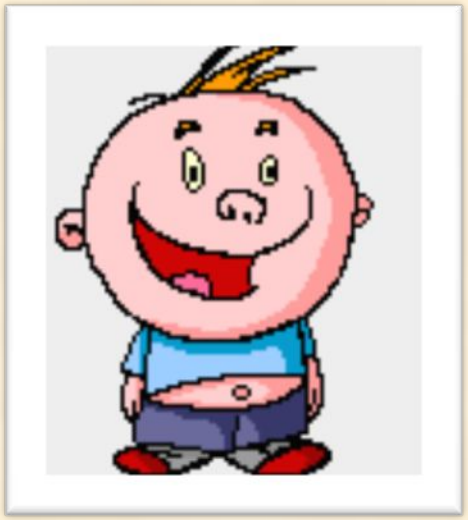

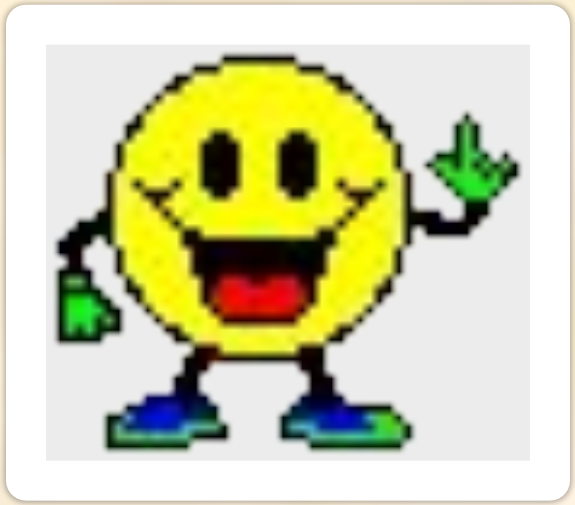

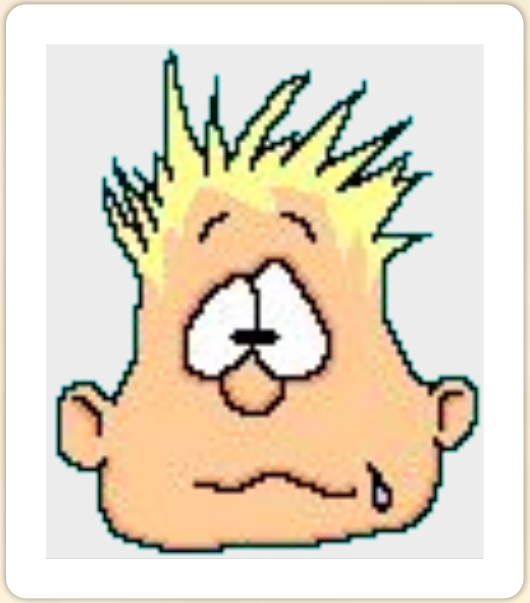

Я умница!