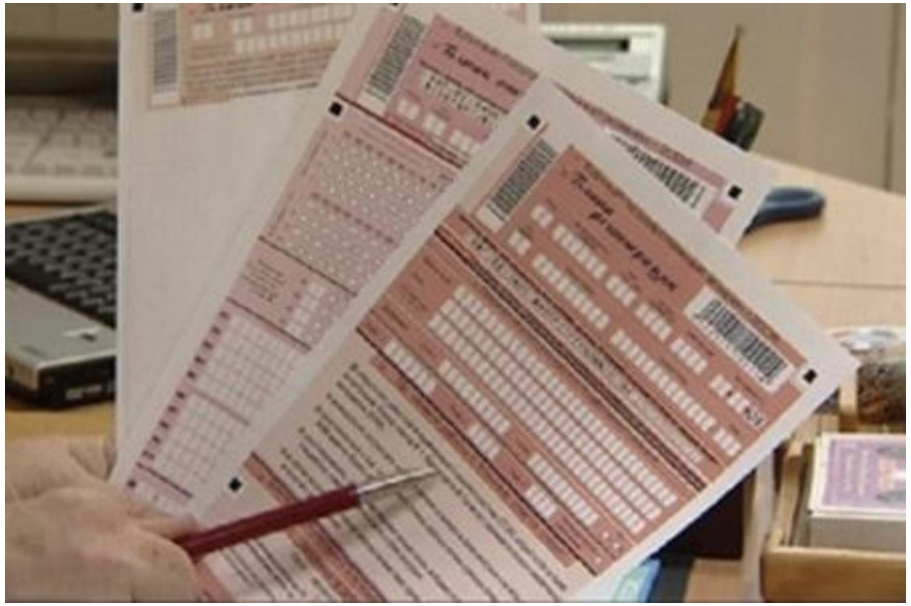

ЕГЭ
ФИЗИКА

Результаты ЕГЭ 2009

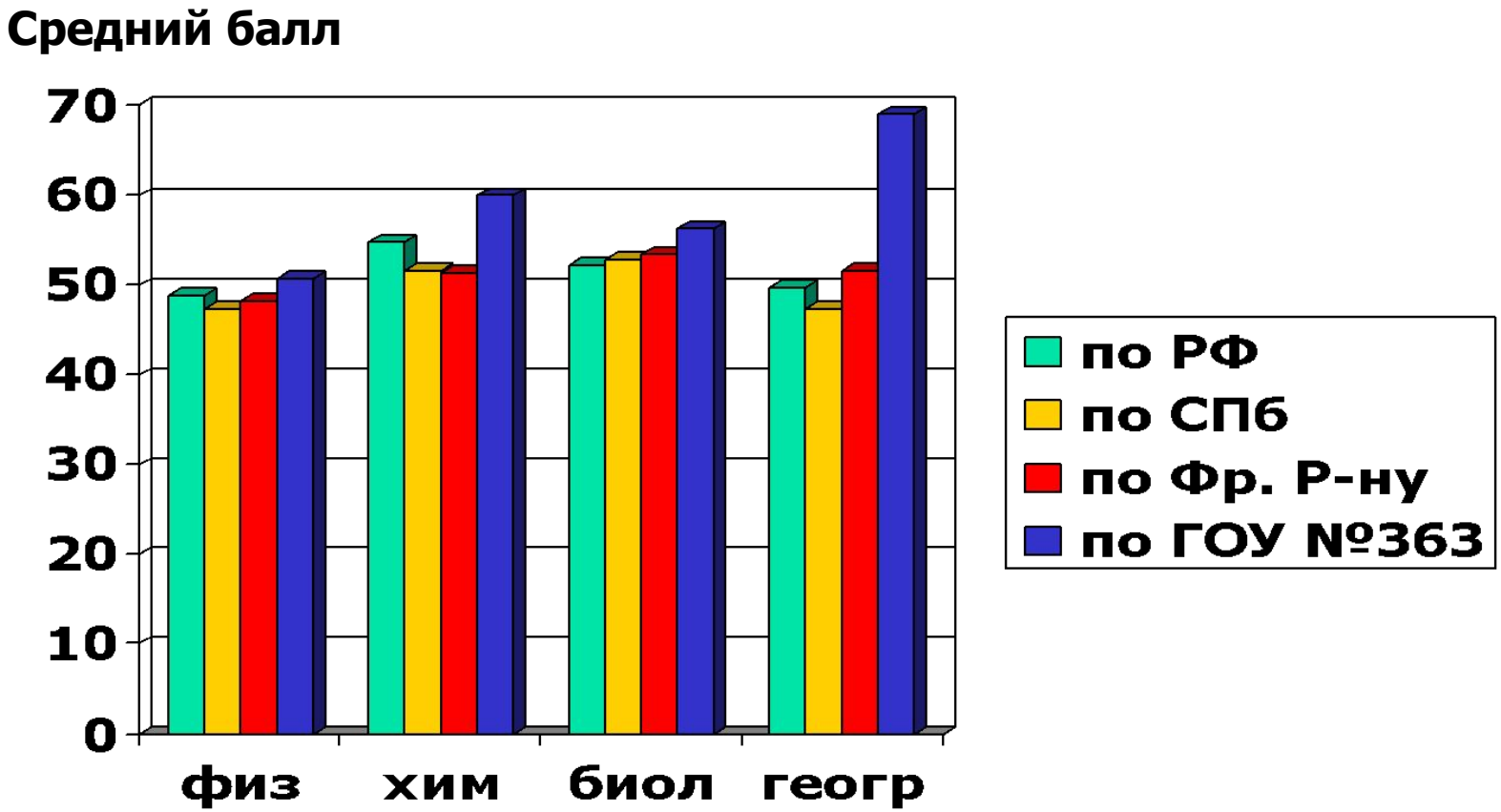

Результаты ЕГЭ 2010

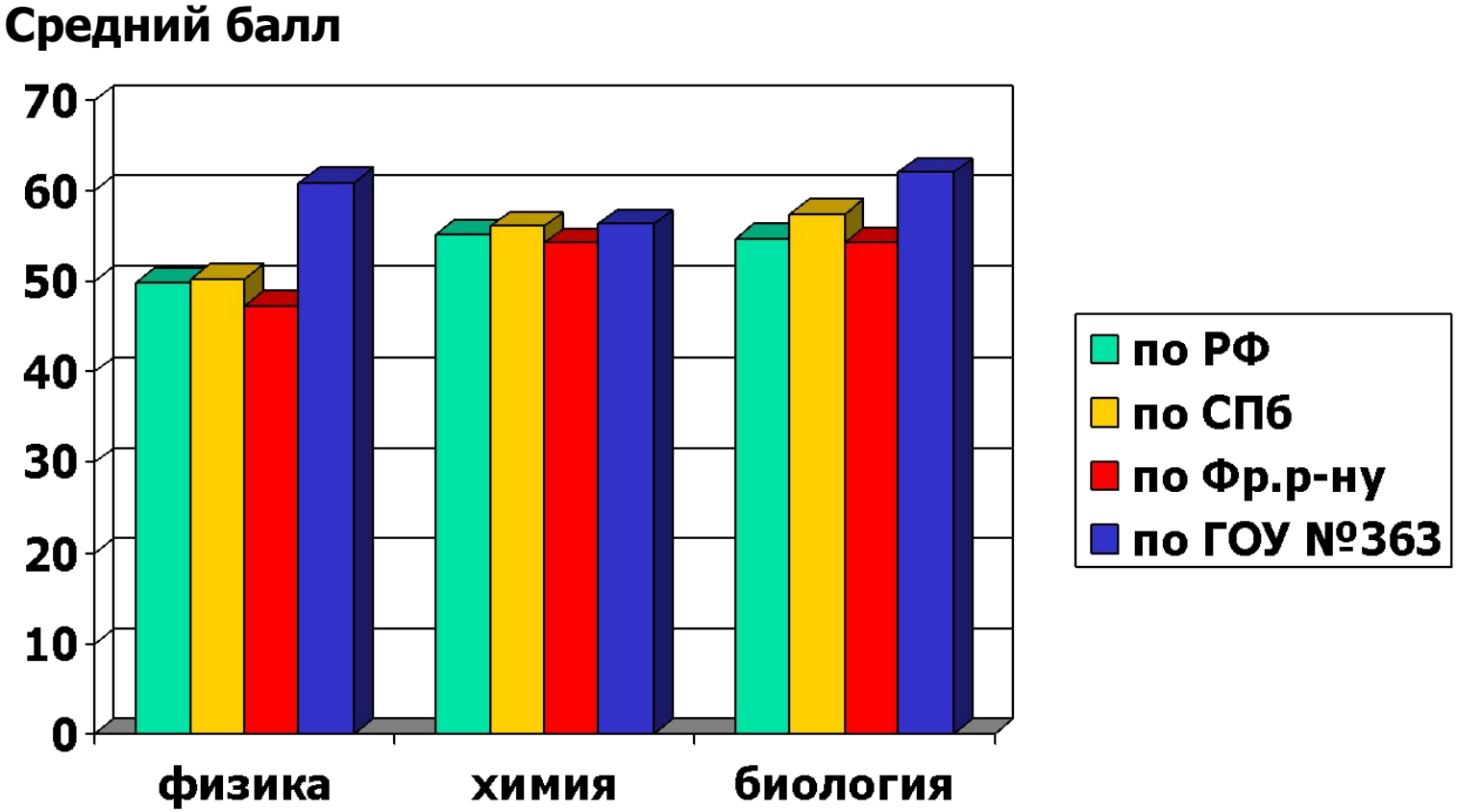

СТРУКТУРА ЕГЭ ПО ФИЗИКЕ

Часть I – 25 заданий (А1-А25) с выбором ответа:

- **Механика**

  А1-А6 базовый уровень

  А7 повышенный уровень
- **МКТ и Термодинамика**

  А9-А11 базовый уровень

  А12 повышенный уровень
- **Электродинамика**

  А13-А18 базовый уровень

  А19 повышенный уровень
- **СТО, квантовая и атомная физика**

  А20-А22 базовый уровень

  А23 повышенный уровень
- **Методология**

  А24-А25 базовый уровень

Часть I

- Часть I проверяет следующий спектр умений:

1. Понимание смысла моделей;
2. Владение основными определениями физических величин;
3. Знание основных законов и теорий;
4. Объяснение различных явлений;
5. Применение законов для анализа процессов на качественном и расчетном уровне и т.д.

Понимание смысла моделей

А15. Квадратная рамка вращается в однородном магнитном поле вокруг одной из своих сторон. Первый раз ось вращения совпадает с направлением вектора магнитной индукции, второй раз перпендикулярна ему. Ток в рамке

1) возникает в обоих случаях
2) не возникает ни в одном из случаев
3) возникает только в первом случае
4) возникает только во втором случае

Знание физических величин, законов, теорий

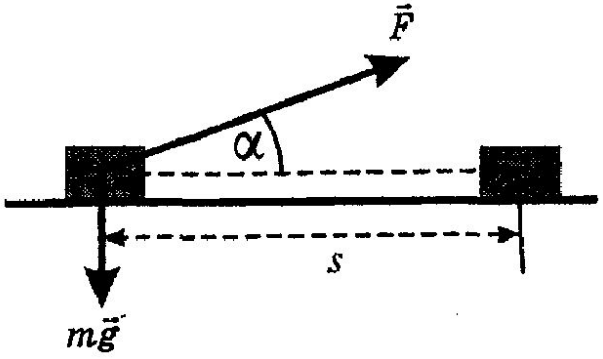

А5. Брусок массой m перемещается на расстояние s по прямой на горизонтальной поверхности под действием силы $\vec{F}$, направленной под углом α к горизонту. Коэффициент трения равен μ. Работа силы тяжести бруска на этом пути равна

1) $-\mu mgs$
2) $-\mu(mg - F\sin\alpha)s$
3) $\mu(mg - F\sin\alpha)s$
4) 0

Знание физических величин, законов, теорий

А2. Космический корабль улетает от Земли. Как направлен вектор ускорения корабля в тот момент, когда вектор силы гравитационного притяжения Земли направлен под углом 120° к вектору скорости корабля? Действие остальных тел на корабль пренебрежимо мало.

1) По направлению вектора скорости
2) По направлению вектора силы
3) Противоположно вектору скорости
4) По направлению суммы векторов силы и скорости

Объяснение различных явлений

А23. При освещении мыльной пленки белым светом наблюдаются разноцветные полосы. Какое физическое явление обусловливает появление этих полос?

1) Дифракция
2) Интерференция
3) Дисперсия
4) Поляризация

А25. При подъеме вверх поршня в цилиндре водяного насоса вода поднимается вверх вслед за ним потому, что

1) атмосферное давление снаружи больше давления разреженного воздуха в цилиндре насоса
2) жидкость обладает свойством расширения и заполняет любое пустое пространство
3) пустой сосуд втягивает воду
4) воздух обладает способностью заполнять пустоту. Он стремится в цилиндр насоса и вталкивает туда находящуюся на его пути воду

Анализ процессов на качественном и расчетном уровне

А13. Сила взаимодействия между двумя точечными заряженными телами при увеличении заряда на каждом теле в 2 раза и уменьшении расстояния между телами в 2 раза

1) увеличивается в 16 раз
2) увеличивается в 8 раз
3) увеличивается в 2 раза
4) не изменяется

А8. При уменьшении объема идеального газа в 2 раза и увеличении его абсолютной температуры в 4 раза давление газа

1) увеличилось в 8 раза
2) увеличилось в 2 раза
3) не изменилось
4) уменьшилось в 2 раза

Объяснение работы технических устройств

А15. В каком из перечисленных ниже технических объектов используется явление движения проводника с током под действием магнитного поля?

1) В электромагните
2) В электродвигателе
3) В электрогенераторе
4) В электронагревателе

А21. Для какой цели в ядерных реакторах применяются замедлители?

1) Замедление нейтронов уменьшает вероятность деления ядер урана
2) Замедление нейтронов увеличивает вероятность деления ядер нейтронами
3) Для замедления осколков атомных ядер
4) Для замедления скорости протекания цепной ядерной реакции

- А24 и А25 проверяют методологические умения: конструировать экспериментальную установку, анализировать результаты экспериментальных исследований, выраженных в виде таблицы или графика, строить графики и делать выводы по результатам эксперимента

Методологические умения

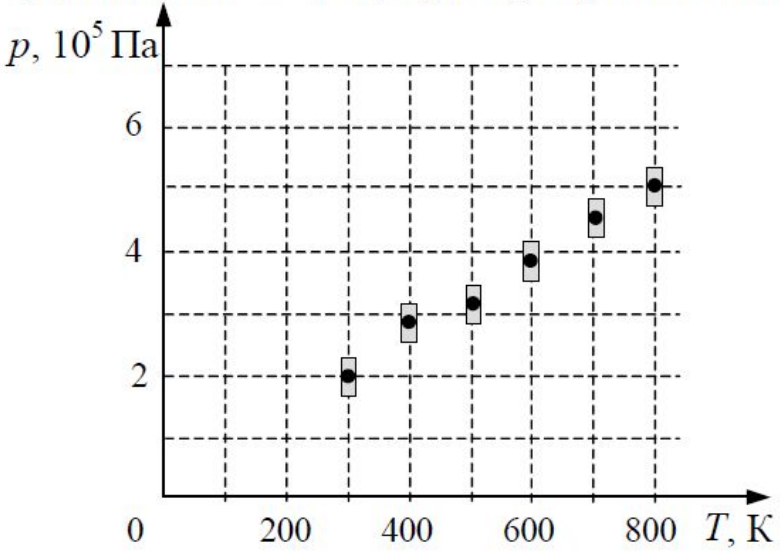

А25 На рисунке показаны результаты измерения давления постоянной массы разреженного газа при повышении его температуры. Погрешность измерения температуры $\Delta T = \pm 10$ К, давления $\Delta p = \pm 2 \cdot 10^4$ Па. Газ занимает сосуд объемом 5 л. Чему примерно равно число молей газа?

1) 0,2 2) 0,4 3) 1,0 4) 2,0

Часть I

В заданиях первой части работы используются различные способы подачи информации:

- Формулы
- Схемы
- Рисунки
- Графики
- Фотографии реальных экспериментальных установок (необходимо уметь узнавать изображенные приборы , а также правильно снимать показания измерительных приборов)

Формулы и графики

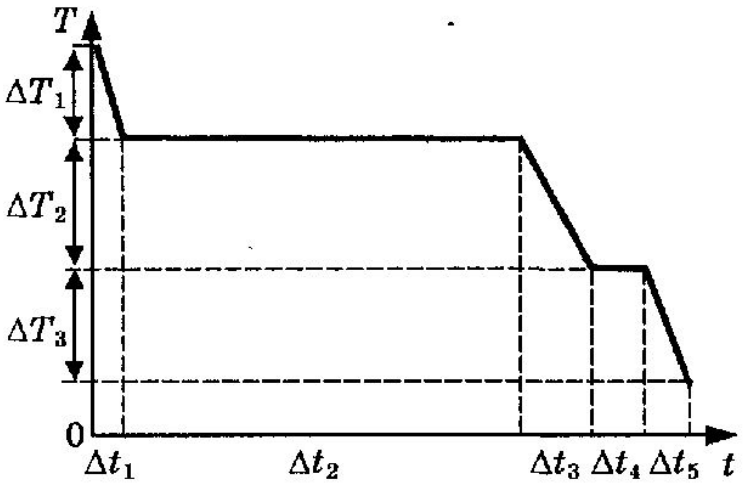

А12. На рисунке представлен график зависимости температуры T воды массой m от времени t при осуществлении теплоотвода с постоянной мощностью P. В момент времени $t = 0$ вода находилась в газообразном состоянии. Какое из приведенных ниже выражений определяет удельную теплоемкость льда по результатам этого опыта?

1) $\dfrac{P \cdot \Delta t_5}{m \cdot \Delta T_3}$

2) $\dfrac{P \cdot \Delta t_2}{m}$

3) $\dfrac{P \cdot \Delta t_3}{m \cdot \Delta T_2}$

4) $\dfrac{P \cdot \Delta t_4}{m}$

Рисунки

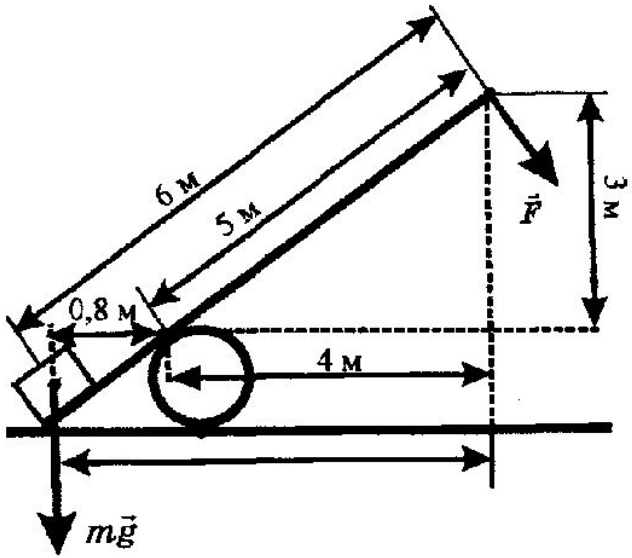

А6. Под действием силы тяжести $m\vec{g}$ груза и силы $\vec{F}$ рычаг, представленный на рисунке, находится в равновесии. Вектор силы $\vec{F}$ перпендикулярен рычагу. Расстояния между точками приложения сил и точкой опоры, а также проекции этих расстояний на вертикальную и горизонтальную оси указаны на рисунке. Если модуль силы $\vec{F}$ равен 120 Н, то модуль силы тяжести, действующей на груз, равен

1) 20 Н
2) 30 Н
3) 600 Н
4) 750 Н

Графики

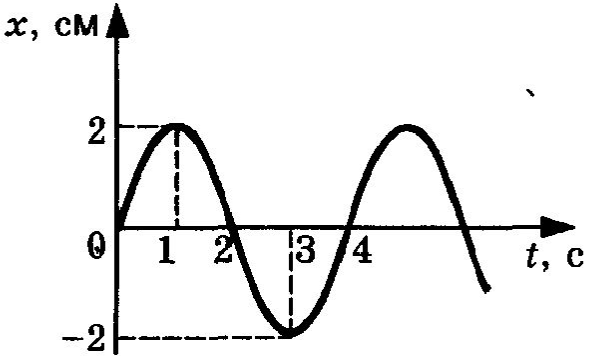

А7. На рисунке представлен график смещения x тела от положения равновесия с течением времени t при гармонических колебаниях. Чему равны амплитуда x_0 колебаний и период T колебаний?

1) $x_0 = 2$ см, $T = 1$ с
2) $x_0 = 2$ см, $T = 2$ с
3) $x_0 = 2$ см, $T = 4$ с
4) $x_0 = 4$ см, $T = 4$ с

Фотографии реальных экспериментальных установок

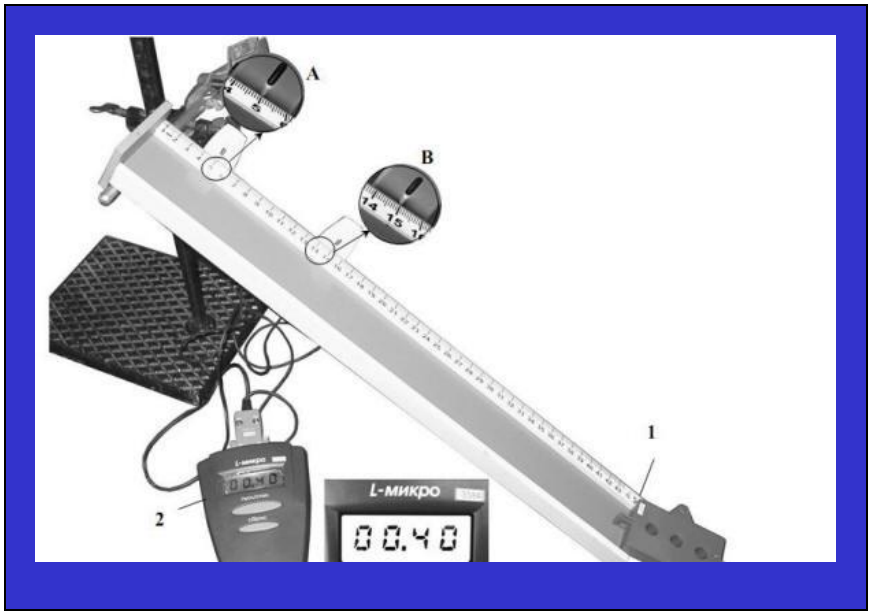

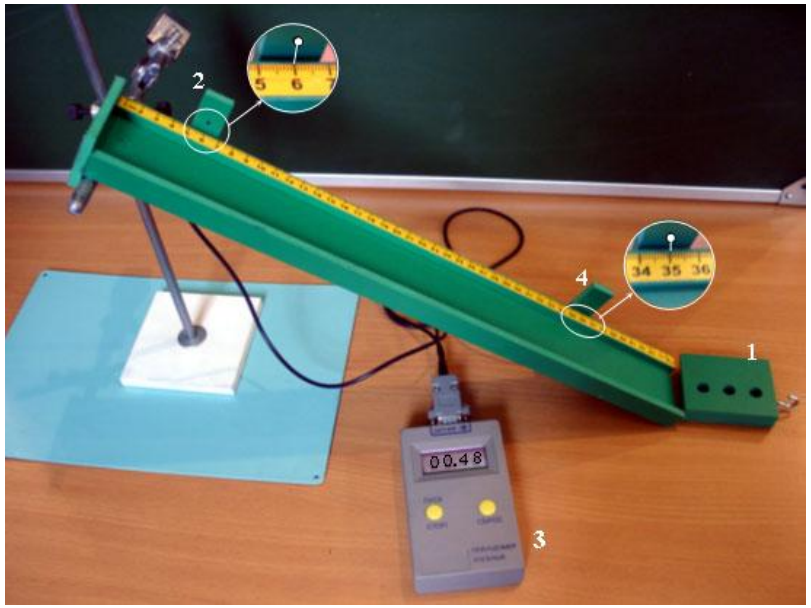

А3. Как движется тело при равенстве нулю суммы всех действующих на него сил? Выберите верное утверждение:

1) скорость тела обязательно равна нулю
2) скорость тела убывает со временем
3) скорость тела постоянна и обязательно не равна нулю
4) скорость тела может быть любой, но обязательно постоянной во времени

А13. Как направлены силы электрического взаимодействия двух точечных отрицательных зарядов и как эти силы зависят от расстояния между зарядами? Выберите верное утверждение.

1) Они являются силами отталкивания, убывают обратно пропорционально расстоянию между зарядами
2) Они являются силами отталкивания, убывают обратно пропорционально квадрату расстояния между зарядами
3) Они являются силами притяжения, убывают обратно пропорционально расстоянию между зарядами
2) Они являются силами притяжения, убывают обратно пропорционально квадрату расстояния между зарядами

Часть II

- В1 и В2 базовый уровень с кратким ответом в виде набора цифр.

  В1 – описывается какое-либо явление или процесс и спрашивается об изменении различных величин.

  В2 – задание на соответствие, которое проверяет знания формул, определений, законов, принципа действия приборов или устройств и т.п.
- В3 – В5 – расчетные задачи , к которым нужно привести ответ в виде числа.

B1

B1. Люстра подвешена к потолку на крючке. Установите соответствие между силами, перечисленными в первом столбце, и их характеристиками, перечисленными во втором столбце. Запишите в таблицу выбранные цифры под соответствующими буквами.

ФИЗИЧЕСКИЕ ВЕЛИЧИНЫ	ИХ ХАРАКТЕРИСТИКИ
А) сила тяжести люстры	1) приложена к люстре
Б) сила веса люстры	2) приложена к крючку
	3) направлена вертикально вниз
	4) направлена вертикально вверх

А	Б

Получившуюся последовательность цифр перенесите в бланк ответов (без пробелов и каких-либо символов).

B2

B2. По мере понижения температуры от +50 °C до −50 °C вода находилась сначала в жидком состоянии, затем происходил процесс ее отвердевания, и дальнейшее охлаждение твердой воды — льда. Изменялась ли внутренняя энергия воды во время этих трех процессов и если изменялась, то как? Установите соответствие между физическими процессами, перечисленными в первом столбце, и изменениями внутренней энергии воды, перечисленными во втором столбце.

ФИЗИЧЕСКИЕ ПРОЦЕССЫ	ИЗМЕНЕНИЕ ВНУТРЕННЕЙ ЭНЕРГИИ
А) охлаждение жидкой воды	1) остается неизменной
Б) отвердевание воды	2) увеличивается
В) охлаждение льда	3) уменьшается

А	Б	В

Часть III

В третьей части работы шесть заданий с развернутым ответом:

- С1 – качественный вопрос, требующий подробного объяснения или обоснования с указанием физического явления, о котором идет речь в задании;
- С2 – задача по механике;
- С3 – по МКТ и термодинамике;
- С4 и С5 – по электродинамике;
- С6 – по квантовой и атомной физике.

Материалы для подготовки к ЕГЭ по ФИЗИКЕ

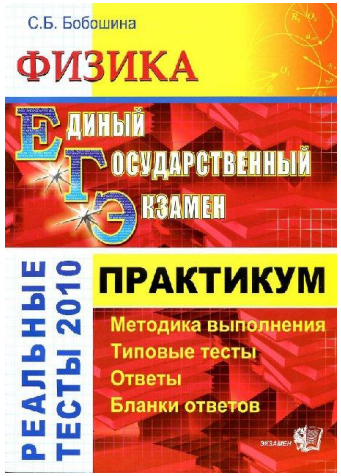

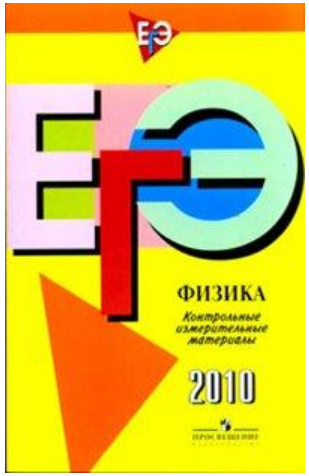

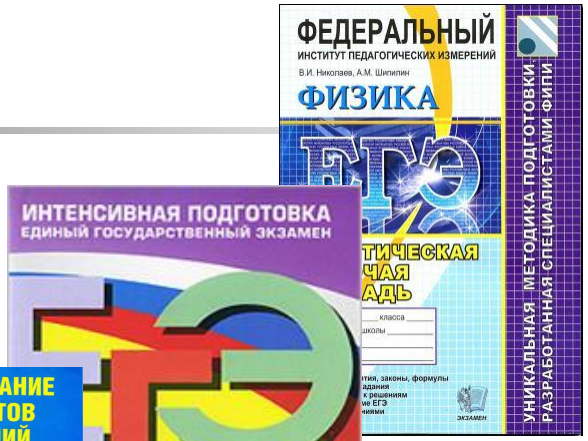

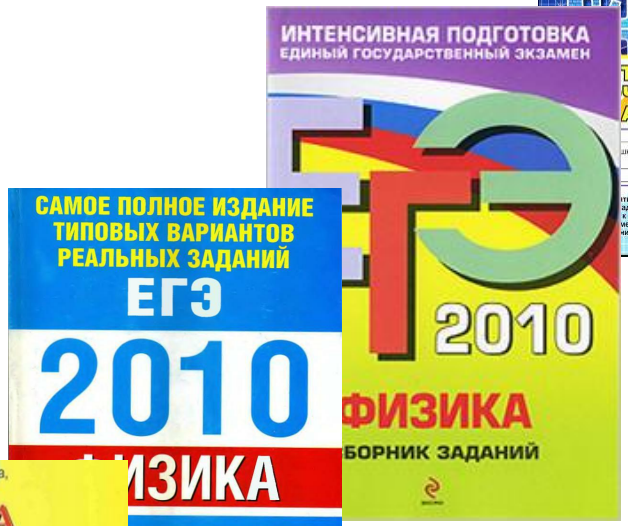

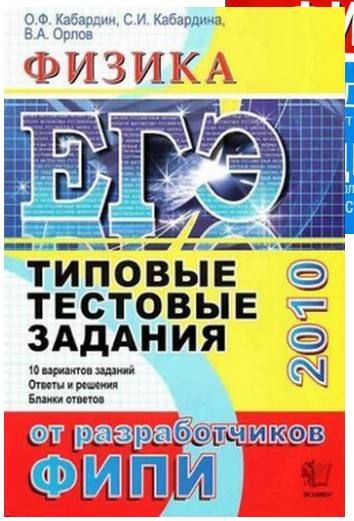

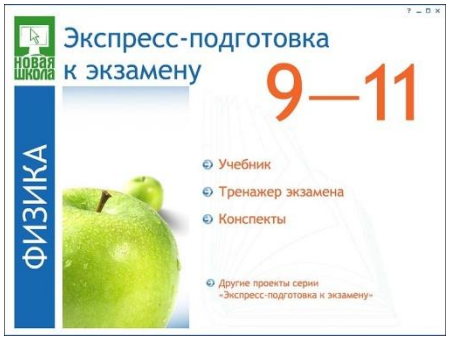

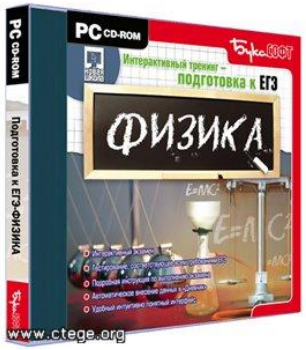