«Раскрываем секреты линейной функции и ее графика».

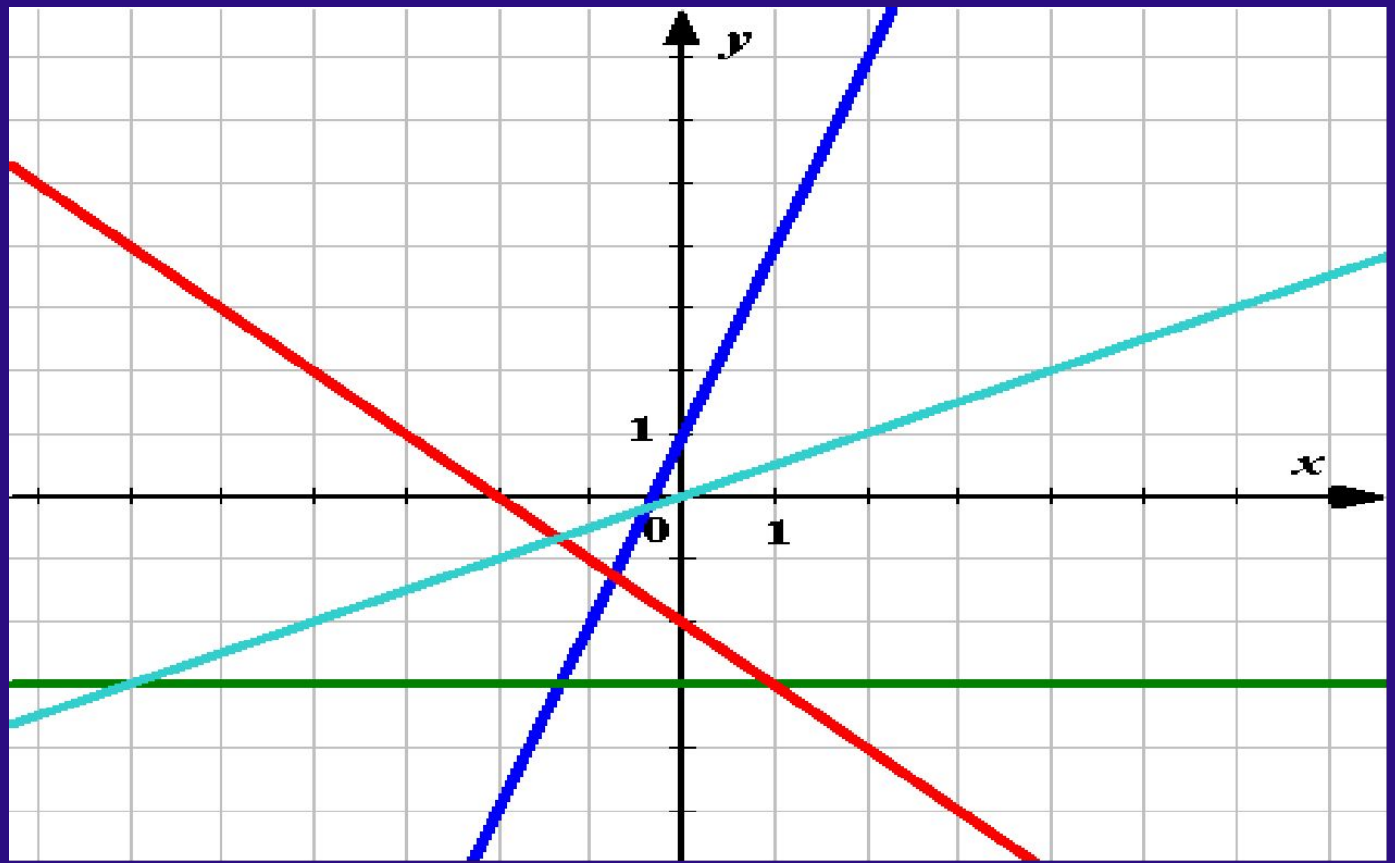

Цели урока:

- *1* **Закрепить навыки и умения учащихся по построению графиков линейных функций.**
- **2 Выявить зависимость положения графиков функций от значений к и в.**
- **3 По графику научить определять заданную функцию и по формуле определять соответствующий ей график.**
- **4 Воспитать умение работать коллективно.**

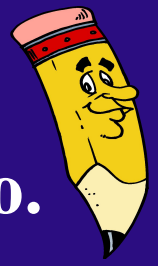

Этапы урока:

№	НАЗВАНИЕ ЭТАПА	ДЕЯТЕЛЬНОСТЬ УЧАЩИХСЯ
1	Теория (повторение)	Устный опрос по теме , работа по карточкам
2	Разминка(математическая эстафета)	Выполнение заданий на готовых чертежах
3	Исследовательские работы в группах.	Построение графиков и отчет команд
4	Практическая работа по графикам	Составить формулы по графикам функций.
5	Индивидуальная работа	Тестирование(карточка-тест)
6	Итоги урока.	Рефлексия .Д / З

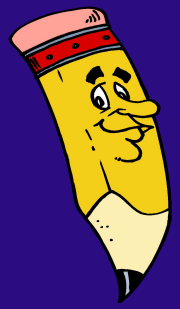

РАЗМИНКА. Функции заданы формулами

Укажите из них те, графиком которых является прямая, проходящая через начало координат.

$$y = -3$$

$$y = \frac{2}{x}$$

$$y = 5x^2$$

$$y = 2x - 7$$

$$y = \frac{x^2}{2}$$

$$y = -2x$$

$$y = \frac{1}{2}x$$

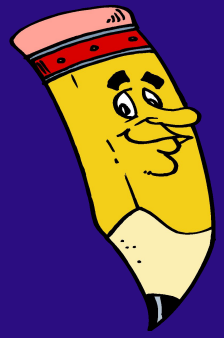

Для каждой линейной функции назовите коэффициент k и ординату точки пересечения графика функции с осью O y:

$$y = \frac{1}{8}x + 19$$

$$y = 2x - 3$$

$$y = \frac{x}{5}$$

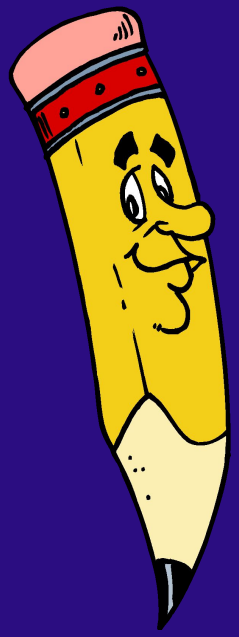

1) $k = 0{,}2$ $y = 0$

2) $k = 2$ $y = -3$

3) $k = 0{,}25$ $y = 19{,}25$

4) $k = 0{,}125$ $y = 19$

5) $k = 2$ $y = 0$

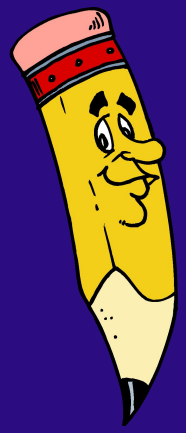

Задайте формулой линейную функцию, если известен её угловой коэффициент и точка пересечения с осью О у:

$k = -2$; $A\ (0; 3)$

$$y = 2x + 3$$

$$y = -2x + 3$$

$$y = -2x - 3$$

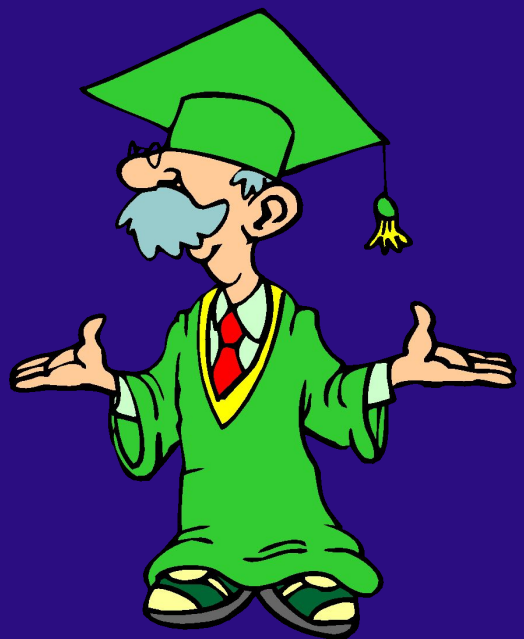

Укажите те из прямых, угловой коэффициент которых положителен.

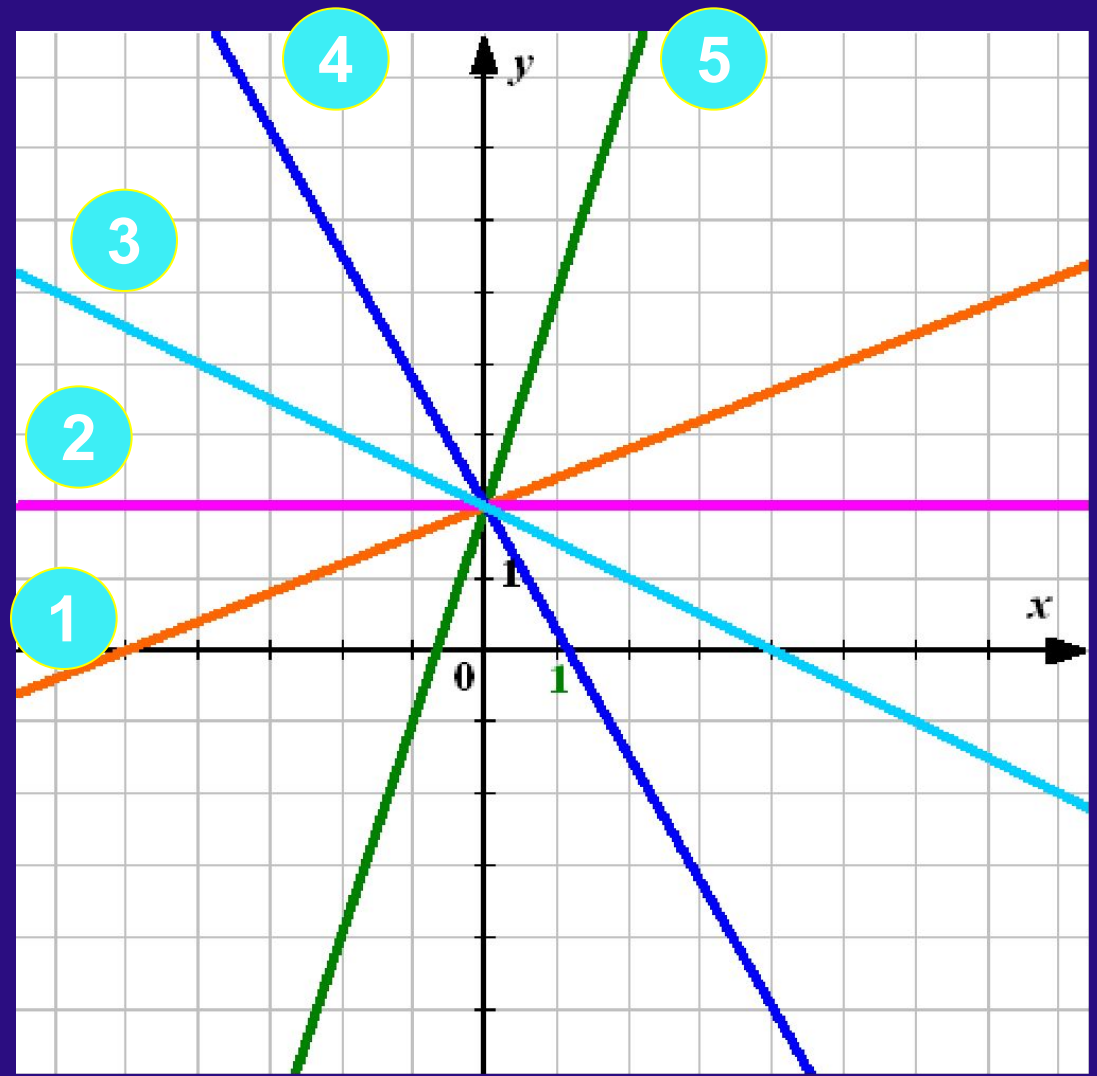

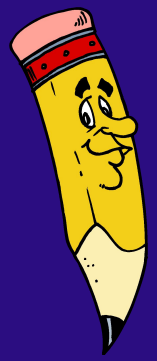

Укажите те из прямых, угловой коэффициент которых отрицателен.

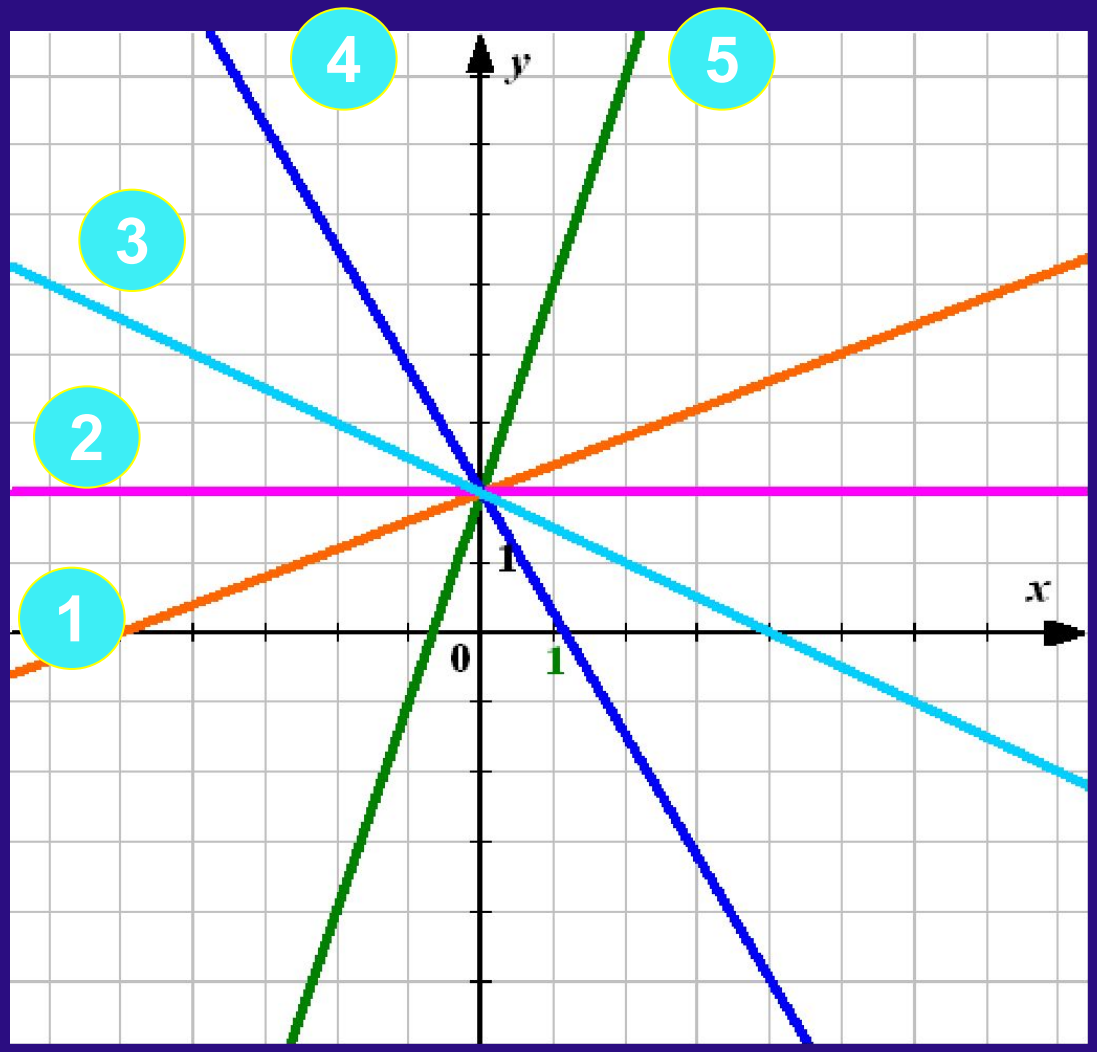

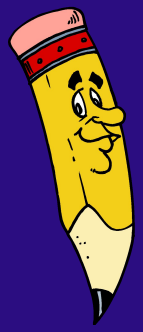

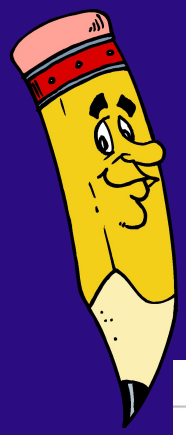

Укажите те из прямых, угловой коэффициент которых равен 0.

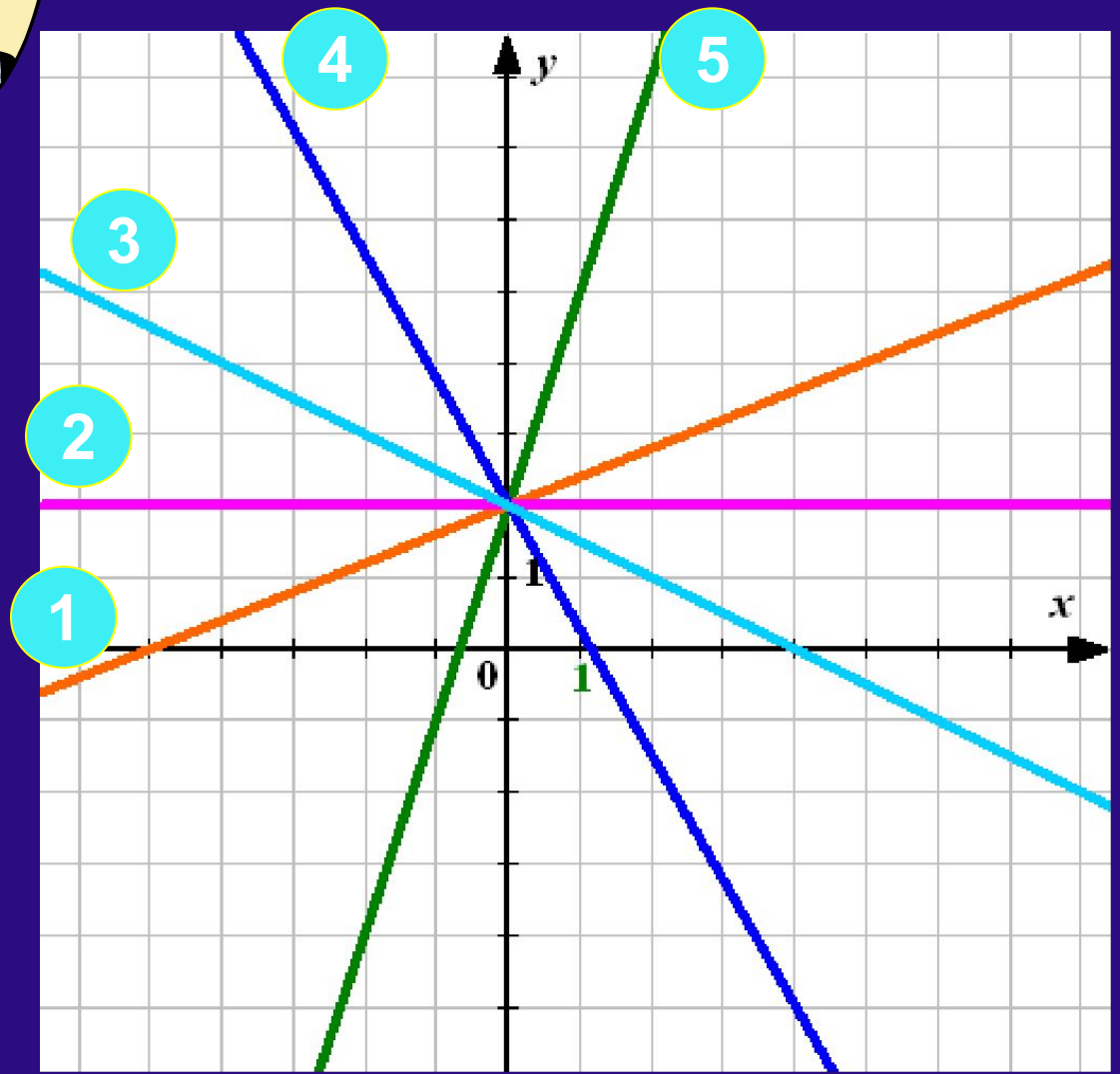

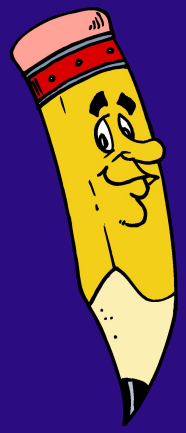

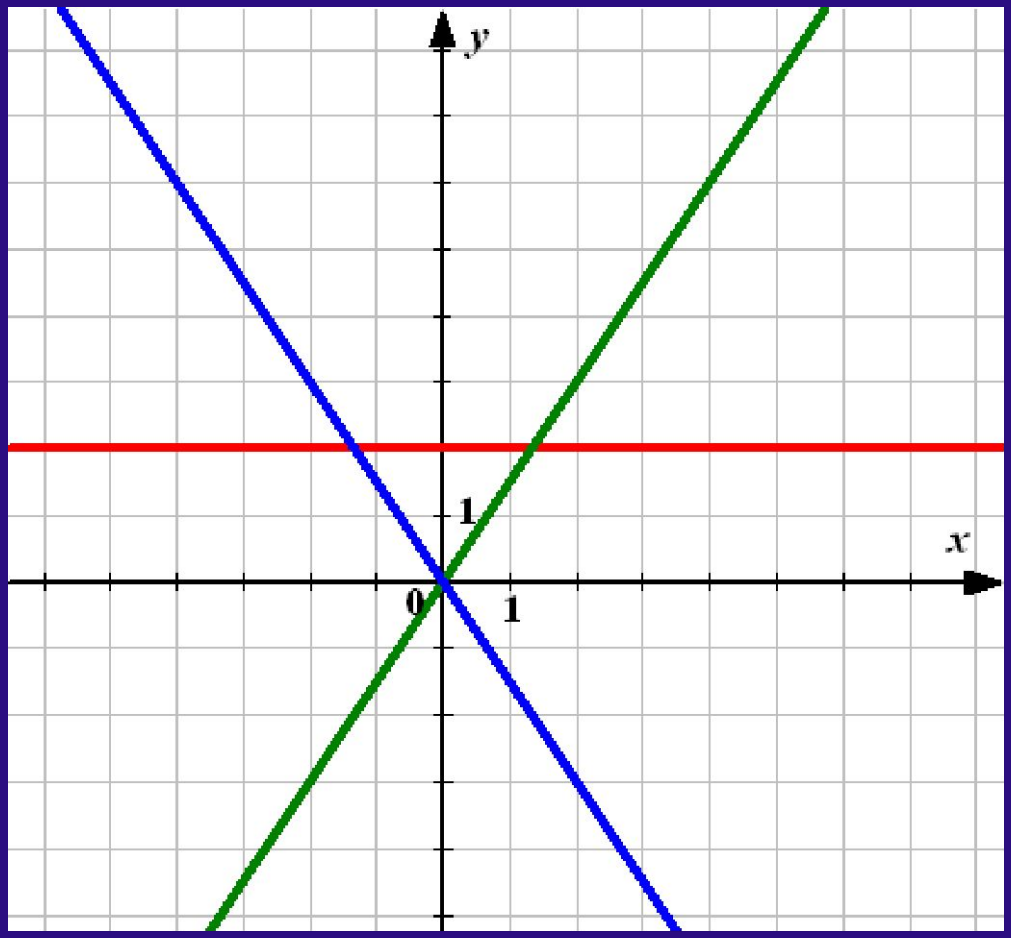

На рисунке изображены прямые с угловыми коэффициентами $\frac{3}{2}$, $-\frac{3}{2}$ и 0. Укажите угловой коэффициент каждой из прямых.

$$k = -\frac{3}{2}$$

$$k = 0$$

$$k = \frac{3}{2}$$

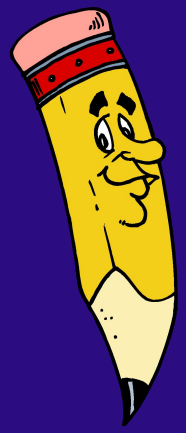

Задайте формулой линейную функцию, если известен её угловой коэффициент и точка пересечения с осью Оу:

$k = -2;\ A\ (0; 3)$

$y = -2x + 3$

$k = 8;\ A\ (0; 10)$

$y = 8x + 10$

$k = 0;\ A\ (0; -2)$

$y = -2x$

$y = x - 2$

$y = -2$

Исследовательские работы.

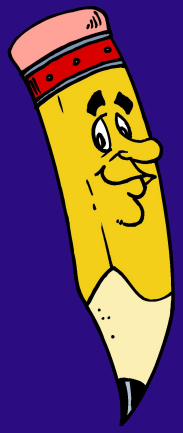

Постройте в одной системе координат графики функций:

$$y = \frac{1}{3}x$$

$$y = \frac{1}{3}x - 1$$

$$y = \frac{1}{3}x + 2$$

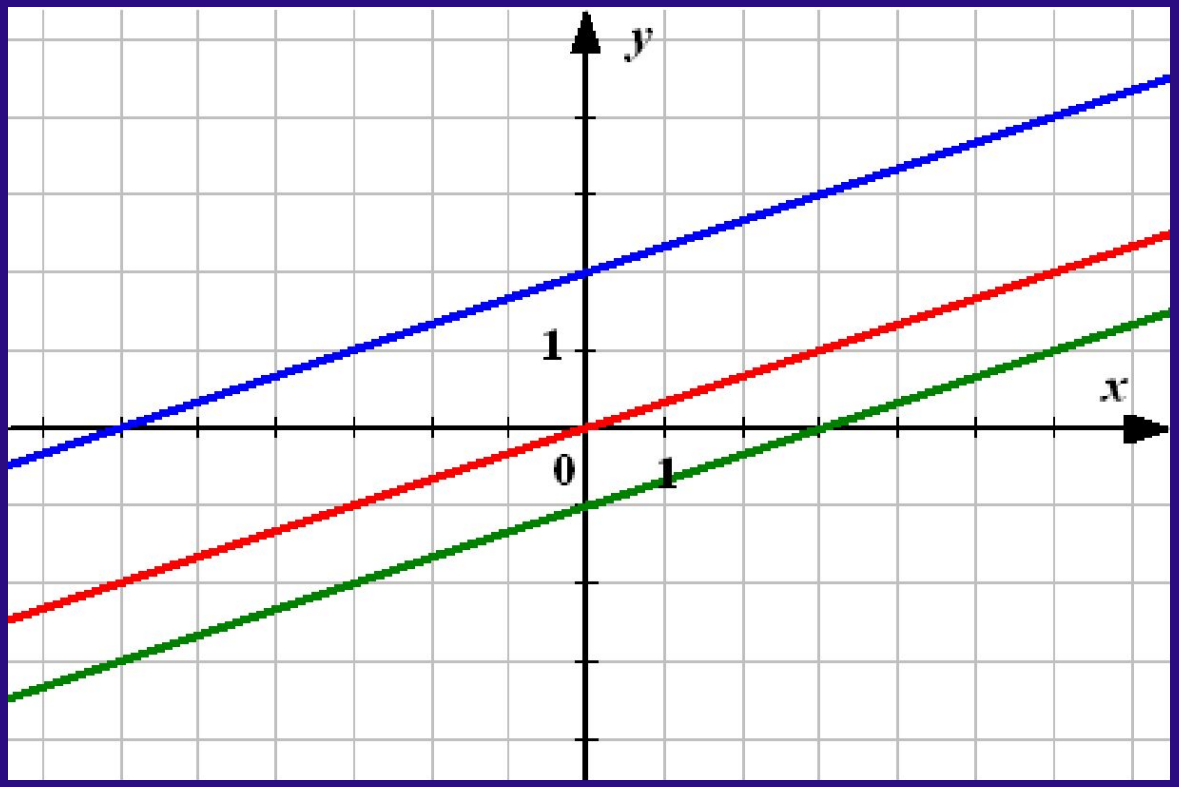

Ответьте на вопросы:

1) Чему равен угловой коэффициент каждой прямой?

2) Каково взаимное расположение графиков функций?

$$y = \frac{1}{3}x$$

$$y = \frac{1}{3}x - 1$$

$$y = \frac{1}{3}x + 2$$

1)

$$k = \frac{1}{3}$$

2)

Параллельны

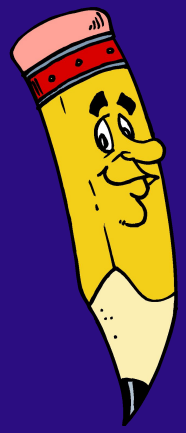

Постройте в одной системе координат графики функций:

$y = x - 4$

$y = -2x - 4$

$y = -4$

Ответьте на вопрос

Каково взаимное расположение графиков функций?

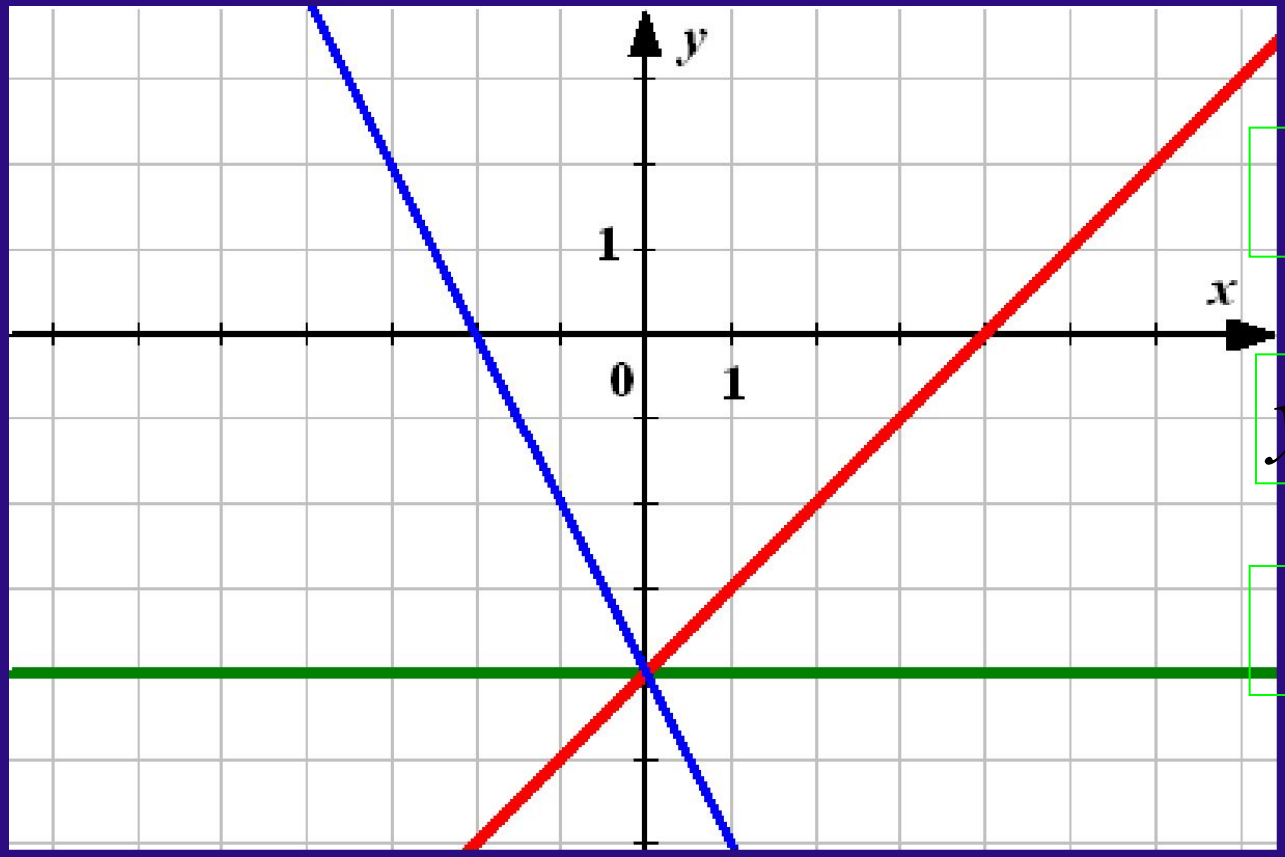

Проверка

$y = x - 4$

$y = -2x - 4$

$y = -4$

Графики пересекаются

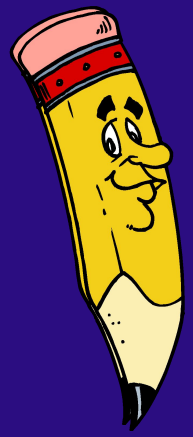

Постройте в одной системе координат графики функций:

$$y = 2x + 4$$

$$y = -2x + 4$$

$$y = 2x - 4$$

$$y = -2x - 4$$

Укажите пары параллельных прямых?

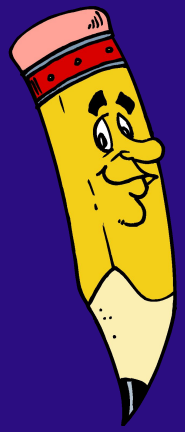

Проверка

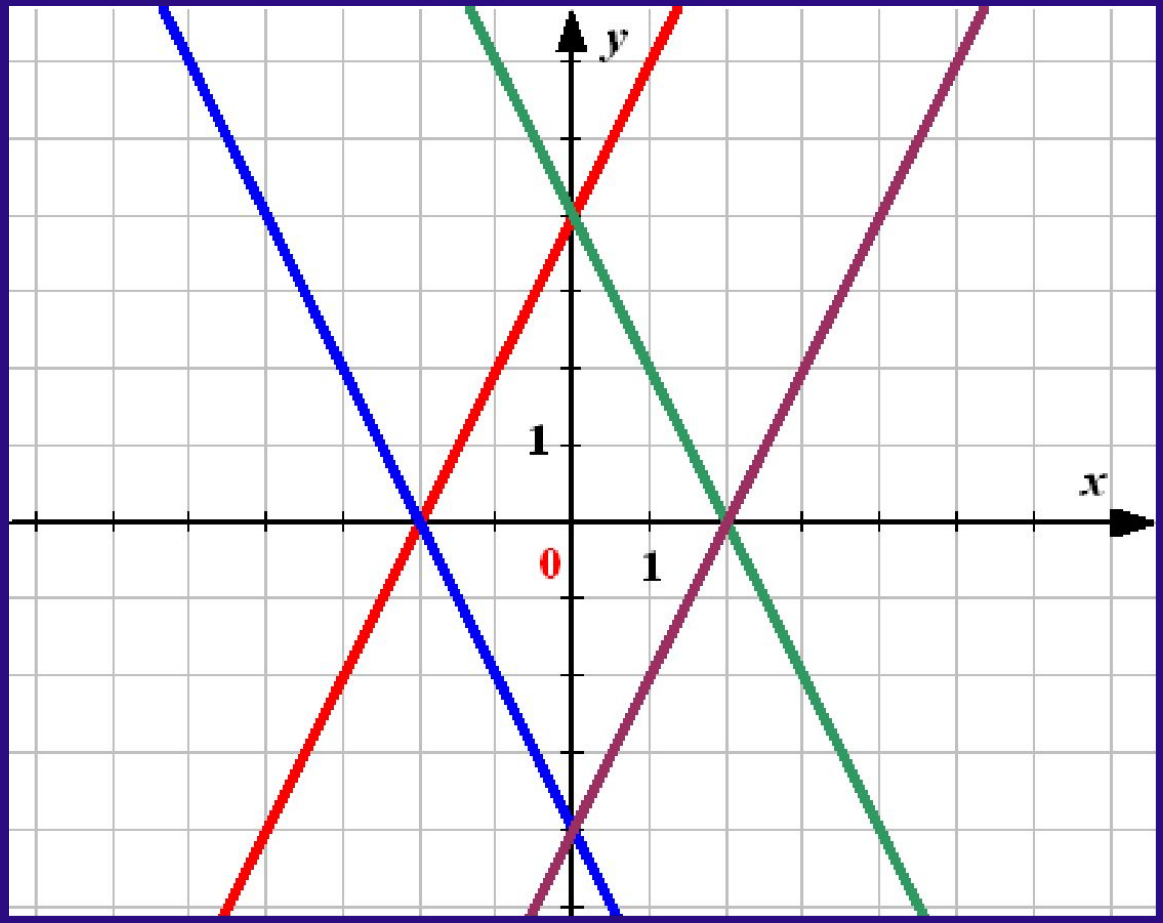

$y = 2x + 4$

$y = -2x + 4$

$y = 2x - 4$

$y = -2x - 4$

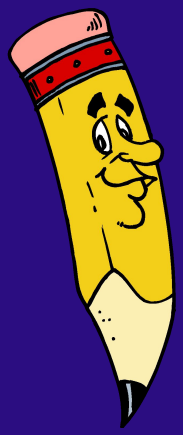

Запишите формулы, соответствующие графикам линейных функций.

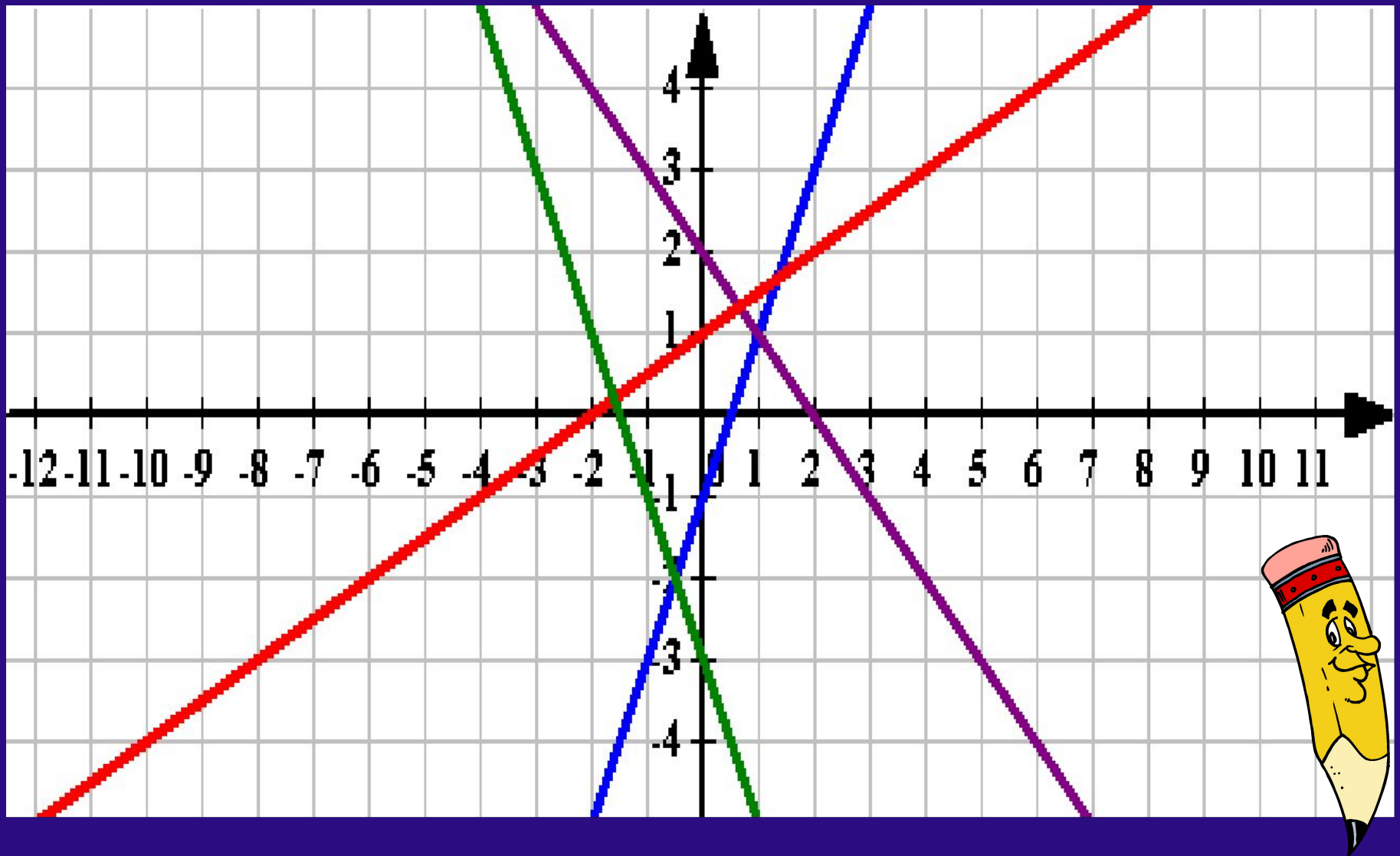

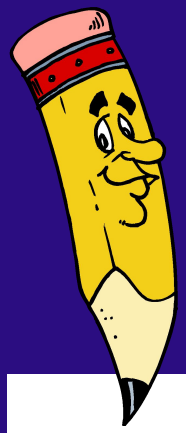

Найди ошибку! Объясни!

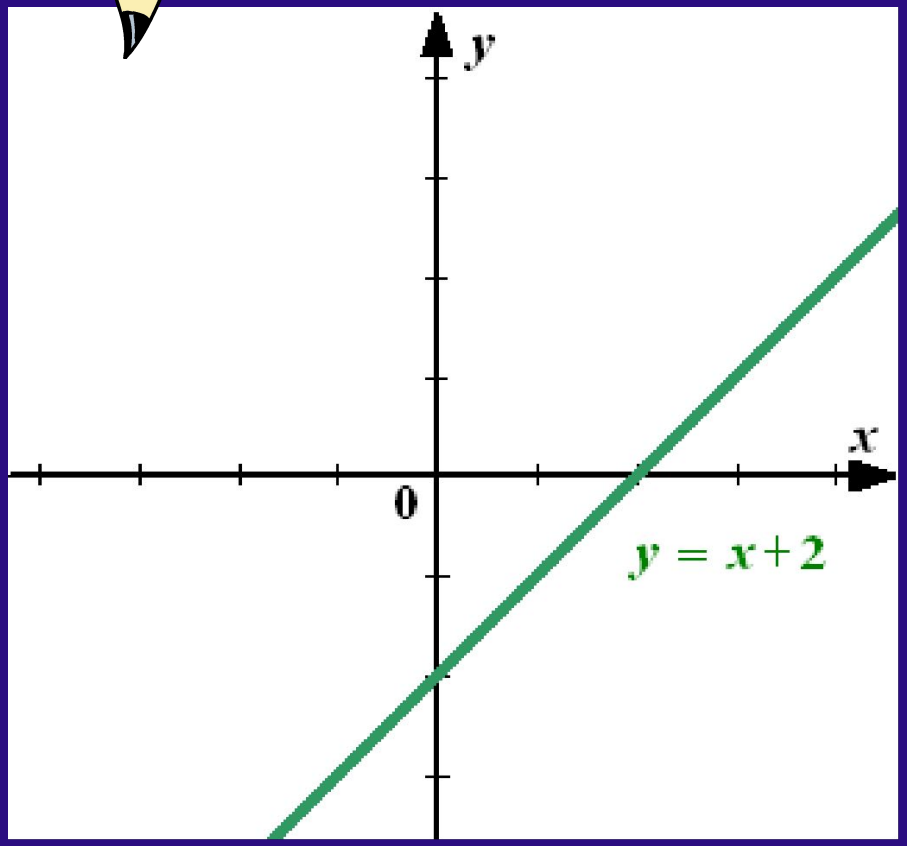

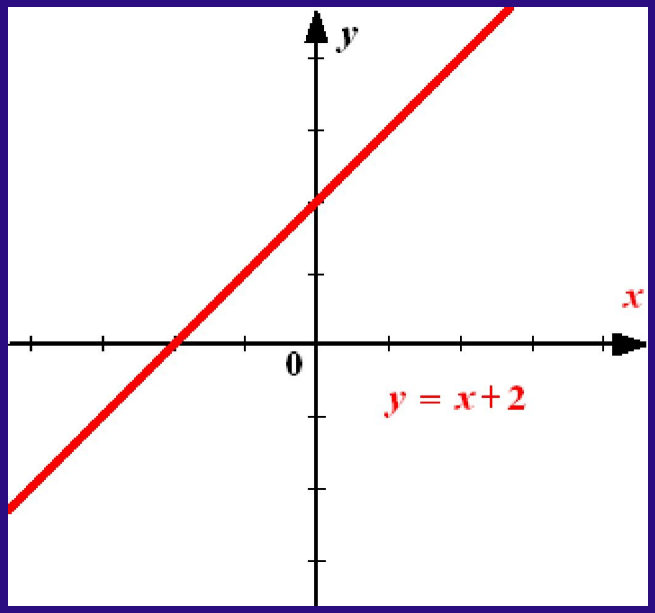

Домашнее задание:
№ 495, №493 (а) .
№497