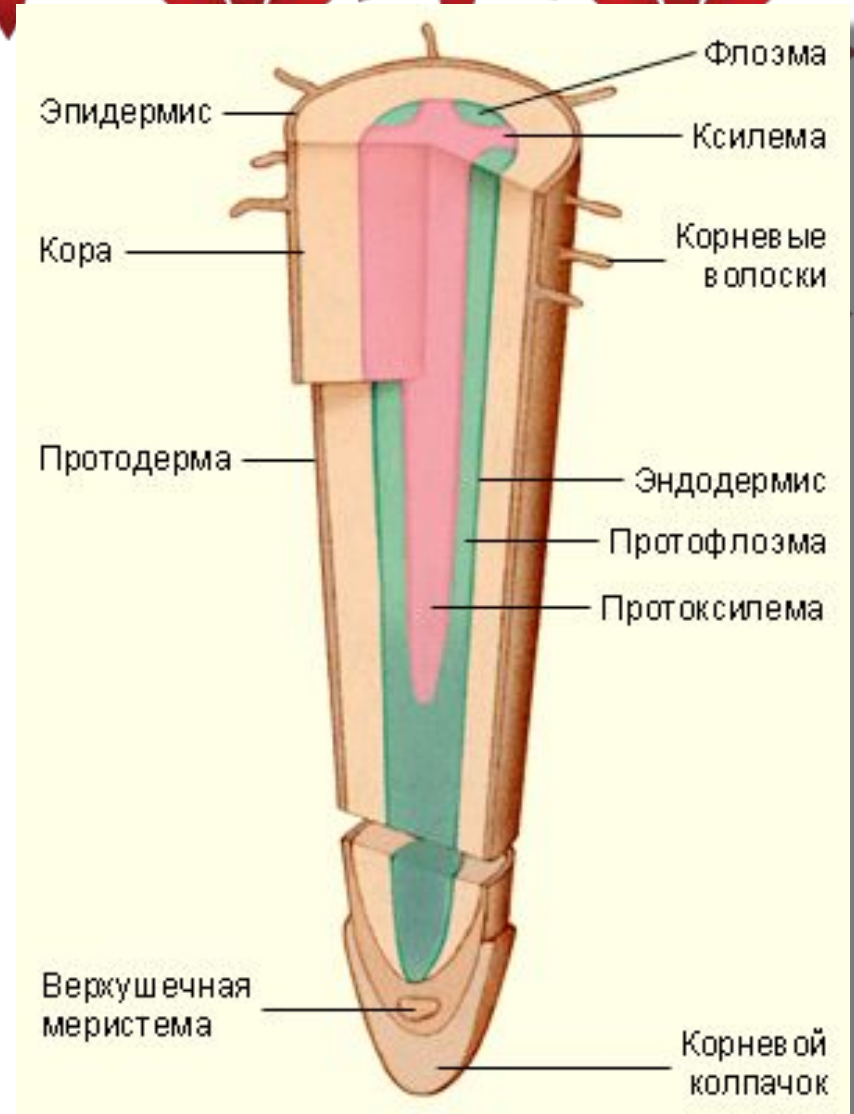
A decorative border of red flowers with eight petals each, arranged in a curved pattern along the top and left sides of the page. The flowers are in various shades of red, from bright to light pink.

# **Транспорт веществ в растительном организме**

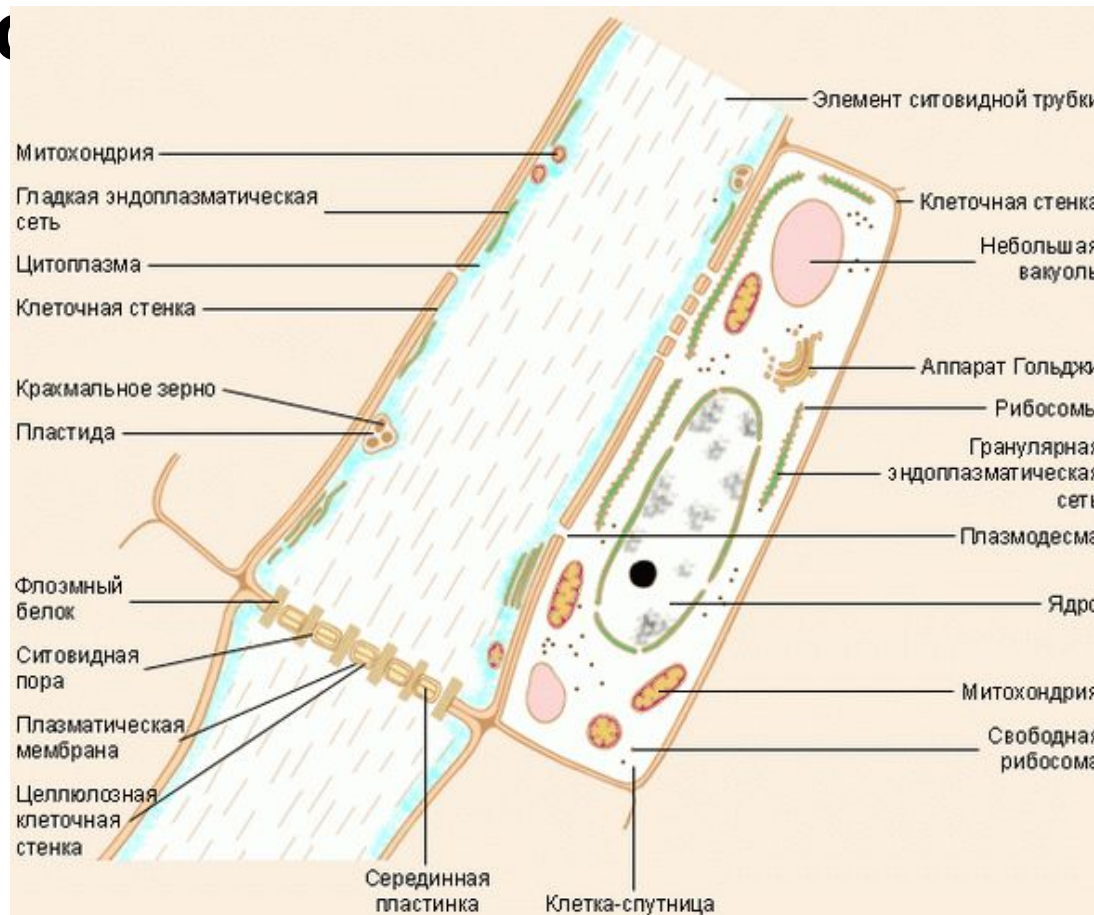
**У растений  
передвижение  
веществ  
осуществляется по  
двум системам:**

**СОСУДЫ (КСИЛЕМА) -  
вода и минеральные  
соли;**

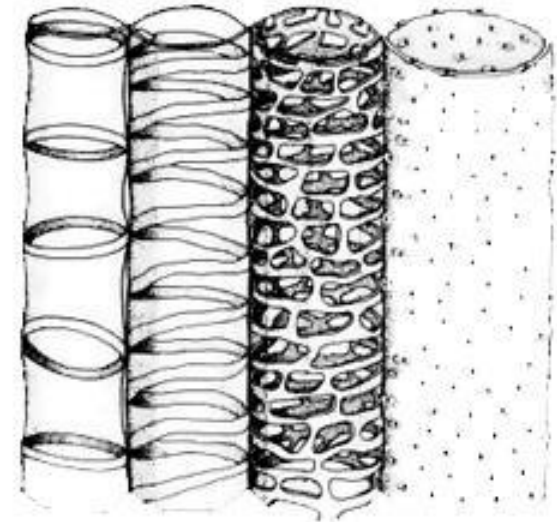
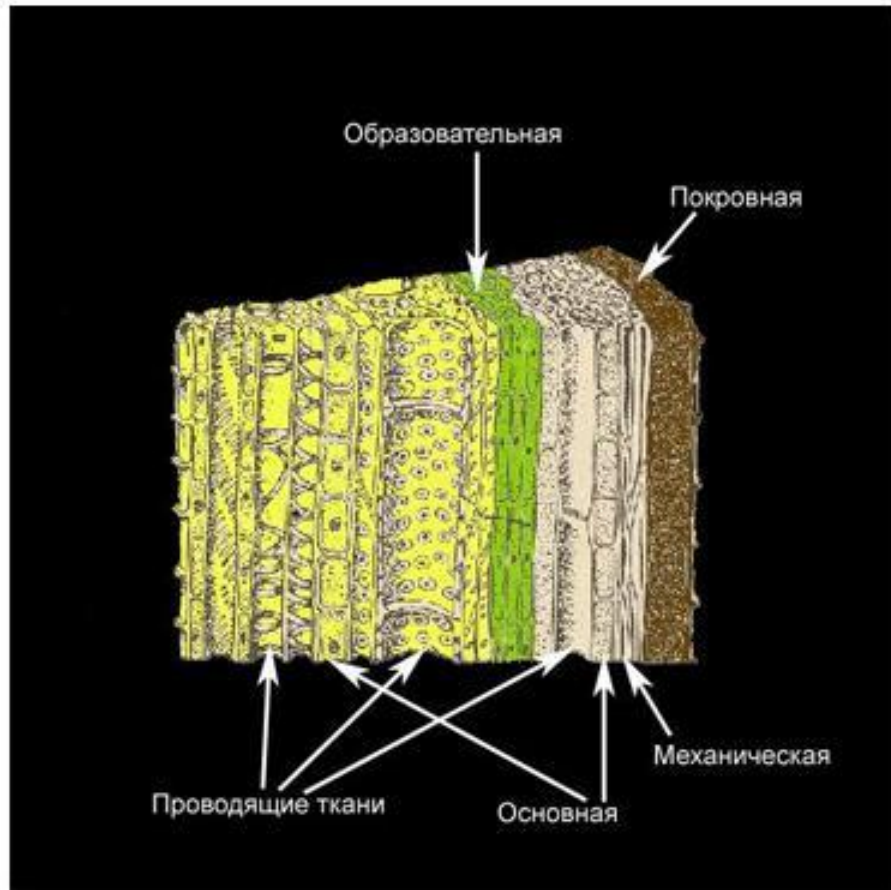
**СИТОВИДНЫЕ  
ТРУБКЕ (ФЛОЭМА) -  
органические  
вещества.**



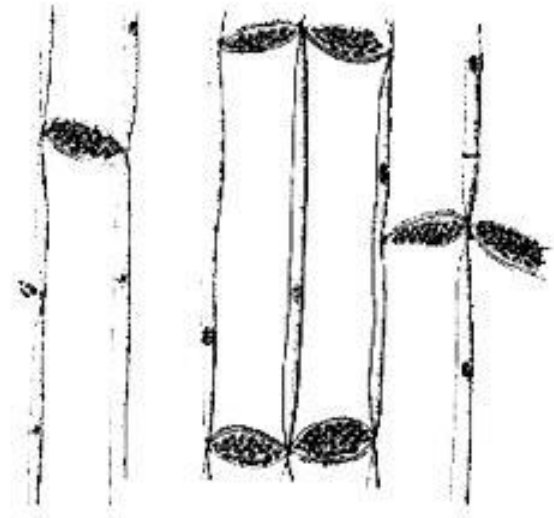
**Передвижение веществ по сосудам  
направлено от корней к надземным  
частям растения; по ситовидным  
трубкам питательные вещества  
движутся**



# ПРОВОДЯЩИЕ ТКАНИ РАСТЕНИЙ





СОСУДЫ



СИТОВИДНЫЕ ТРУБКИ







# Вставьте пропущенные слова

Движением ..... переносятся различные питательные вещества и газы в клетках растений.

Вода поступает в растение через .....

..... . Покрытые слизью, тесно соприкасаясь с почвой, они всасывают ..... и

..... вещества.

От корней к надземным органам растения они поднимаются с помощью ..... по сосудам .....

Попав в листья, вода ..... с поверхности клеток и в виде пара через ..... выходит в атмосферу.

А органические вещества передвигаются из ..... по ..... трубкам ..... в другие

