Атмосфера
и
атмосферное давление

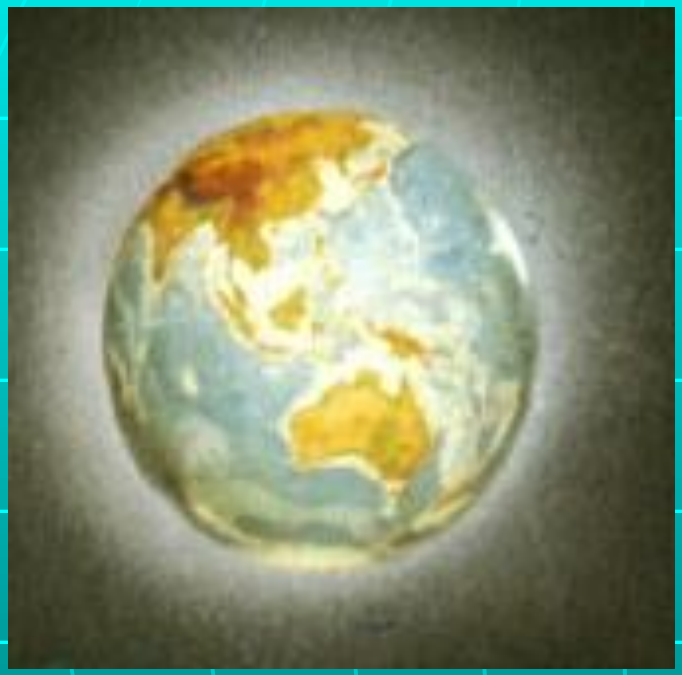

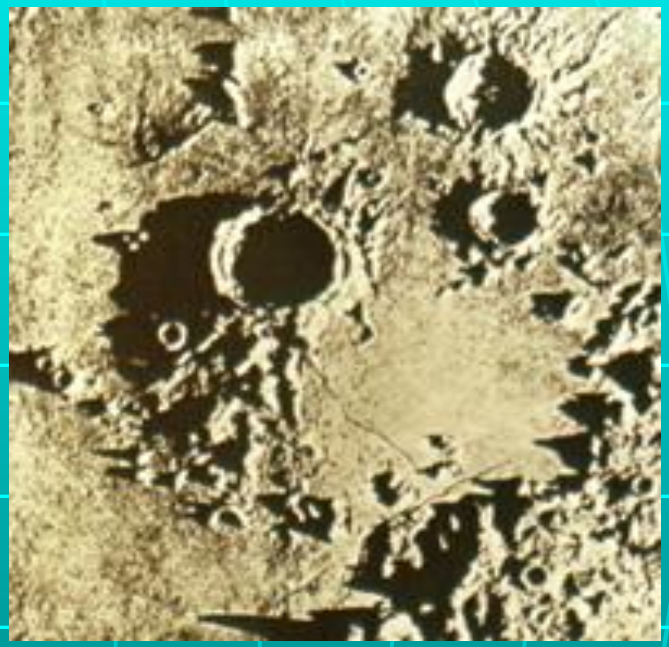

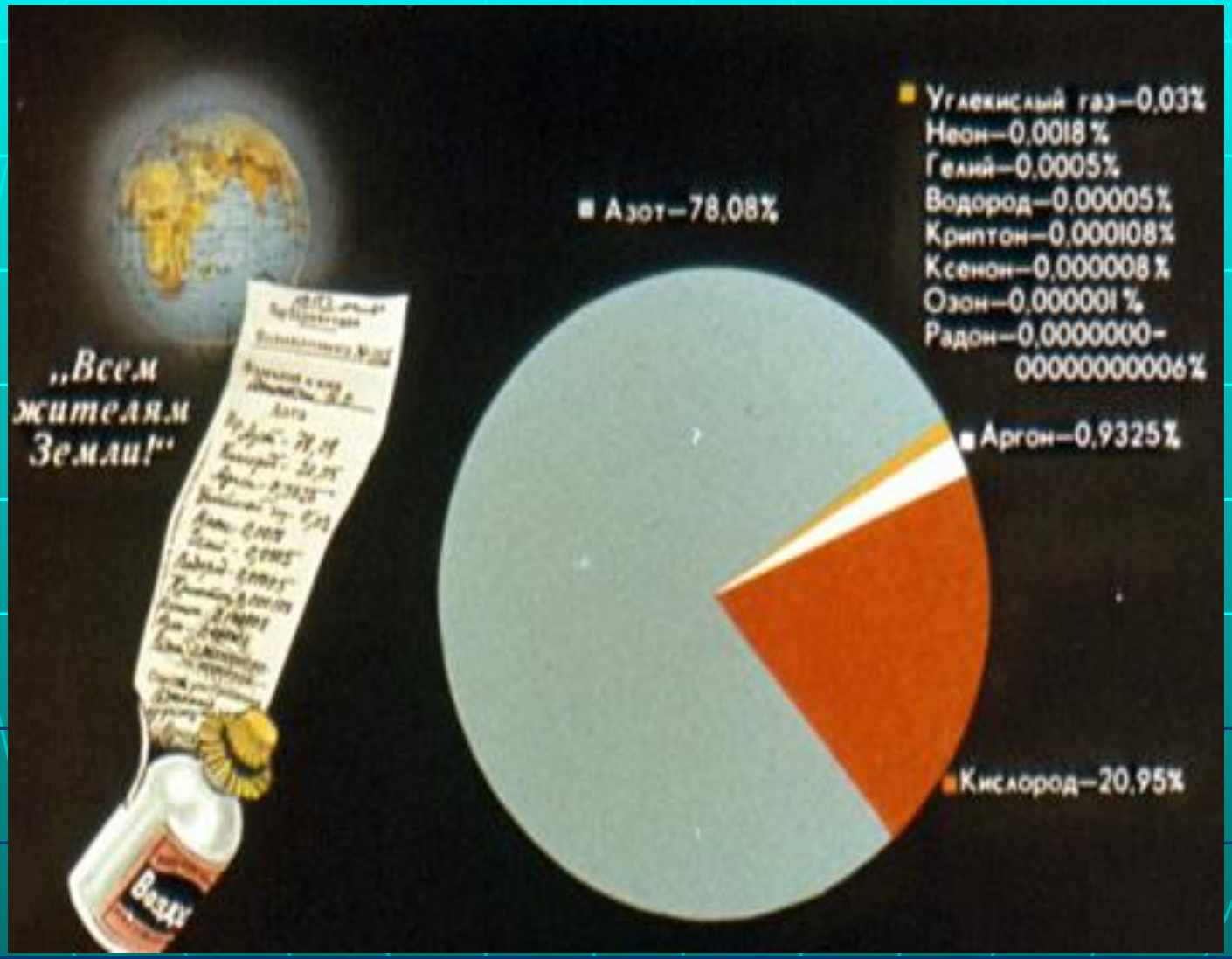
„Всем жителям Земли!"
Воздух
Углекислый газ–0,03%
Неон–0,0018 %
Гелий–0,0005%
Водород–0,00005%
Криптон–0,000108%
Ксенон–0,000008 %
Озон–0,000001 %
Радон–0,0000000-00000000006%
Азот–78,08%
Аргон–0,9325%
Кислород–20,95%

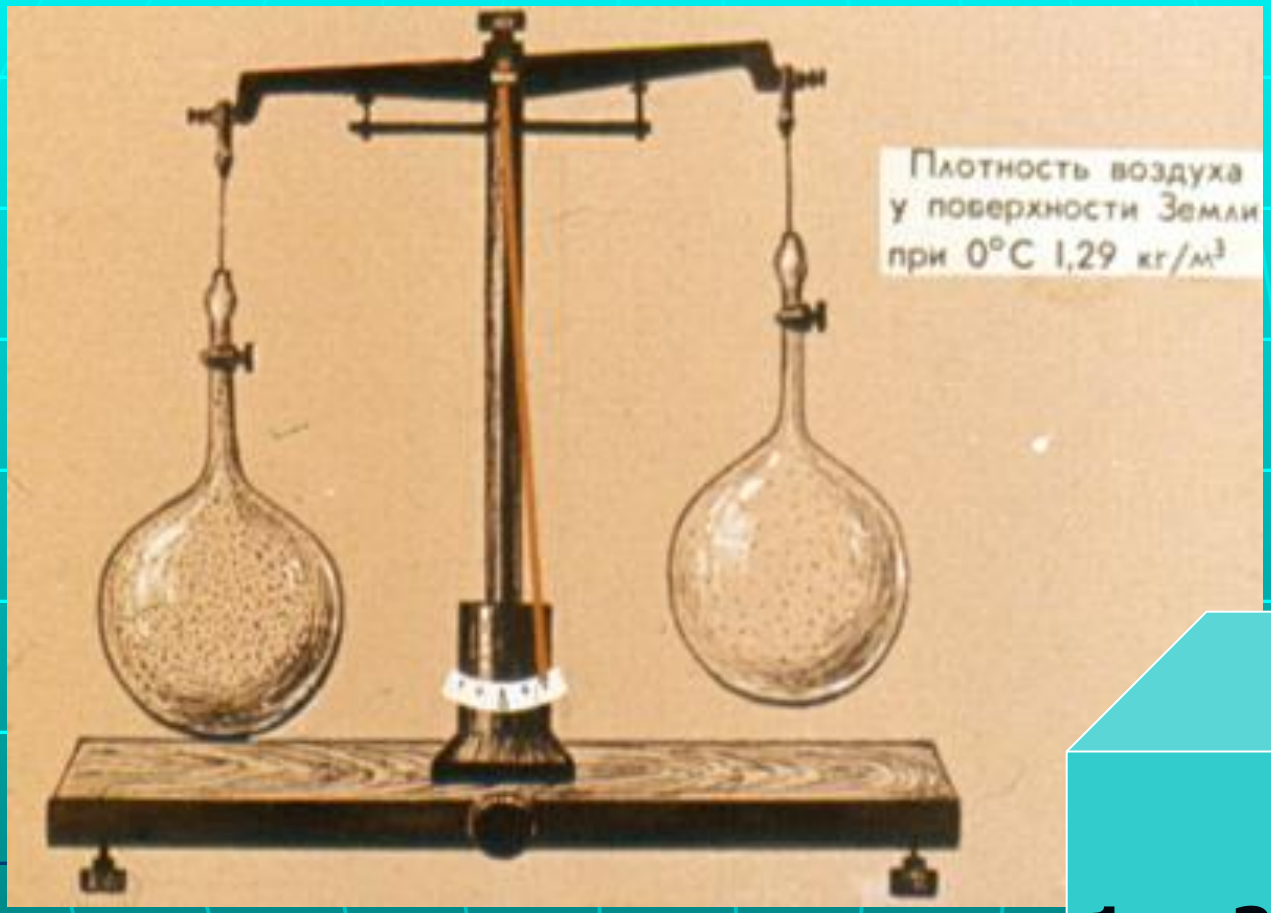

1кг 290г

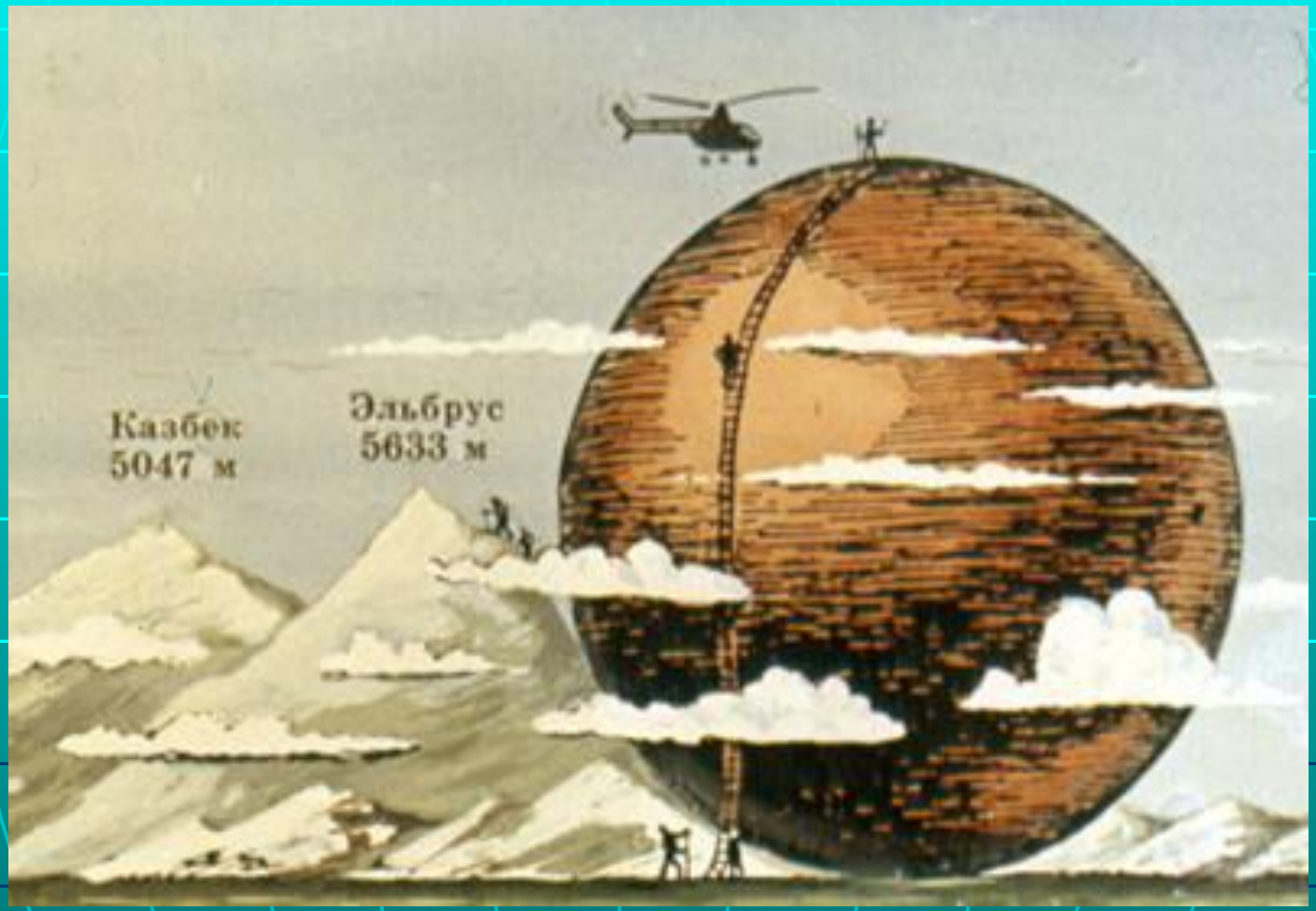
Казбек
5047 м
Эльбрус
5633 м

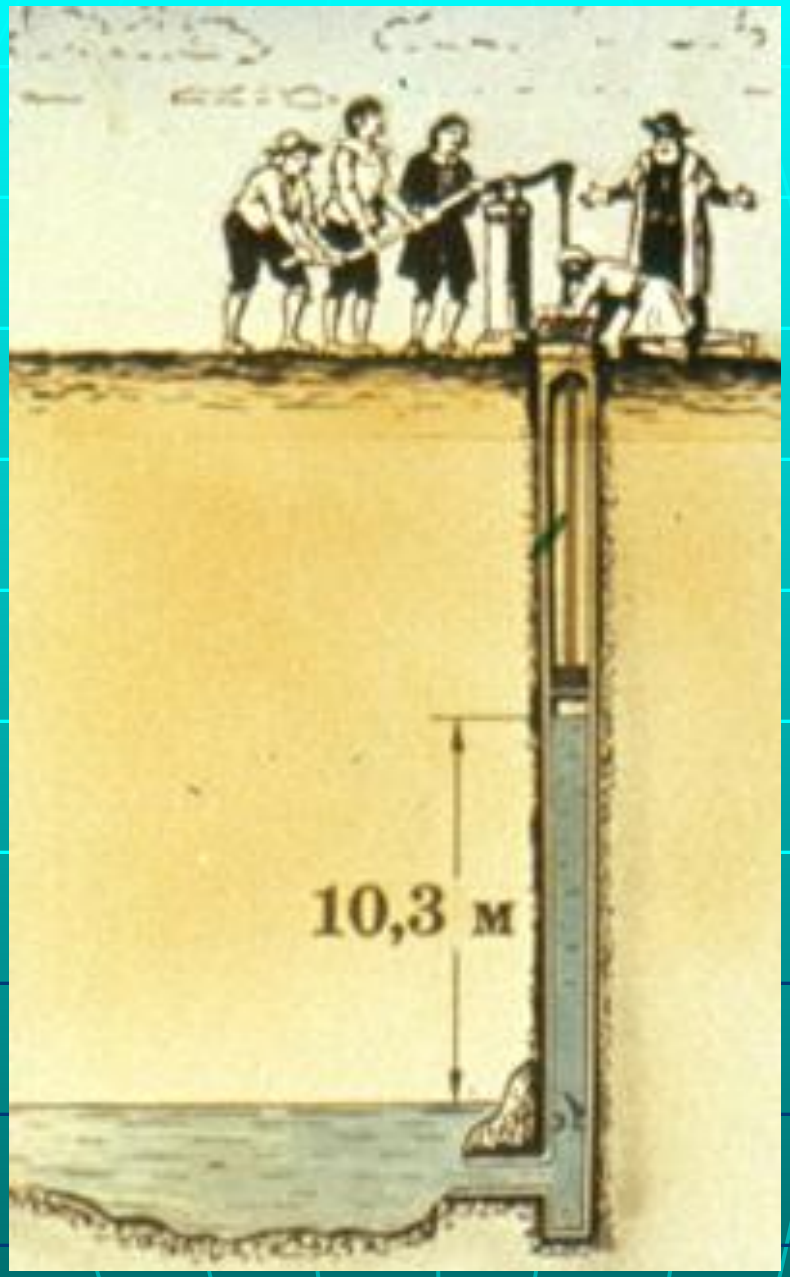
10,3 м

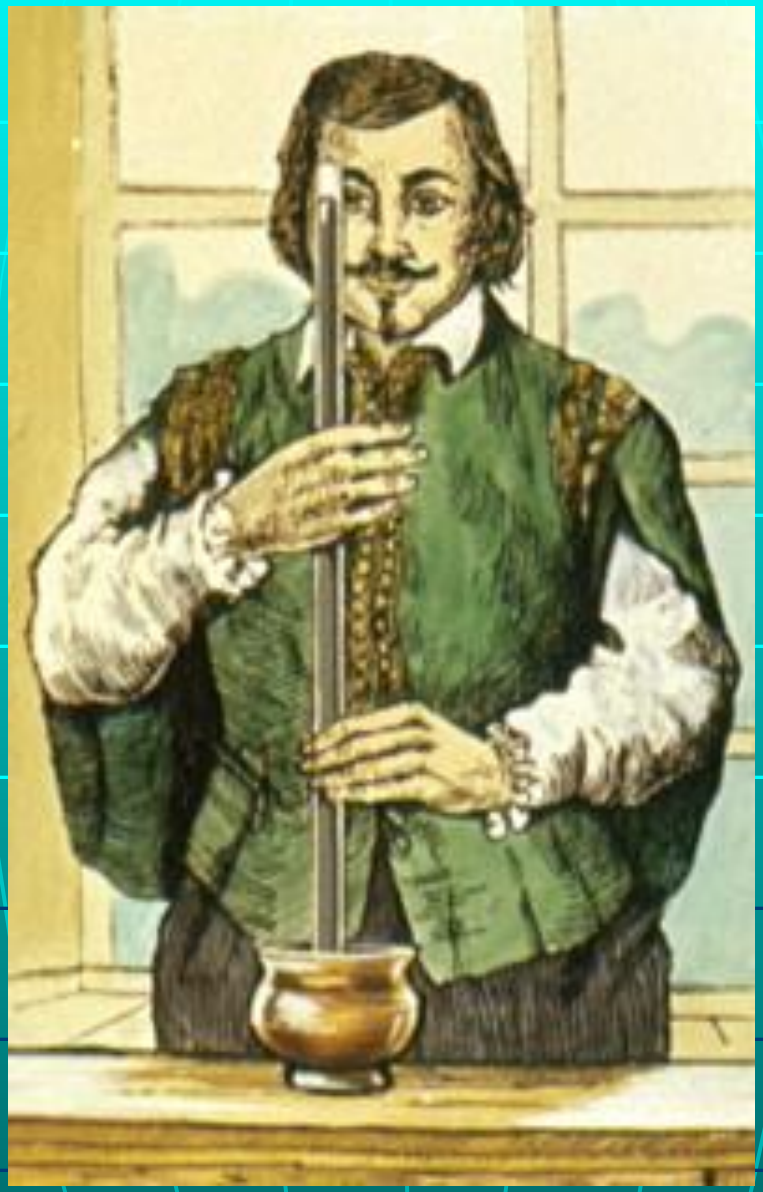

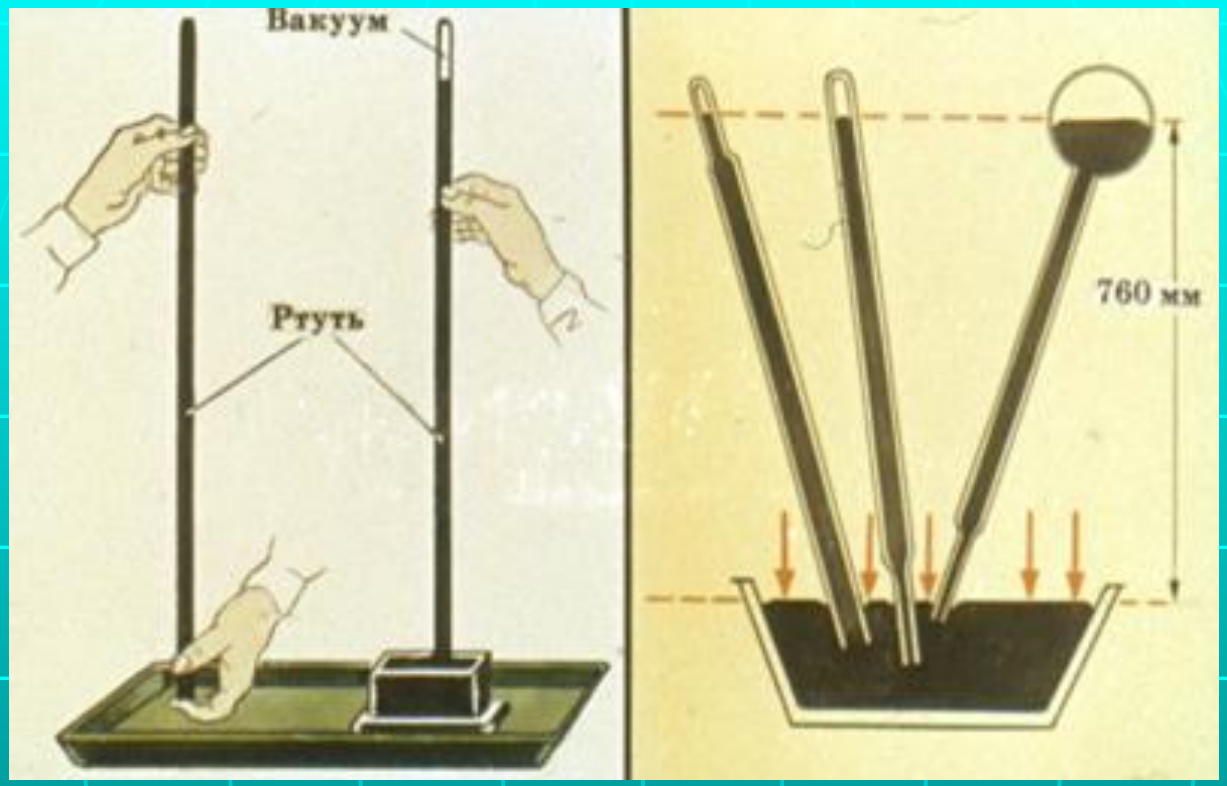

- На уровне моря высота ртутного столба всегда была около

Как доказать существование атмосферного давления?

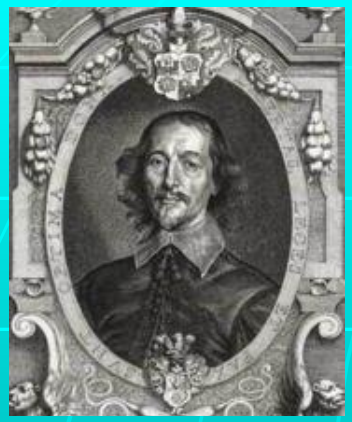

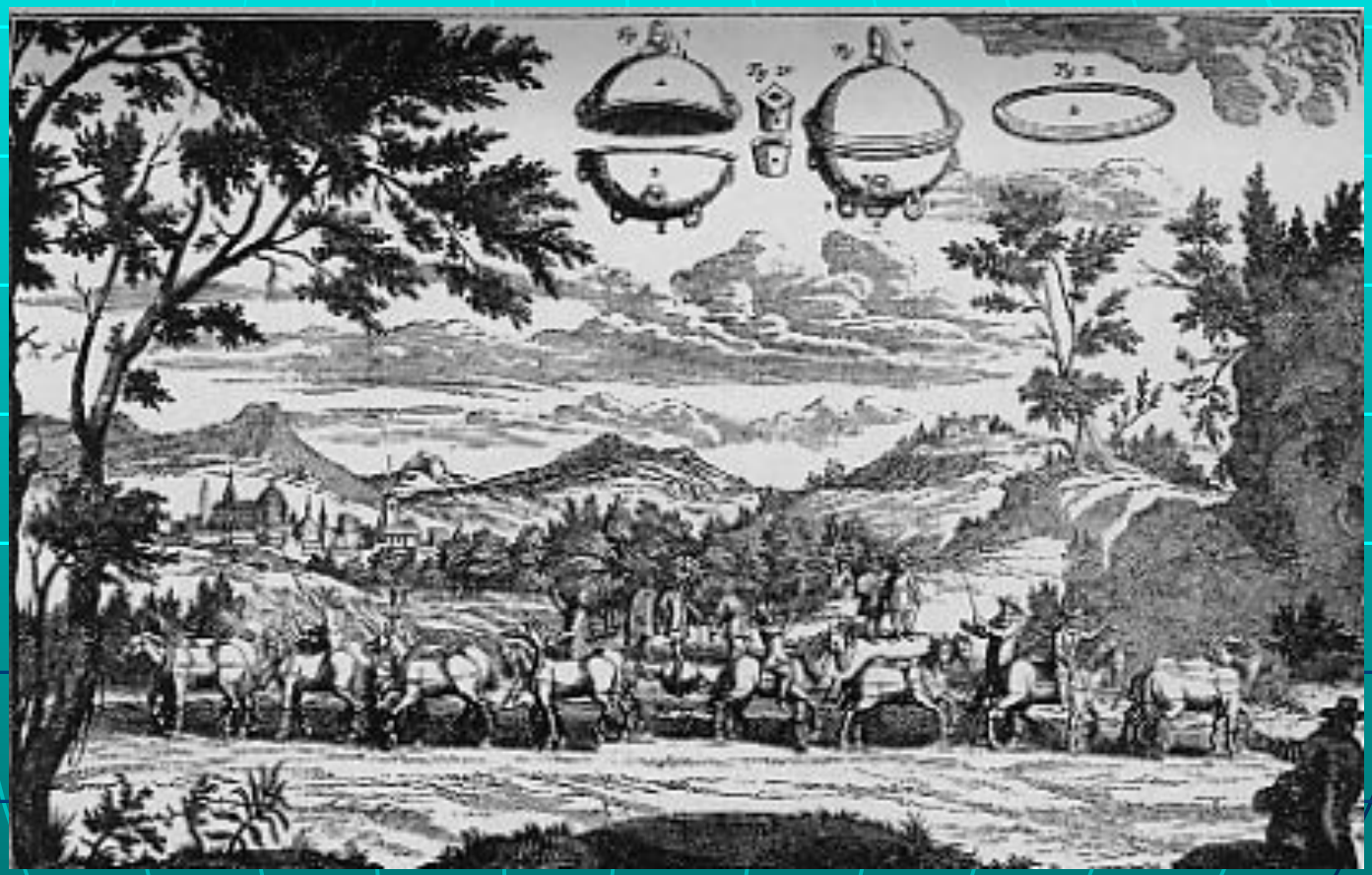

Почему жидкость поднимается вверх?

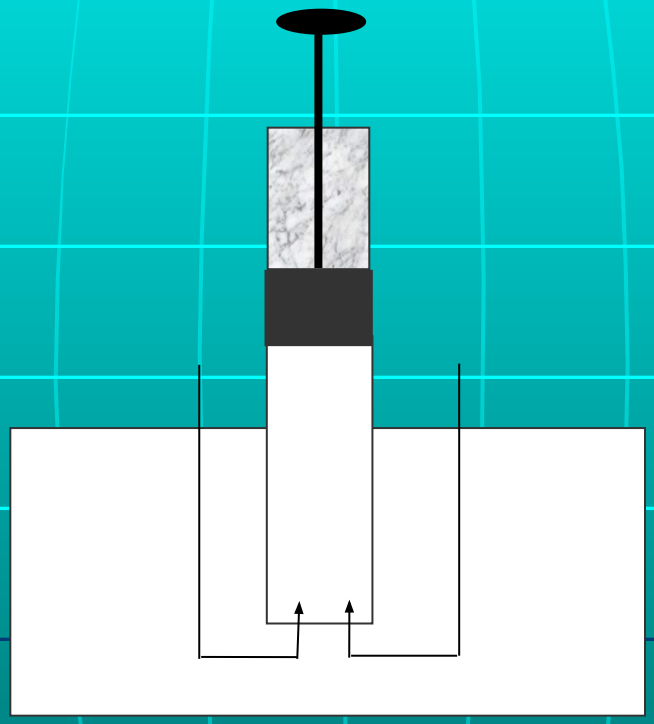

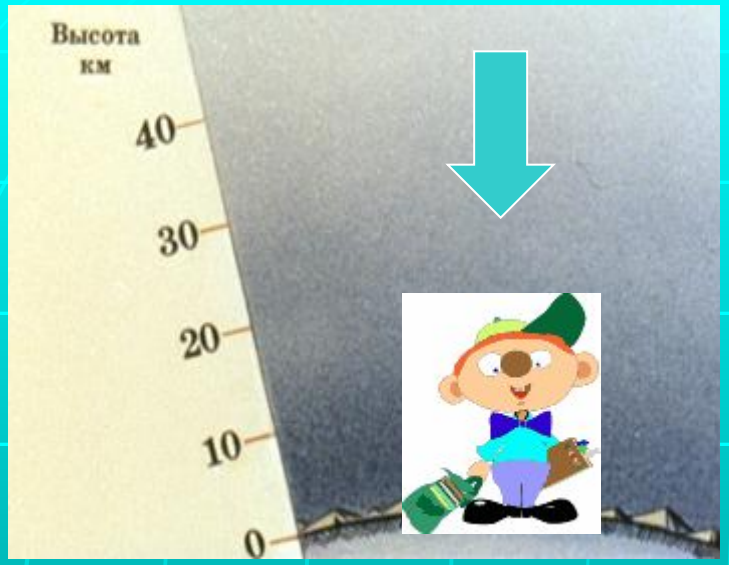

Задача:

Площадь поверхности мальчика 1,5 м2 . Рассчитайте силу с которой атмосфера давит на мальчика (при нормальном атмосферном давлении).

Почему же люди выдерживают такое давление?

Как мы дышим?

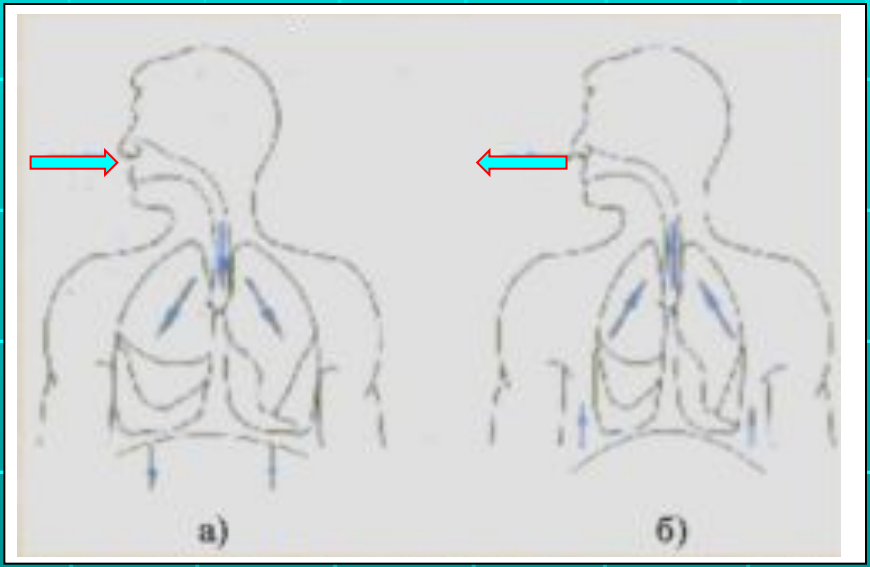

Как пьет слон?

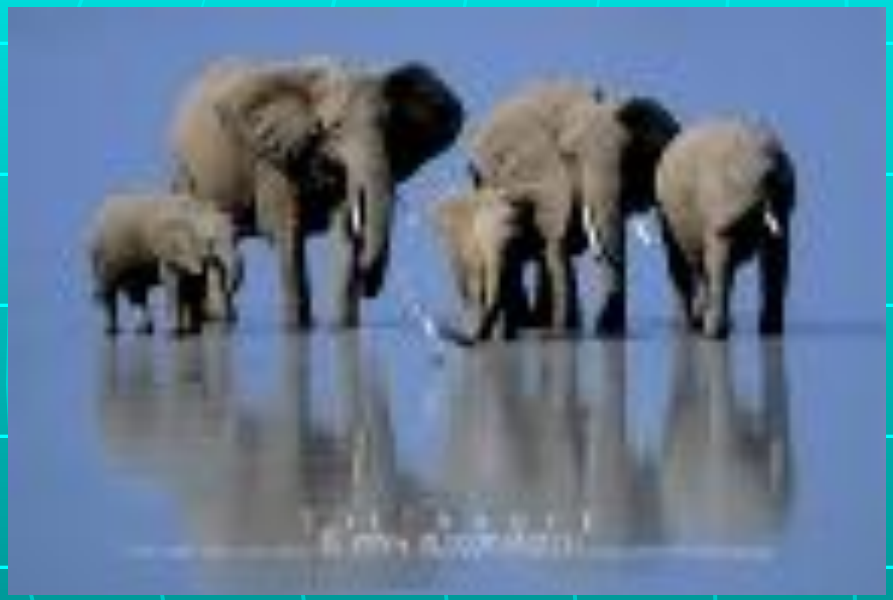

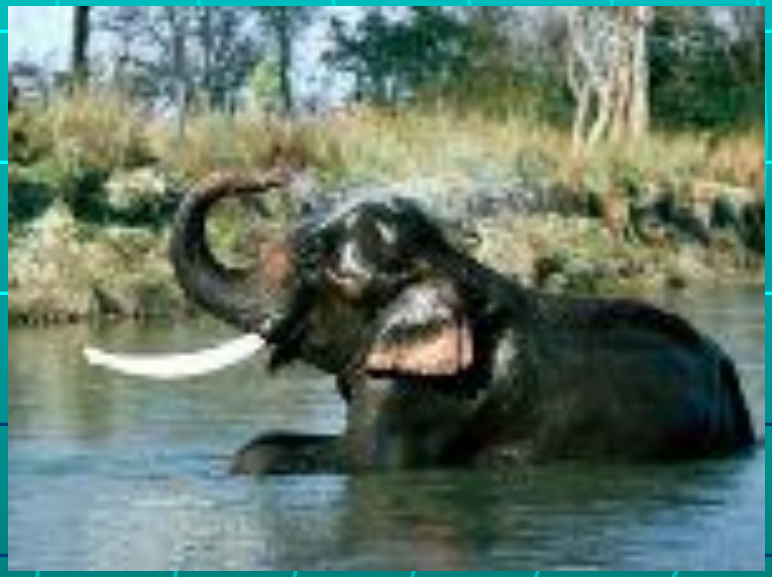

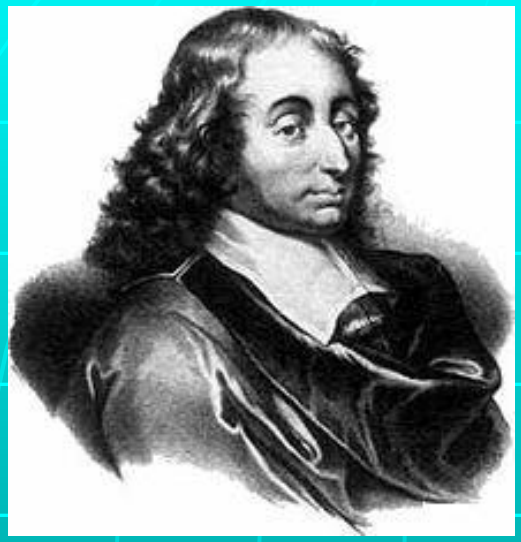

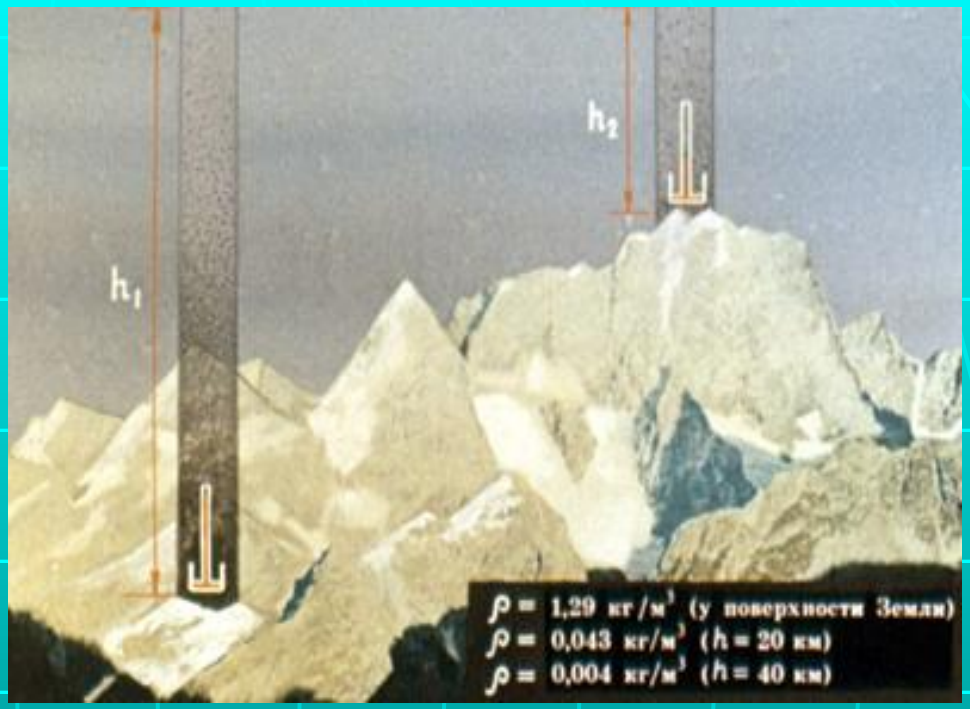

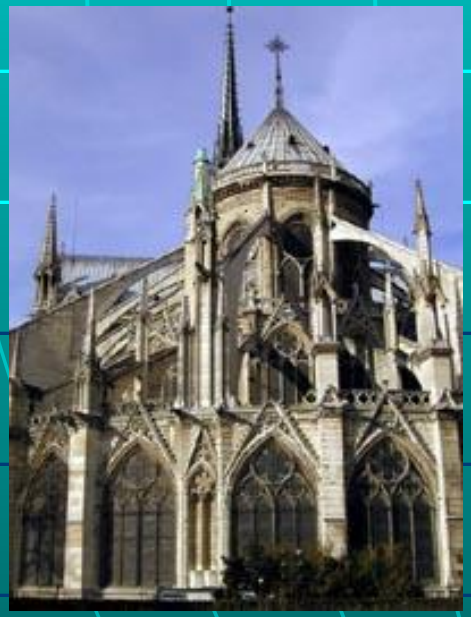

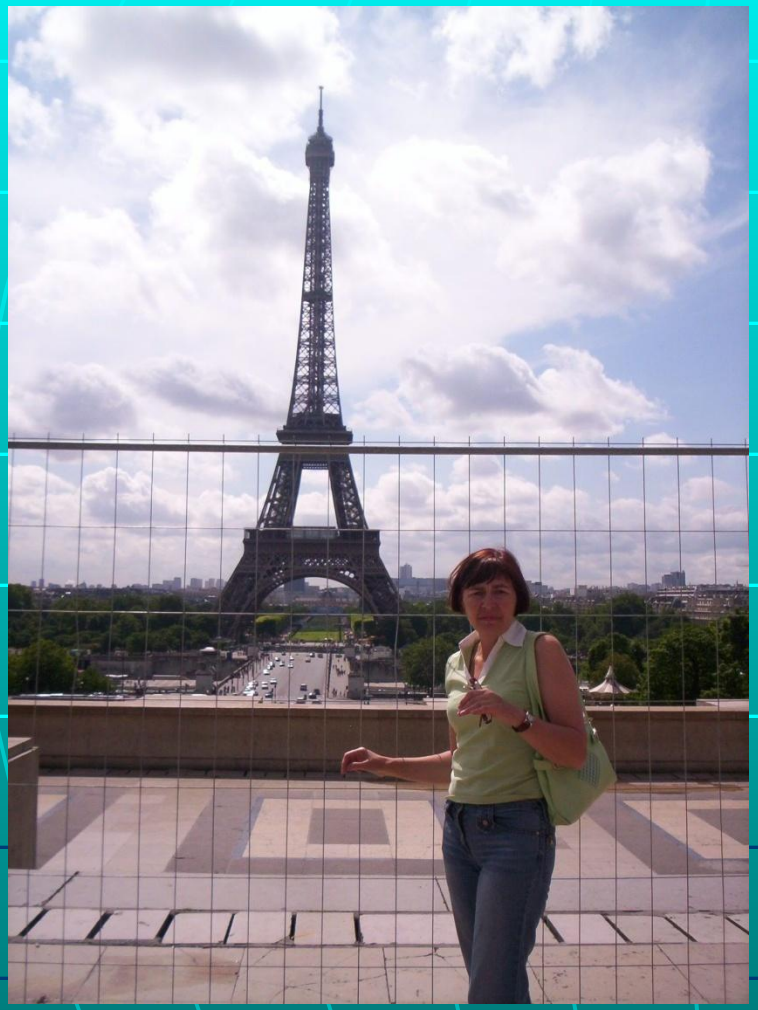

Высота 94м

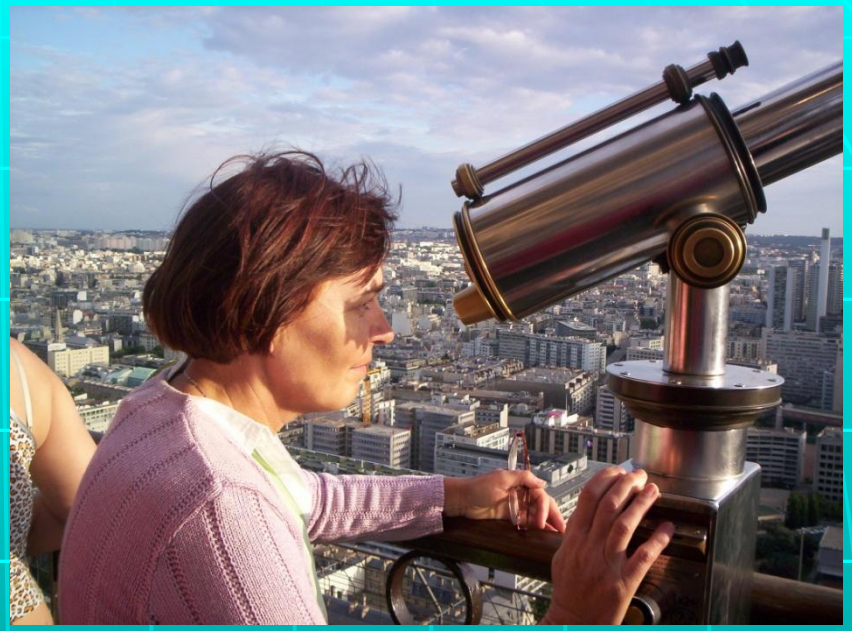

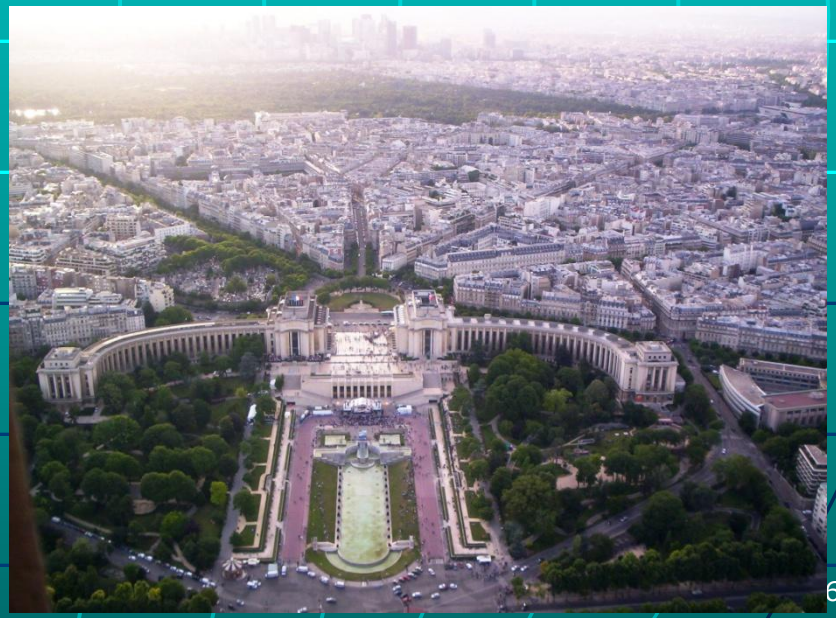

12 м ~ 1мм рт.ст.

Задача:

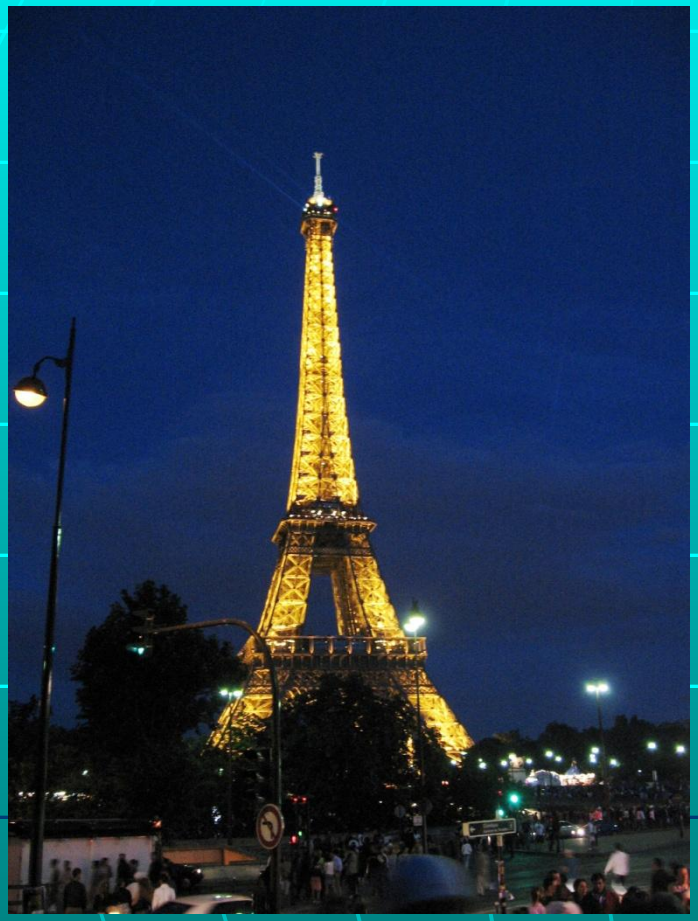

- **У подножия Эйфелевой башни атмосферное давление 745 мм рт.ст. Высота башни 324 м. Какое давление наверху?**

Домашняя задача:

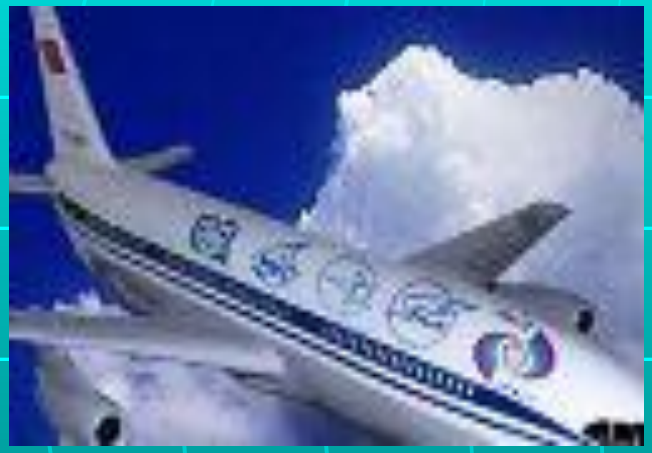

Сверхзвуковой лайнер ТУ-244 может подниматься на высоту 20 км. Определите давление за бортом лайнера.

Дано:
H= 20 км
P1= 760 мм рт.ст.
P2 = ?

Загадка

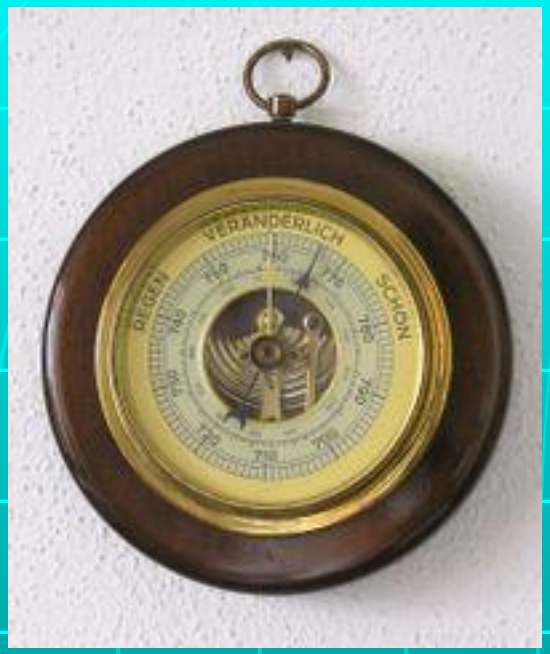

Это прибор, который висит на стене, но его показания часто сами падают и сами поднимаются.

VERANDERLICH
REGEN
SCHON

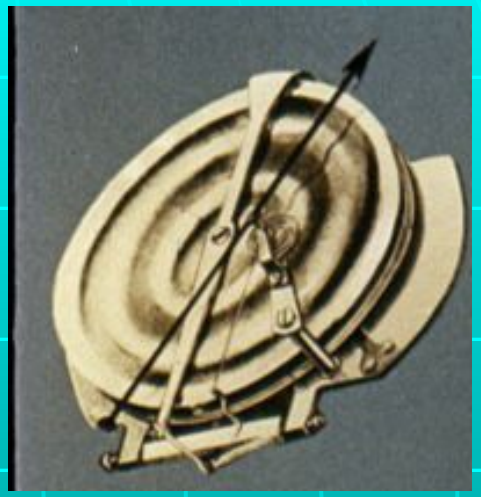

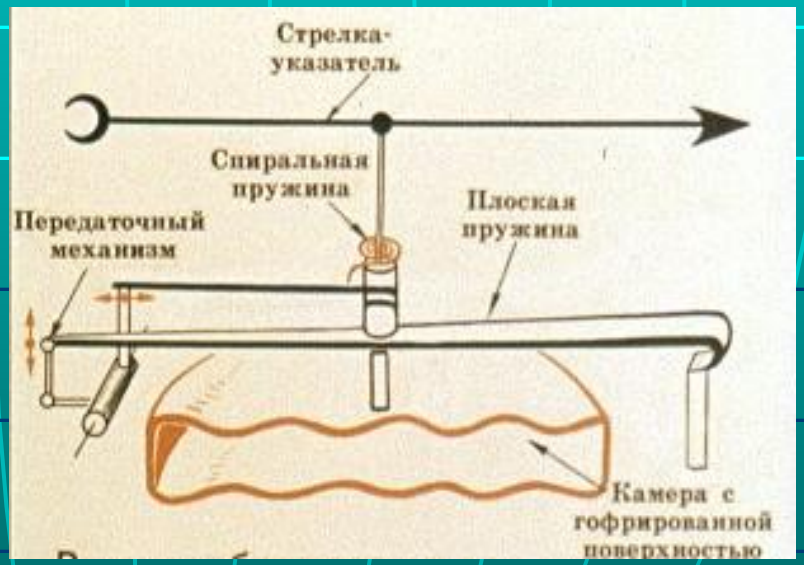
Стрелка-
указатель
Спиральная
пружина
Плоская
пружина
Передаточный
механизм
Камера с
гофрированной
поверхностью

Зачем нужны присоски?

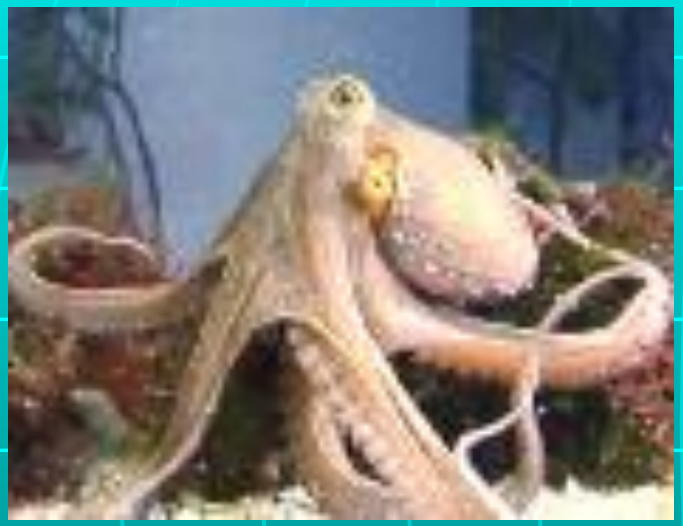

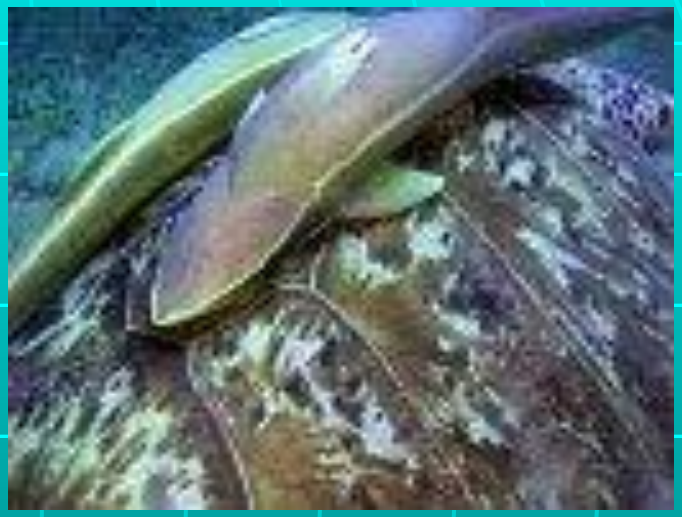

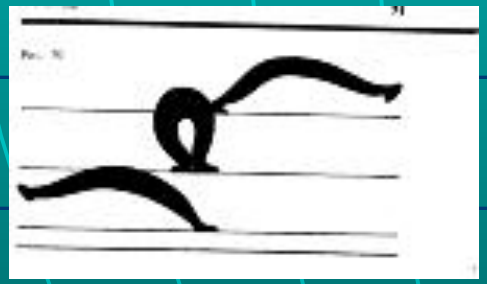

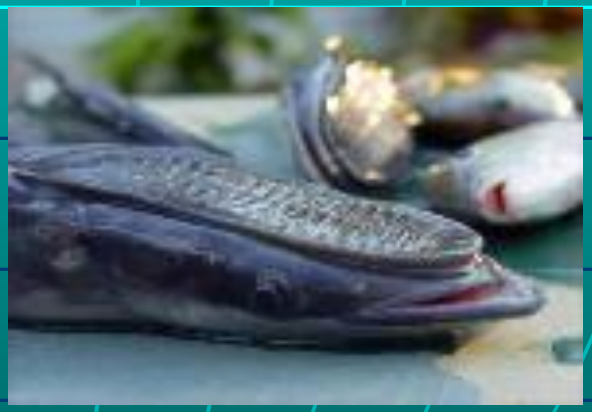

Задача

- Определите, какую силу надо приложить к рыбе-прилипале, чтобы на берегу ее оторвать от лодки, если площадь присоски 2 см2 , а давление 760 мм рт.ст.?

Задача Шерлока Холмса

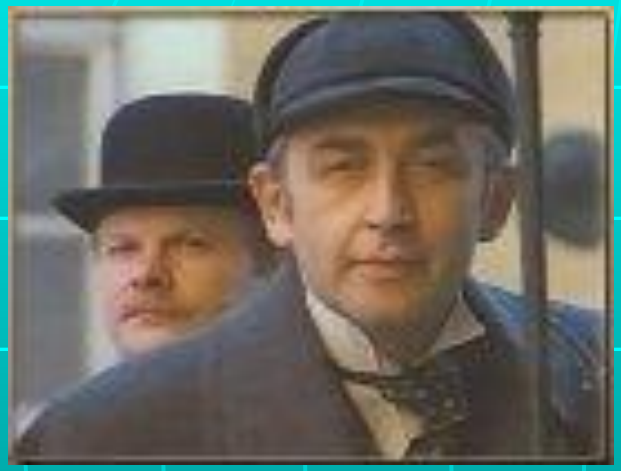

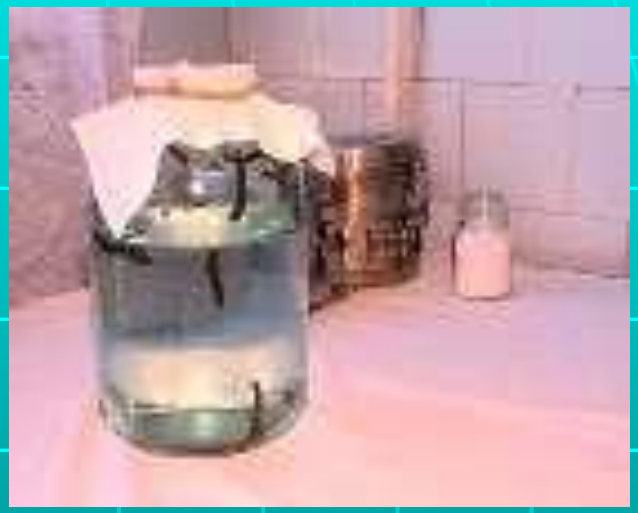

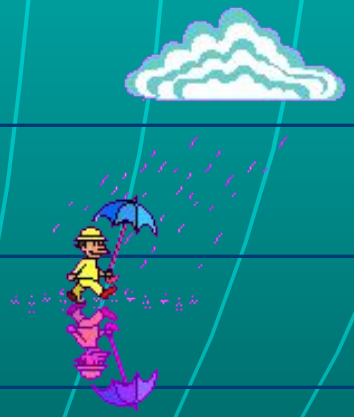

Надо брать зонт,
будет дождь!

Природный барометр

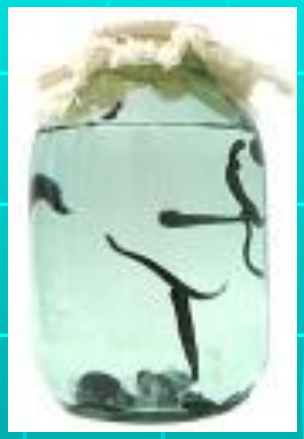

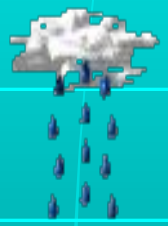

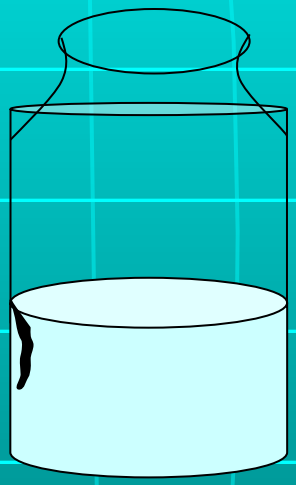

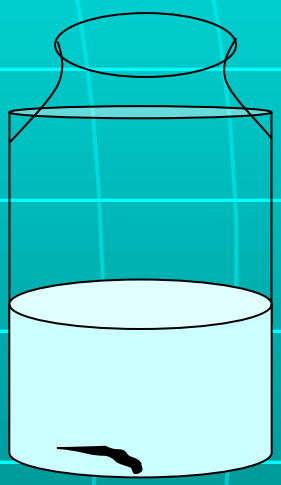

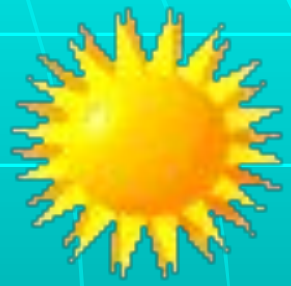

Давление понижается

Давление повышается

Придумаем свой барометр

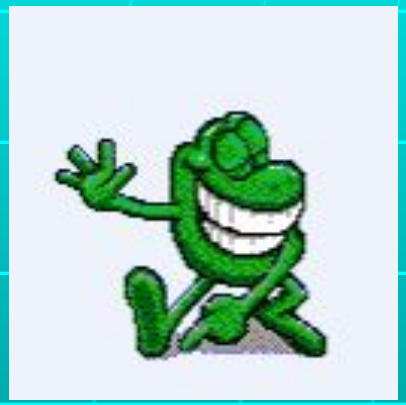

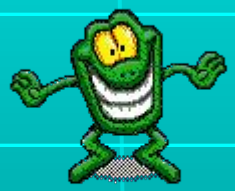

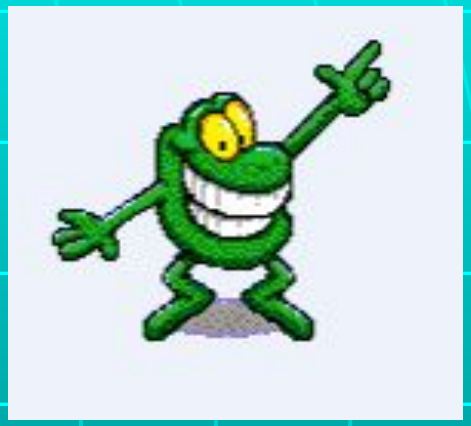

?

Хитрые вопросы от Вовочки

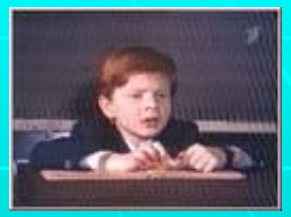

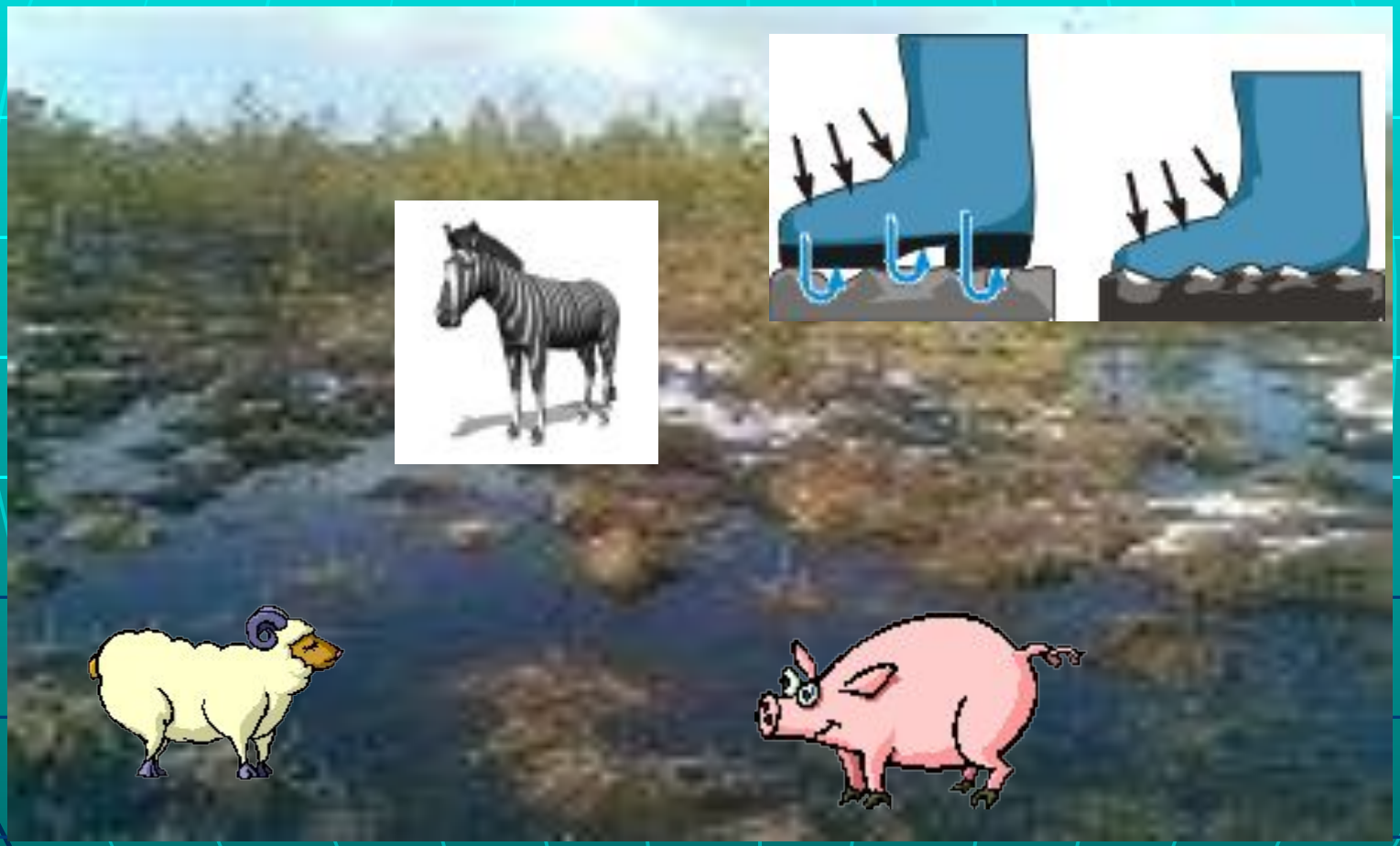

Итоги урока:

- **Что вы узнали нового?**
- **Что больше всего вам запомнилось?**

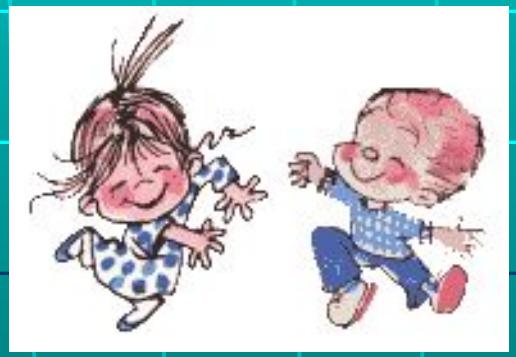

Хорошо поработали, можно и отдыхать!