Многоугольник

Геометрия, 9 класс

Учитель Вишневская Н.В.

План урока

- Понятие ломаной. Длина ломаной
- Понятие многоугольника
- Выпуклые и невыпуклые многоуголь-ники
- Сумма углов многоугольника
- Правильные многоугольники

Определение ломаной

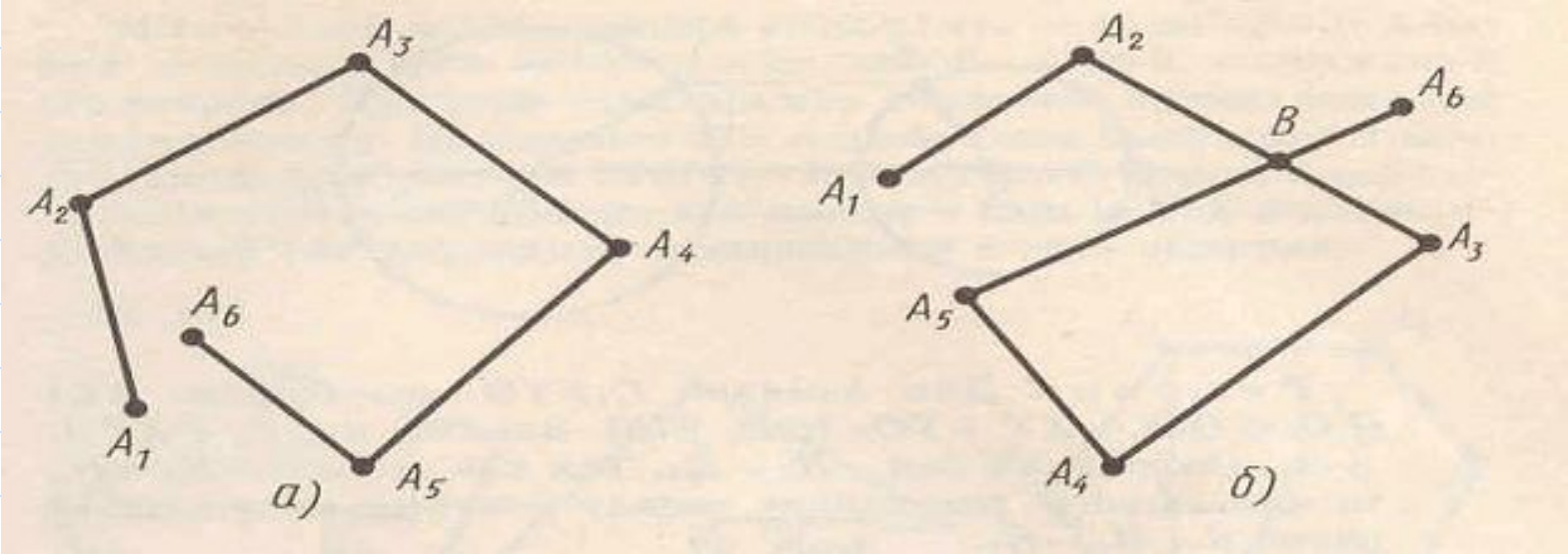

Ломаной называется фигура,которая состоит из точек и соединяющих их отрезков.

Виды ломаных

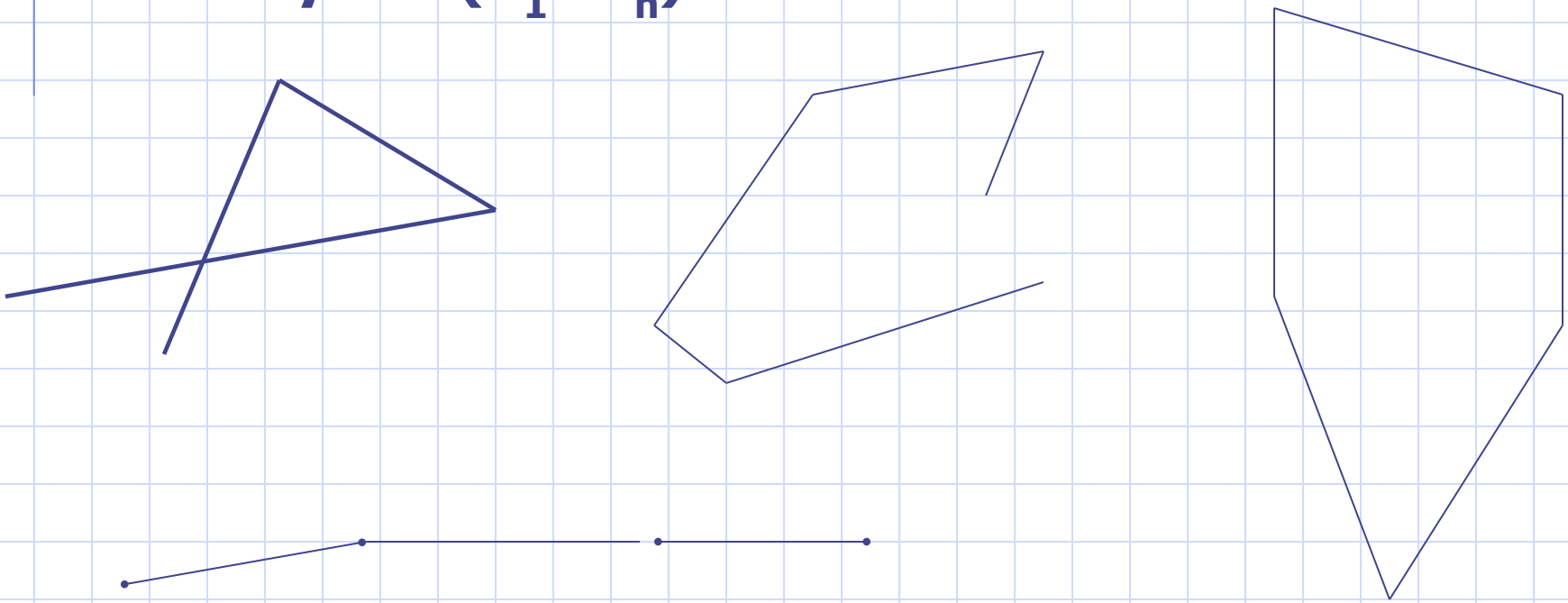

- **Имеющие самопересечения**
- **Простые (не имеющие самопересечений)**
- **Незамкнутые**
- **Замкнутые ($A_1=A_n$)**

Многоугольник

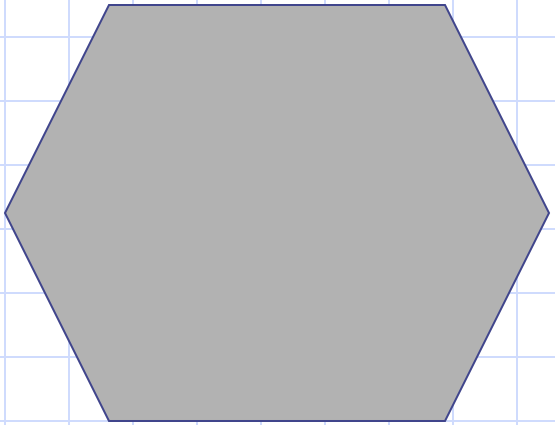

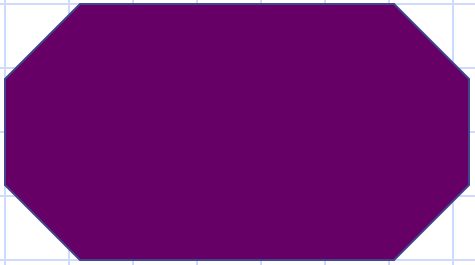

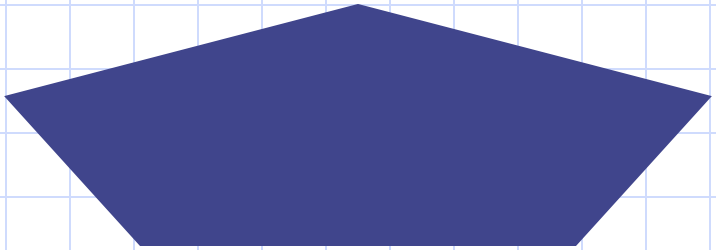

Многоугольник-это часть плоскости, ограниченная замкнутой ломаной $A_1A_2...A_кA_1$, не имеющей точек самопересечения.

Элементы многоугольника

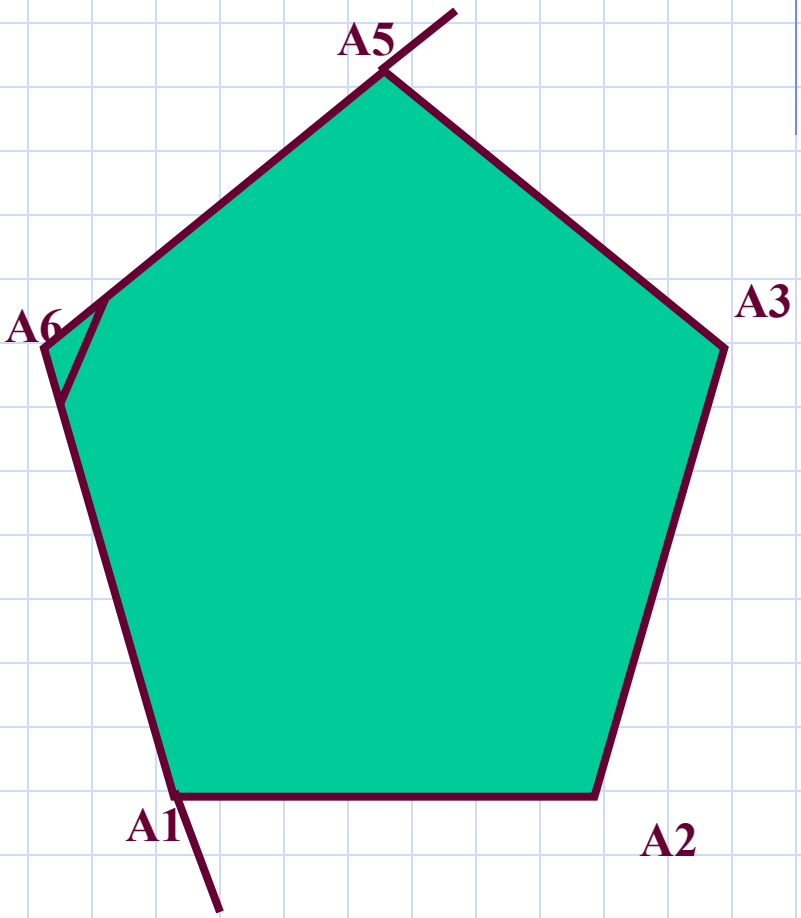

Отрезки A_1A_2, A_2A_3, …, $A_кA_1$ называют ***сторонами,***

Точки A_1, A_2,…Ак –***вершинами.***

Углы, составленные соседними сторонами, называются ***внутренними.***

Виды многоугольников

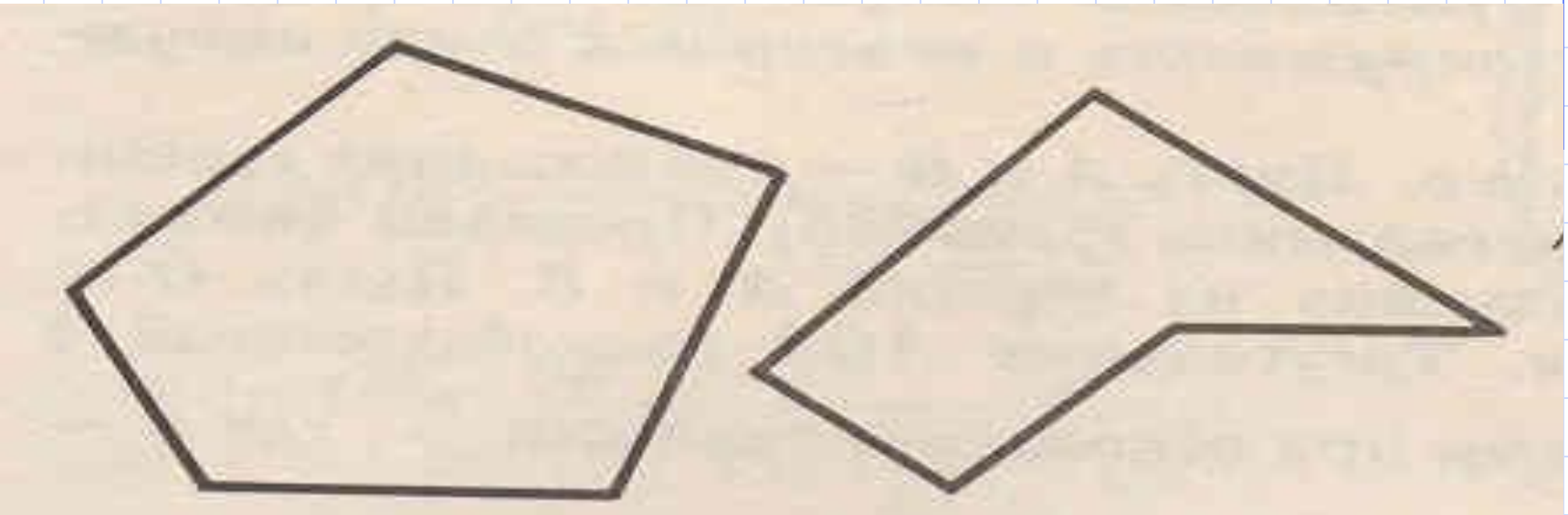

Выпуклый

Невыпуклый

Выпуклые многоугольники

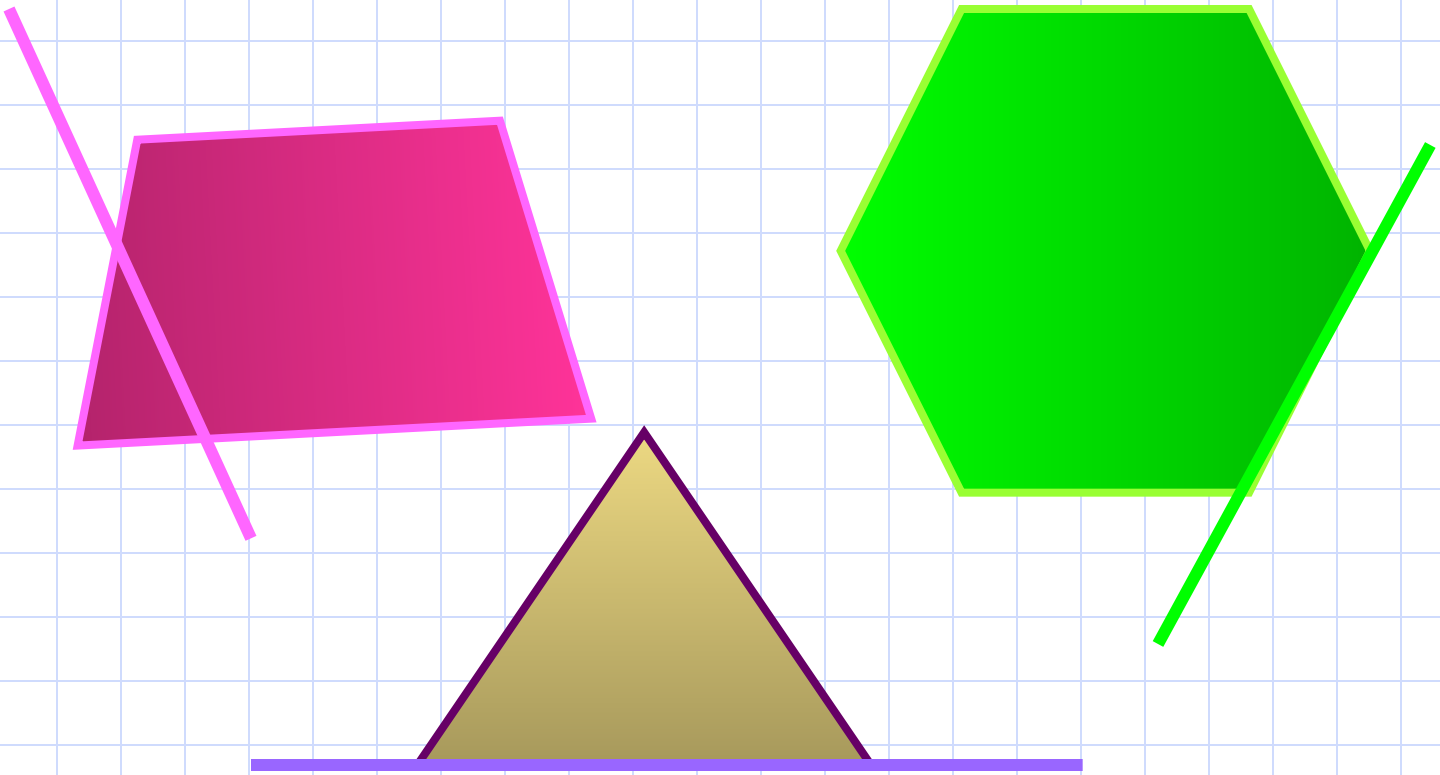

Невыпуклые многоугольники

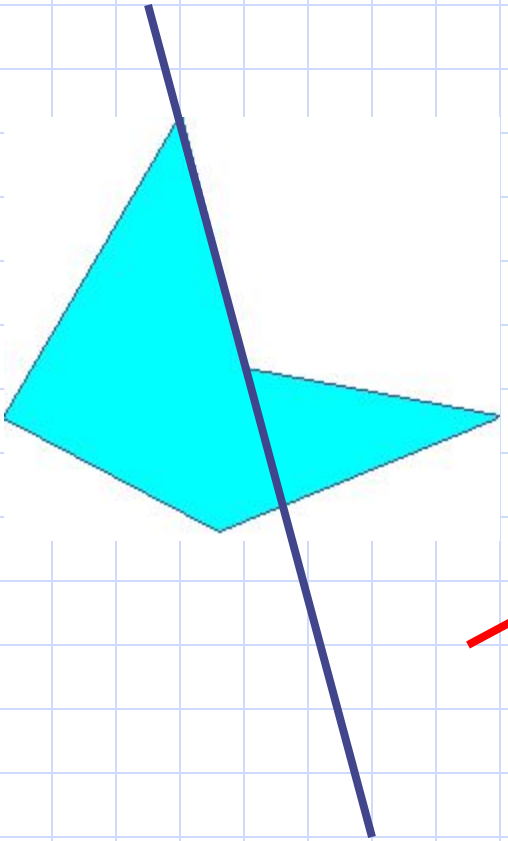

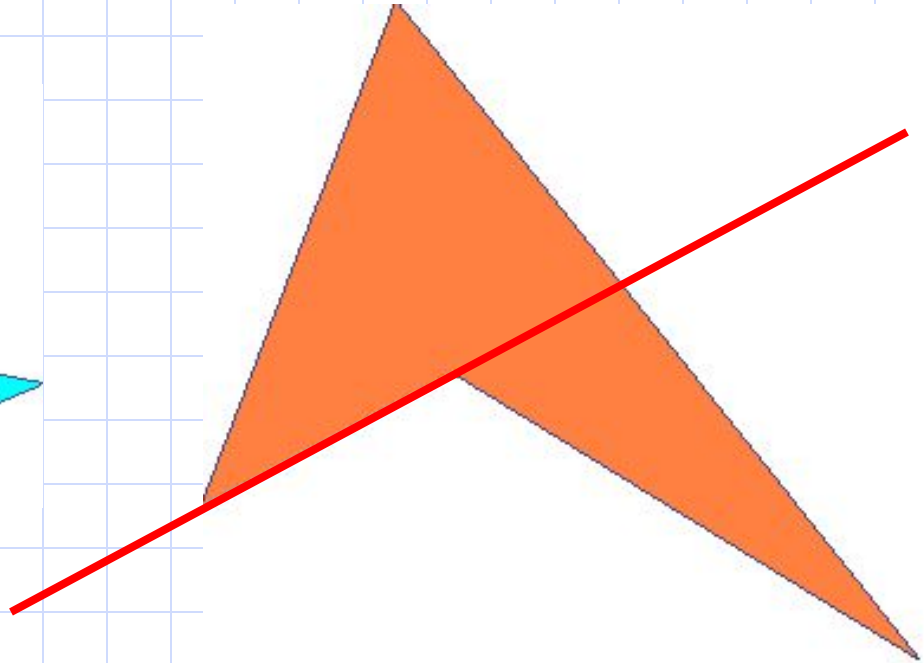

Диагонали многоугольника

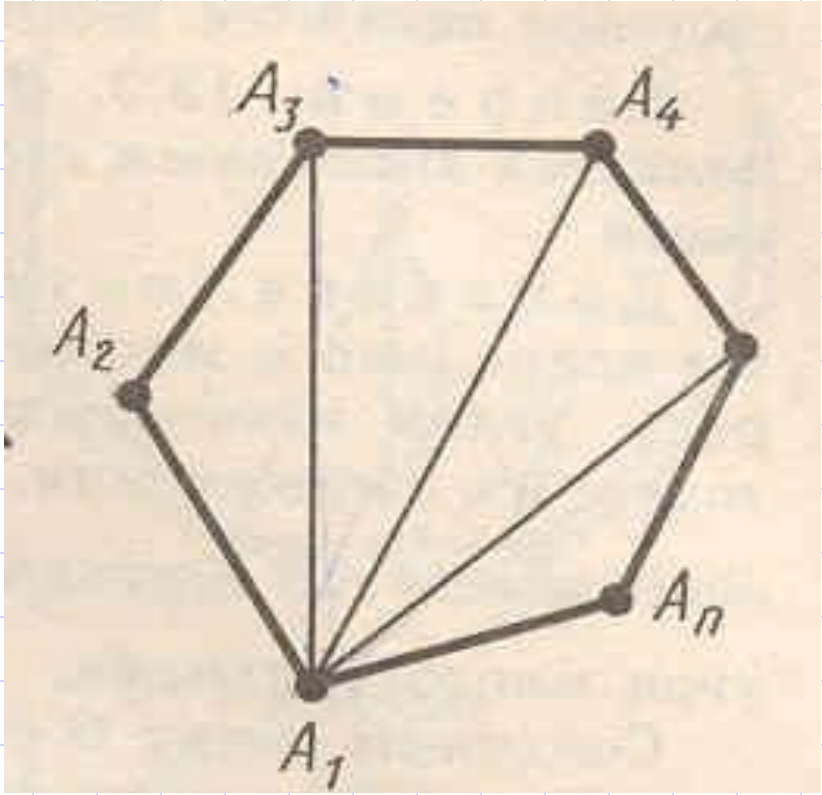

A_1A_2 , A_1A_4 – диагонали многоугольника.

Число диагоналей из одной вершины

n-3

Количество диагоналей

Число вершин,n	Число диагоналей (n-3)* n/2
3	0
4	2
5	5
6	9
7	14

Правильный многоугольник

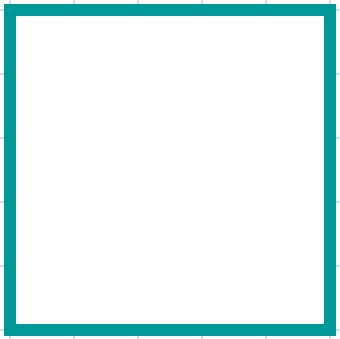

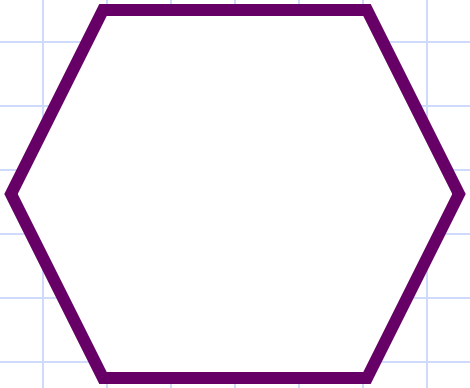

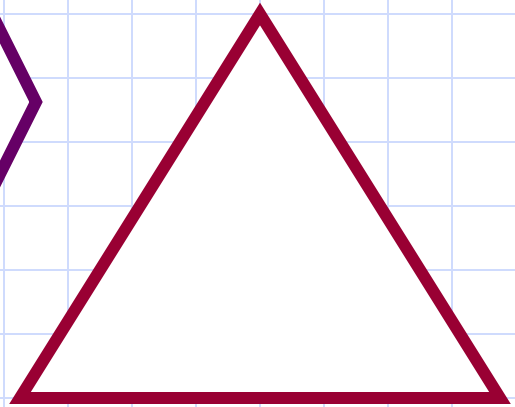

Это выпуклый многоугольник, у которого все углы равны и все стороны равны .

Правильные многоугольники

все углы равны

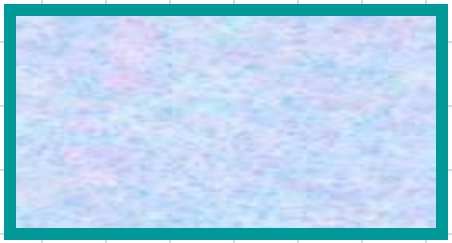

все стороны равны

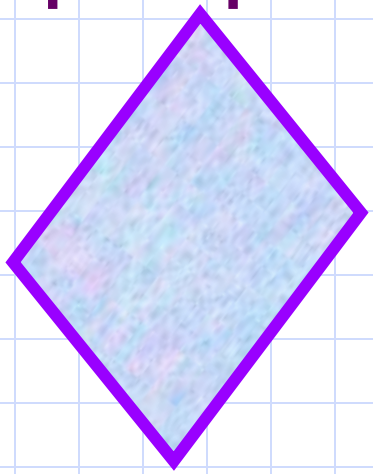

все углы равны и все стороны равны

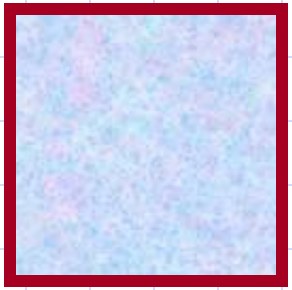

Правильный многоугольник, вписанный в окружность

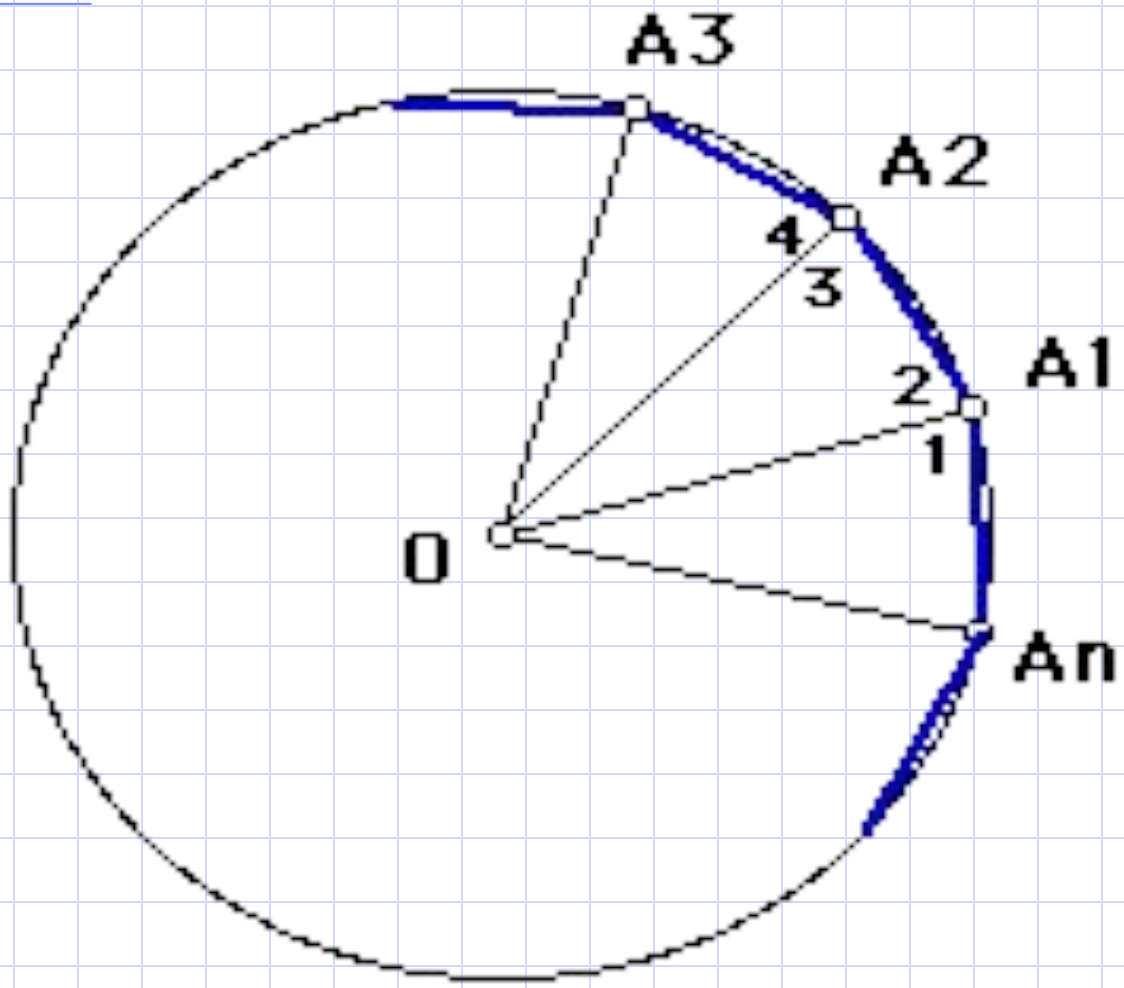

рис.4

Радиус вписанной и описанной окружности

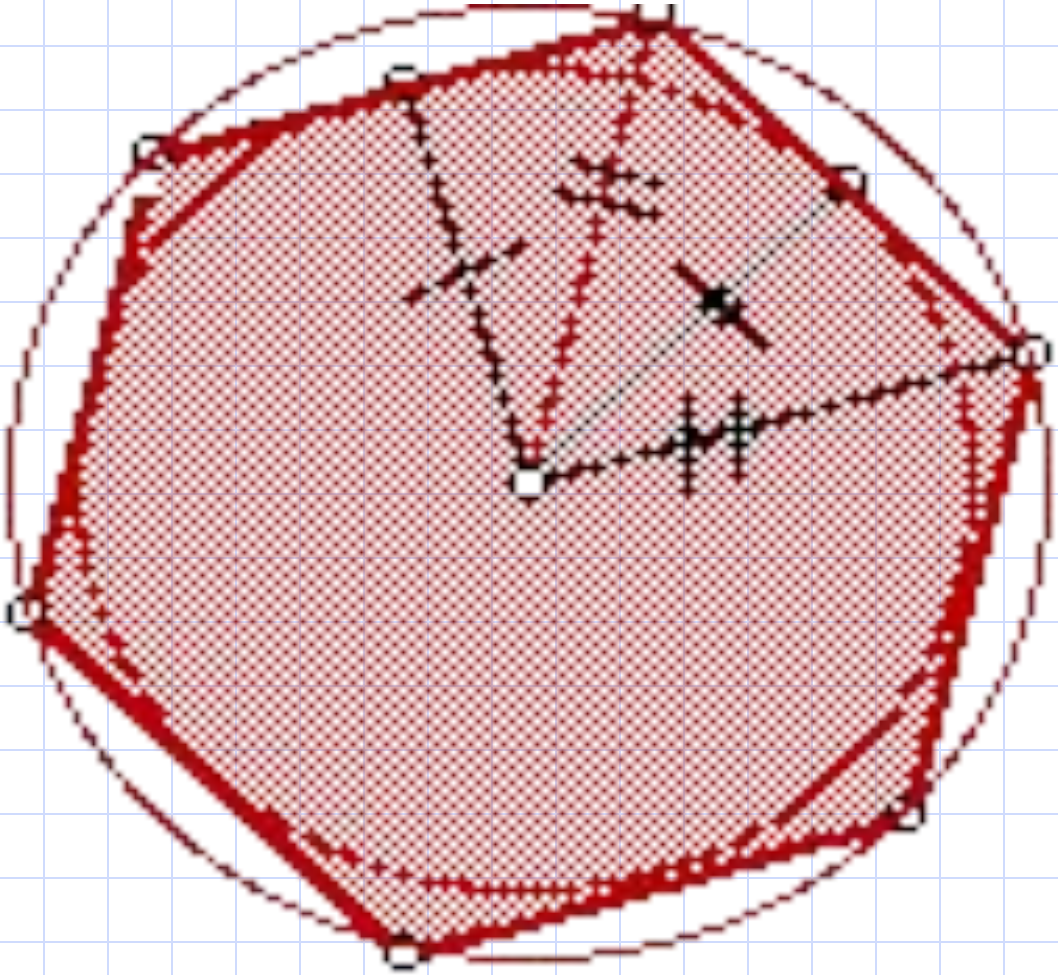

Паркеты из правильных многоугольников

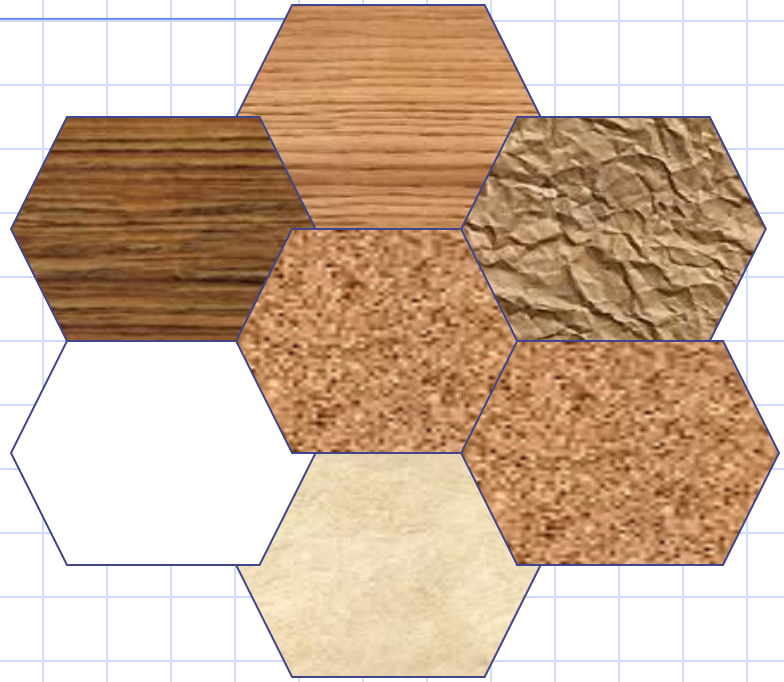

В математике паркетом называют «замощение» плоскости повторяющимися фигурами без пропусков и перекрытий. Простейшие паркеты были открыты пифагорейцами около 2500 лет тому назад.

Они установили, что вокруг одной точки могут лежать либо шесть правильных многоугольников (360^0: 60^0 = 6), либо четыре квадрата (360^0: 90^0 = 4), либо три правильных шестиугольника (360^0: 120^0 = 3), так как сумма углов с вершиной этой точки равна 360^0.

Правильные многоугольники в природе

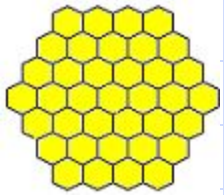

Почему пчелы «выбрали» себе для ячеек на сотах форму правильного шестиугольника?
Строя шестиугольные ячейки пчелы наиболее экономно используют площадь внутри небольшого улья и воск для изготовления ячеек.
Причем пчелиные соты представляют собой не плоский, а пространственный паркет, поскольку заполняют пространство так, что не остается просветов.
И как не согласиться с мнением пчелы из сказки «Тысяча и одна ночь»: *«Мой дом построен по законам самой строгой архитектуры. Сам Евклид мог бы поучиться, познавая геометрию моих сот».*

Творческие работы

- Правильные многоугольники в орнаментах и паркетах
- Правильные многоугольники в природе
- Кроссворд по теме