Муниципальное бюджетное общеобразовательное учреждение
«Основная общеобразовательная школа №3»
Киселёвского городского округа

Применение двумерных диаграмм

Занятие элективного курса по математике
9 класс

Цель занятия:

научиться применять диаграммы в качестве одного из средств решения некоторых алгебраических задач

Актуализация знаний

Определить вид треугольника АОВ

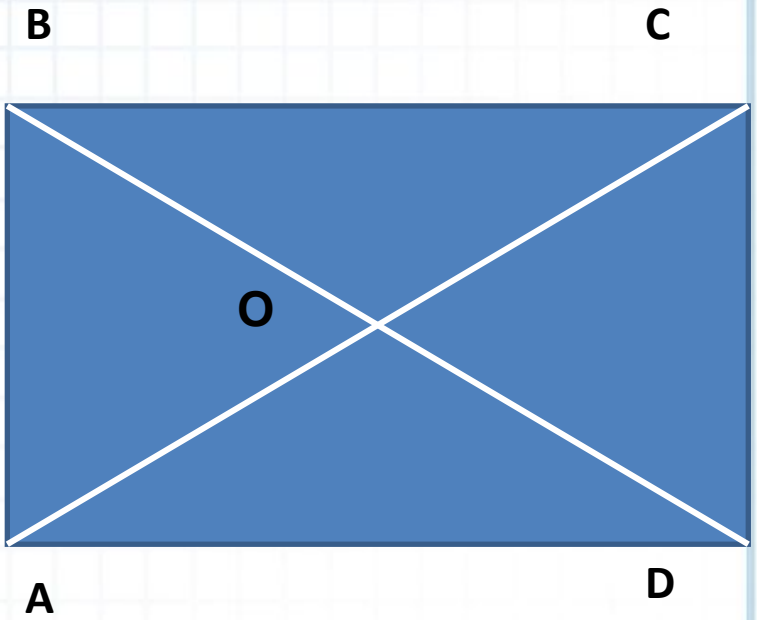

1 *прямоугольный*

ПОДУМАЙ!

ВЕРНО!

2 *равнобедренный*

3 *равносторонний*

ПОДУМАЙ!

Актуализация знаний

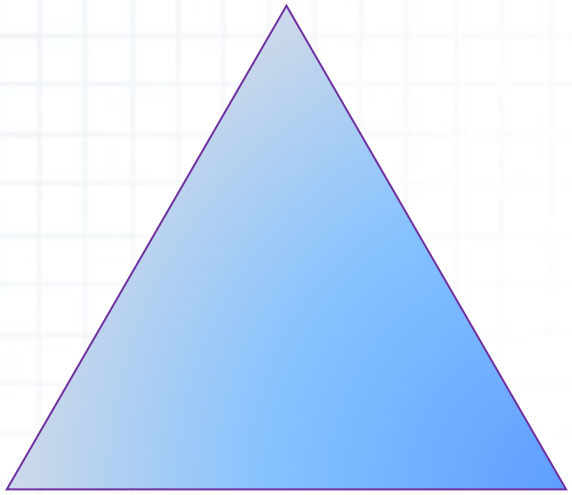

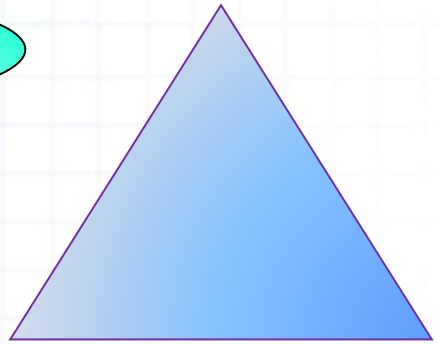

Если углы одного треугольника равны углам другого треугольника, то треугольники…

ВЕРНО!

1 **подобны**

2 **равны**

ПОДУМАЙ!

3 **нет ответа**

ПОДУМАЙ!

Актуализация знаний

Если треугольники подобны, то…

ПОДУМАЙ!

1 Стороны равны

ВЕРНО!

2 Стороны пропорциональны

3 Углы пропорциональны

ПОДУМАЙ!

Актуализация знаний

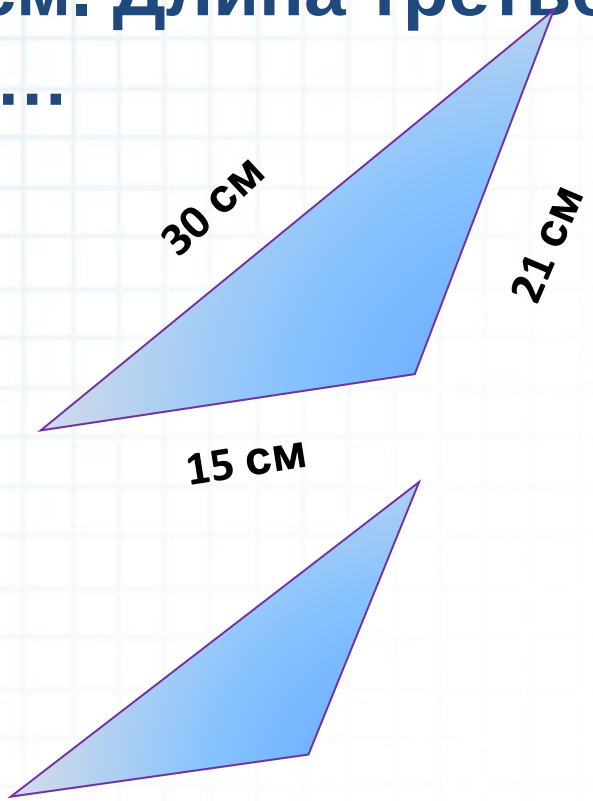

Стороны одного треугольника равны 15см, 21см, 30см. Две стороны подобного ему треугольника – 10см и 5см. Длина третьей стороны…

1 10

ПОДУМАЙ!

ВЕРНО!

2 7

3 3

ПОДУМАЙ!

Актуализация знаний

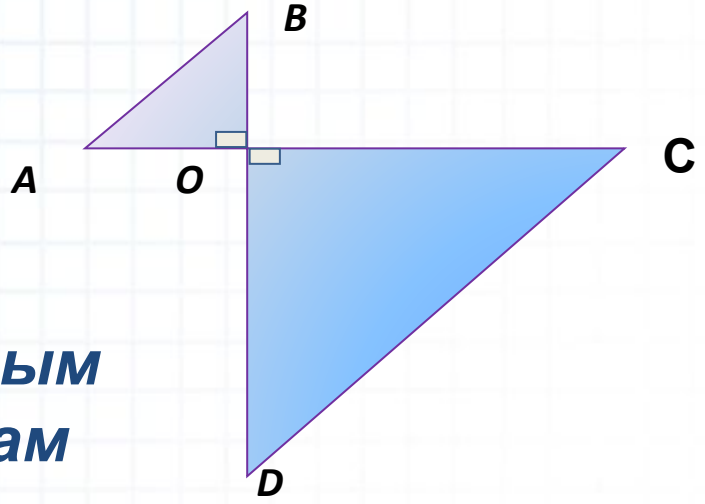

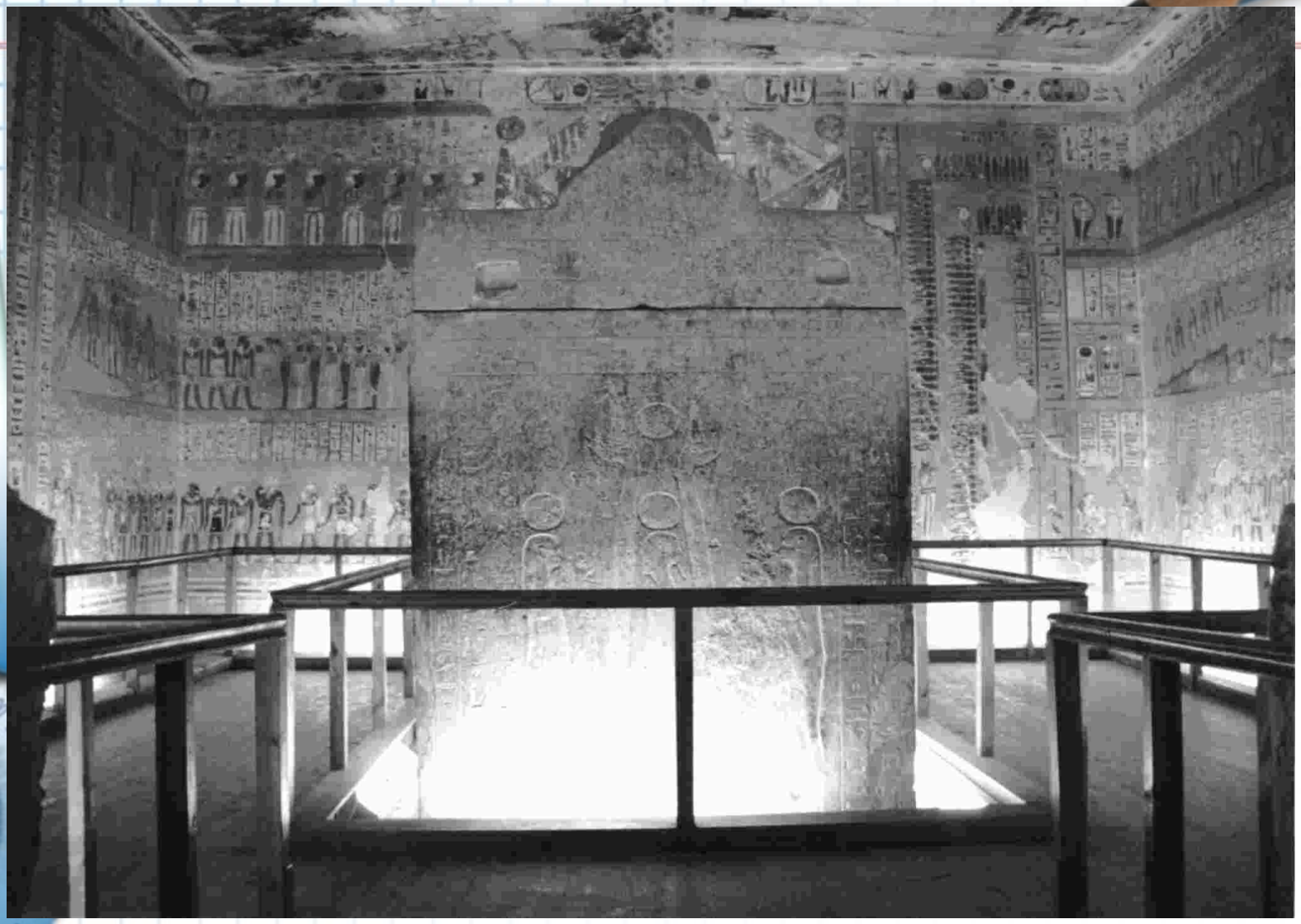

По какому признаку ΔABO ∽ ΔCDO, если

$$\angle B = \angle D$$

ВЕРНО!

1 *По двум углам*

2 *По двум пропорциональным сторонам и равным углам между ними*

ПОДУМАЙ!

3 *По трем пропорциональным сторонам*

ПОДУМАЙ!

Погребальная камера гробницы Рамсеса

ВСПОМОГАТЕЛЬНАЯ ТЕОРЕМА

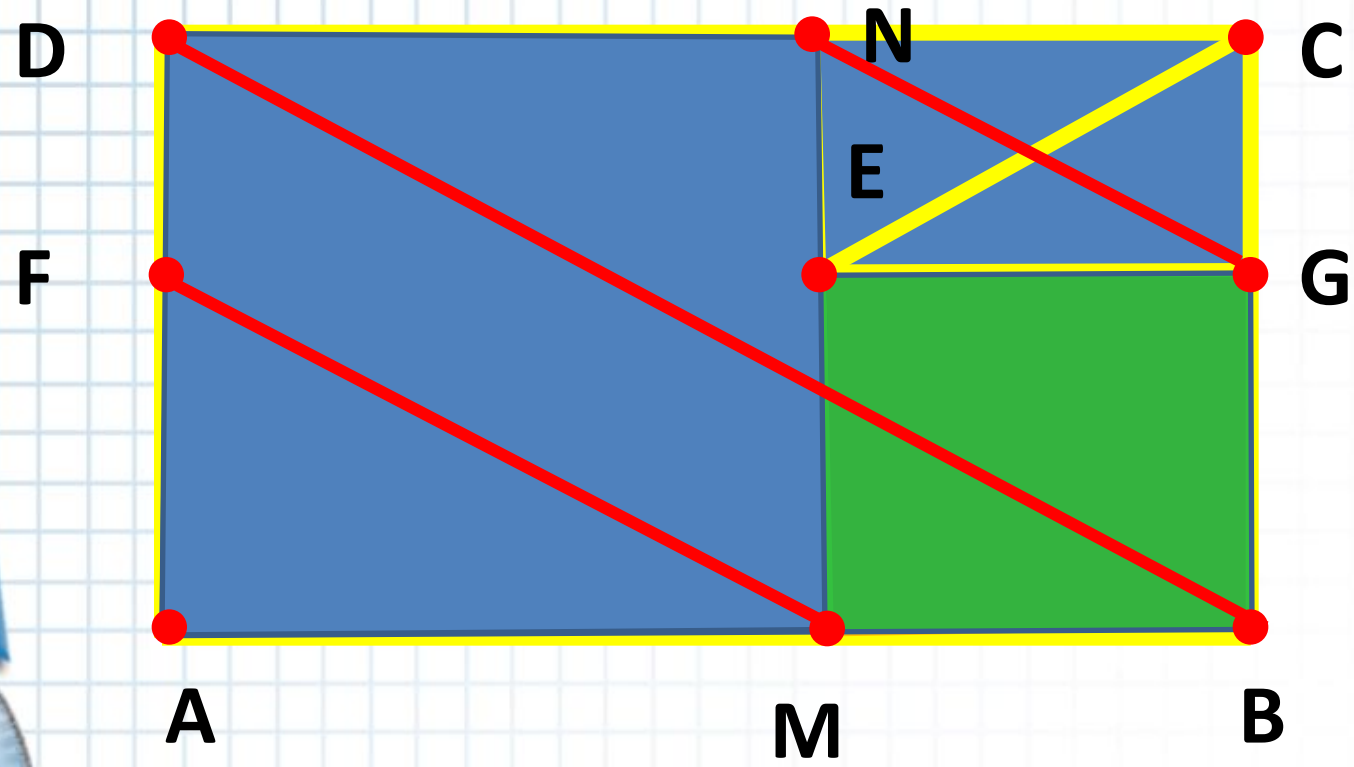

Если через произвольную точку E диагонали AC прямоугольника ABCD проведены прямые FG || AB и MN||AD, то:

1. $S_{MBGE} = S_{FEND}$

2. $S_{ABGF} = S_{AMND}$

3. $FM \parallel DB \parallel NG$

Доказательство

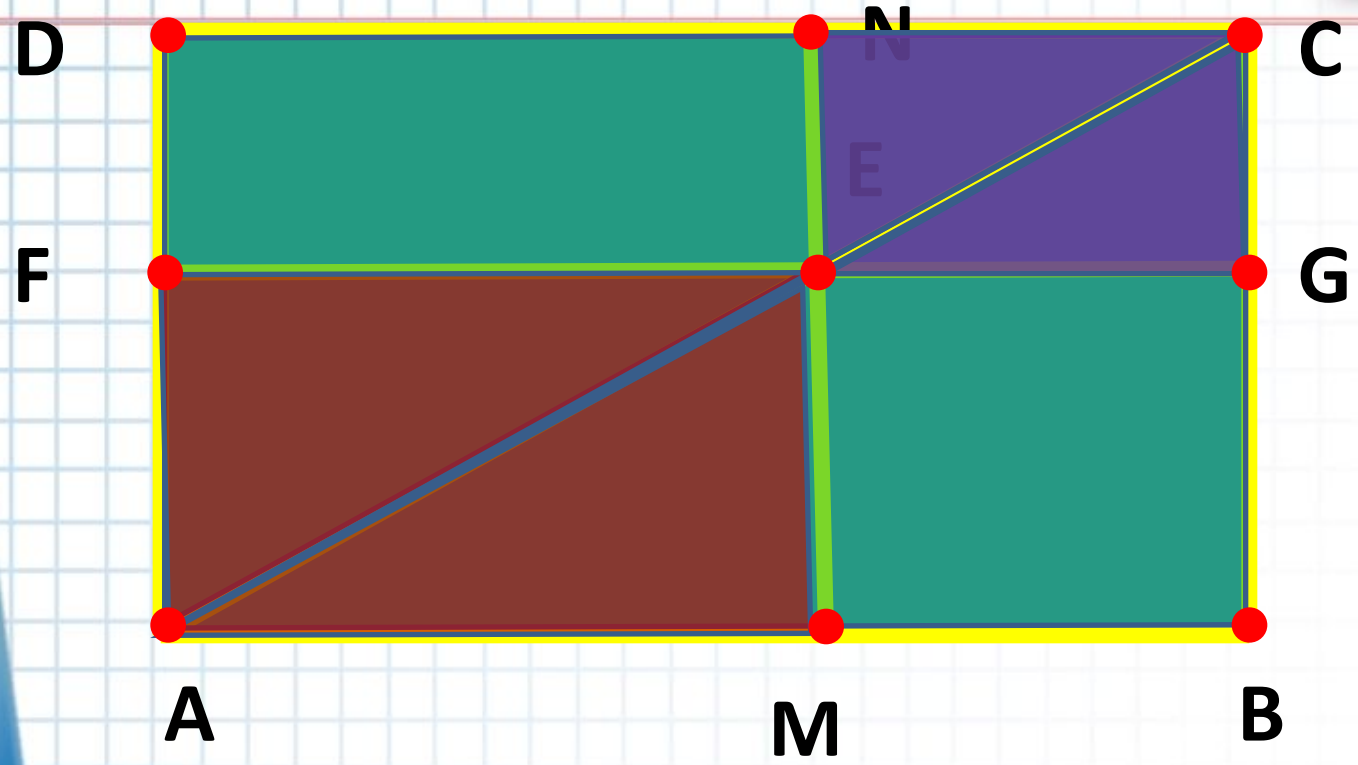

$\Delta ABC = \Delta CDA$, $\Delta AME = \Delta EFA$, $\Delta EGC = \Delta CNE$.

Вычитая из первого равенства второе, а затем и третье равенство, получим: площадь MBGE равна площади FEND.

Доказательство

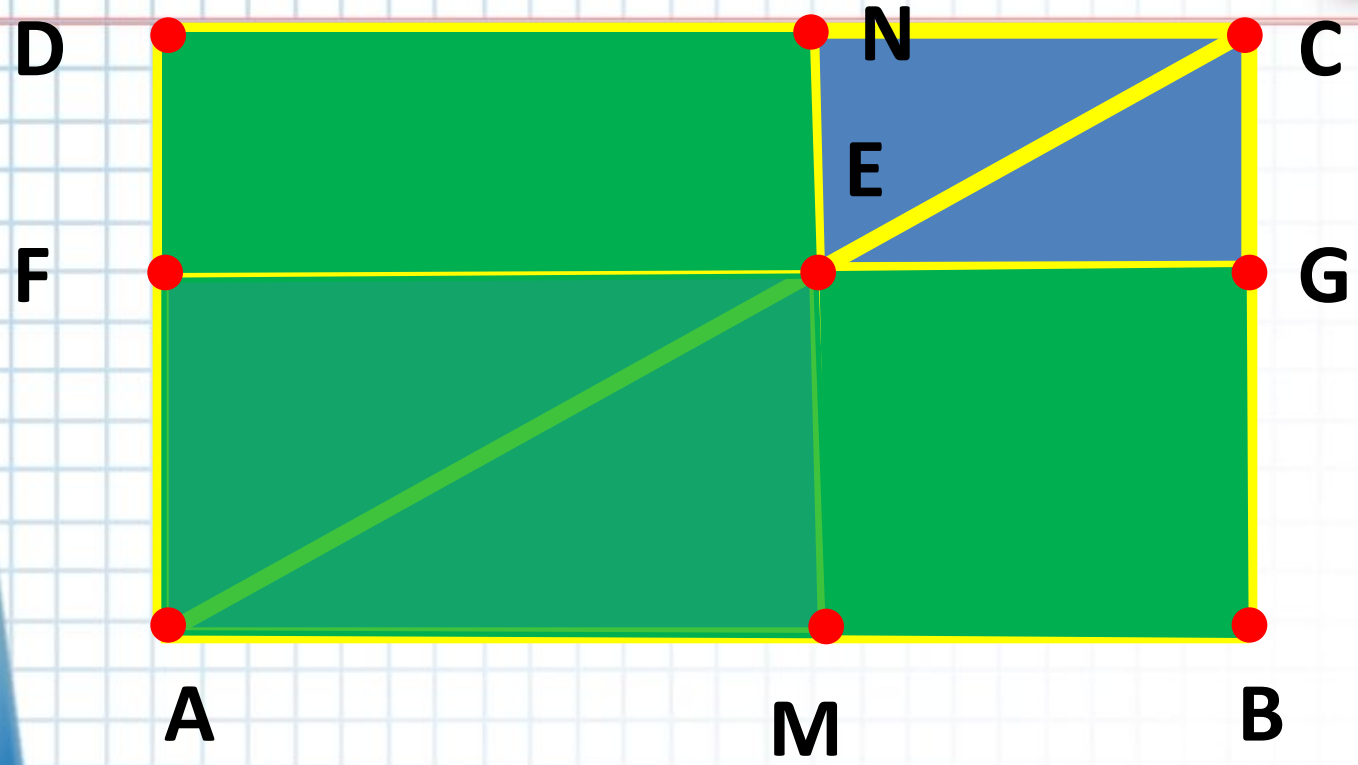

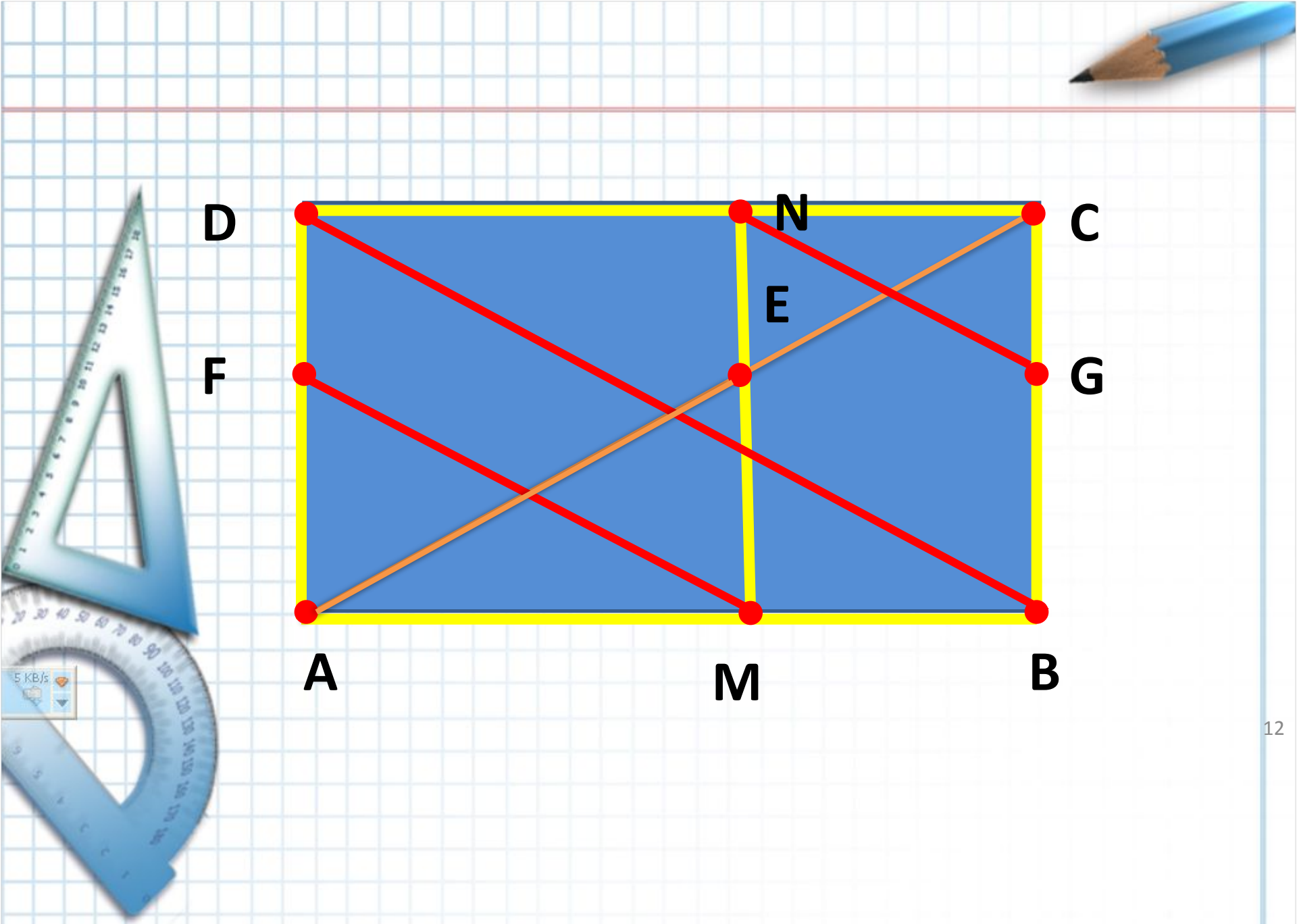

Дополним каждый из двух равновеликих прямоугольников MBGE и FEND прямоугольником AMEF: полученные таким способом два прямоугольника ABGF и AMND также будут

D
N
C
E
F
G
A
M
B

Построение первое

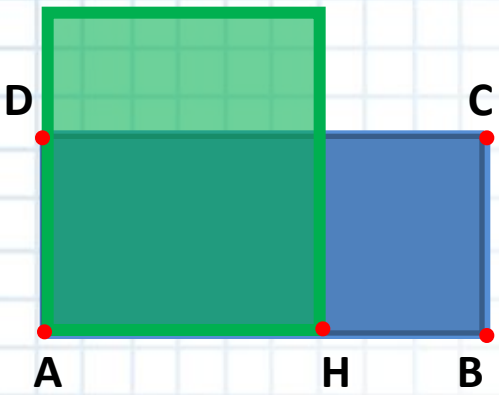

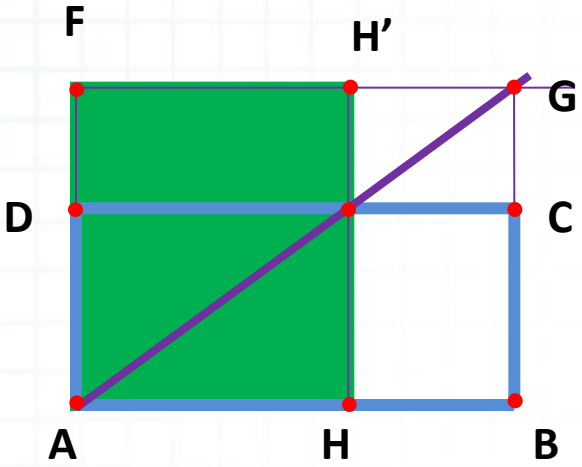

Преобразовать данный прямоугольник ABCD (синий) в равновеликий прямоугольник (зеленый) с заданным основанием AH лежащим на стороне AB, причем AH< AB.

Построение второе

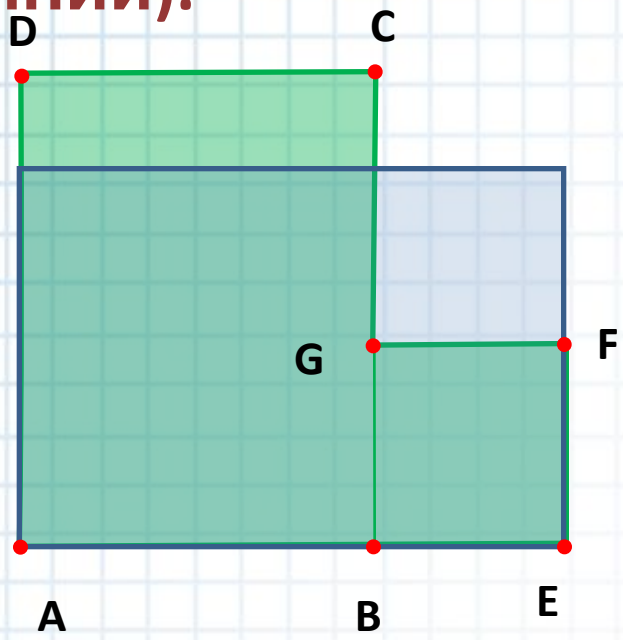

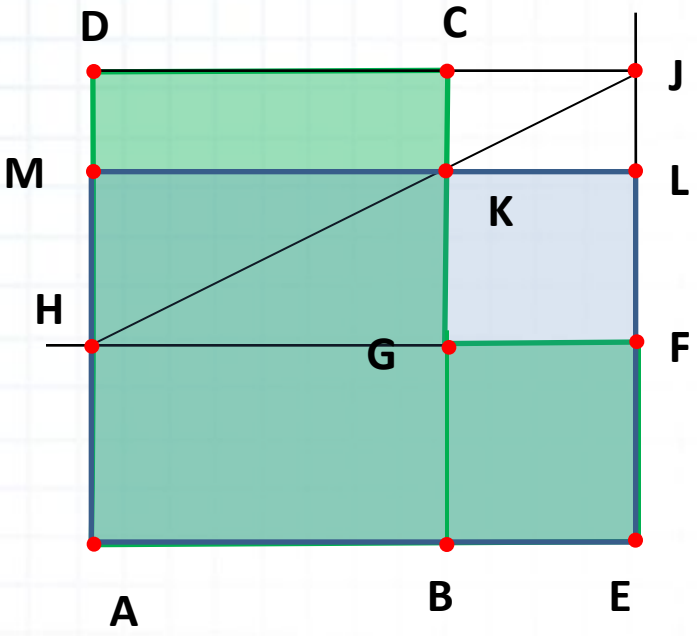

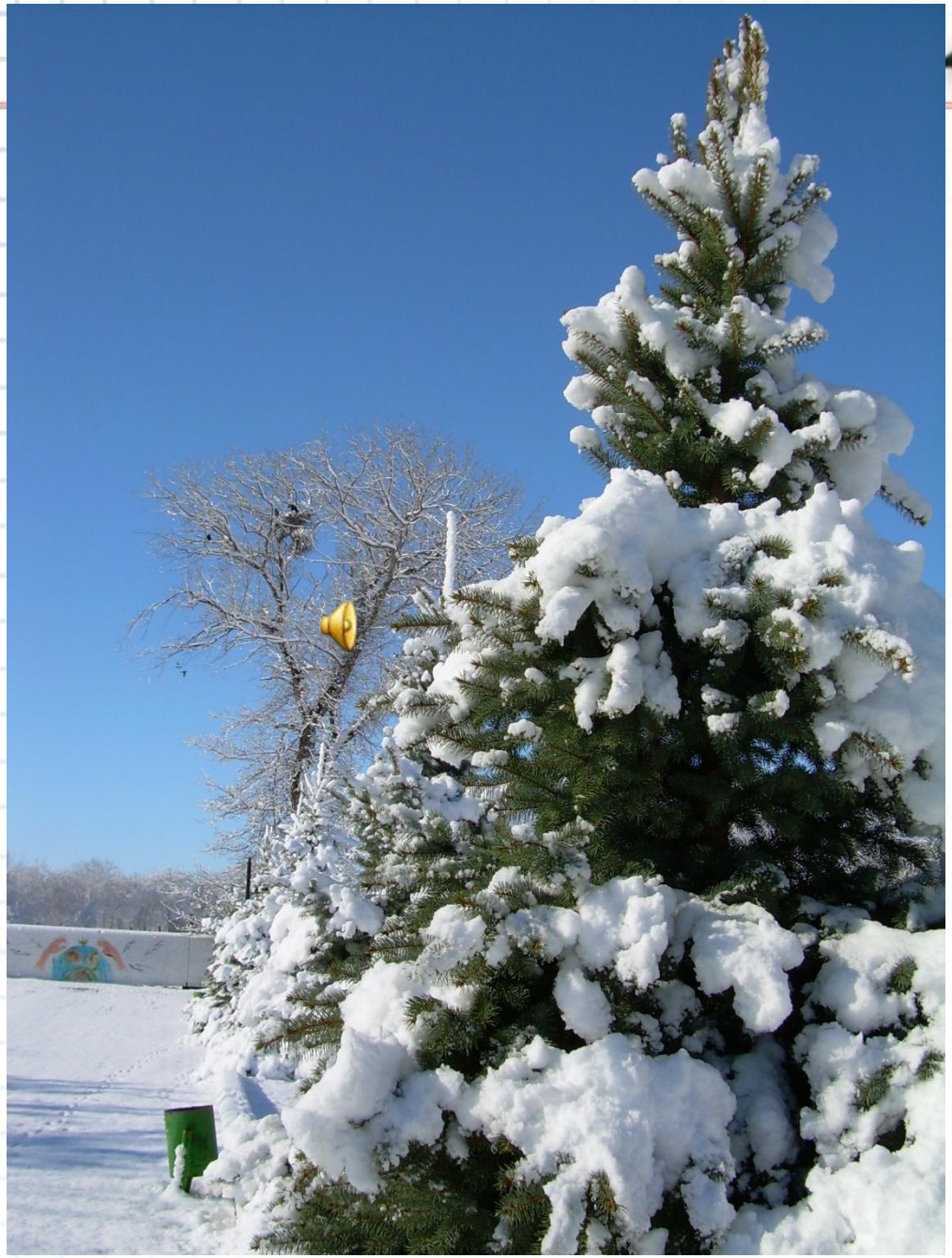

Преобразовать данную фигуру AEFGCD (зеленую), составленную из двух смежных прямоугольников ABCD и BEFG в равновеликий прямоугольник с основанием AE (синий).

ТРИ СПЛАВА

Имеются два сплава золота и серебра; в одном количество этих металлов находится в отношении 2:3, в другом—в отношении 3:7. Сколько нужно взять каждого сплава, чтобы получить 8 кг нового сплава, в котором золото и серебро были бы в отношении 5:11?

Серебро составляет 3/5 первого сплава, 7/10 второго и 11/16 искомого.

Общий знаменатель этих дробей—80.

Следовательно, на каждые 80 частей в первом сплаве приходится 48 частей серебра, во втором—56, в искомом—55 частей.

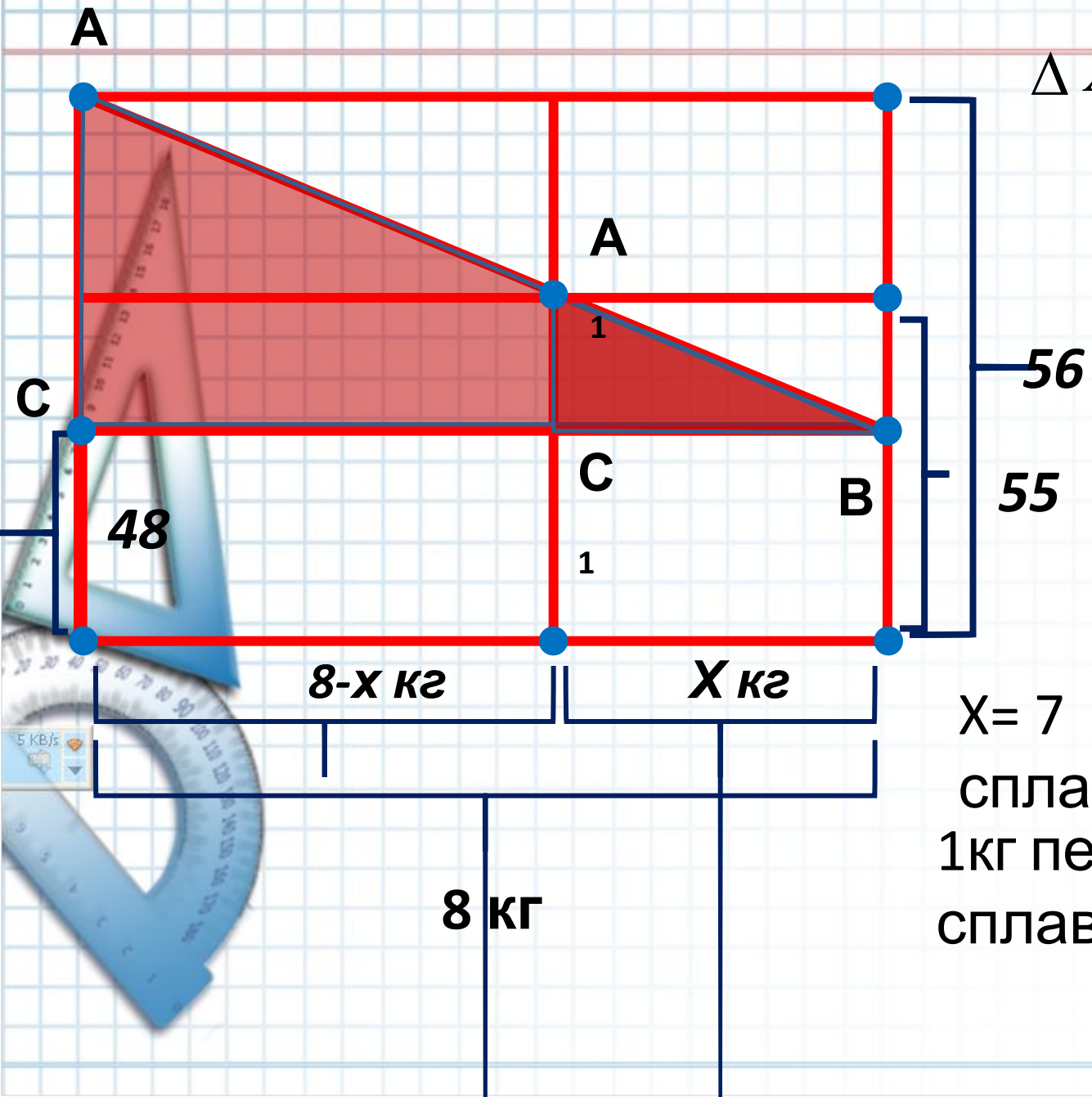

$$\Delta ABC \sim \Delta A_1BC_1$$

$$\frac{AC}{A_1C_1} = \frac{BC}{BC_1}$$

$$\frac{8}{7} = \frac{8}{x}$$

X= 7 кг второго сплава

1кг первого сплава

Упражнение

Имеются два сплава золота и серебра; в одном количество этих металлов находится в отношении 1:2, в другом —в отношении 2:3. Сколько нужно взять каждого сплава, чтобы получить 44 кг нового сплава, в котором золото и серебро были бы в отношении 17:27?

Самостоятельная работа

I уровень

Прототип задания B12 (№ 99575) Имеется два сплава. Первый сплав содержит 10% никеля, второй — 30% никеля. Из этих двух сплавов получили третий сплав массой 200 кг, содержащий 25% никеля. На сколько килограммов масса первого сплава меньше массы второго?

II уровень

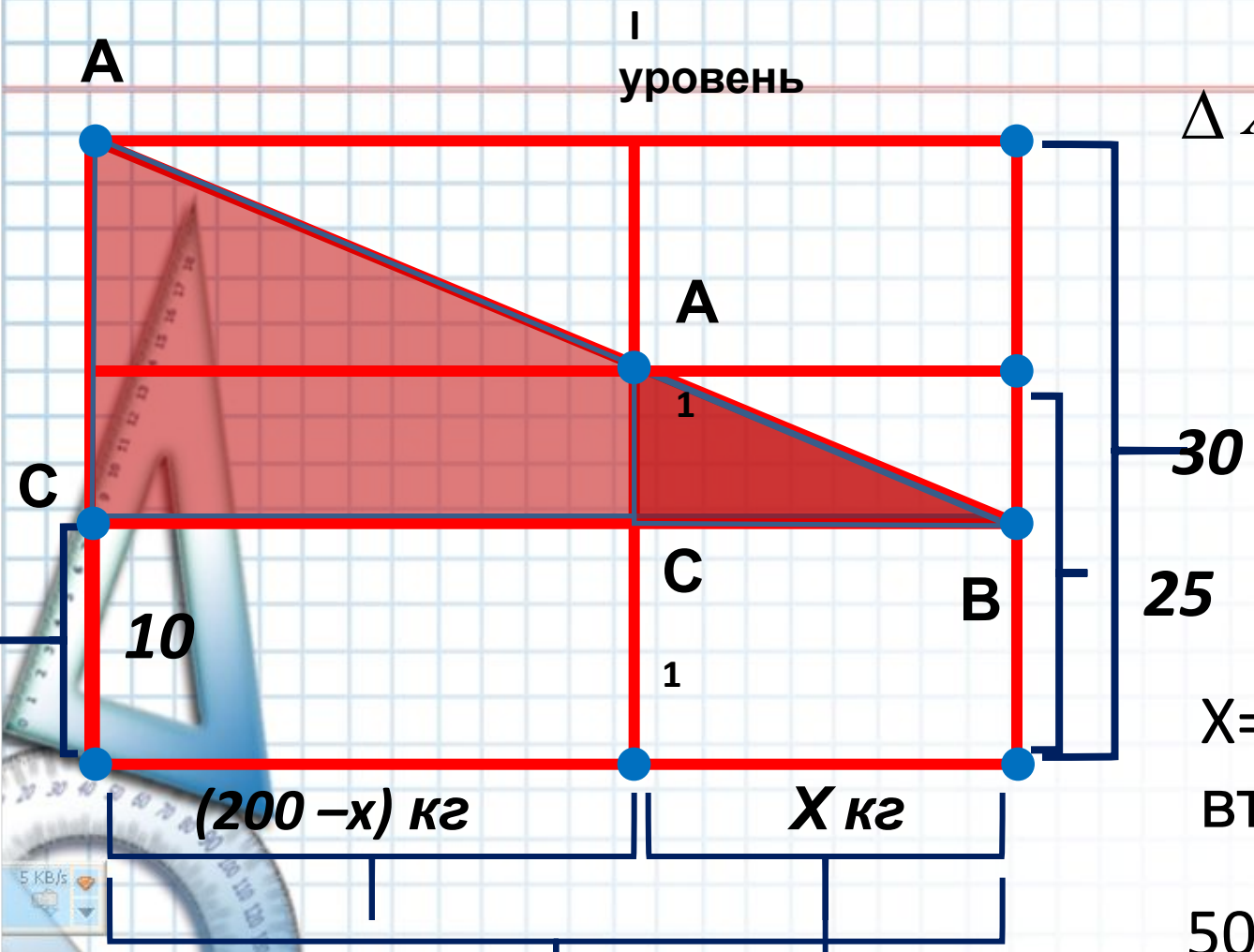

Прототип задания B12 (№ 99576)Первый сплав содержит 10% меди, второй — 40% меди. Масса второго сплава больше массы первого на 3 кг. Из этих двух сплавов получили третий сплав, содержащий 30% меди. Найдите массу третьего сплава. Ответ дайте в килограммах.

$$\Delta ABC \sim \Delta A_1BC_1$$

$$\frac{AC}{A_1C_1} = \frac{BC}{BC_1}$$

$$\frac{20}{15} = \frac{200}{x}$$

X= 150 кг масса второго сплава

50 кг масса первого сплава

150-50 =100кг на столько килограммов масса первого сплава меньше массы второго

II уровень

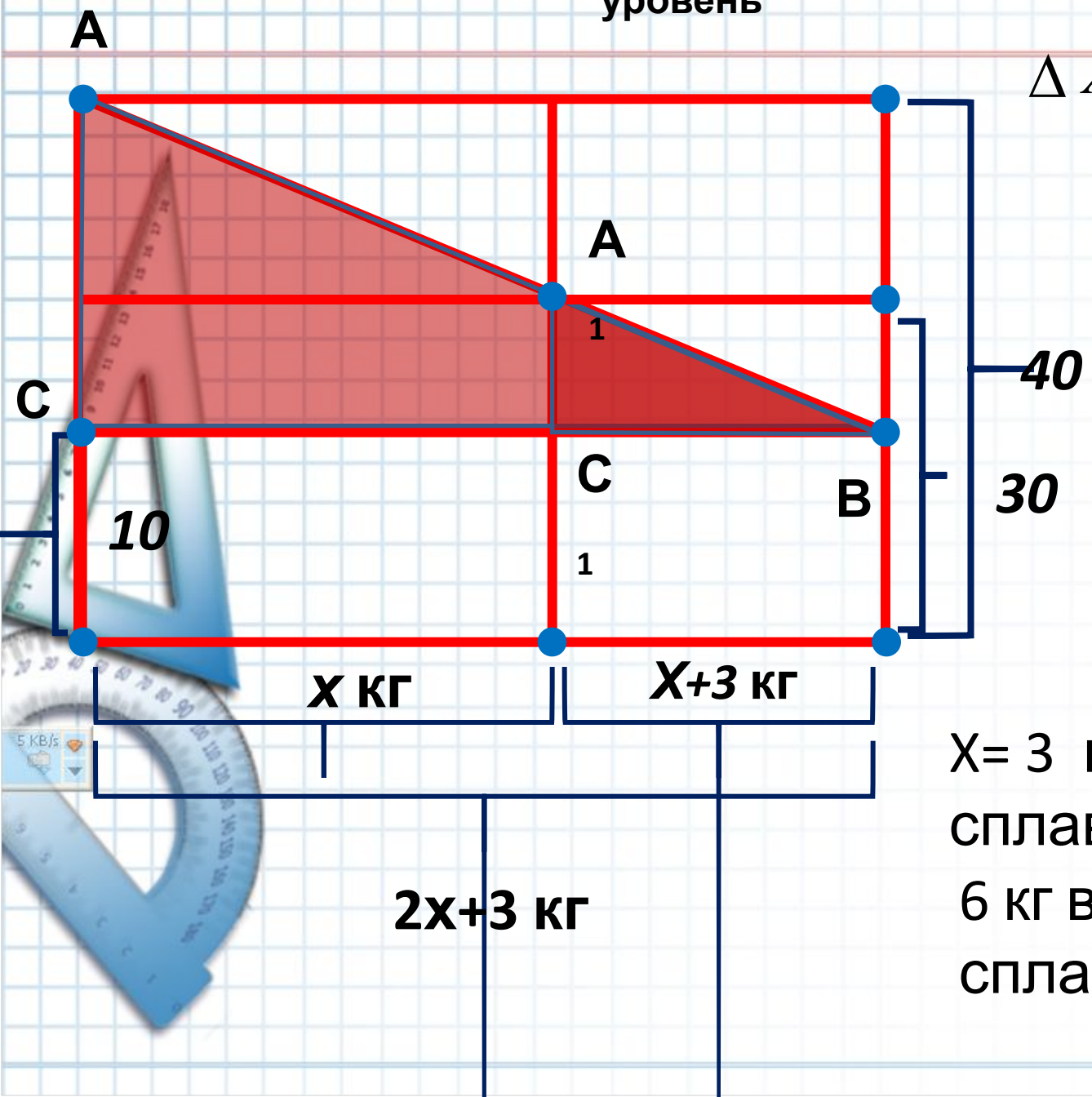

$$\Delta ABC \sim \Delta A_1BC_1$$

$$\frac{AC}{A_1C_1} = \frac{BC}{BC_1}$$

$$\frac{30}{20} = \frac{2x+3}{x+3}$$

X= 3 кг первого сплава

6 кг второго сплава

Итог урока. Рефлексия

1. Что вы узнали нового?
2. Чему научились?
3. Что показалось особенно трудным?

Домашнее задание

Составить подборку задач по данной теме.