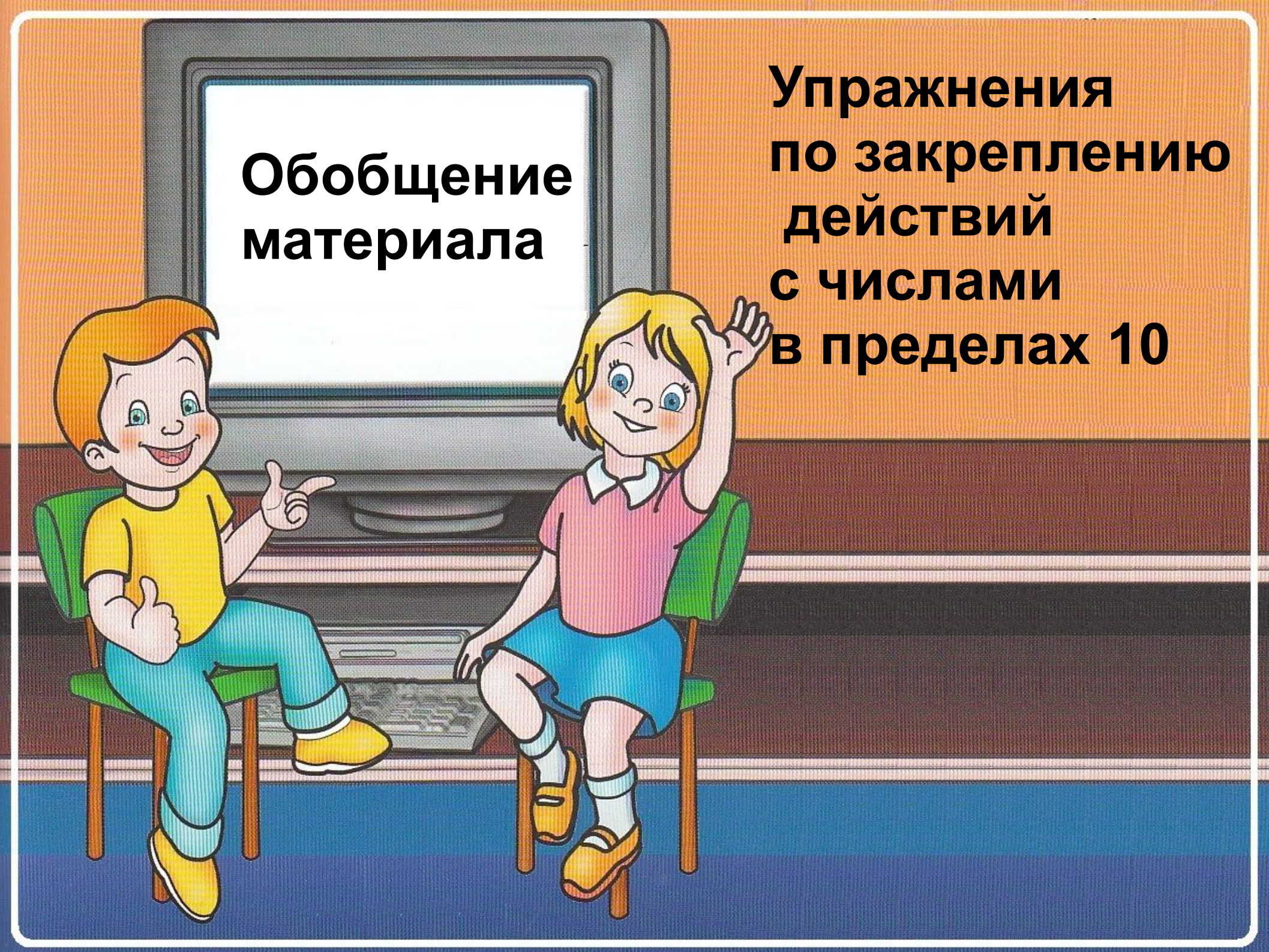

Упражнения по закреплению действий с числами в пределах 10

Закрой квадратиком примеры с ответом 4

4-2	3+1	6-1
5-1	5-4	1+3
2+1	2+2	3-2

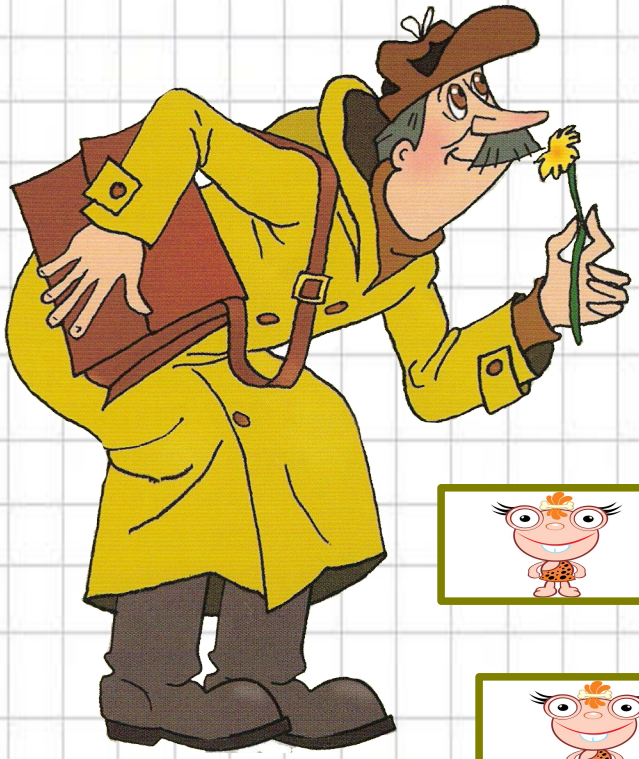

У почтальона Печкина в сумке было

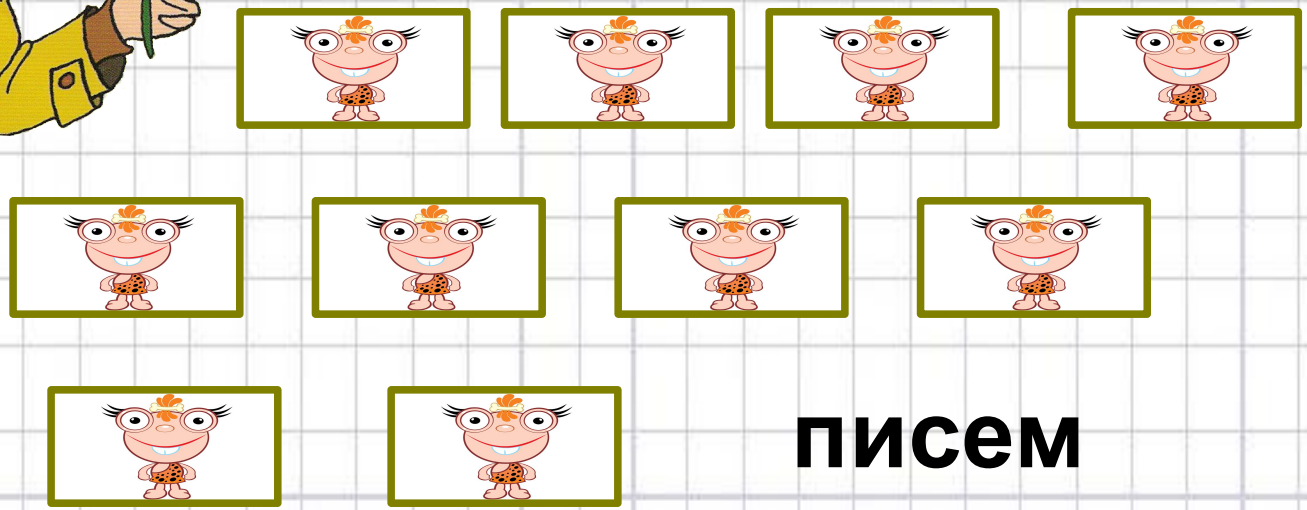

писем

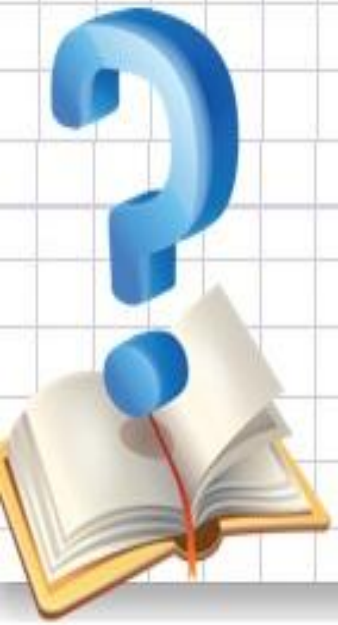

Он отдал 1 письмо коту Матроскину. Сколько писем осталось у почтальона?

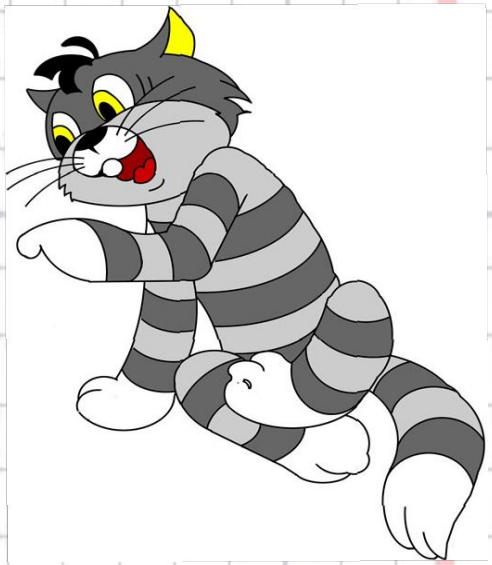

Поднимемся по лесенке

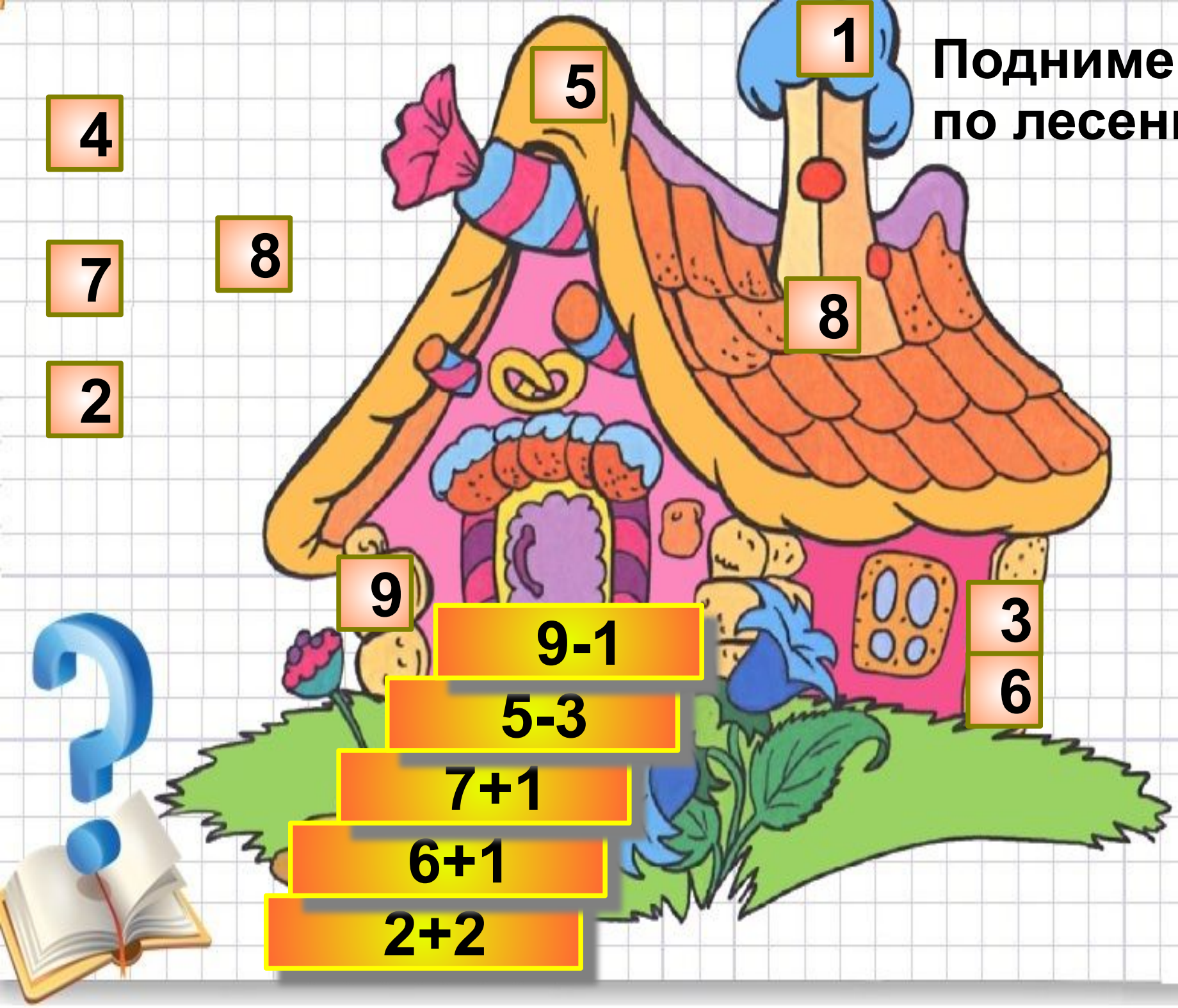

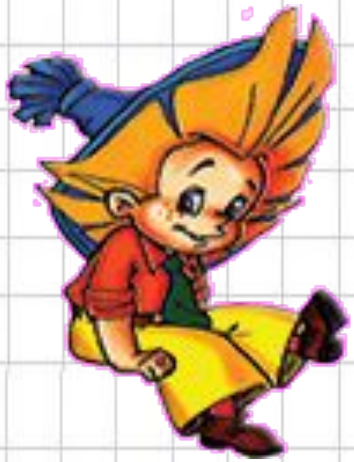

5

5

5

5

5

1+4	3+1	4+1
5-3	3+2	5-2
6-1	4-3	2+3

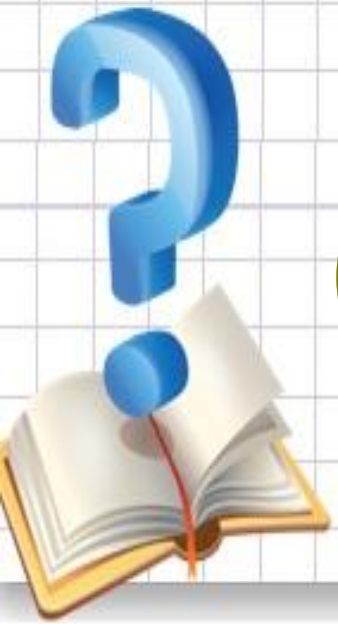

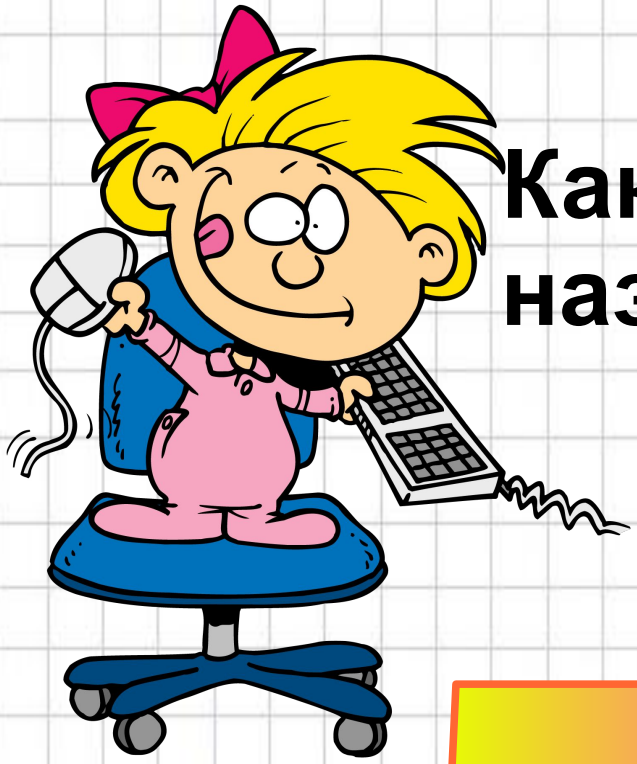

Как можно одним словом назвать все эти фигуры?

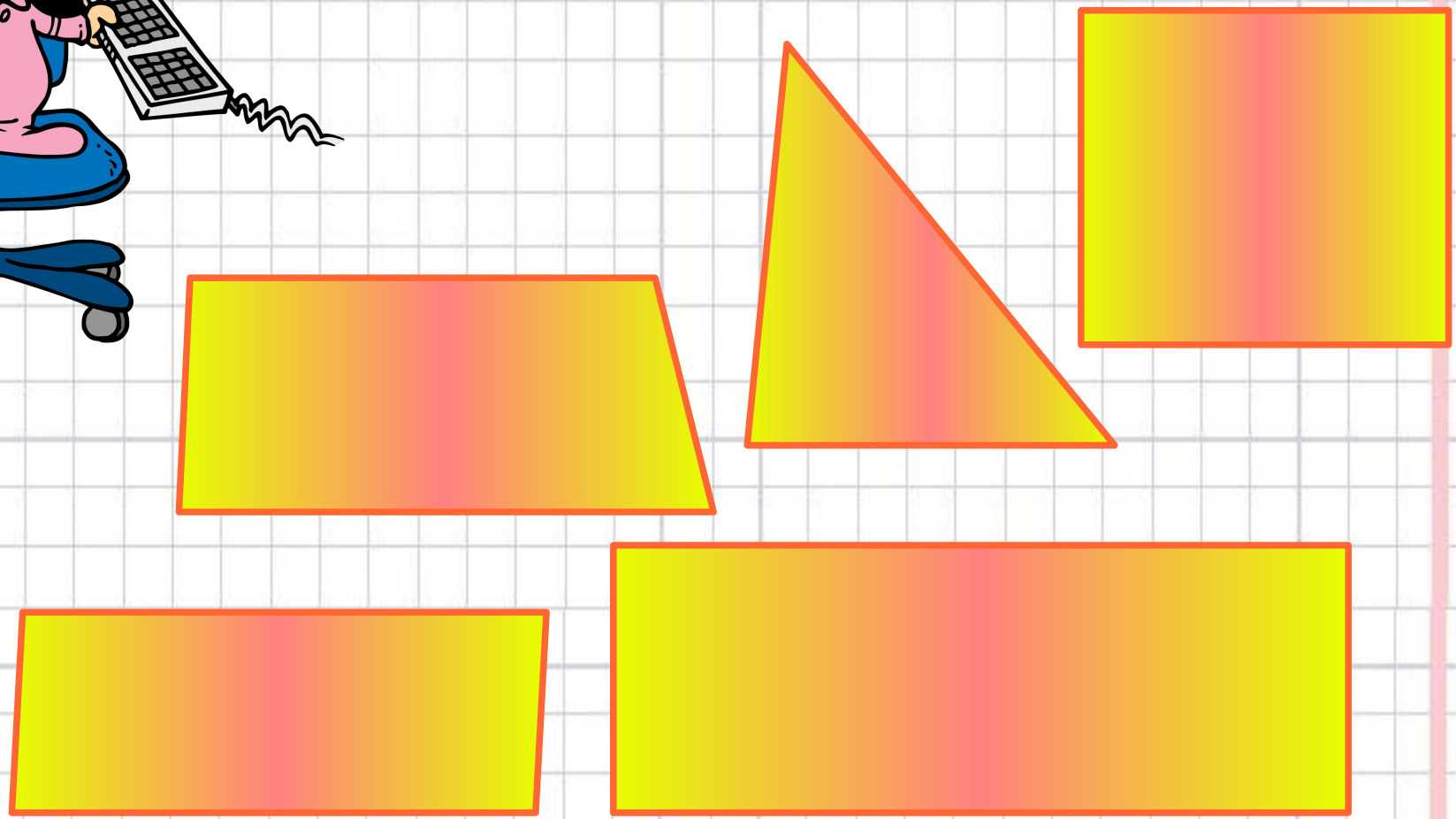

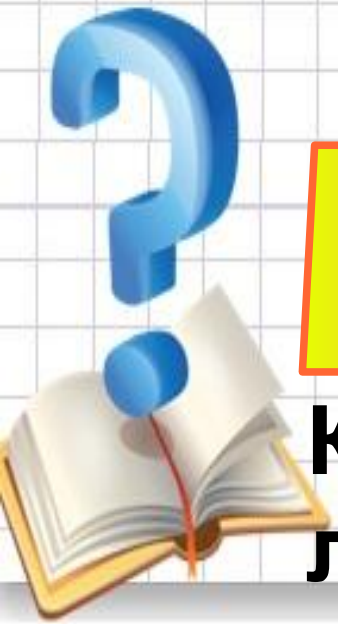

Какую фигуру можно назвать лишней?

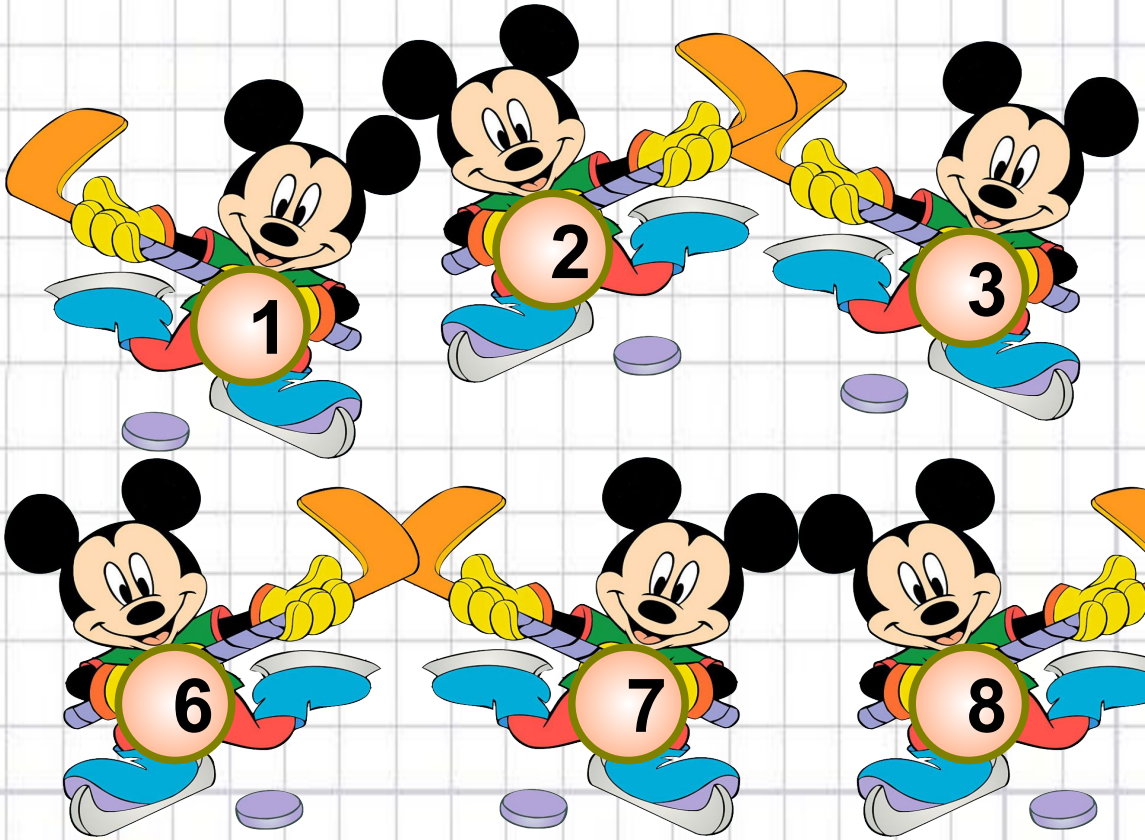

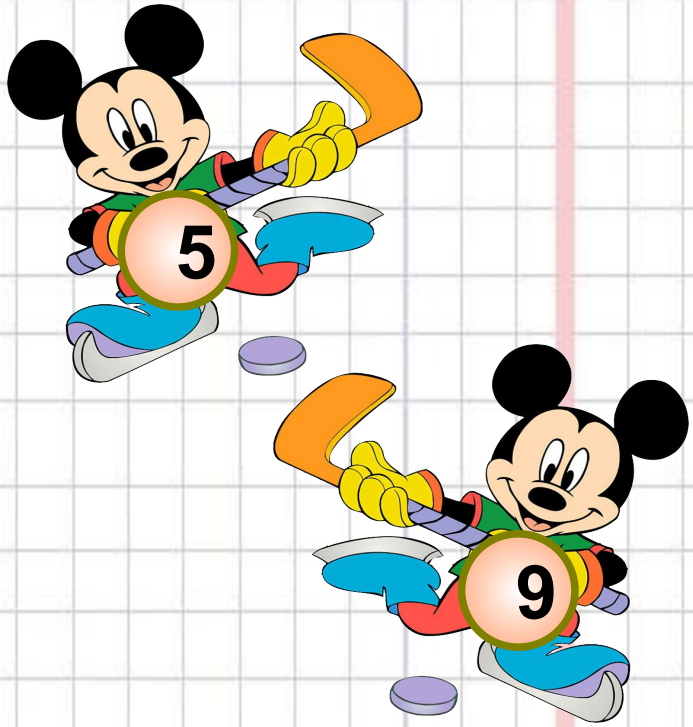

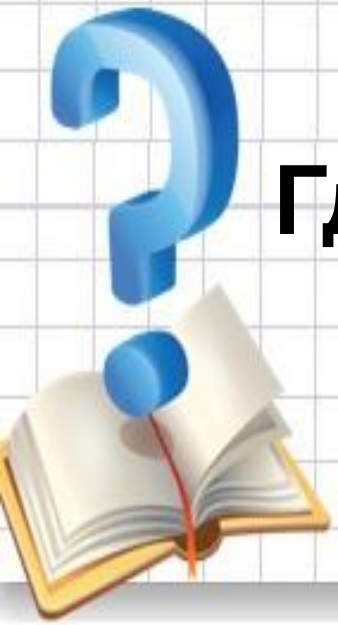

Где мое место ?

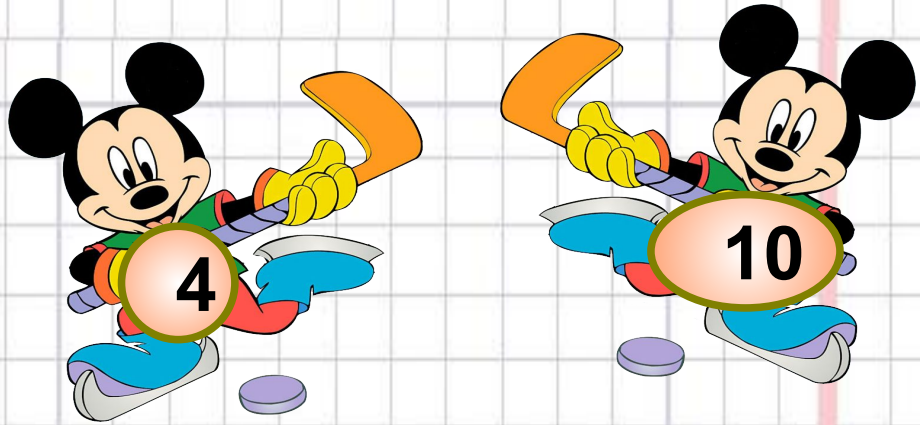

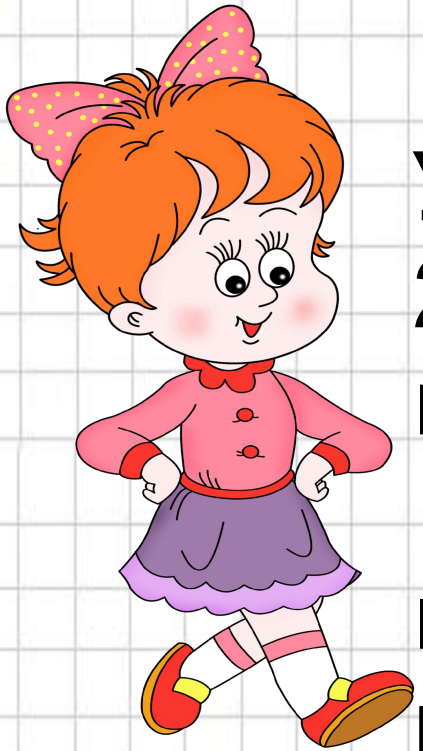

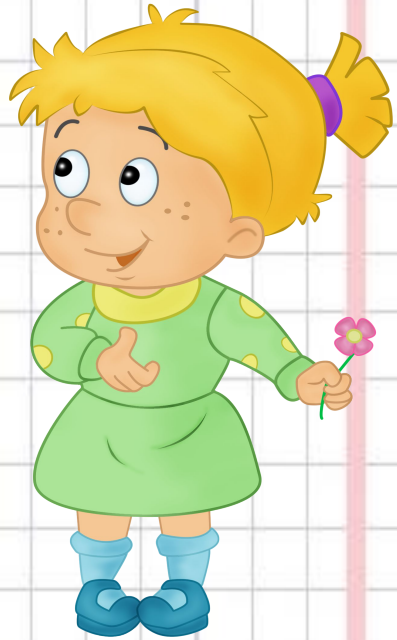

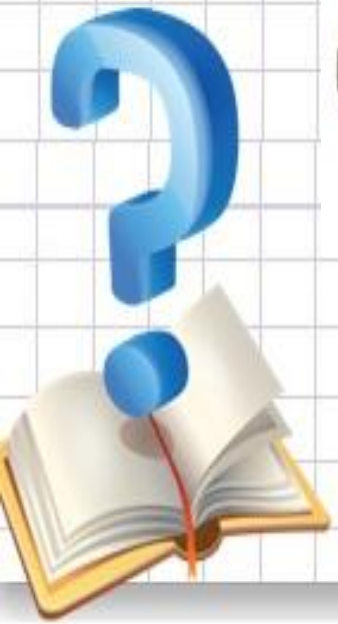

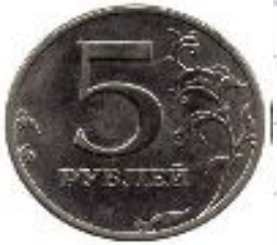

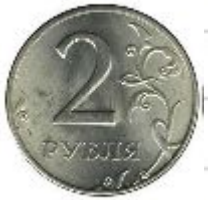

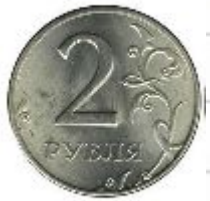

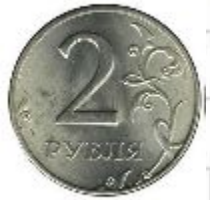

У Оли 3 монеты по 2 руб, а у Веры 1 монета в 5 руб. У кого больше монет? У кого больше рублей?

8 * 10; 7+1 * 6; 3+2 * 4;

9 * 7; 8-1 * 7; 1+3 * 5.

> < =

7+ ☐ =8; 9+ ☐ =9; 3+ ☐ =5

6- ☐ =5; 8- ☐ =8; 5- ☐ =4

< > > > = <

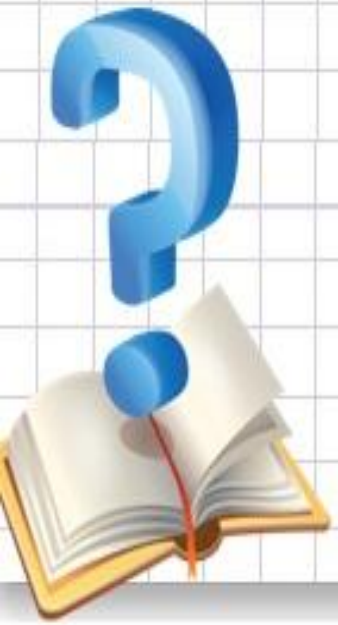

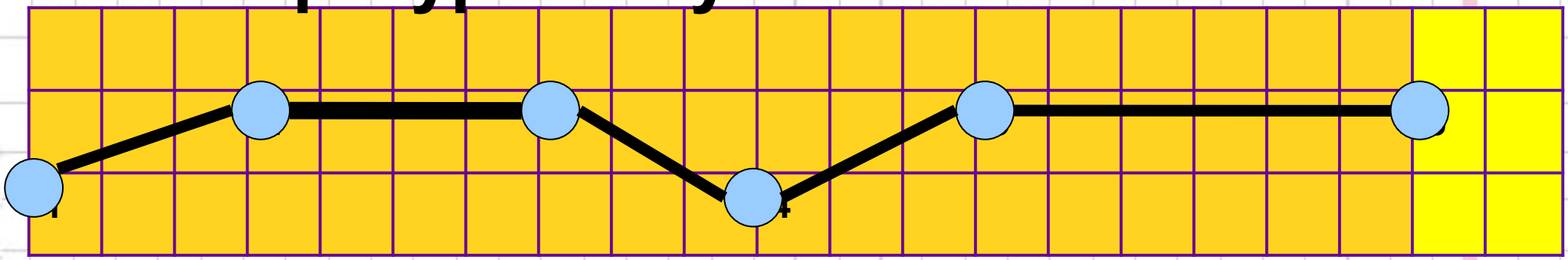

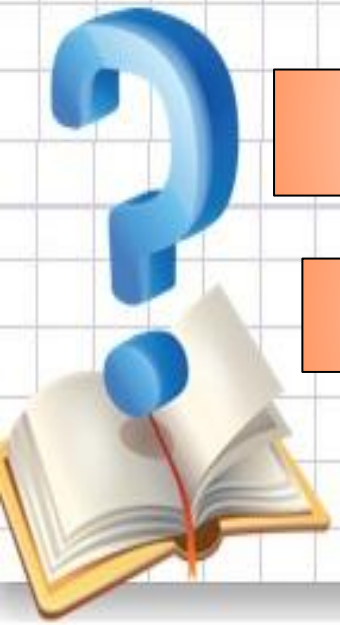

Обозначь в тетради точки, как показано на чертеже , и соедини их отрезками по порядку номеров. Какая фигура получилось?

Круговые примеры

1+4

4-2

3+1

Расположи числа в правильном порядке

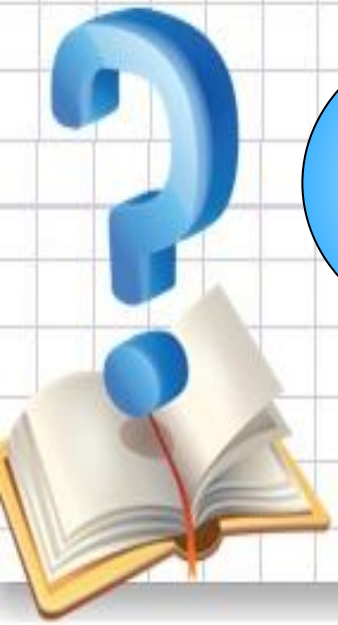

1 4 10

5 2 6 8

7 9 3