Компьютерный практикум

Ф.И._____

Класс_____

1. Вставьте пропущенные слова:

- Высказывание может быть ложным или _____
- Истина – это то, что _____ действительности
- Ложь – то, что _____ не соответствует.

2. Отметьте истинные высказывания

- [ ] $4 + 5 = 10$
- [ ] $4 + 5 = 9$
- [ ] $5 + 5 = 10$

3. Обработай графическую и текстовую информацию и укажи истинные суждения буквой «И», а ложные суждения – буквой «Л» по образцу

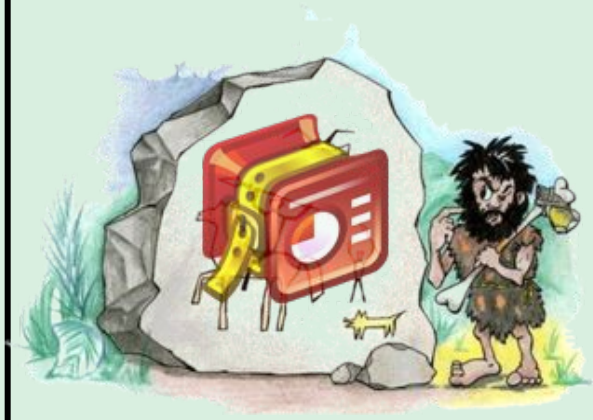	На рисунке древний человек	И
	Человек читает книгу	
	Информация хранится на бумажном носителе	
	На камне изображена сцена охоты	

4. Придумай по картинке нужные суждения

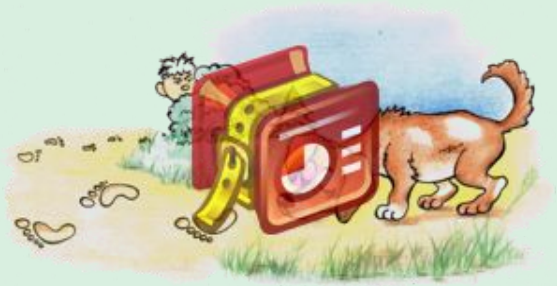		И
		Л
		Л
		И

5.

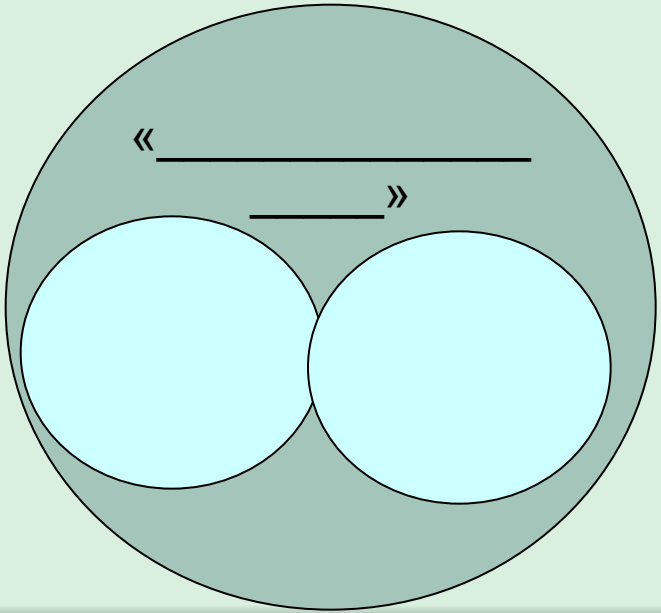

Вставь пропущенное и заполни диаграмму

«_____»

«внутренняя память (ОЗУ)»

«внешняя память»