Урок математики, 2 класс

«Проверка вычитания»

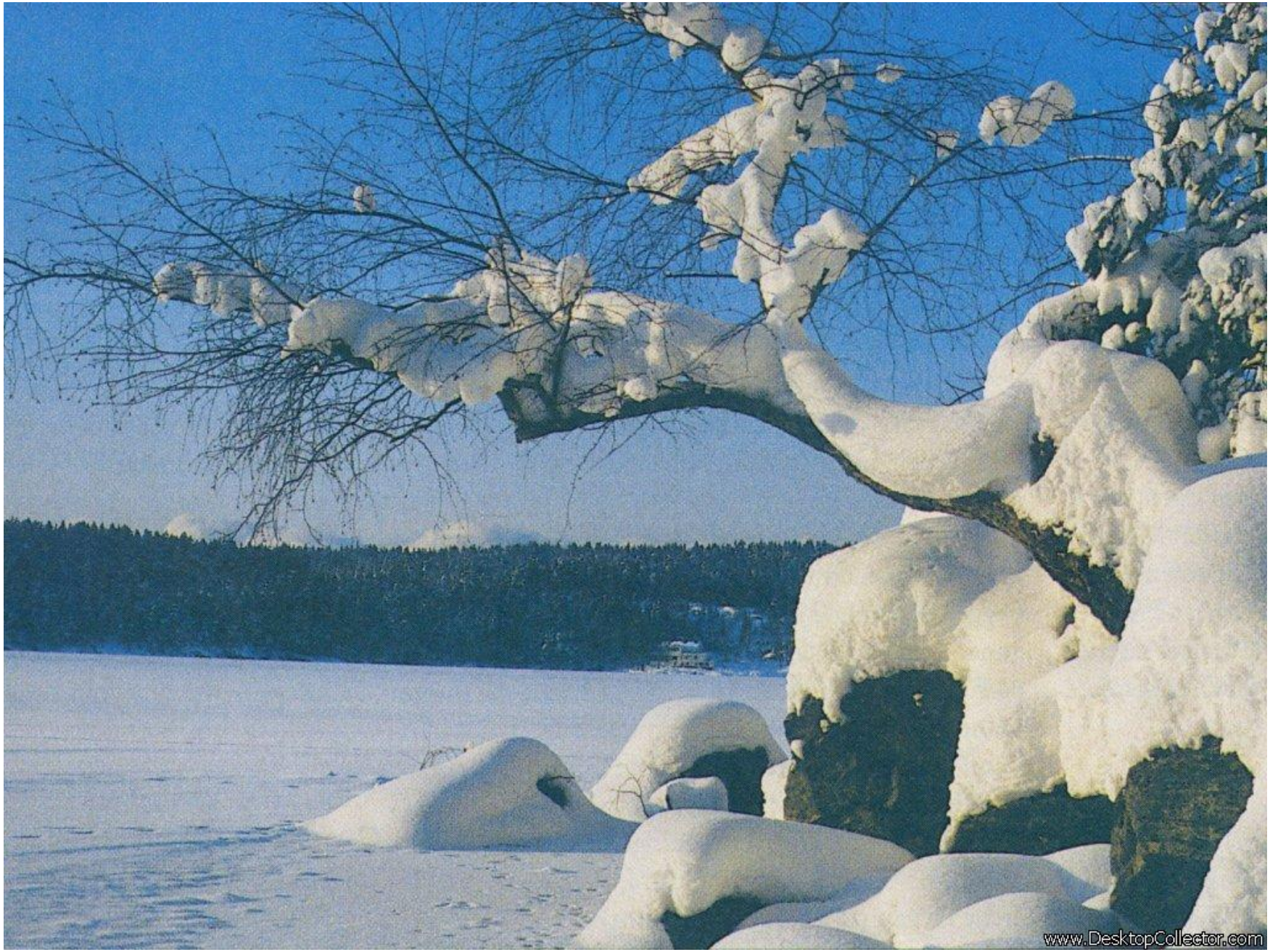
www.DesktopCollector.com

80 –

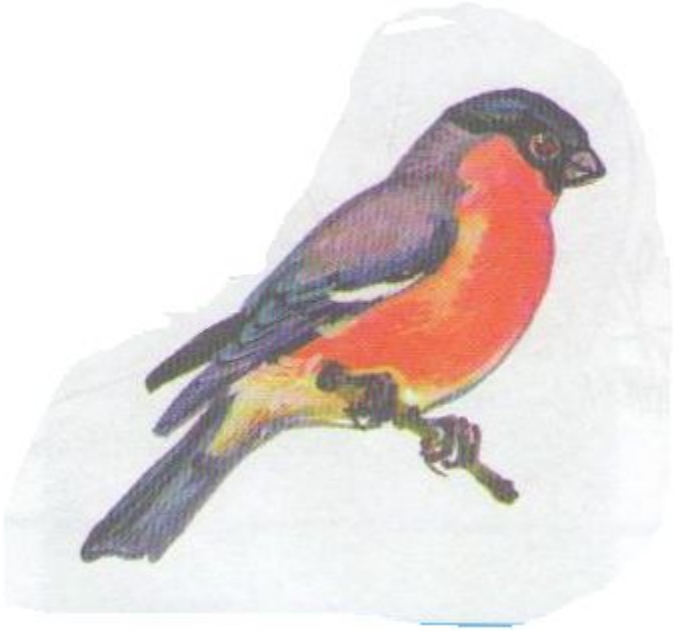

30 + 40 – 20 – 50 + 75 =

105 – синица

95 – снегирь

85 - ласточка

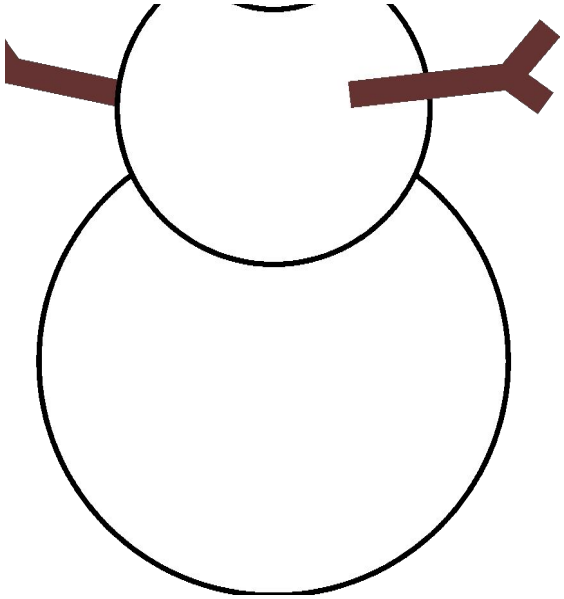

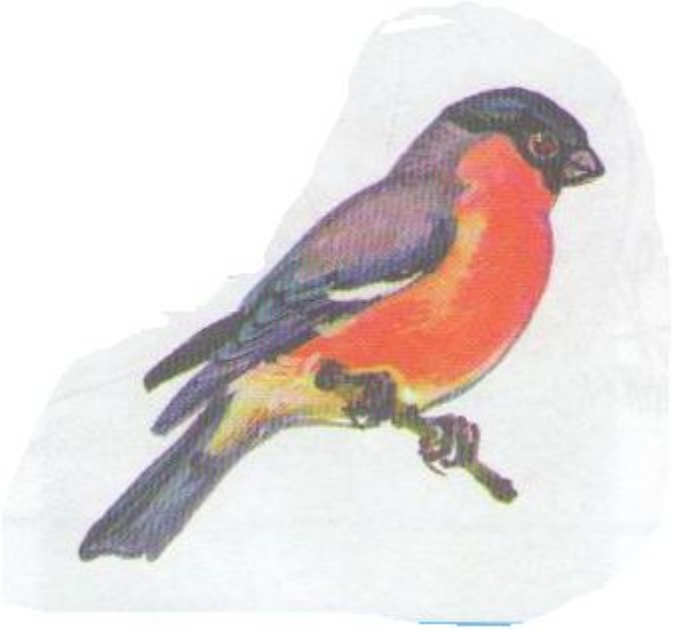

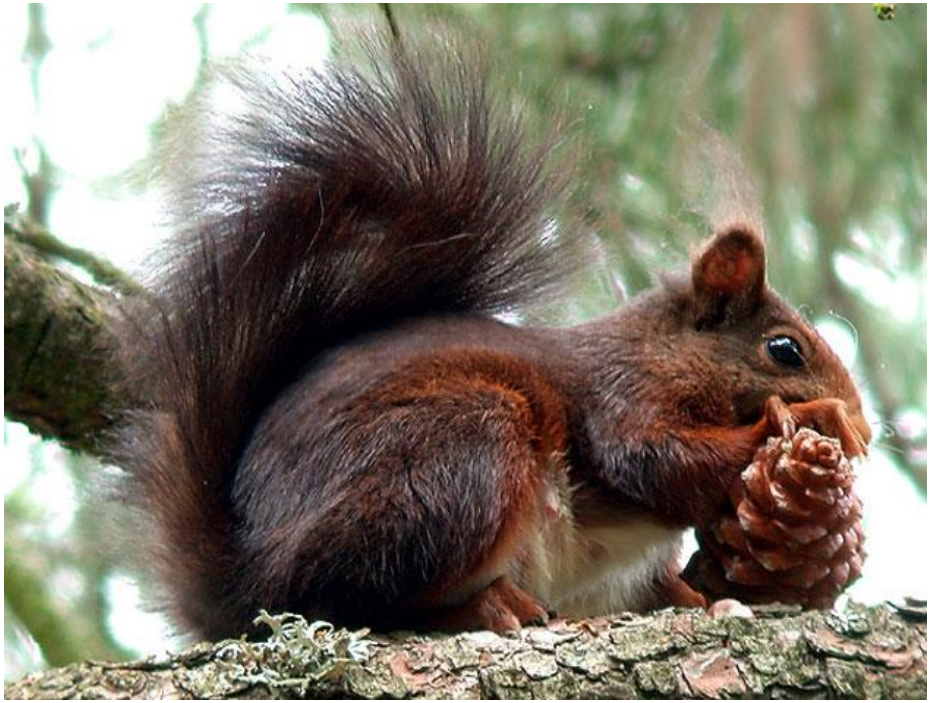

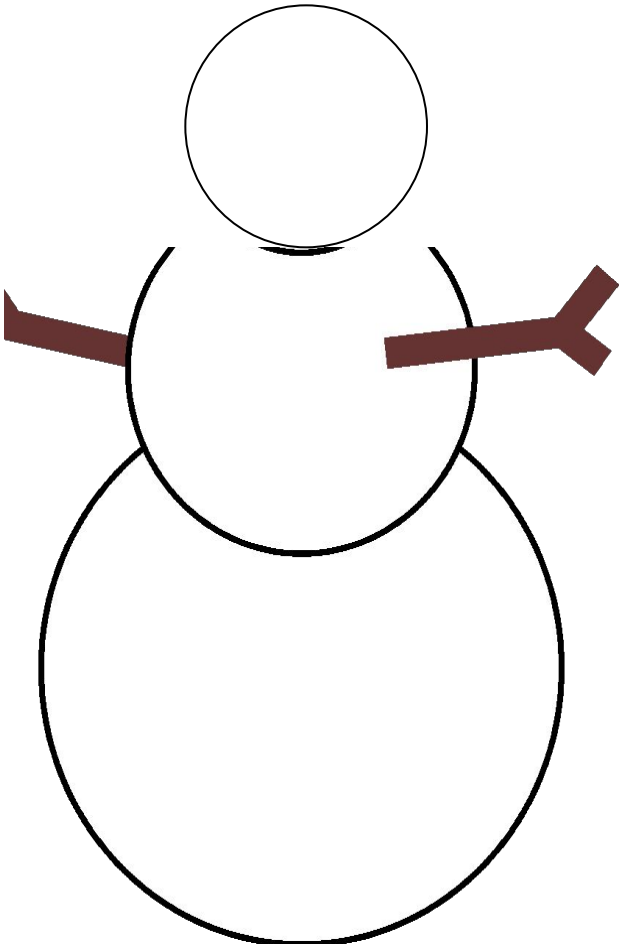

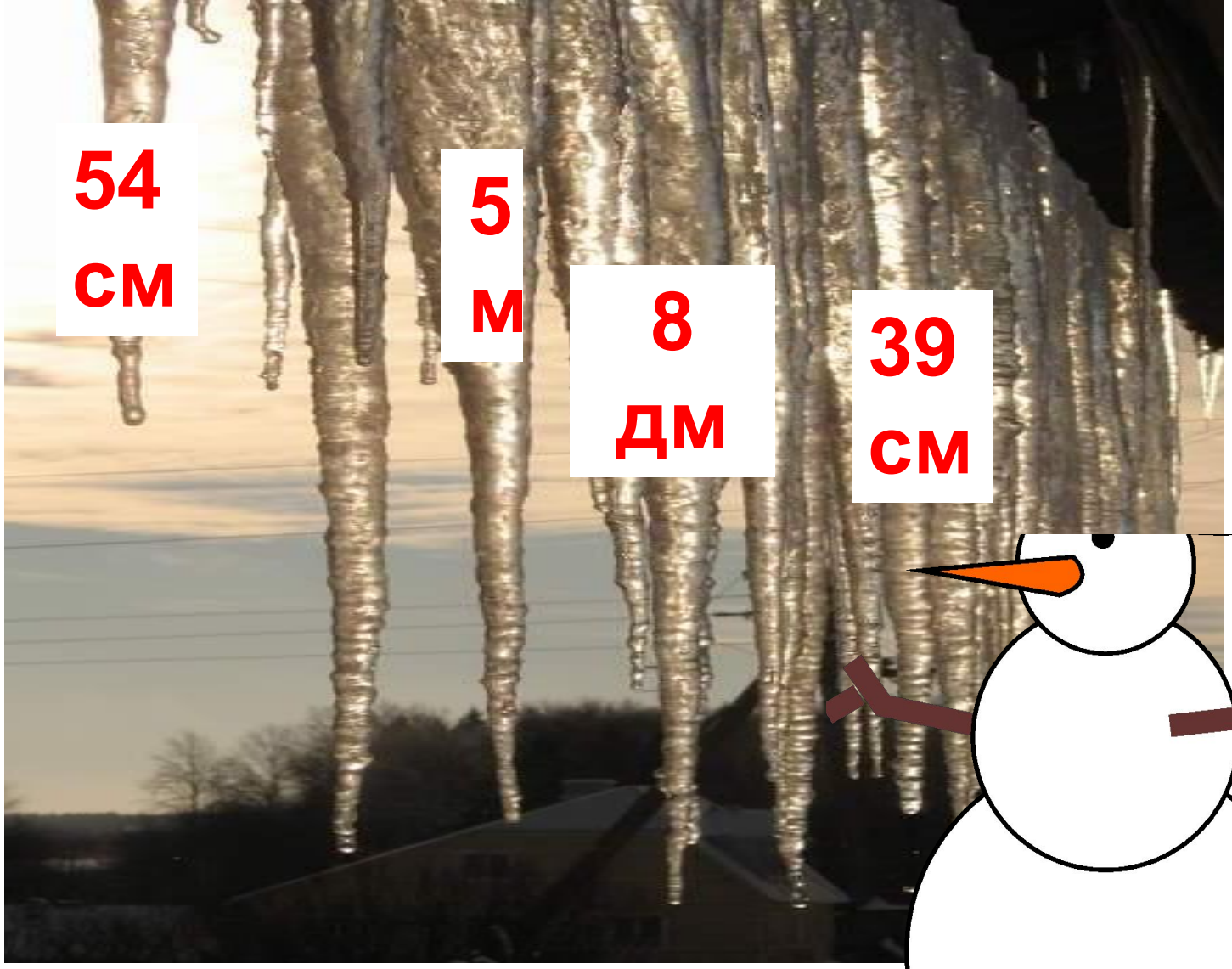

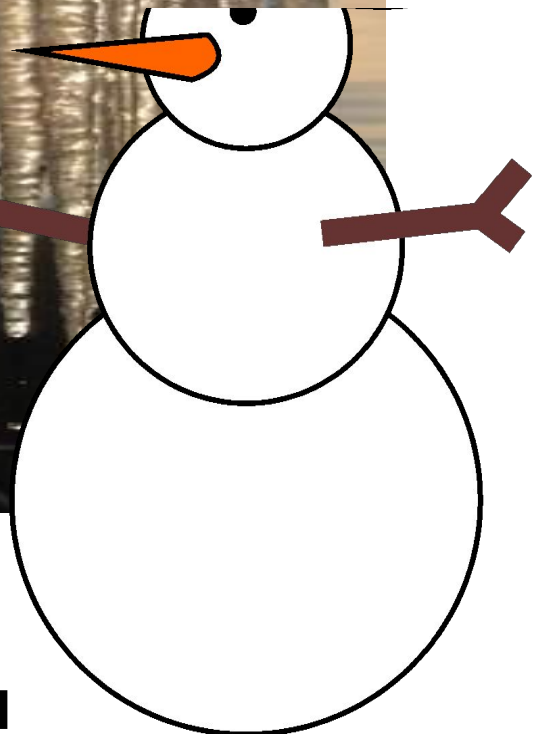

10 20 30 40 55 60

1 2 31 4 5 6 7

24 11 13 15 17 19 12

5 м =€ дм 8 дм =€ см

54 см = € дм € см 39 см = € дм € см

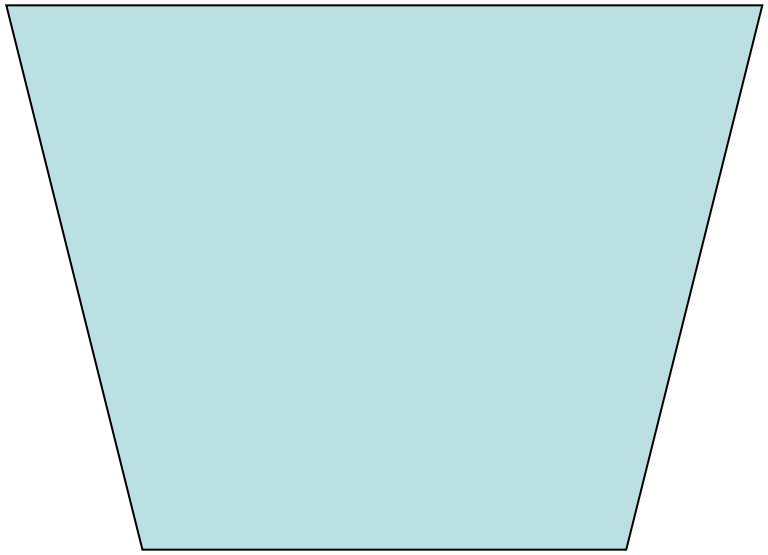

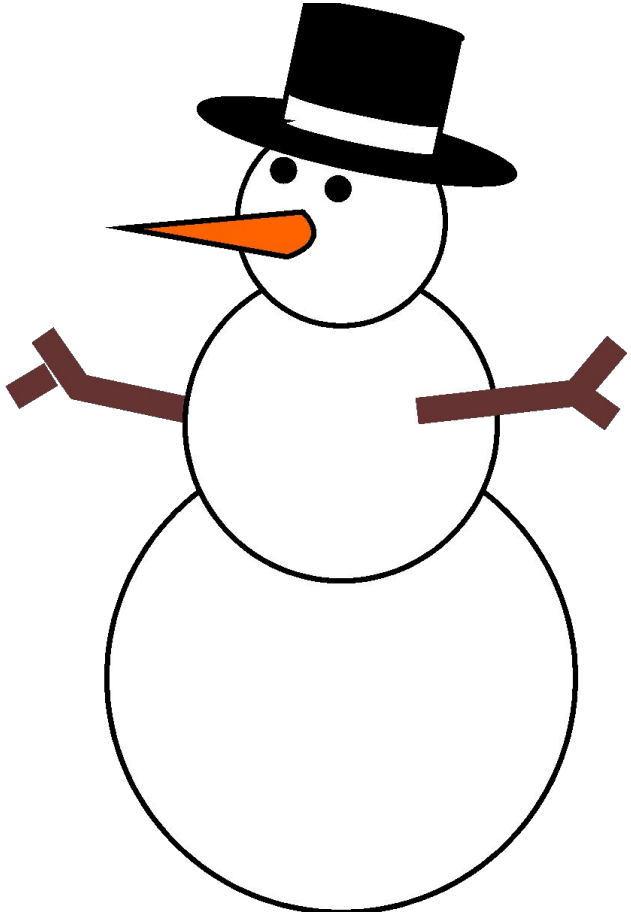

10 см + 15 см + 15 см + 18 см

58 см

Найди значения выражений и выполни проверку

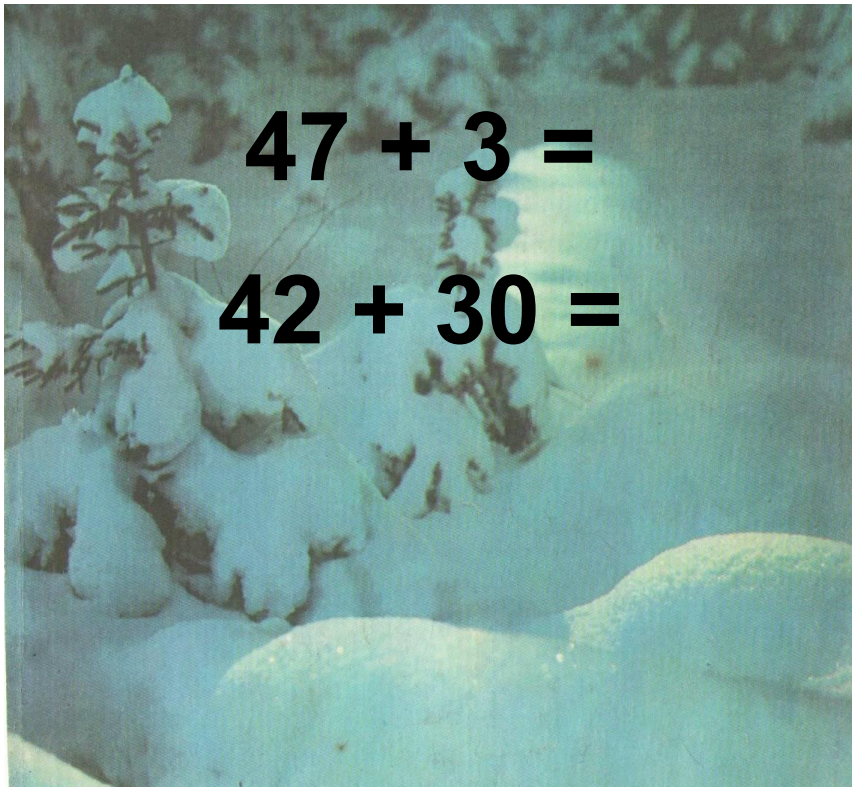

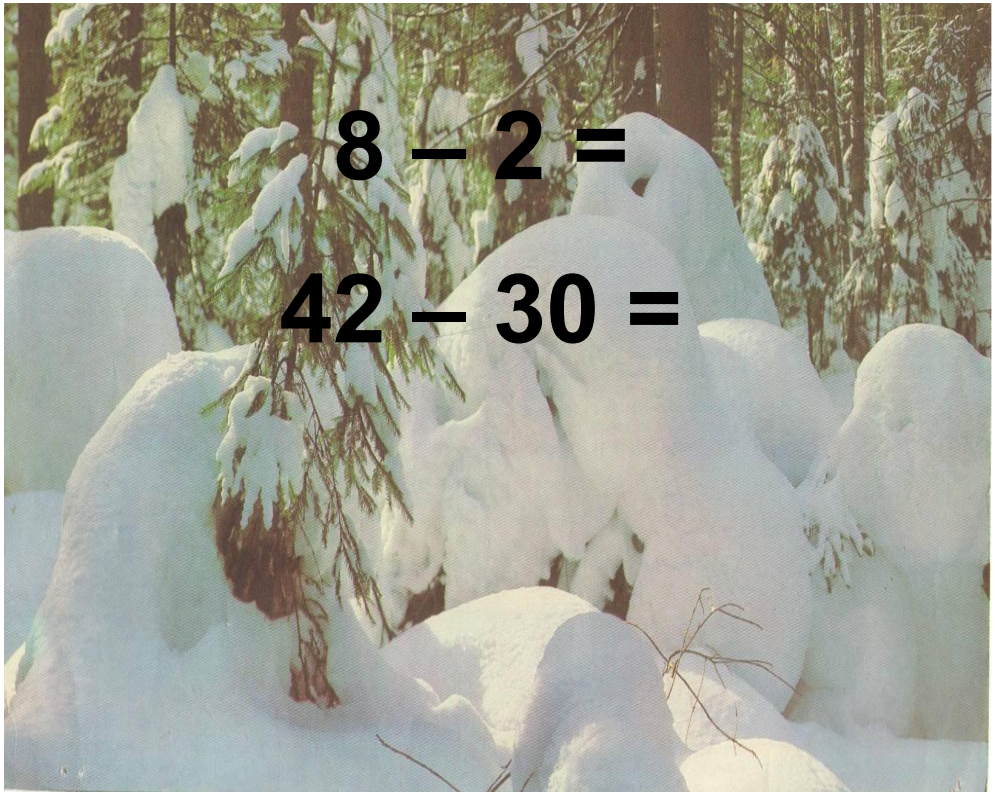

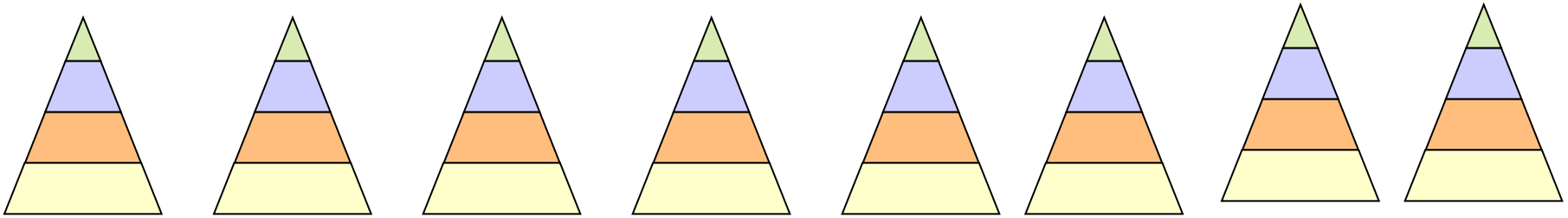

8 – 2 = 6

€ - 2 = 6

<u>6 + 2 = 8</u>

Проверка вычитания

Вычитание можно проверить **сложением:**

60 – 20 = 40

Для проверки к **разности прибавляют вычитаемое:**

40 + 20 = 60

Если получится **уменьшаемое**, значит, вычисления выполнено верно.

Физкультминутка

10 – 5

7 – 3

8 – 5

6 + 2

9 – 4

9 +11 =

35 + 10 =

8 + 8 =

19 - 5 =

23 - 2 =

6 + 4 =

60 + 18

20 - 4

100 – 20 =

9 + 7 =

19 - 9

14	16	20	21	30	45	78	80
В	О	С	Ы	М	Н	Г	Д

С Новым годом

Спасибо за урок!