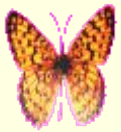

Симметрия. Виды симметрии

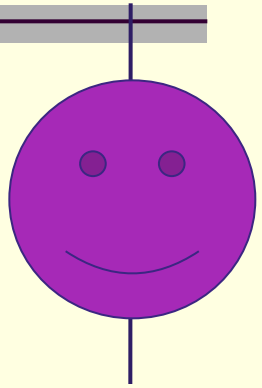

Урок математики в 6 классе

Учитель Чаюкова Н.А.

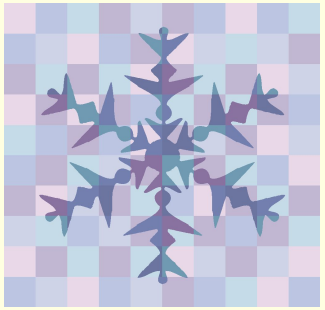

Центральная симметрия фигур

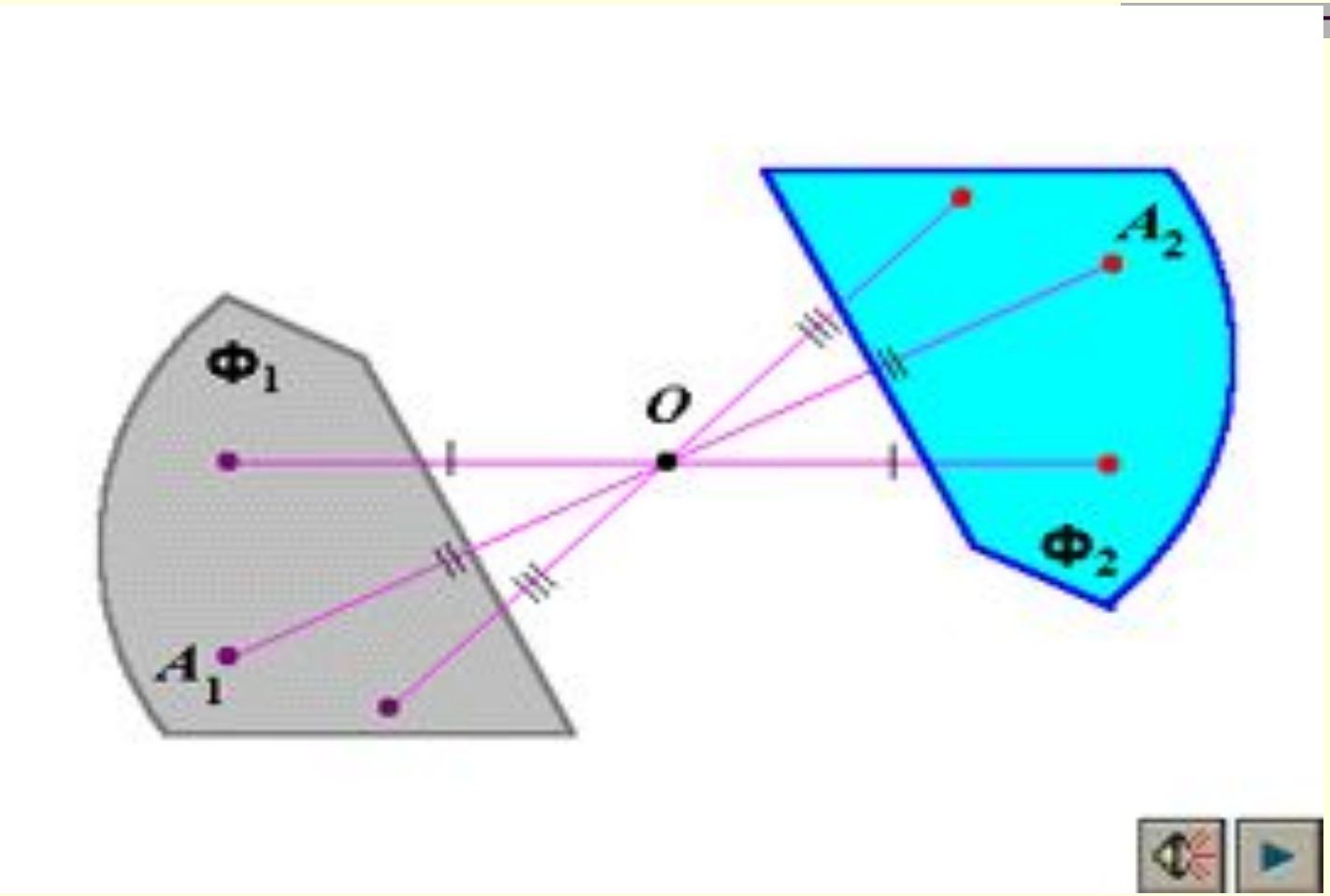

Центральная симметрия

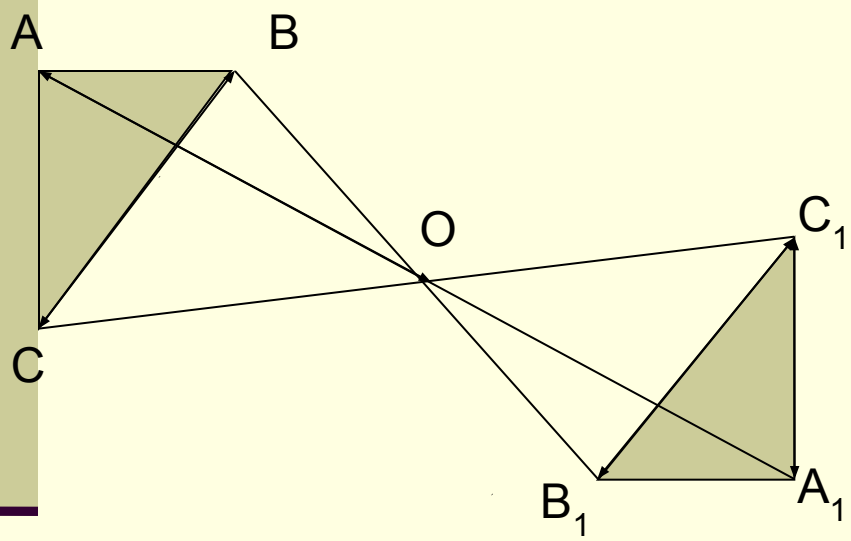

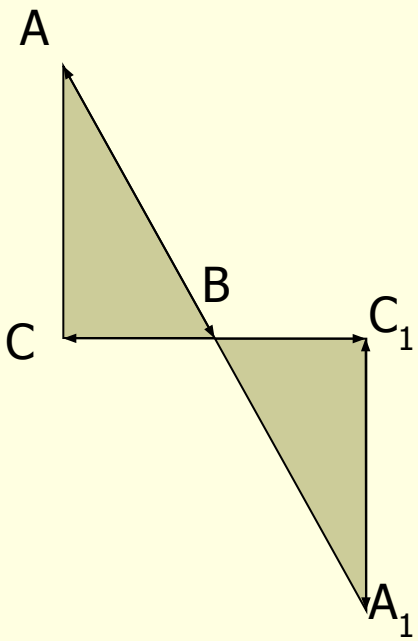

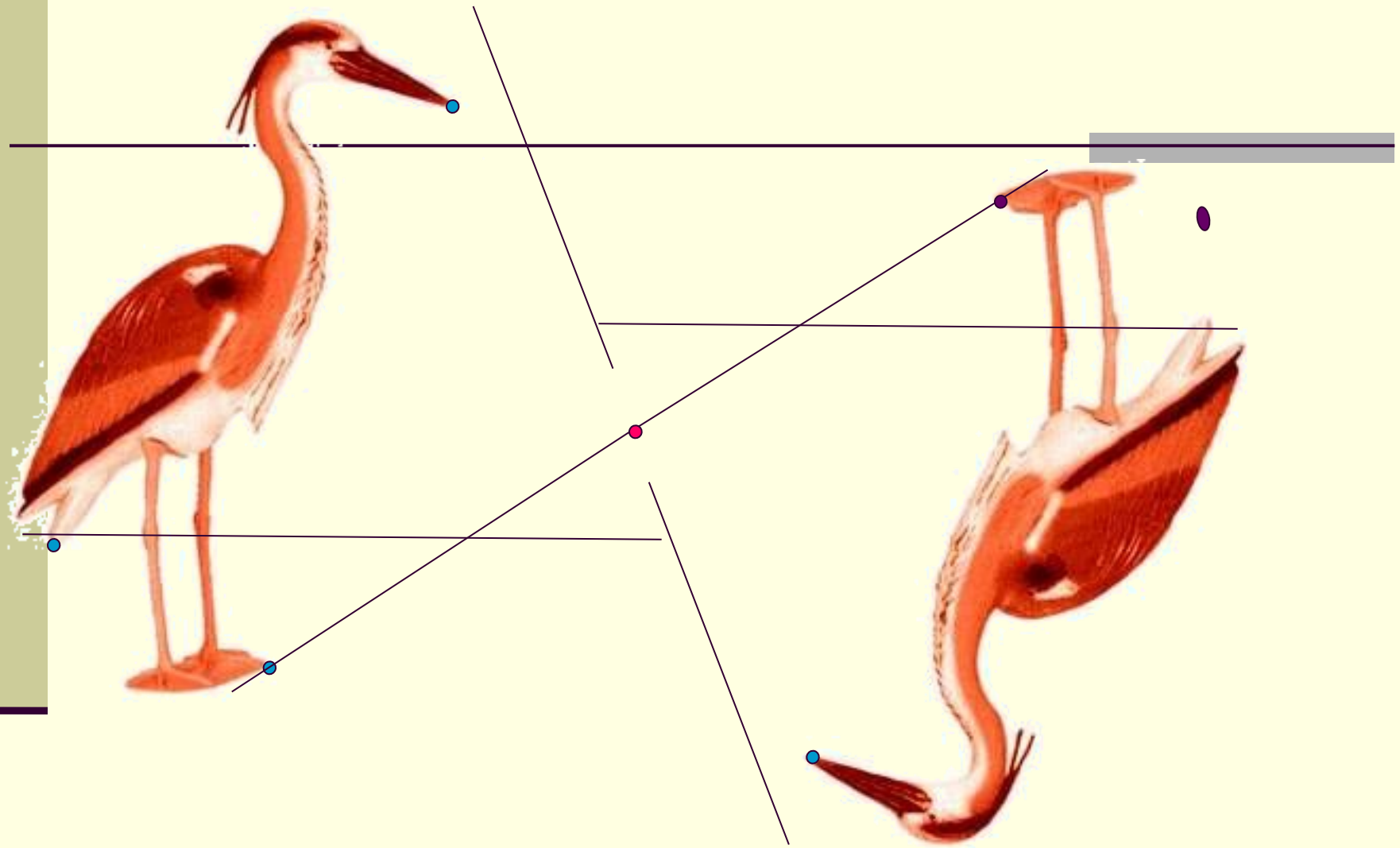

Симметричность фигуры относительно точки

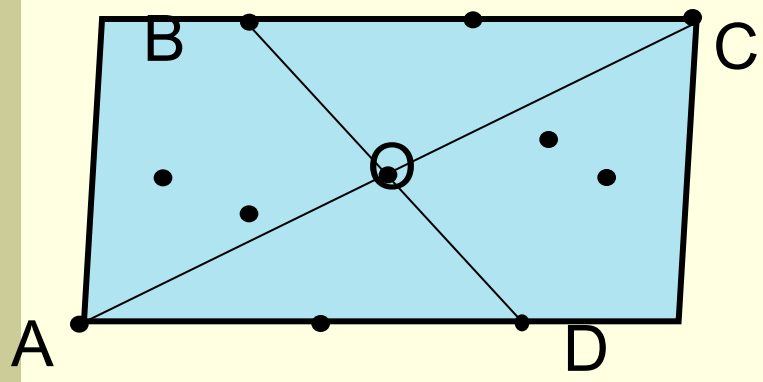

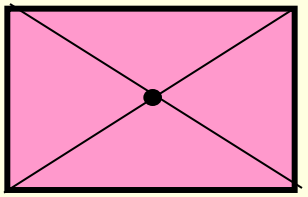

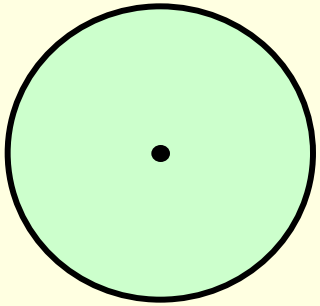

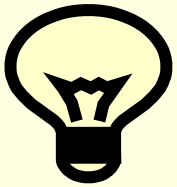

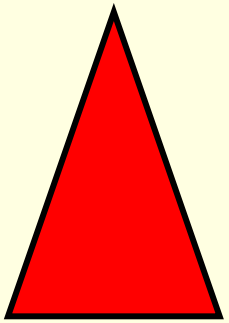

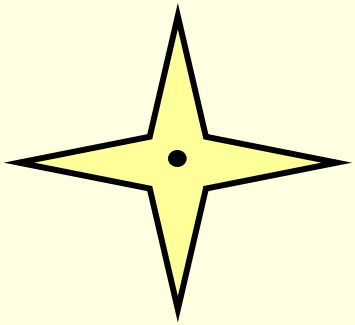

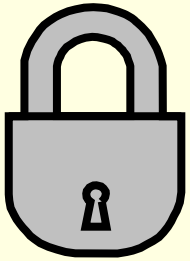

Фигура называется симметричной относительно точки О, если для каждой точки фигуры симметричная ей точка относительно точки О также принадлежит этой фигуре.

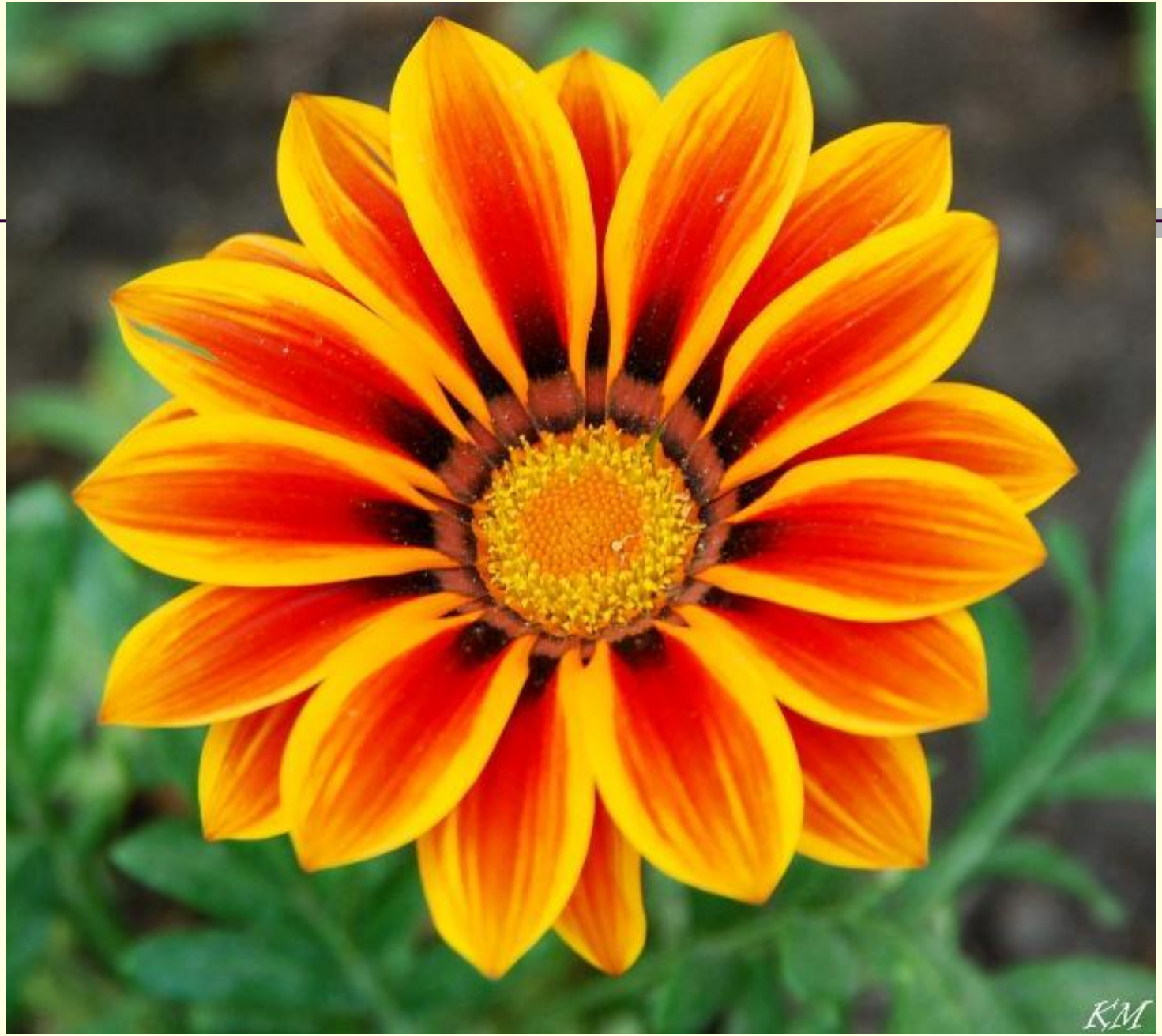

Какие буквы имеют центр симметрии?

О S Z

Ф Х И

http://www.point.ru/photo/galleries/12876/

Симметричность точки относительно прямой

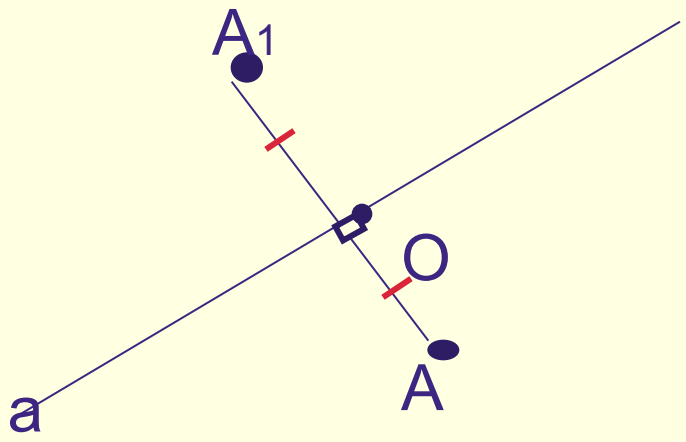

$AA_1 \perp a$

$AO = OA_1$

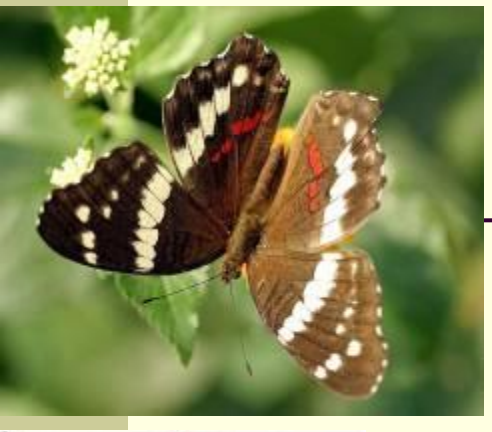
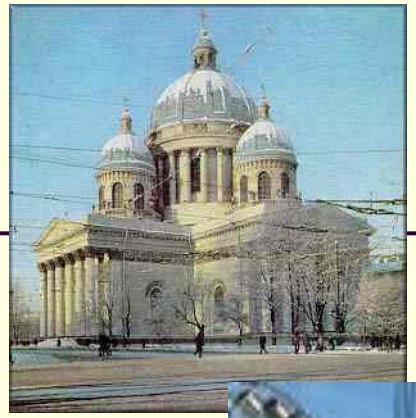
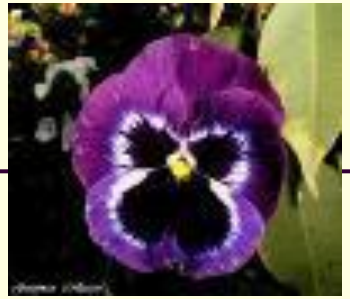
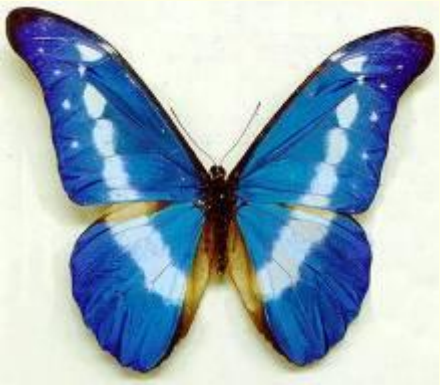
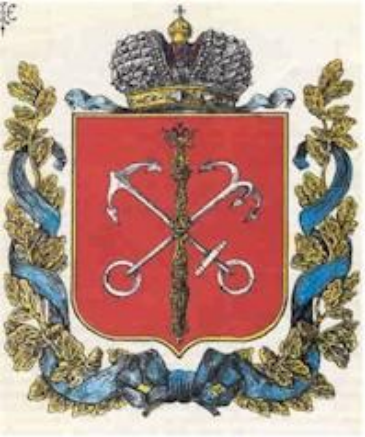
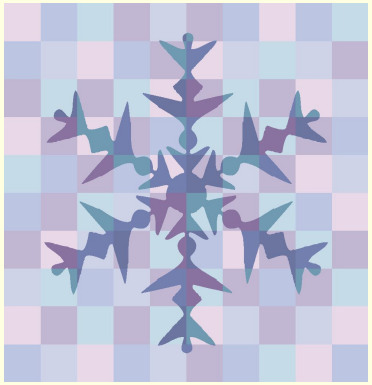
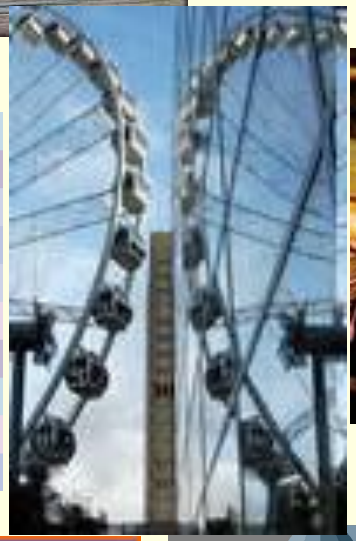
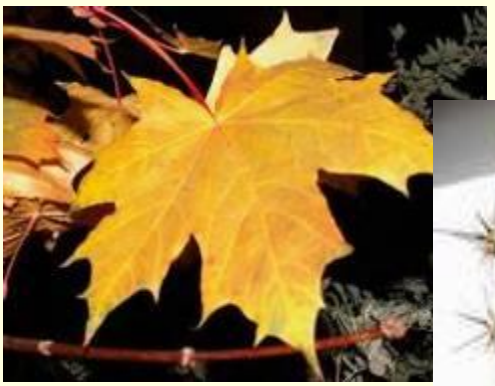
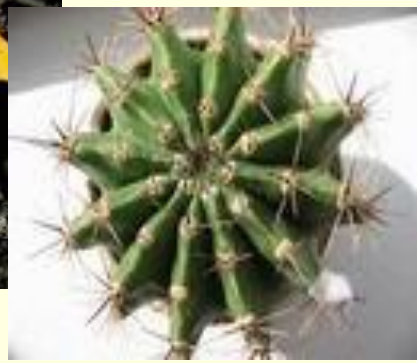
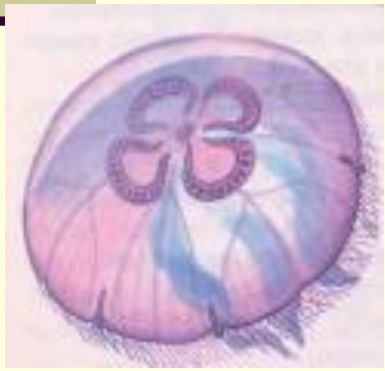
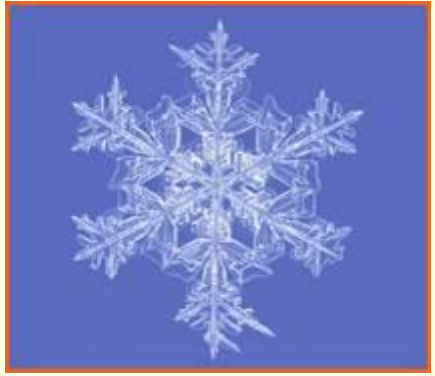
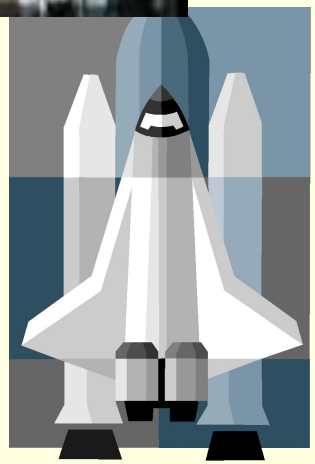
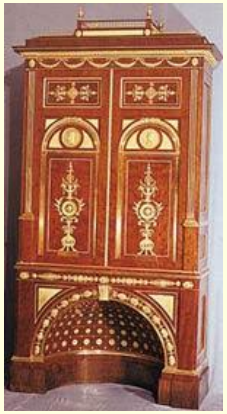
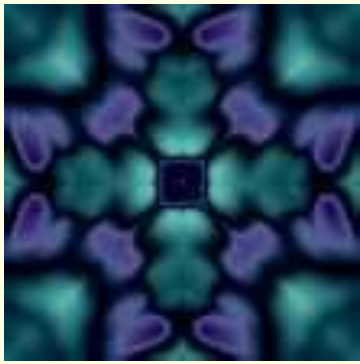

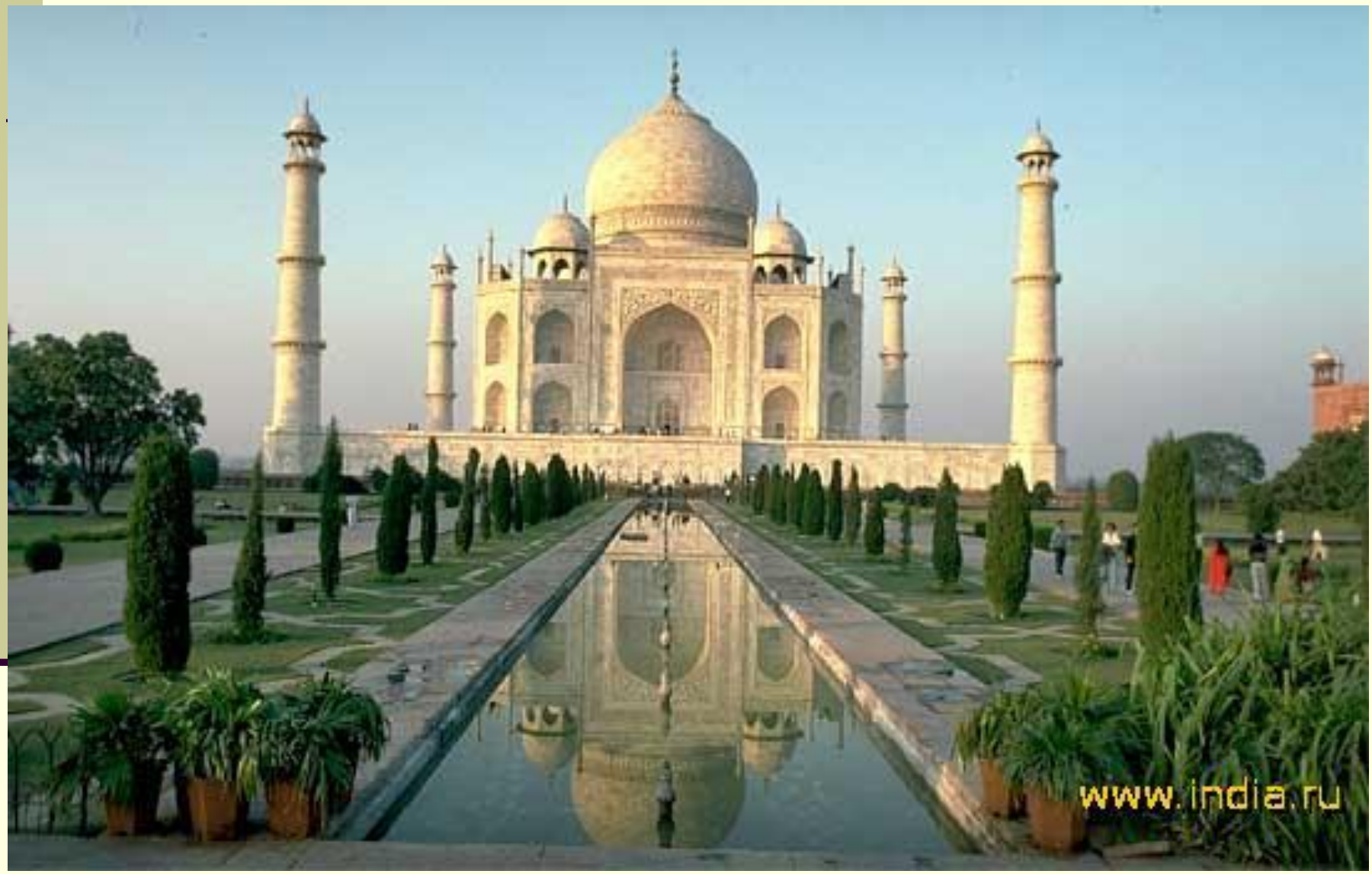
www.india.ru

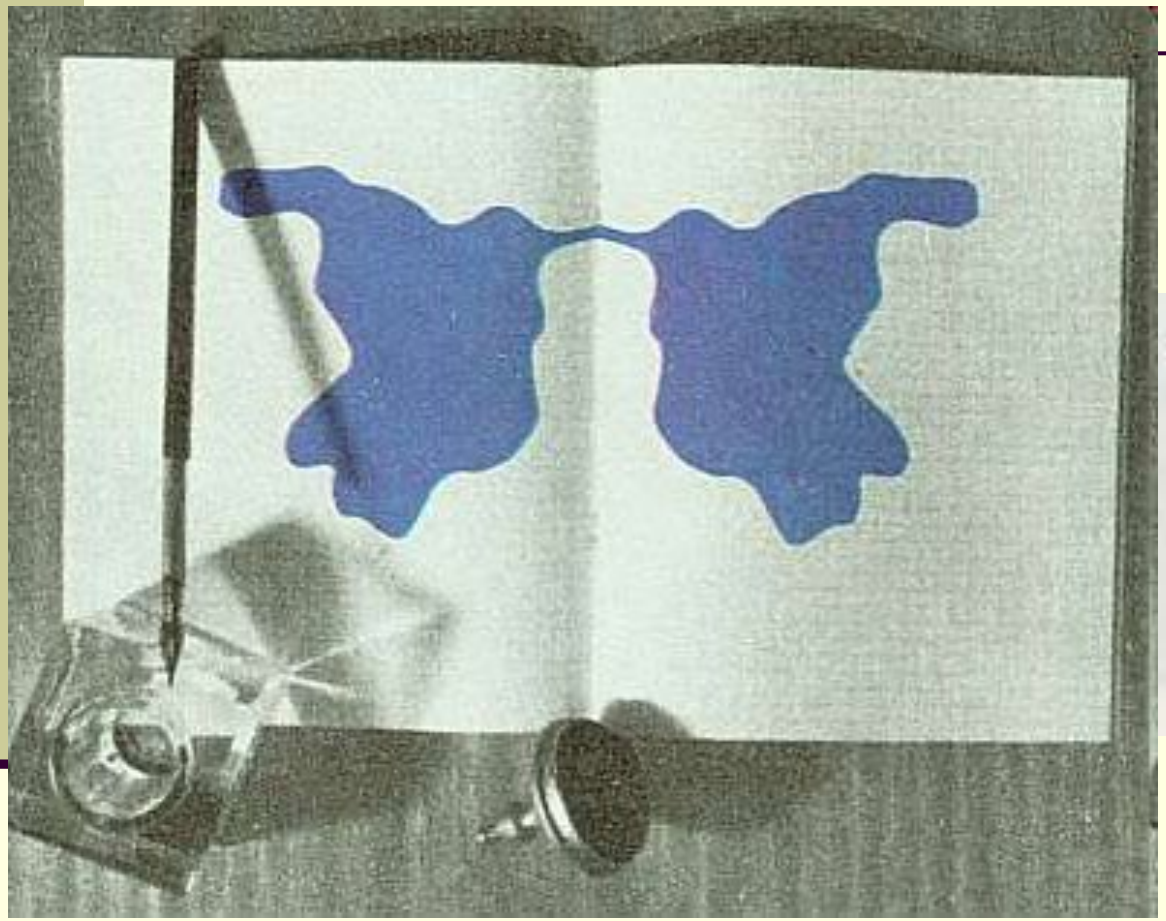

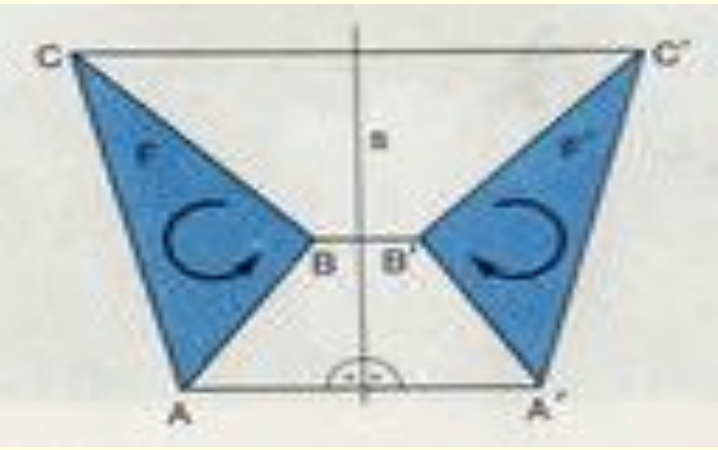
C
C'
s
B
B'
A
A'

Подумай!

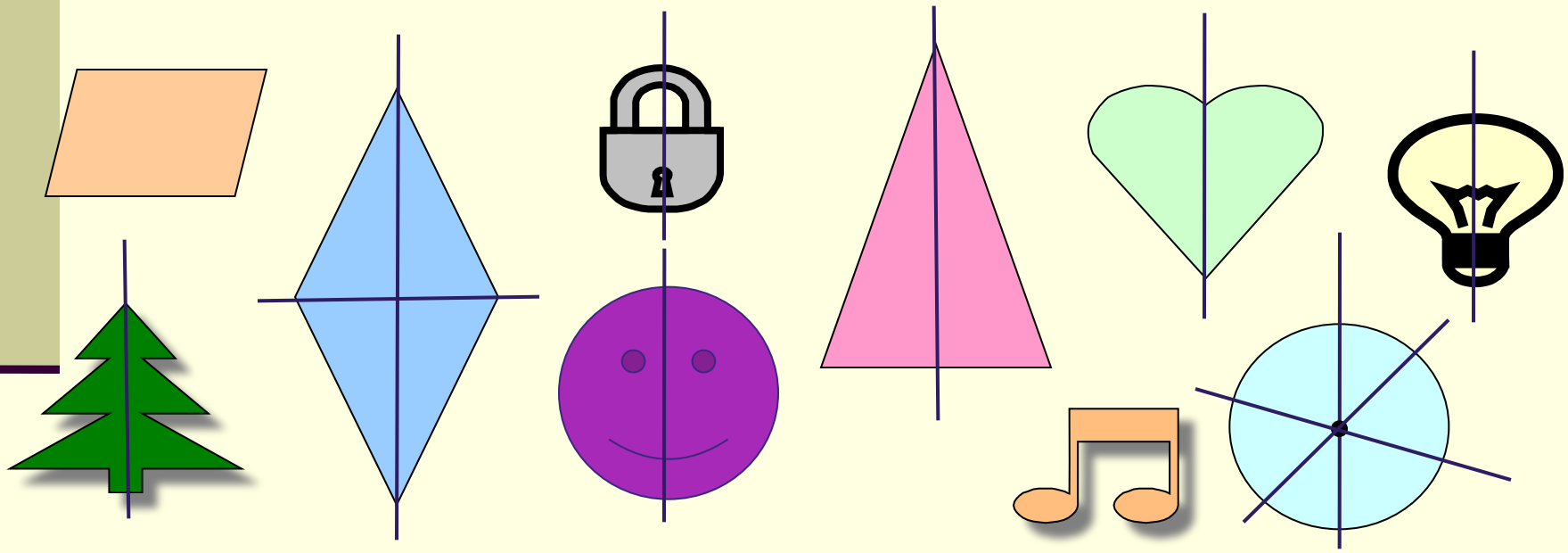

Какие из данных фигур имеют ось симметрии? Сколько?

Фигуры, симметричные относительно прямой

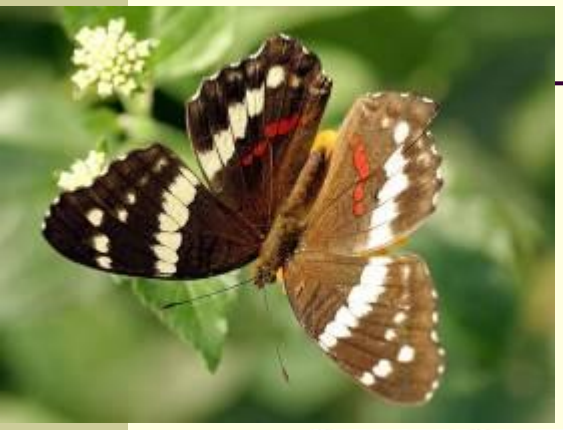
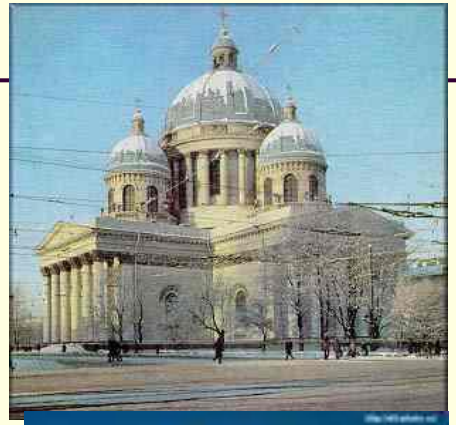
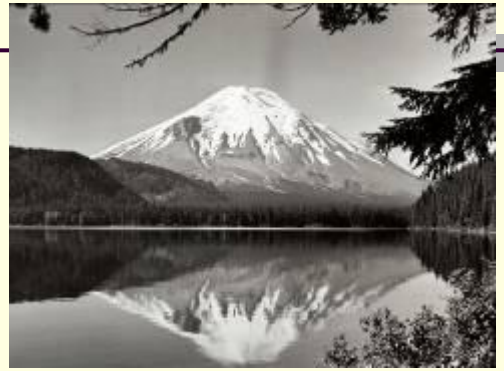
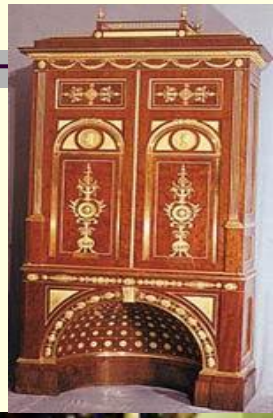
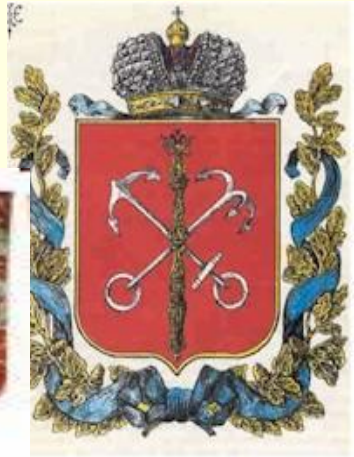
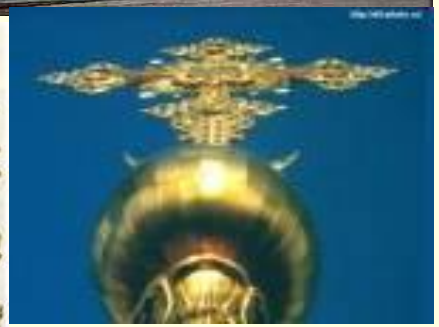
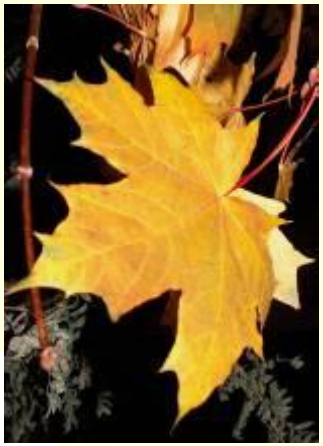
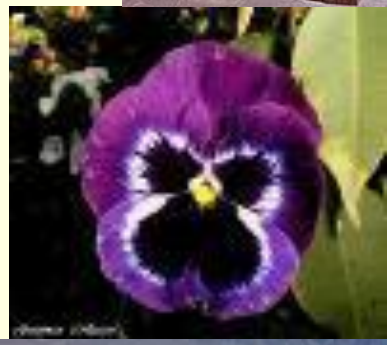
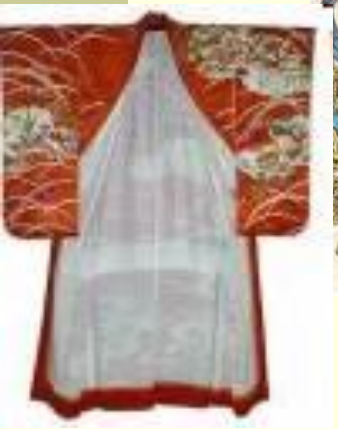
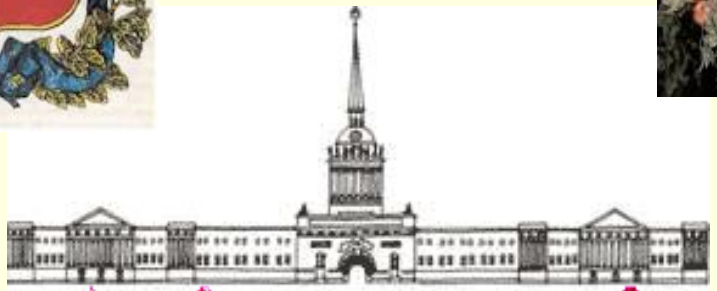
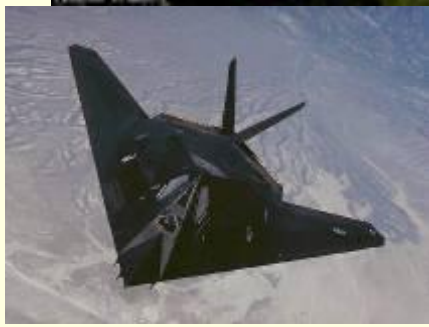

Фигуры, симметричные относительно прямой

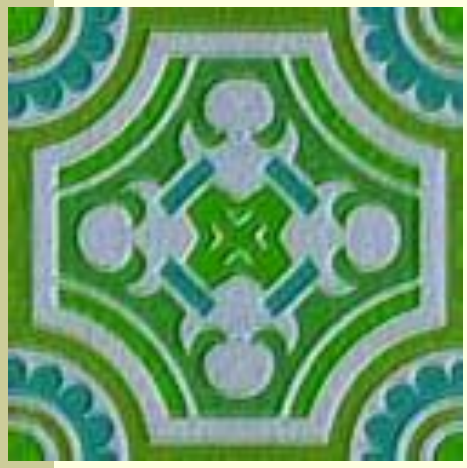

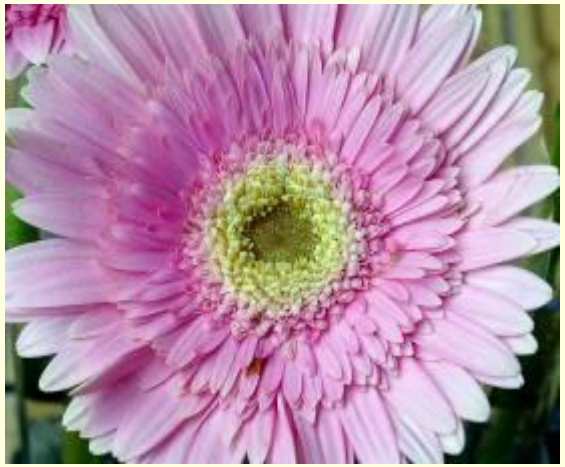

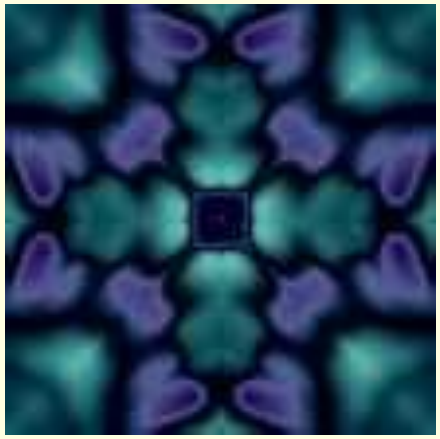

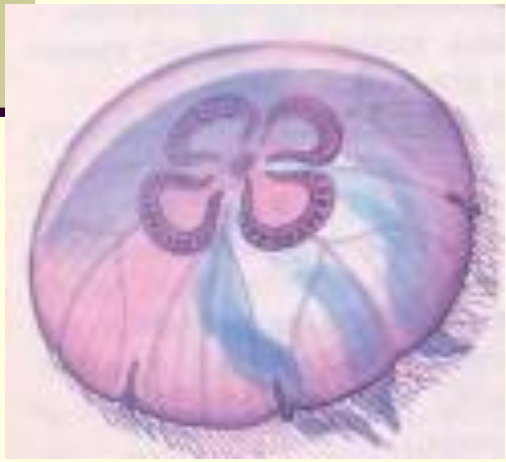

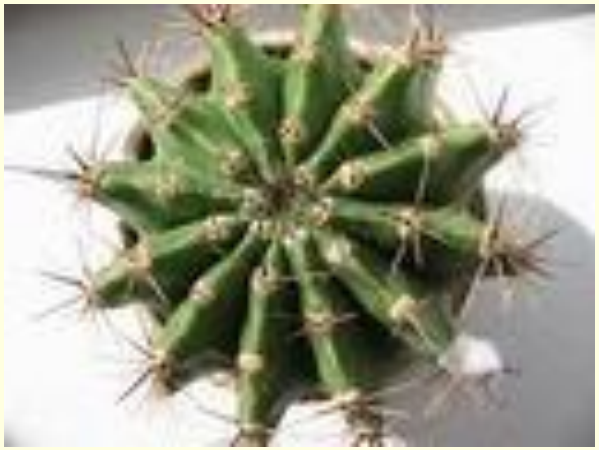

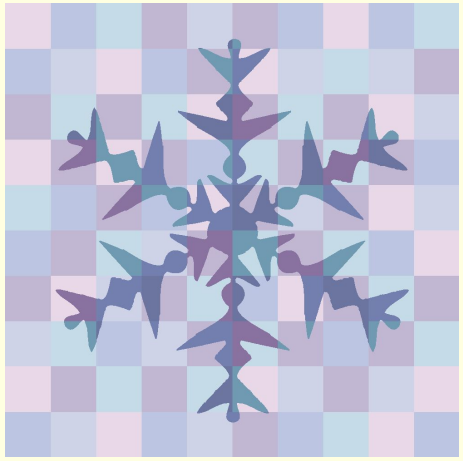

Осевая симметрия: бабочки

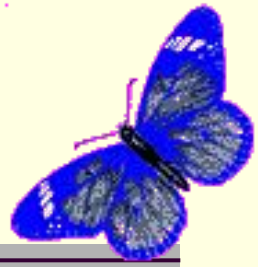

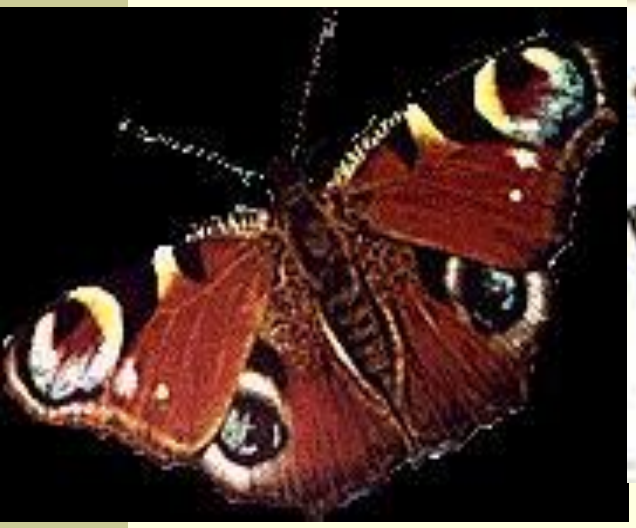

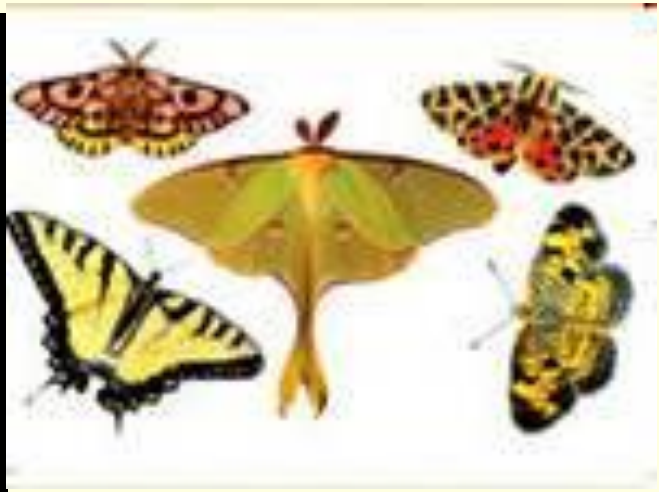

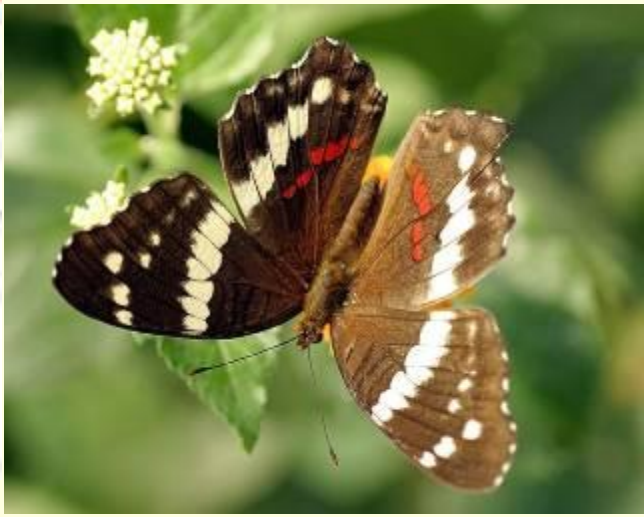

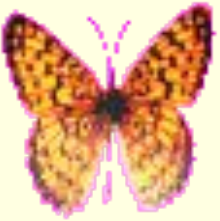

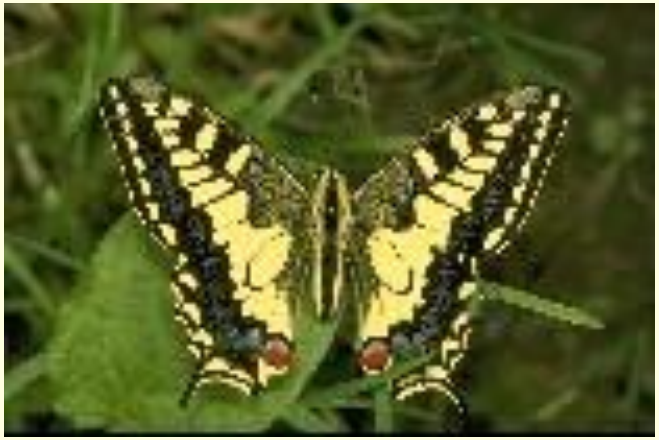

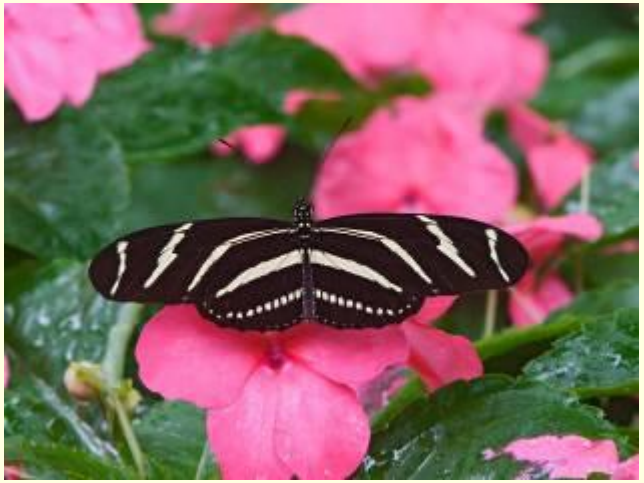

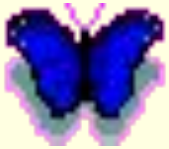

Осевая симметрия: жуки

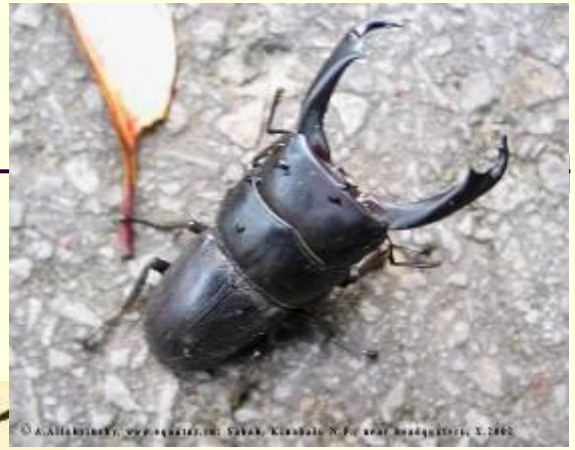

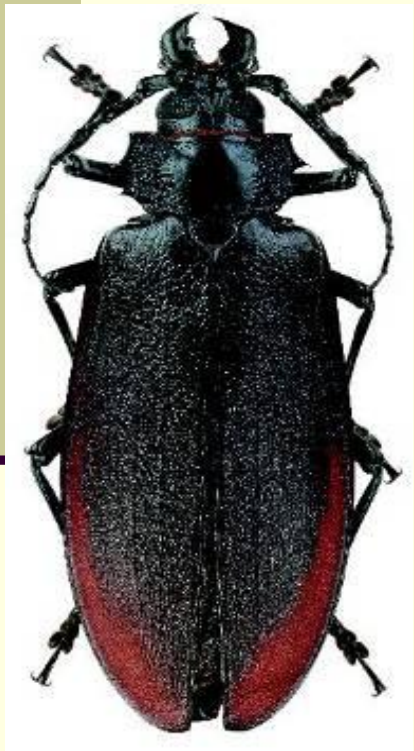

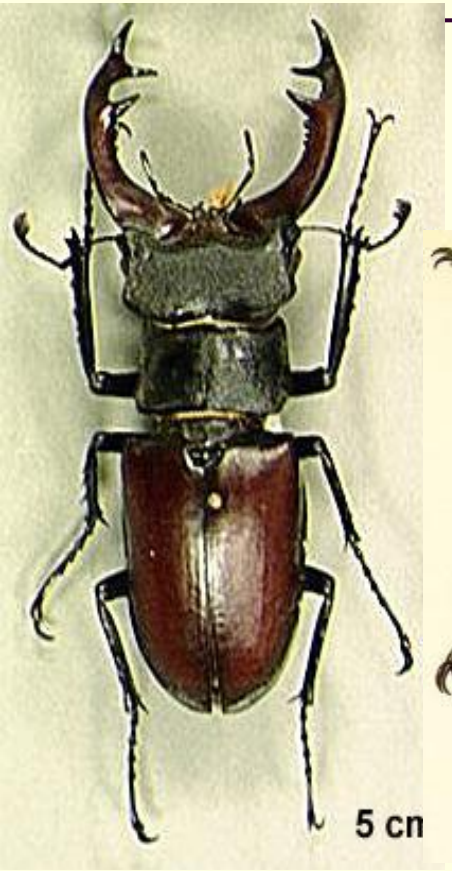

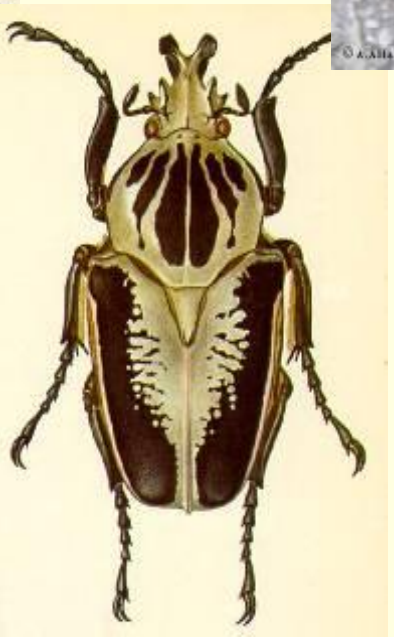

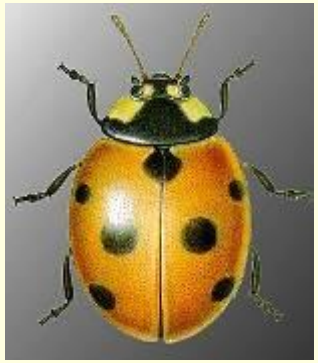

Осевая симметрия: звери и птицы

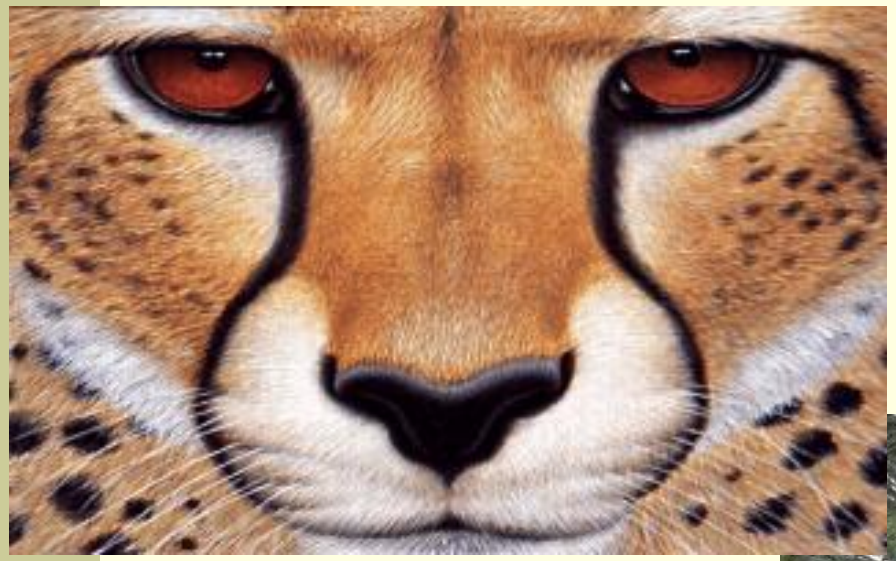

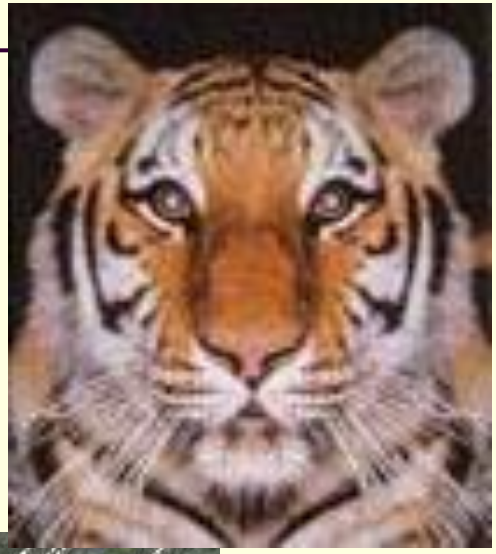

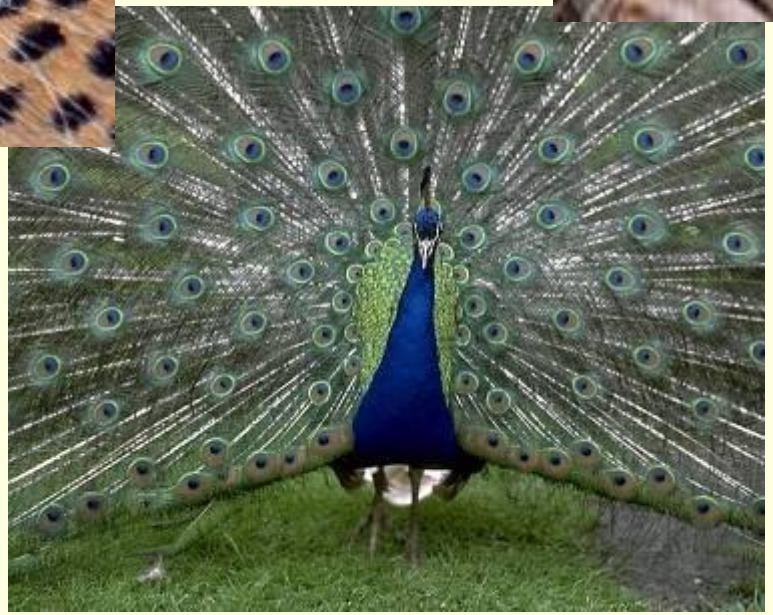

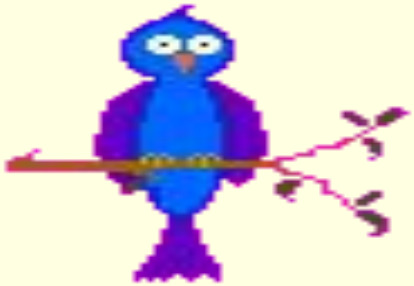

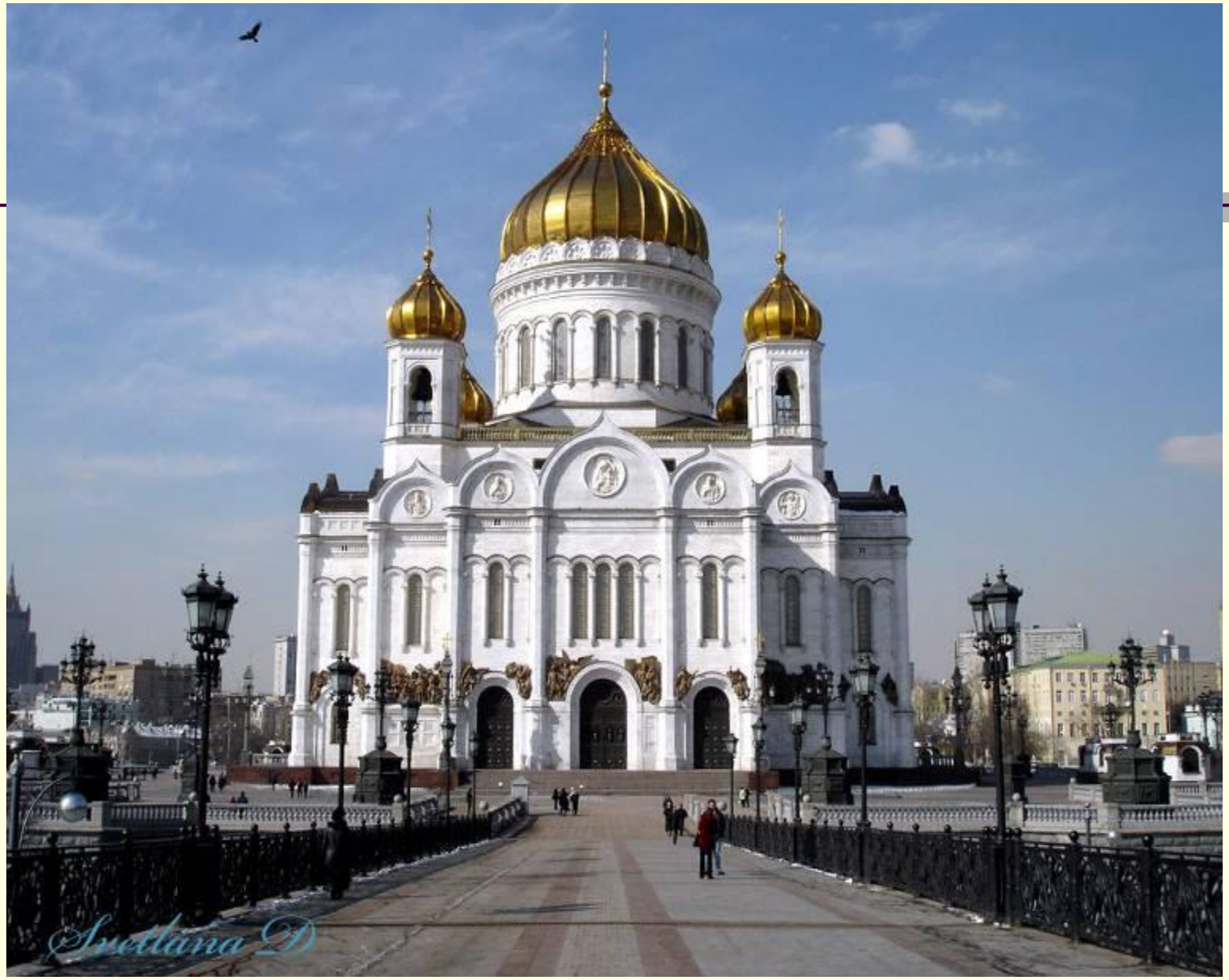
Svetlana D

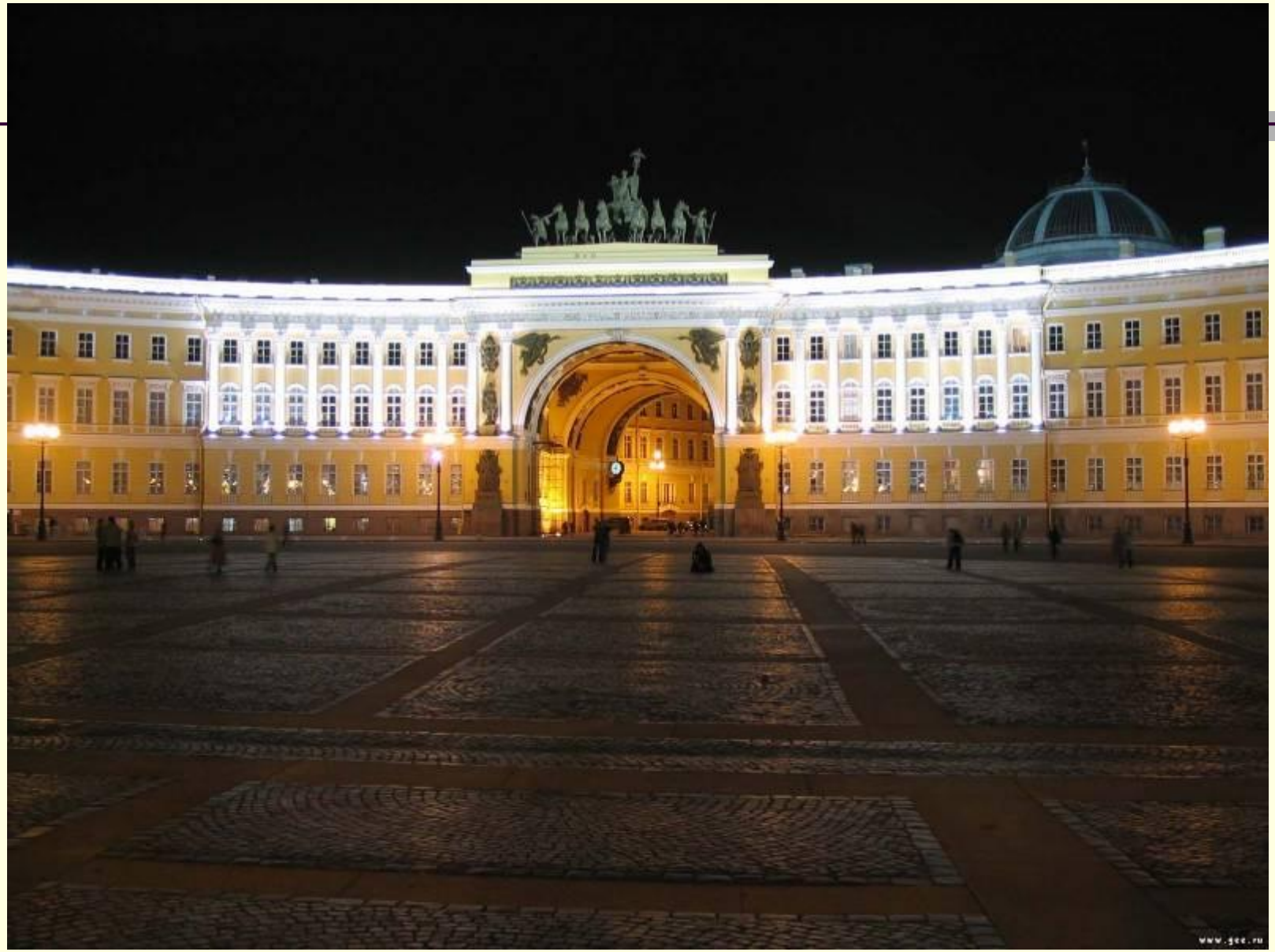
www.gee.ru

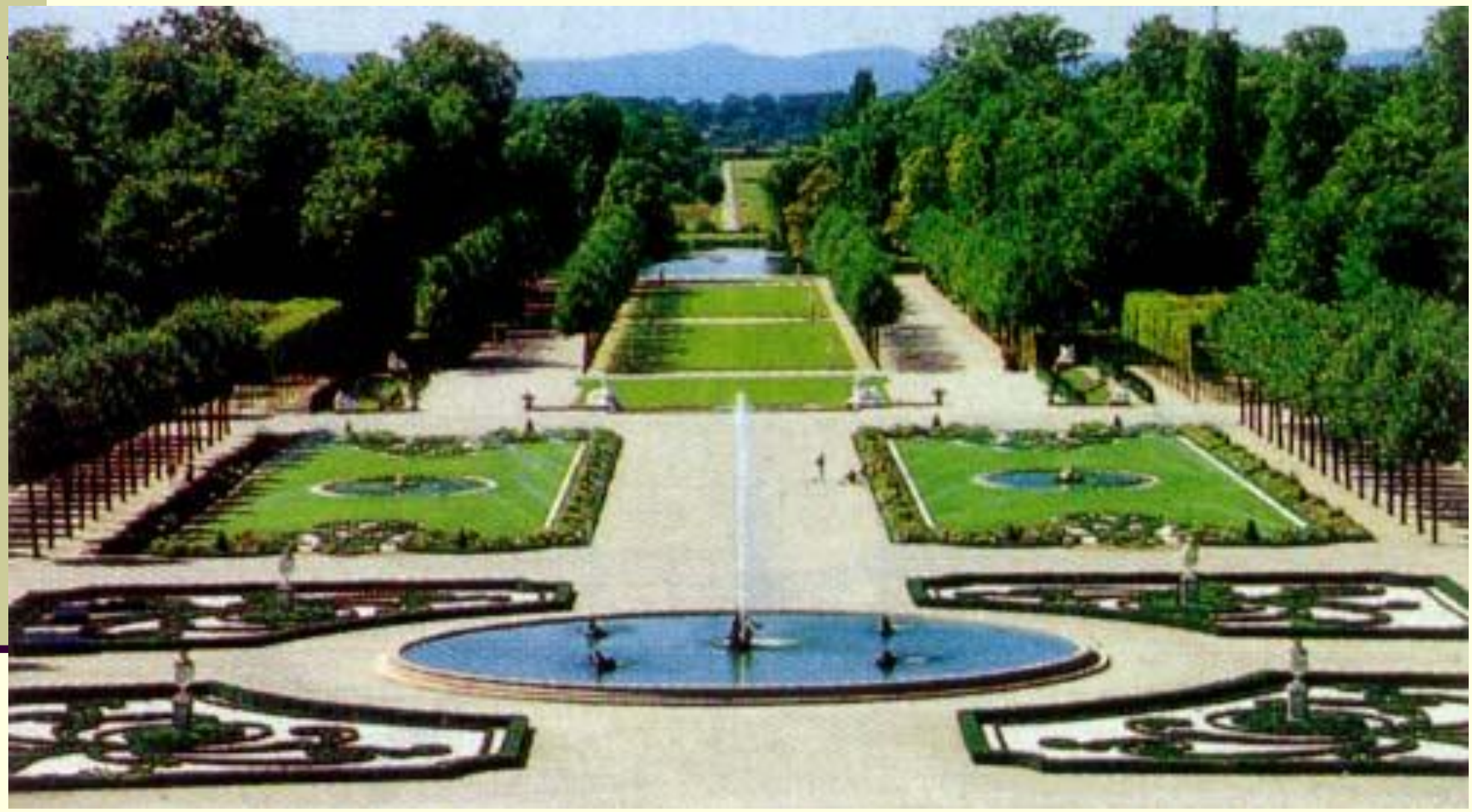

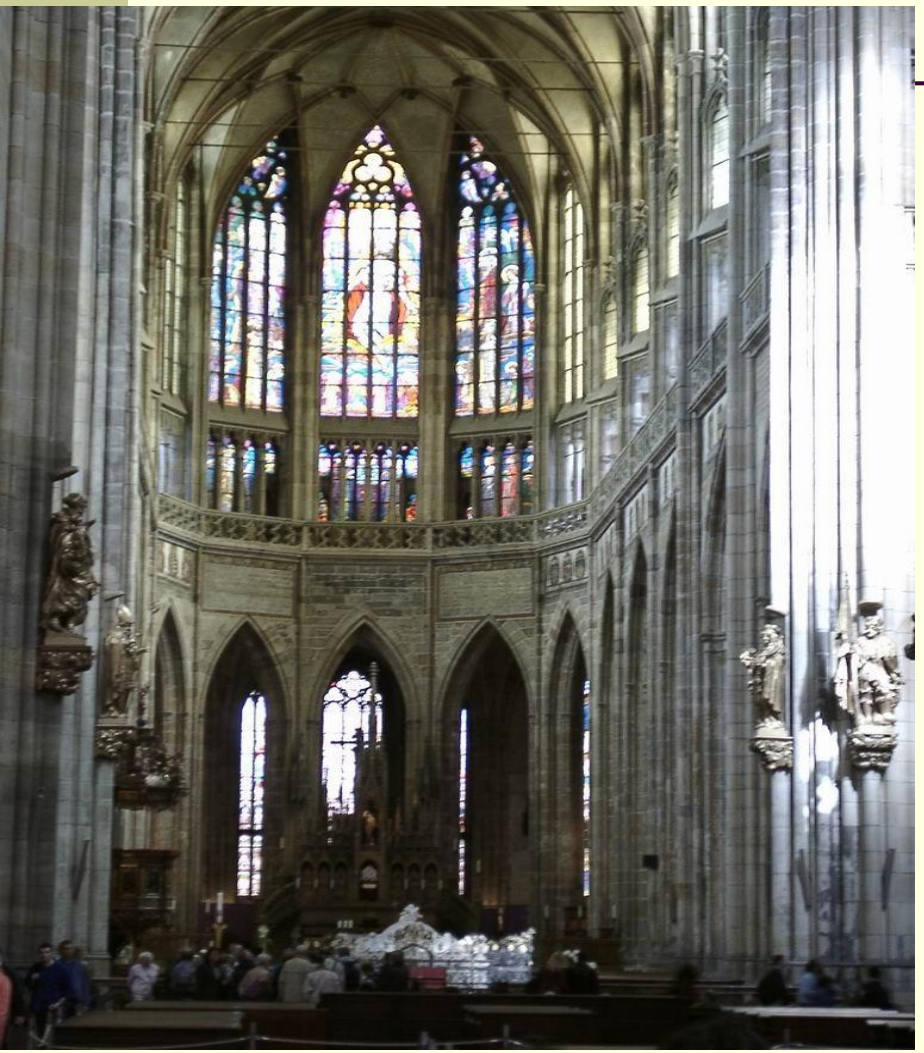

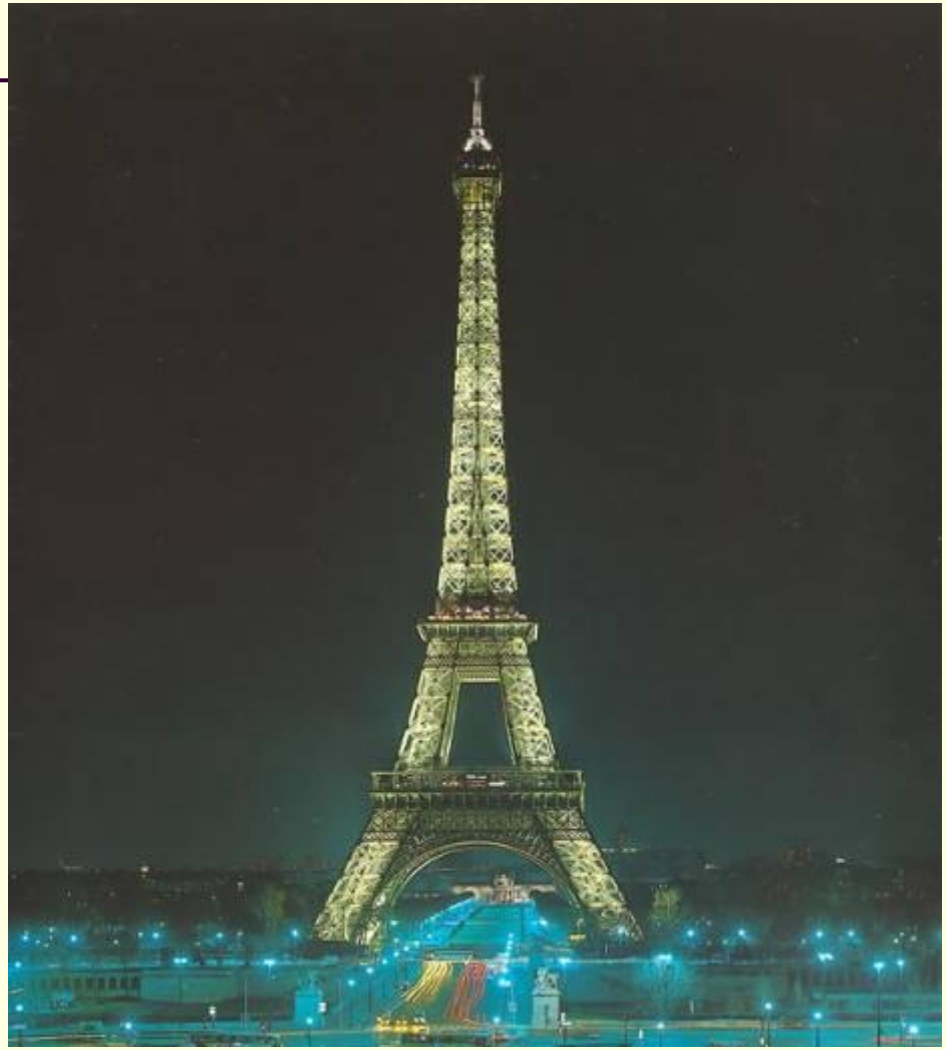

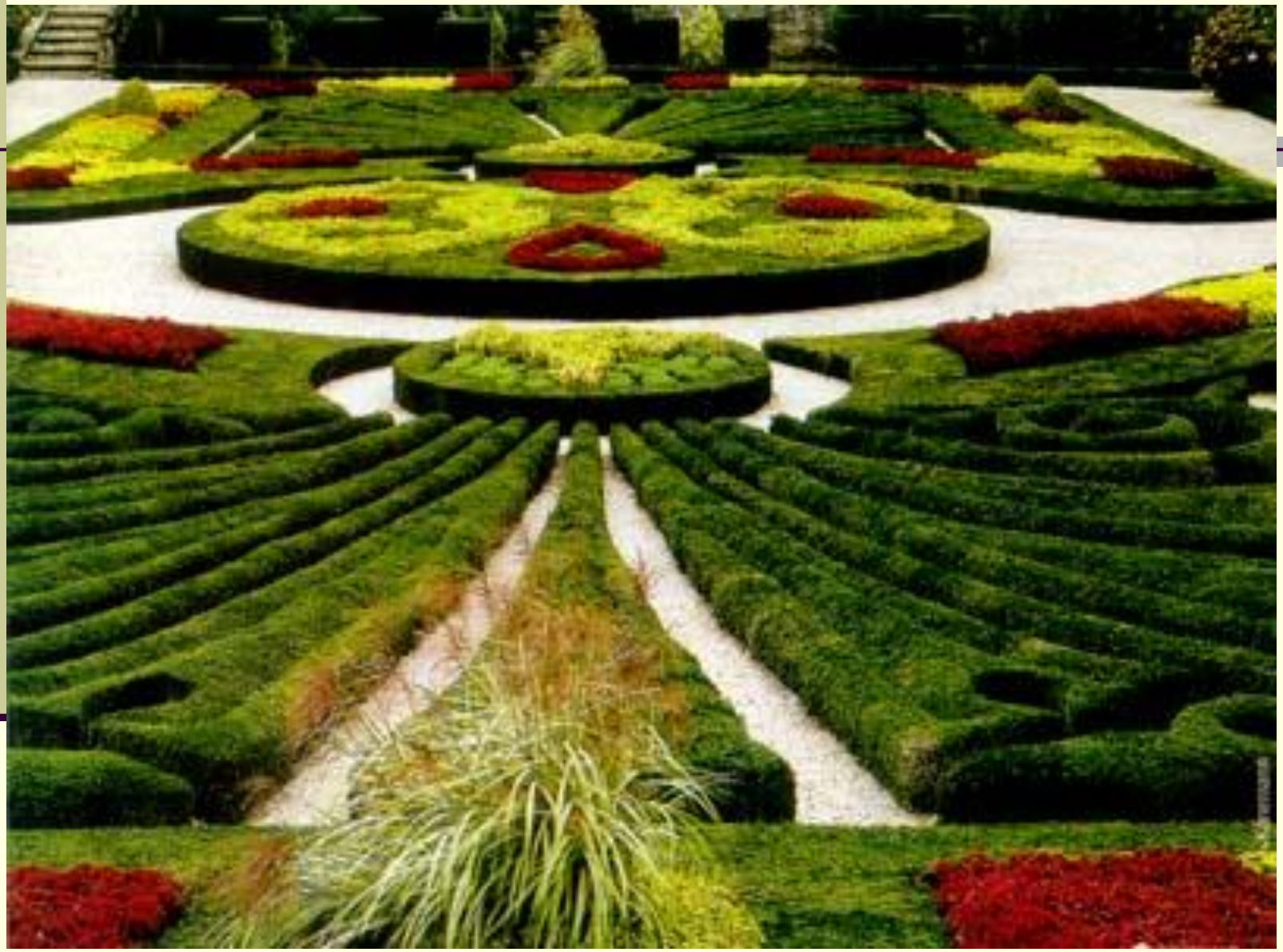

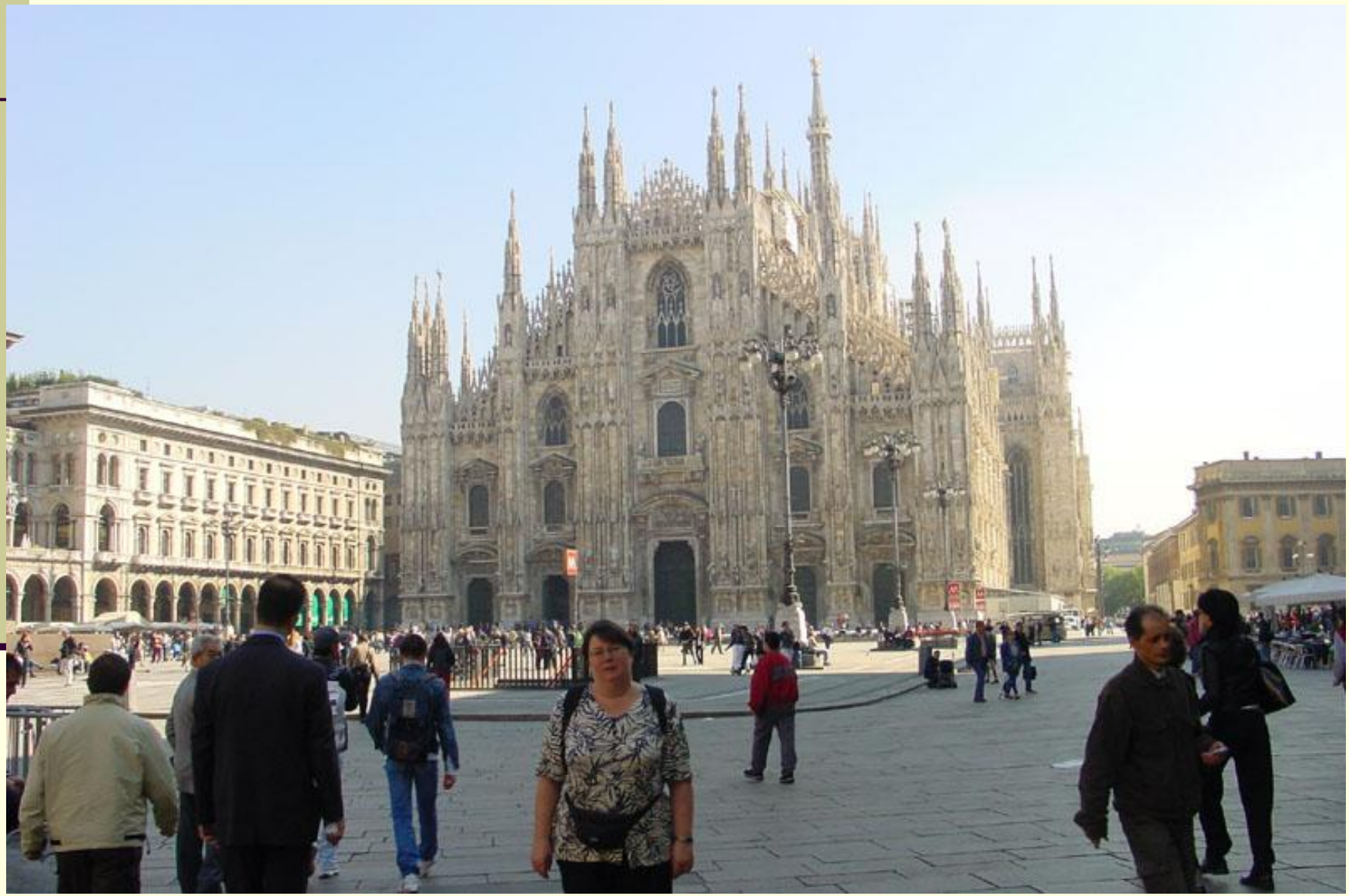

Симметрия вокруг нас

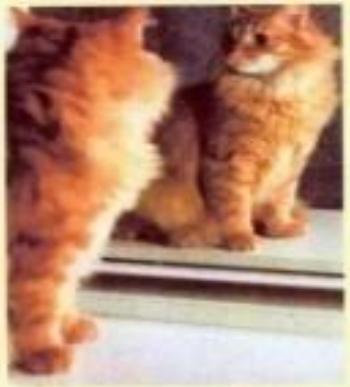

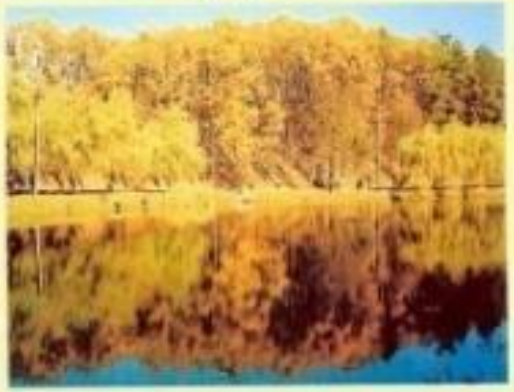

Зеркальная симметрия

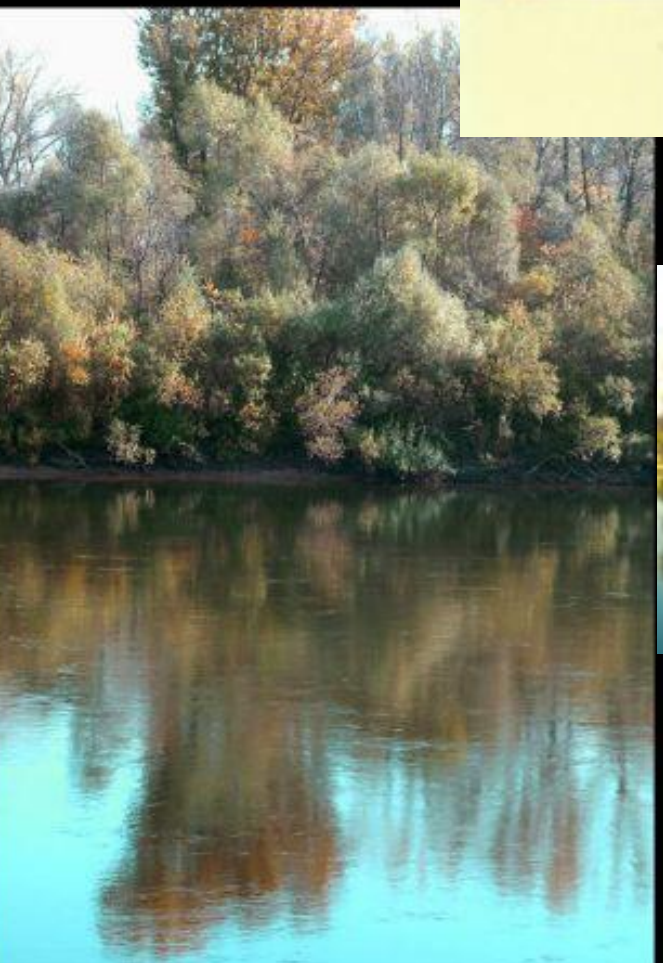

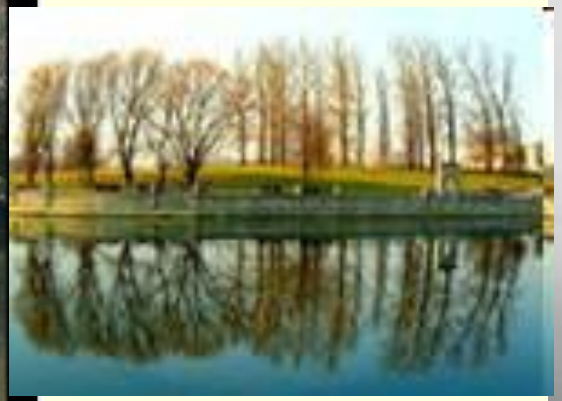

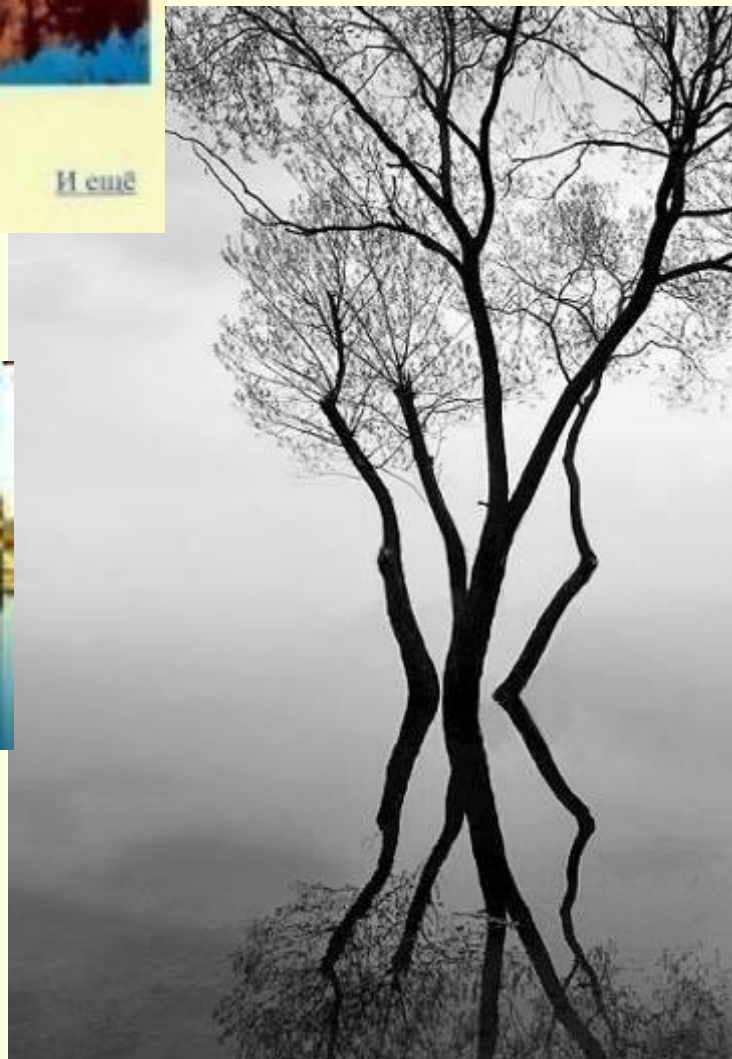

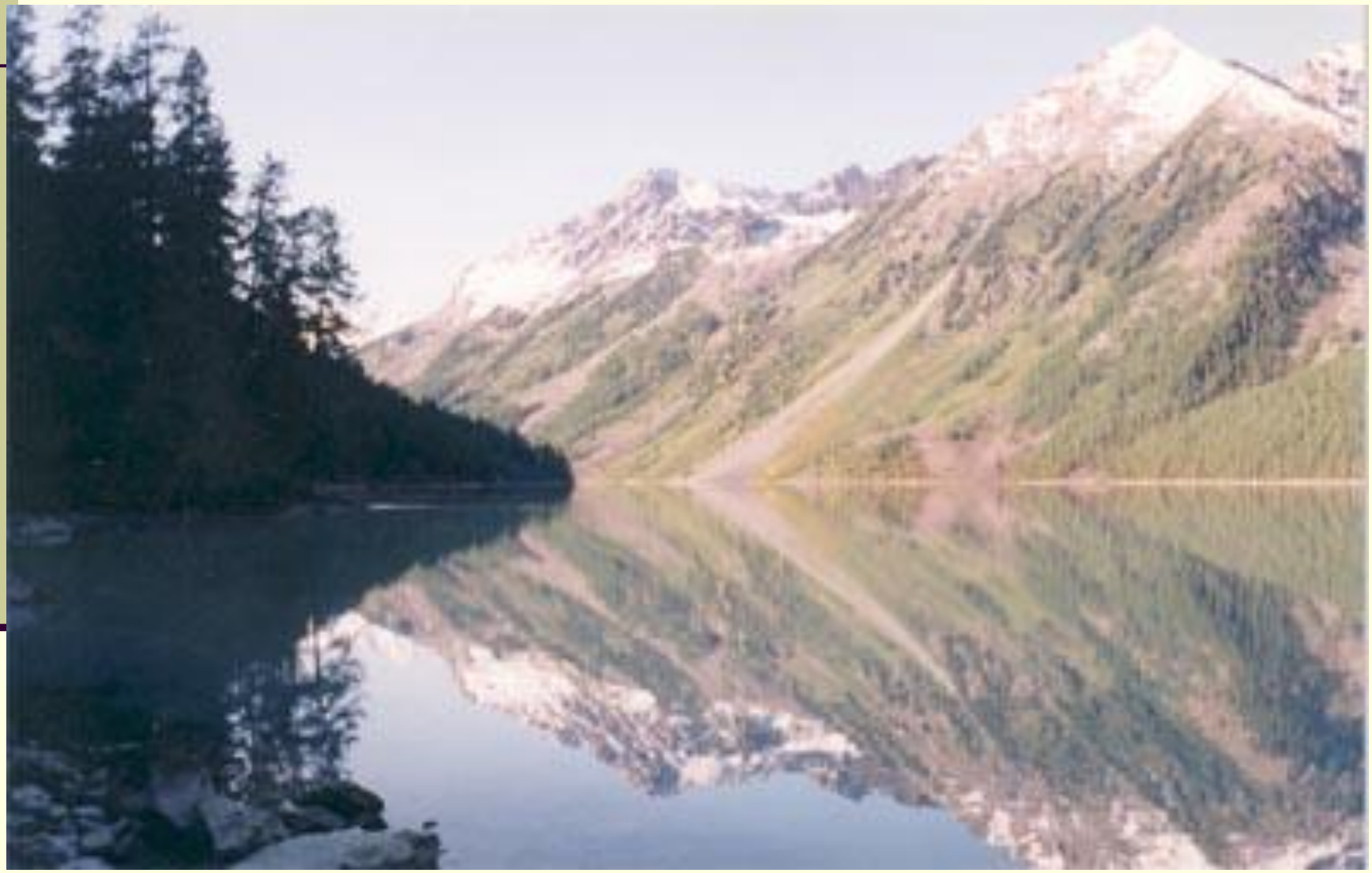

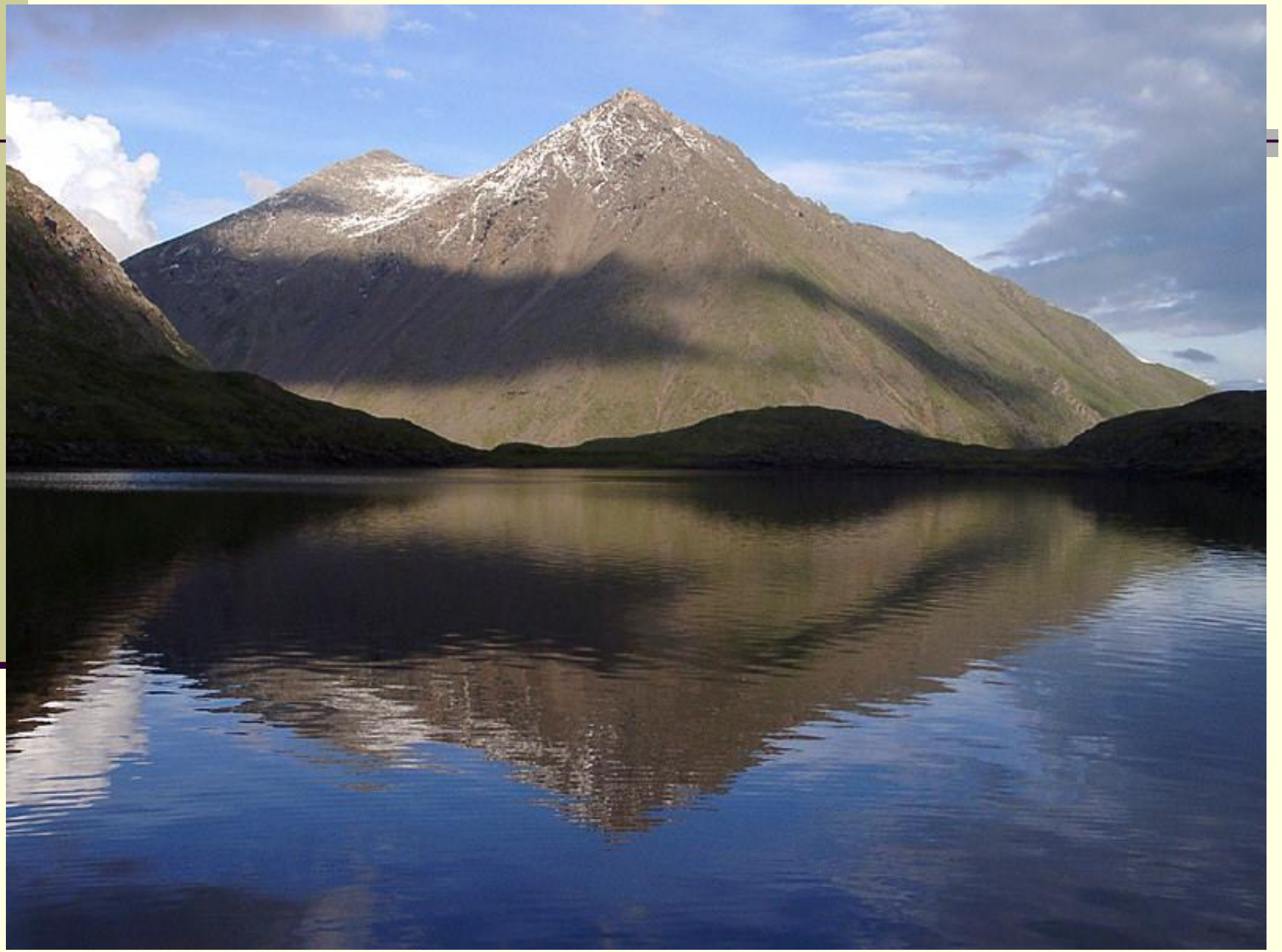

Подумайте, относительно чего образуется данная симметрия?

И ещё

Практическое применение: Вышивка, вязание

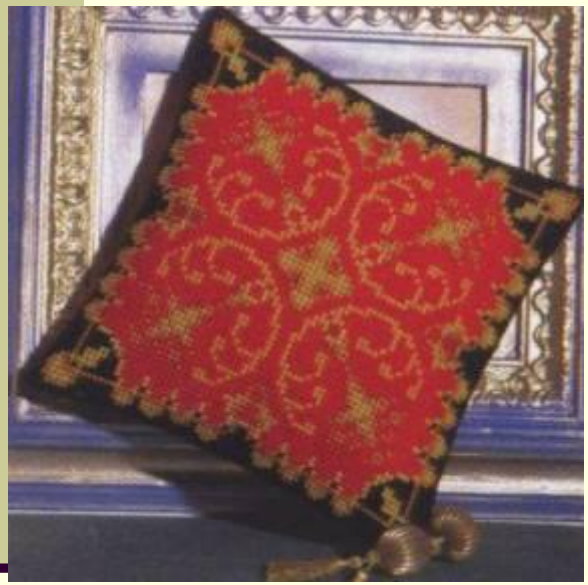

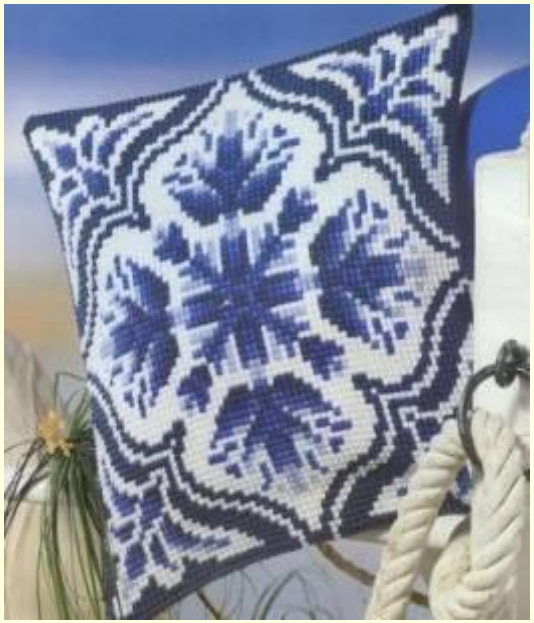

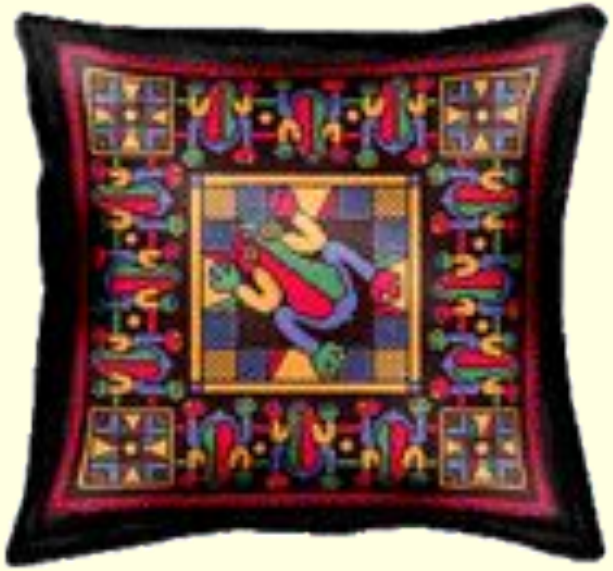

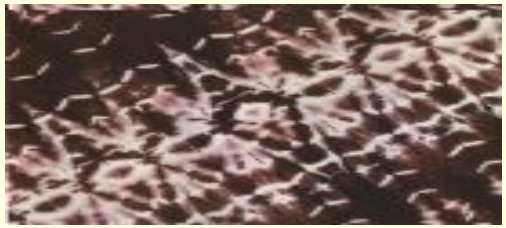

Паркет

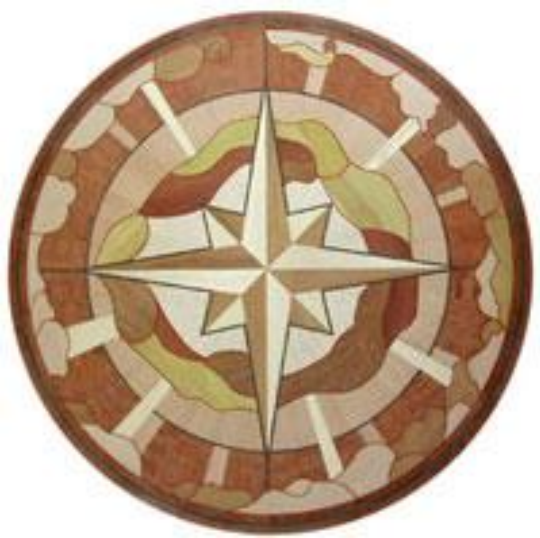
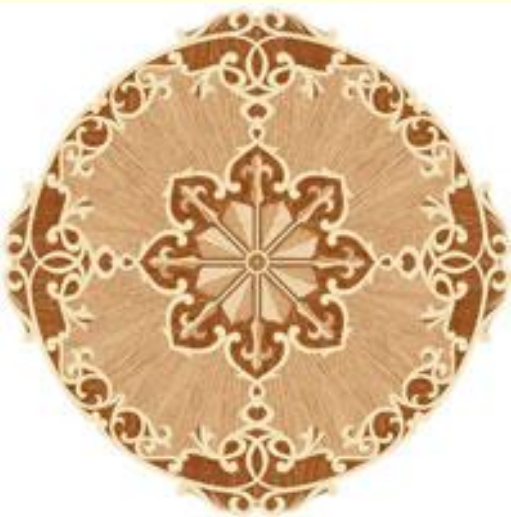
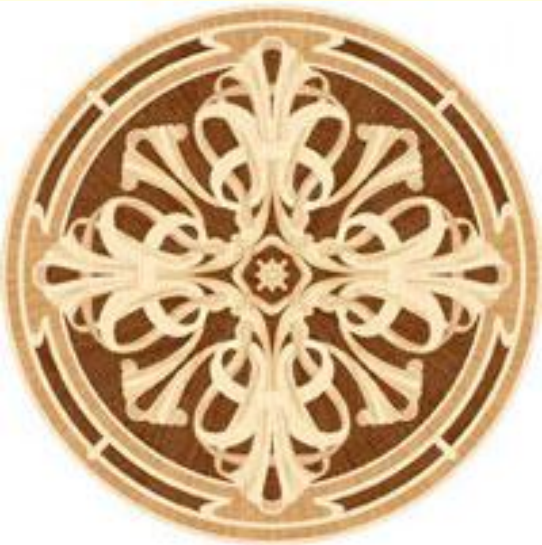
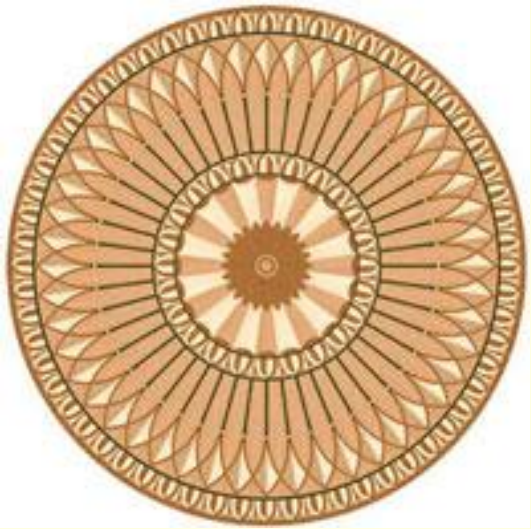
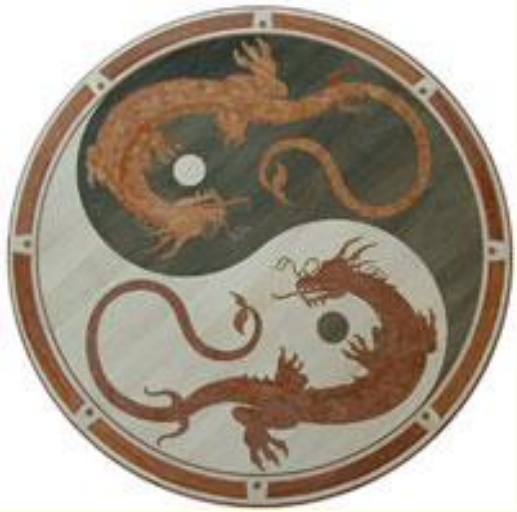
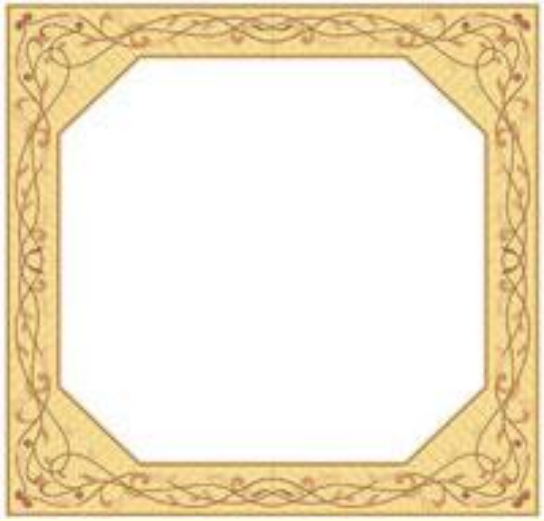

Ювелирные украшения

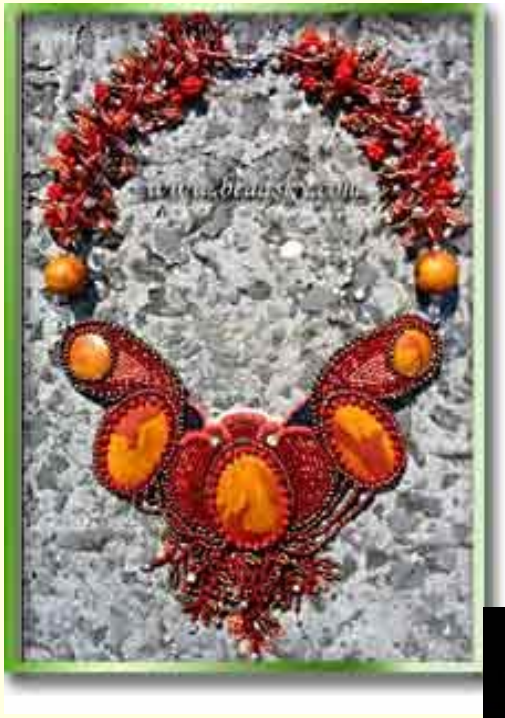

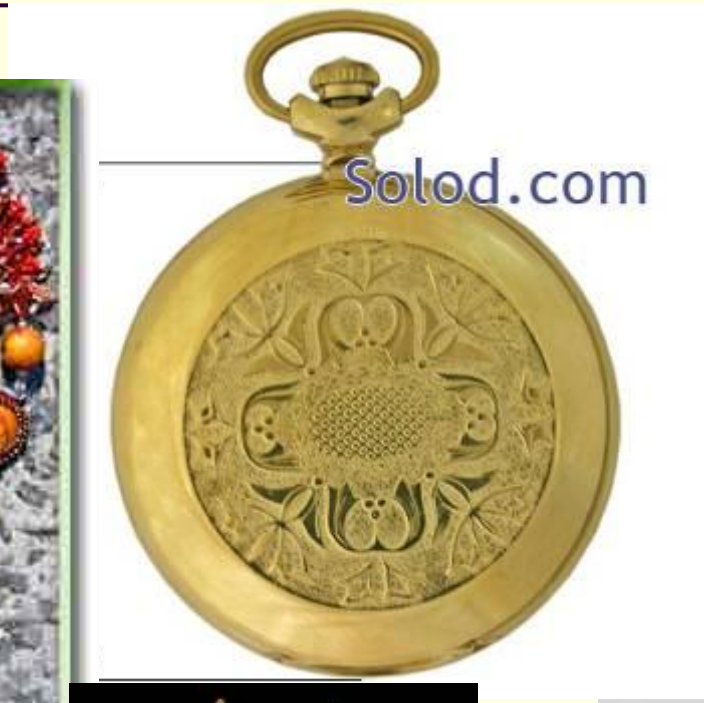

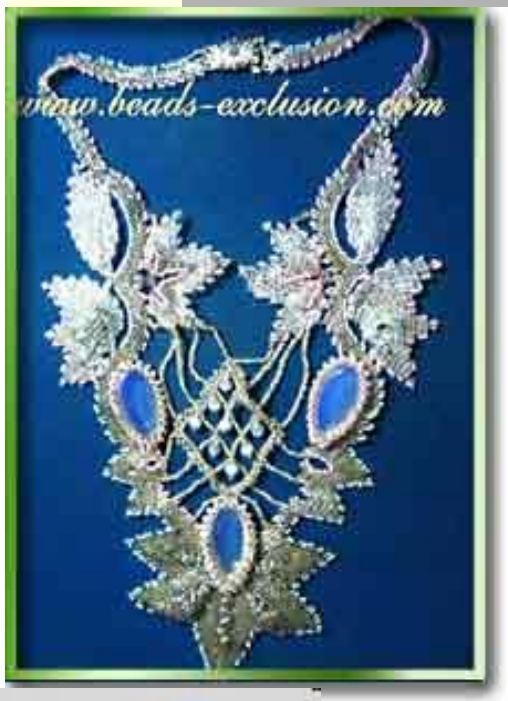

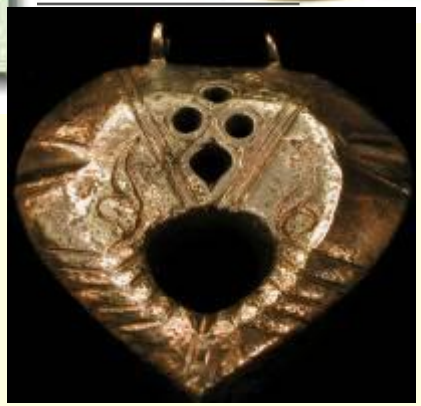

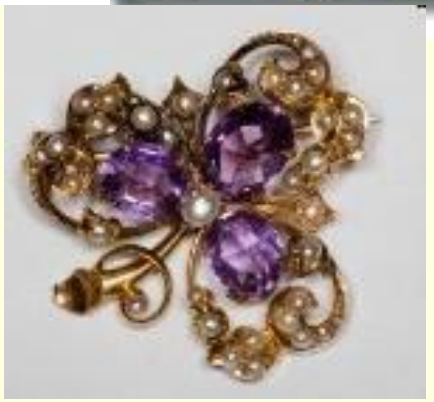

Витражи

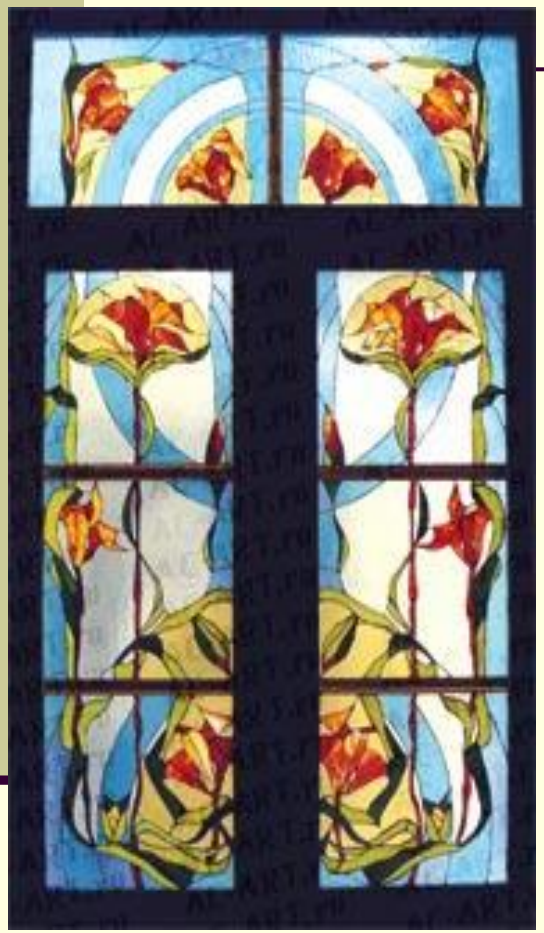

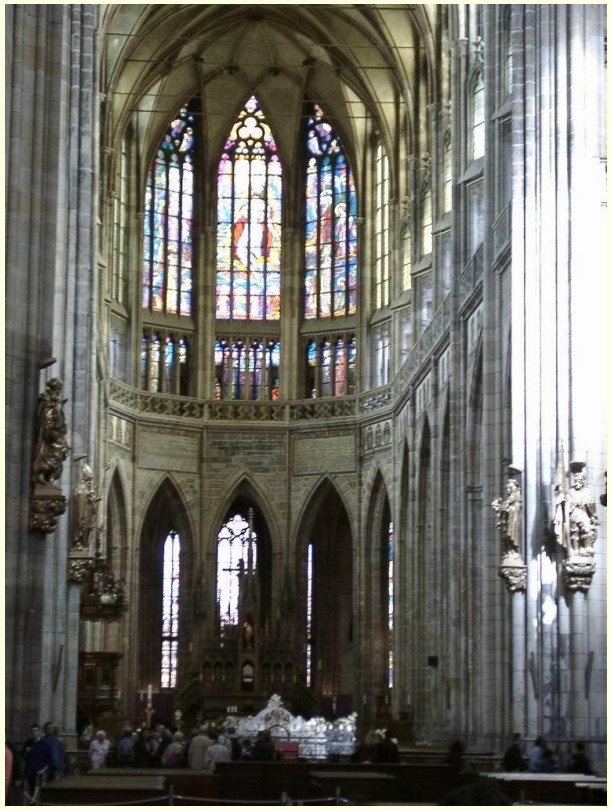

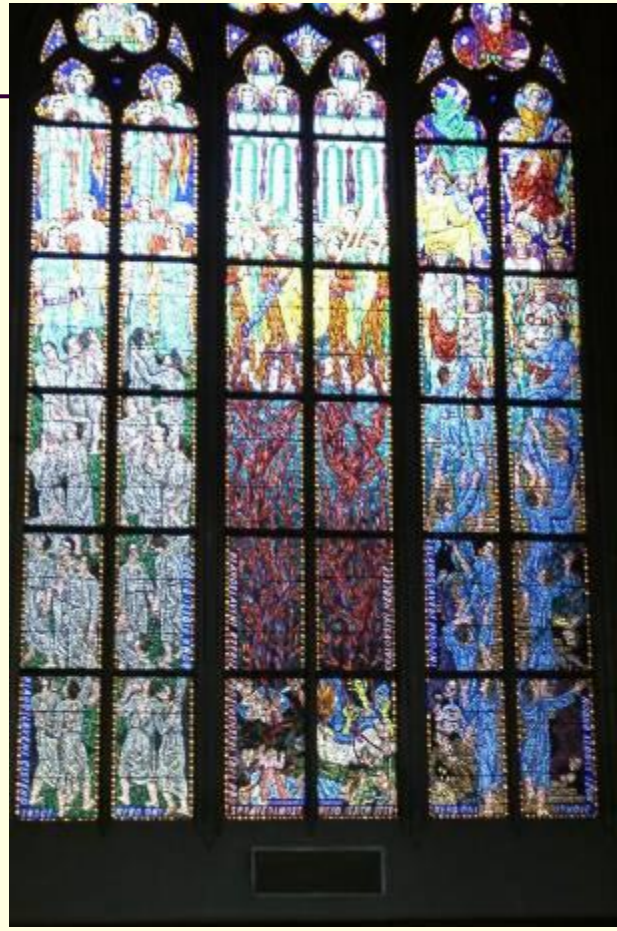

Кованые решетки

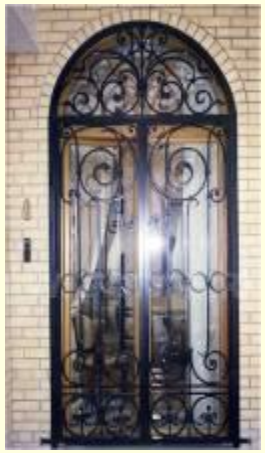

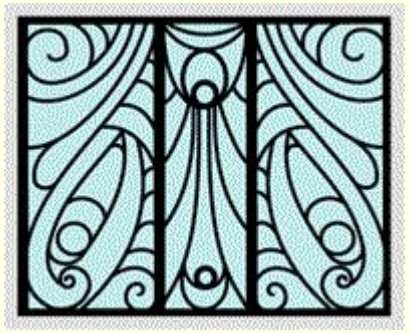

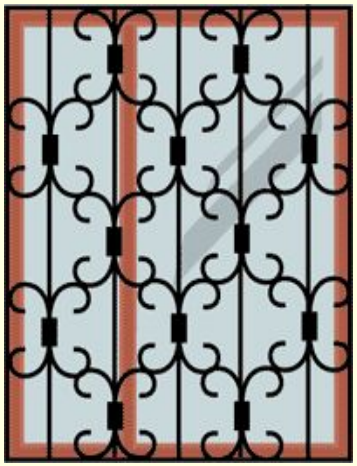

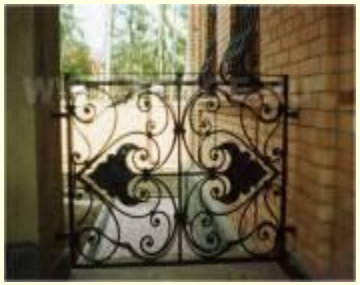

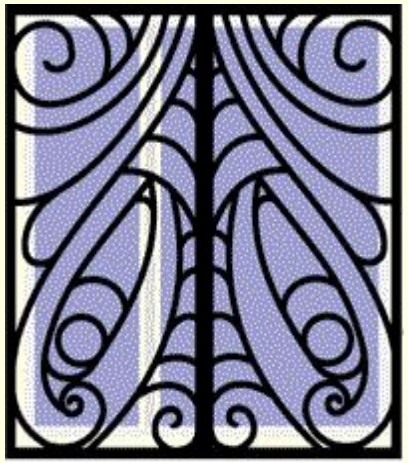

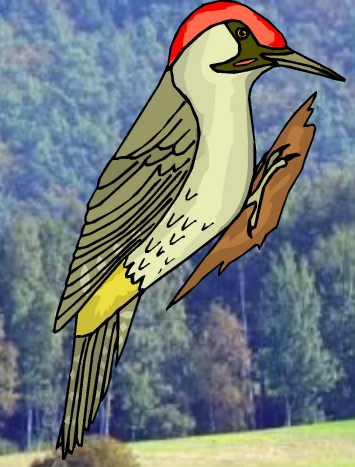

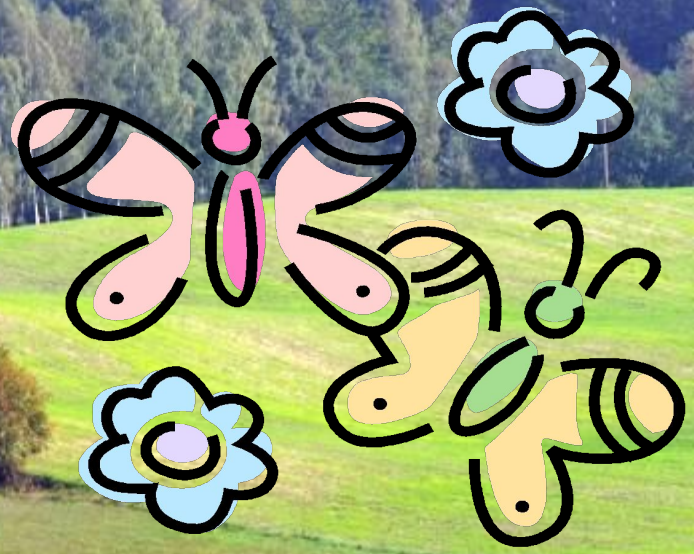

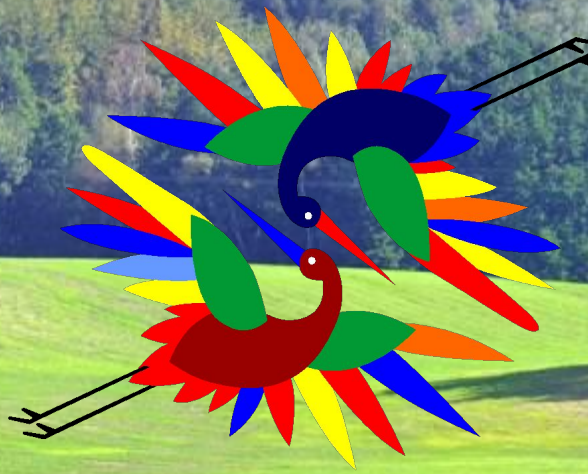

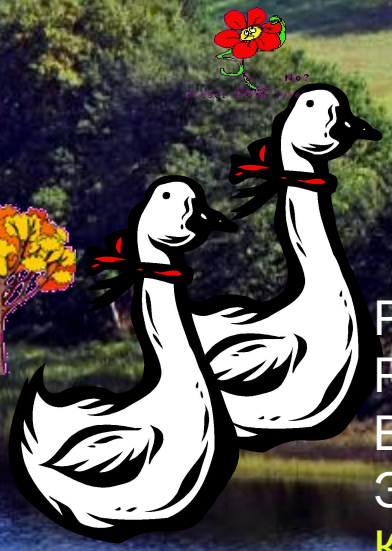

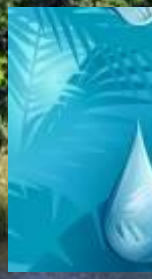

Руки подняли и покачали –Это деревья в лесу.
Руки подняли, кисти встряхнули –Ветер сбивает росу.
В стороны руки, плавно помашем -
Это к нам птицы летят.
Как они сядут, тоже покажем – Руки отводим назад.
Как головою между листвою Дятел деревья долбит,
Как на рыбалку и вперевалку Гусь за гусыней спешит.
Вот удивились, остановились Гуси у самой реки.
Голову выше, тихо, неслышно Сядем, как мотыльки.

Определить фигуры:

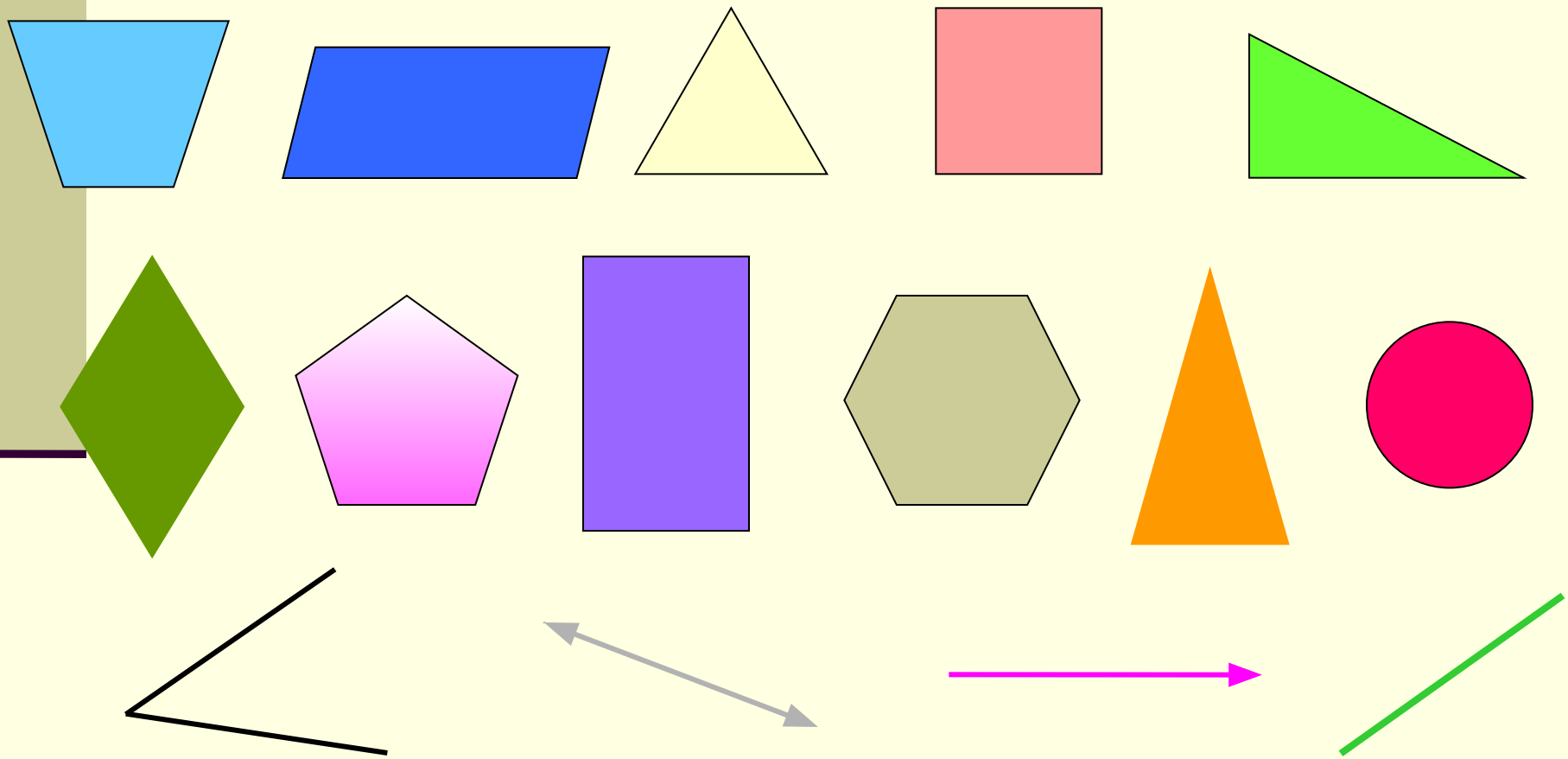

- обладающие центральной симметрией и указать их центр;
- обладающие осевой симметрией и указать ось симметрии;
- имеющие обе симметрии.

Фигуры, обладающие центральной симметрией	Фигуры, обладающие осевой симметрией	Фигуры, имеющие обе симметрии
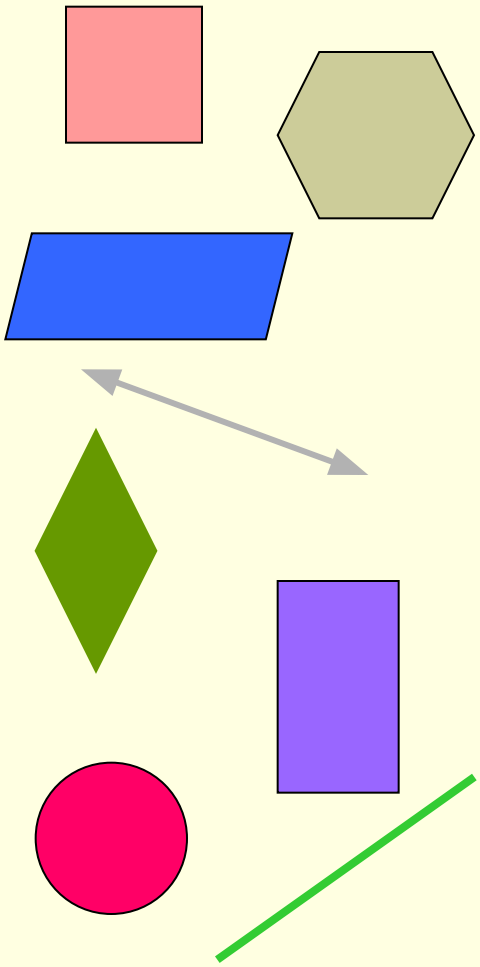	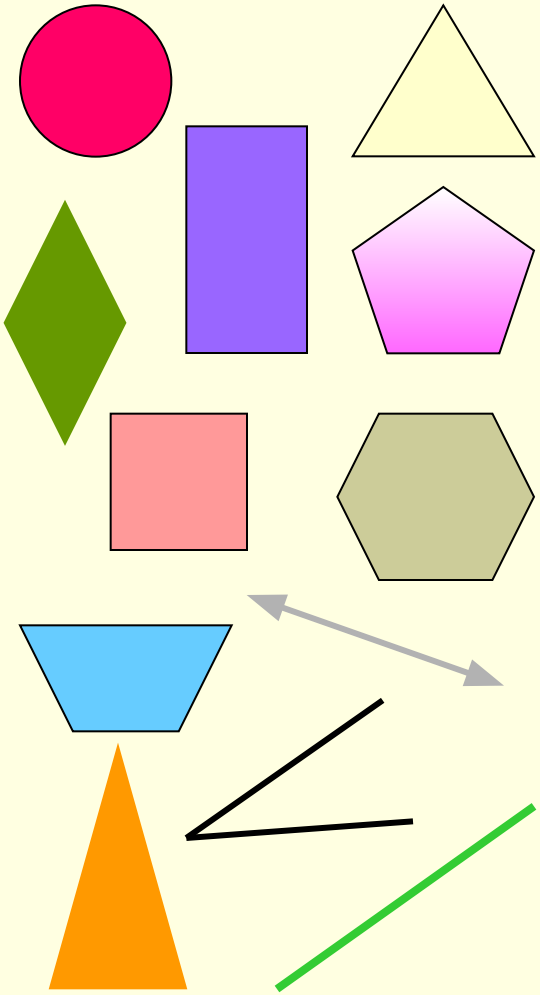	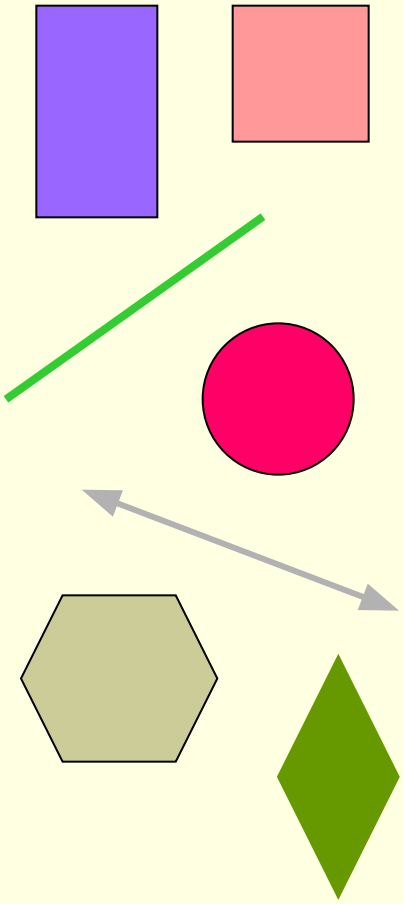

СНЕГОК

КОНЕК

ОКНО

СЕНО

ЗВОНОК

СОК

НОС