Урок математики 4 класс УМК «Школа 2100»

Автор:
Михайлова Татьяна Ивановна
учитель начальных классов,
МБОУ «СОШ № 2 с углубленным изучением отдельных предметов»,
город Лысьва, Пермский край
mixailovatania@mail.ru

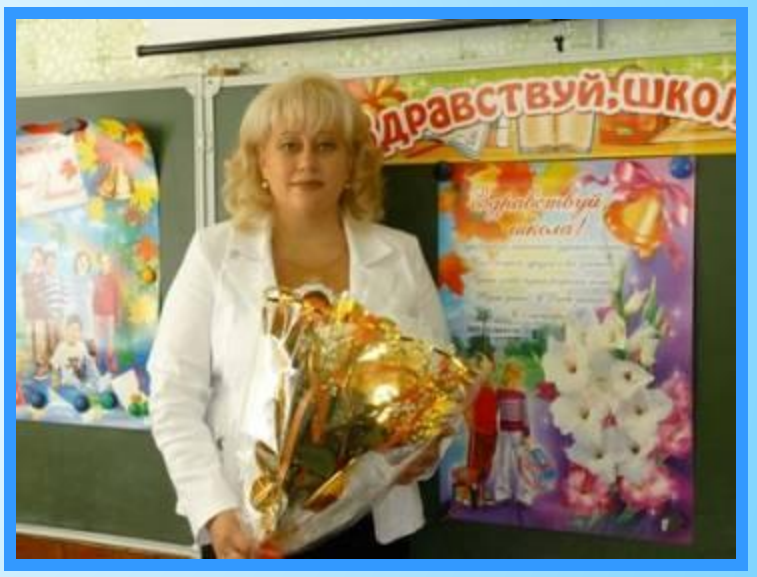

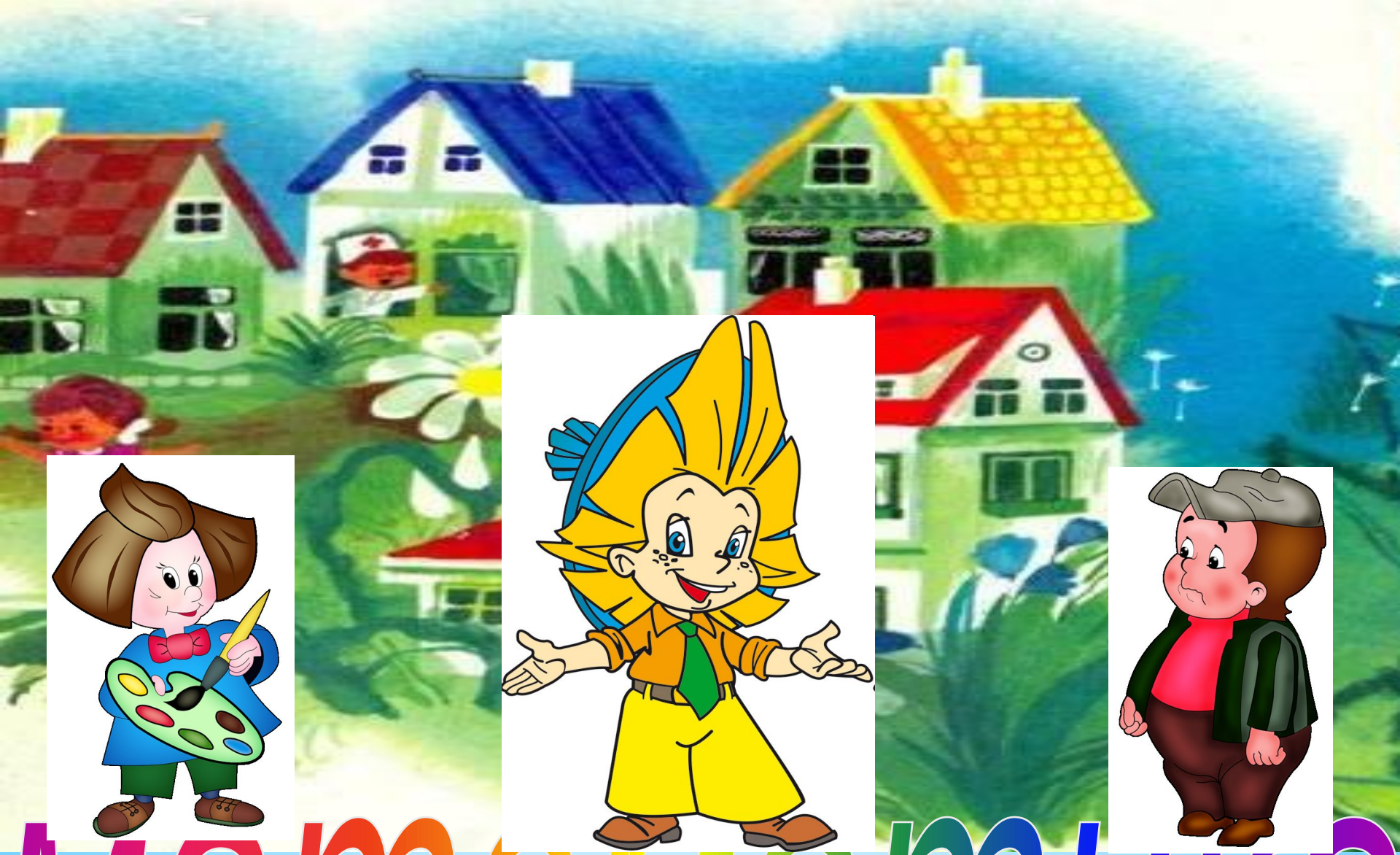

Математика

Расположи ответы в порядке убывания

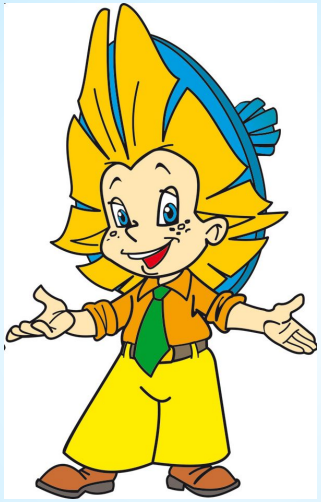

42: 3 х 5 О

72: 6 х 2 И

14х 6 : 7 Н

18х 3 :27 Т

48: 3 х 4 Р

15 х 6: 18 А

68: 4 х 3 Д

76: 19 х 18 К

96: 24 : 4 А

80: 16 х 13 О

72	70	65	64	51	24	12	5	2	1
К	О	О	Р	Д	И	Н	А	Т	А

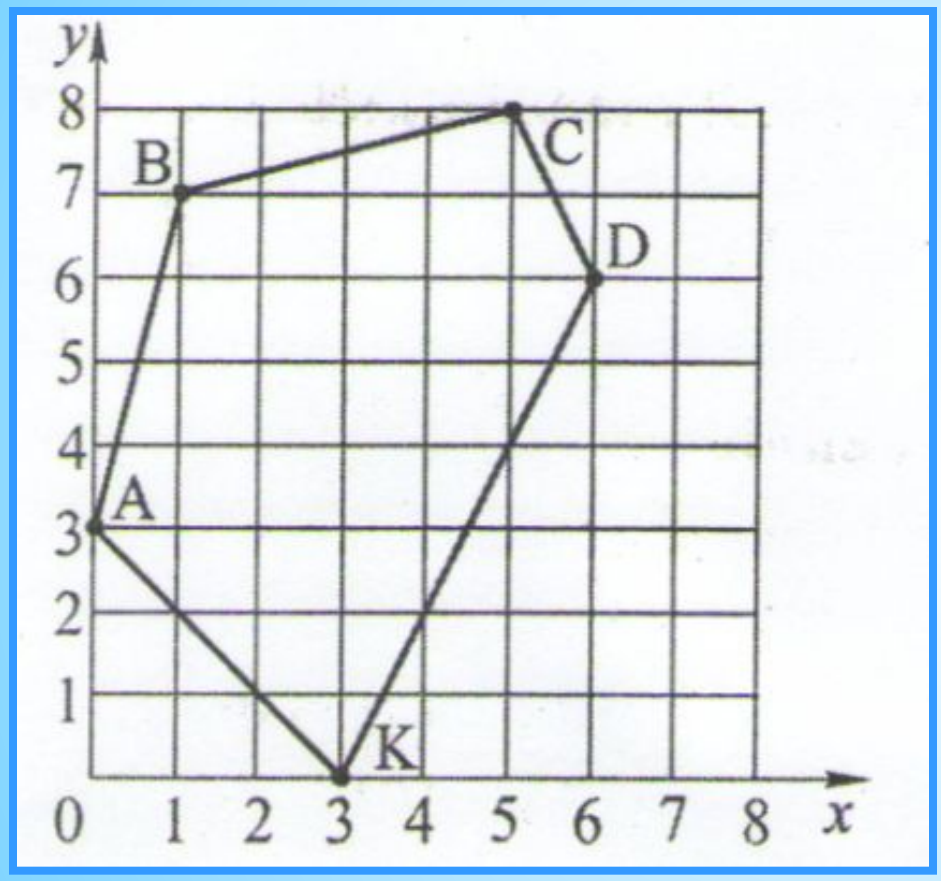

Укажите координаты вершин многоугольника

A (0;3)

B (1;7)

C (5;8)

D (6;6)

K (3;0)

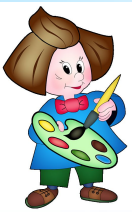

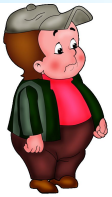

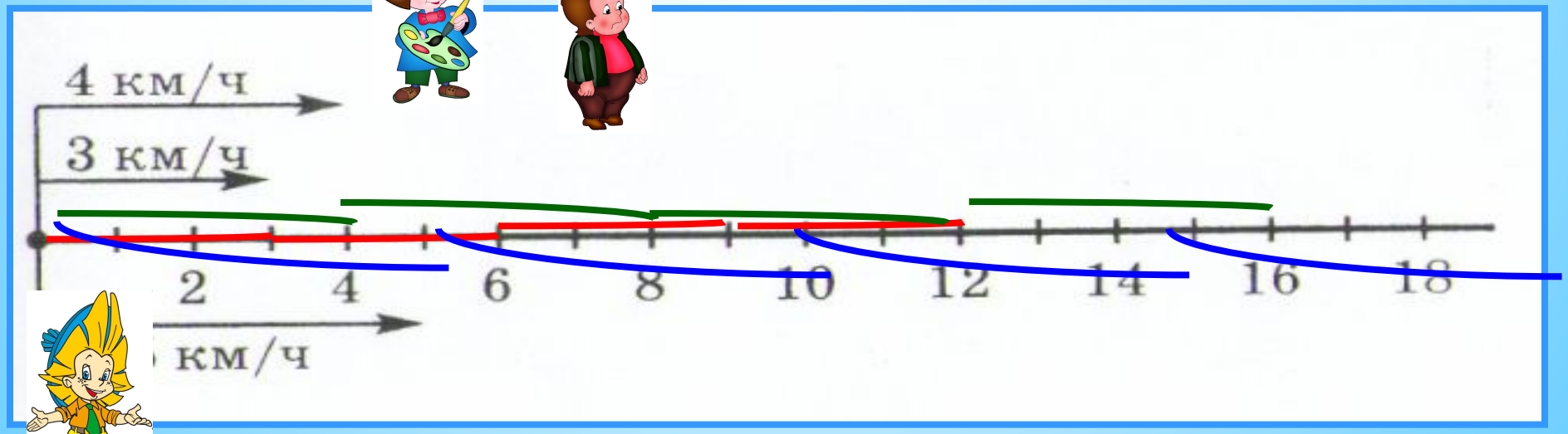

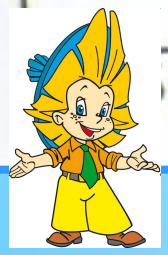

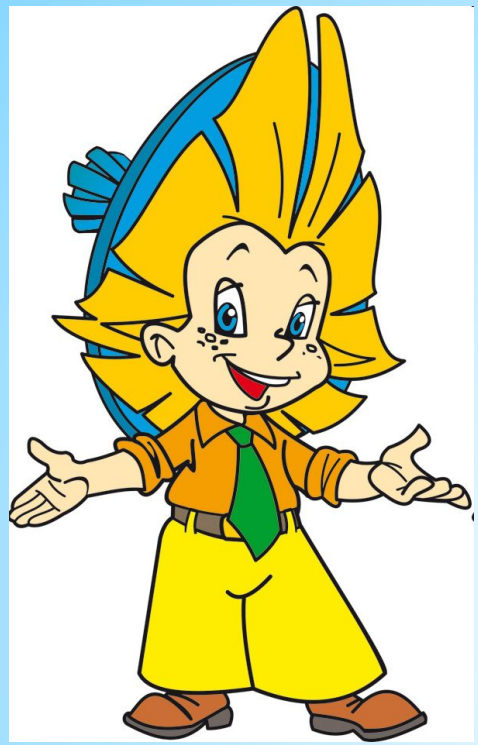

Сиропчик, Тюбик и Незнайка вышли одновременно из Солнечного города по одной дороге со скоростями соответственно 3 км/ч,4км/ч и 5км/ч. Изобрази их движение на координатном луче и определи расстояние между малышами через 4 ч после начала движения.

учебник
С. 69

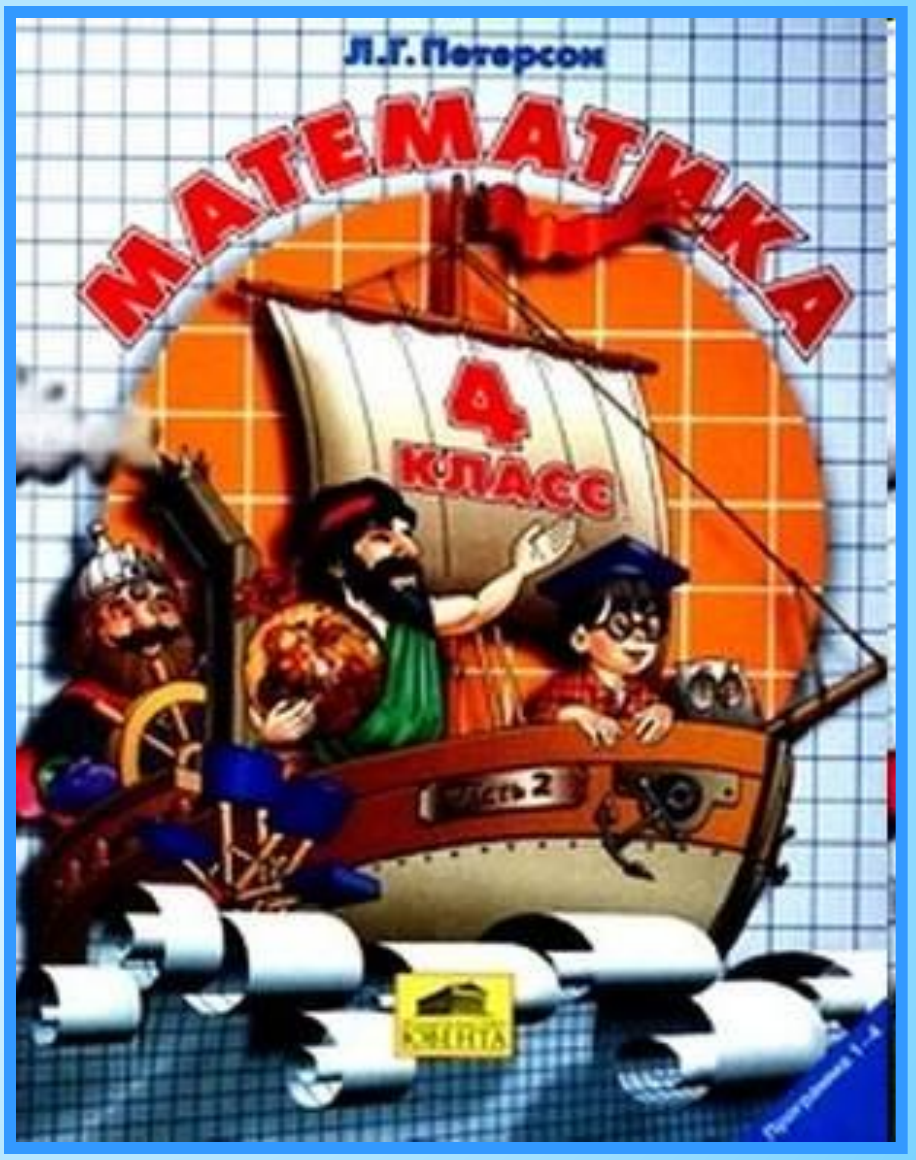

Тема урока:

График движения

Цель:

- Познакомиться с графиком движения
- Научиться строить график движения
- Анализировать график движения

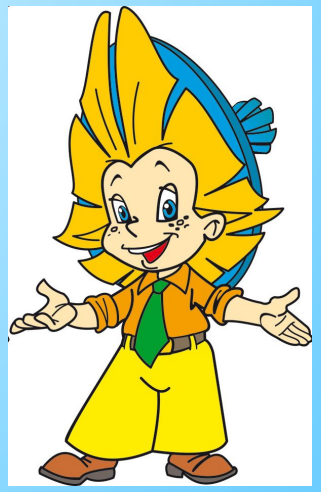

График движения

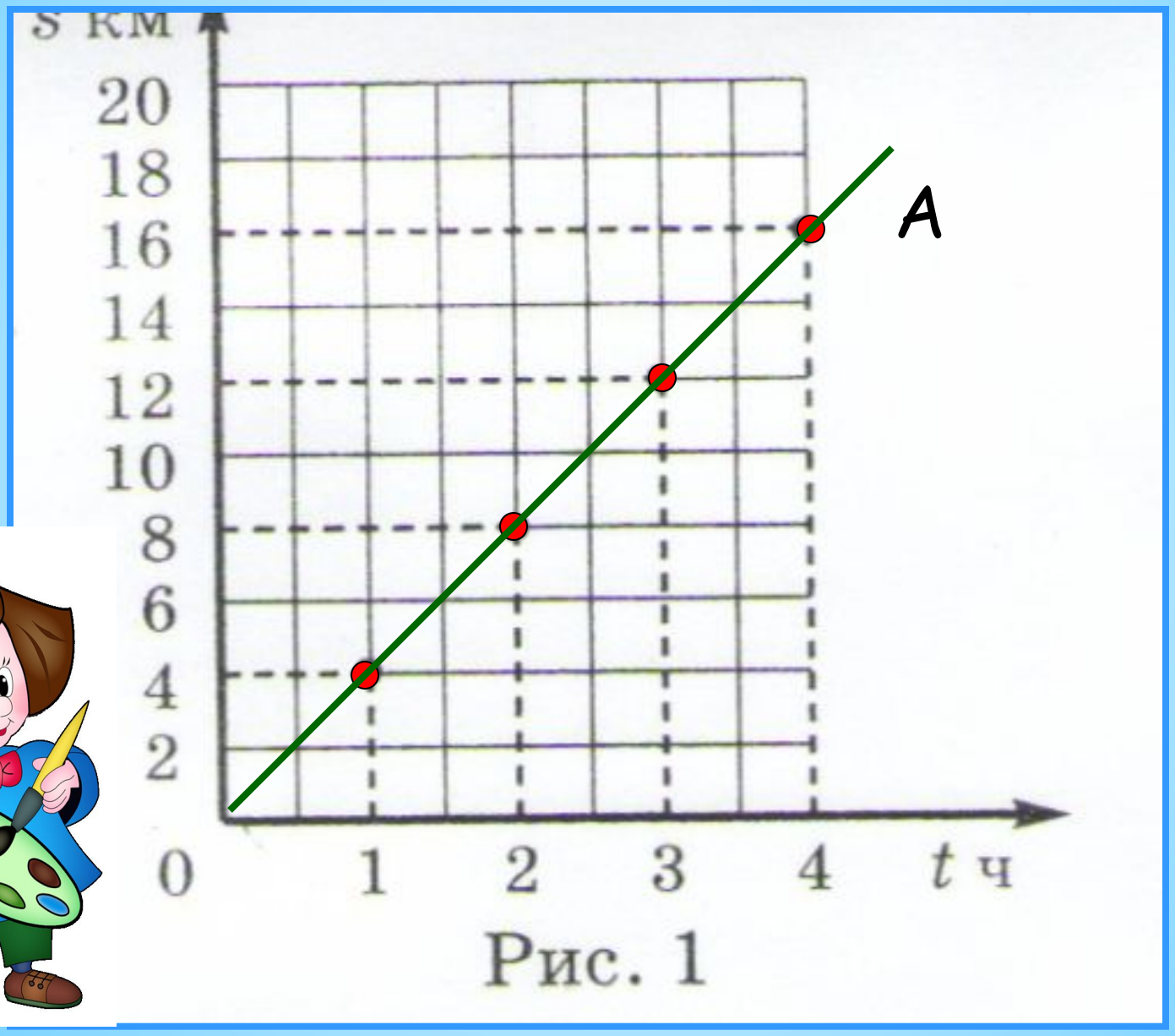

Рис. 1

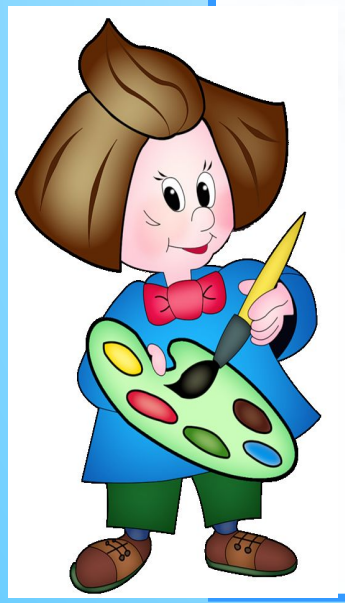

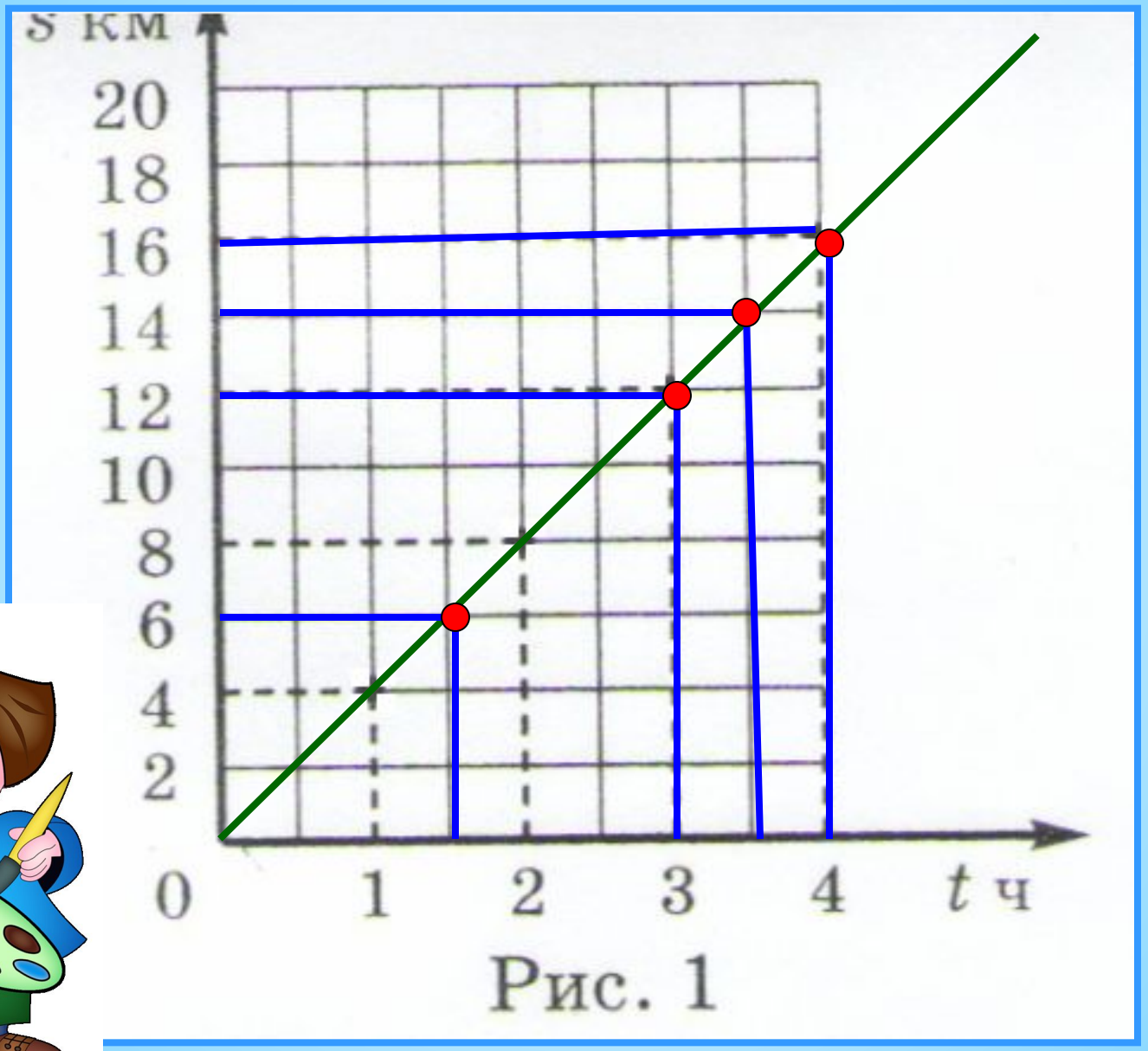

Рис. 1

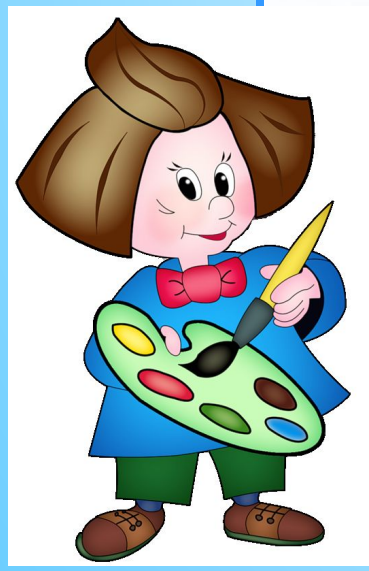

Самостоятельная работа

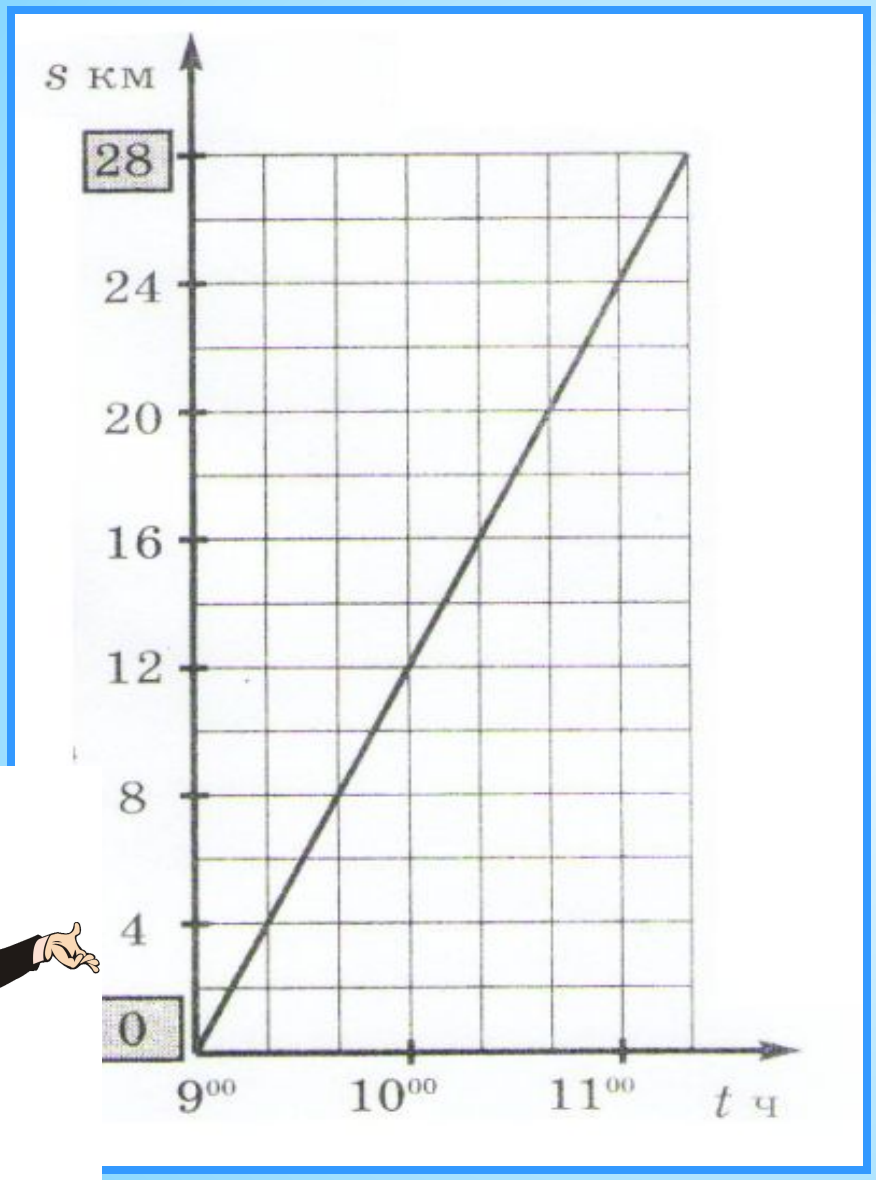

9 ч

12ч 20 мин

28 км

нет

12 км/ч

8 км

16 км

24 км

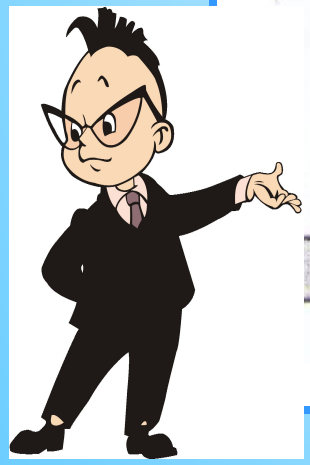

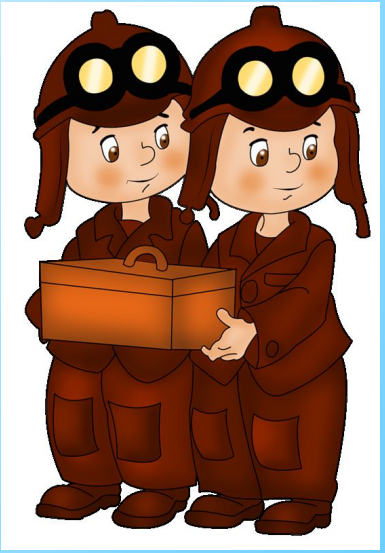

Тема урока:

График движения

Цель:

- Познакомиться с графиком движения
- Научиться строить график движения
- Анализировать график движения

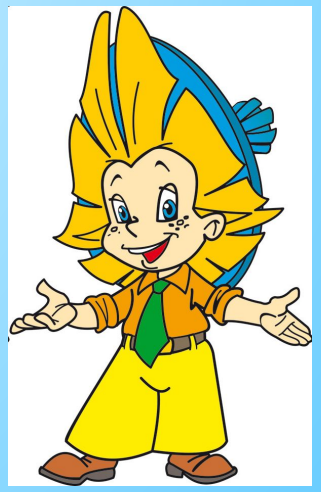

Рефлексия

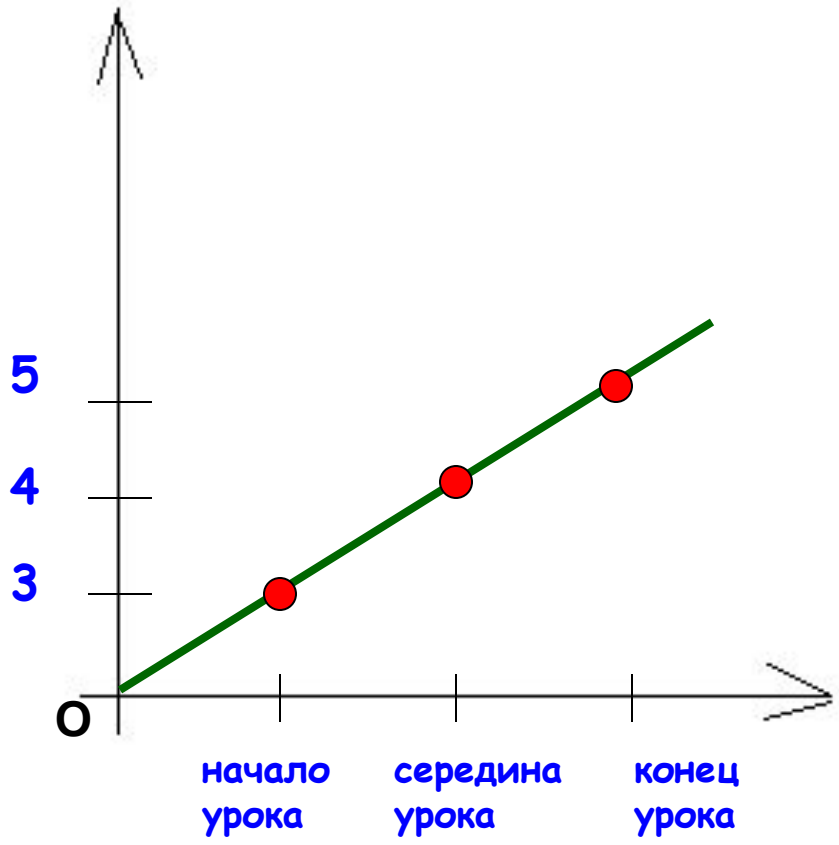