Конкурсный урок математика 2 класс

Учитель начальных классов
МОУ многопрофильная гимназия № 12 г. Читы
Позднякова Елена Николаевна

Лена

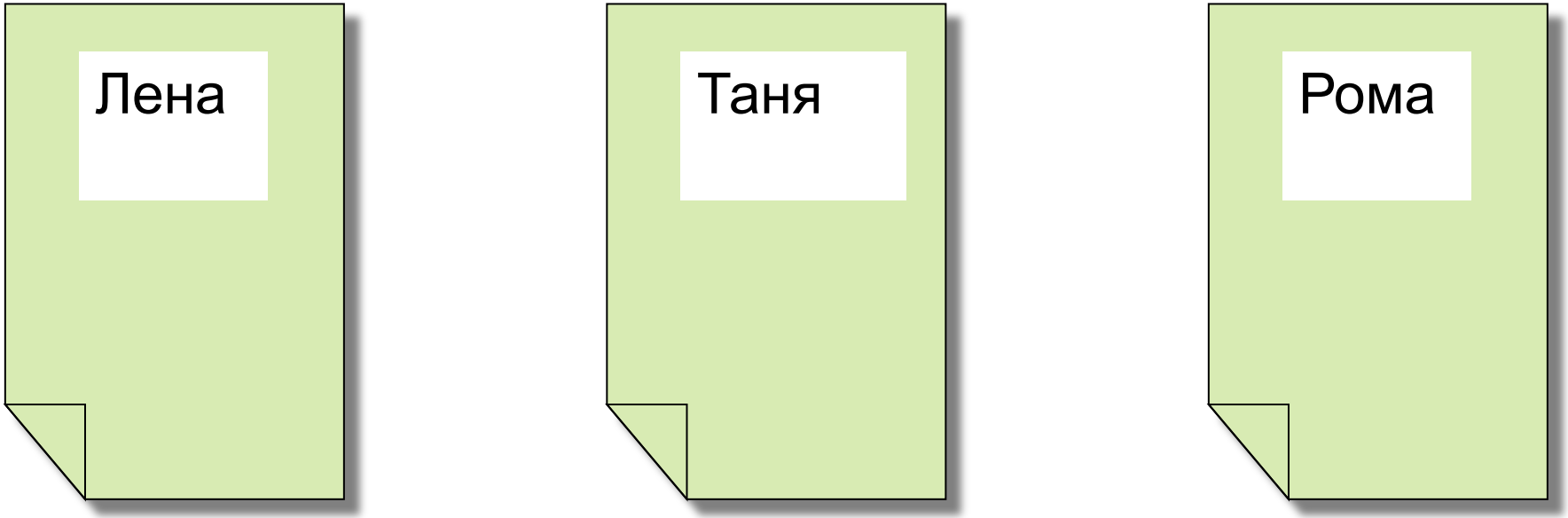

У Ромы не «3», а у Лены не «3» и не «5».

Кто какую отметку получил?

Проверь себя!

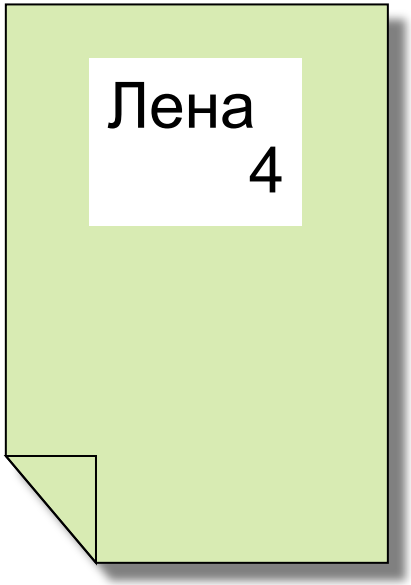

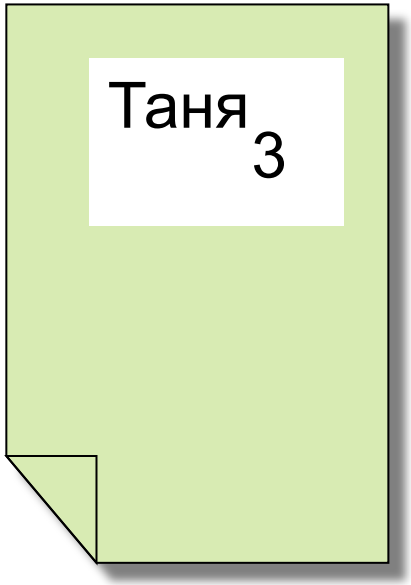

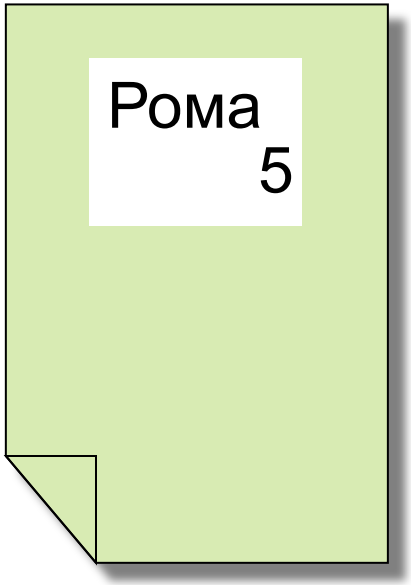

Запомни!

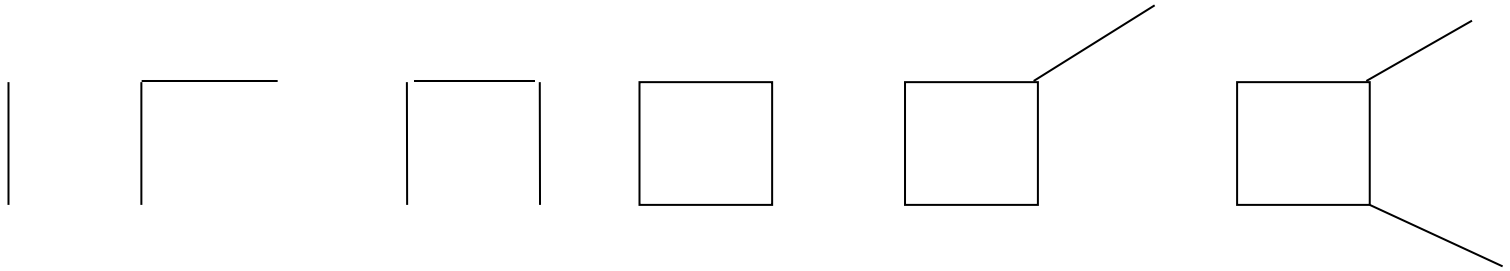

Проверь себя!

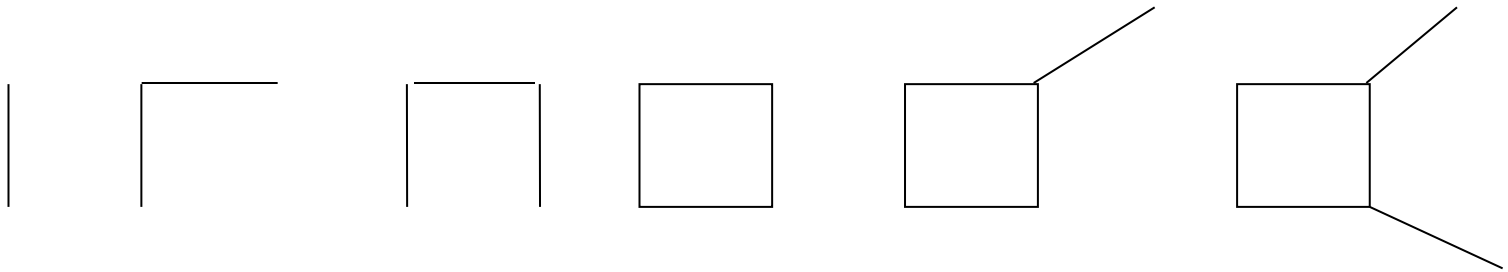

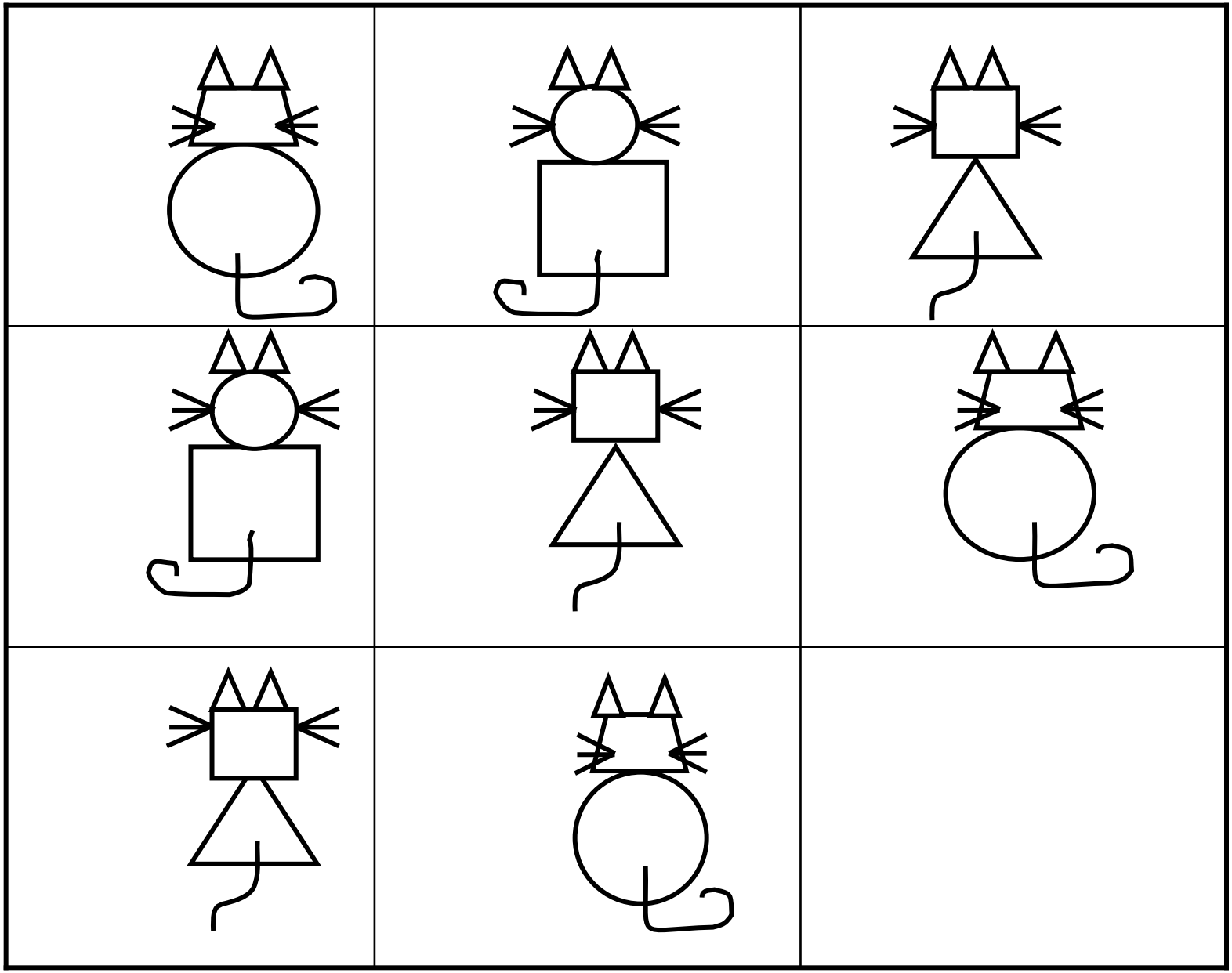

Проверь себя!

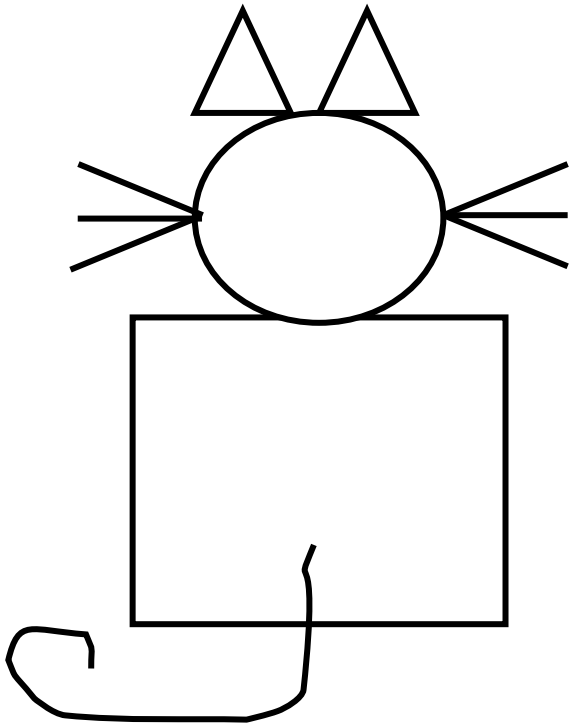

Какую из этих схем составила Таня?

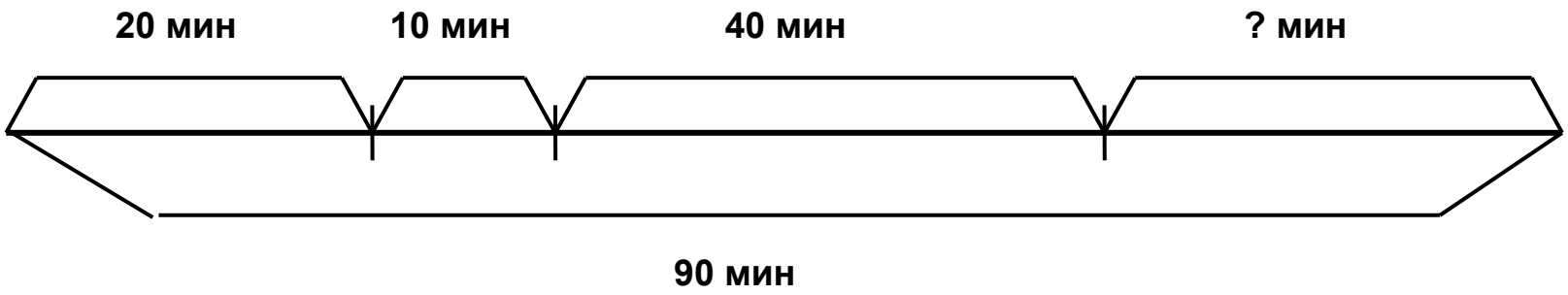

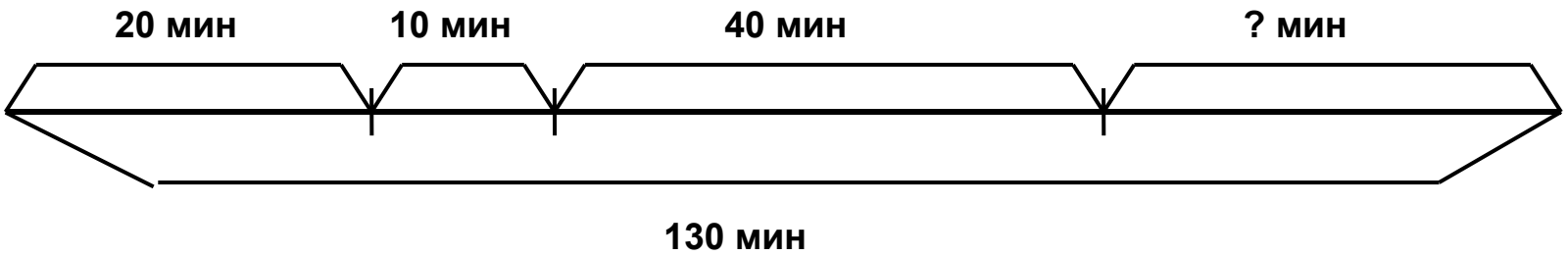

I способ:

$$90 - (20 + 10 + 40) = 20 \text{ (мин)}$$

II способ:

$$90 – 20 – 10 – 40 = 20 \text{(мин)}$$

III способ:

$$20 + 10 + 40 + X = 90$$

$$70 + x = 90$$

Волшебник Ум!

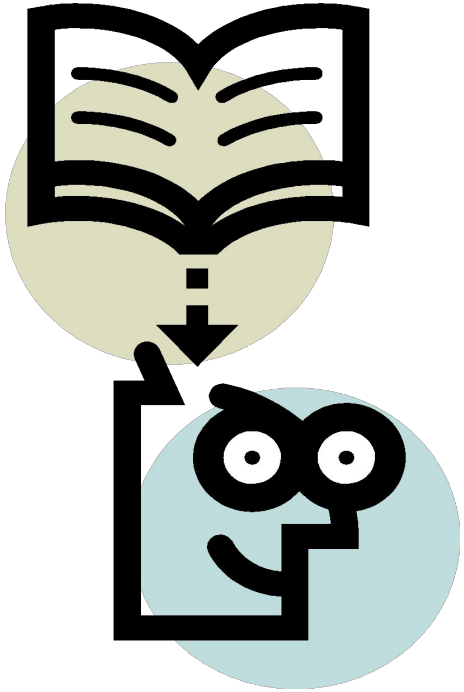

Цените этого волшебника, но не позволяйте ему лениться, тренируйте его – у него неограниченные возможности. И если вы с ним подружитесь, то он поможет вам открывать тайны, а их так много.