Они подарили радость детям

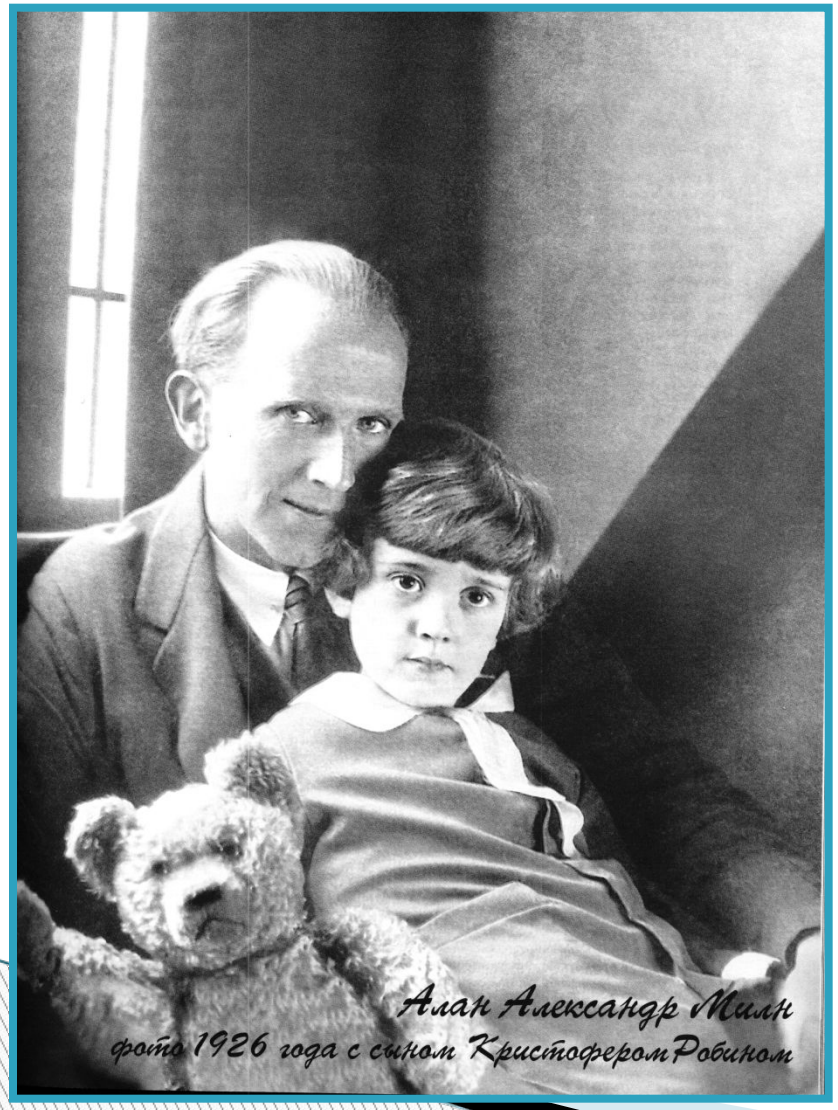

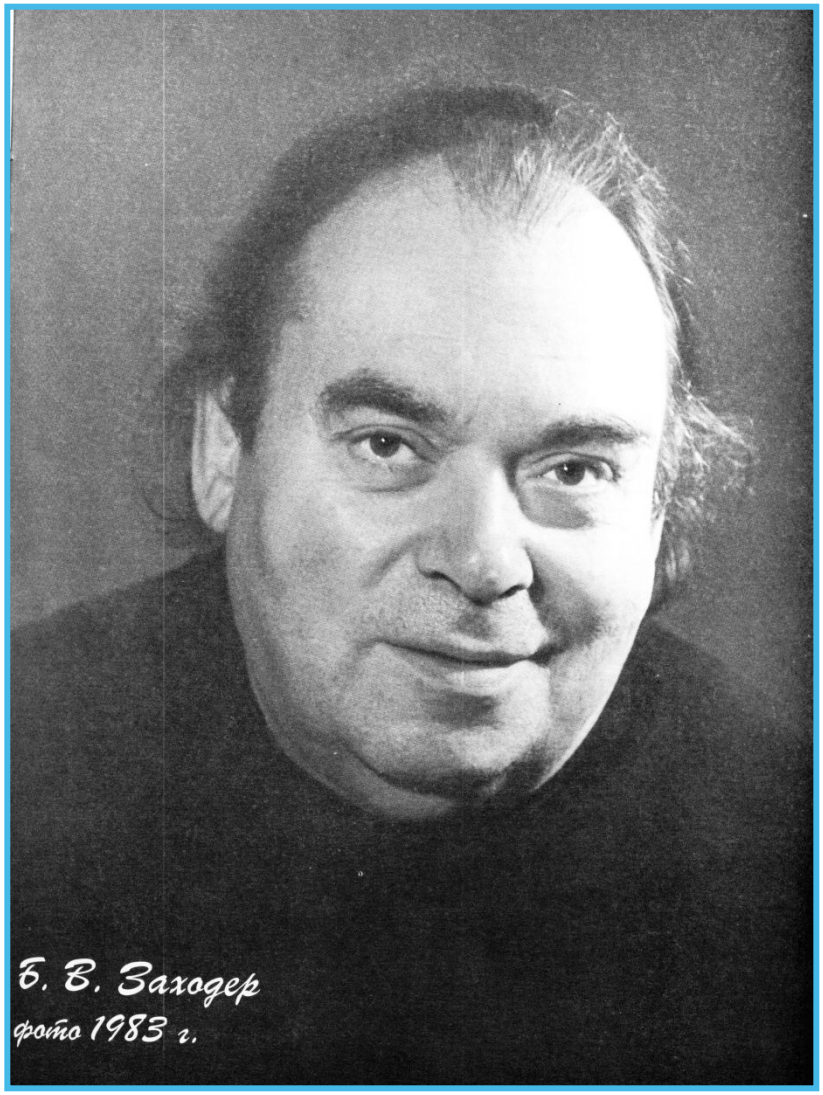

Жёлтая сказка осени заканчивалась,приближалась зима…

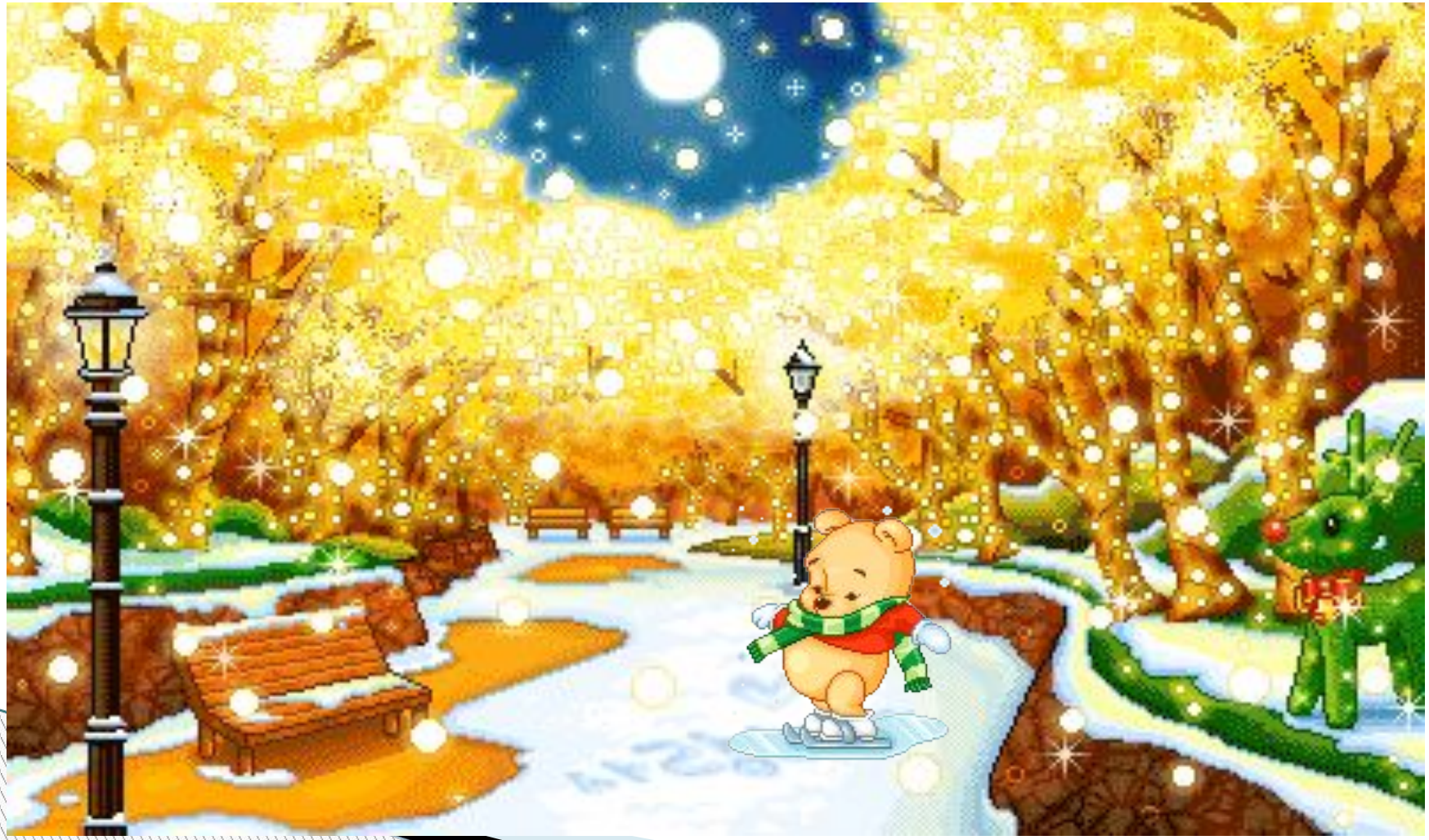

«Новогодние приключения Винни-Пуха и его друзей»

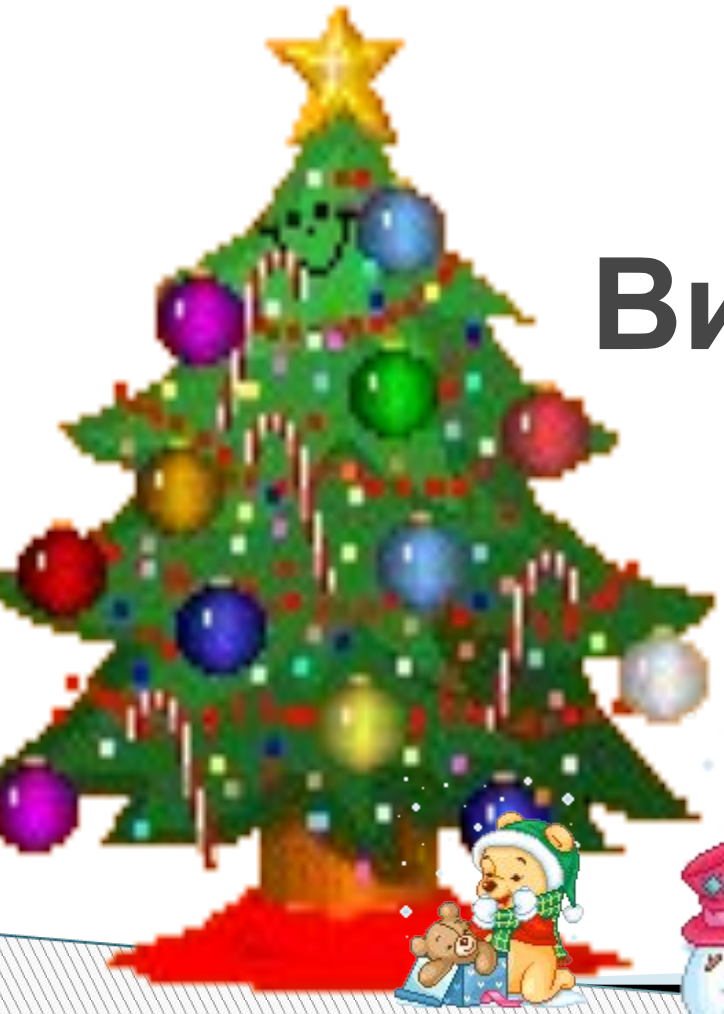

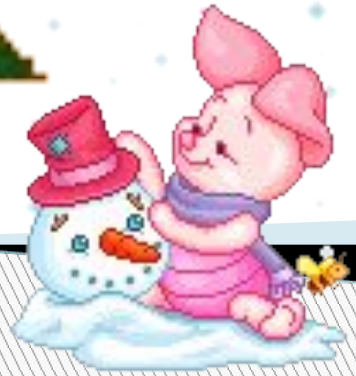

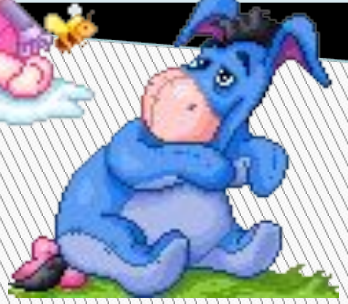

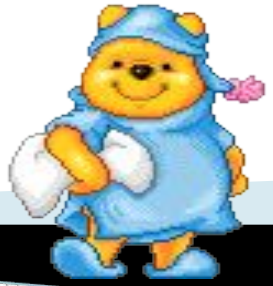

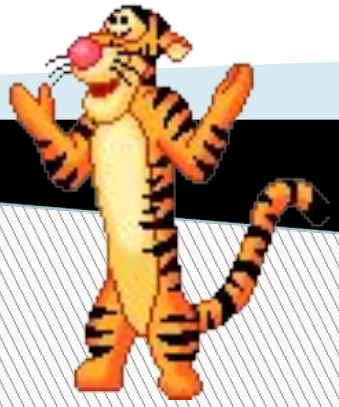

Математическая сказка.

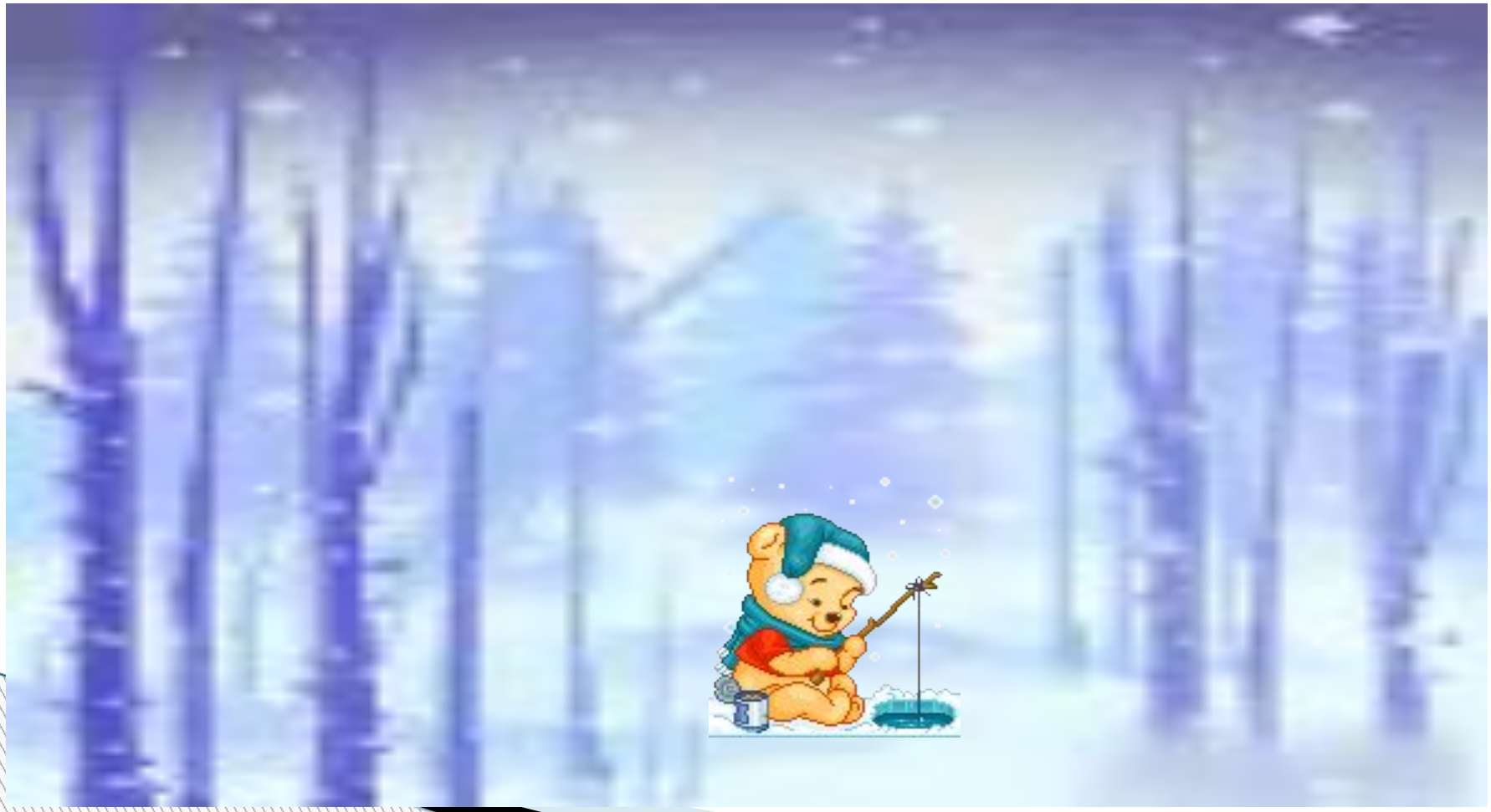

Повезло же Винни-Пуху,
У реки сидит не зря:
5карасиков в ведёрке и 4 пескаря

Тема урока: "Состав числа 9"

Разбейте фигуры на группы:

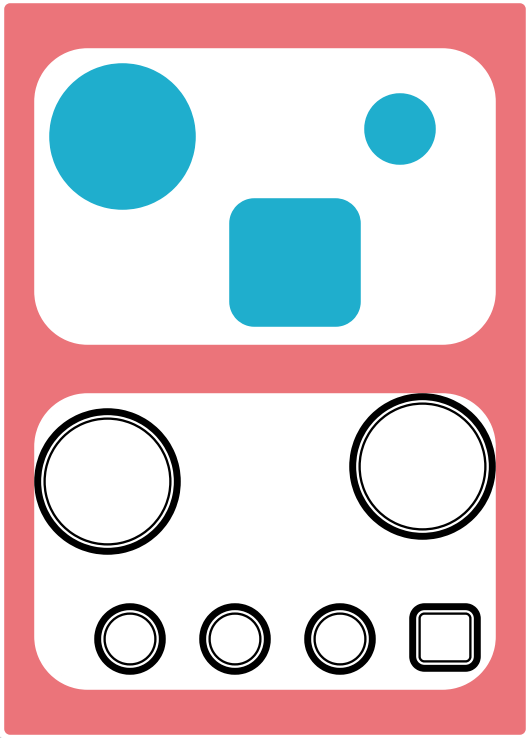

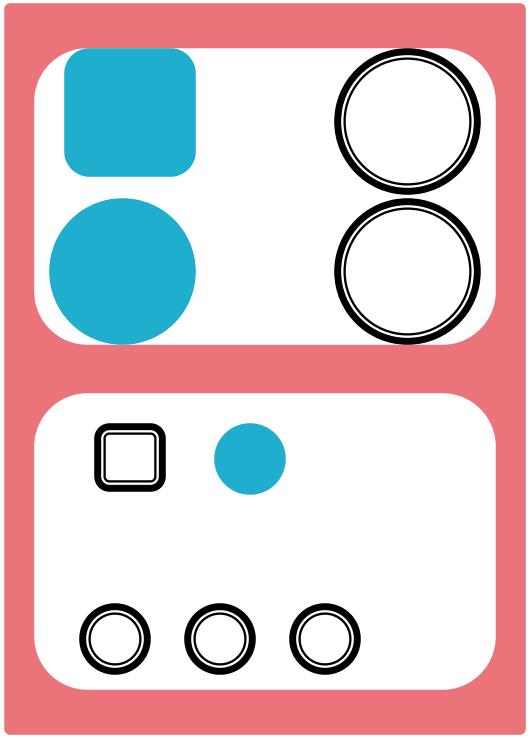

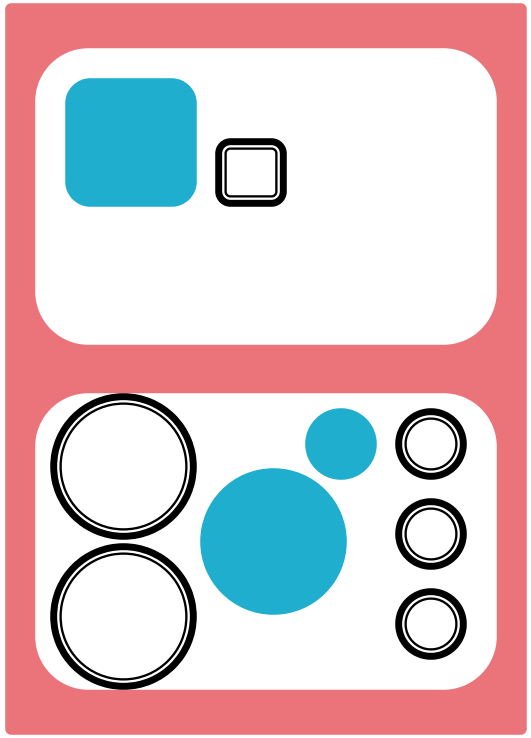

- а) по цвету; б)по размеру; в)по форме.

СДЕЛАЙ СНЕГОВИКА!

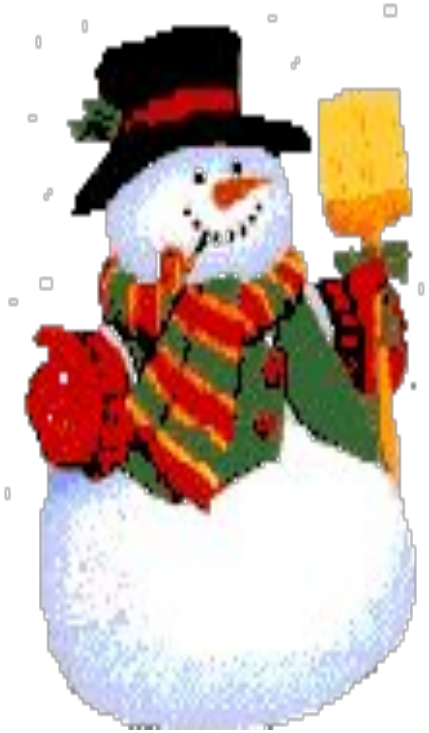

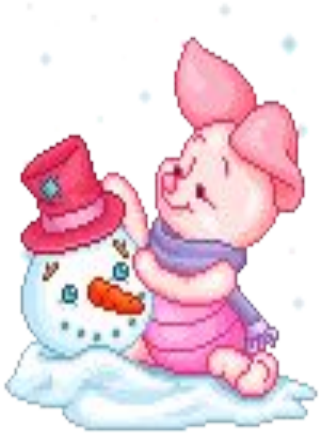

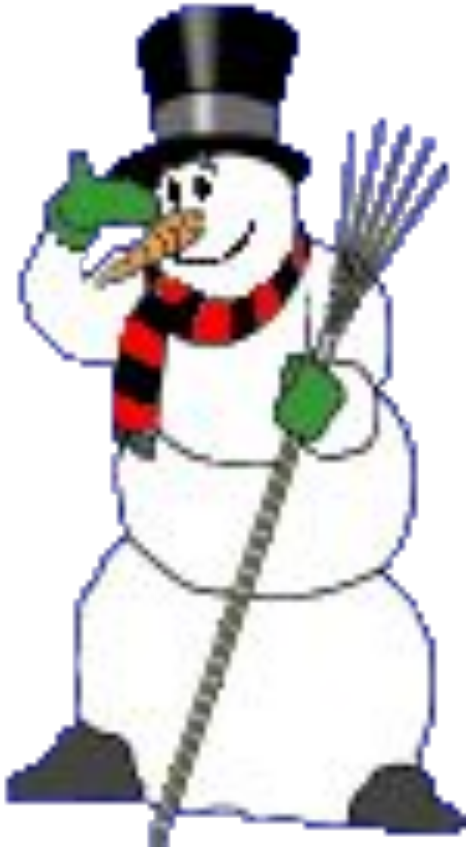

Логические задачи

1.Винни-Пух поселился в квартире на 2-м этаже девятиэтажного дома, потом он захотел жить повыше и перевернул дом.
На каком этаже теперь живёт Винни-Пух ?

2.В вазе лежат фрукты ,в том числе 2 яблока .
За обедом друзья Винни-Пуха съели все фрукты .
Сколько яблок съели за обедом?

	9
	8
	7
	6
	5
	4
	3
Винни - Пух	2
	1

	9
	8 Винни-Пух
	7
	6
	5
	4
	3
	2
	1

«Пора наряжать ёлку!»-подумал Винни-Пух.

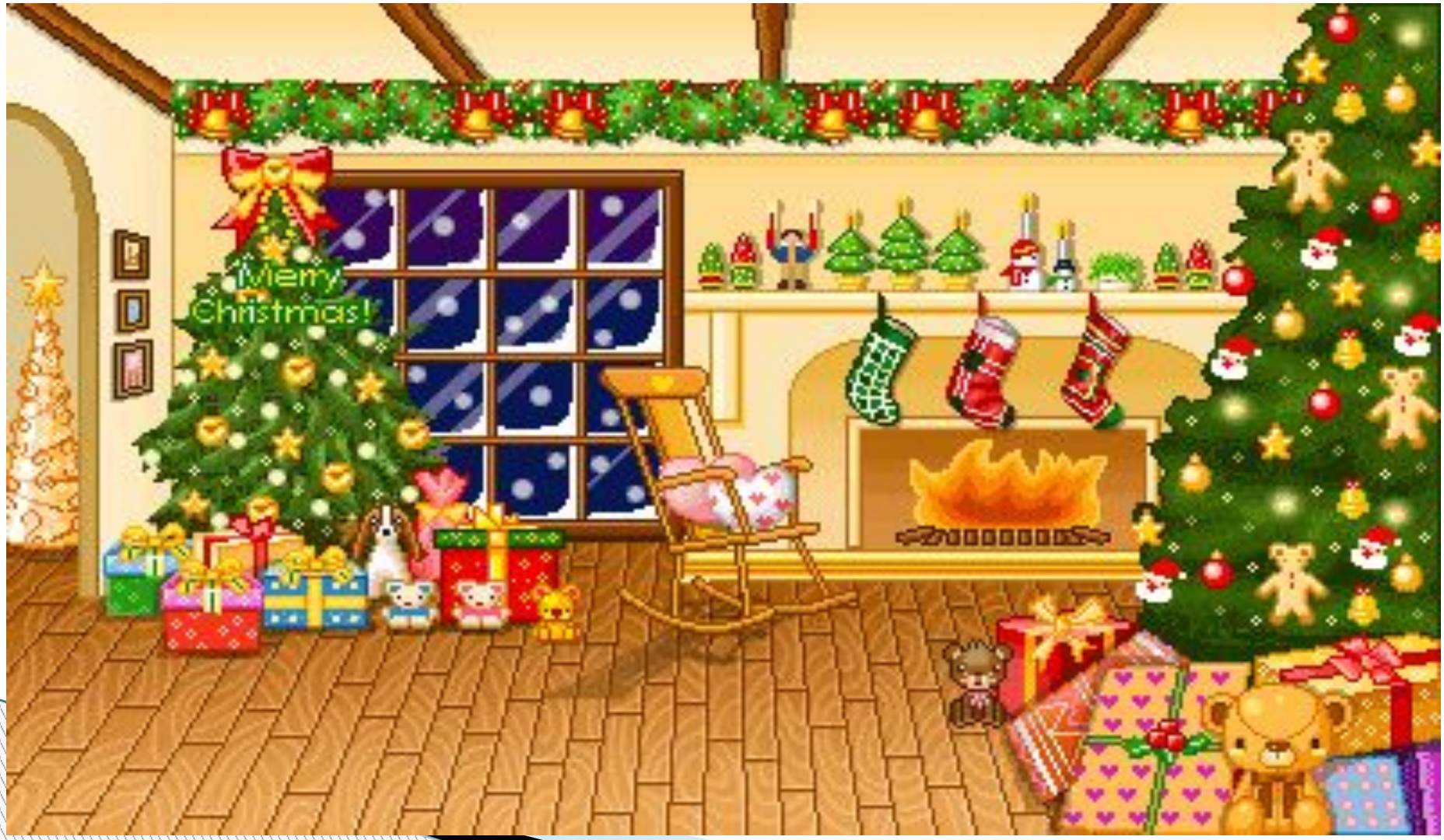

Наряди ёлку!

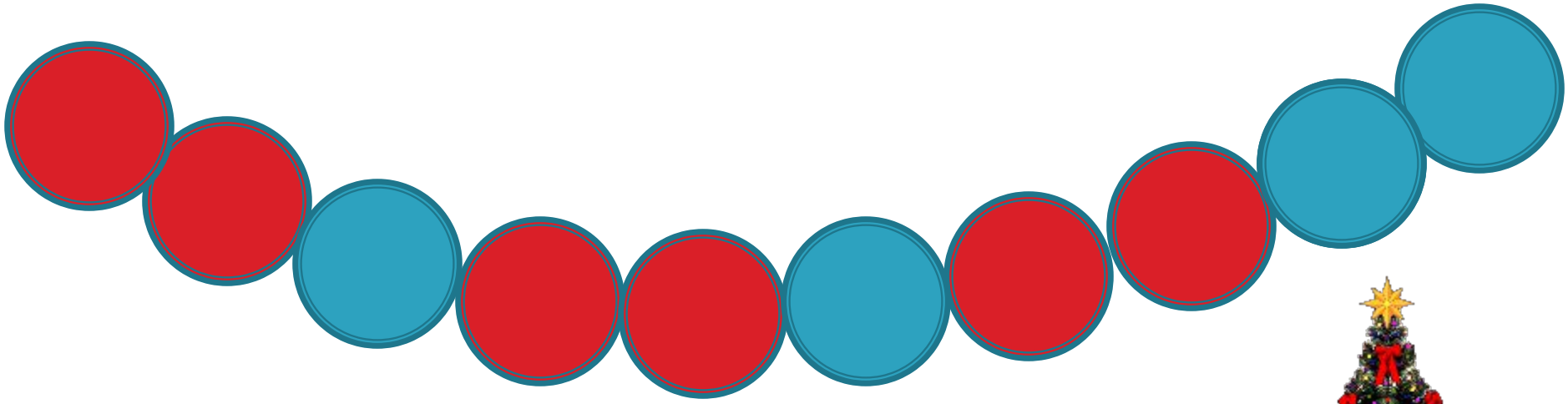

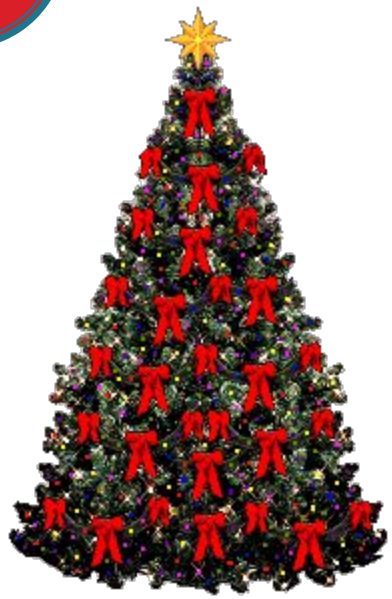

Где нарушена закономерность?

Какой игрушки не хватает?

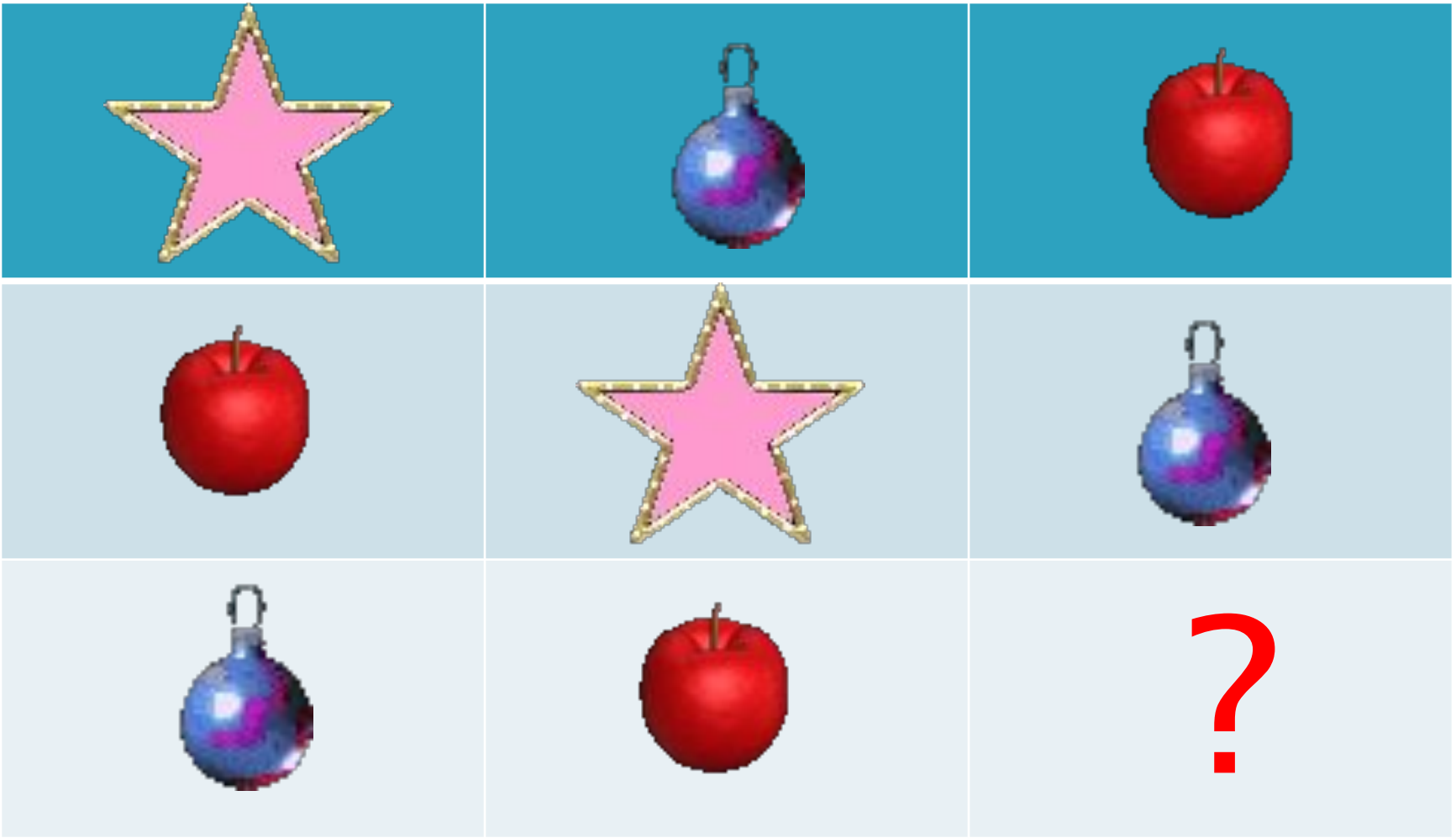

Какой игрушки не хватает?

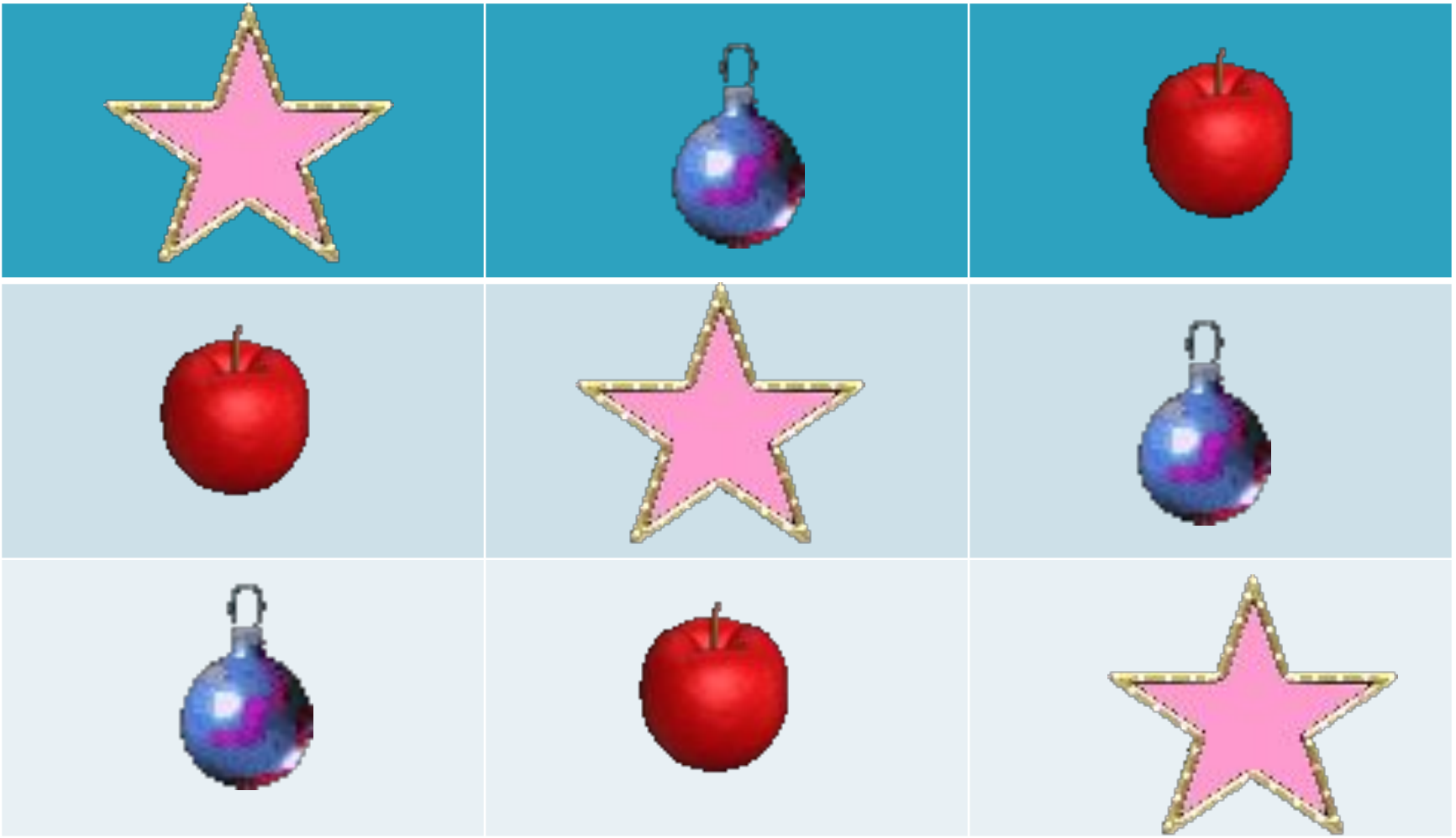

ФИЗКУЛЬТМИНУТКА

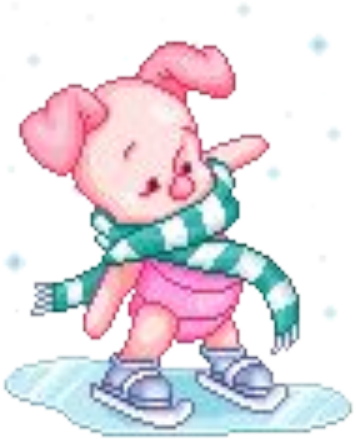

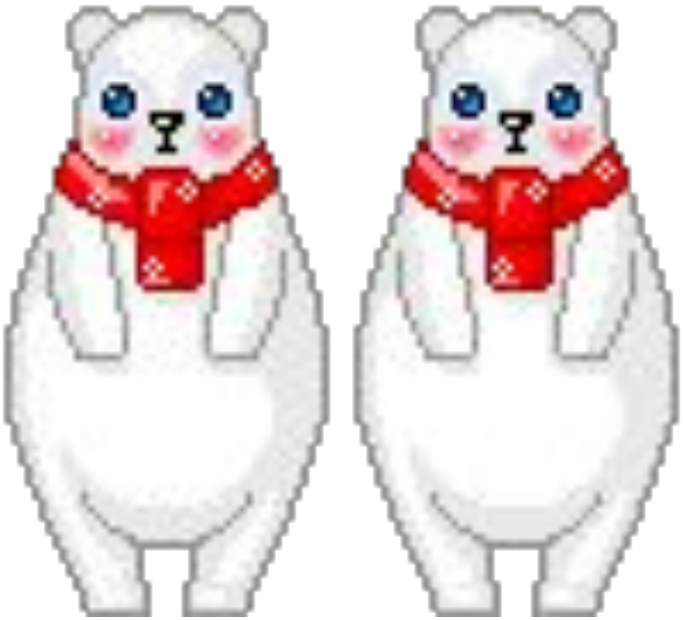

«Мишки! Делаем на «Раз!»
Руки в стороны сейчас.
Ну а дальше, на « Раз-два!»
Закрываем мы глаза.»

ФИЗКУЛЬТМИНУТКА

Сколько звёздочек у нас, мы подпрыгнем столько раз

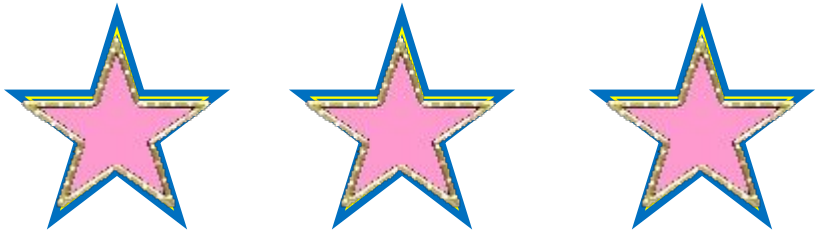

Сколько ёлочек зелёных ,столько сделаем наклонов

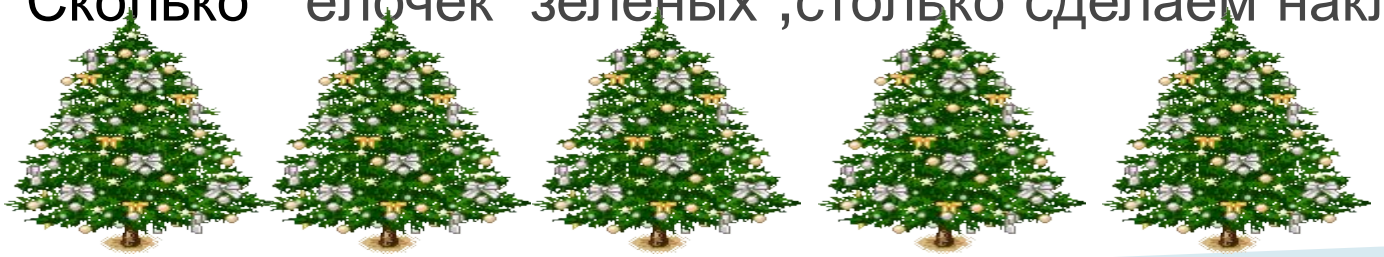

Сколько красненьких флажков ,столько сделаем хлопков

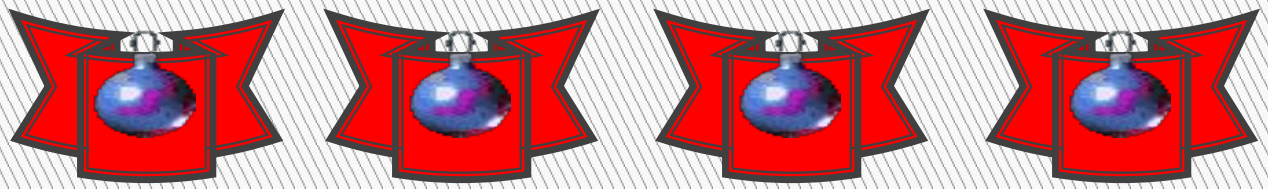

МАСКАРАД

Какие костюмы приготовил Винни-Пух к Новому году?

Хочешь узнать? Заполни таблицу

«Состав числа 9»

8	2	6	4	5	3	7	1
1	7	3	5	4	6	2	8

Мышонок, Пятачок, Дракоша.

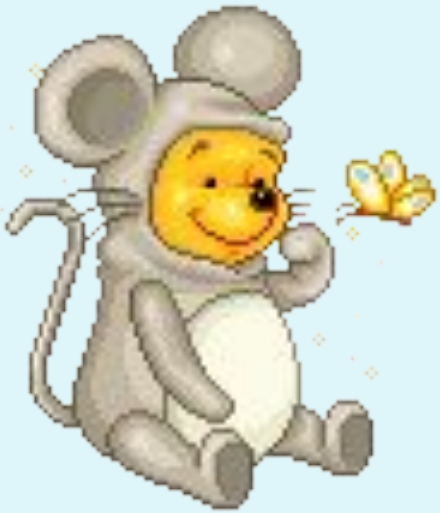

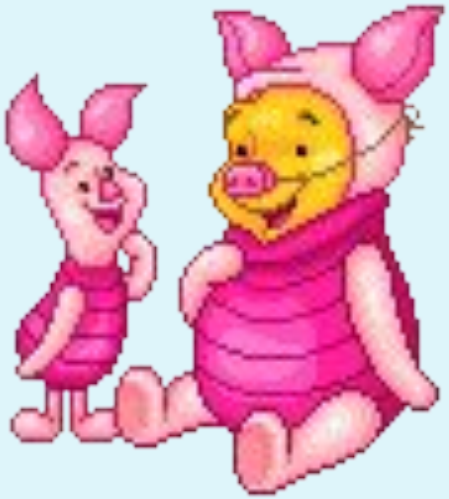

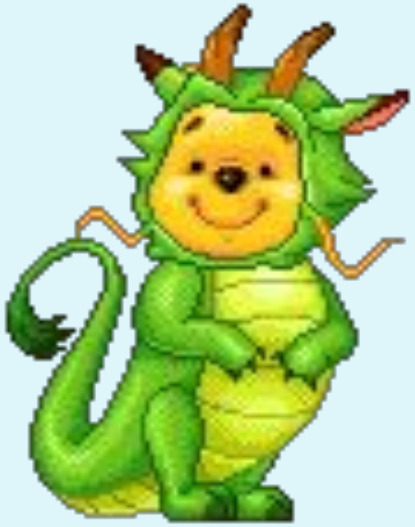

8	2	6	4	5	3	7	1
1	7	3	5	4	6	2	8

Постарайся запомнить!

8+1=9	7+2=9	6+3=9	5+4=9
1+8=9	2+7=9	3+6=9	4+5=9

Проверь себя!

Самостоятельная работа.

С.52 №98.Разбей круги на две группы разными способами и запиши верные равенства под каждым примером.

Какое у вас настроение?

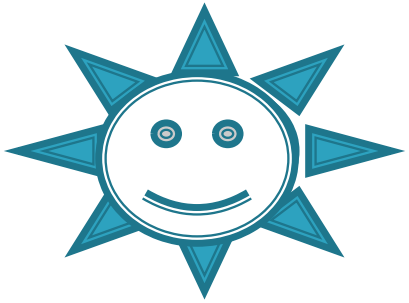

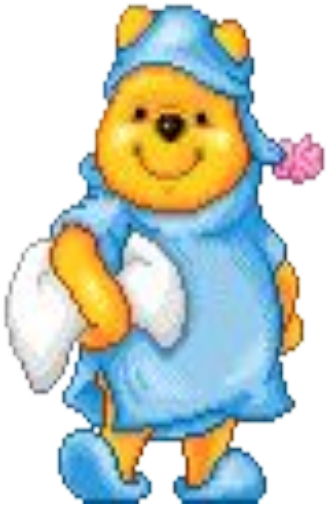

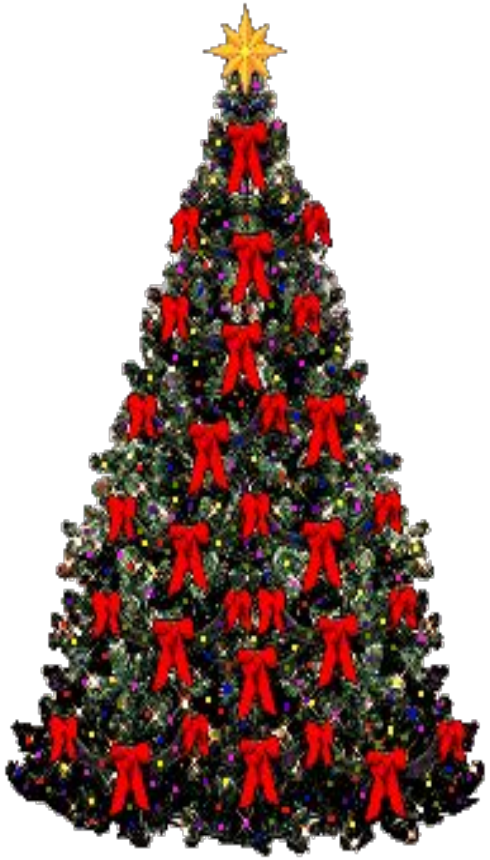

«Желаю удачи!Любите математику!»

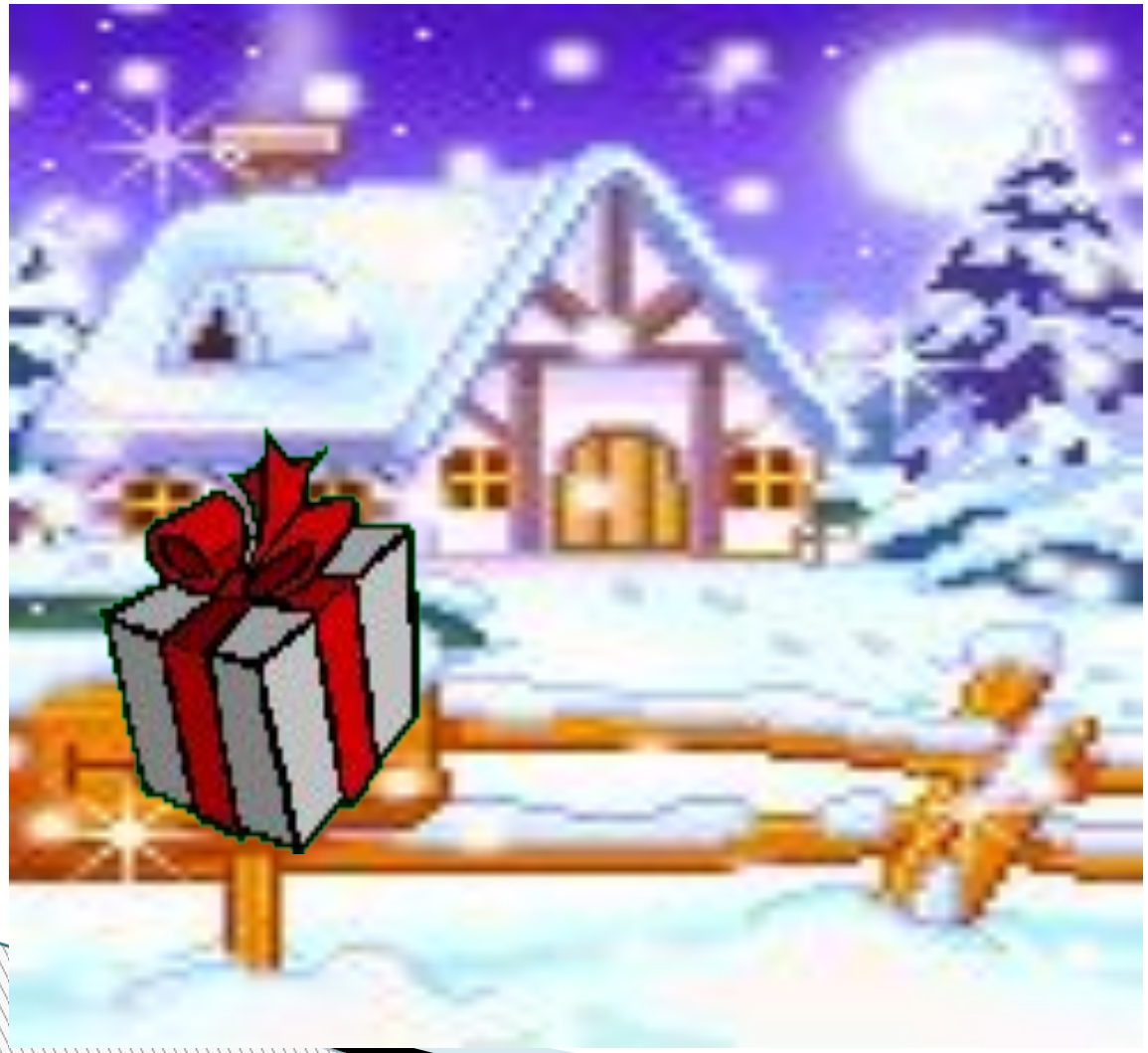

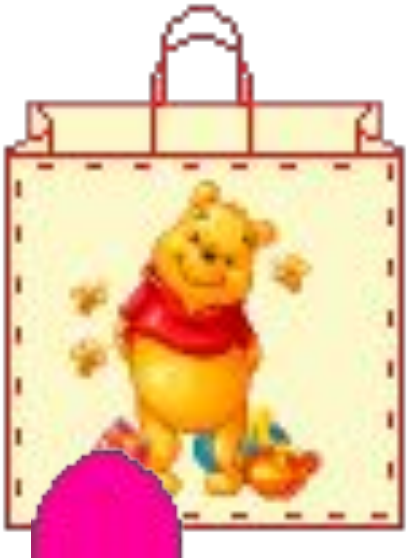

Вот и сказке конец!

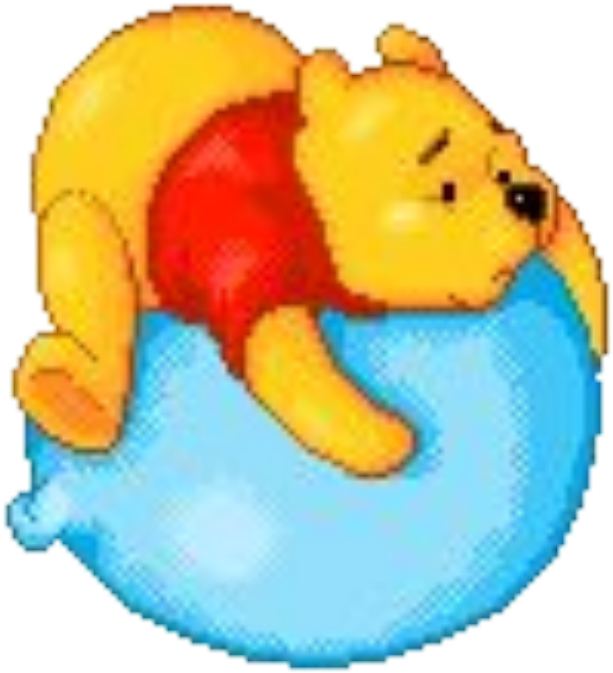