Тема:

Единицы длины

4 класс

РАЗМИНКА

Какие единицы длины вы знаете?

* миллиметр
* сантиметр
* дециметр
* метр
* километр

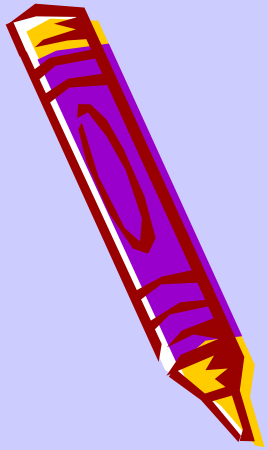

Догадайся, какой единицей измерения будем пользоваться?

Длина карандаша – 8 см

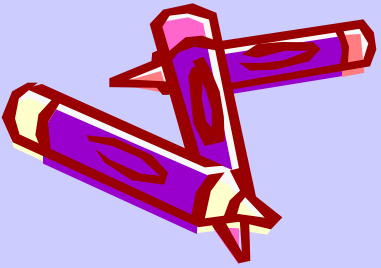

Ширина стола – 6 дм

Расстояние от города до посёлка - 18 ...

км

Высота столба – 6 м

задачи

На какую величину может опуститься ртутный столбик термометра при снижении температуры?

на 20 см

на 15 мм

на 10 дм

Катя моложе Лены на 2 года, а Лена моложе Тани на 9 лет. На сколько лет Катя моложе Тани?

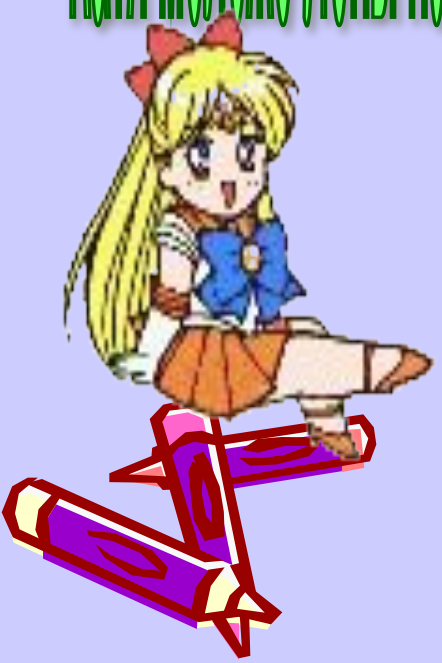

на 11 лет

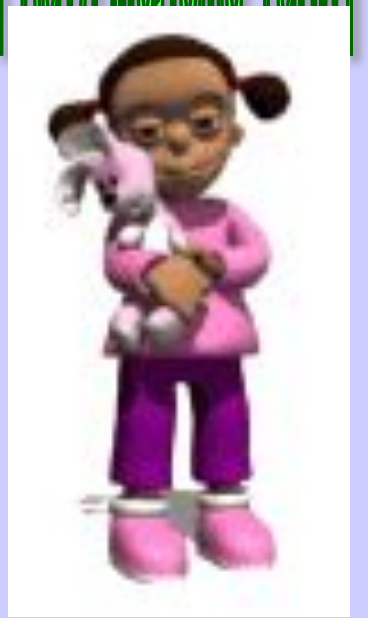

Наибольшая глубина океана 11.022 м. Сколько это км и метров?

110 км 22 м

11 км 22 м

1 км 1.022 м

Единицы длины

1 см = 10 мм

1 дм = 10 см

1 м = 10 дм = 100 см

1 км = 1000 м

Расположи в порядке возрастания

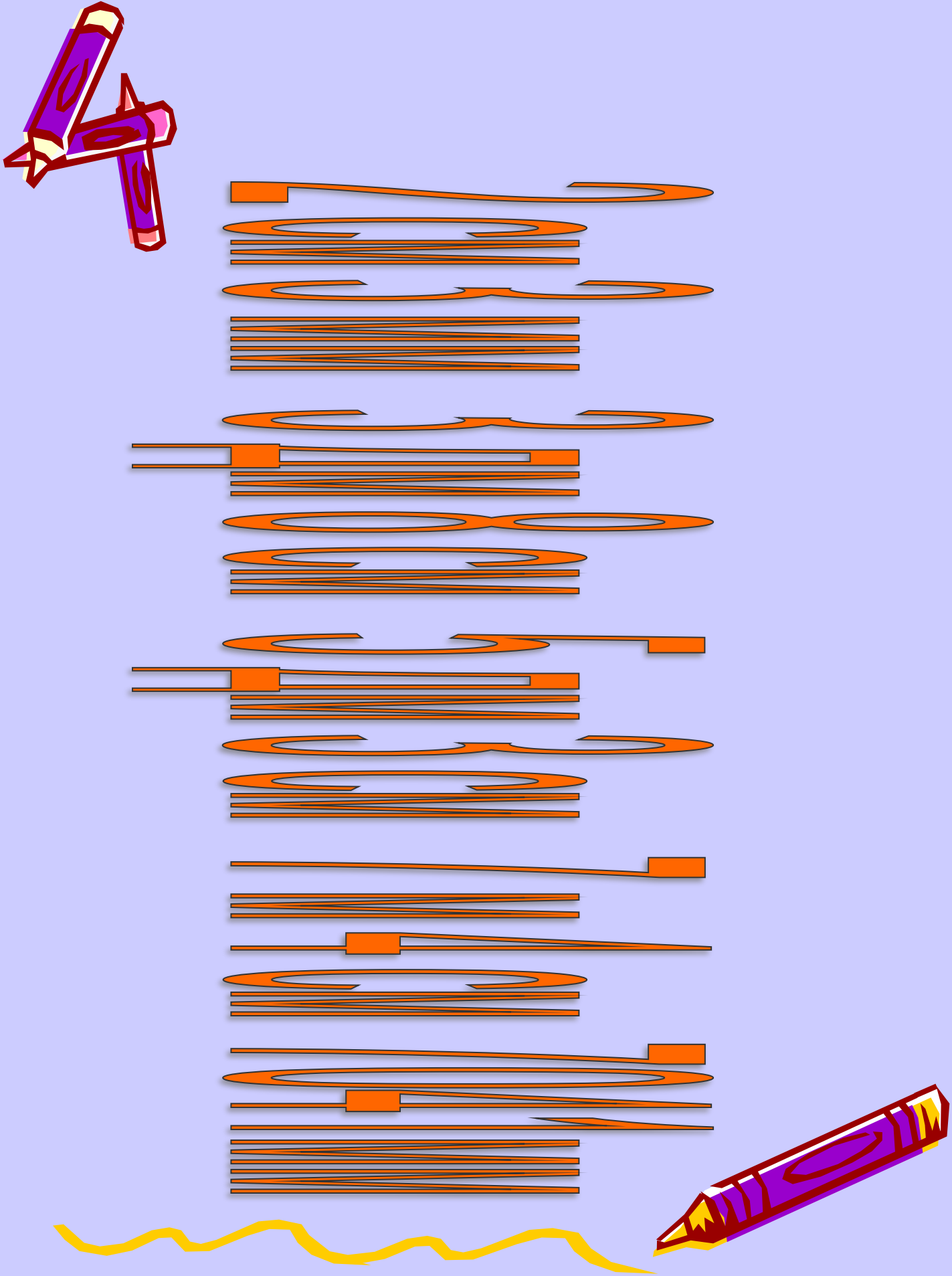

3 дм 8 см, 7 м 4 см, 5 дм 3 см, 2 см 3 мм, 701 мм

Какие величины можно сравнить?

63 км и 6300 м

43 м и 34 т

85 кг и 82 км

СРАВНИ

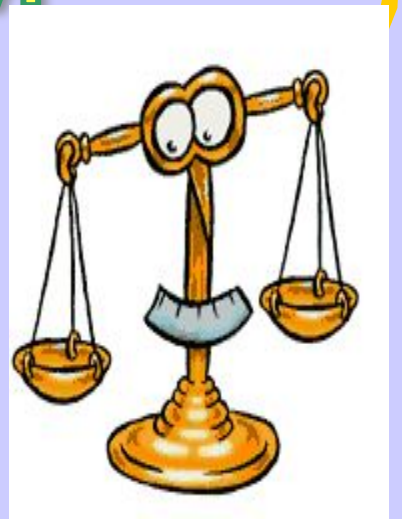

5.400 м > 5 км 40 м

270 см ≠ 27 дм

300 см = 3 м

СПАСИБО ЗА УРОК!