ЕСЛИ НЕ ЛЕНИТЬСЯ…

«ЕСЛИ НЕ ЛЕНИТЬСЯ , МОЖНО МНОГОГО ДОБИТЬСЯ.»

Составьте четыре равенства

2, 7, 5

2+5=7 7-2=5

5+2=7 7-5=2

2 и 5 – части

7 - целое

❄ ❄ ❄

■ + 2 = 6

6 – 2 = 4

■ – 3 = 5

5 + 3 = 8

❄ ❄ ❄

4 + 2 = 6

8 - 3 = 5

❄ ❄ ❄

$$X + 2 = 6$$

$\square + 2 = 6$

$X + 2 = 6$

Уравнение

Уравнение

$$x + 2 = 6$$

$$x = 4$$

$$6 - 2 = 4$$

$$4 + 2 = 6$$

Решить уравнение – это значит найти неизвестное число. Если подставить его в уравнение вместо буквы, то должно получиться верное равенство.

Объясните ,как решить уравнения.

$4 + y = 5$ $y - 3 = 3$

$x - 2 = 8$ $x + 6 = 9$

Решение:

$4 + y = 5$	$y - 3 = 3$
$y = 1$	$y = 6$
$x - 2 = 8$	$x + 6 = 9$
$x = 10$	$x = 3$

Верные ли решения?

1 группа	2 группа	3 группа	4 группа
$3 + x = 4$	$y - 3 = 4$	$3 + x = 8$	$6 - y = 2$
$x = 7$	$y = 7$	$x = 5$	$y = 3$
$x = 1$			$y = 4$

Задача

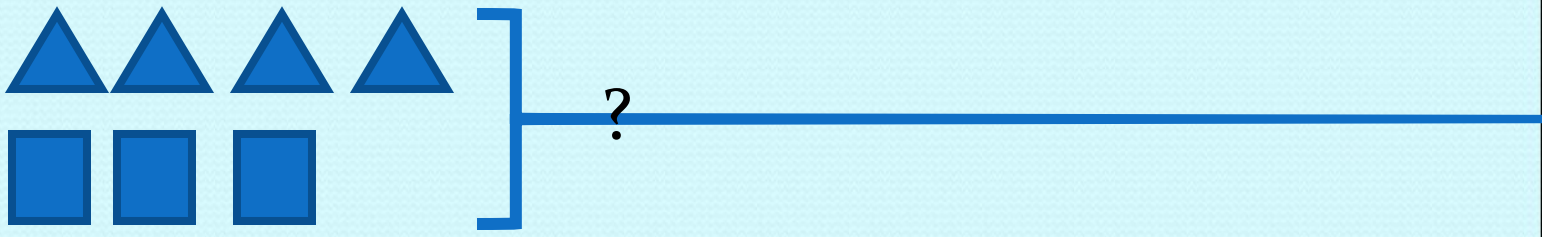

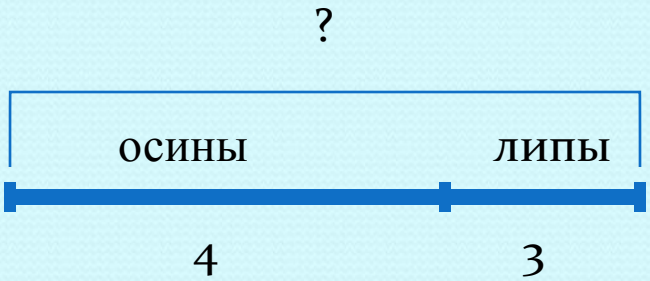

Осины

Липы

Решение: 4 + 3 = 7 (д.)

Как называются фигуры? Сколько у каждой фигуры прямых углов?

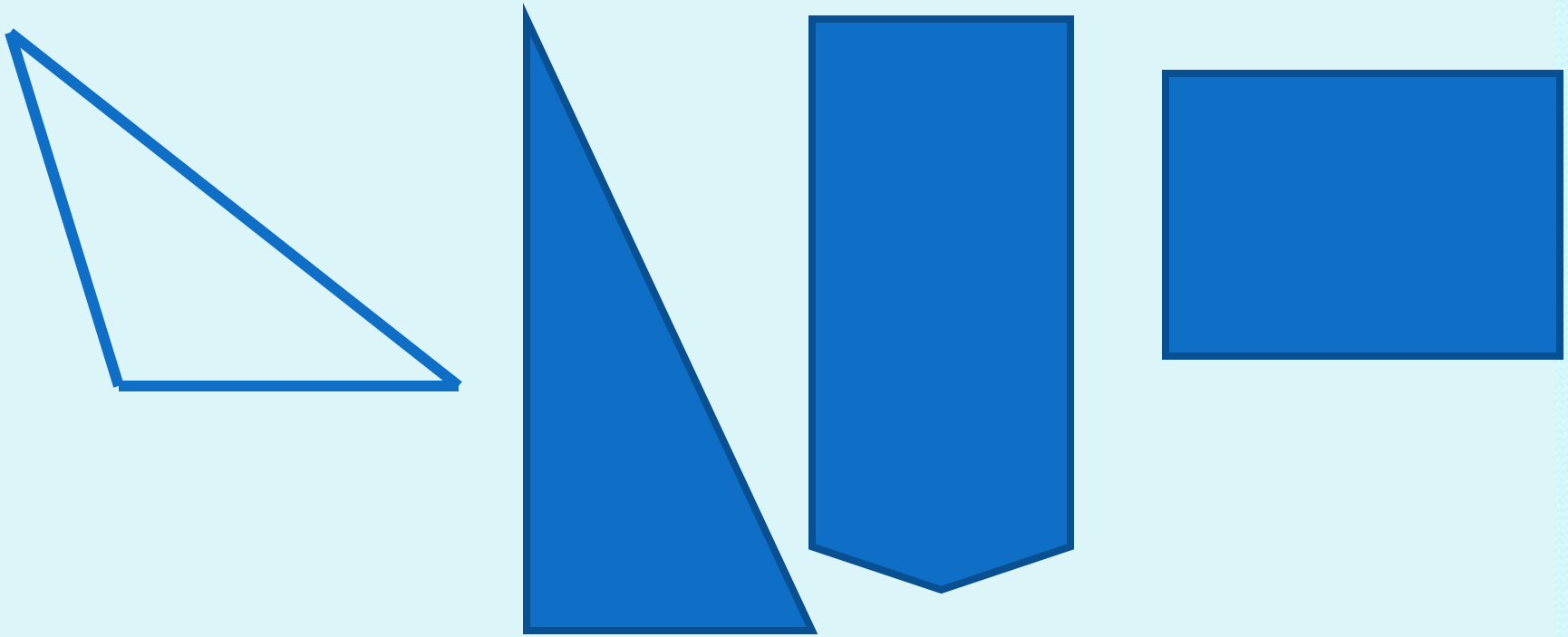