Серов 2009

Школьный тур олимпиады

«Знатоки Правил дорожного движения»

Знатоки Правил дорожного движения

вопрос 1

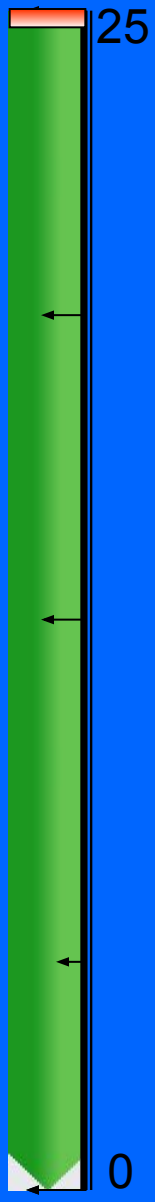

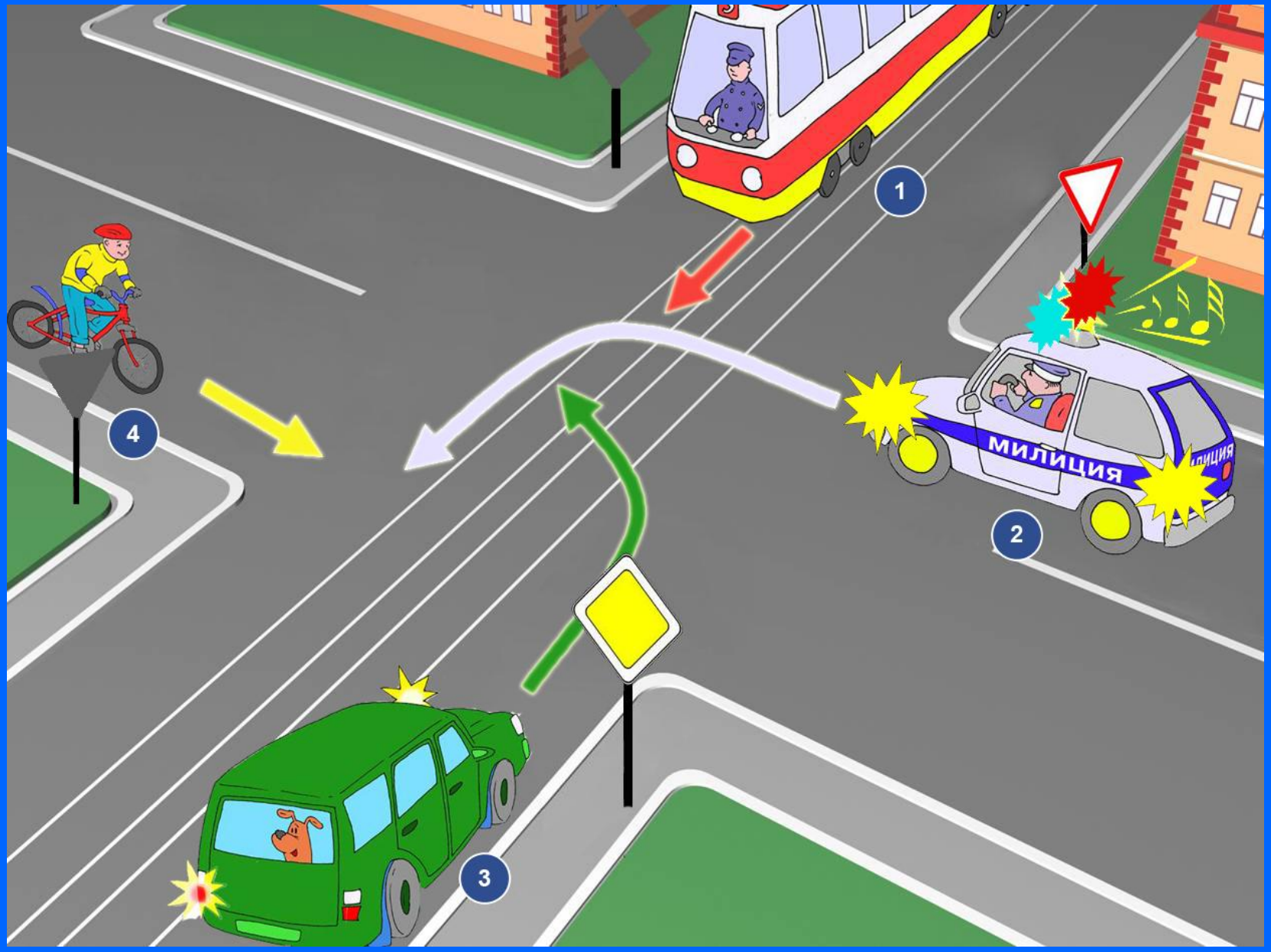

Картинку вы увидите на 25 секунд

Определите порядок проезда перекрестка

Знатоки
Правил дорожного
движения

вопрос 2

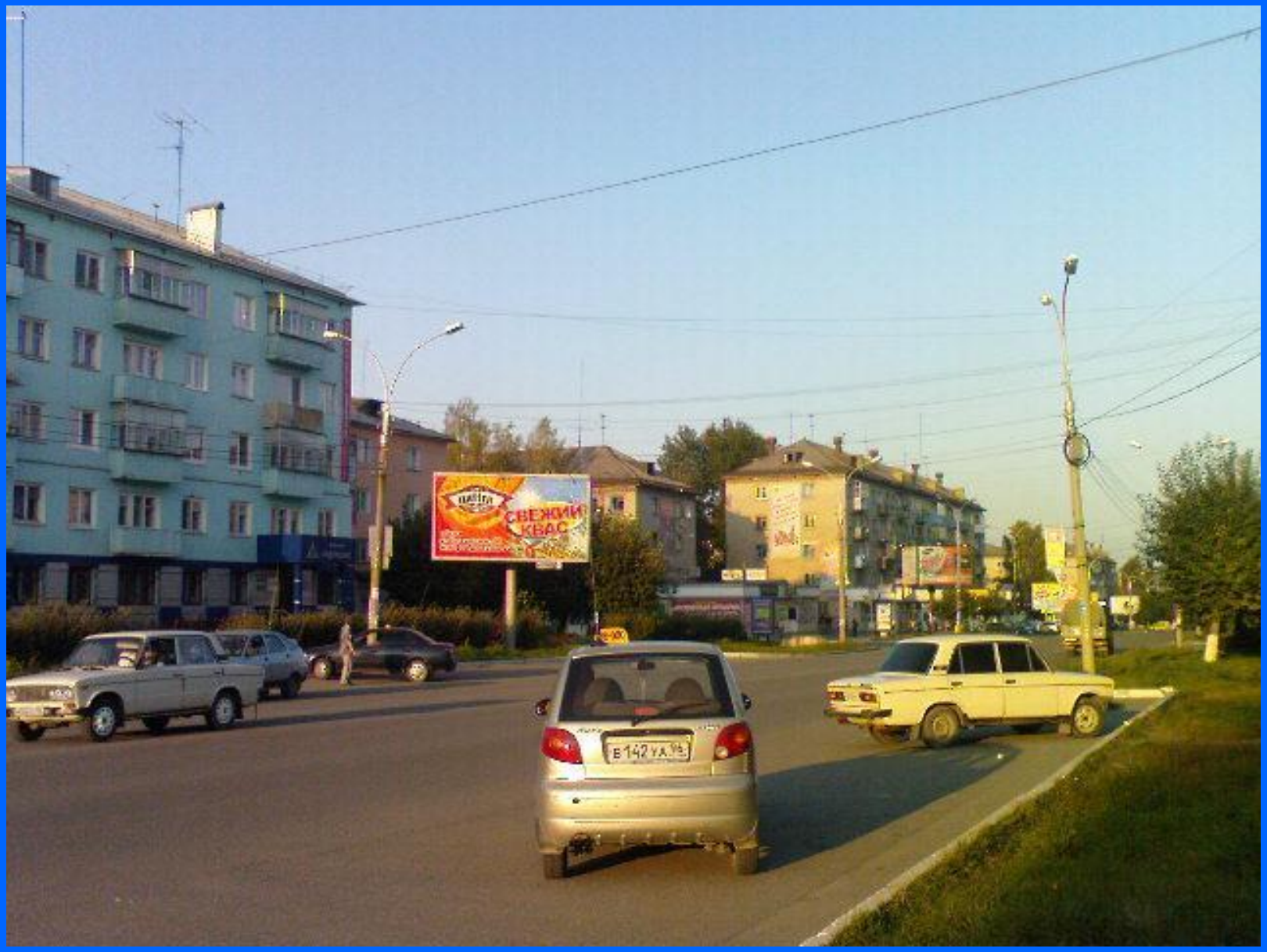

Фотографию вы увидите на 25 секунд

Блоки вы увидите на 10 секунд

ВНИМАТЕЛЬНО РАССМОТРИТЕ ФОТОГРАФИЮ

25

0

Выпишите лишние фрагменты

10

0

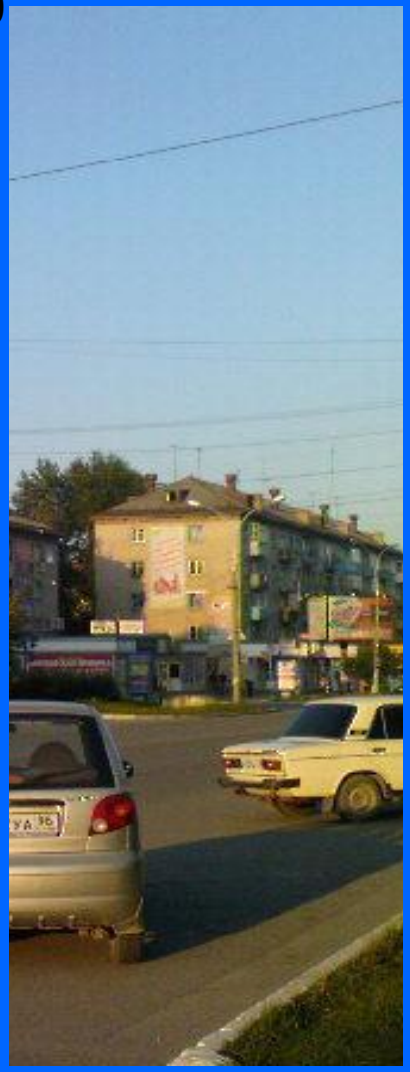

А

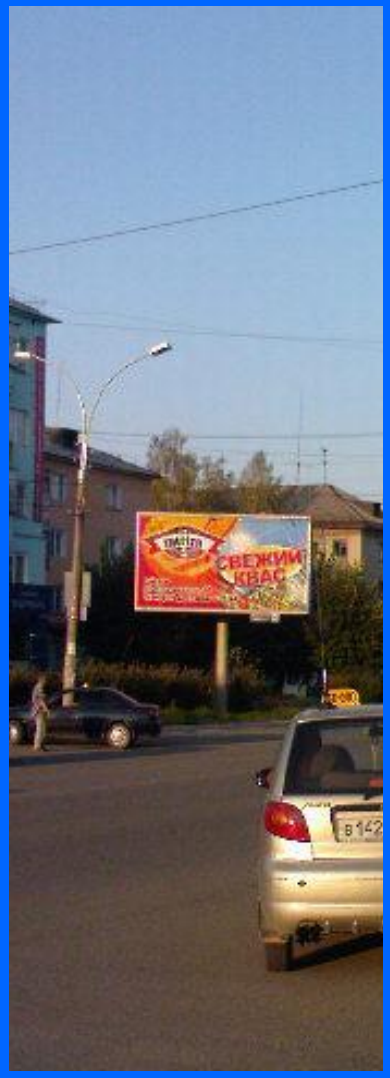

Б

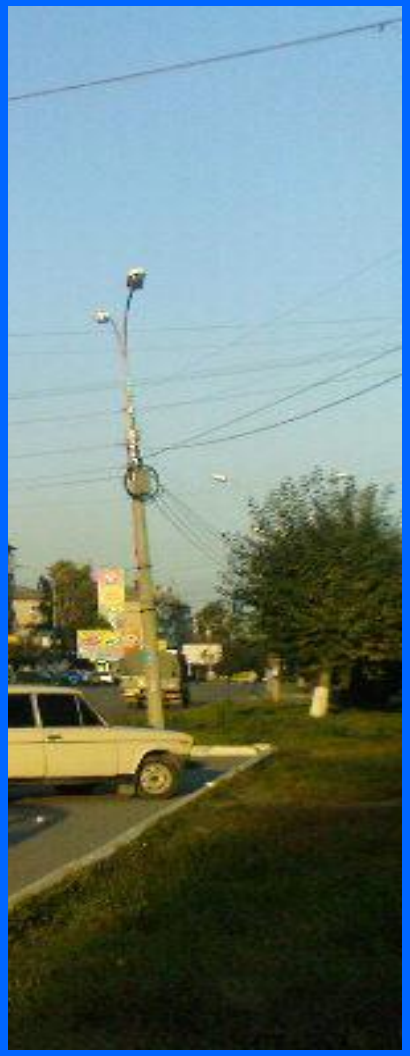

В

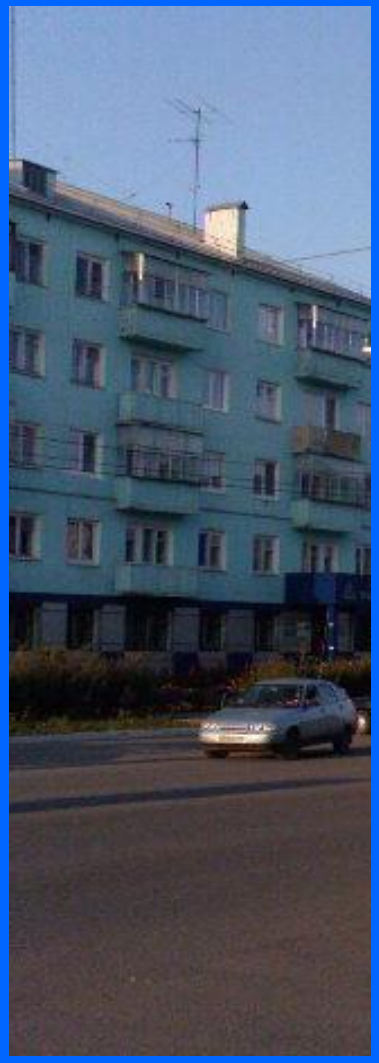

Г

1. А 2. Г 3. Б

Знатоки
Правил дорожного
движения

вопрос 3

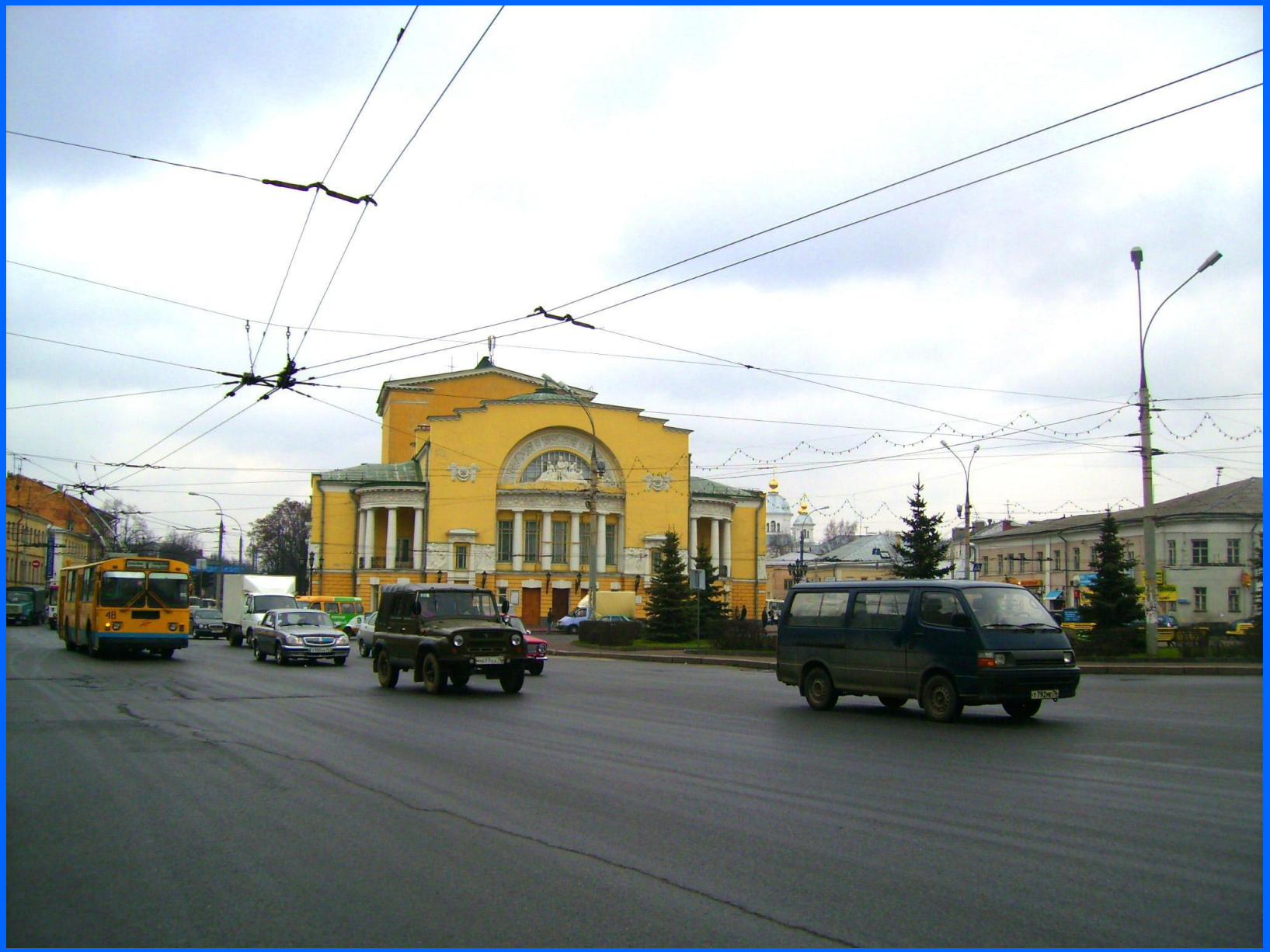

Фотографию вы увидите на 25 секунд

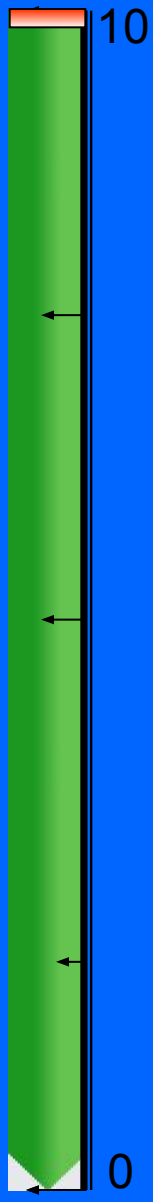

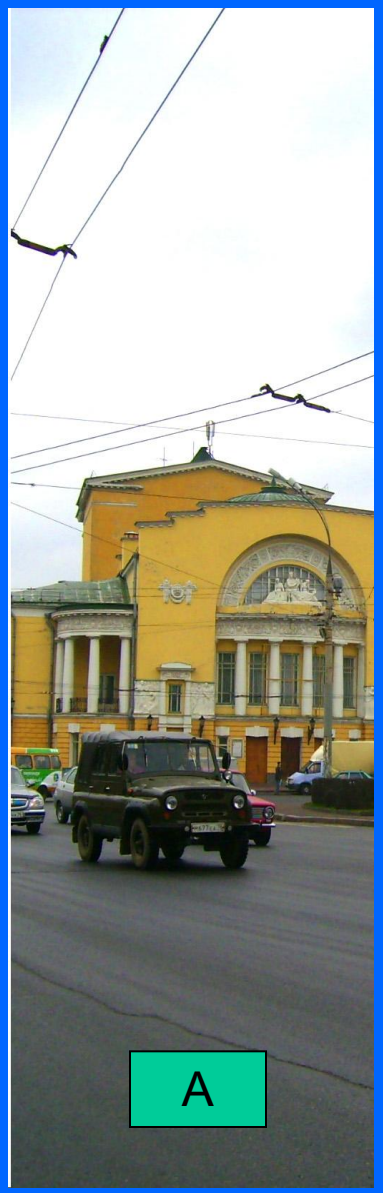

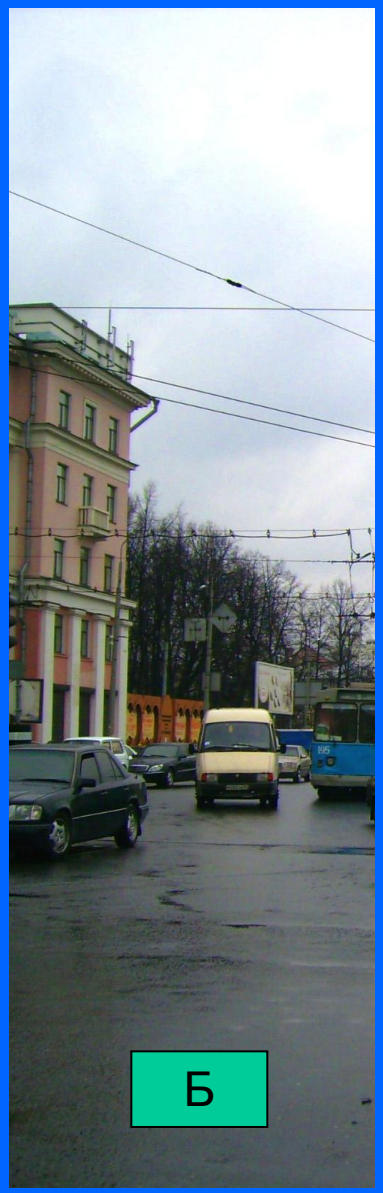

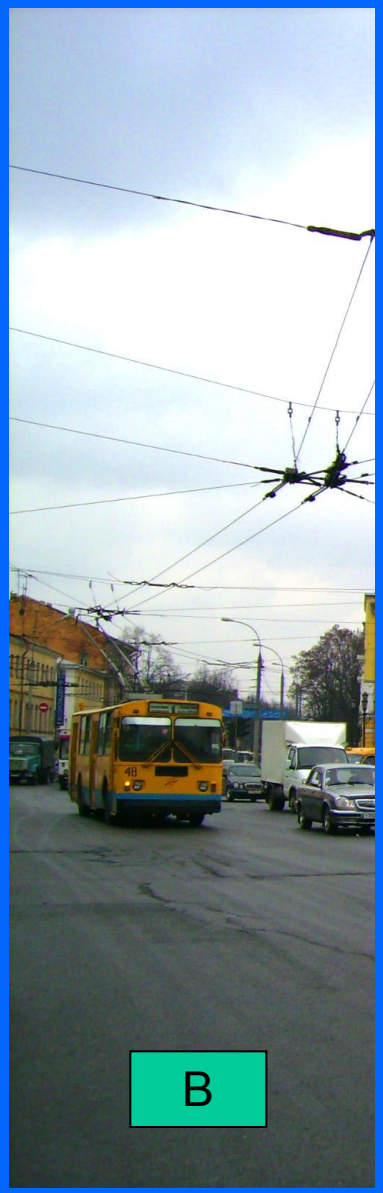

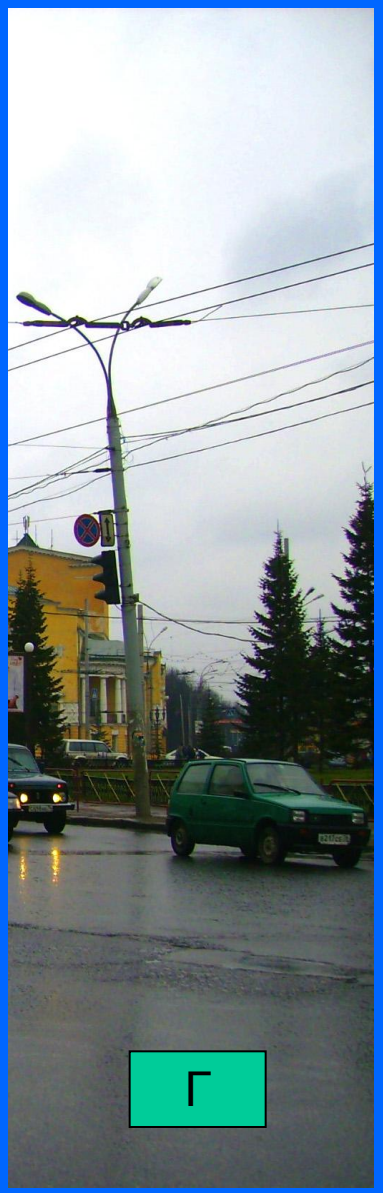

Блоки вы увидите на 10 секунд

ВНИМАТЕЛЬНО РАССМОТРИТЕ ФОТОГРАФИЮ

25

0

Выпишите лишние фрагменты

1. А Б 2. Б В 3. Б Г

Знатоки
Правил дорожного
движения

вопрос 4

Фотографию вы увидите на 25 секунд

Блоки вы увидите на 10 секунд

ВНИМАТЕЛЬНО РАССМОТРИТЕ ФОТОГРАФИЮ

25

0

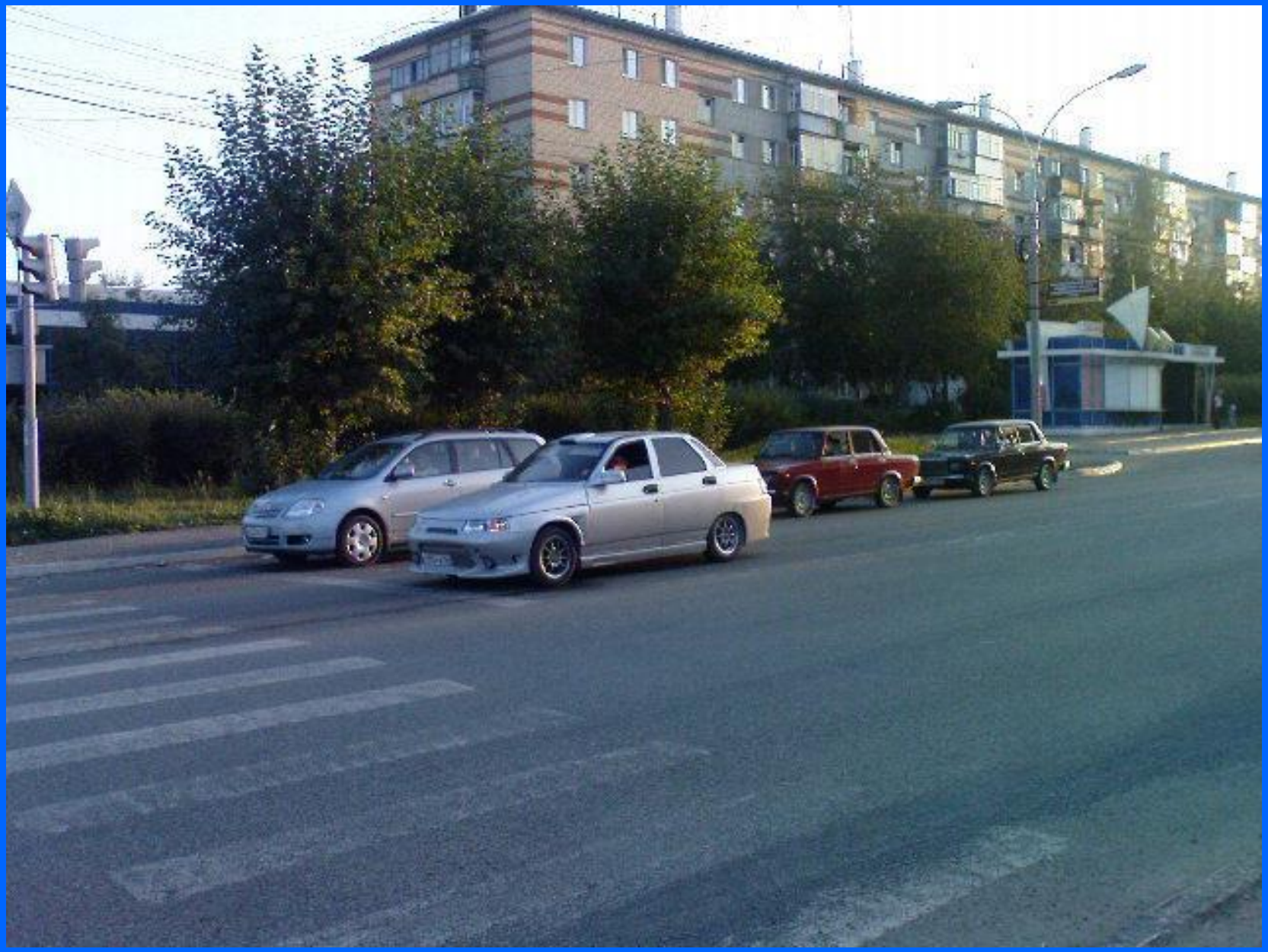

Выпишите лишние фрагменты

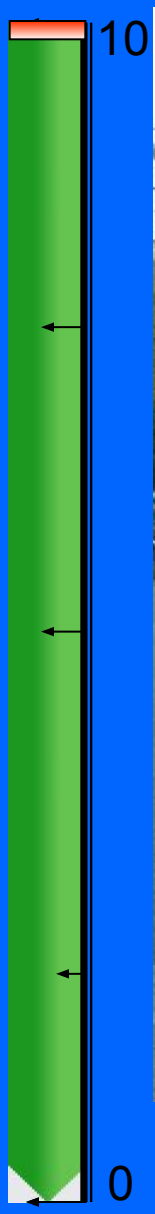

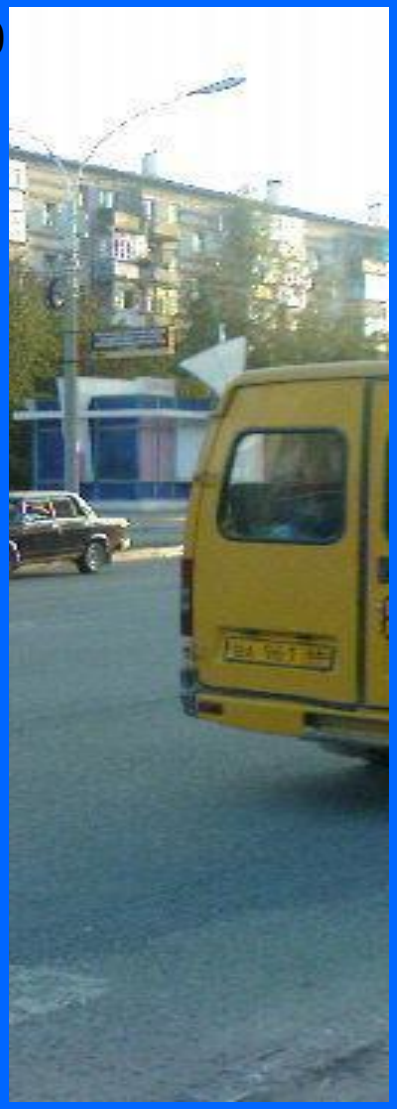

А

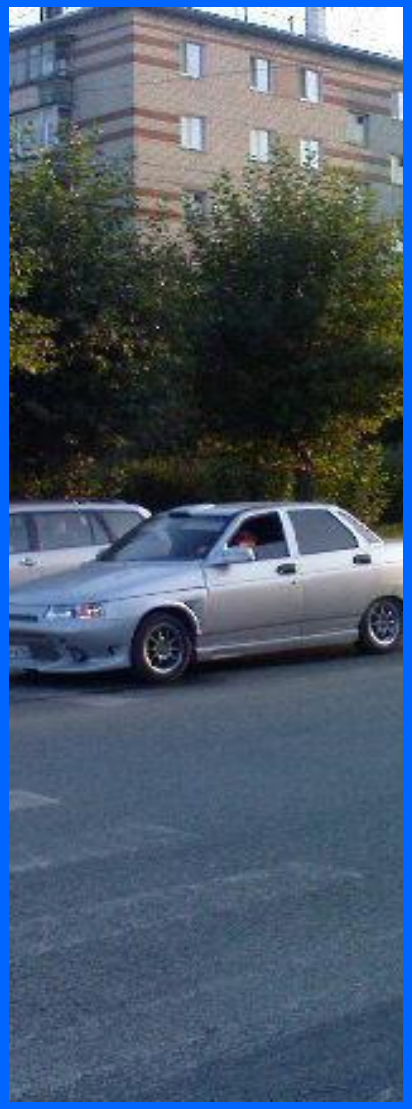

Б

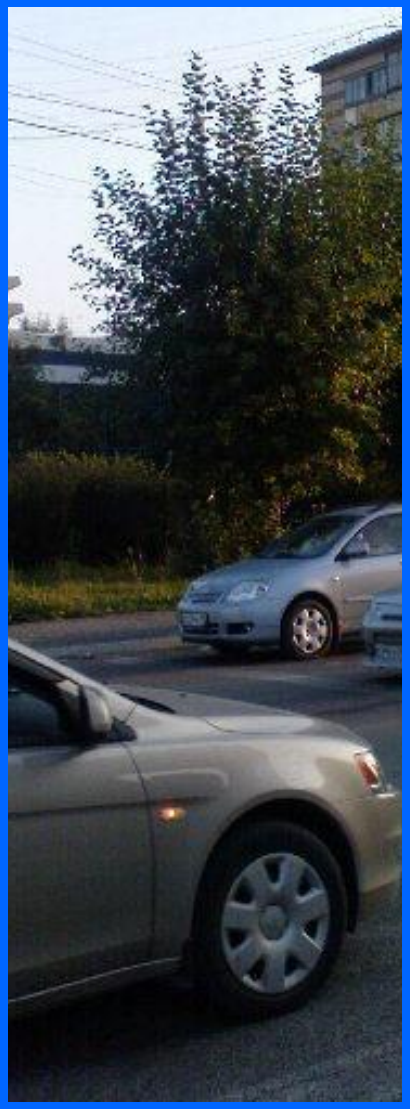

В

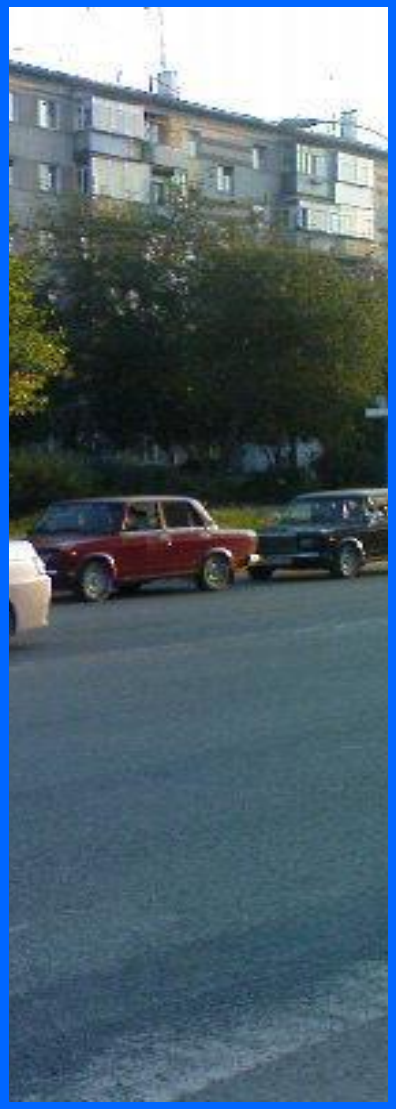

Г

1. А В 2. А Г 3. Б Г

Знатоки
Правил дорожного
движения

вопрос 5

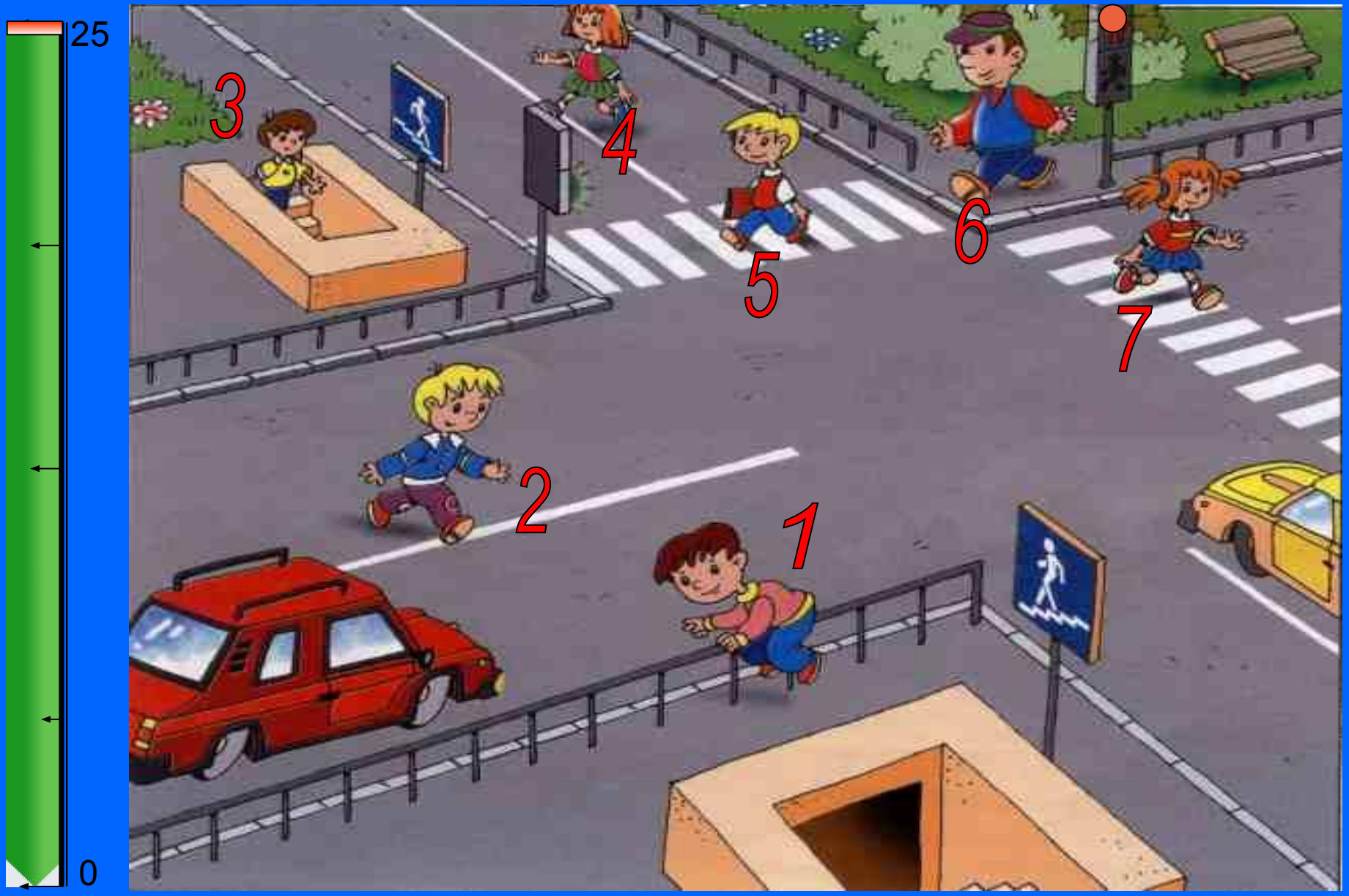

Фотографию вы увидите на 25 секунд

Блоки вы увидите на 10 секунд

Определите кто из пешеходов нарушает правила движения

Знатоки
Правил дорожного
движения

вопрос 6

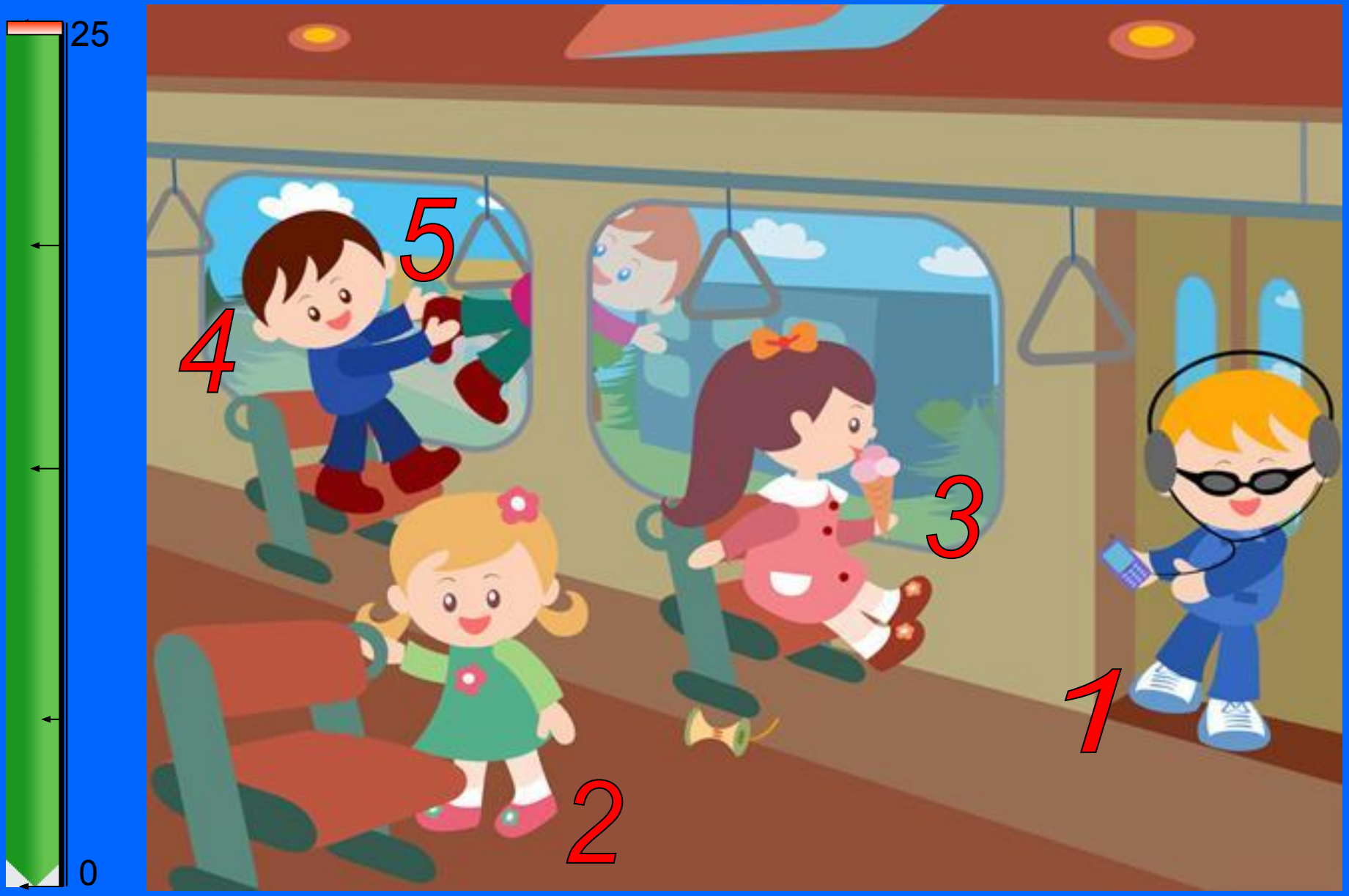

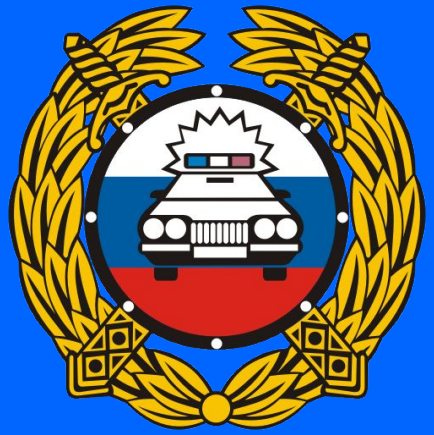

Фотографию вы увидите на 25 секунд

Блоки вы увидите на 10 секунд

Определите кто из пассажиров нарушает правила движения

Первый блок заданий выполнен

Спасибо за внимание!