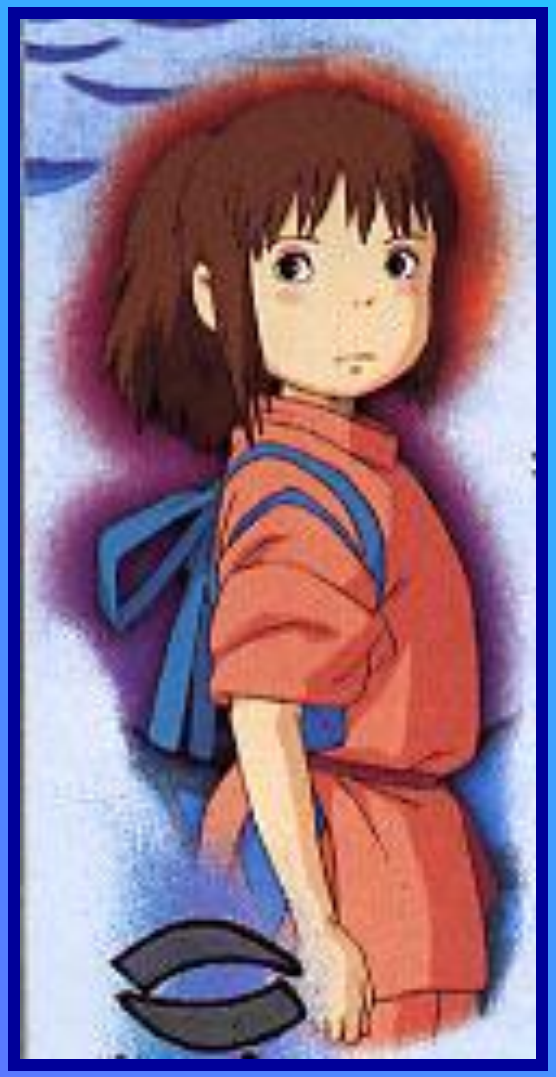

3 класс

3 четверть

Авторы:

Ершова А. В .

СОШ № 101 г.Н.Новгород

Фалалеева С. В.

СОШ № 2 г.Шахунья

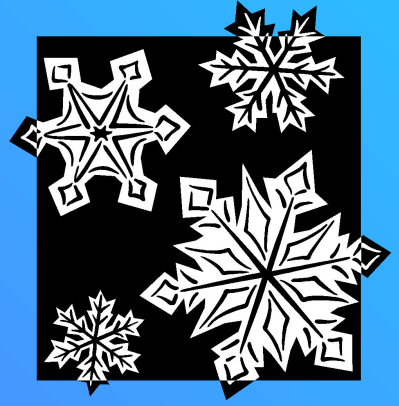

3 КЛАСС 3четверть

Темы

- *Множество. Число элементов множества. Подмножество.*
- *Элементы, не принадлежащие множеству. Пересечение множеств.*
- *Пересечение и объединение множеств.*
- *Истинность высказывания. Отрицание. Истинность высказывания со словом «не».*
- *Истинность высказывания со словами «и» «или».*
- *Граф. Вершины. Ребра графа.*
- *Графы с направленными ребрами.*

3 КЛАСС 3четверть

Множество

Обведи замкнутой линией каждое множество.

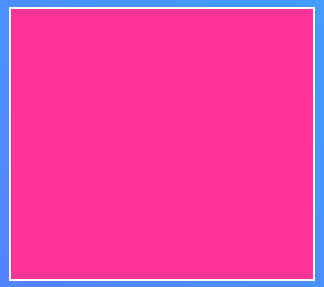

К

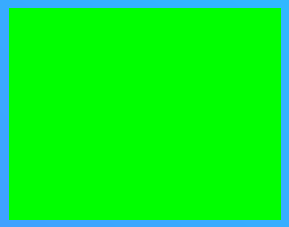

7

5

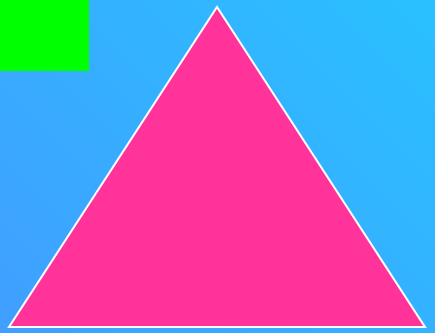

Д

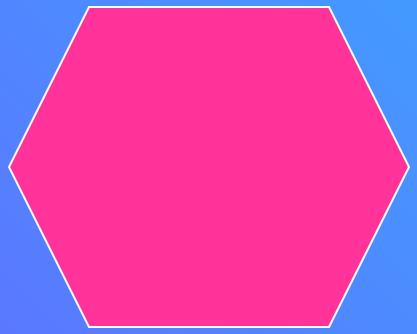

В

С

3 КЛАСС 3четверть

Число элементов множества

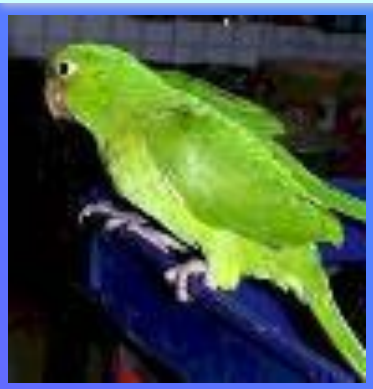

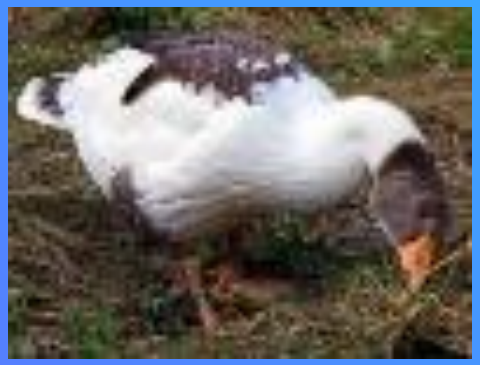

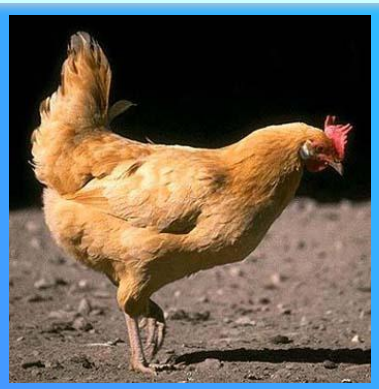

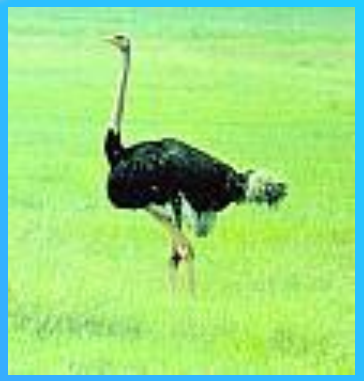

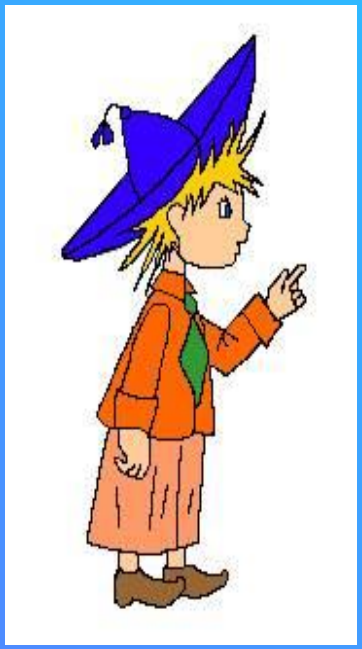

Назовите элементы, которые принадлежат множеству птиц: попугай, медведь, страус, кит, гусь, курица, лягушка, змея.

3 КЛАСС 3четверть

Подмножество

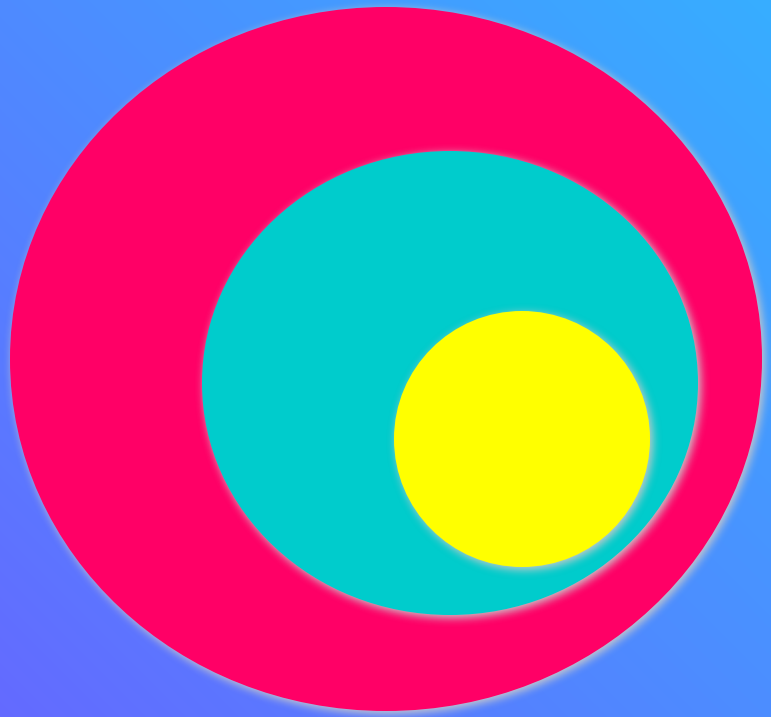

Закрась маленькие круги.

Множества:

- ○ животные
- ○ дикие животные
- ○ тигр

3 КЛАСС 3четверть

Элементы, не принадлежащие множеству.

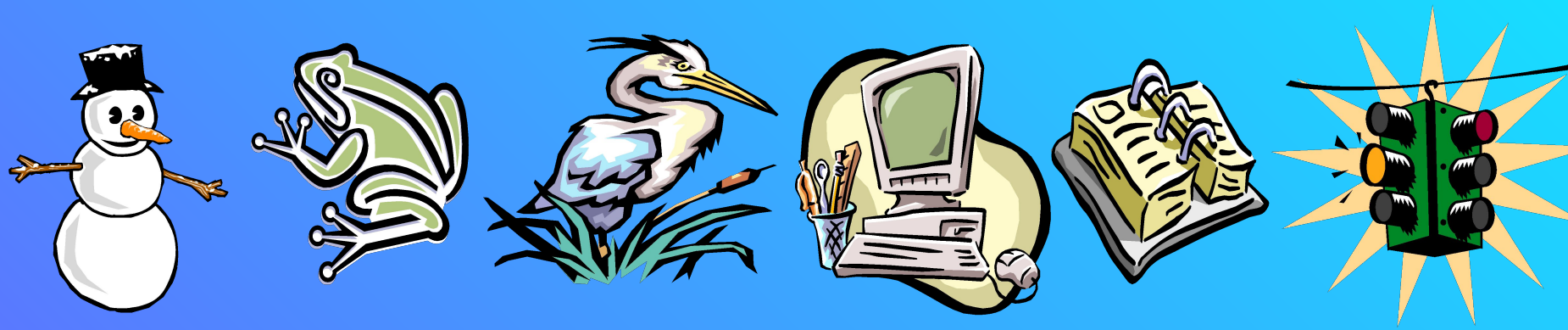

Перечисли предметы и существа, не принадлежащие заданному множеству.

Предметы

3 КЛАСС 3четверть

Пересечение и объединение множеств.

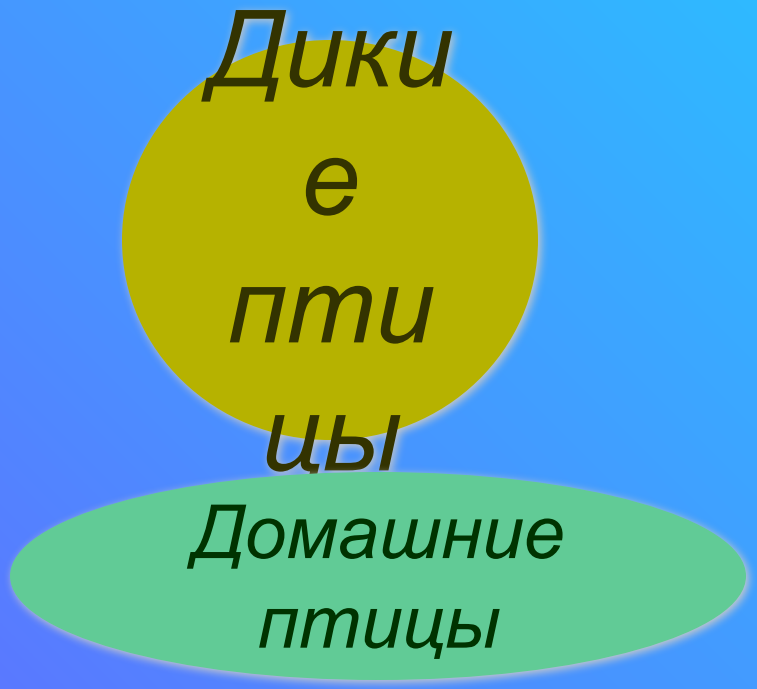

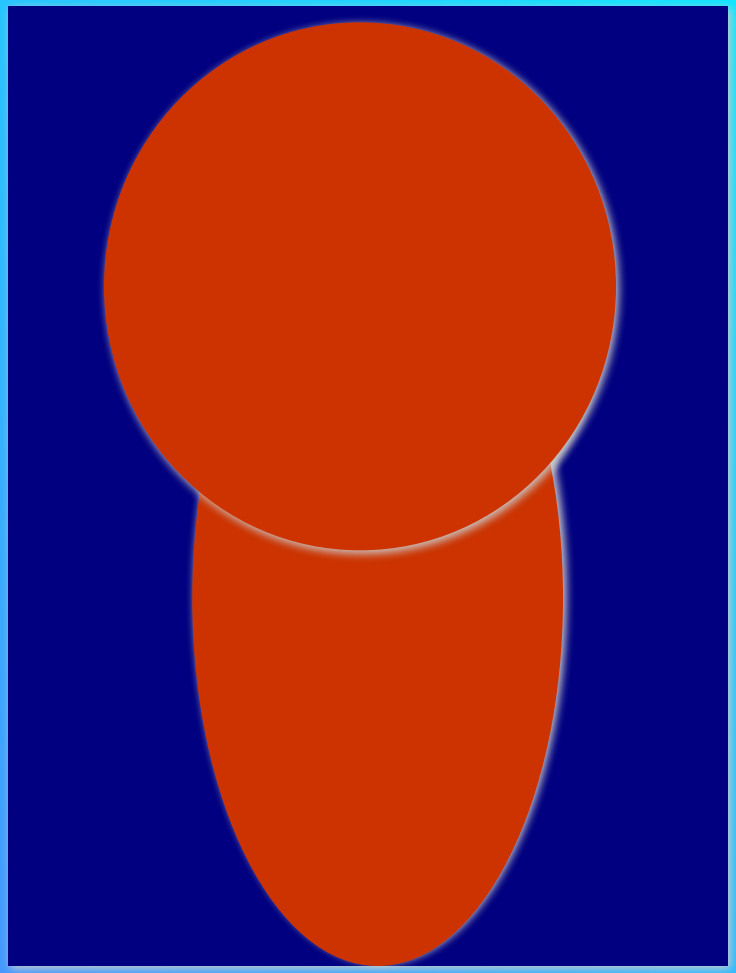

Птицы

3 КЛАСС 3четверть

Истинность высказывания со словами «и» «или».

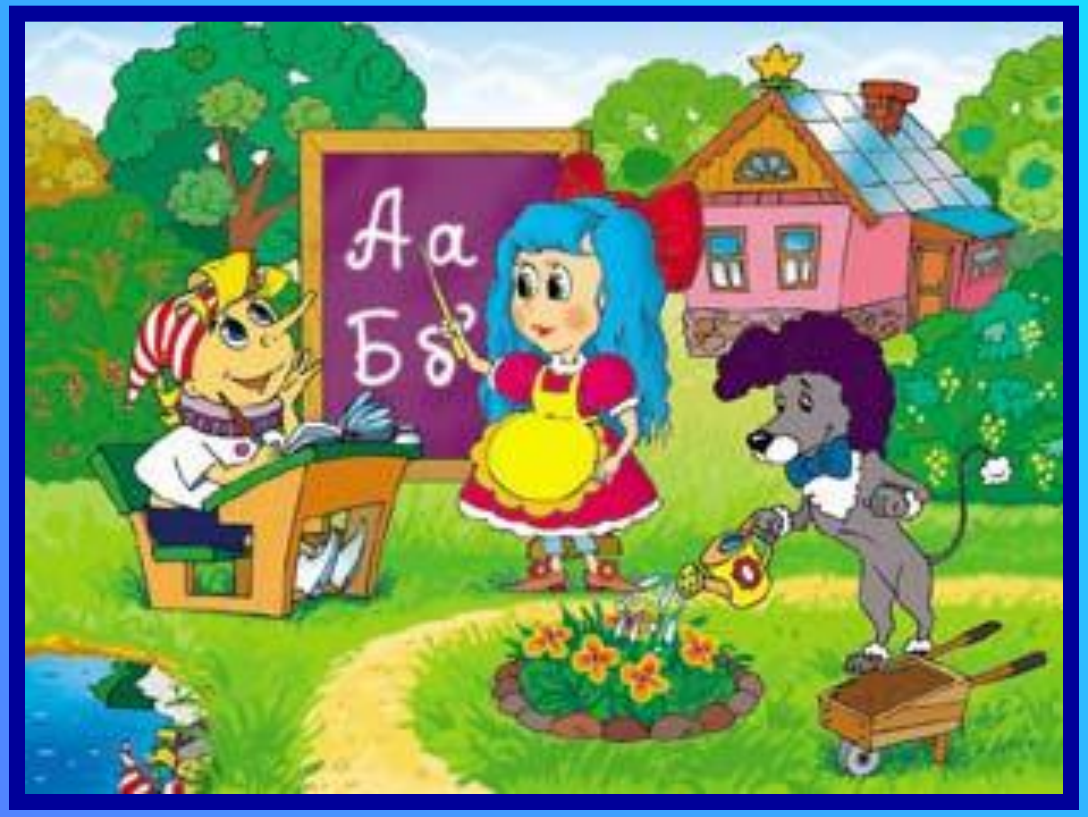

Составь высказывания со словами «И» и «ИЛИ»

3 КЛАСС 3четверть

Истинность высказываний

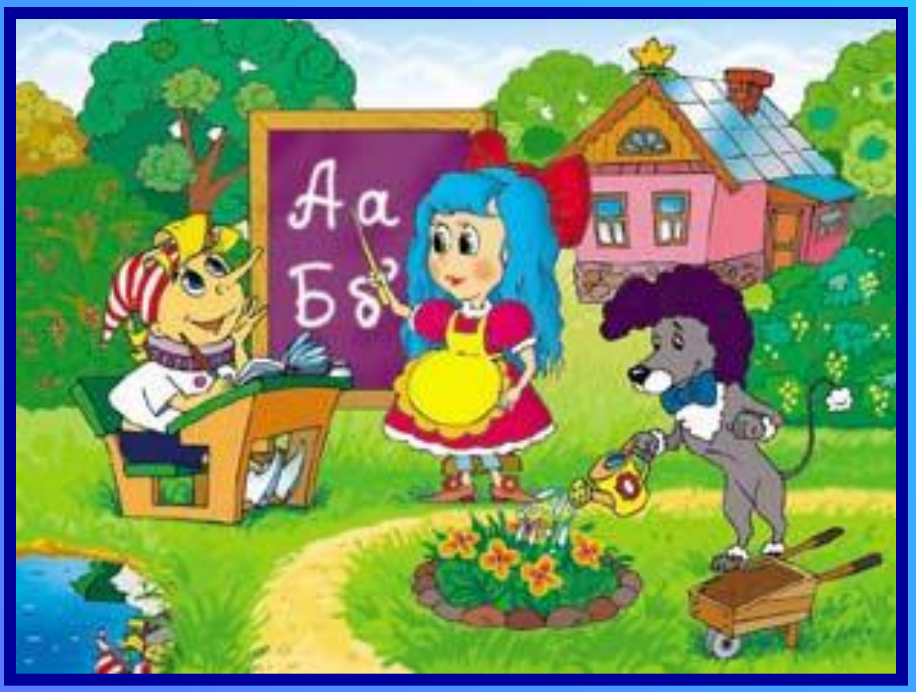

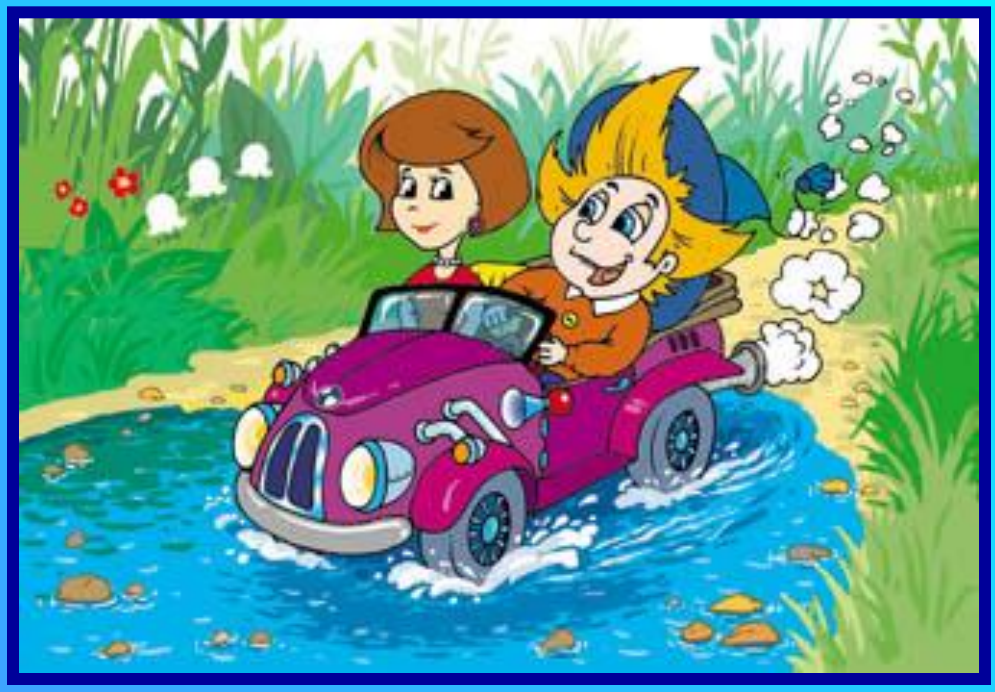

Придумай и запиши истинные и ложные высказывания, используя слова «И» и «ИЛИ».

3 КЛАСС 3четверть

ГРАФЫ

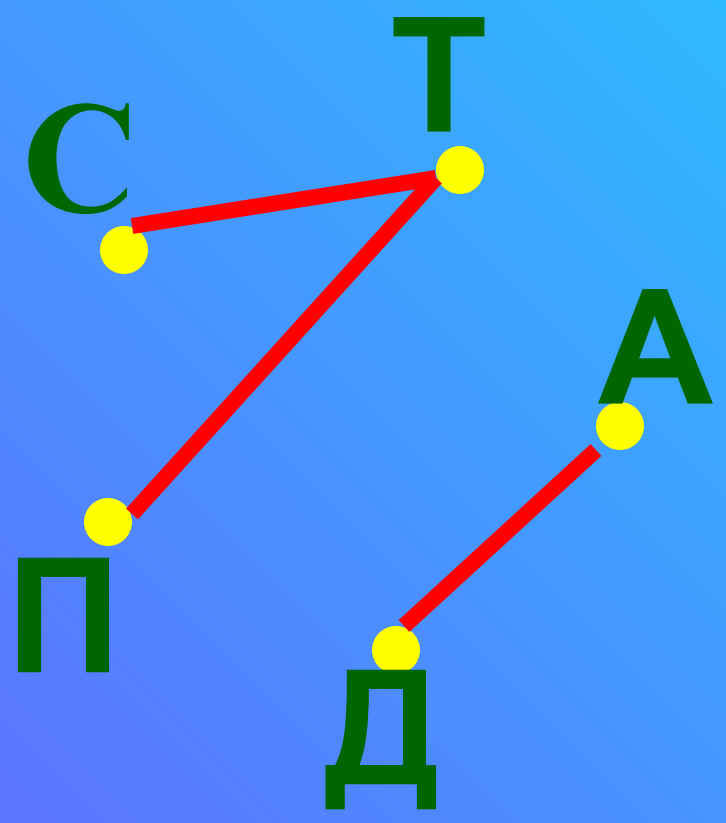

Ребята играли в шахматы. Вершины графа помечены первой буквой имени игрока.

<u>Соедини ребрами вершины графа</u> *если:*

- ***С****аша играл с* ***Т****олей,*
- ***Т****оля с* ***П****етей,*
- ***А****ртем с* ***Д****имой*

3 КЛАСС 3четверть

Знаем и умеем

- *определять принадлежность элементов множеству, подмножеству*
- *находить область элементов не принадлежащих множеству*
- *определять взаимное расположение множеств*
- *определять истинность и ложность высказываний*
- *строить граф по условию задачи*