Геометрическая оптика

Тестирование

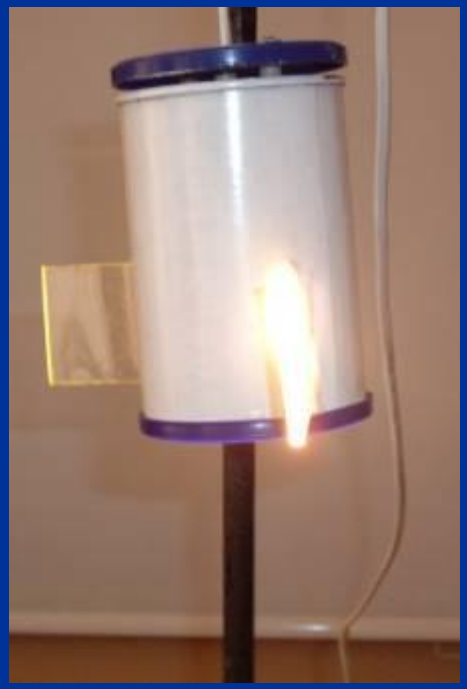

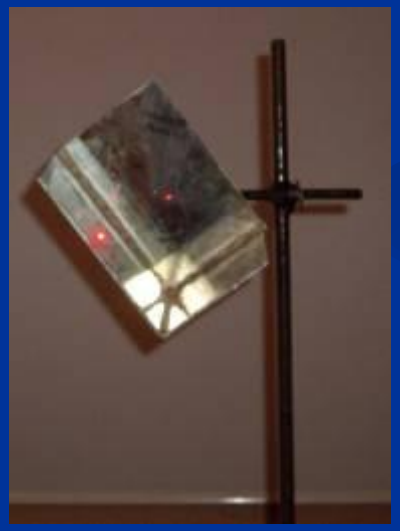

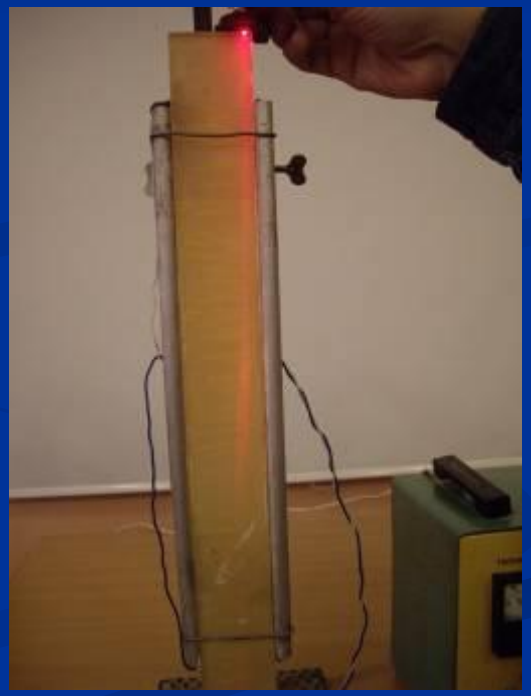

Рекомендации:

Выберите ответ из предложенных вариантов.

Свой выбор ответа подтвердите логическими рассуждениями.

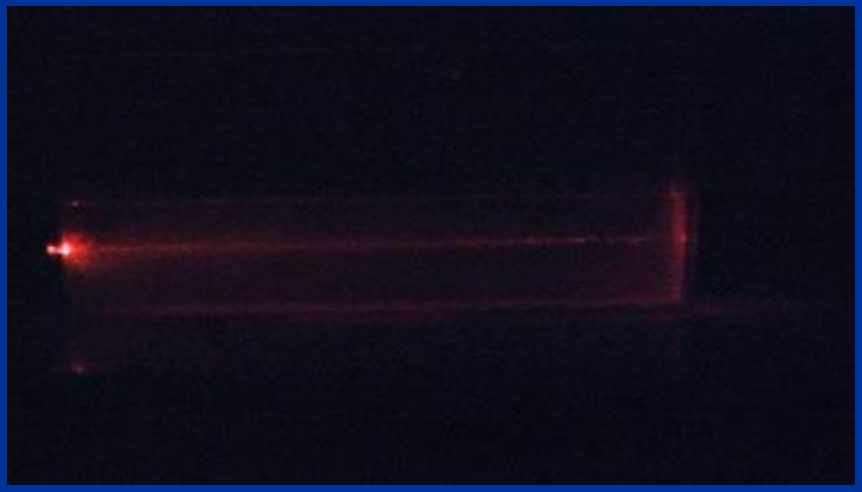

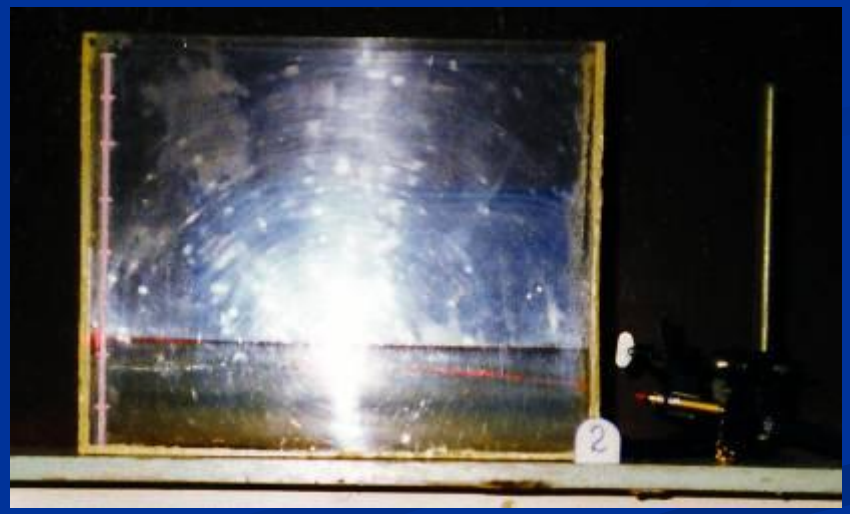

1.

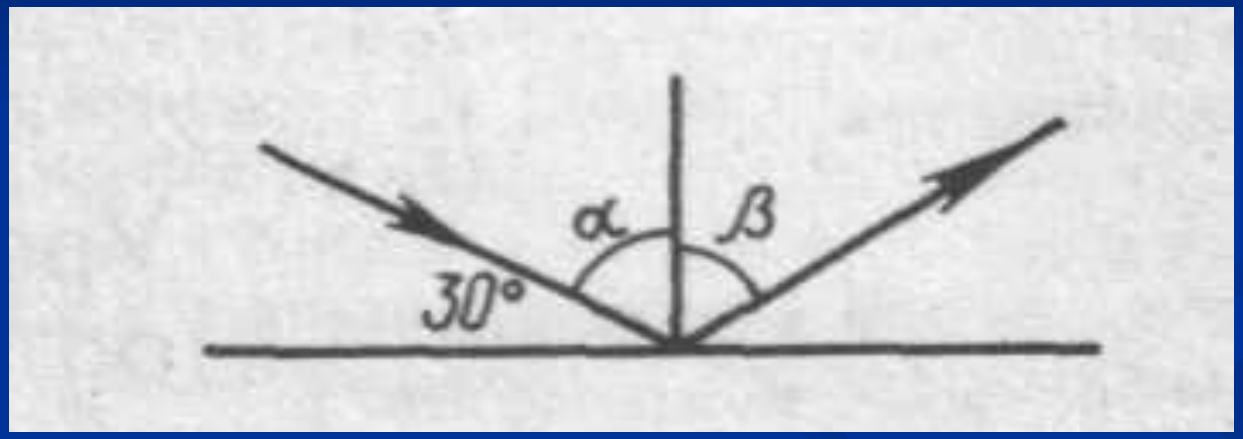

Угол между падающим лучом и плоскостью зеркала равен 30°. Чему равен угол отражения?

Ответы

а) 30° б) 60° в) 15° г) 90°

2. Какова скорость света в алмазе, если показатель преломления равен 2,4?

Ответы

а) Примерно 2 000 000 км/с

б) примерно 125 000 км/с

в) 300 000 км/с

г) 720 000 км/с

3. Попадет ли световая энергия (световой поток) в точку, где построением получено действительное изображение? Мнимое изображение?

Ответы

а) «нет" — для обоих случаев

б) "да" — для обоих случаев

в) "да" — только для точки получения мнимого изображения

г) "да" — только для точки получения действительного изображения

4. Угол падения луча красного цвета на границу раздела двух сред больше угла преломления. Что можно сказать о скорости света во второй среде?

Ответы

а) Она меньше, чем в первой среде, в n раз, где n — показатель преломления

б) она больше, чем в первой среде, в n раз

в) скорости в средах одинаковы, так как цвет луча не изменяется

г) скорость света уменьшилась во второй среде во столько раз, во сколько угол падения больше угла преломления

5. Укажите рисунок с верным ходом светового луча в прямоугольной трехгранной призме, если ее преломляющий угол равен 30°, а п = 1,5

Ответы

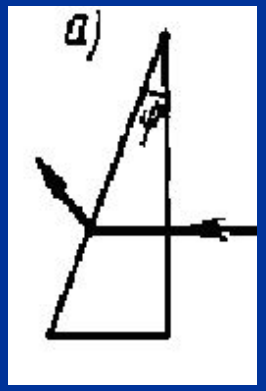

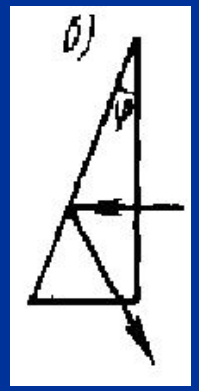

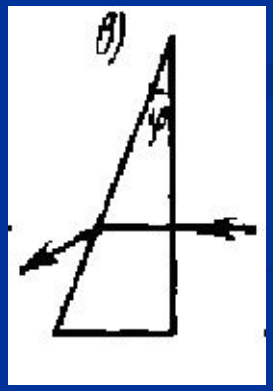

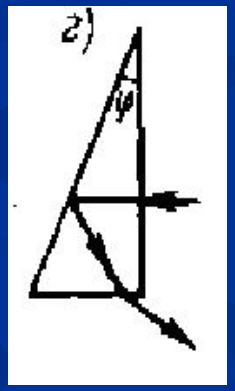

6. На каком из рисунков правильно показан ход светового луча, падающего на прямоугольную равнобедренную призму, для которой n = 1,5?

Ответы

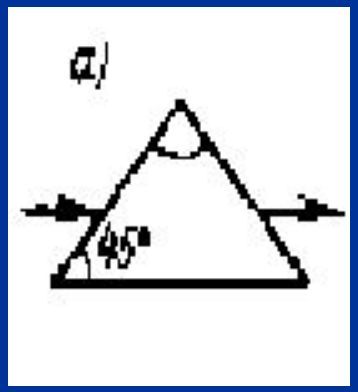

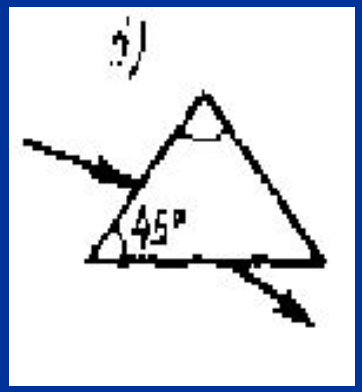

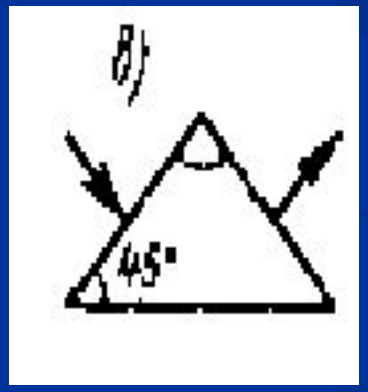

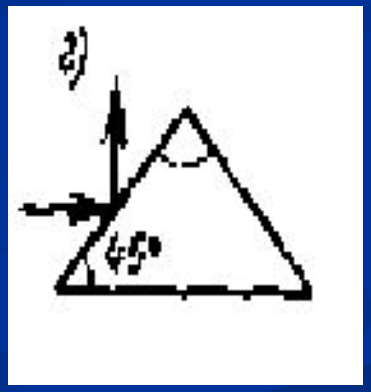

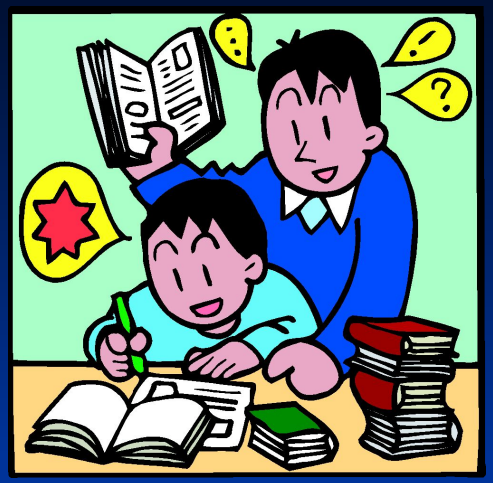

Подумай, вспомни изученный материал.

Вернуться к 1 вопросу

Вернуться ко 2 вопросу

Вернуться к 3 вопросу

Вернуться к 4 вопросу

Вернуться к 5 вопросу

Вернуться к 6 вопросу

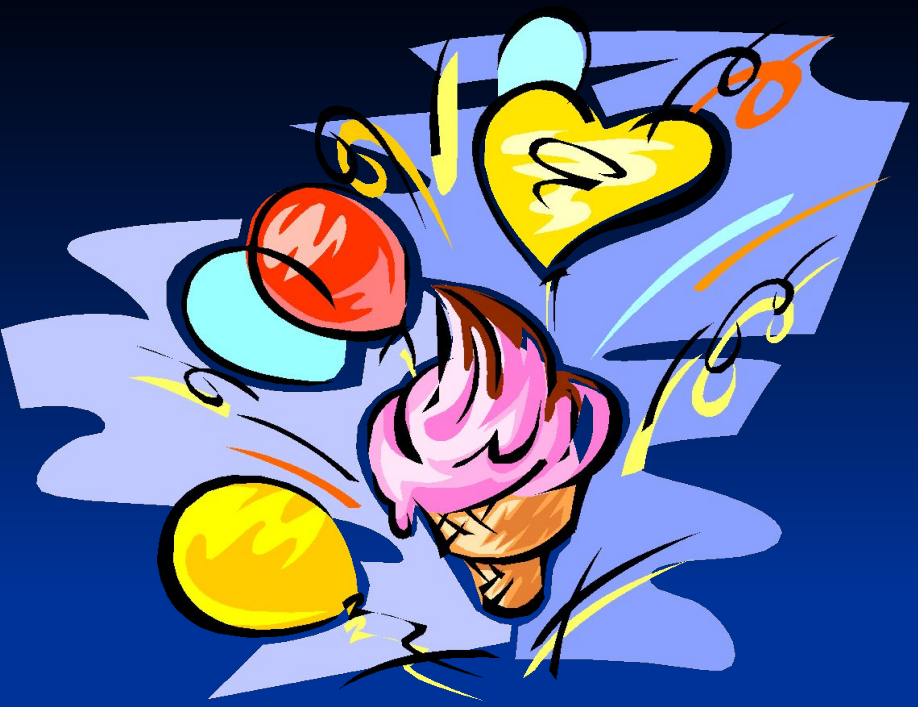

Все верно, молодец!

Перейти к вопросу 2

Перейти к вопросу 3

Перейти к вопросу 4

Перейти к вопросу к 5

Перейти к вопросу 6