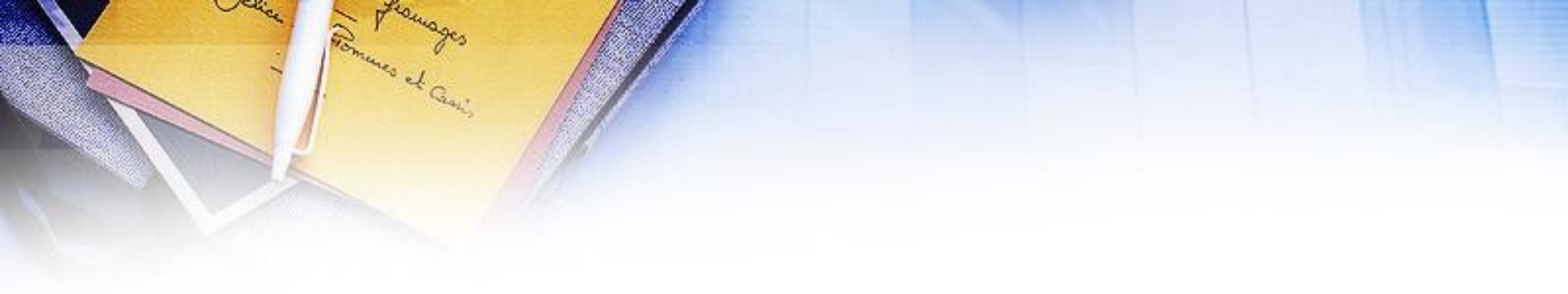

Расчет массы и объема тела по его плотности

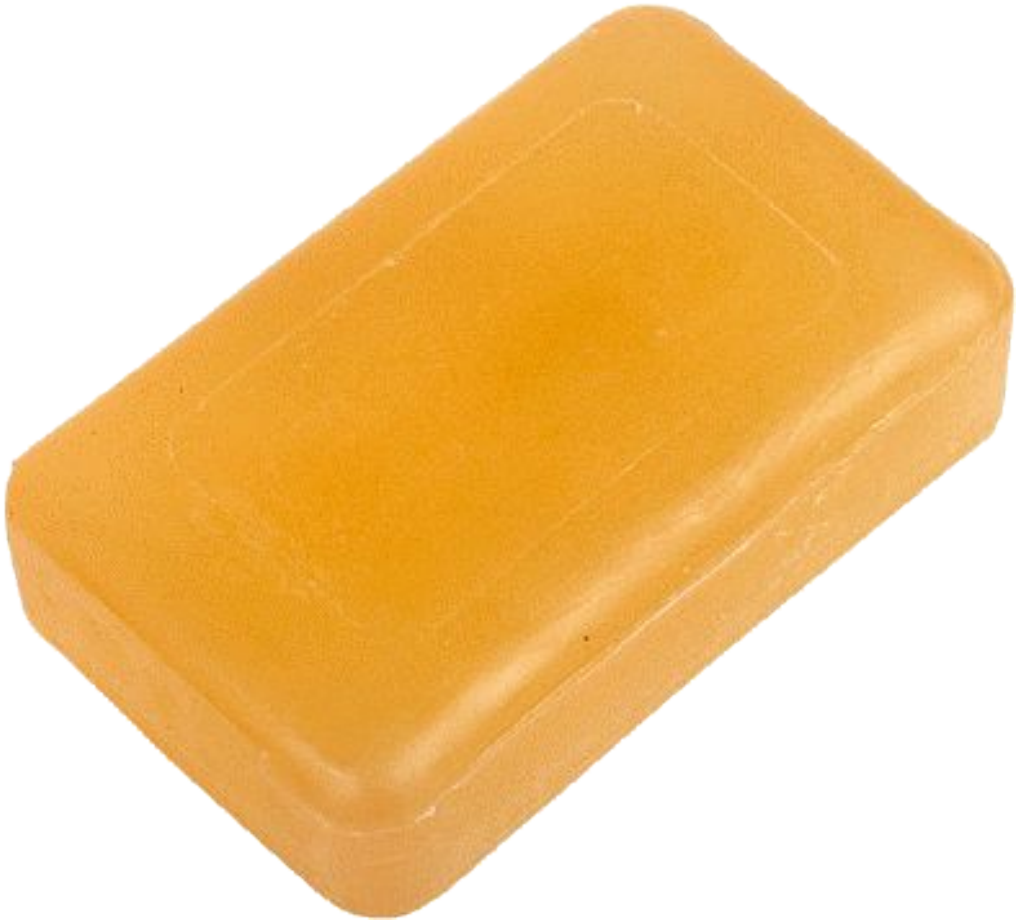

Определить плотность мыла правильной формы.
Массу мыла определить по записям на упаковке.

Масса тела	Объём тела	Плотность тела

Масса тела	Объём тела	Плотность тела
m кг	V $м^3$	ρ $кг/м^3$
$m = \rho \cdot V$	$V = \frac{m}{\rho}$	$\rho = \frac{m}{V}$

Масса тела	Объём тела	Плотность тела
m кг	V $м^3$	ρ $кг/м^3$
$m = \rho \cdot V$	$V = \frac{m}{\rho}$	$\rho = \frac{m}{V}$

$$V = a * b * c$$

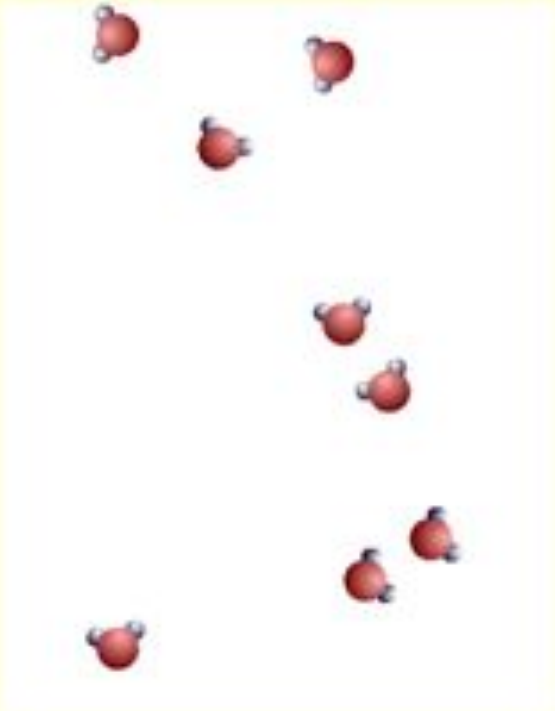

Газообразное

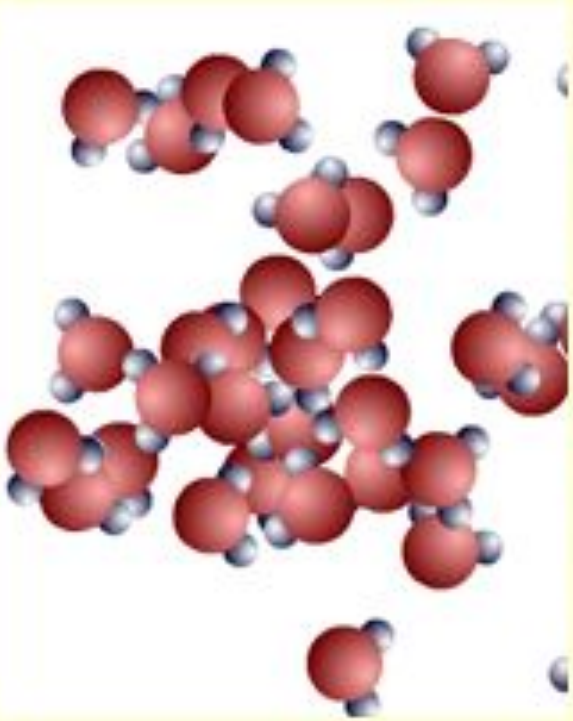

Жидкое

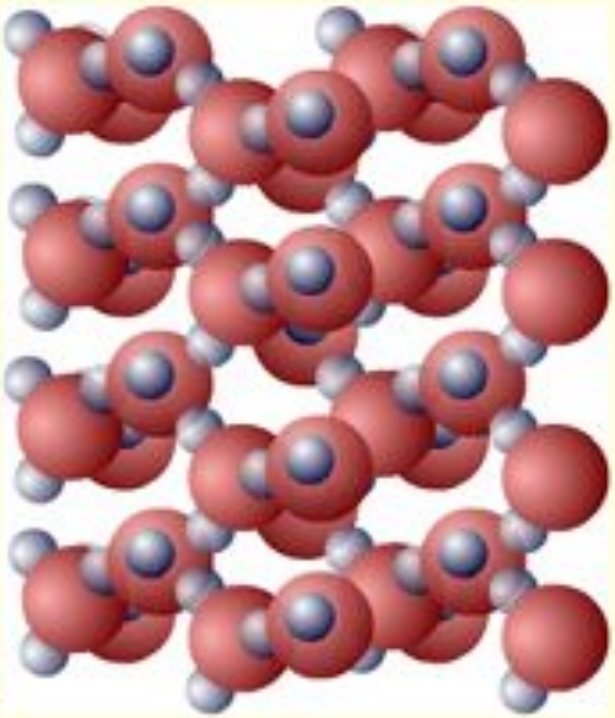

Твёрдое

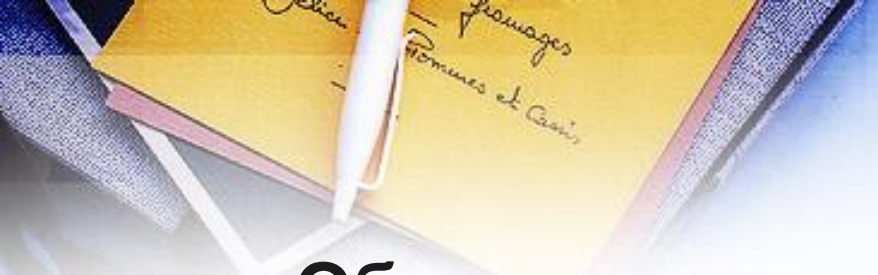

Обычно твердые тела тонут в своих расплавах.

Например, кусок сливочного масла утонет в топленом масле,

железный гвоздь утонет в расплавленном железе.

Это интересно

плотность льда – 900 кг/м^3
воды – 1000 кг/м^3
водяного пара – 0,590 кг/м^3

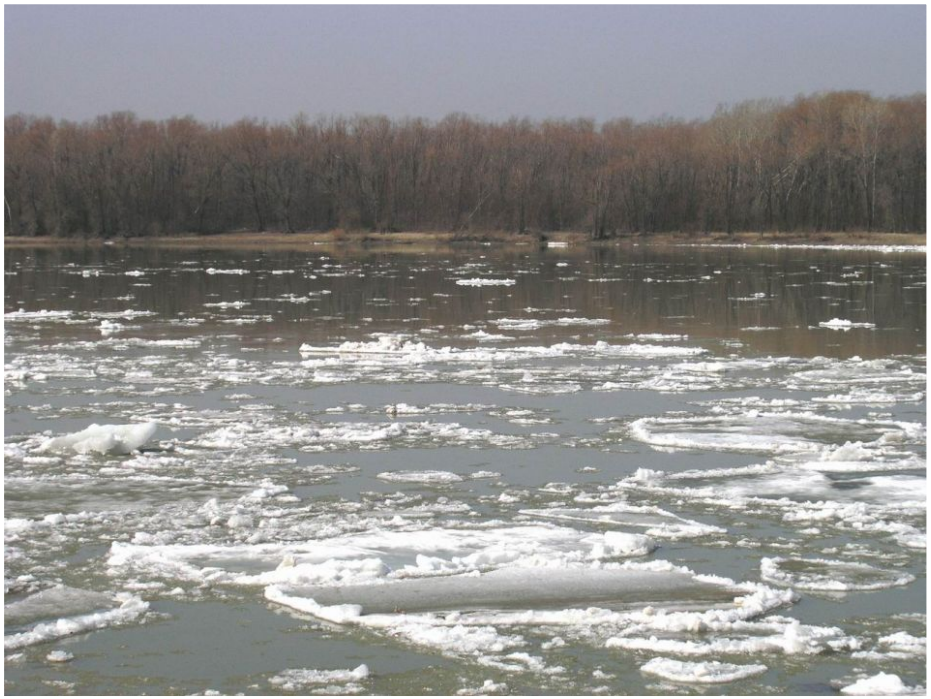

Но нет правил без исключения!

Образующийся зимой лед не тонет, а плавает на поверхности воды, т.к. плотность льда меньше плотности воды. Иначе все водоемы зимой наполнялись бы льдом и в них не могли бы существовать живые организмы.

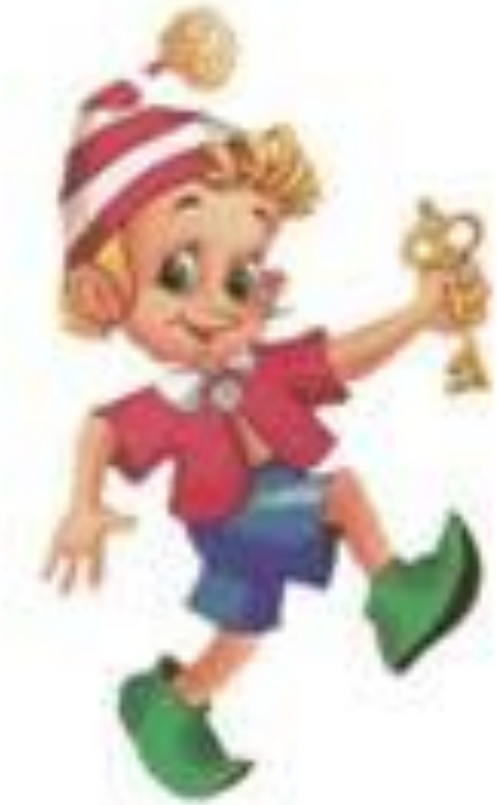

Определить массу Золотого Ключика, если его объем 15 см^3?

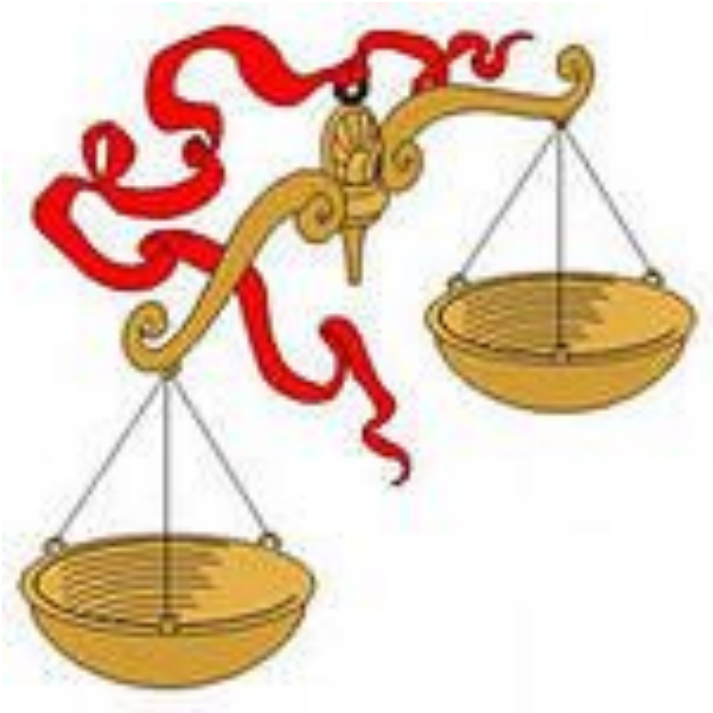

Экспериментальное задание:

Определить плотность ключа, имея мензурку и весы с разновесами.

Так как в основном человек состоит из жидкости, средняя плотность тела человека 1 г/см3 или 1 кг/л.

Из этого следует, что масса человека в килограммах численно равна объему его тела в литрах.

Например, ученик массой 50кг имеет объем тела около 50 литров. Именно такой объем воды окажется на полу при погружении его в ванну, заполненную водой до краев.

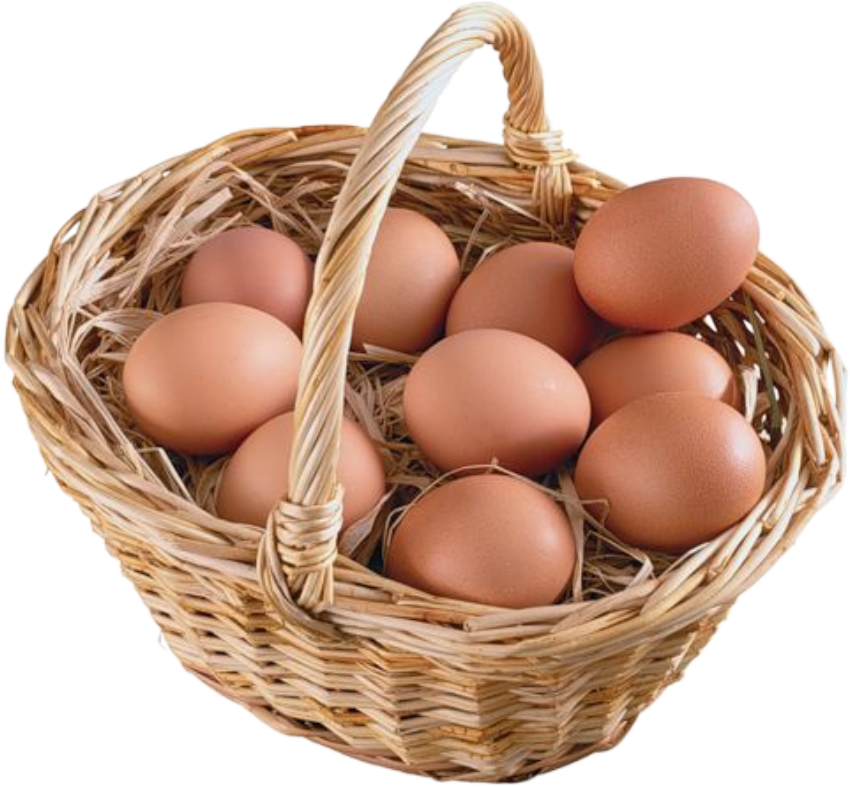

Свежесть куриных яиц можно определить по их средней плотности. При длительном хранении часть жидкости испаряется через поры в яичной скорлупе и замещается воздухом. При том же объеме его средняя плотность уменьшается и оно становится легче. Свежее яйцо тонет в воде, а несвежее всплывает.

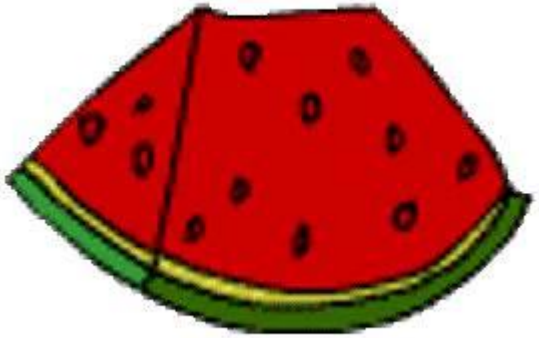

Как ты думаешь , если от куска арбуза откусить кусочек, изменится ли плотность оставшегося арбуза?

Домашнее задание

Стр.32 №271, №275.