УРОК
НА ТЕМУ
«ЧИСЛО И ЦИФРА 8»

Подготовила:
учитель начальных классов
МБОУ СОШ №2 г. Лермонтов
Стародубцева Елена Владимировна

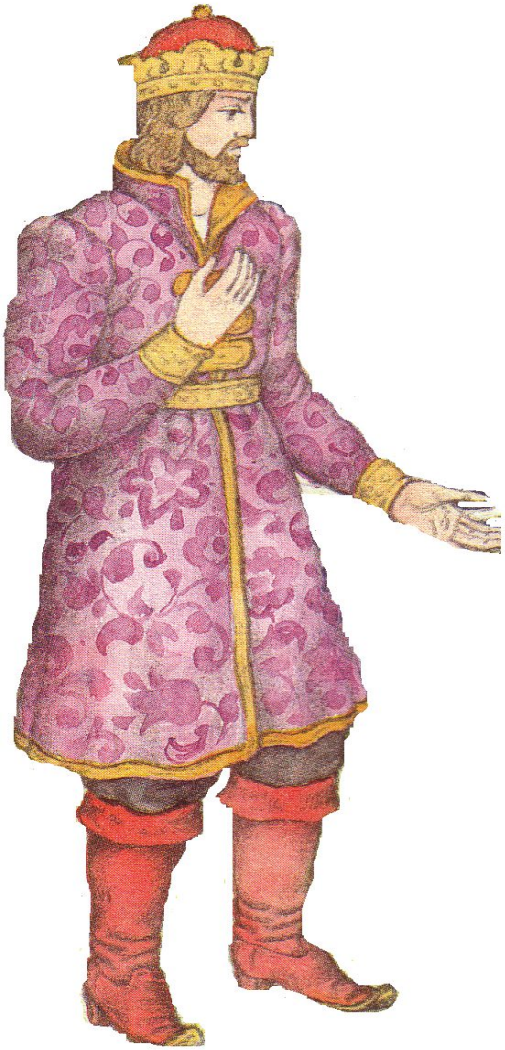

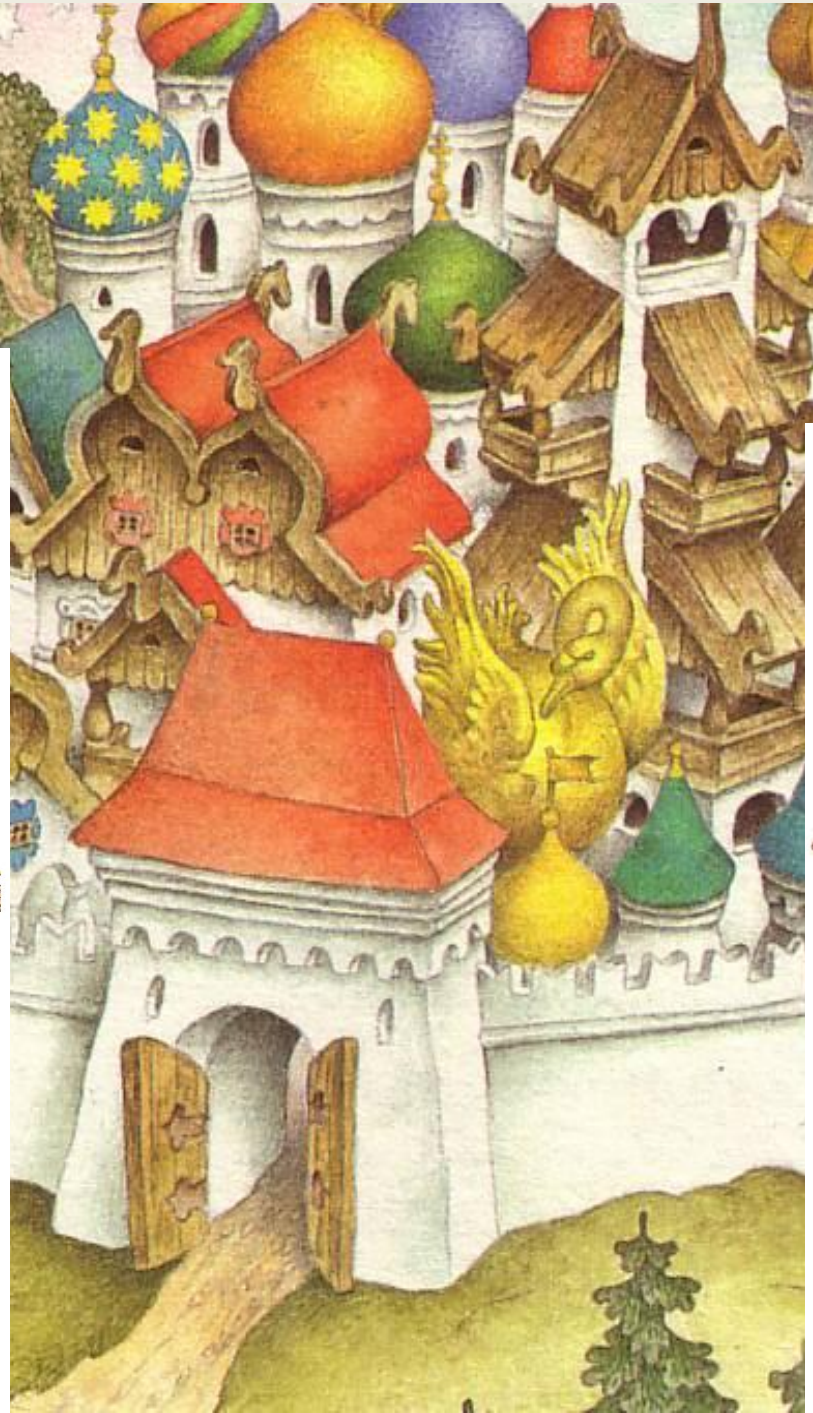

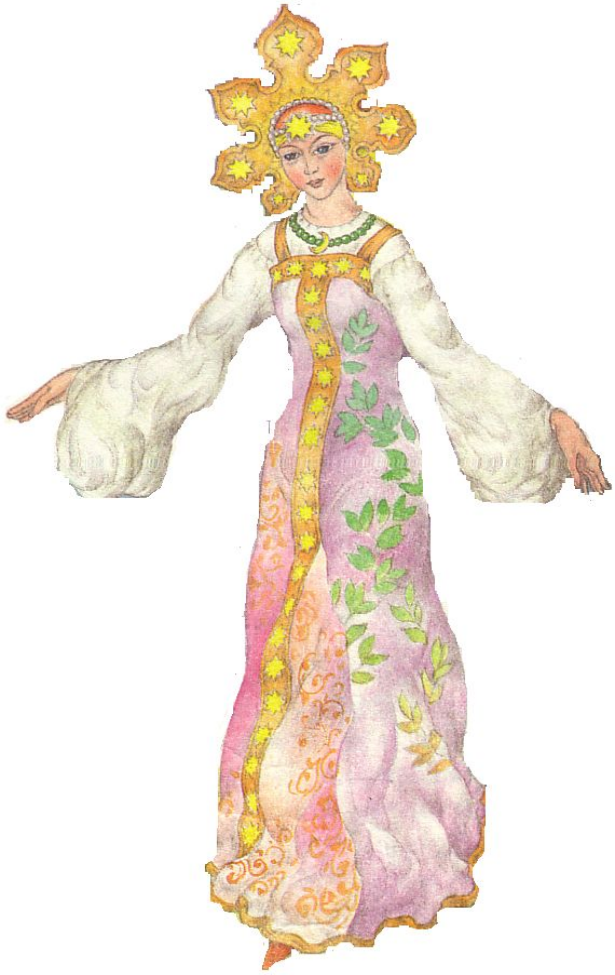

2

7

6

3

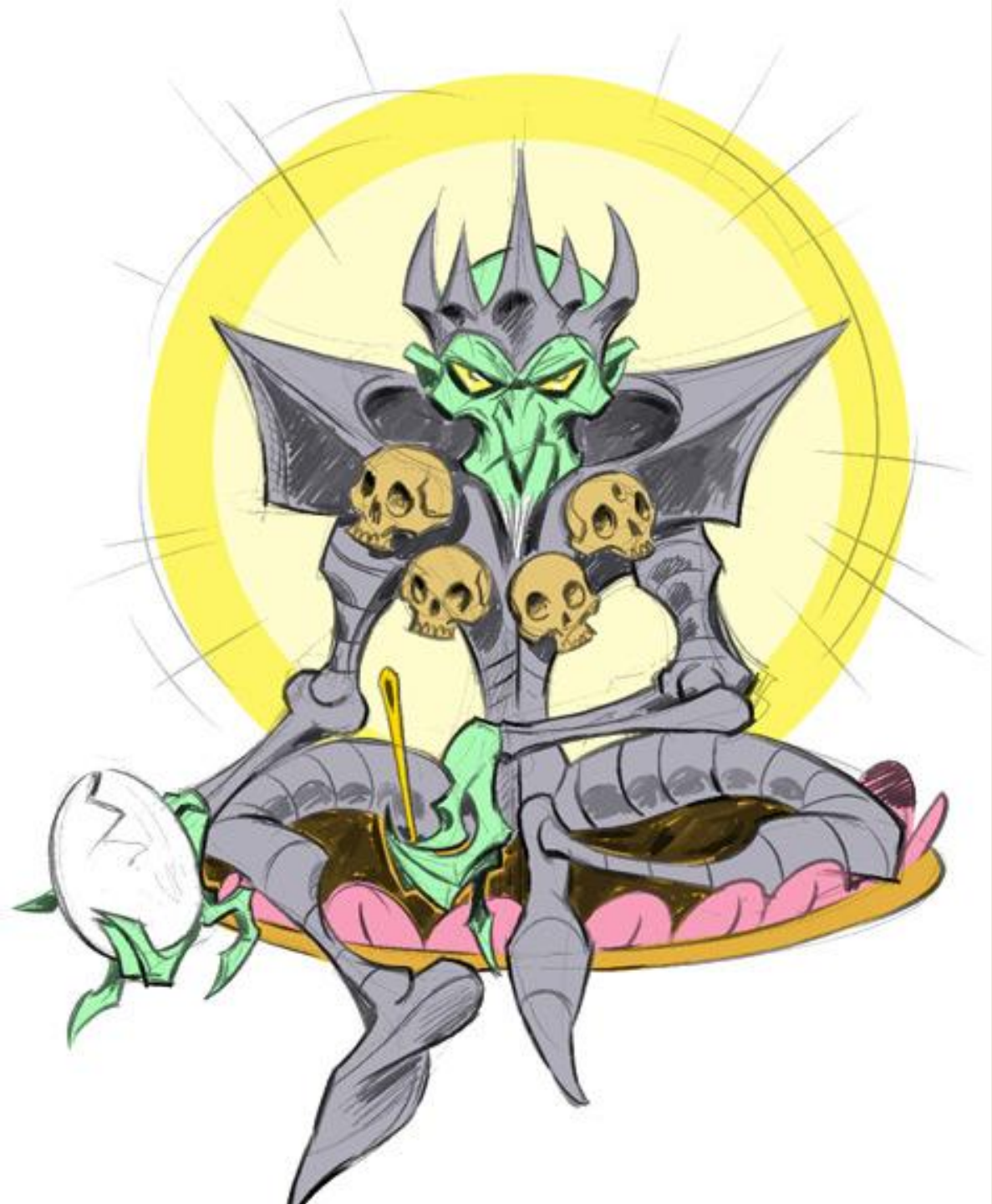

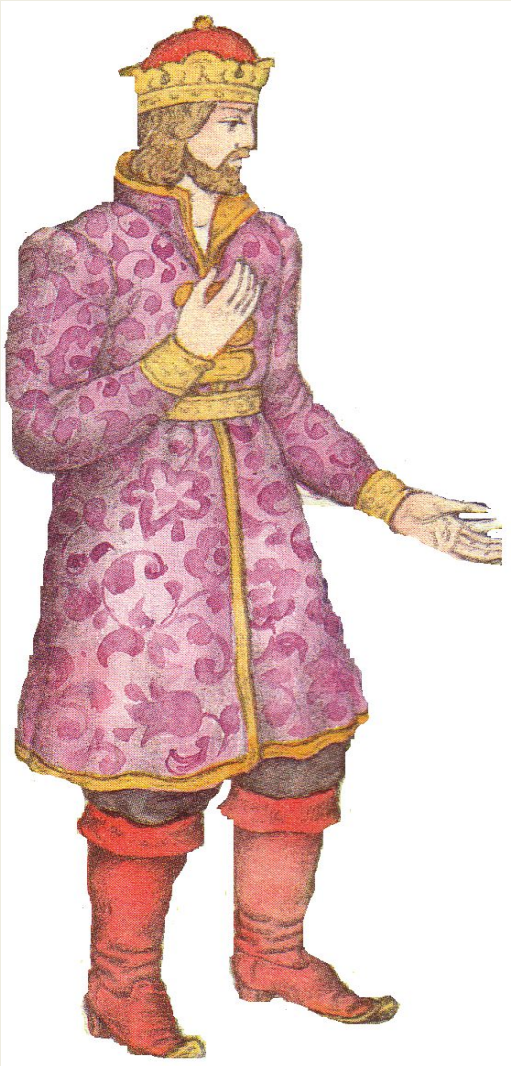

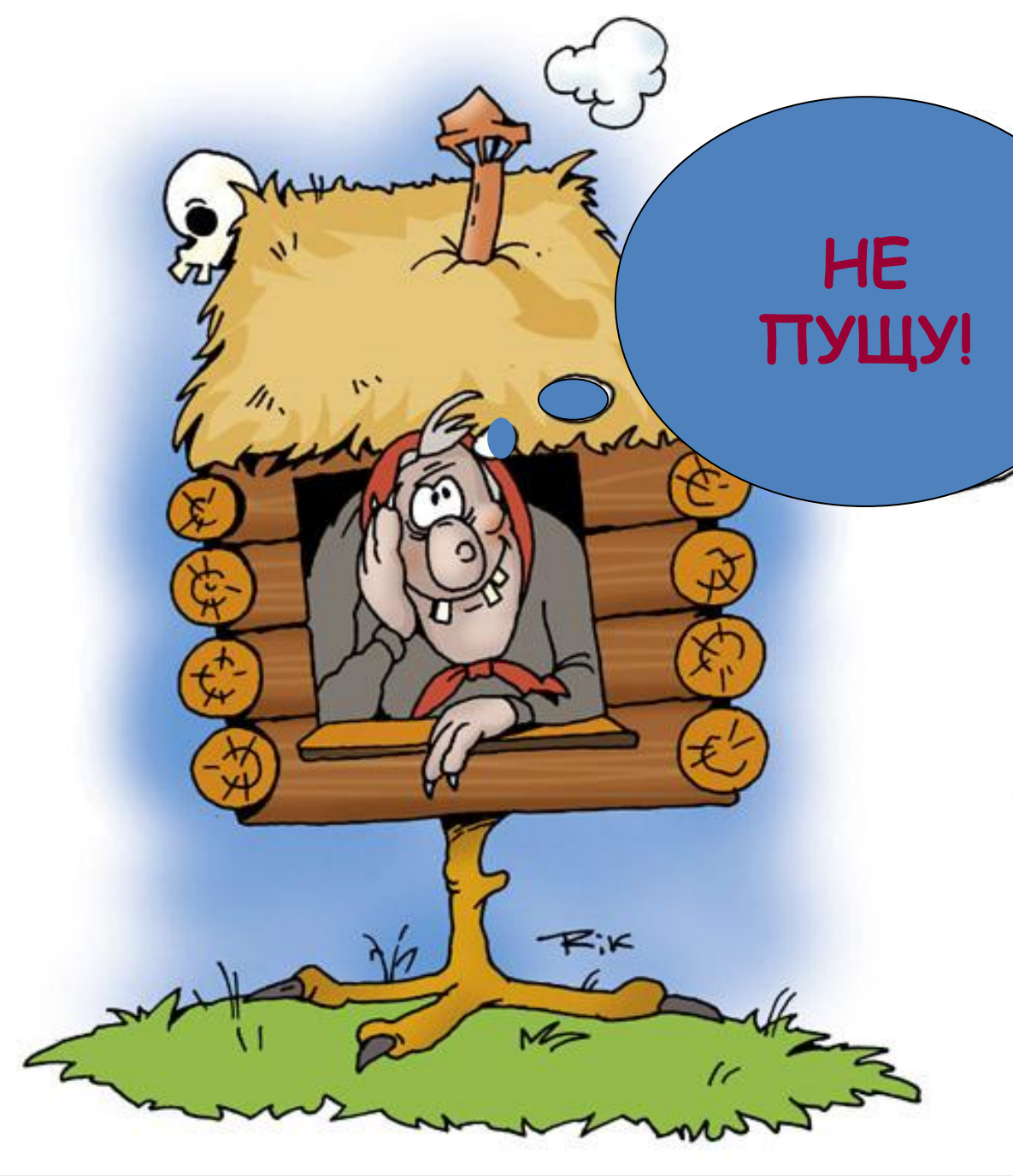
НЕ ПУЩУ!
RiK

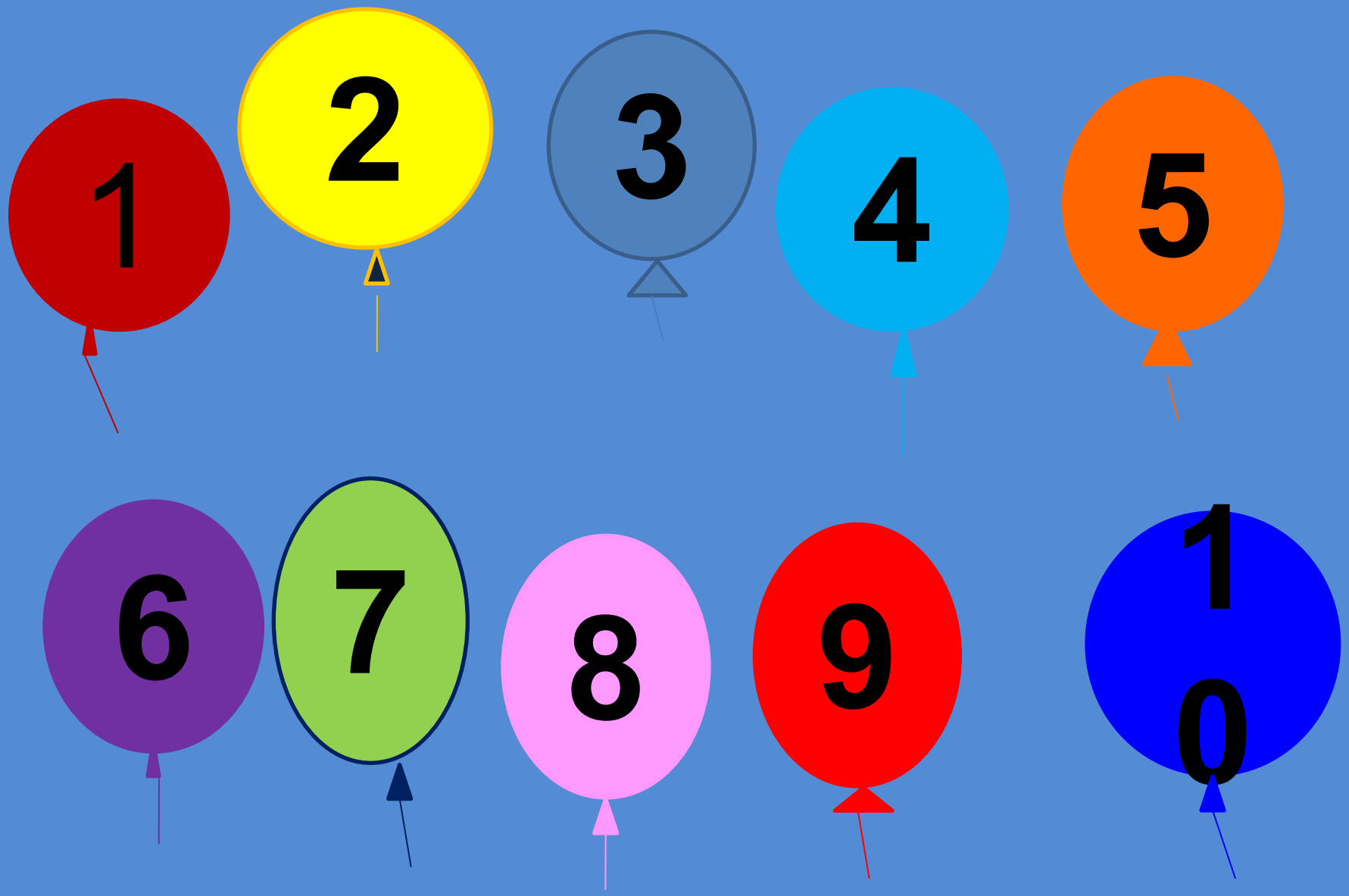
1
2
3
4
5
6
7
8
9
10

Сравни количество предметов на картинках.
Подбери правильный знак.

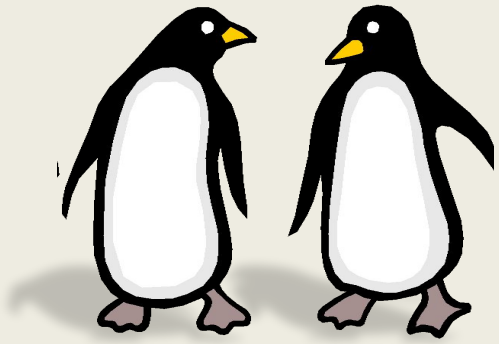

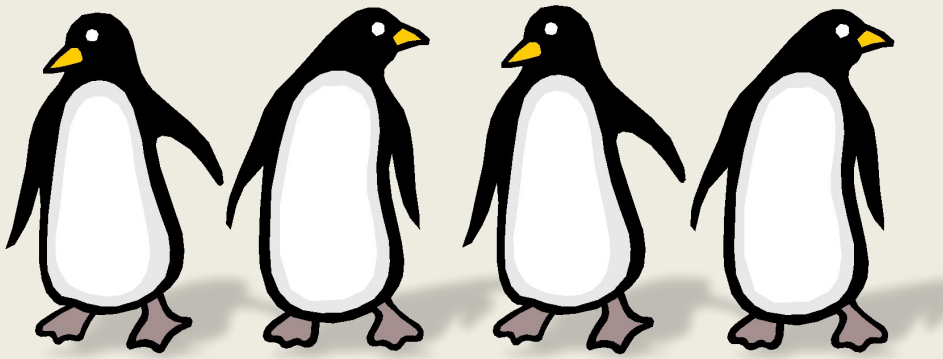

> <

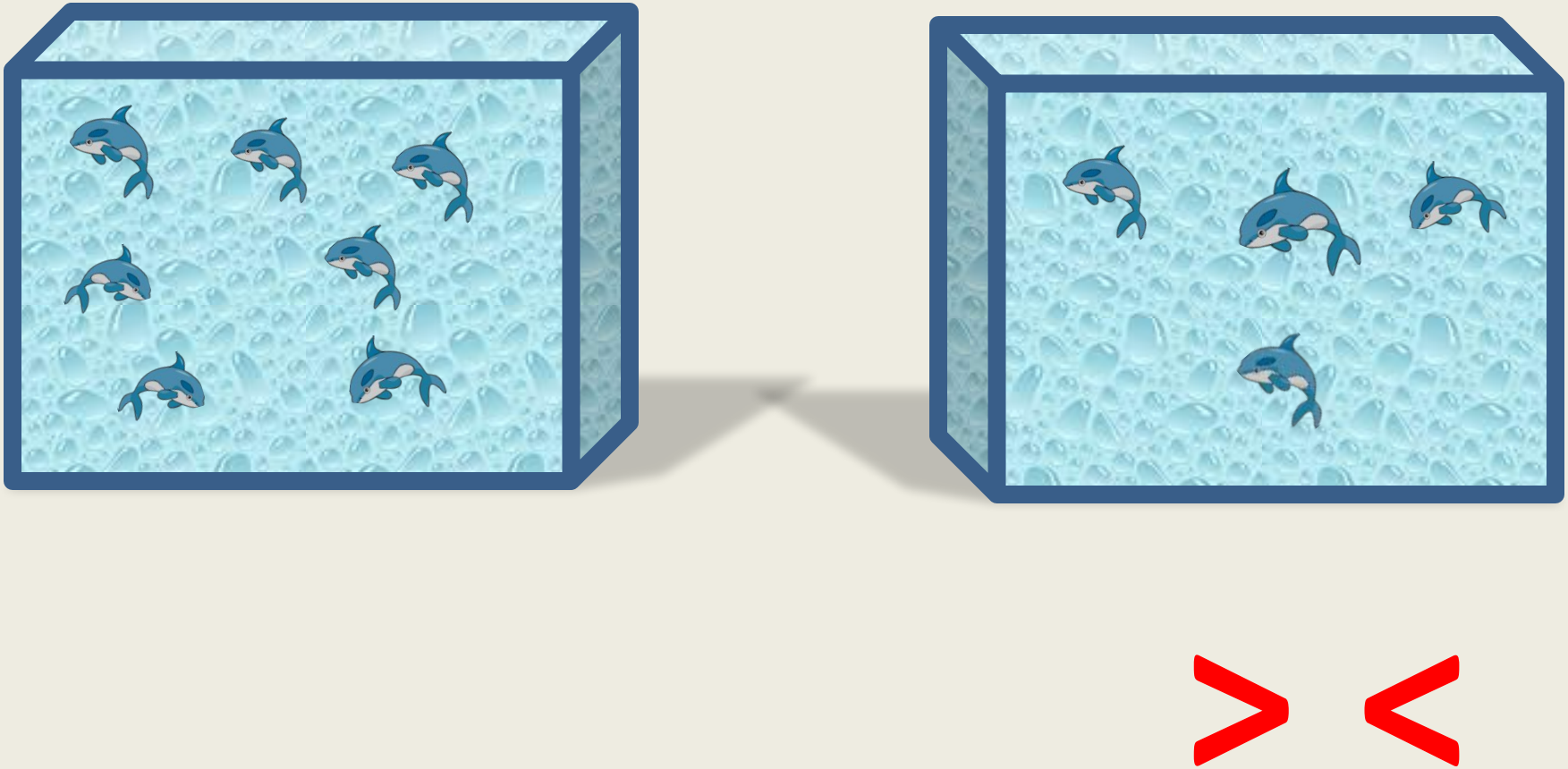

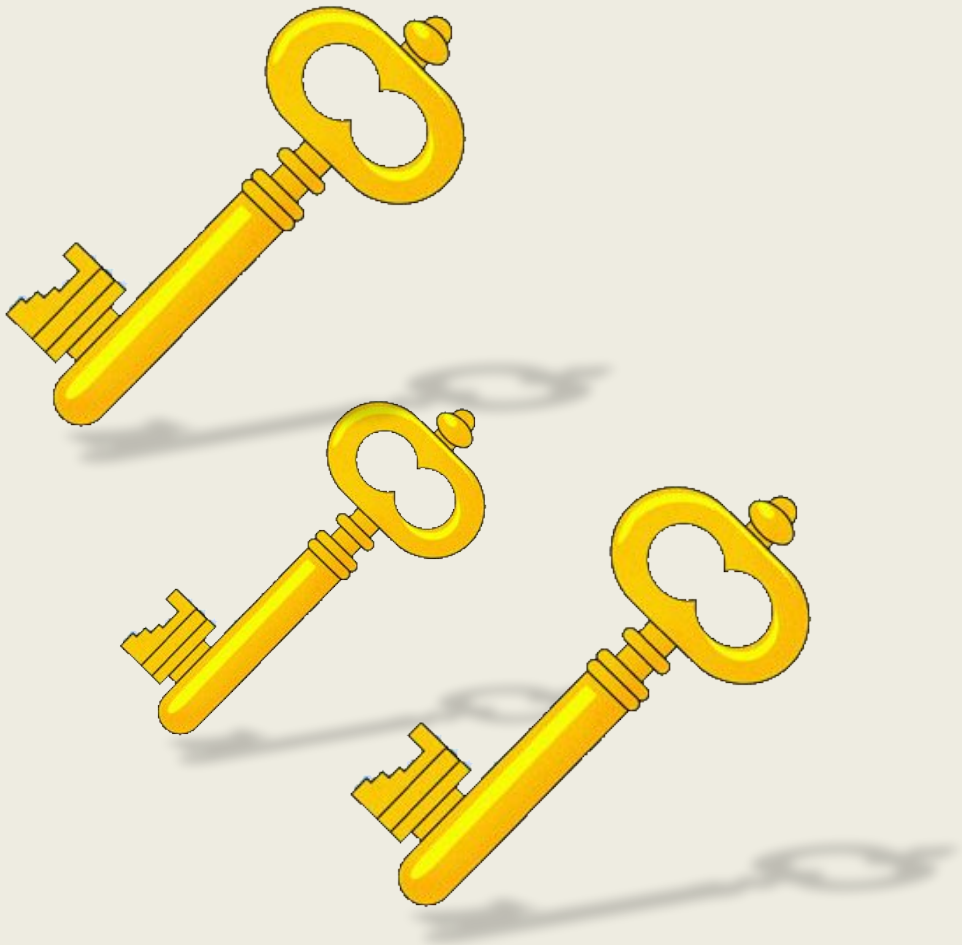

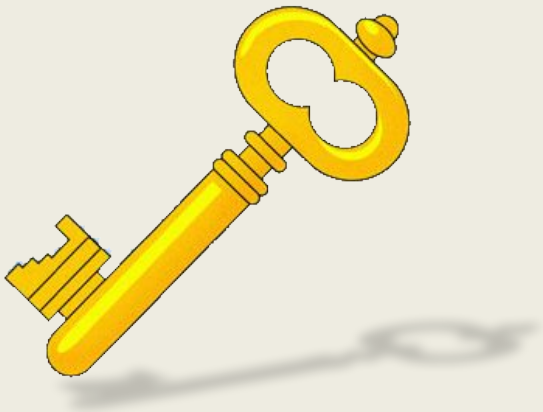

$> \quad <$

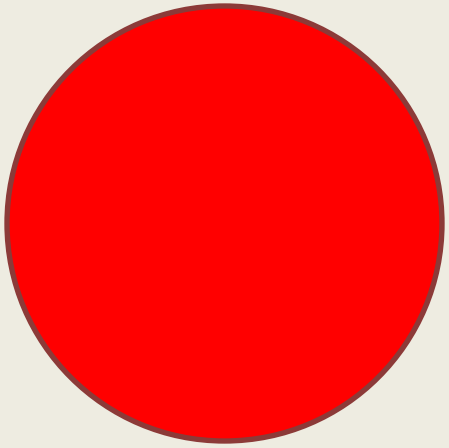

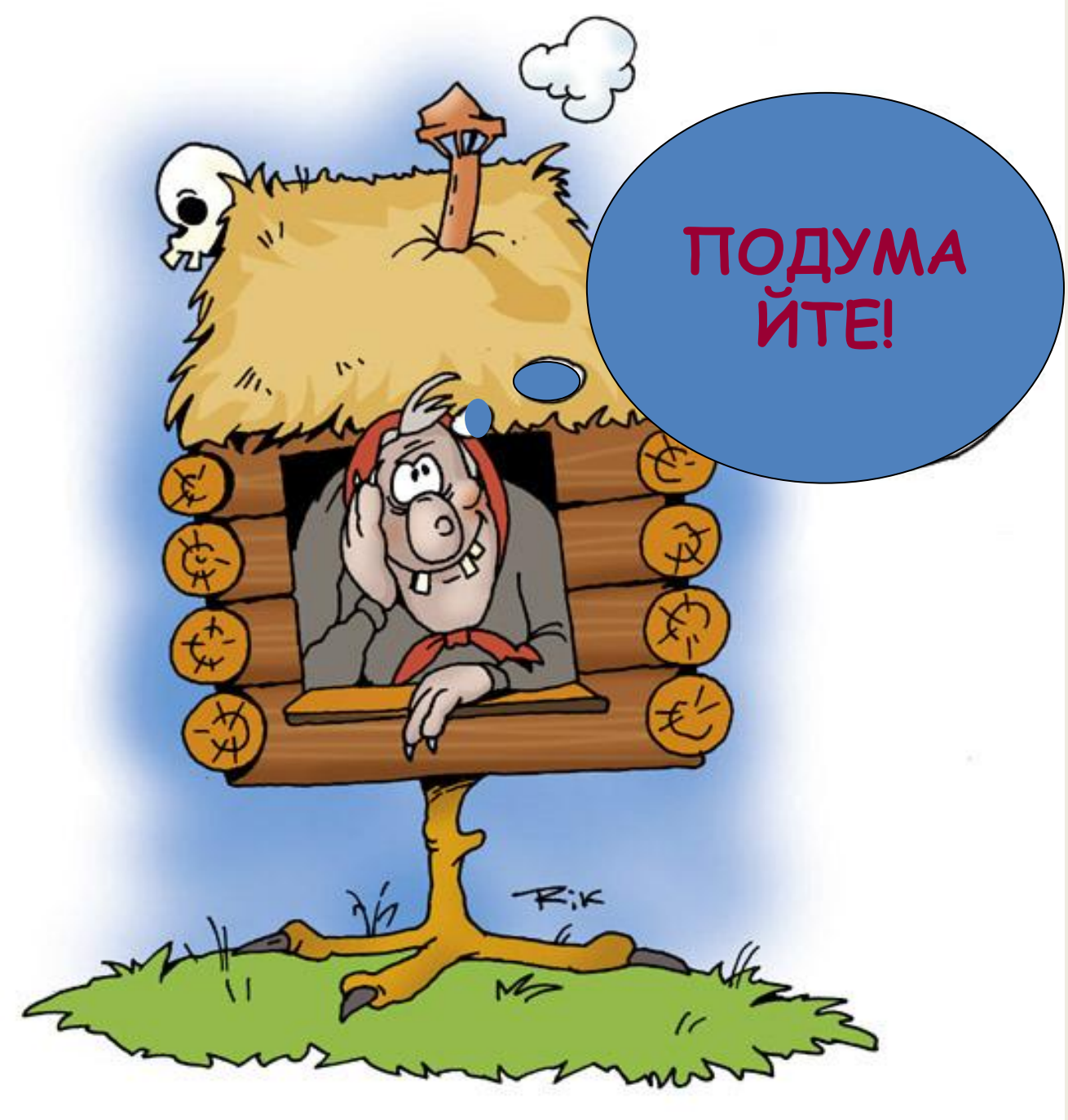
ПОДУМАЙТЕ!
RiK

ПОДУМАЙ

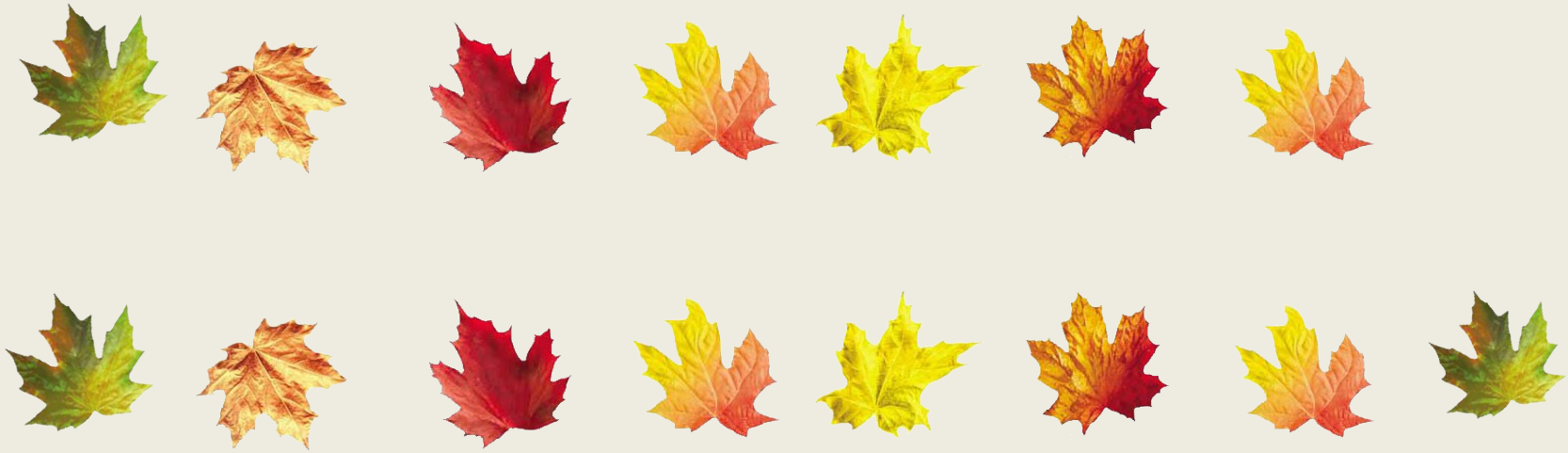

7+1=8

ЧИСЛО И ЦИФРА

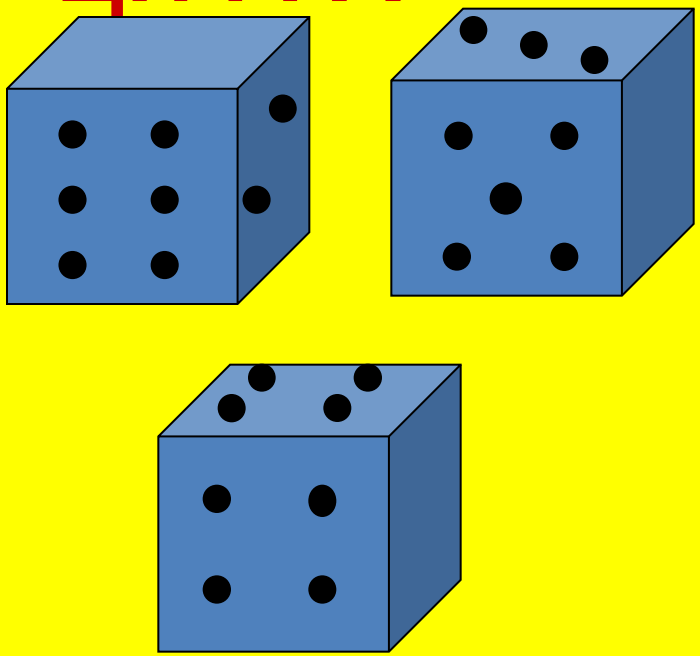

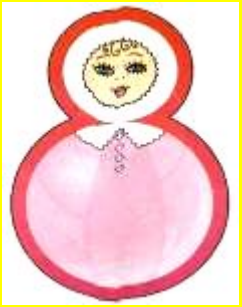

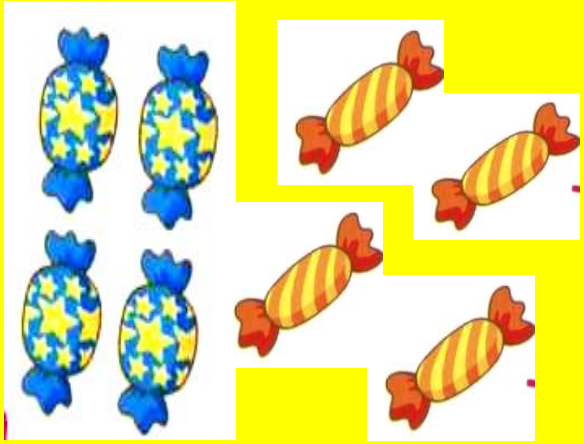

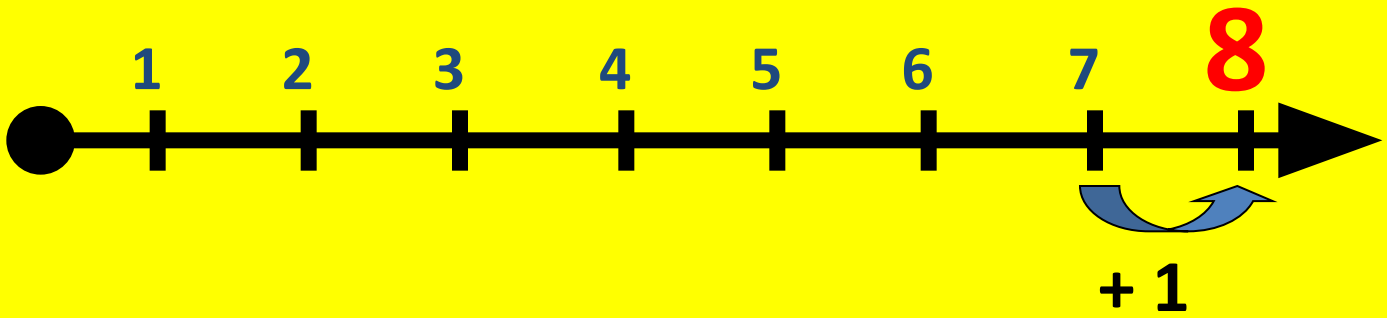

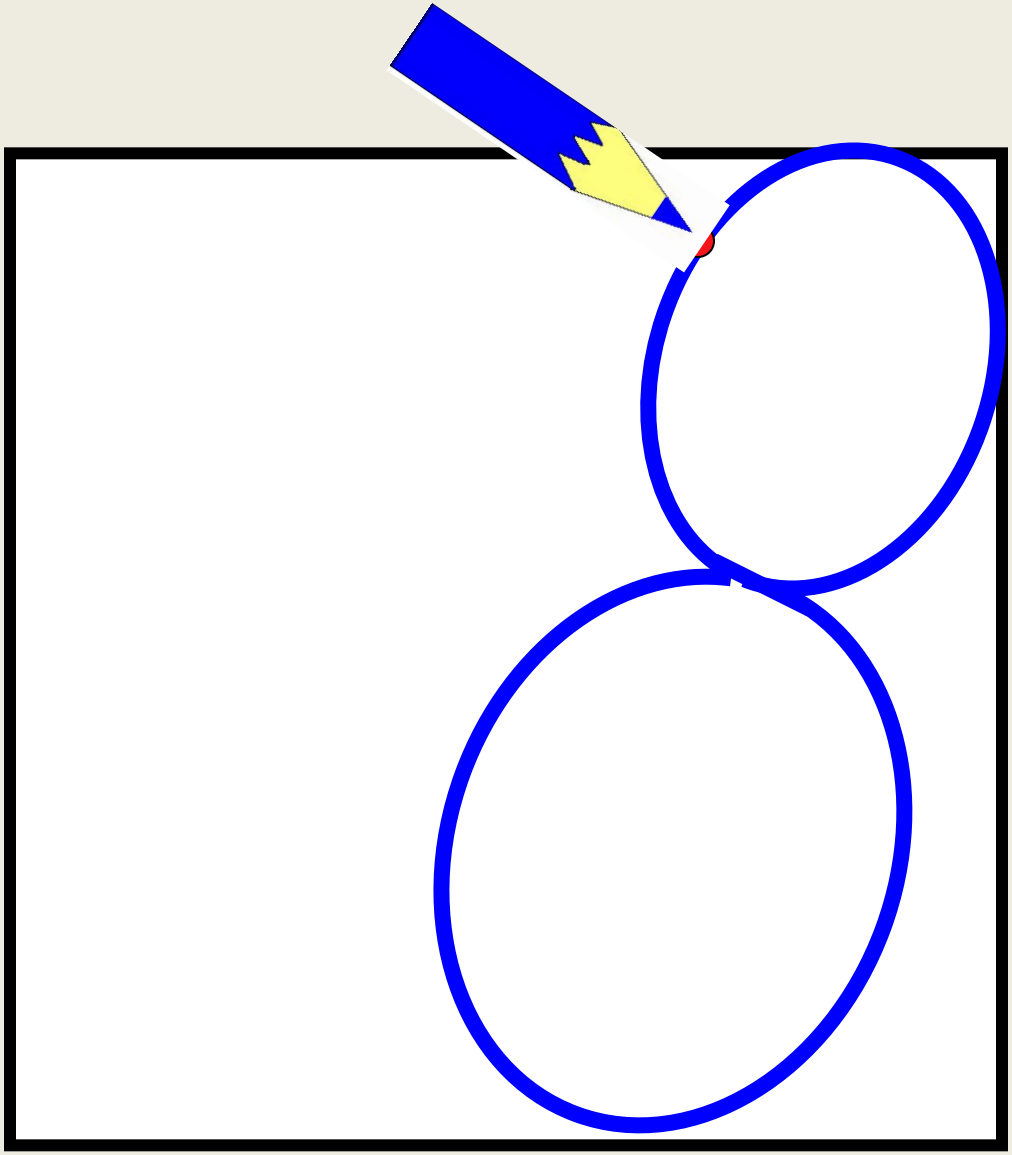

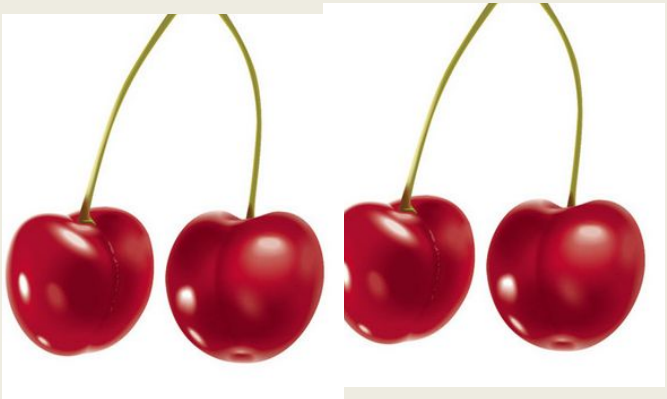

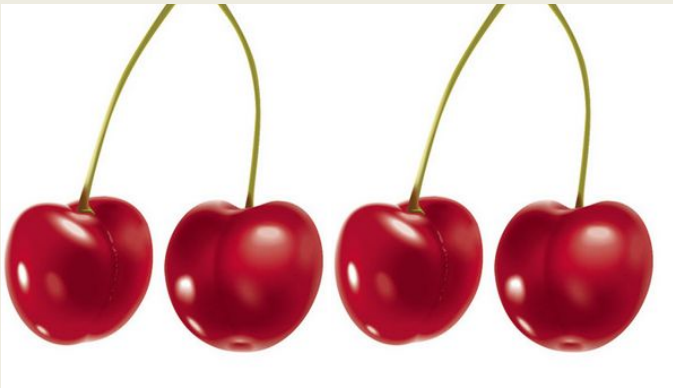

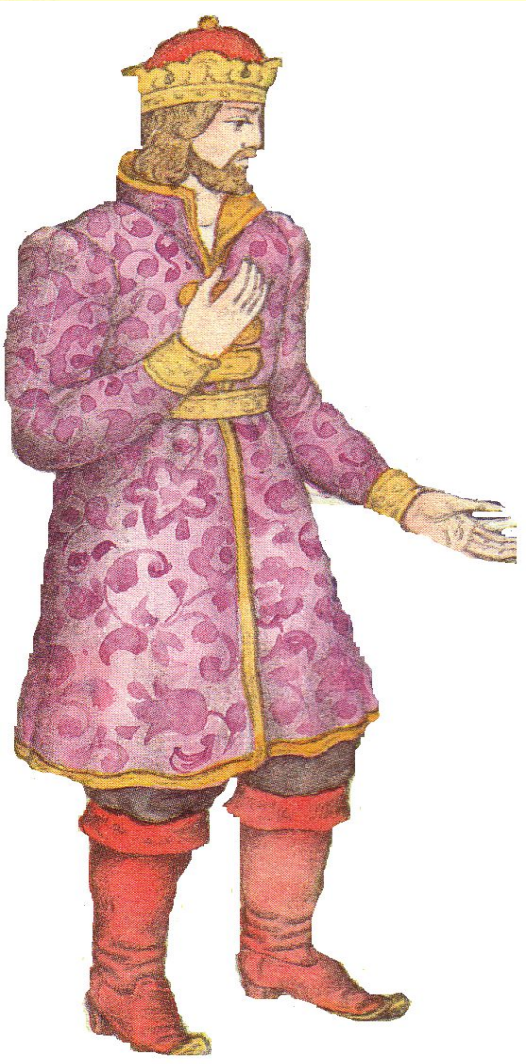

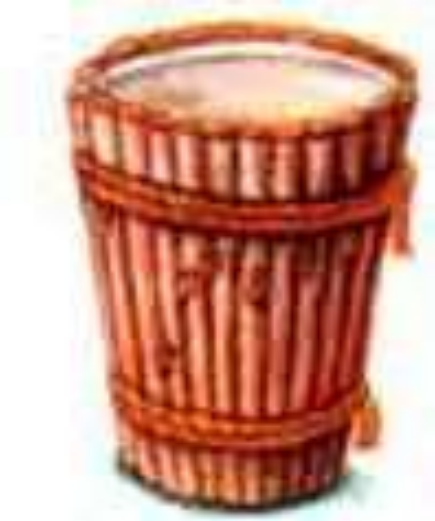

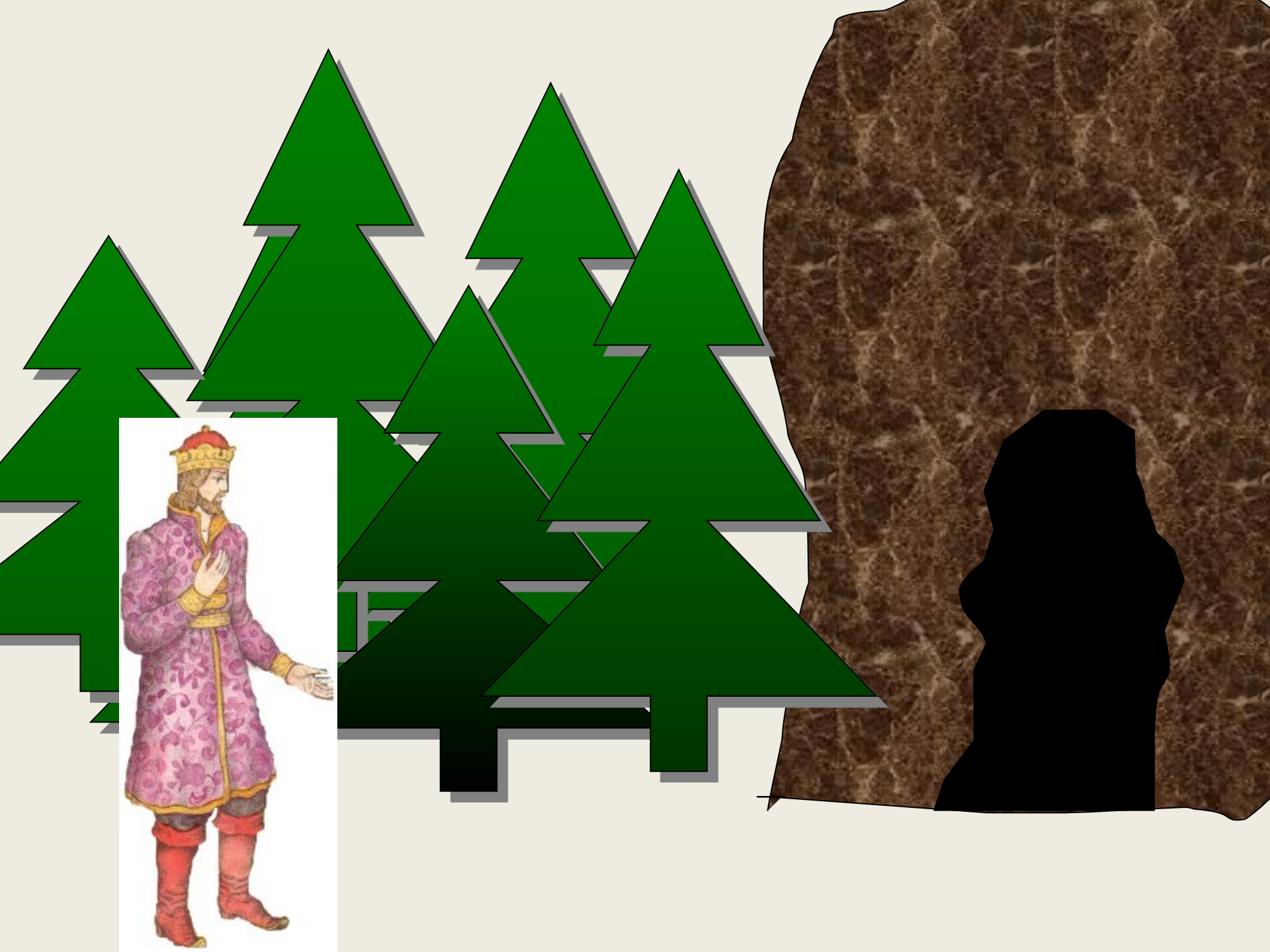

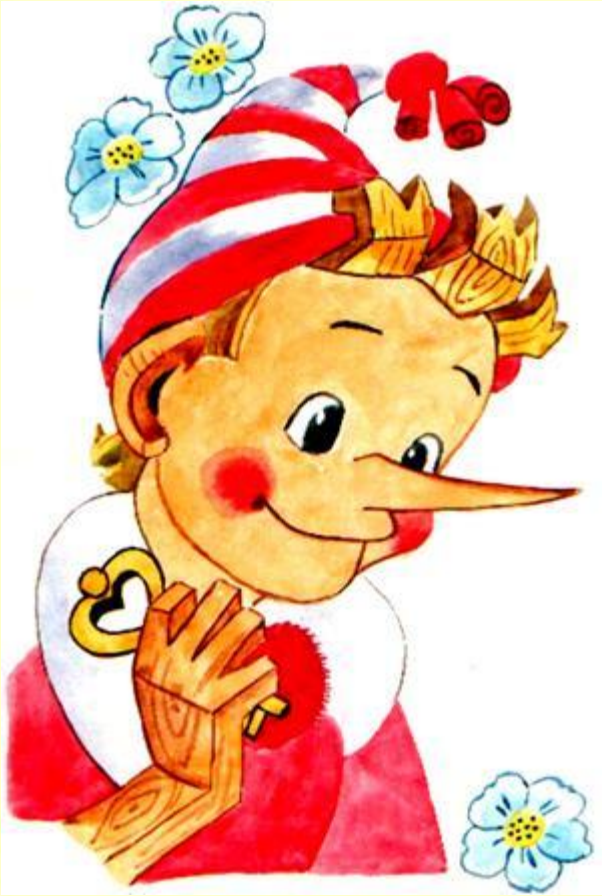

Буратино потянулся.

Раз – нагнулся.

Два – прогнулся.

Руки в стороны развёл.

Видно, ключик не нашёл.

Улыбнулся – и пошёл.

НА ЧТО ПОХОЖА ЦИФРА 8?

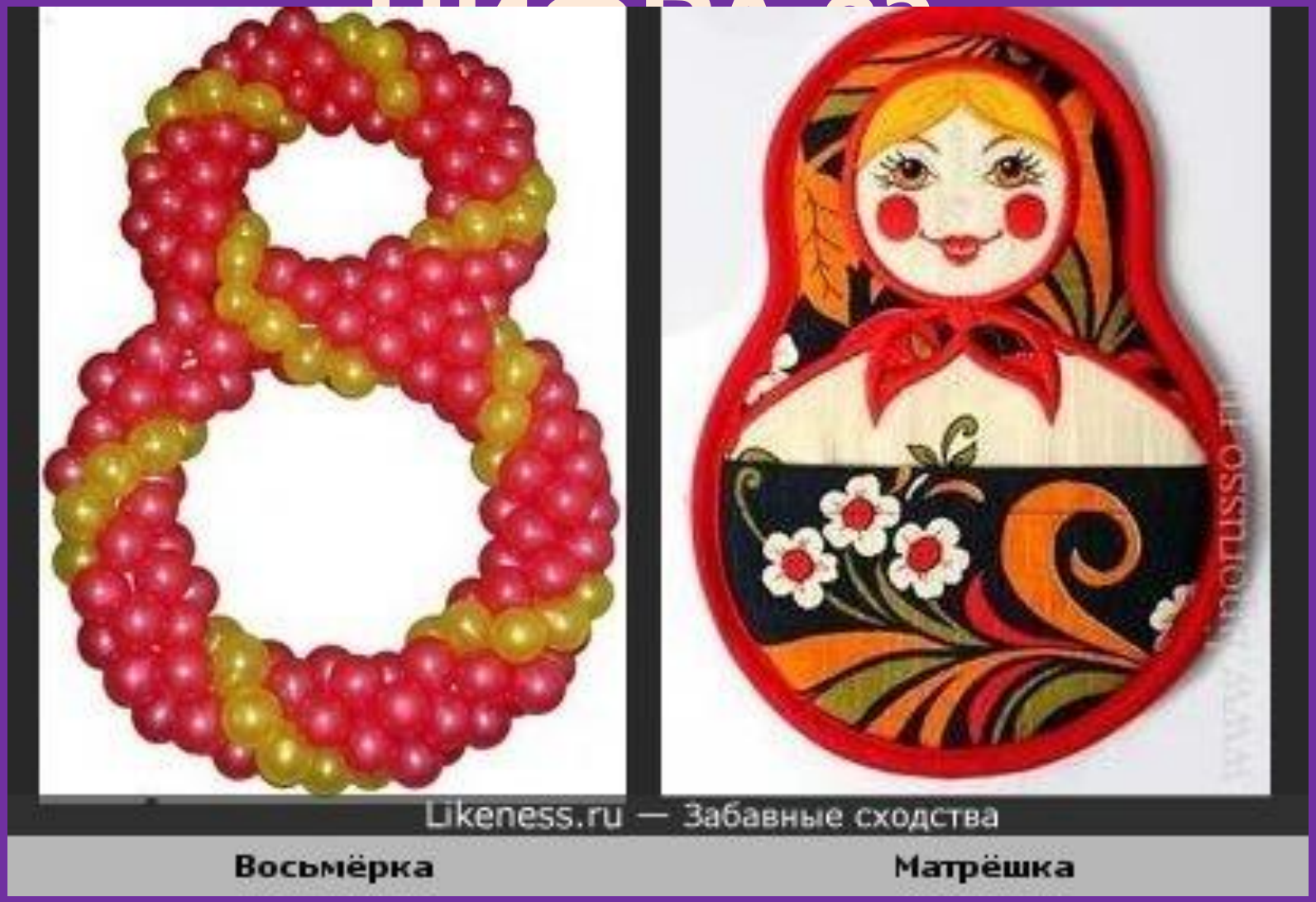

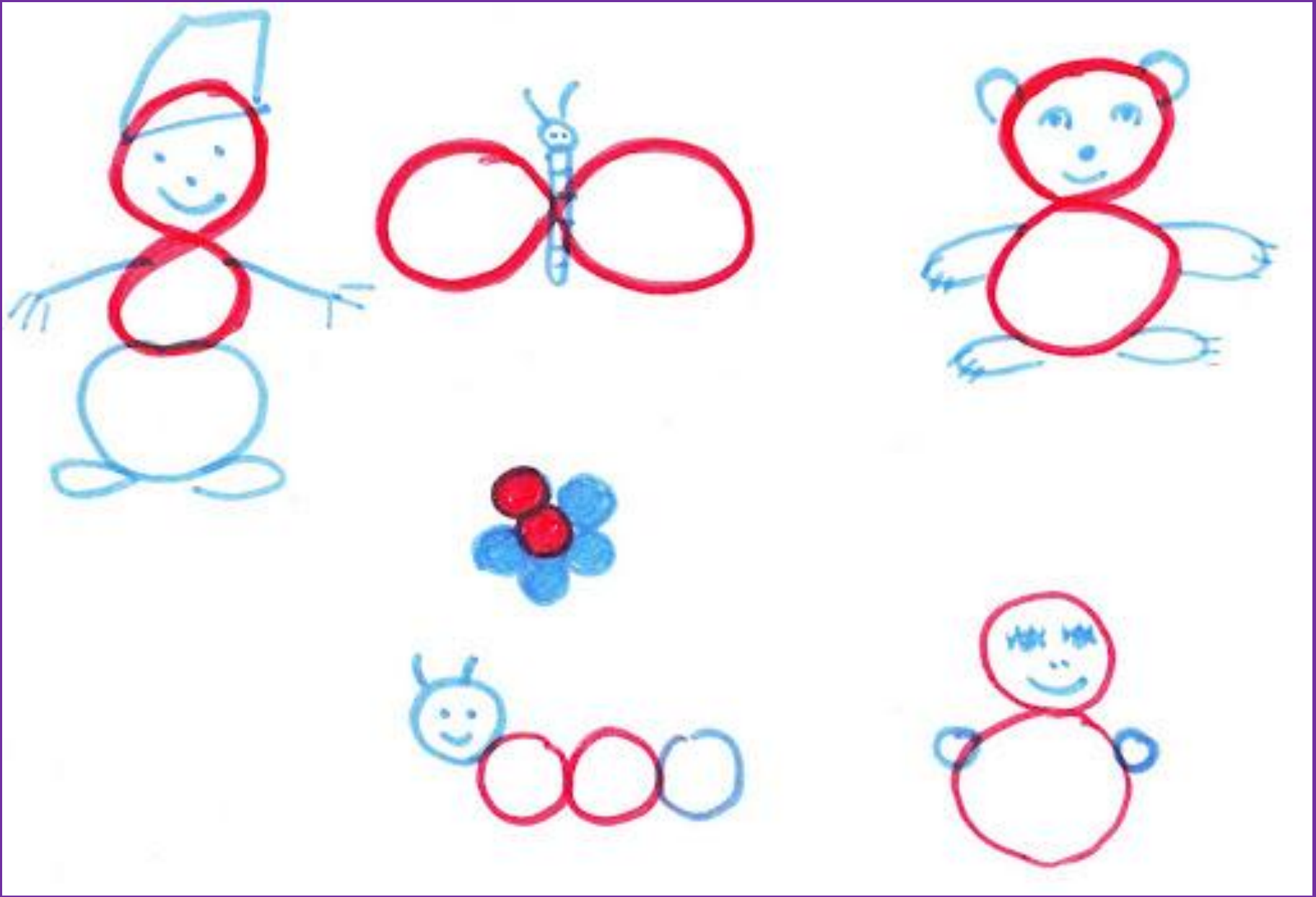

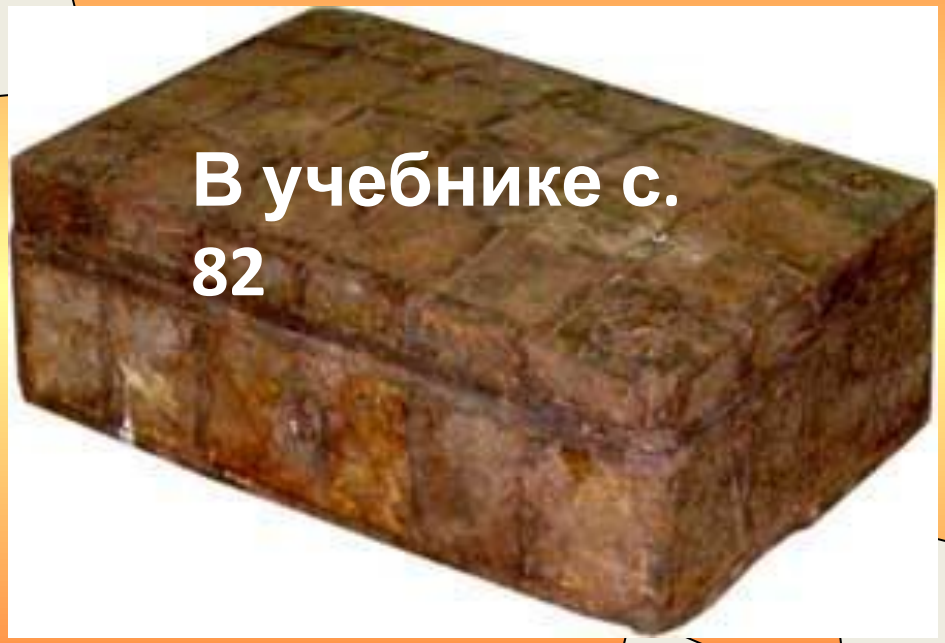

В учебнике с. 82

ВПИШИ В КРУЖОЧКИ ПОД РИСУНКОМ КОЛИЧЕСТВО КАРАНДАШЕЙ В КАЖДОМ СТАКАНЧИКЕ

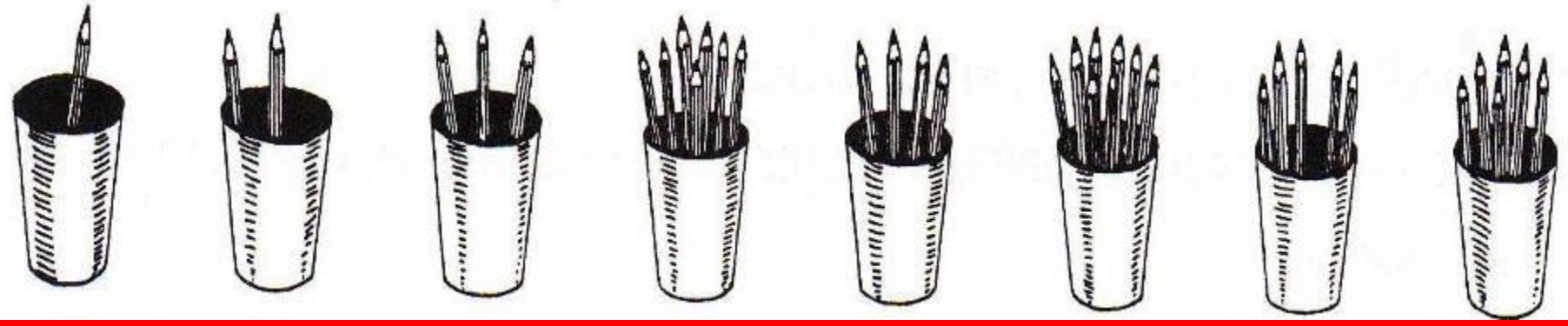

1 2 3 7 4 8 5 6

8 1 6 8 7 5

3 8 2 4 8 5 8

8 3 8

6 5 8

1 8 7

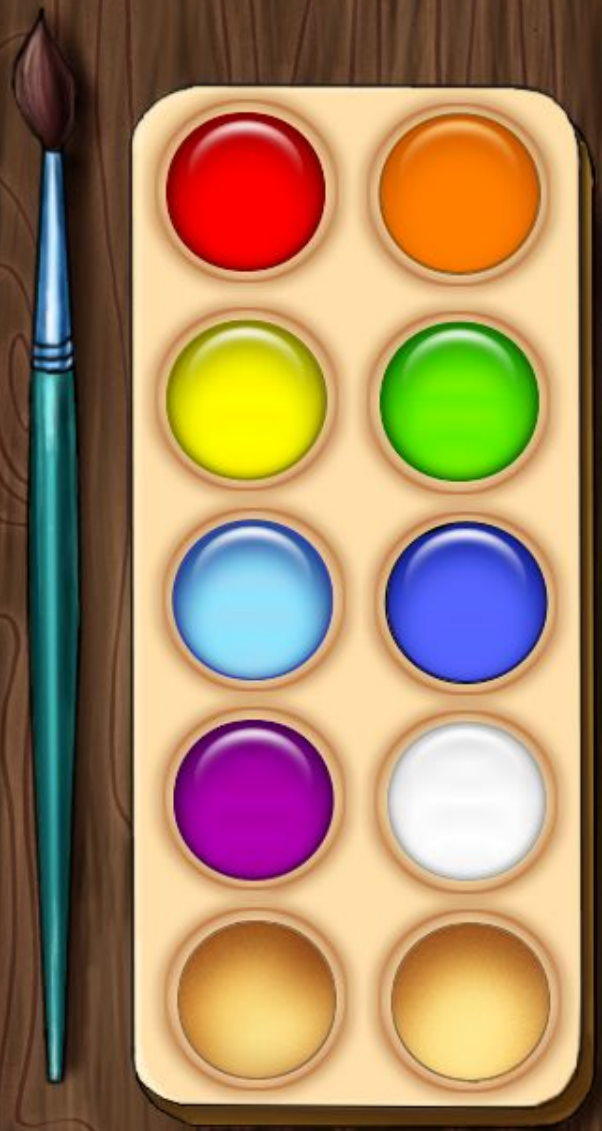

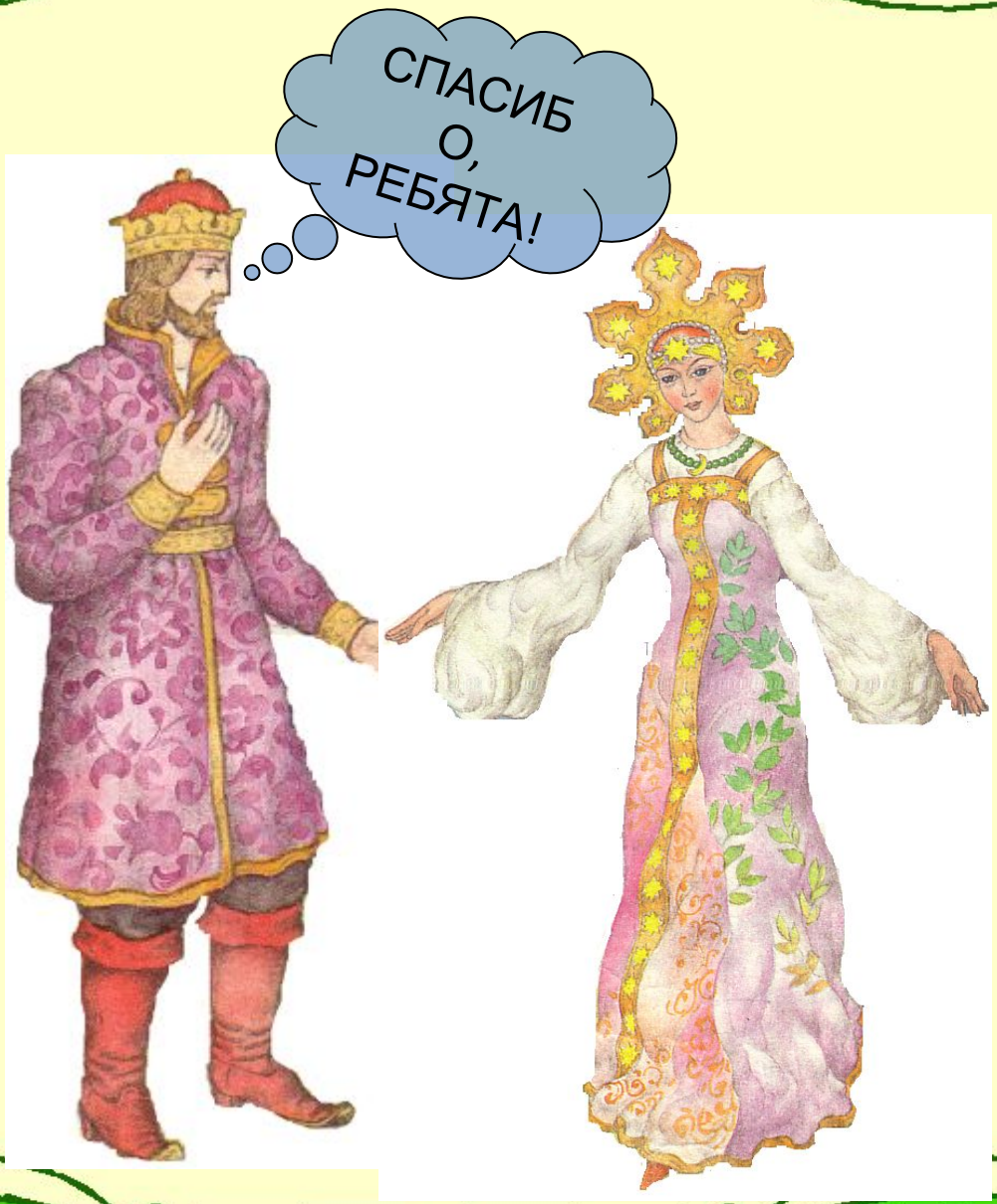
СПАСИБ
О,
РЕБЯТА!

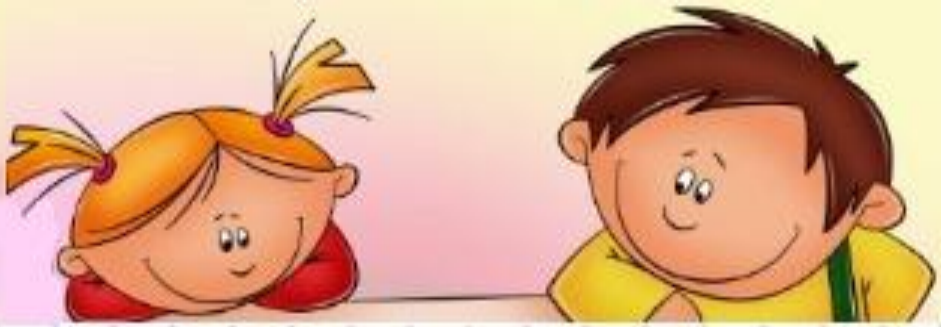

Использованные материалы и Интернет-ресурсы

- javascript:void(0);
- https://www.google.ru/url?sa=t&rct=j&q=&esrc=s&source=web&cd=7&ved=0CEcQFjAG&url=http%3A%2F%2Fmathematics-tests.com%2Fzadachi-primery-1-klass-po-temam%2Fustny-schet&ei=zZxWU6_6KOjZ4QSPr4Fw&usg=AFQjCNFrjiQqNdv6TCjDrbUe_f8V3kZ2uw&bvm=bv.65177938,d.bGE&cad=rjt
- https://www.google.ru/url?sa=t&rct=j&q=&esrc=s&source=web&cd=8&cad=rja&uact=8&ved=0CEwQFjAH&url=http%3A%2F%2F900igr.net%2Fkartinki%2Fmatematika%2FUstnyj-schjot-v-1-klasse%2FUstnyj-schjot-v-1-klasse.
- html&ei=zZxWU6_6KOjZ4QSPr4Fw&usg=AFQjCNFUwWVD7wfjpCSWo4_i-UVh5dMqgg&bvm=bv.65177938,d.bGE
- https://www.google.ru/search?q=%D0%BA%D0%B0%D1%80%D1%82%D0%B8%D0%BD%D0%BA%D0%B8+%D0%BA+%D1%81%D0%BA%D0%B0%D0%B7%D0%BA%D0%B5+%D0%B8%D0%B2%D0%B0%D0%BD+%D1%86%D0%B0%D1%80%D0%B5%D0%B2D0%B8%D1%87&newwindow=1&es_sm=122&biw=777&bih=315&tbm=isch&tbo=u&source=univ&sa=X&ei=zJ1WU_mLDbHo4QT4qYC4DA&ved=0CCUQsAQ