Вопросы для проверки знаний:

1. *Алгоритм это…*
2. *Исполнителем может быть…*
3. *СКИ это…*
4. *Для врача как исполнителя больница это…*
5. *Выделение в алгоритме отдельных шагов определяет свойство…*
6. *Детерминированность это…*
7. *К способам записи алгоритма относятся…*

Найдите ошибки в блок-схеме:

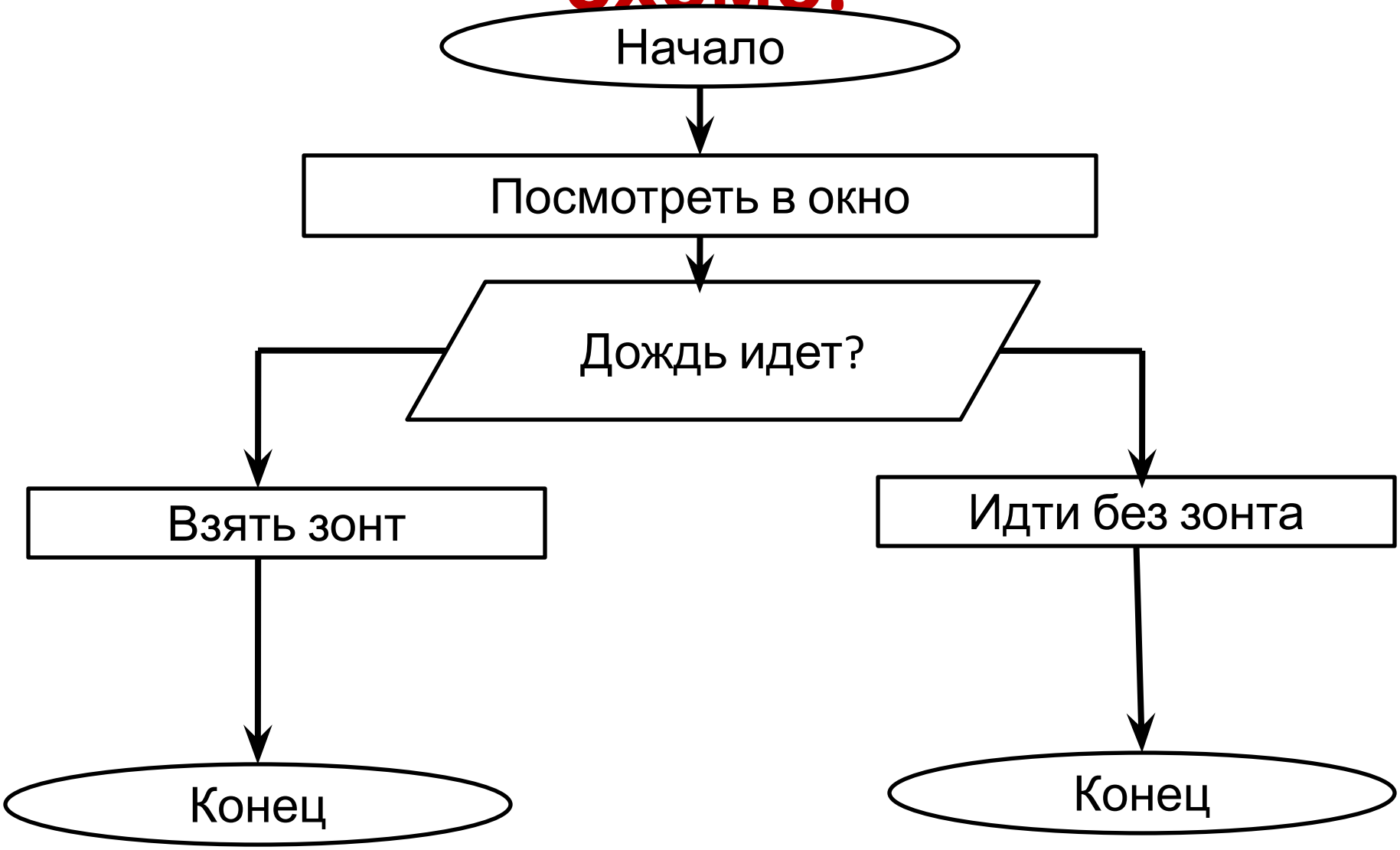

Типы алгоритмических структур.
Линейные алгоритмы.

Типы алгоритма:

Линейный	Разветвляю-щийся	Циклический

Линейный алгоритм это алгоритм, в котором каждое последующее действие идет строго за предыдущим.

Пример линейного алгоритма

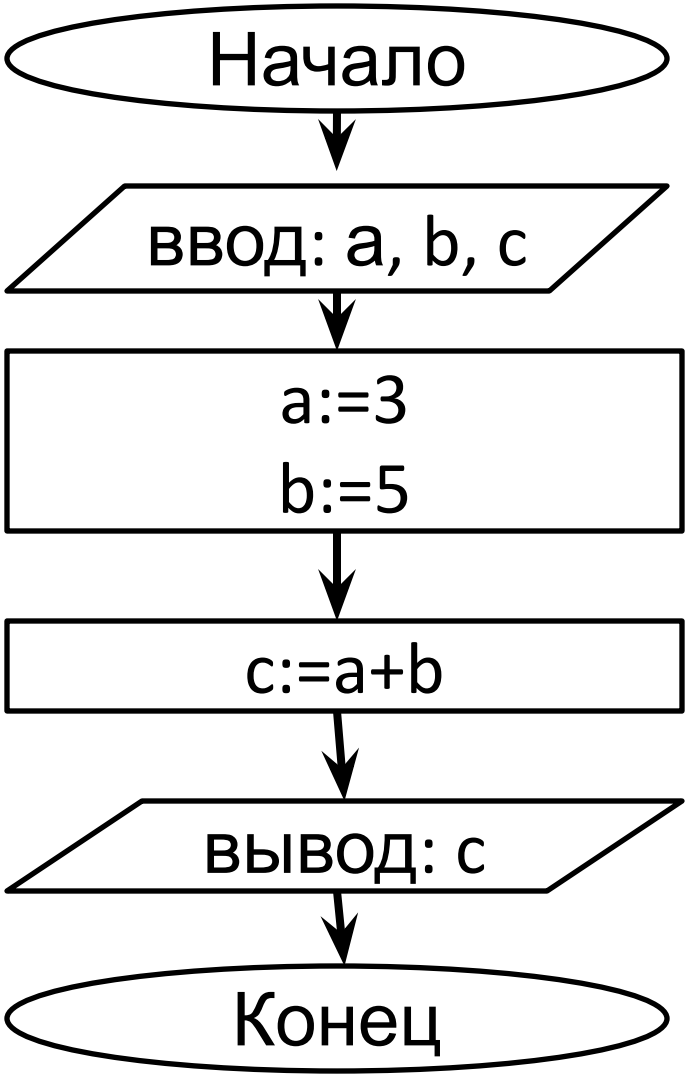

:= Оператор присвоения

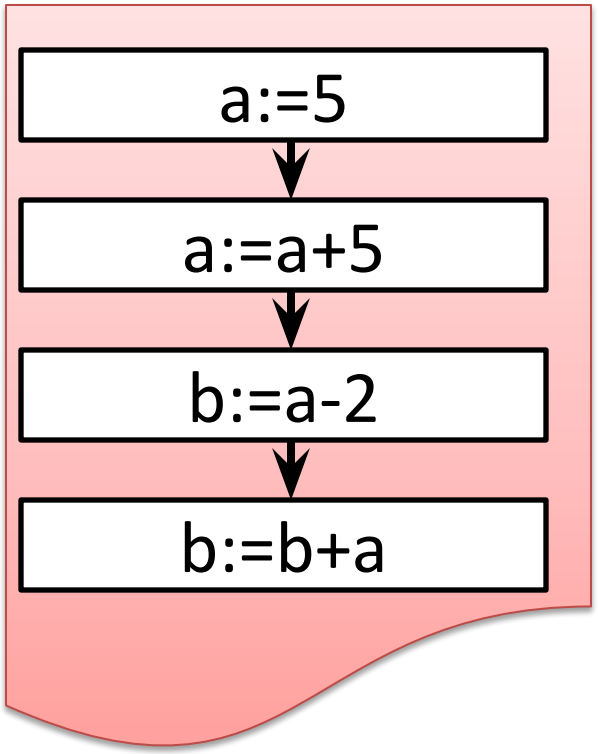

Составить алгоритм нахождения значения выражения

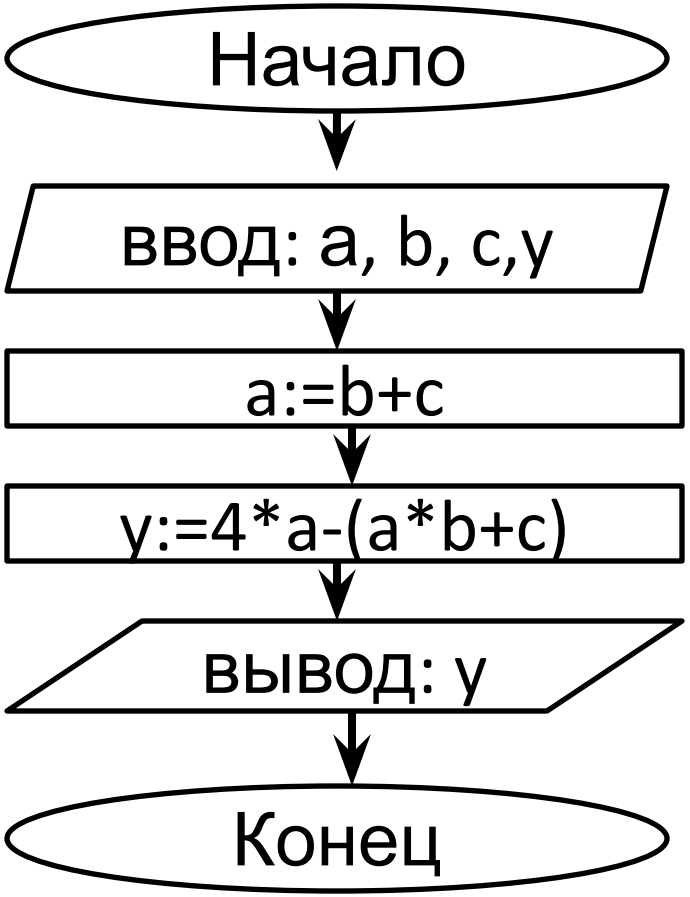

y = 4a – (ab+c), если известно, что a=b+c

Найти значение С в ходе выполнения алгоритма

1 вариант

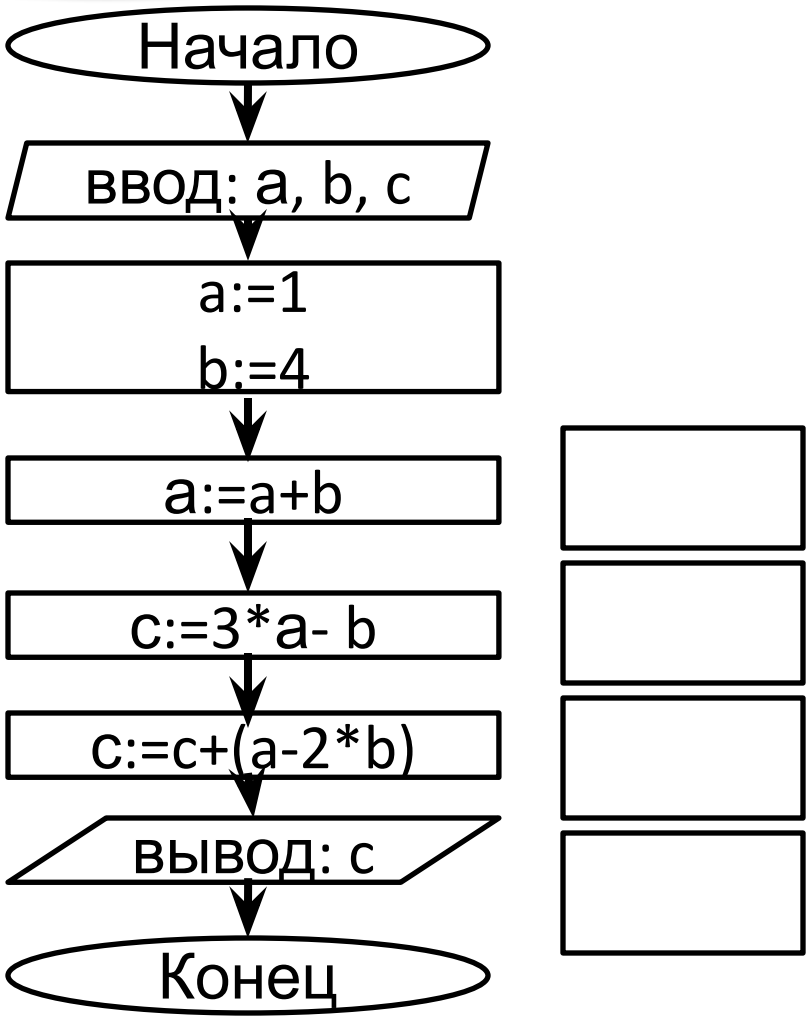

2 вариант

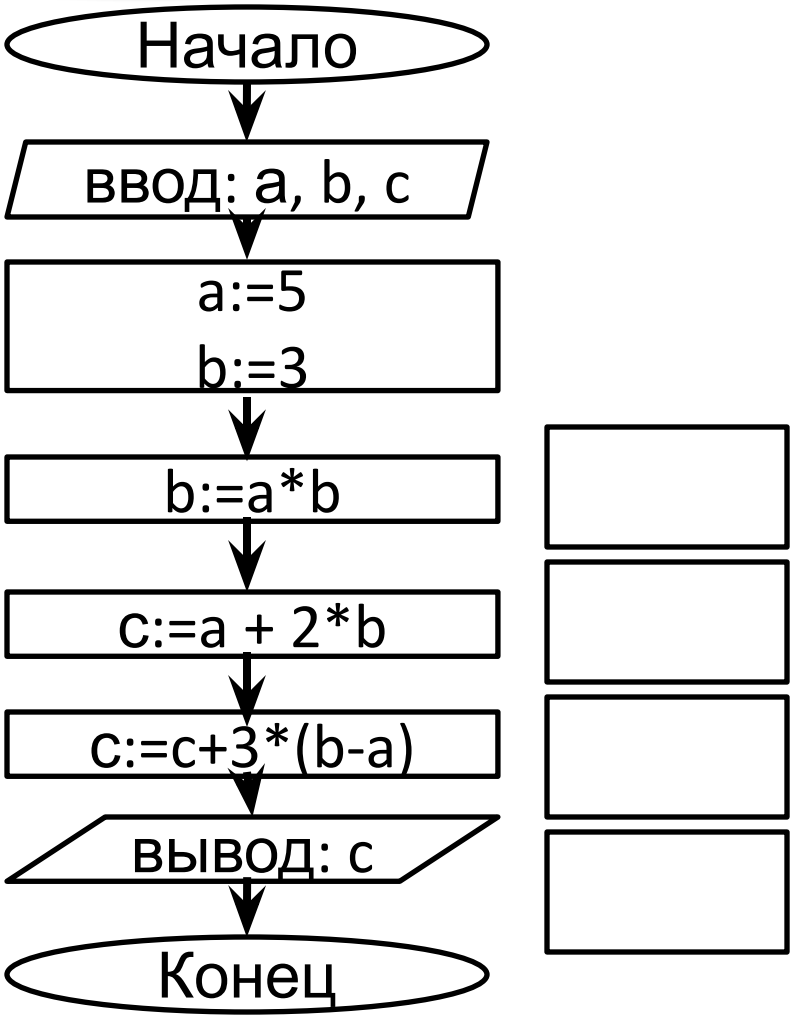

Домашнее задание:

Параграф 4.2.1.

Построить в тетради блок-схему алгоритма решения задачи №1.2 стр. 13.

Задача 1: Составить алгоритм вычисления объема (V) графического изображения если известно, что размер полотна (P) 10*20 пикселей, а палитра цветов (N) состоит из 256 цветов.

Задача 2: Составить алгоритм вычисления времени (t) звучания звукового стереофайла в секундах, если известно, что общий объем (V) равен 10Кбайт, глубина звука (I)1 байт, а частота дискретизации (K) составляет 1024 измерений в секунду.