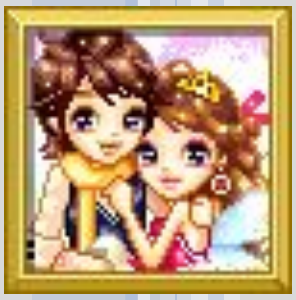

МАТЕМАТИКА
1 КЛАСС
УМК
«НАЧАЛЬНАЯ ШКОЛА XXI ВЕКА»

ТЕМА
«УЧИМСЯ МАТЕМАТИКЕ»

МБОУ СОШ с. Царевщина
Балтайского района
Саратовской области
учитель начальных классов
Березина Татьяна Владимировна

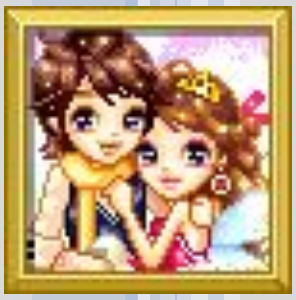

**В НАШЕ ВРЕМЯ, ЧТОБЫ СТРОИТЬ
И МАШИНОЙ УПРАВЛЯТЬ,
ПОМНИ, ДРУГ, ЧТО НАДО ПРОЧНО
МАТЕМАТИКУ ПОЗНАТЬ.**

**Добрый день, дорогие ребята!
Я – король математики, приглашаю Вас в увлекательное путешествие по моей стране, где вы будете:**

Решать задачи.

Считать примеры.

Отгадывать загадки.

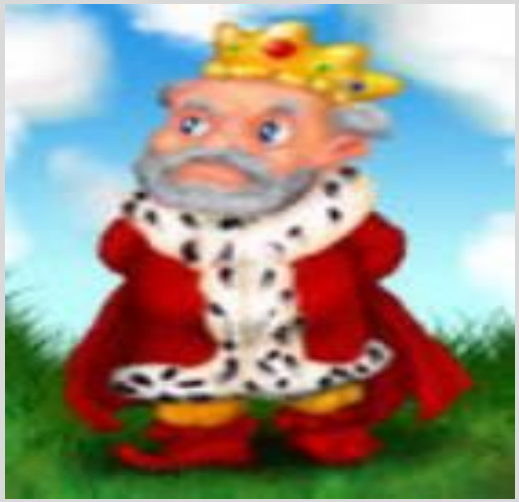

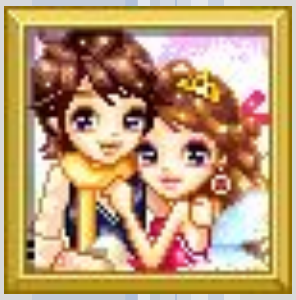

НАЗОВИ ВСЕ ЧИСЛА ПО ПОРЯДКУ, НАЧИНАЯ С НАИМЕНЬШЕГО

4

1

3

7

8

2

5

9

6

ВЫКЛАДЫВАЙ ФИШКИ. ОТВЕТЬ НА ВОПРОС

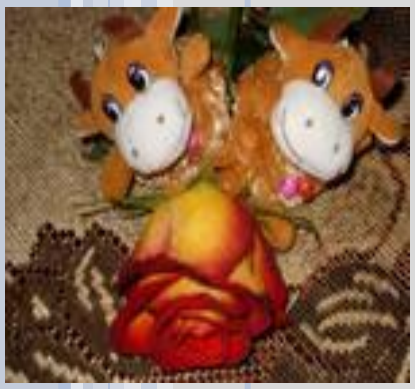

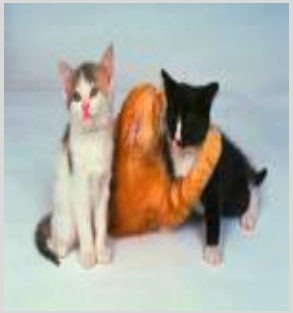

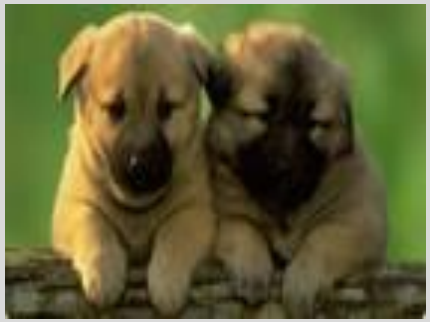

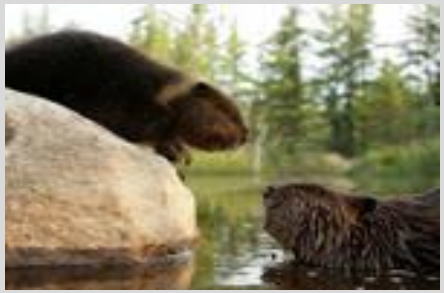

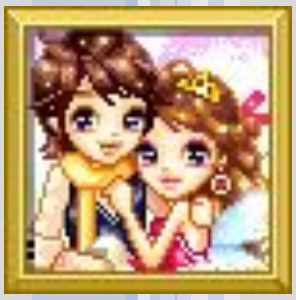

У медведя - у врача
Лечит зубы детвора:
Два бычка и два бобренка,
Два щенка и три котенка.
Сколько было бы зверят.
Если б не было котят?

НАЗОВИ РЕЗУЛЬТАТ

2	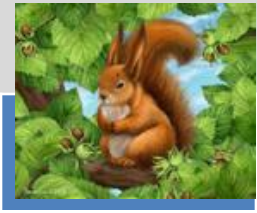	
6	+ 1 =	
4		

2	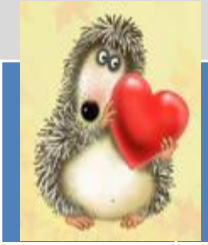	
6	- 1 =	
3		

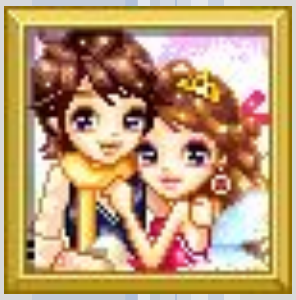

ФИЗМИНУТКА

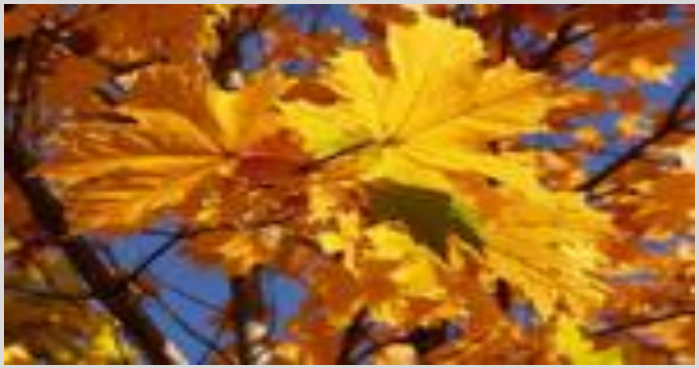

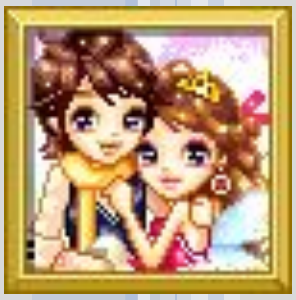

Под ногами листопад,
Листья желтые лежат,
Листья желтые лежат,
А под листьями шуршат
Шурш, Шуршиха и Шуршонок –
Папа, мама и листёнок.

В. Голяровский.

КОГО МЕНЬШЕ: ЖУКОВ ИЛИ ОС?

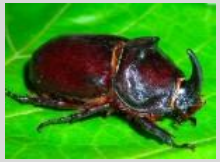
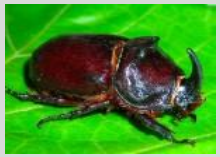
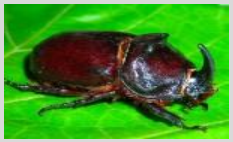
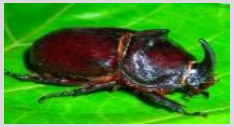

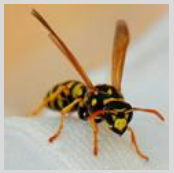
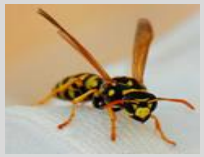
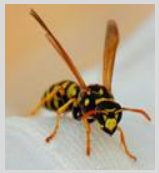
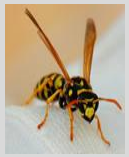
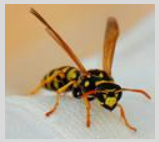
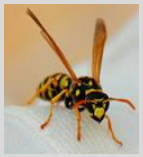

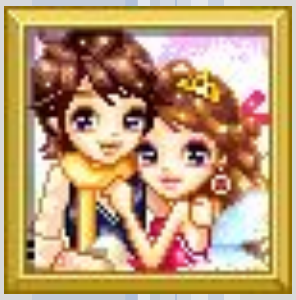

РАСПРЕДЕЛИ ФИГУРЫ НА ТРИ ГРУППЫ РАЗНЫМИ СПОСОБАМИ

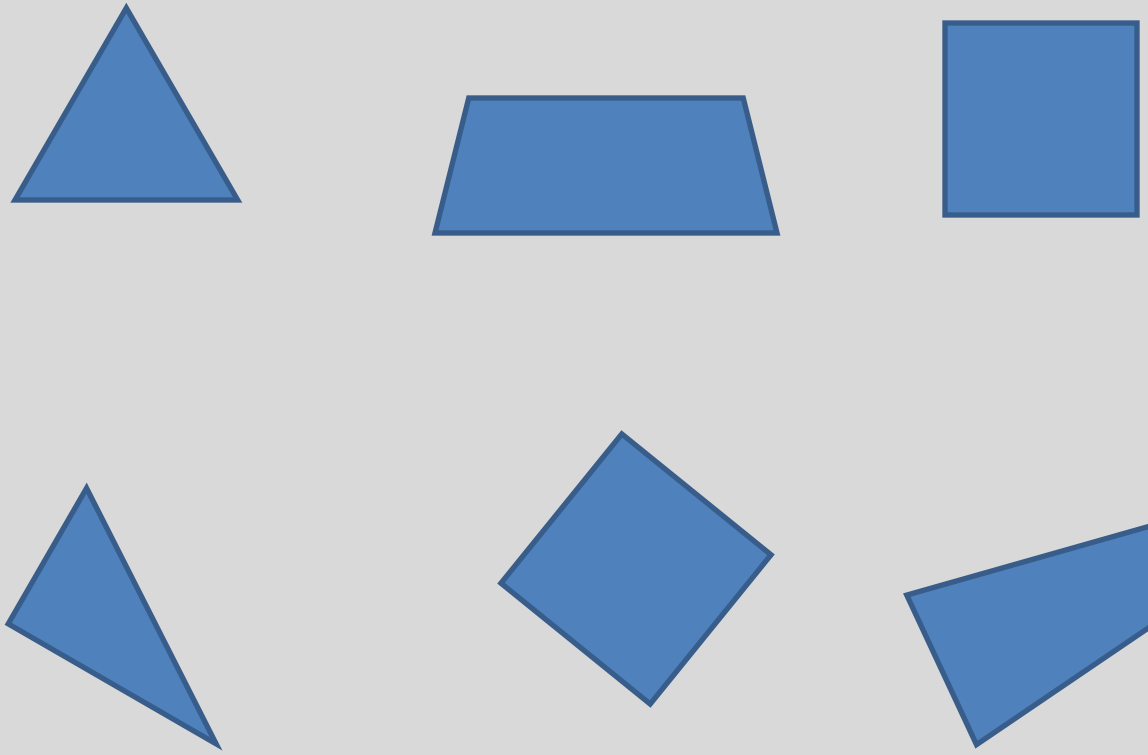

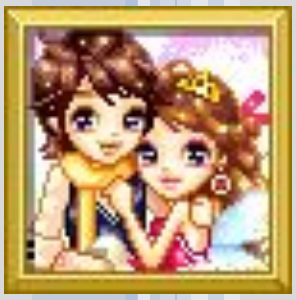

ИГРА «КТО БЫСТРЕЕ РАССТАВИТ СТРЕЛКИ»

5 + 1 2

8 – 6 7

4 + 3 6

2 + 6 7

3 + 4 3

9 – 6 8

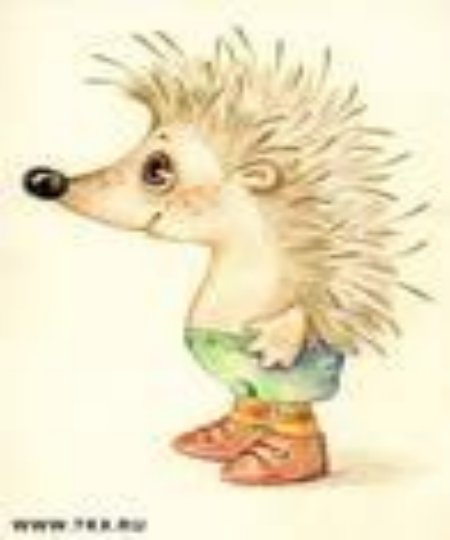

2 + 2 6

7 -1 4

3 +2 5

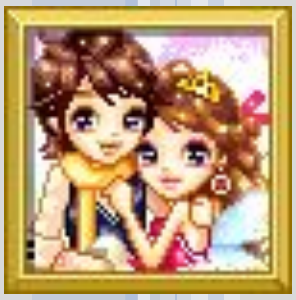

ДОРОГИЕ РЕБЯТА, ВОТ И ЗАКОНЧИЛОСЬ НАШЕ УВЛЕКАТЕЛЬНОЕ ПУТЕШЕСТВИЕ ПО СТРАНЕ «МАТЕМАТИКА». ВЫ СПРАВИЛИСЬ СО ВСЕМИ ЗАДАНИЯМИ.

МОЛОДЦЫ !

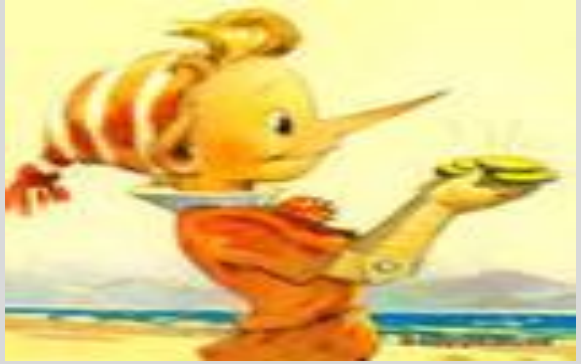