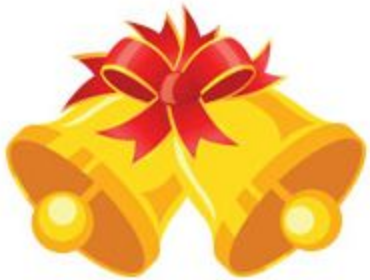

Урок математики для дошкольников

Презентация урока

подготовлена учителем
МБОУ СОШ №97
Анохиной Е.Ф.
2014-2015 уч. год

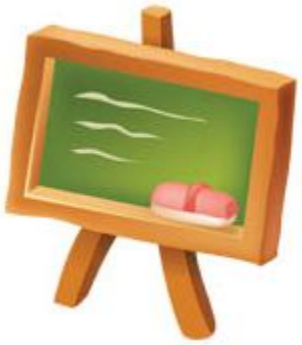

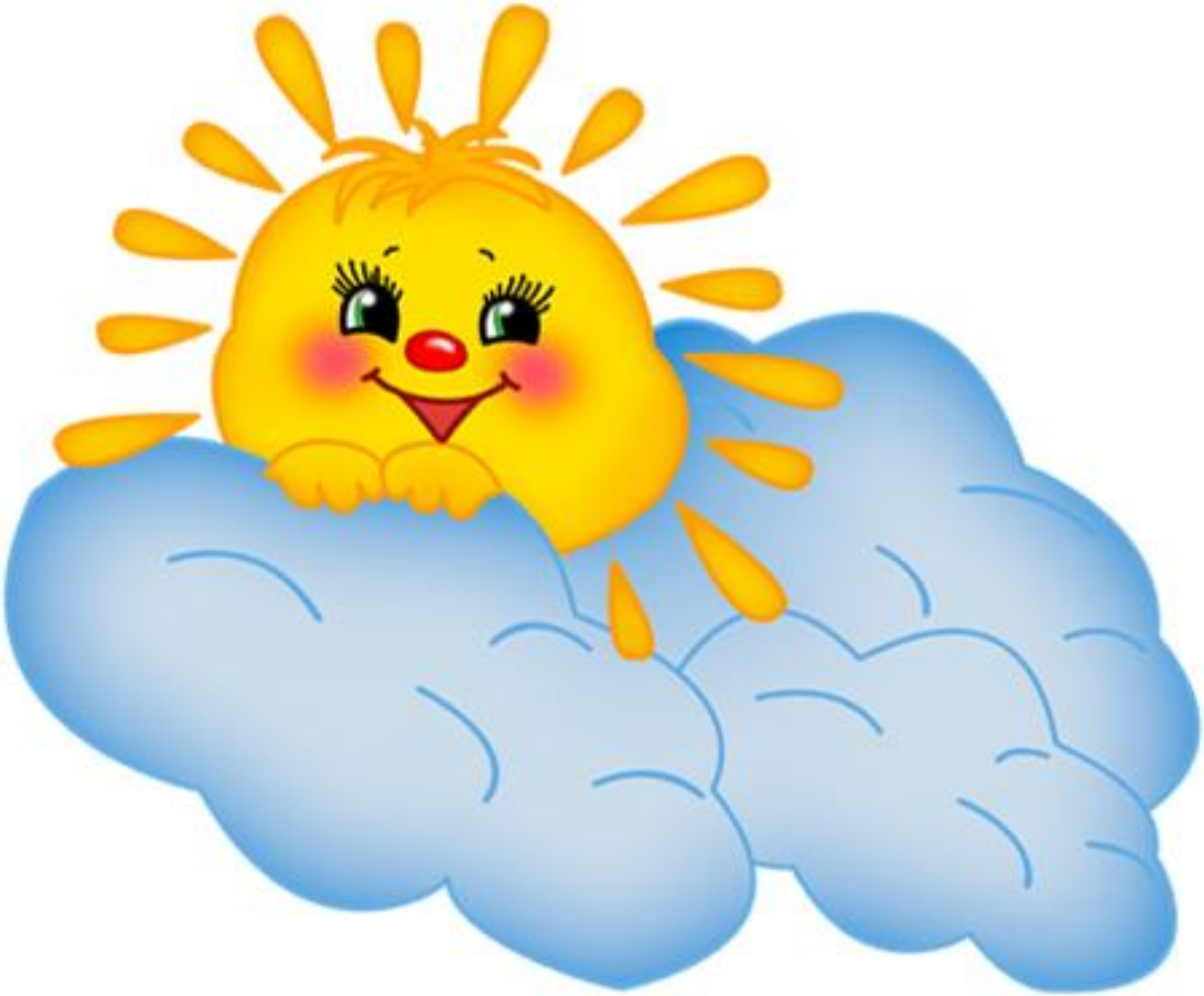

НАЙДИ ПАРУ

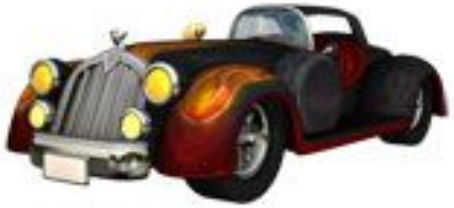

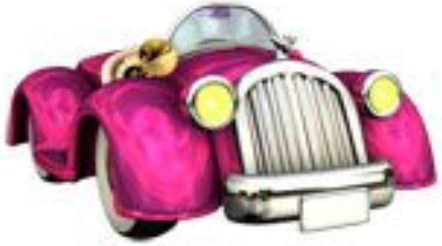

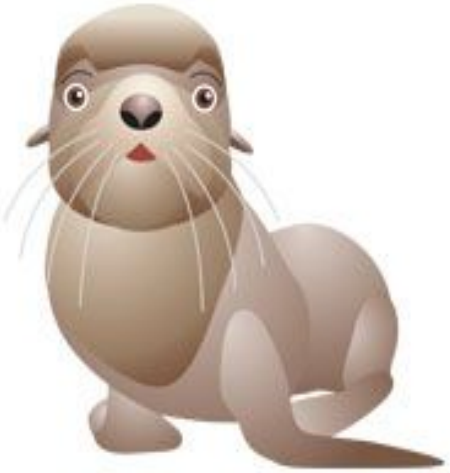

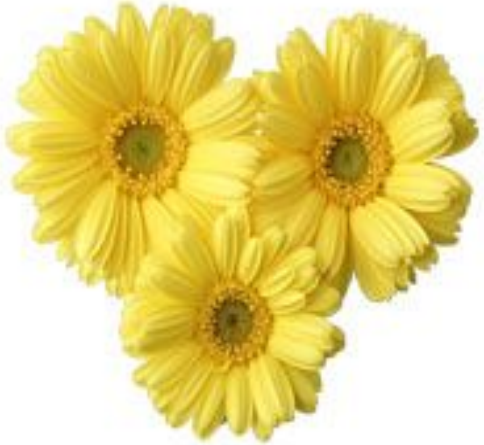

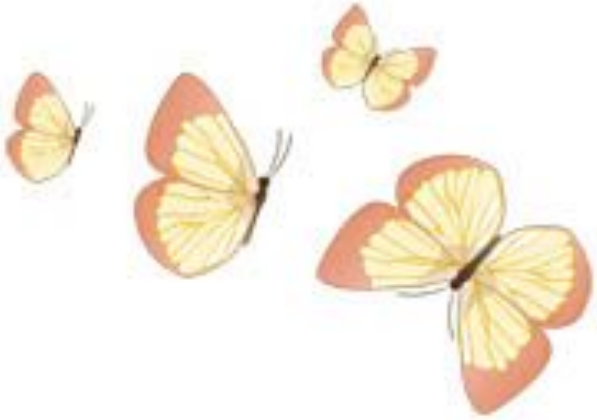

1

2

3

?

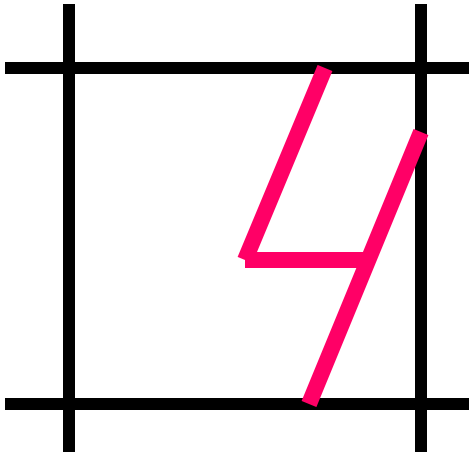

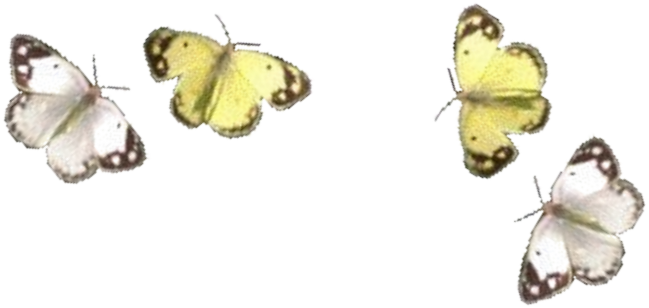

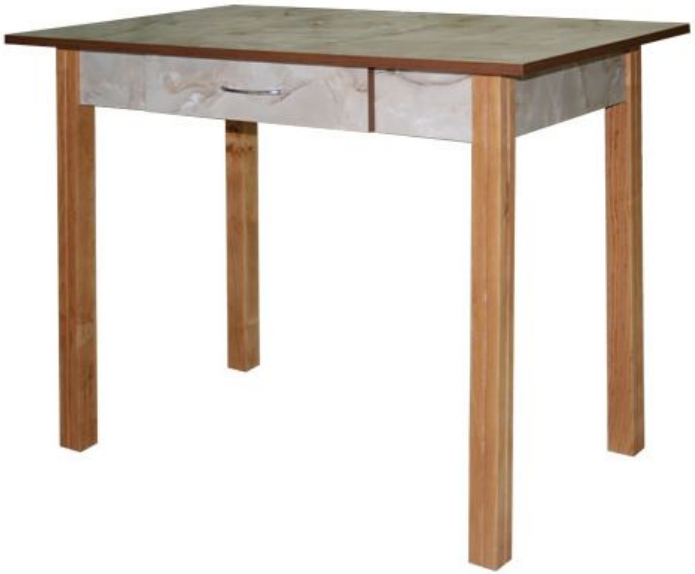

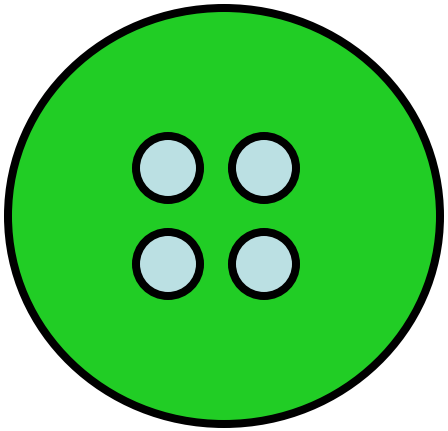

Цифра новая – четыре. Стол стоит у нас в квартире,
Сколько ножек у него –
У стола у твоего?

Сколько маленьких котят гуляет во дворе?

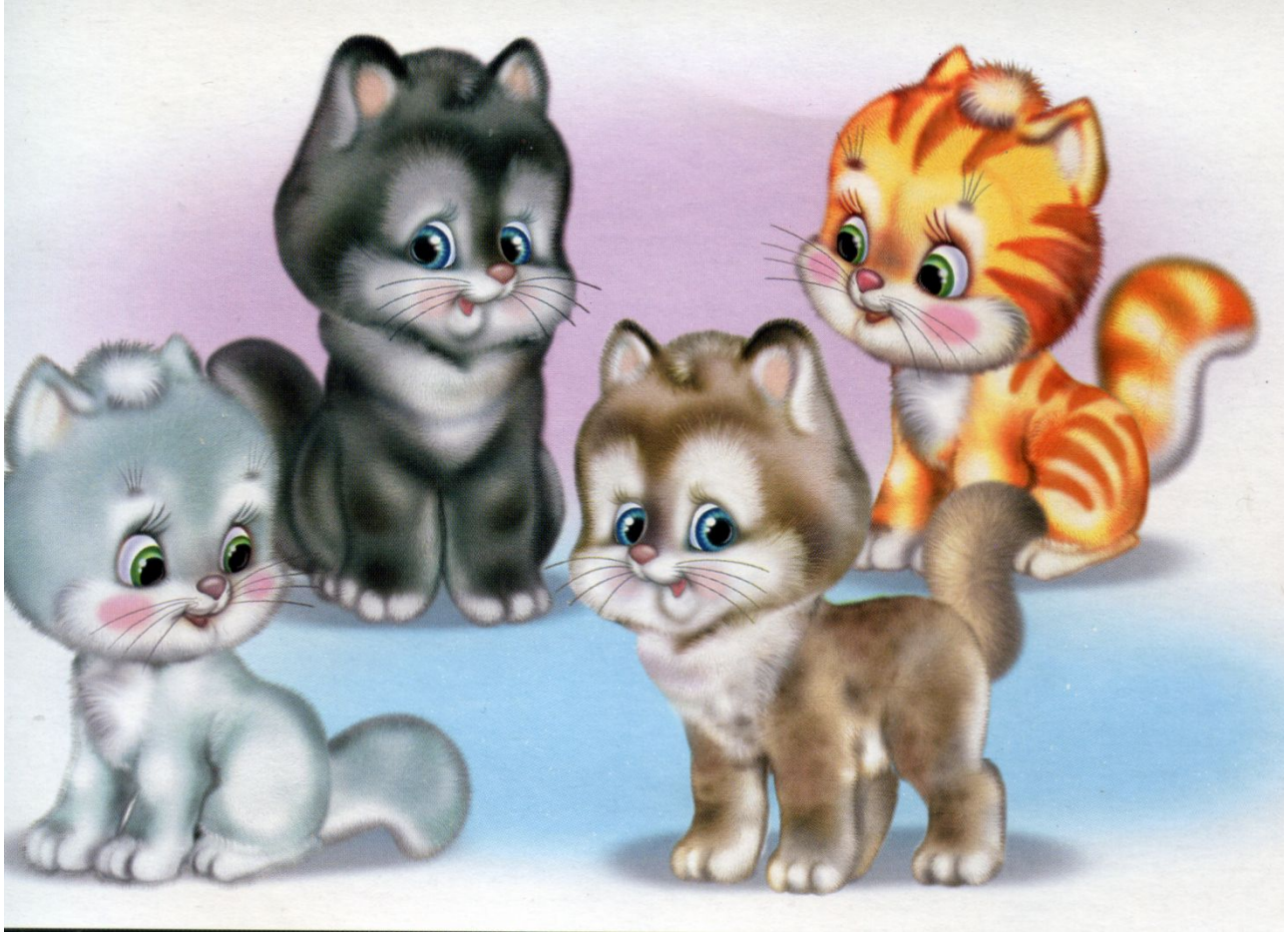

Какая цифра?

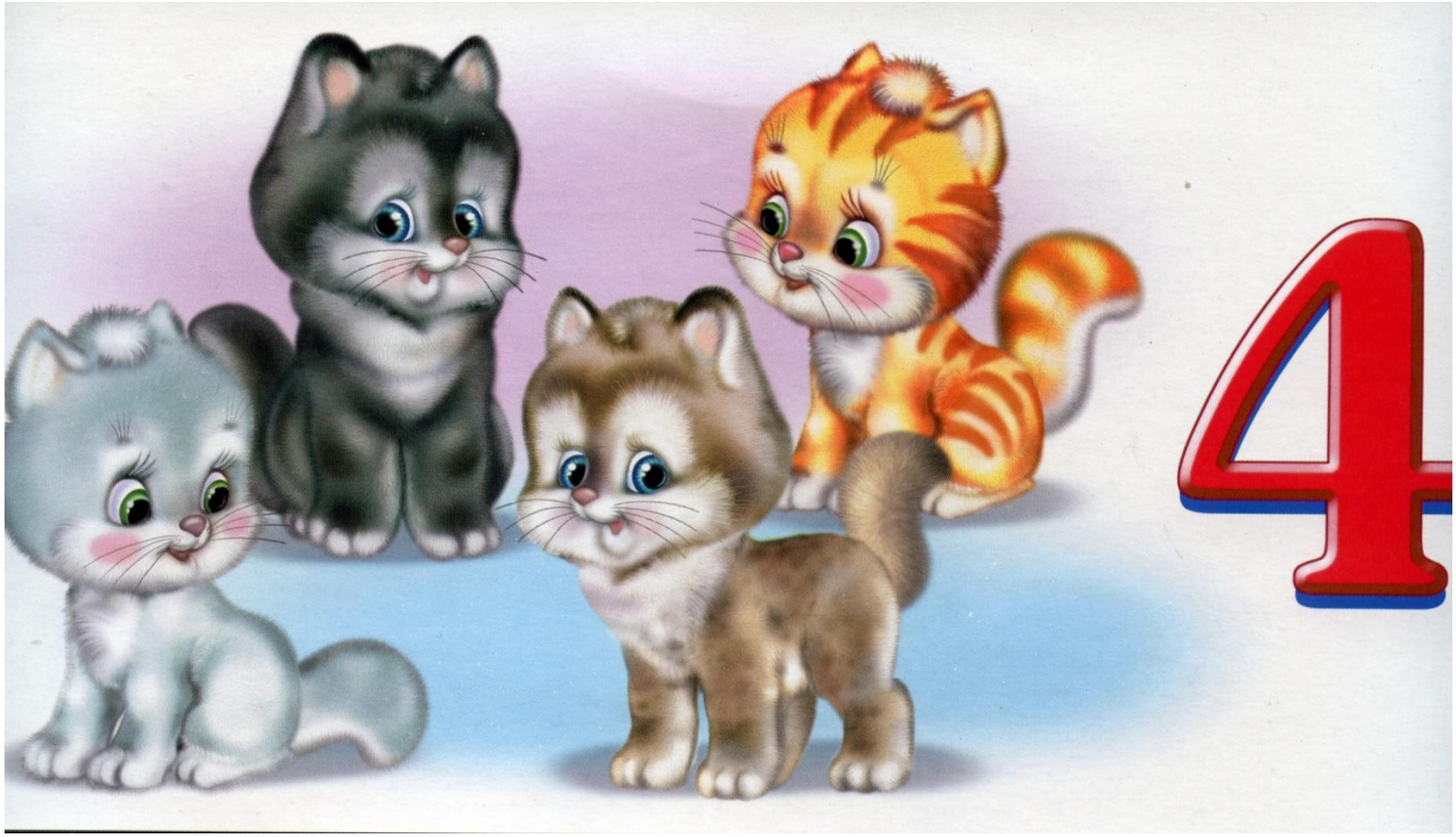

НАЙДИ МОДЕЛЬ

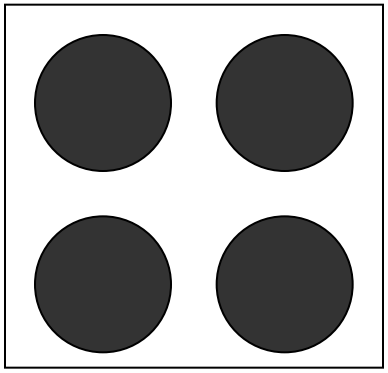

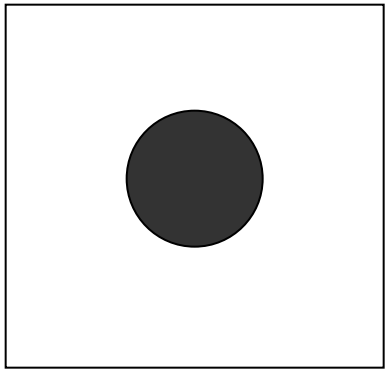

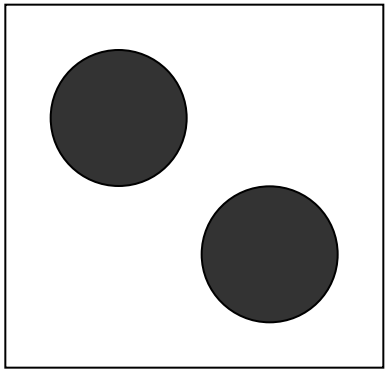

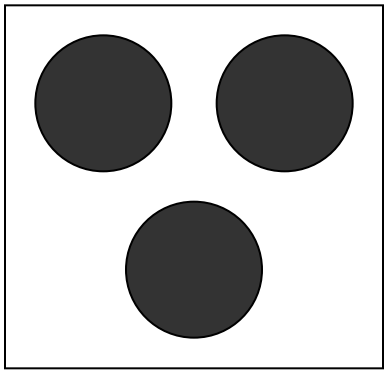

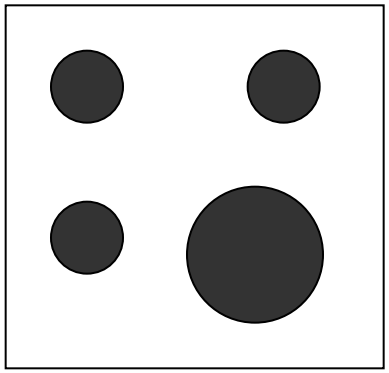

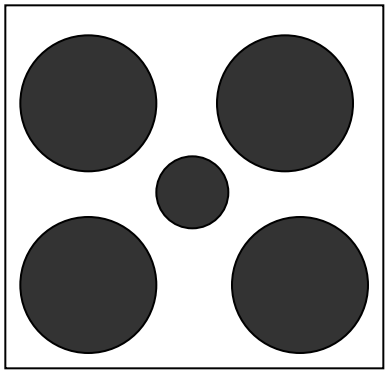

Прямой и обратный счет. Сосчитай.

1 2 3 4

Цифры рассыпались.

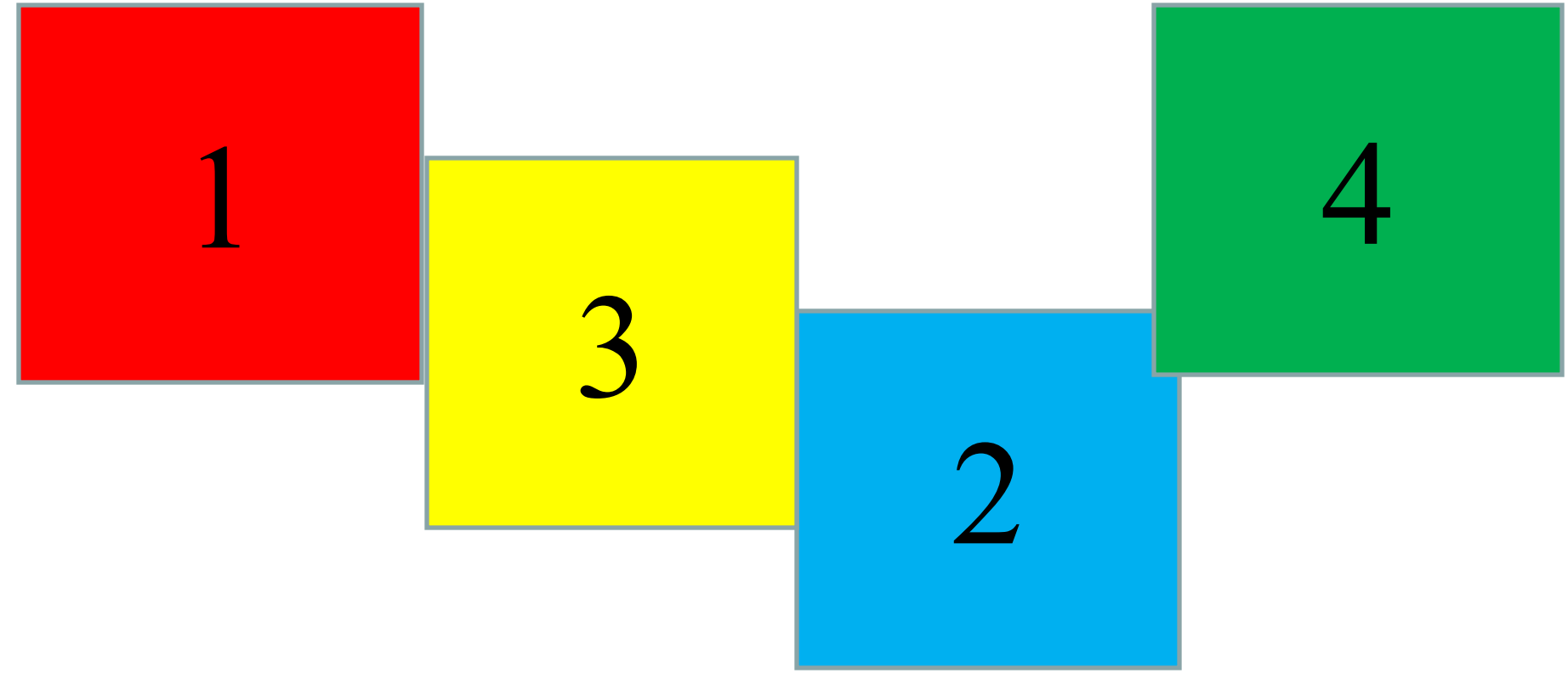

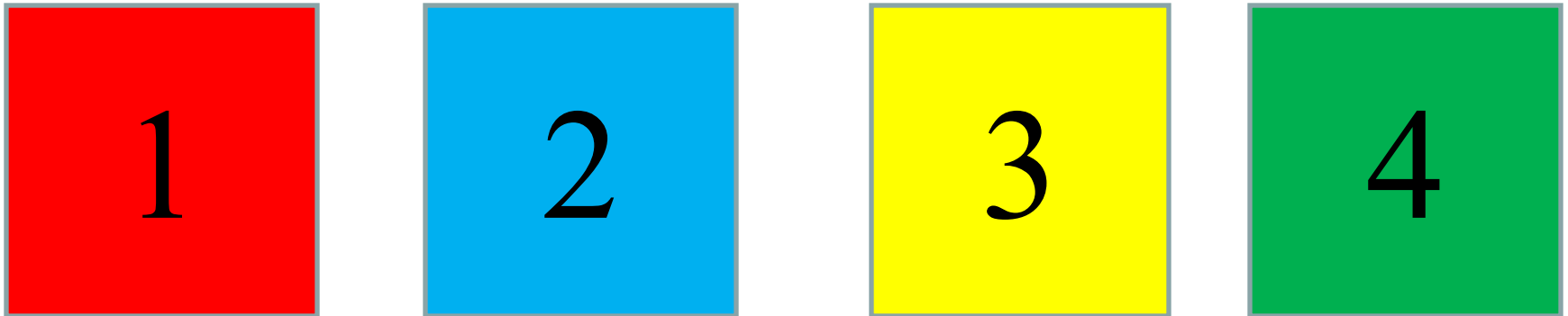

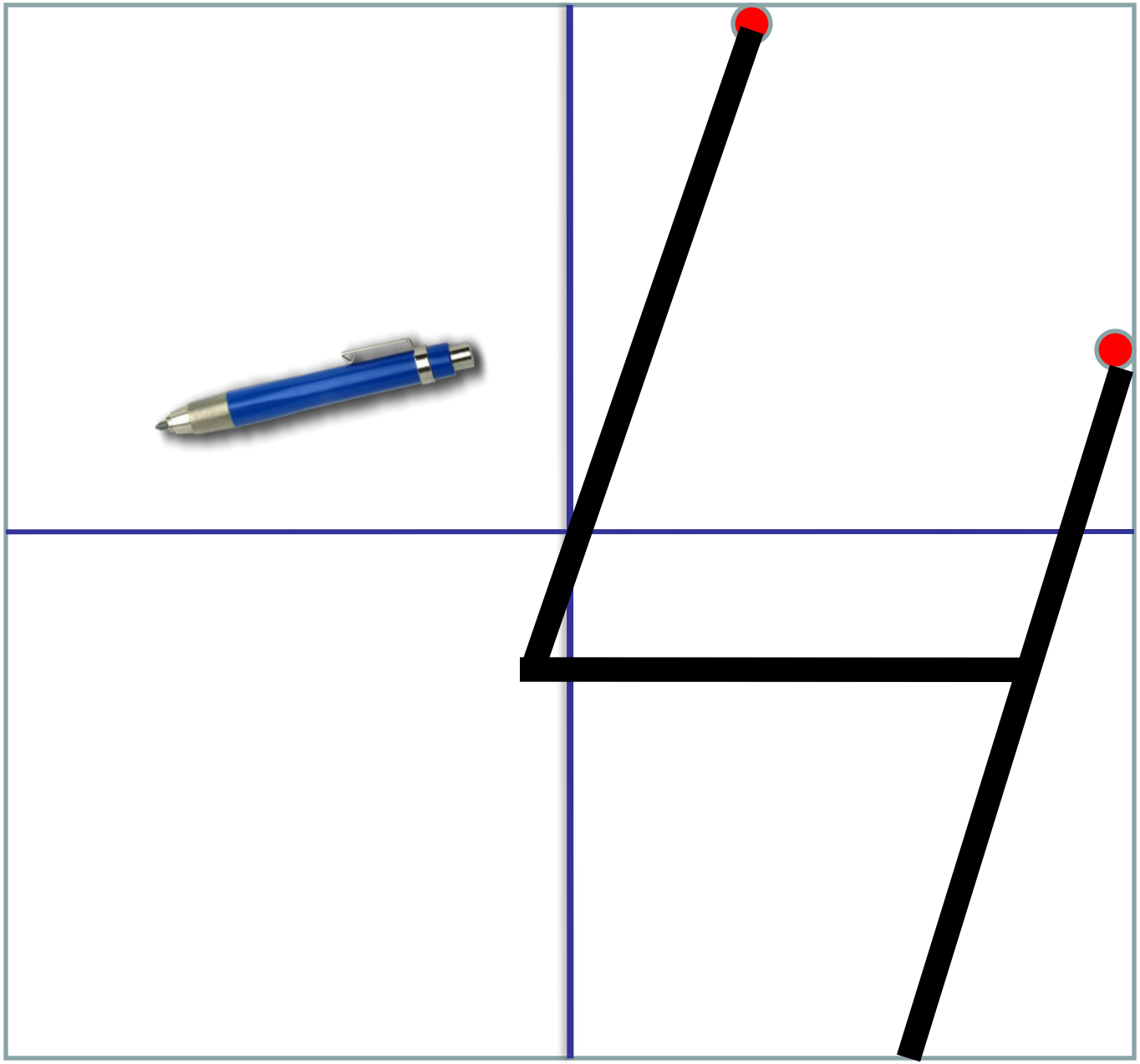

НАЙДИ ЦИФРУ 4

1 4 2 3 2 4 3 1 5

4 3 1 2 4 6 3 2 4

5 1 2 3 1 5 2 1 7

Динамическая пауза

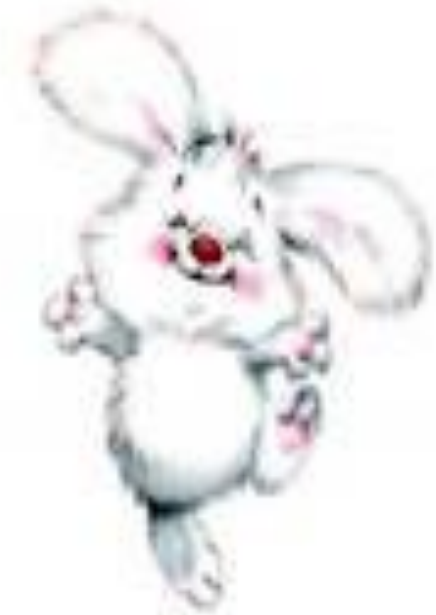

Раз, два, три, четыре, пять
Стали заиньки скакать.
Руки вверх и руки вниз,
На носочках подтянись,
Влево, вправо наклонись,
Наклонись и подтянись.
Зайки холодно стоять,
Надо зайке поскакать.
Зайке холодно сидеть,
Надо лапочки погреть.
Зайку кто-то напугал-
Зайка прыг и ускакал.

Сосчитай предметы, напиши цифры.

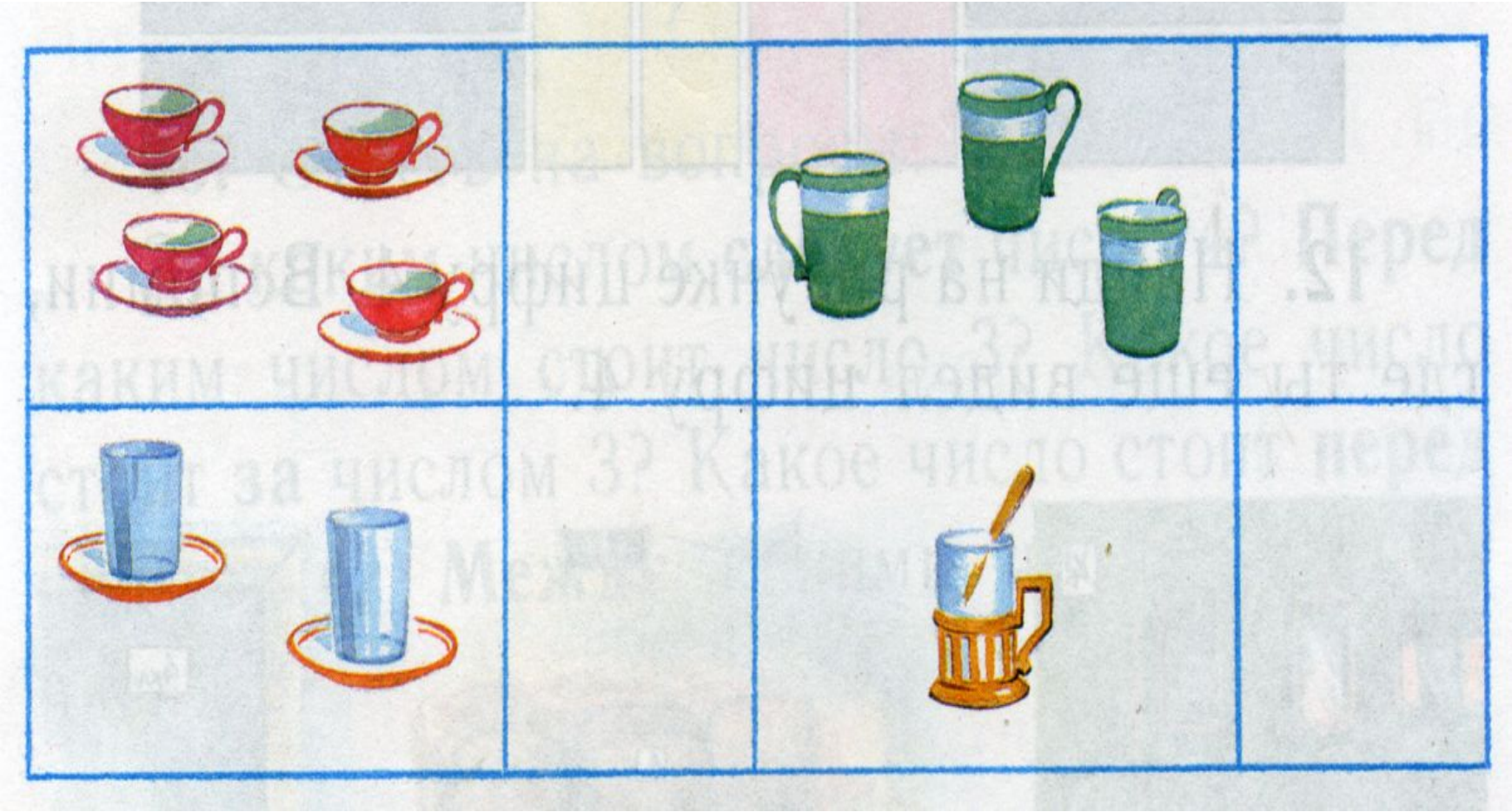

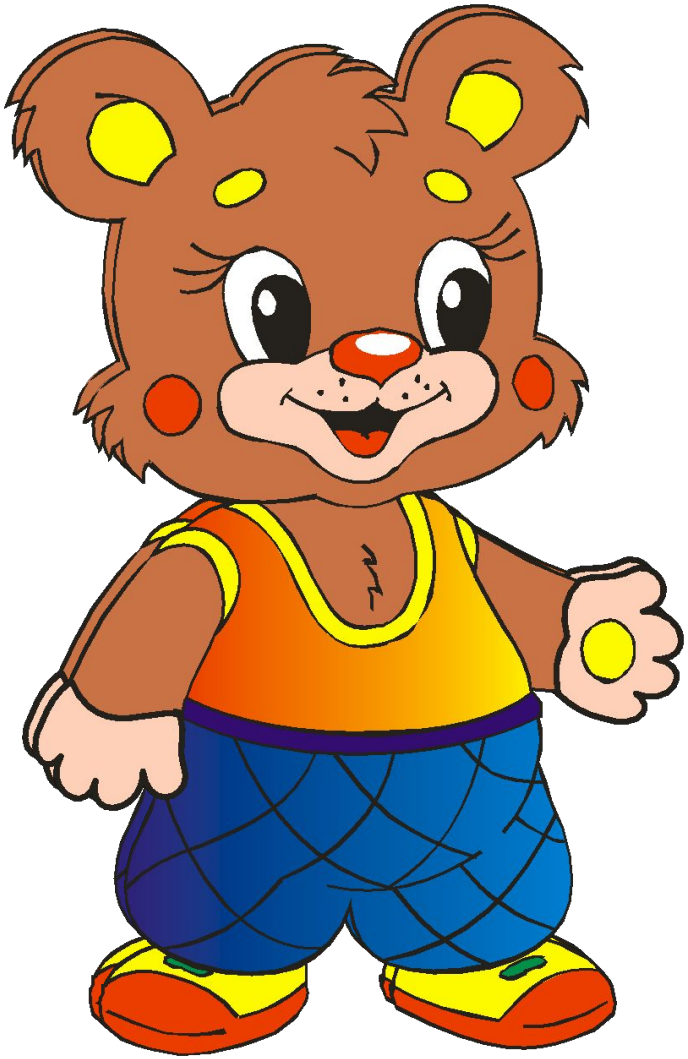

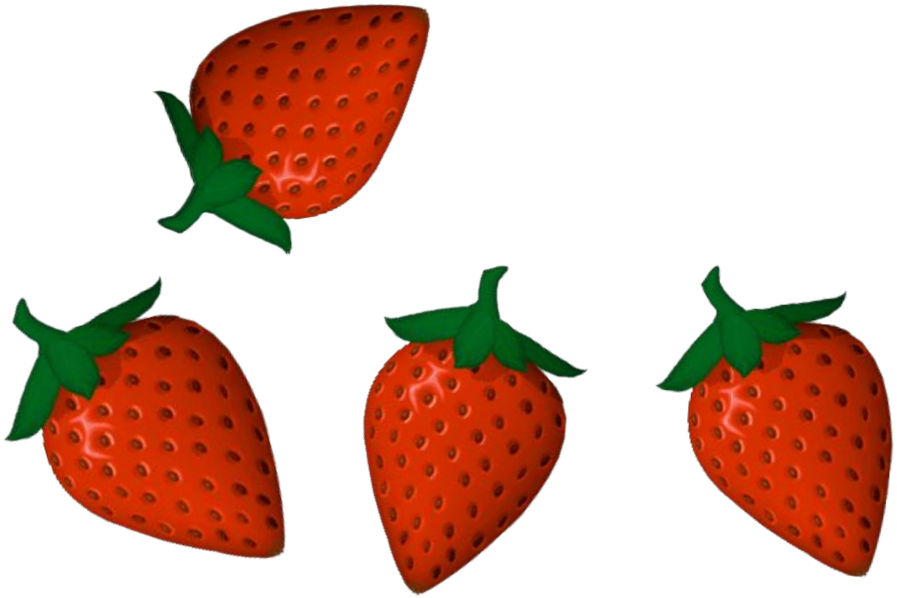

Миша сорвал 3 ягоды , потом он сорвал ещё 1 ягоду. Сколько всего ягод сорвал Миша?

4

3 1

4

1 3

4

2 2

Динамическая пауза

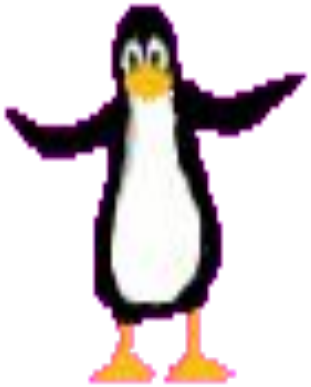

А теперь ребята встали
Быстро руки вверх подняли
В стороны вперёд назад
Повернулись вправо влево
Тихо сели вновь за дело

Работа с карточками.

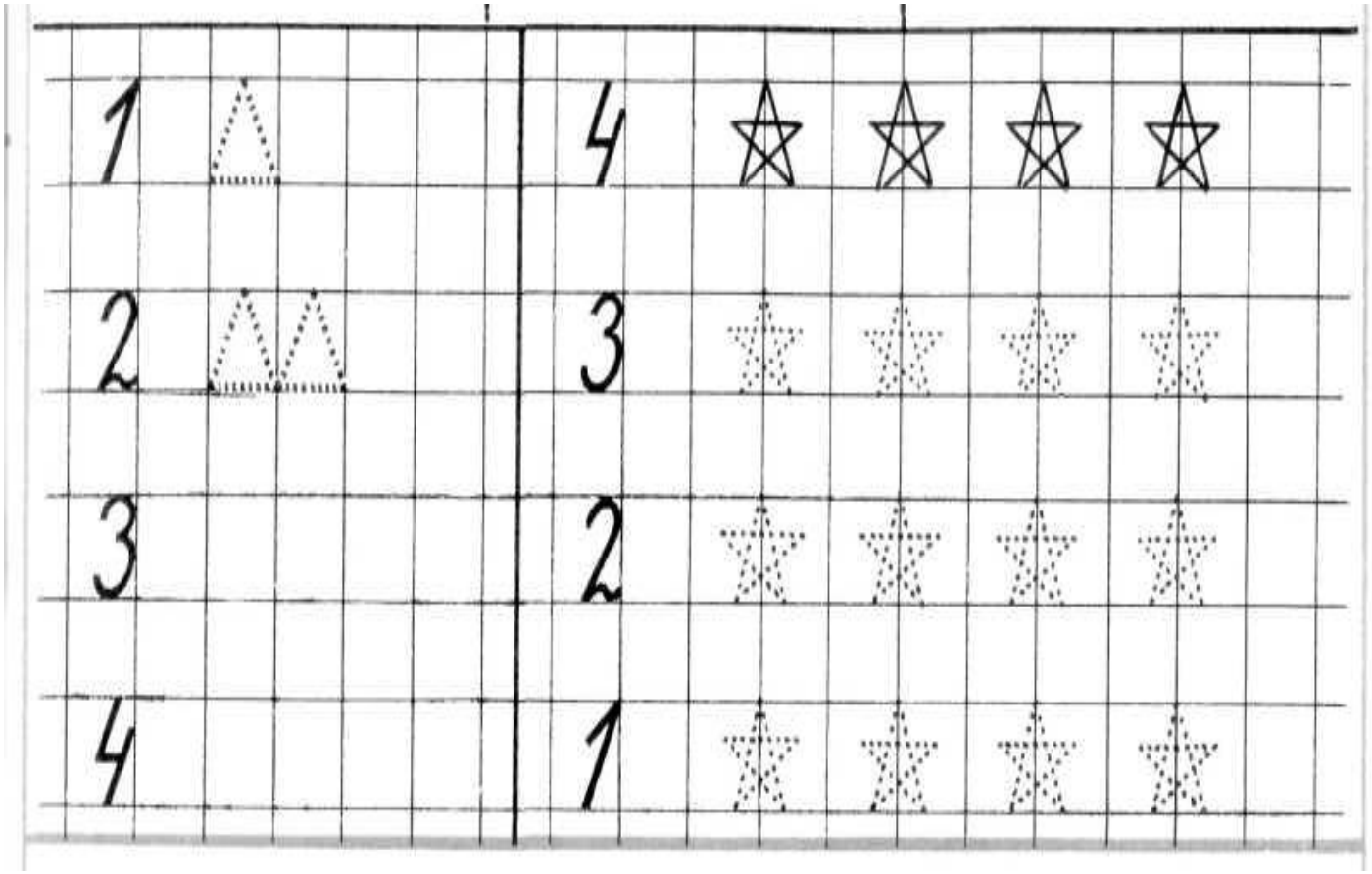

2.

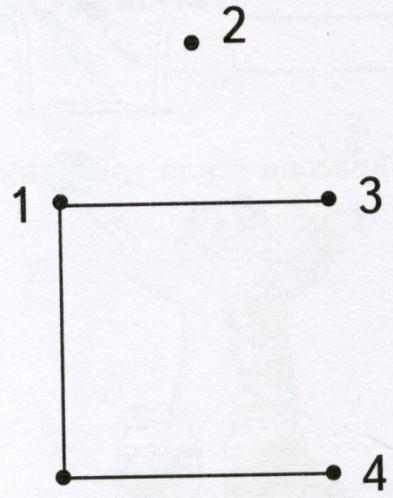

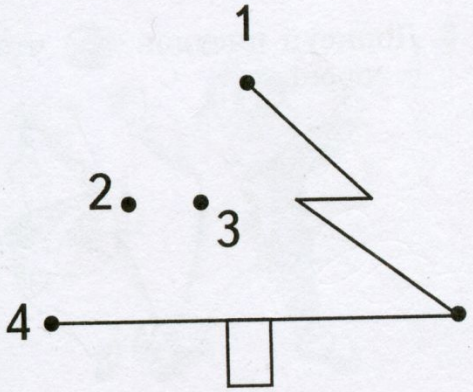

Соедини точки по порядку. Что у тебя получилось?

Наши цифры.

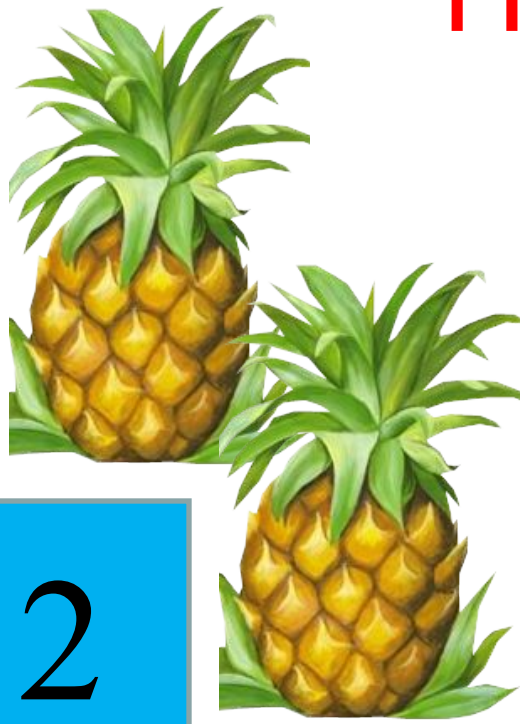

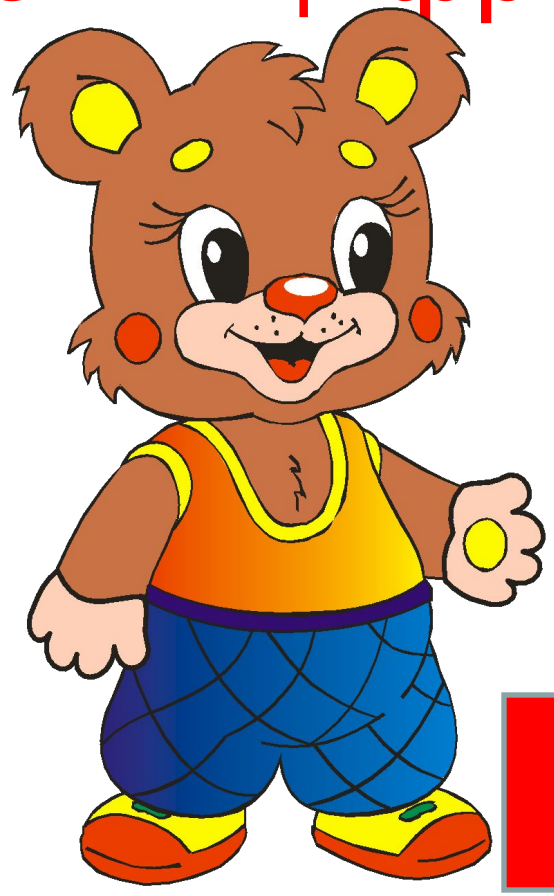

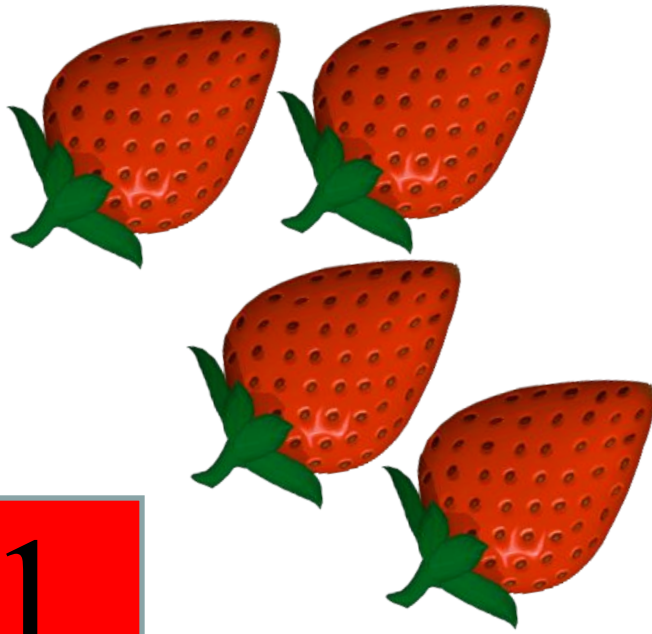

4

2

1

3

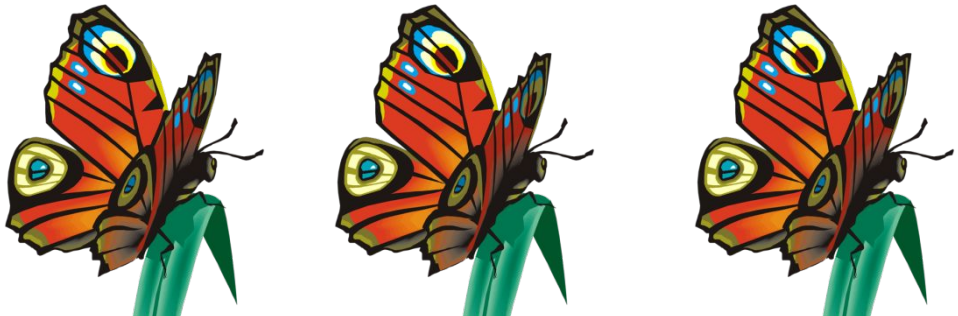

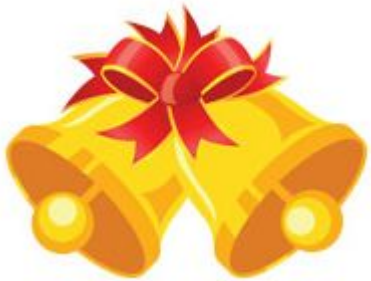

Молодцы!

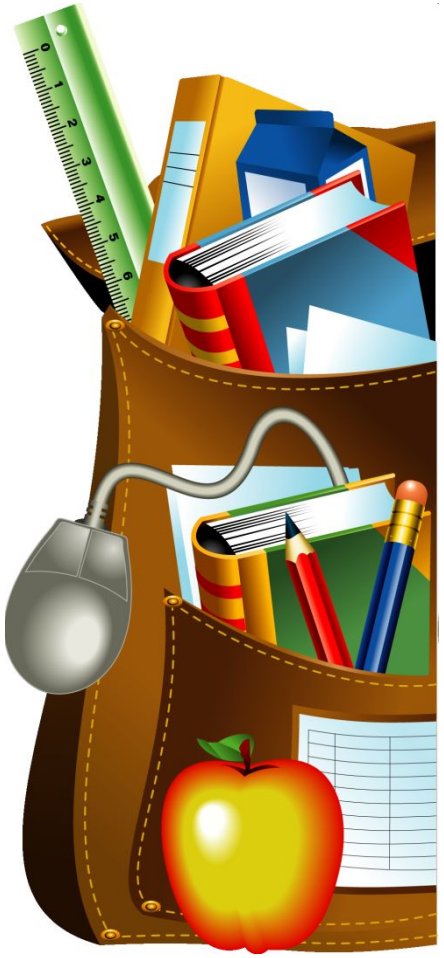