Быстрых Валентина Николаевна
МСОШ № 8
г. Красновишерска

Числовая окружность на координатной плоскости

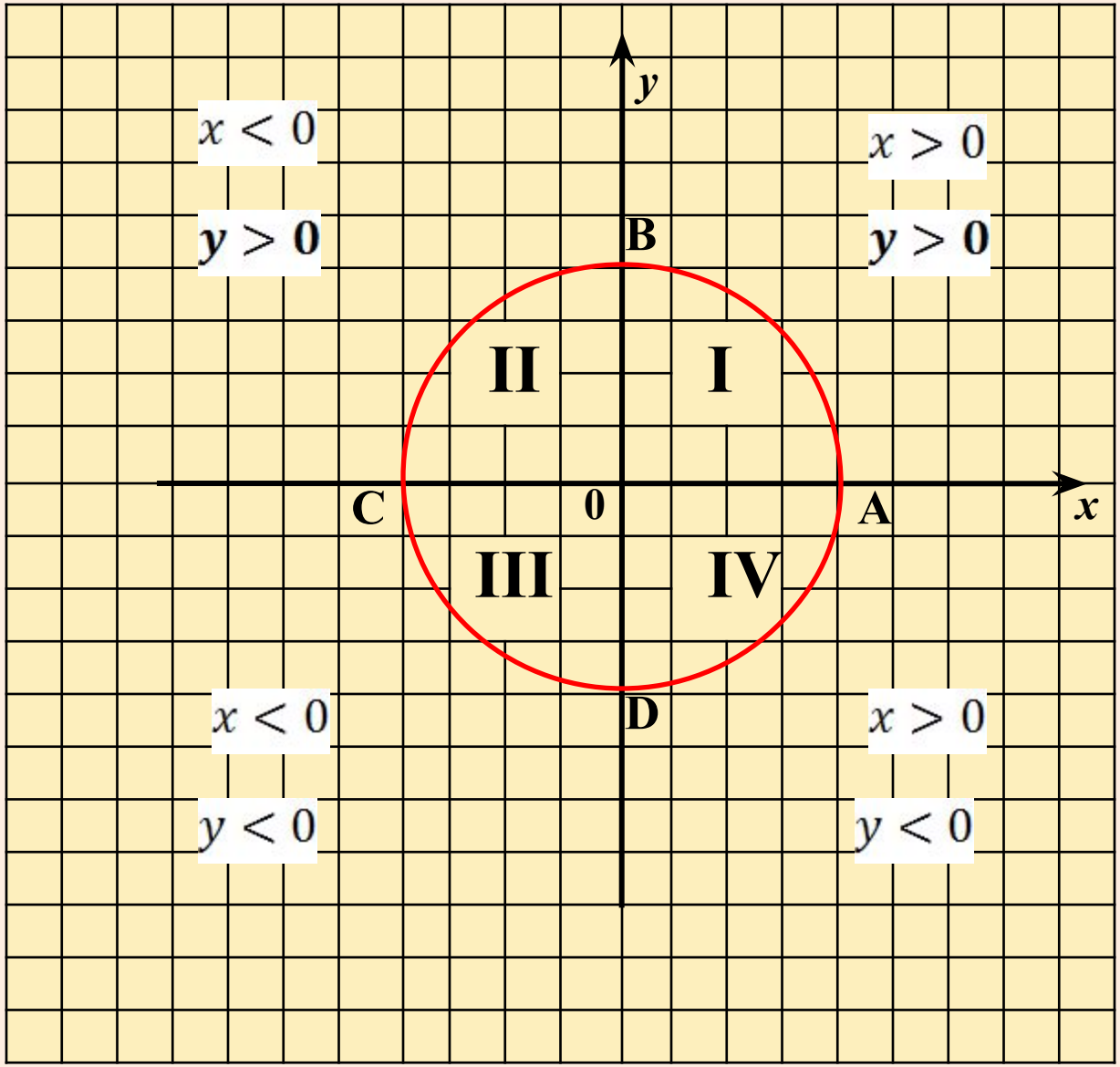
y
x < 0
y > 0
x > 0
y > 0
B
II
I
C
0
A
x
III
IV
x < 0
y < 0
D
x > 0
y < 0

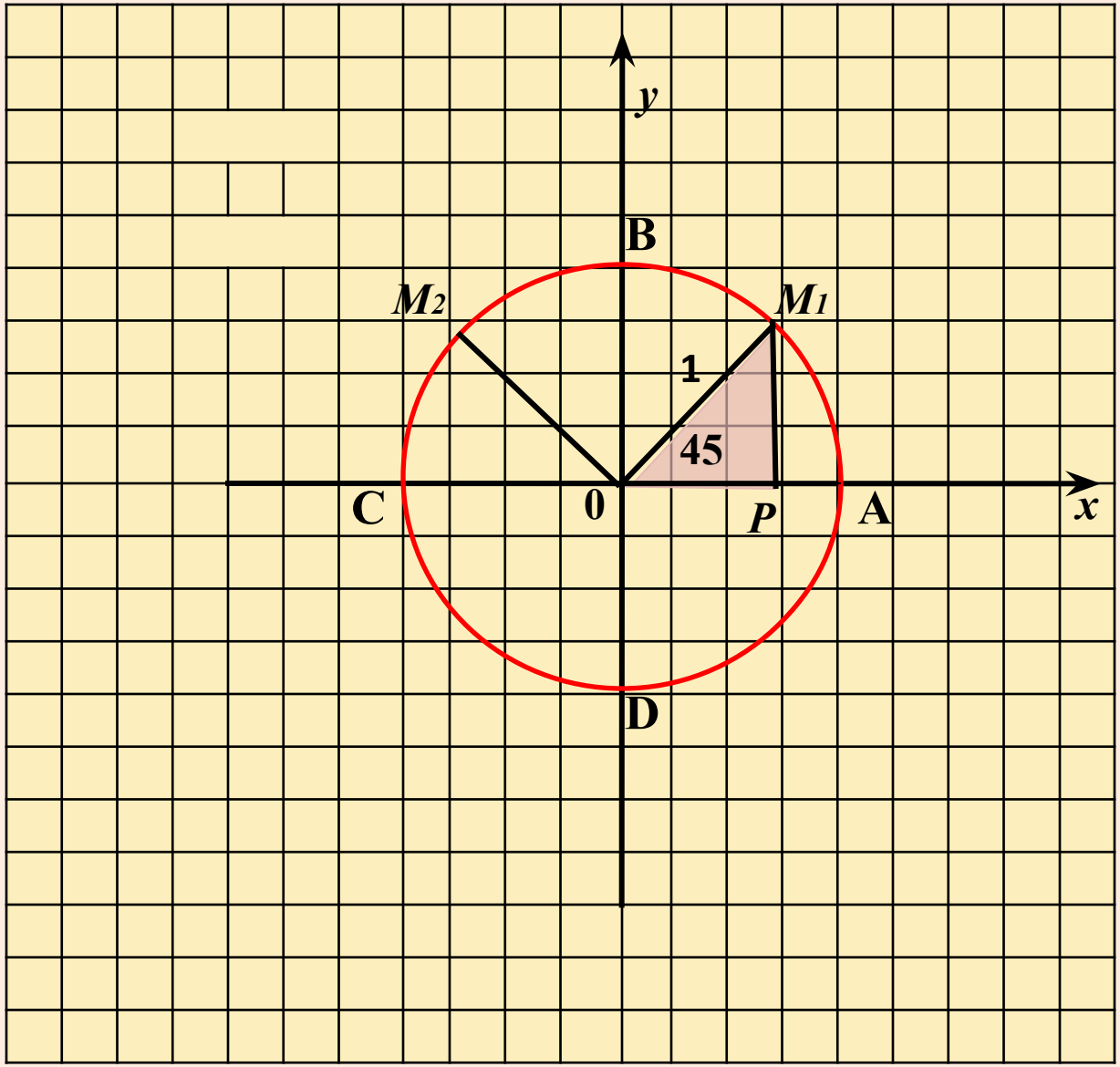
y
B
M2
M1
1
45
C
0
P
A
x
D

	Точка окружности								
	0	$\frac{\pi}{4}$	$\frac{\pi}{2}$	$\frac{3\pi}{4}$	π	$\frac{5\pi}{4}$	$\frac{3\pi}{2}$	$\frac{7\pi}{4}$	2π
Абсцисса x									
Ордината y									

	Точка окружности							
	$\frac{\pi}{6}$	$\frac{\pi}{3}$	$\frac{2\pi}{3}$	$\frac{5\pi}{6}$	$\frac{7\pi}{6}$	$\frac{4\pi}{3}$	$\frac{5\pi}{3}$	$\frac{11\pi}{6}$
Абсцисса x								
Ордината y								

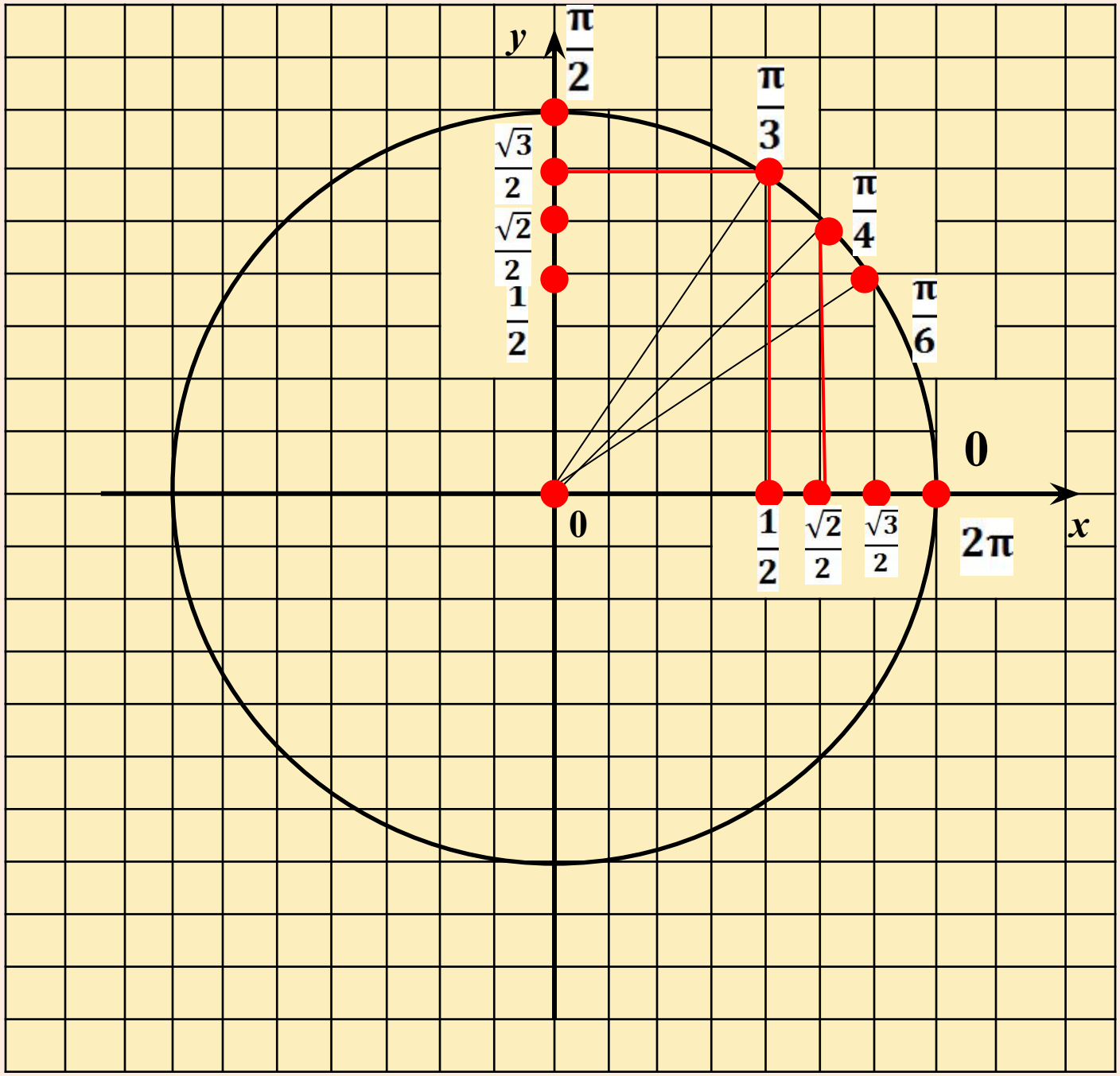
y
π/2
π/3
π/4
π/6
√3/2
√2/2
1/2
0
1/2
√2/2
√3/2
0
2π
x

Самостоятельная работа

1 вариант

1. Обозначьте на числовой окружности точку, которая соответствует данному числу, и найдите ее декартовы координаты:

   а) $\frac{\pi}{2}$; б) $\frac{\pi}{3}$; в) $\frac{3\pi}{4}$; г) $-\frac{\pi}{6}$.

2. Найдите на числовой окружности точки с данной абсциссой $x = \frac{1}{\sqrt{2}}$ и запишите, каким числам t они соответствуют.

3. Обозначьте на числовой окружности точки с ординатой, удовлетворяющей неравенству $y \geqslant \frac{1}{2}$, и запишите при помощи двойного неравенства, каким числам t они соответствуют.

2 вариант

1. Обозначьте на числовой окружности точку, которая соответствует данному числу, и найдите ее декартовы координаты:

   а) π; б) $\frac{\pi}{4}$; в) $\frac{5\pi}{6}$; г) $-\frac{\pi}{4}$.

2. Найдите на числовой окружности точки с данной ординатой $y = 0{,}5$ и запишите, каким числам t они соответствуют.

3. Обозначьте на числовой окружности точки с абсциссой, удовлетворяющей неравенству $x < -\frac{\sqrt{3}}{2}$, и запишите при помощи двойного неравенства, каким числам t они соответствуют.

Материалы презентации выполнены на основе учебника «Алгебра и начала математического анализа 10 – 11 часть 1» автора А.Г. Мордковича. Самостоятельная работа взята из пособия «Алгебра и начала математического анализа 10. Самостоятельные работы.» Автора Л.А. Александровой