Тест.

Выражения с переменными.

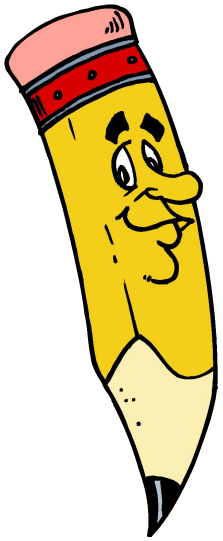

2 вариант.

7 класс.

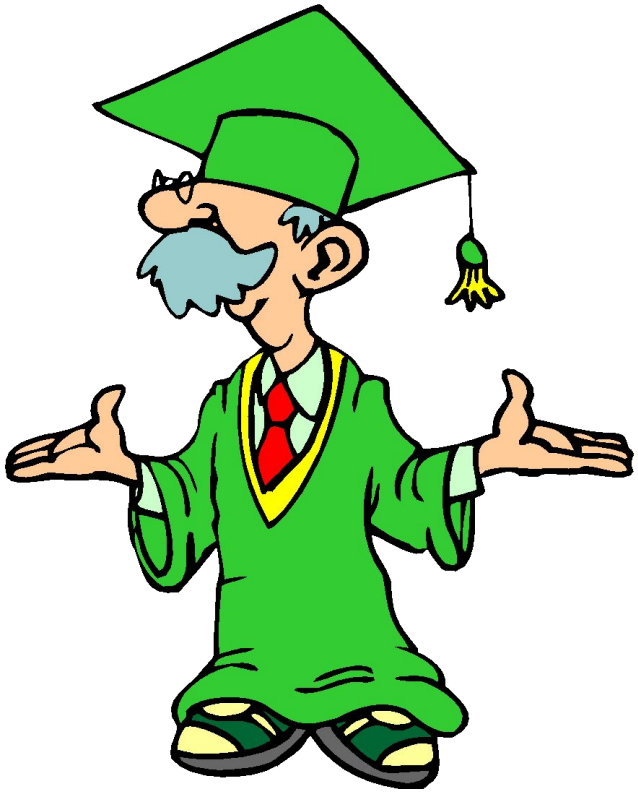

Каратанова Марина Николаевна,
МОУ СОШ №256, г.Фокино.

Вопрос 1.

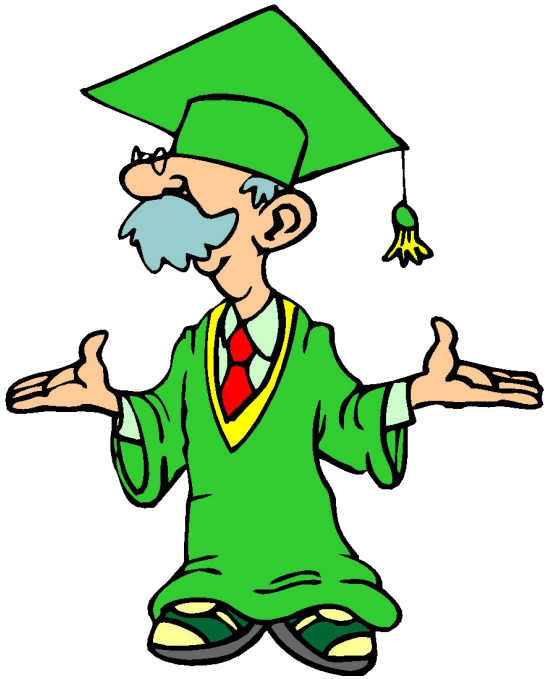

Вычислите значение выражения

если

Вопрос 2

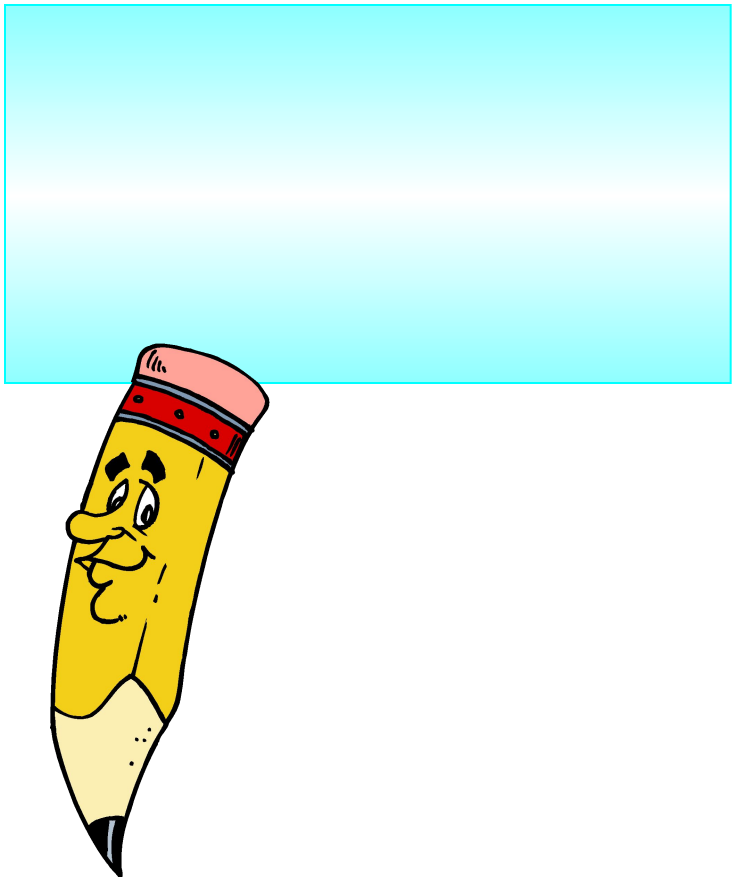

Найдите значение выражения, если

- 4,5

- 5,25

- 4,75

- 5,5

Вопрос 3

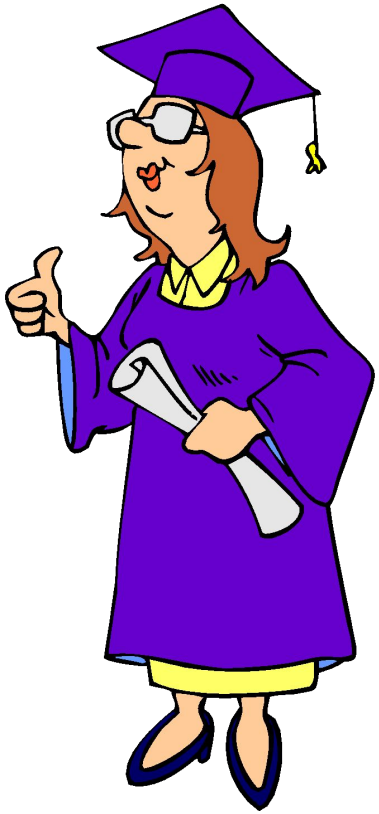

Упростите выражение

Вопрос 4

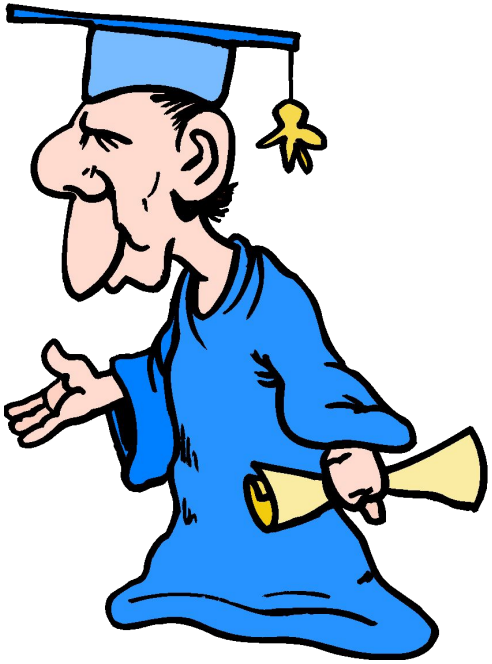

Решить уравнение

1,5

- 0,5

0,5

2,5

Вопрос 5

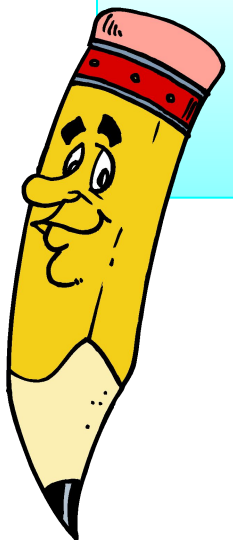

При $x = -0{,}4$ найдите значение выражений и расположите значения этих выражений в порядке возрастания

C, B, A

A, B, C

B, A, C

A, C, B

Вопрос 6

35% числа b на 10 больше, чем четверть числа b. Найдите число b.

25

6

50

40

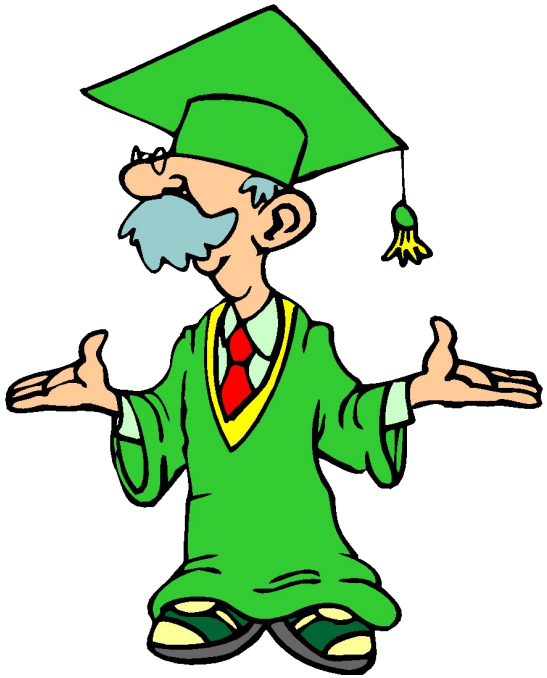

Вопрос 7

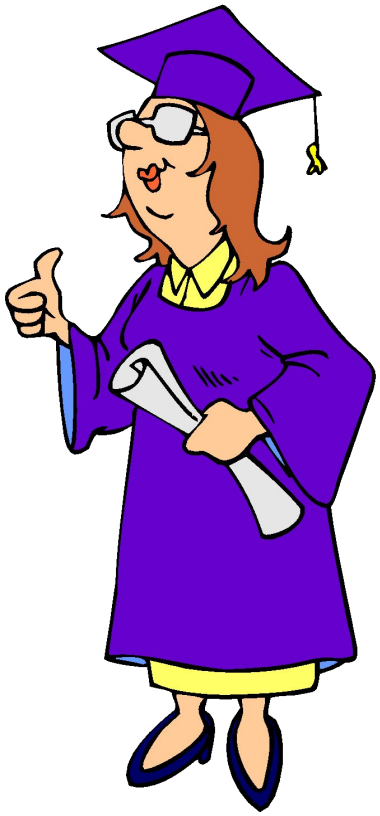

Число 3 разбили на три слагаемых, причем второе слагаемое на 25% меньше первого, а третье слагаемое на 1 меньше второго. Найдите первое слагаемое.

1,2

1,5

1,8

1,6

Вопрос 8

Решите уравнения и найдите произведение корней этих уравнений.

210

240

200

180

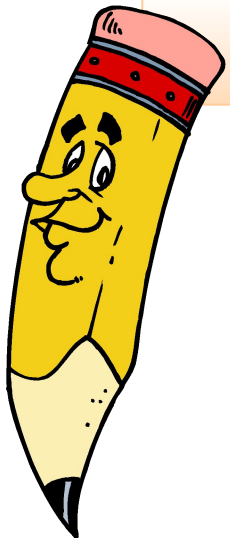

Вопрос 9

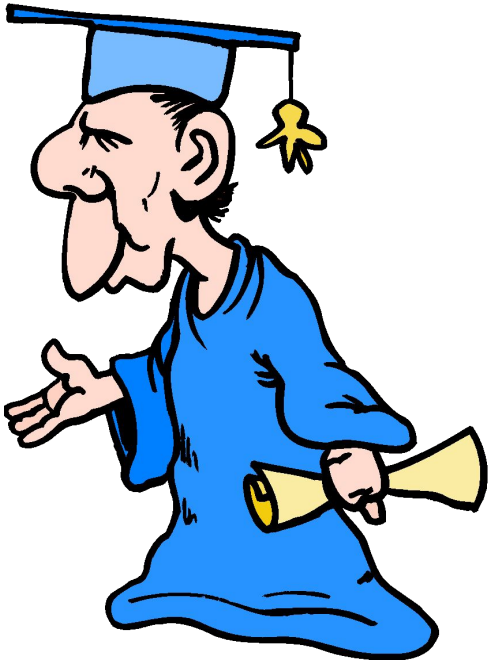

Найдите число, которое на 60% меньше корня уравнения

11,5

11,2

10,5

10,8

Вопрос 10

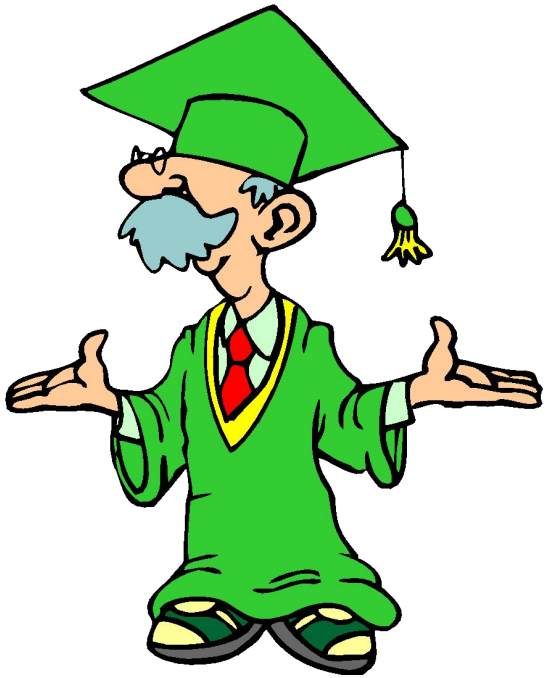

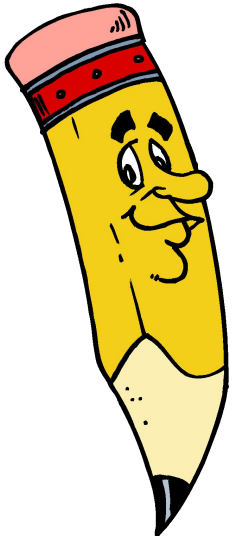

Корнем уравнения ***является число*** **0,4.**

Найдите корень уравнения

Правильных ответов:

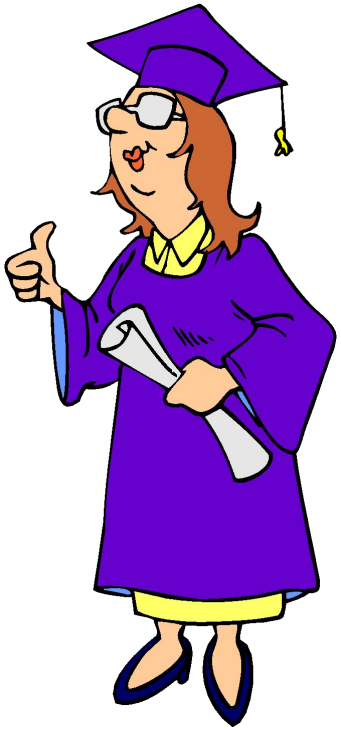

Выход

В начало