Дигибридное скрещивание. 3 закон Менделя.

Задачи:

- Вывести 3 закон Менделя.
- Научиться решать задачи на 3 закон Менделя.

Пименов А.В.

Дигибридное скрещивание

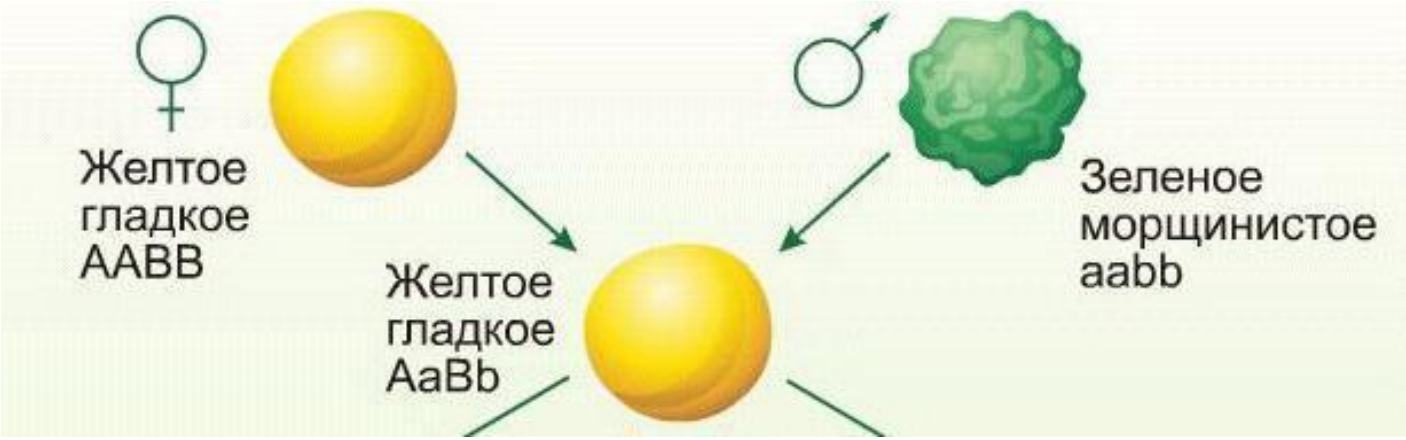

Организмы отличаются друг от друга по многим признакам. Поэтому, установив закономерности наследования одной пары признаков, Г. Мендель перешел к изучению наследования двух (и более) пар альтернативных признаков.

Дигибридным называют скрещивание двух организмов, отличающихся друг от друга по двум парам альтернативных признаков. Для дигибридного скрещивания Мендель брал гомозиготные растения гороха, отличающиеся по окраске семян (желтые и зеленые) и форме семян (гладкие и морщинистые).

Дигибридное скрещивание

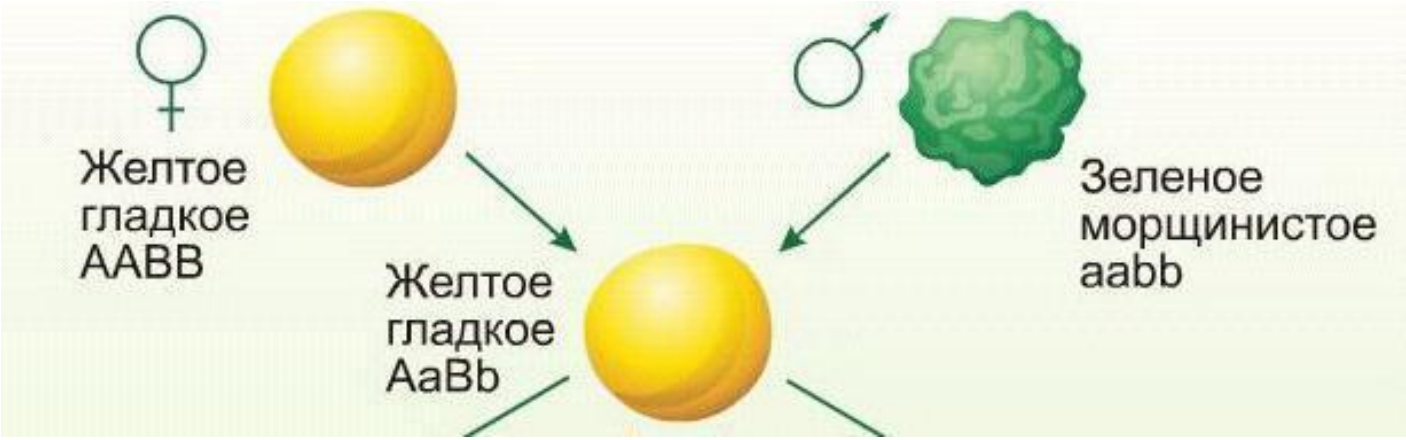

Скрещивая растение с желтыми и гладкими семенами с растением с зелеными и морщинистыми семенами, Мендель получил единообразное гибридное поколение F_1 с желтыми и гладкими семенами.

Желтая окраска (*А*) и гладкая форма (*В*) семян — доминантные признаки, зеленая окраска (*а*) и морщинистая форма (*в*) — рецессивные признаки.

Дигибридное скрещивание

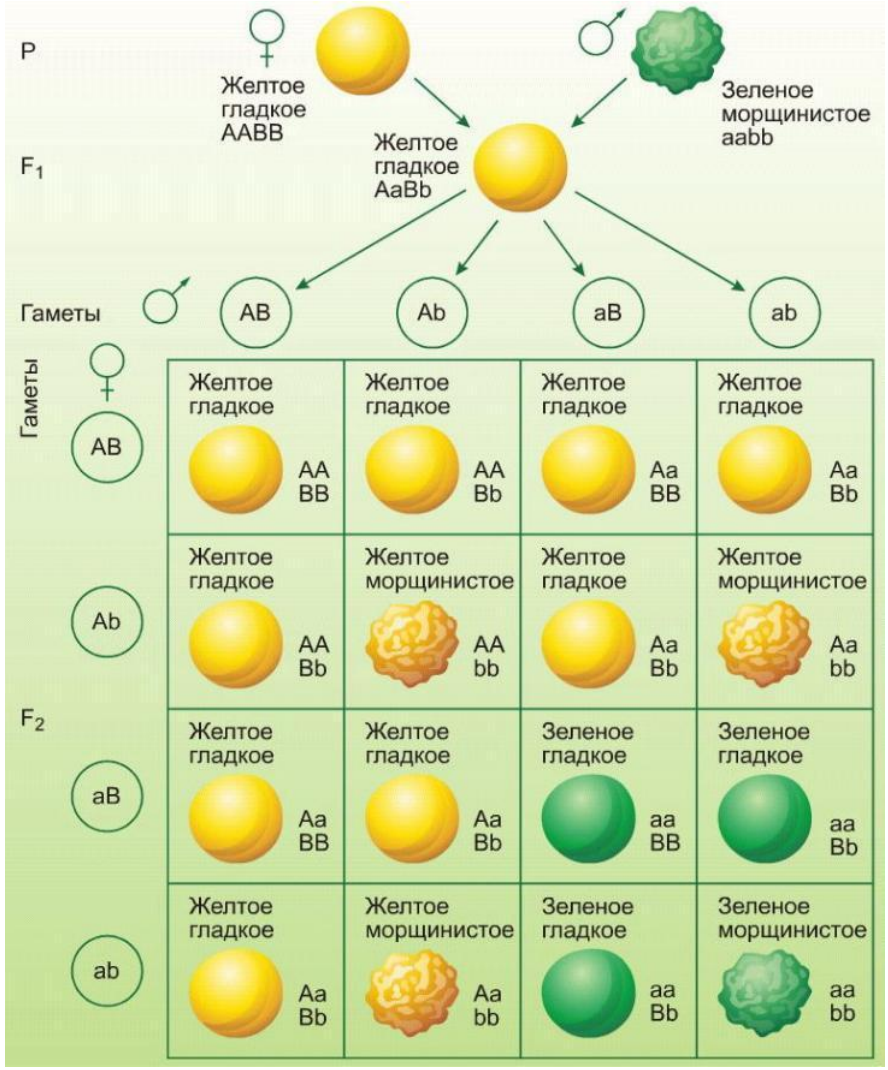

При самоопылении гибридов (F_1) в F_2 были получены результаты:

9/16 растений имели гладкие желтые семена;
3/16 были желтыми и морщинистыми;
3/16 были зелеными и гладкими;
1/16 растений морщинистые семена зеленого цвета.

Он обратил внимание на то, что расщепление по каждому отдельно взятому признаку соответствует расщеплению при моногибридном скрещивании: на каждые 12 желтых – 4 зеленых (3:1); на 12 гладких – 4 морщинистых (3:1).

Дигибридное скрещивание

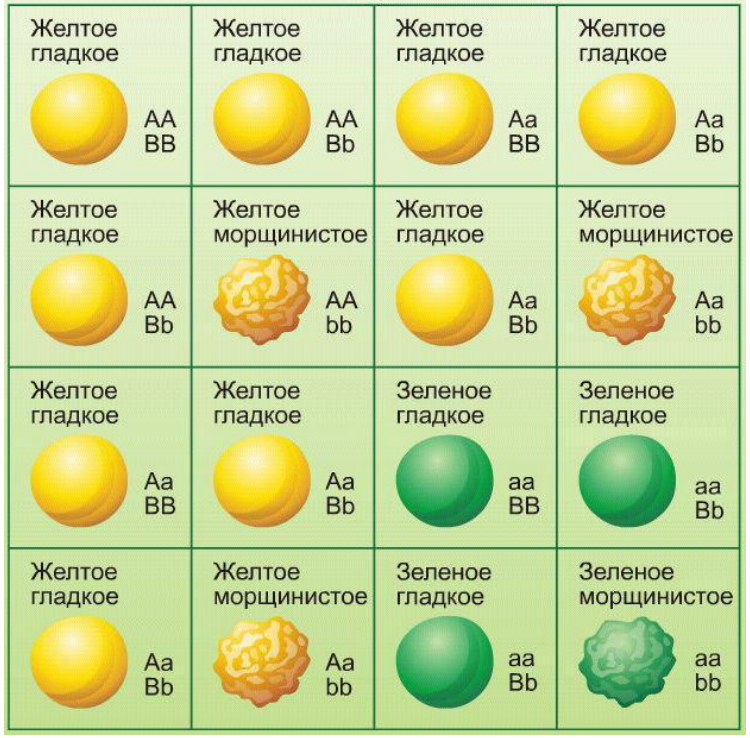

Четыре фенотипа скрывают девять разных генотипов:

ж.г. 9/16(A_B_) 1/16 AABB
2/16 AaBB
2/16 aaBb
4/16 AaBb

ж.м. 3/16 (A_bb) 1/16 AAbb
2/16 Aabb

з.г. 3/16 (aaB_) 1/16 aaBB
2/16 aaBb

з.м. 1/16 (aabb) 1/16 aabb

Дигибридное скрещивание

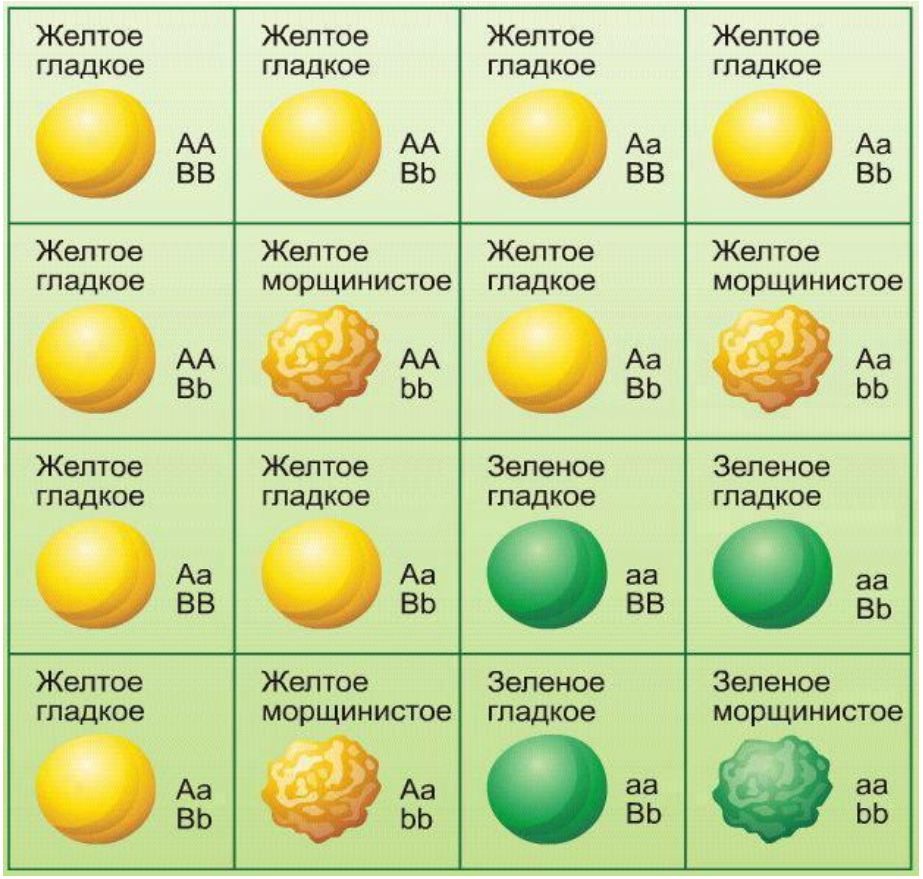

Проведенное исследование позволило сформулировать закон независимого комбинирования генов (третий закон Менделя):

при скрещивании двух гетерозиготных особей, отличающихся друг от друга по двум (и более) парам альтернативных признаков, гены и соответствующие им признаки наследуются независимо друг от друга в соотношении 3:1 и комбинируются во всех возможных сочетаниях.

Дигибридное скрещивание

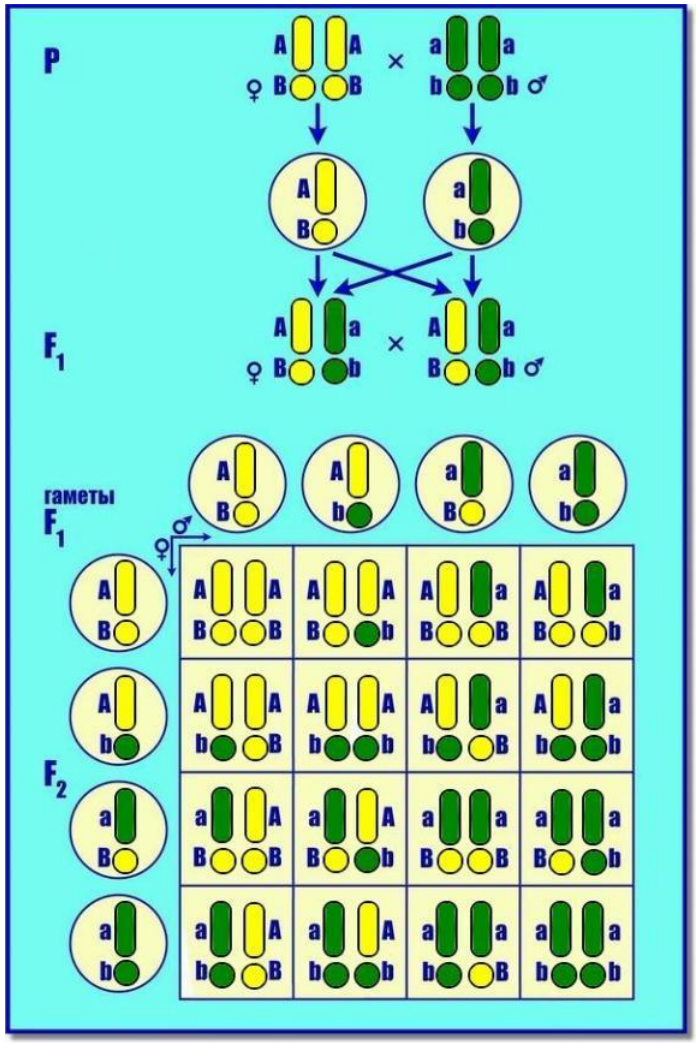

Третий закон Менделя справедлив только для тех случаев, когда анализируемые гены находятся в разных парах гомологичных хромосом.

Цитологические основы. При образовании гамет, из каждой пары хромосом и находящихся в них аллельных генов в гамету попадает только одна и один ген из пары, при этом в результате случайного расхождения хромосом при мейозе ген *А* может попасть в одну гамету с геном *В* или с геном *в*, а ген *а* может объединиться с геном *В* или с геном *в*.

Подведем итоги:

Сколько пар гомологичных хромосом отвечают за наследование окраски и формы семян у гороха?

Две пары.

Сколько типов гамет образуется у сорта гороха с желтыми и гладкими семенами?

Один, так как сорт – гомозиготные организмы (AABB).

Сколько типов гамет образуются у гороха, имеющего генотип AaBb, AABb, aaBb, AaBB?

AaBb – 4, AABb – 2, aaBb, AaBB – 2.

Сколько различных фенотипов образуется при скрещивания двойных гетерозигот, если аллельные гены расположены в различных парах гомологичных хромосом? В каком соотношении?

Подведем итоги:

Какое скрещивание называется дигибридным?

Если две особи отличаются друг от друга по двум признакам, то скрещивание между ними называется дигибридным.

Генотип гороха с желтой окраской и гладкой формой семян — AABb. Какие типы гамет образуется у данного сорта?

AB и Ab.

Задача:

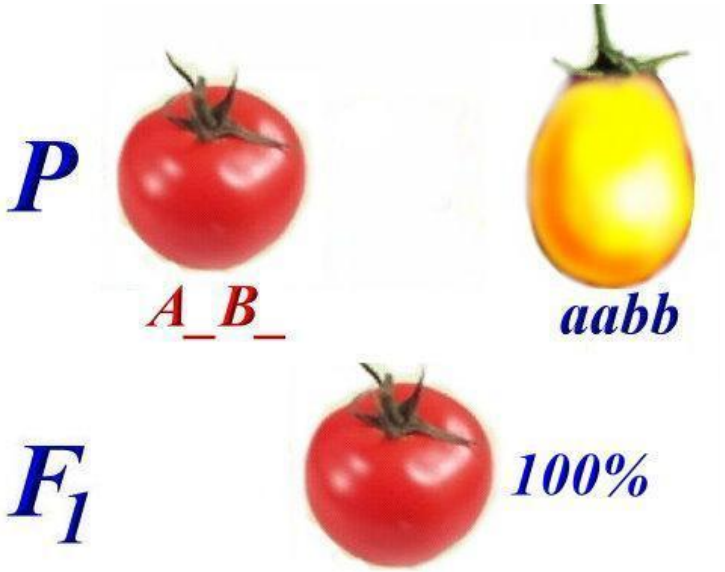

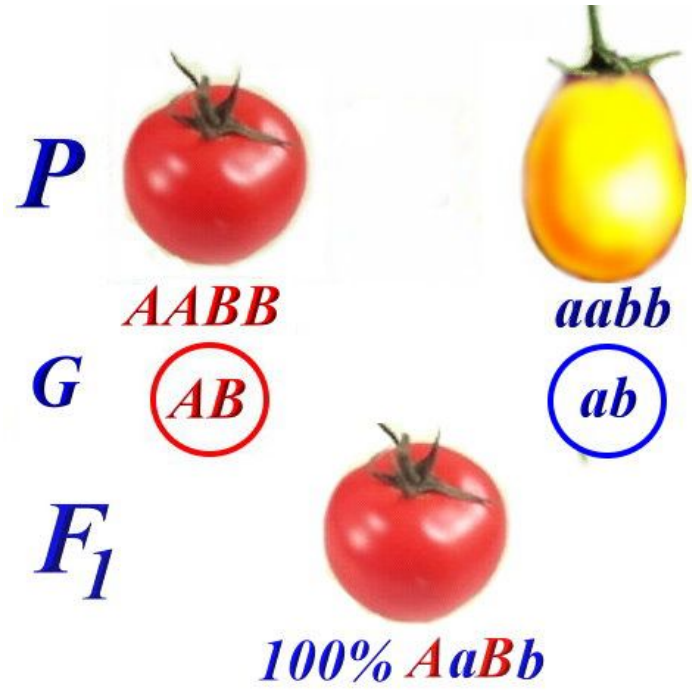

У томатов круглая форма плодов (A) доминирует над грушевидной (a), красная окраска плодов (B) — над желтой (b). Растения с округлыми красными плодами скрещены с растениями, обладающими грушевидными желтыми плодами. Определите генотипы родителей и потомства.

Задача:

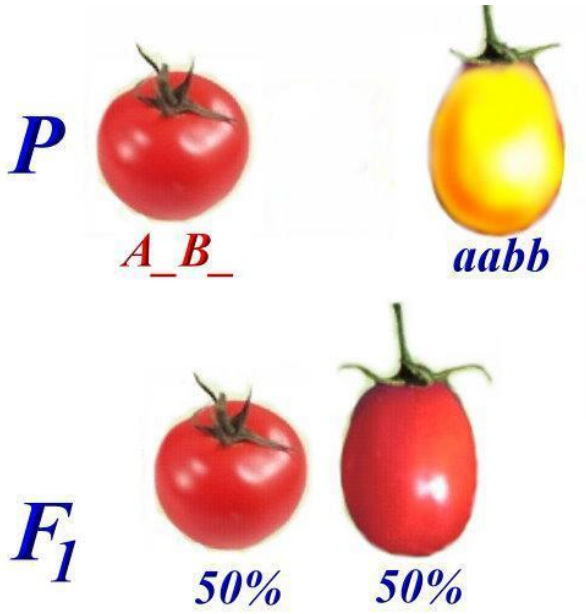

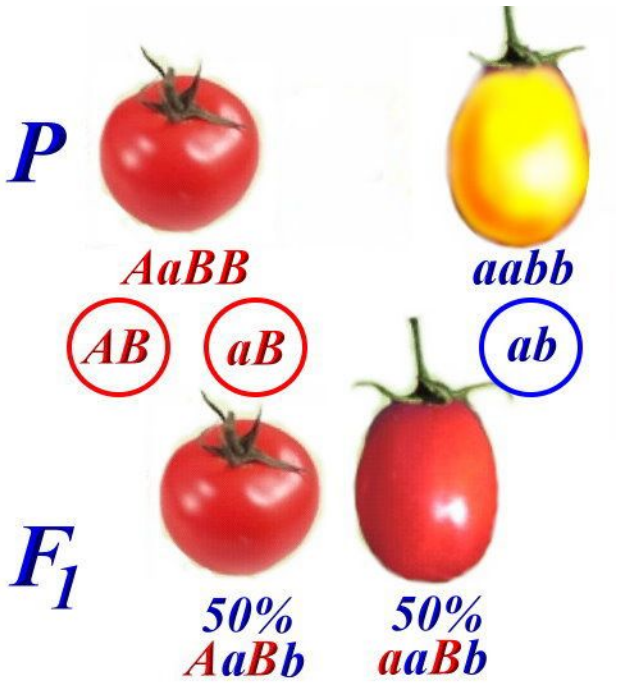

У томатов круглая форма плодов (A) доминирует над грушевидной (a), красная окраска плодов (B) — над желтой (b). Растения с округлыми красными плодами скрещены с растениями, обладающими грушевидными желтыми плодами. Определите генотипы родителей и потомства.

Задача:

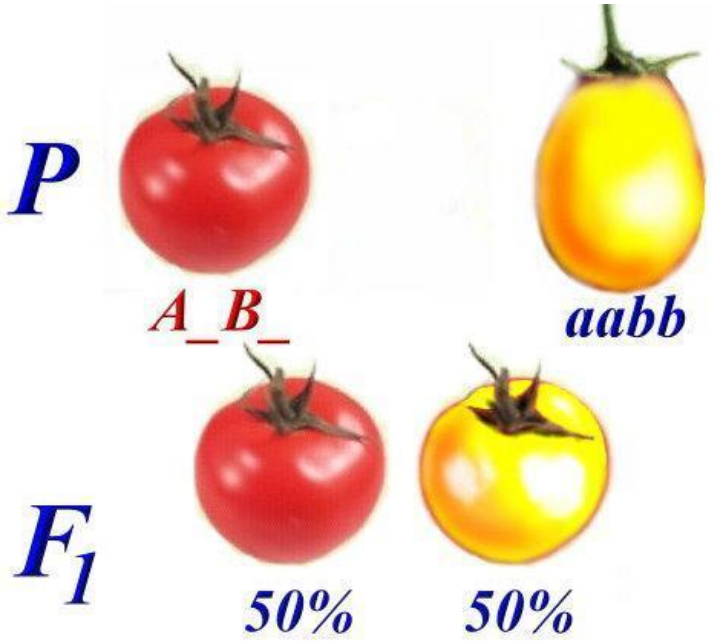

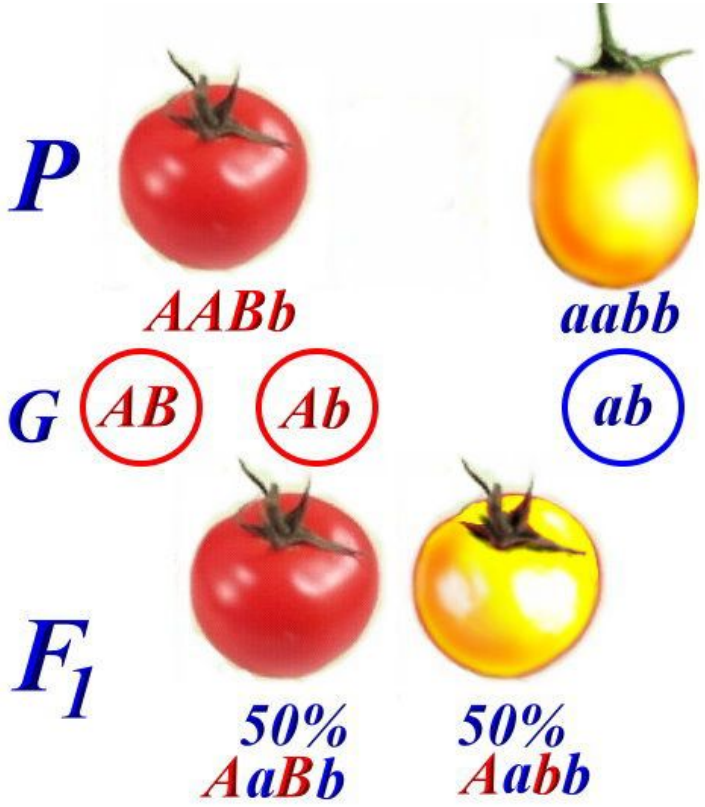

У томатов круглая форма плодов (A) доминирует над грушевидной (a), красная окраска плодов (B) — над желтой (b). Растения с округлыми красными плодами скрещены с растениями, обладающими грушевидными желтыми плодами. Определите генотипы родителей и потомства.

Задача:

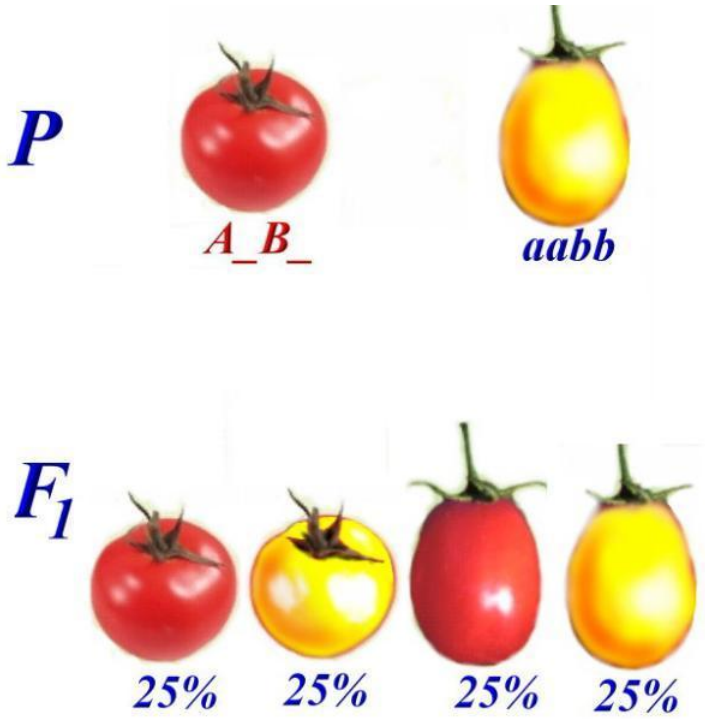

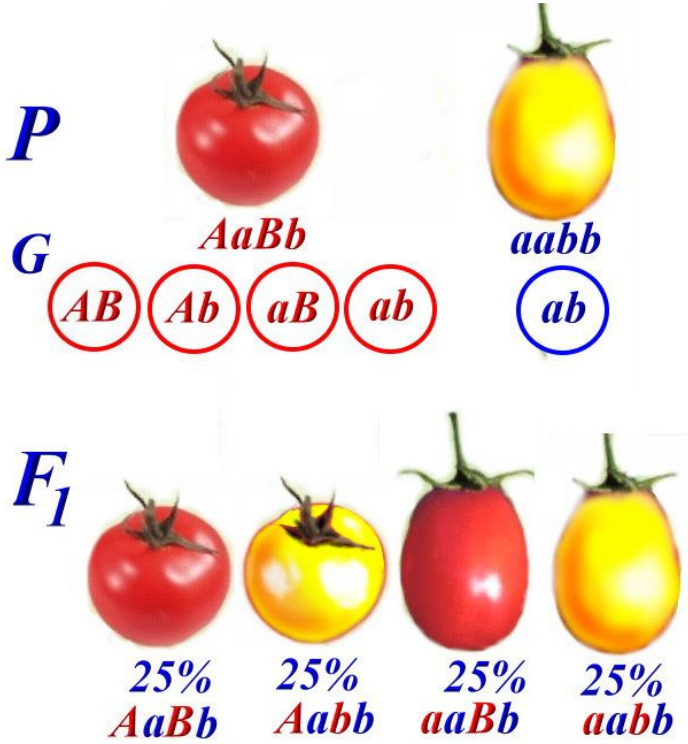

У томатов круглая форма плодов (A) доминирует над грушевидной (a), красная окраска плодов (B) — над желтой (b). Растения с округлыми красными плодами скрещены с растениями, обладающими грушевидными желтыми плодами. Определите генотипы родителей и потомства.