Геометрия

Треугольник

- Содержание:
- 1) Давайте вспомним.
- 2)Подобные фигуры
- 3)Определение подобных треугольников
- 4)Признаки подобия треугольника
- 5) Это интересно.
- 6) Еще немного о треугольниках.

Давайте вспомним

- Треугольник- это геометрическая фигура состоящая из трех точек не лежащие на прямой и трех отрезков, попарно соединяющих эти точки. Эти точки называются вершинами треугольника, а отрезки сторонами треугольника.

Подобные фигуры

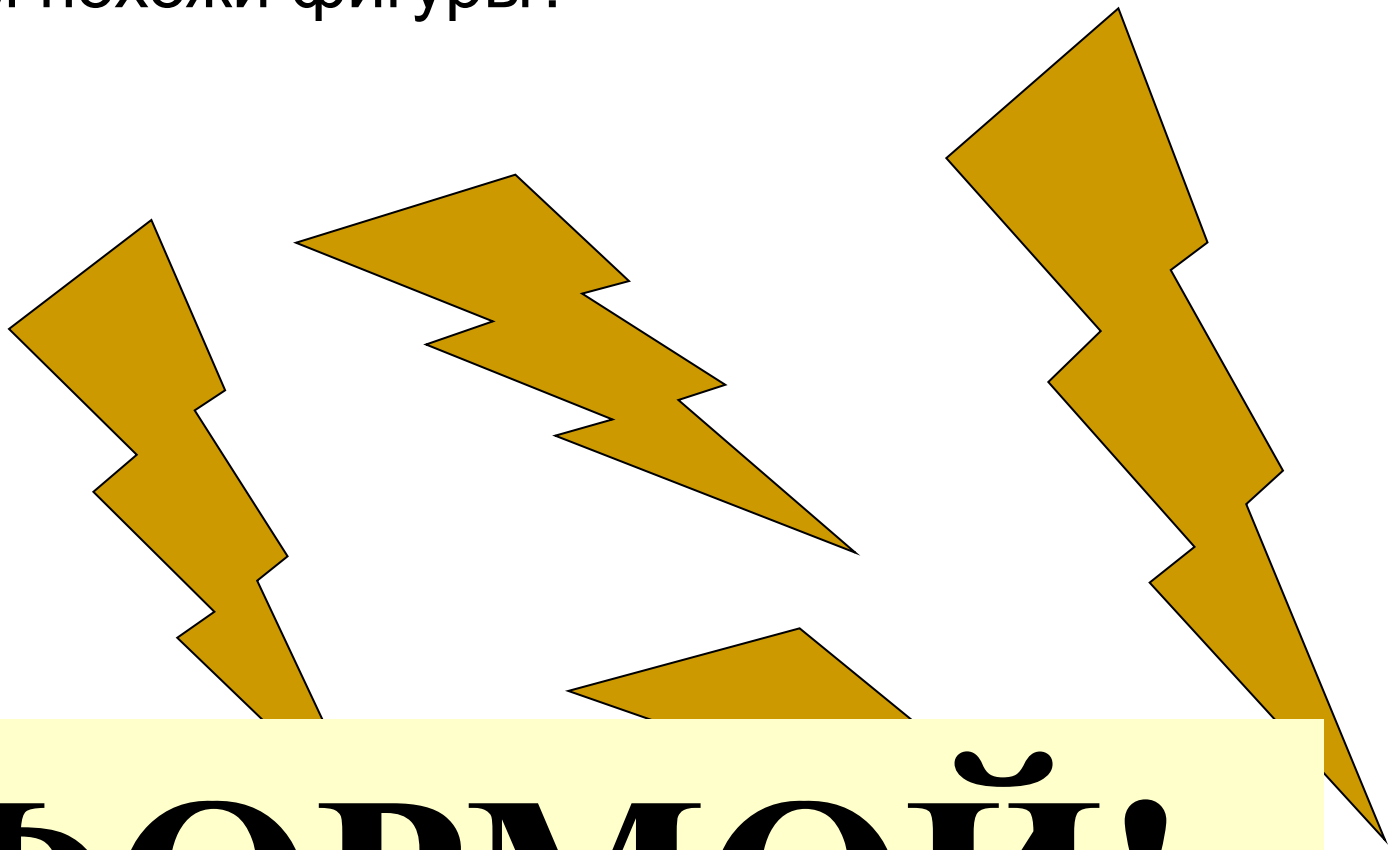

- Чем похожи фигуры?

ФОРМОЙ!

Определение подобных треугольников

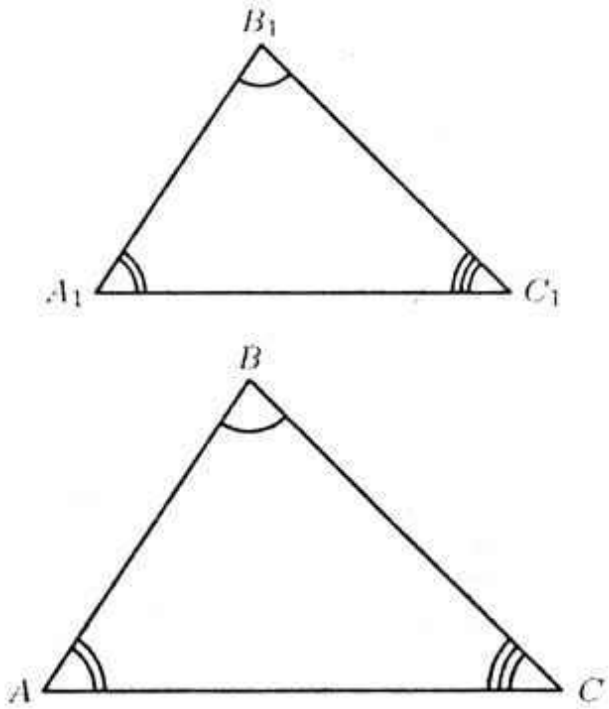

Рис. 7

- Два треугольника называются <u>подобными</u>, если их углы соответственно равны и стороны одного треугольника пропорциональны сходственным сторонам другого.

$$\frac{AB}{A_1B_1} = \frac{AC}{A_1C_1} = \frac{BC}{B_1C_1} = k.$$

$$\angle A = \angle A_1, \quad \angle B = \angle B_1, \quad \angle C = \angle C_1.$$

Признаки подобия треугольников

1 Если два угла одного треугольника соответственно равны двум углам другого, то такие треугольники подобны.

2 Если две стороны одного треугольника пропорциональны двум сторонам другого треугольника и углы, заключенные между этими сторонами, равны, то такие треугольники подобны.

3 Если три стороны одного треугольника пропорциональны трем сторонам другого, то такие треугольники подобны.

Углы соответственно равны

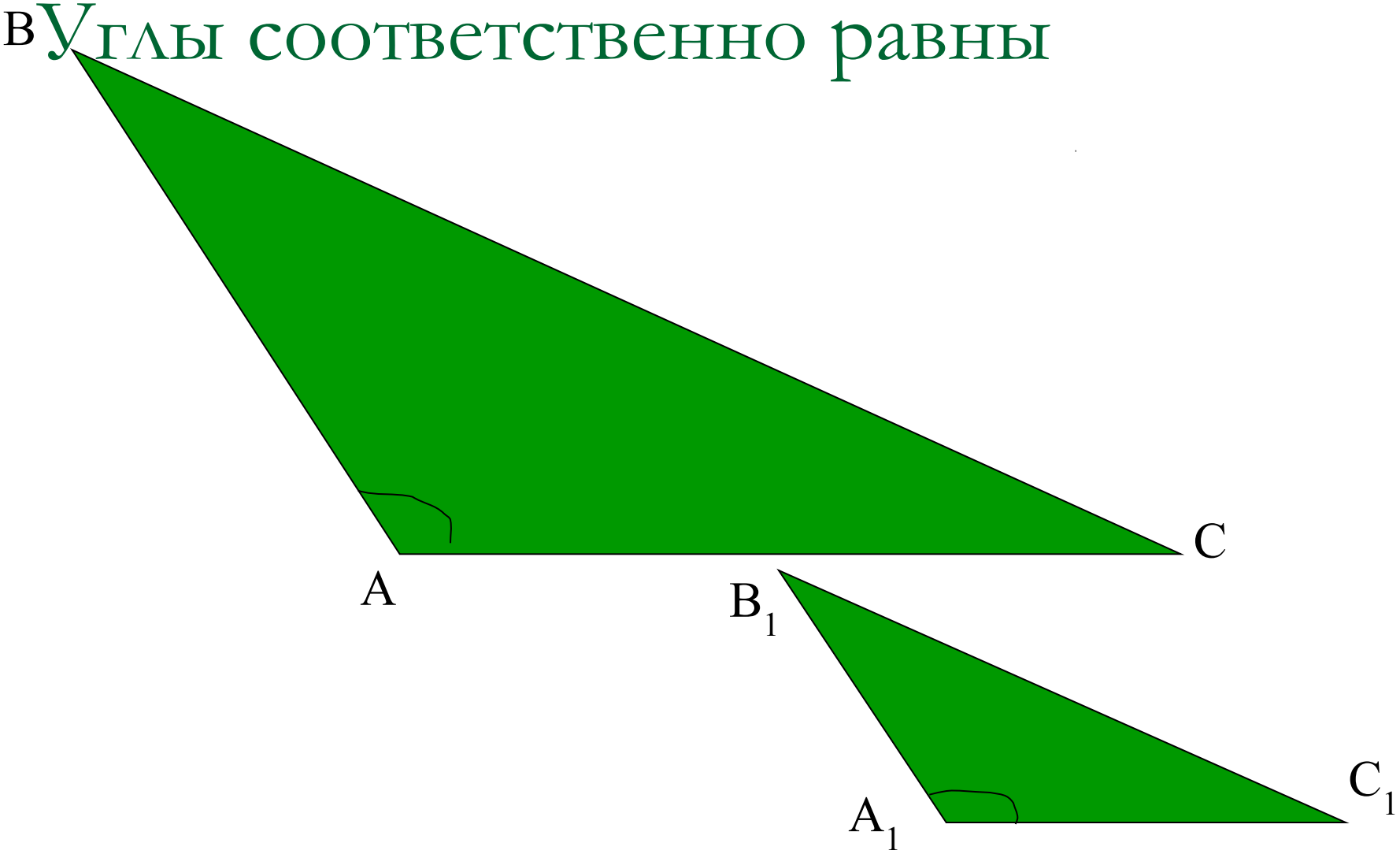

Сходственные стороны

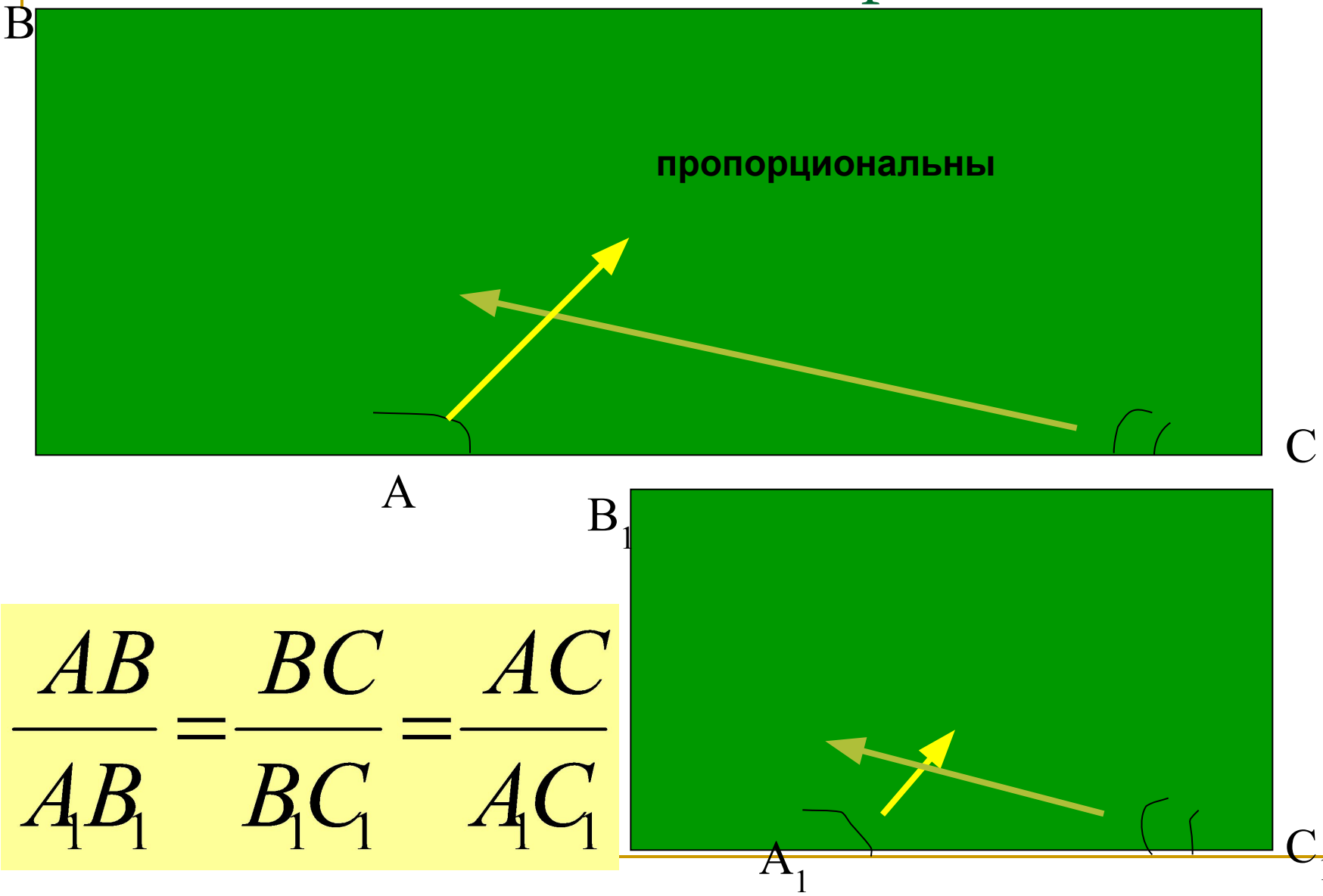

$$\frac{AB}{A_1B_1} = \frac{BC}{B_1C_1} = \frac{AC}{A_1C_1}$$

ABC ∼ $A_1B_1C_1$

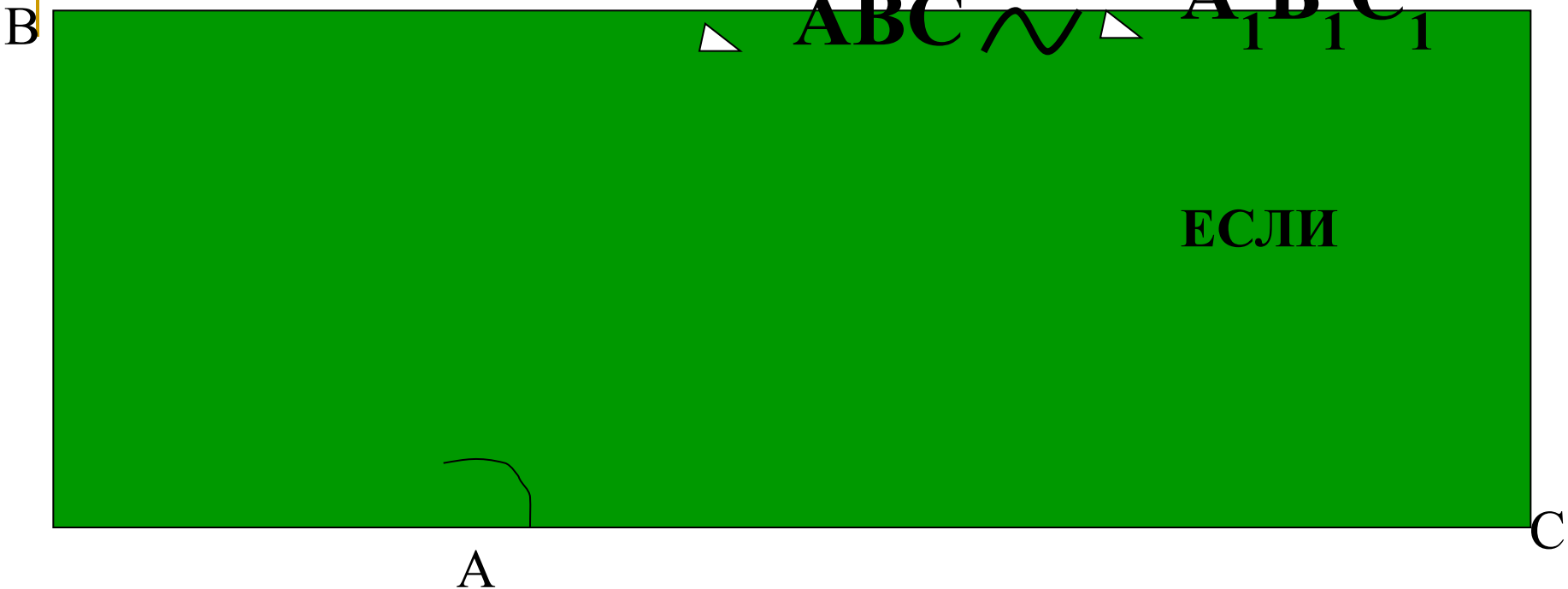

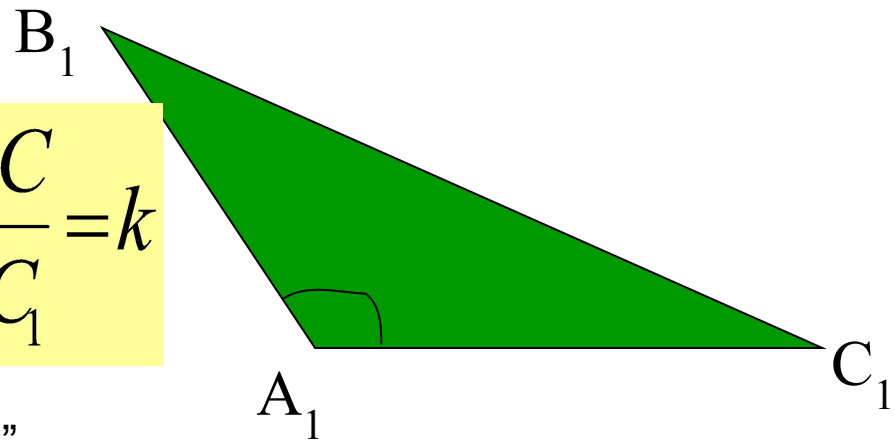

ЕСЛИ

$\angle A = \angle A_1$

$\angle B = \angle B_1$

$\angle C = \angle C_1$

$$\frac{AB}{A_1B_1} = \frac{BC}{B_1C_1} = \frac{AC}{A_1C_1} = k$$

Коэффициент подобия “k”

Назовите сходственные стороны.

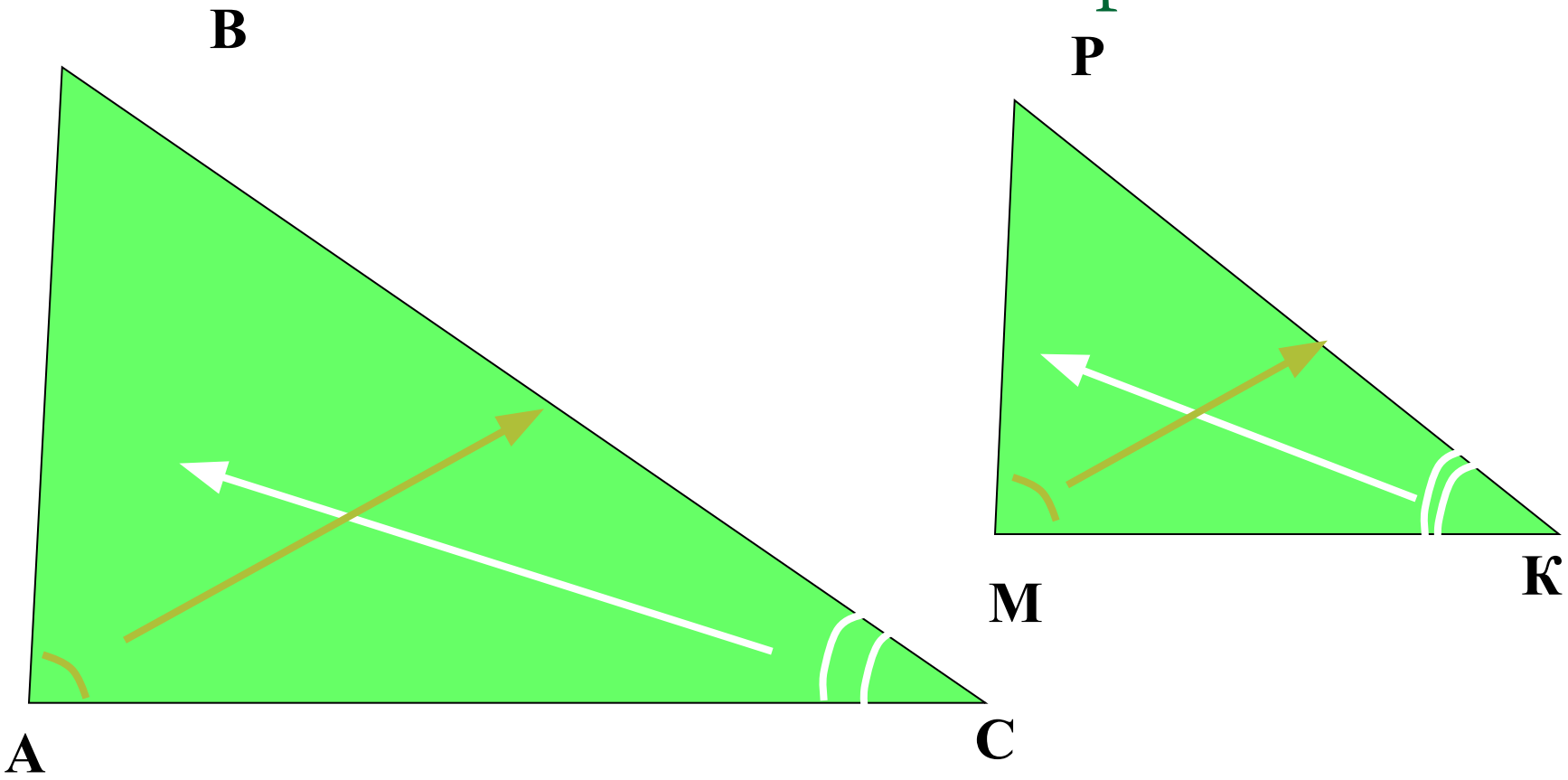

Равенство отношений сходственных сторон.

$$\frac{AB}{MP} = \frac{BC}{PK} = \frac{AC}{MK}$$

Какие треугольники подобны?

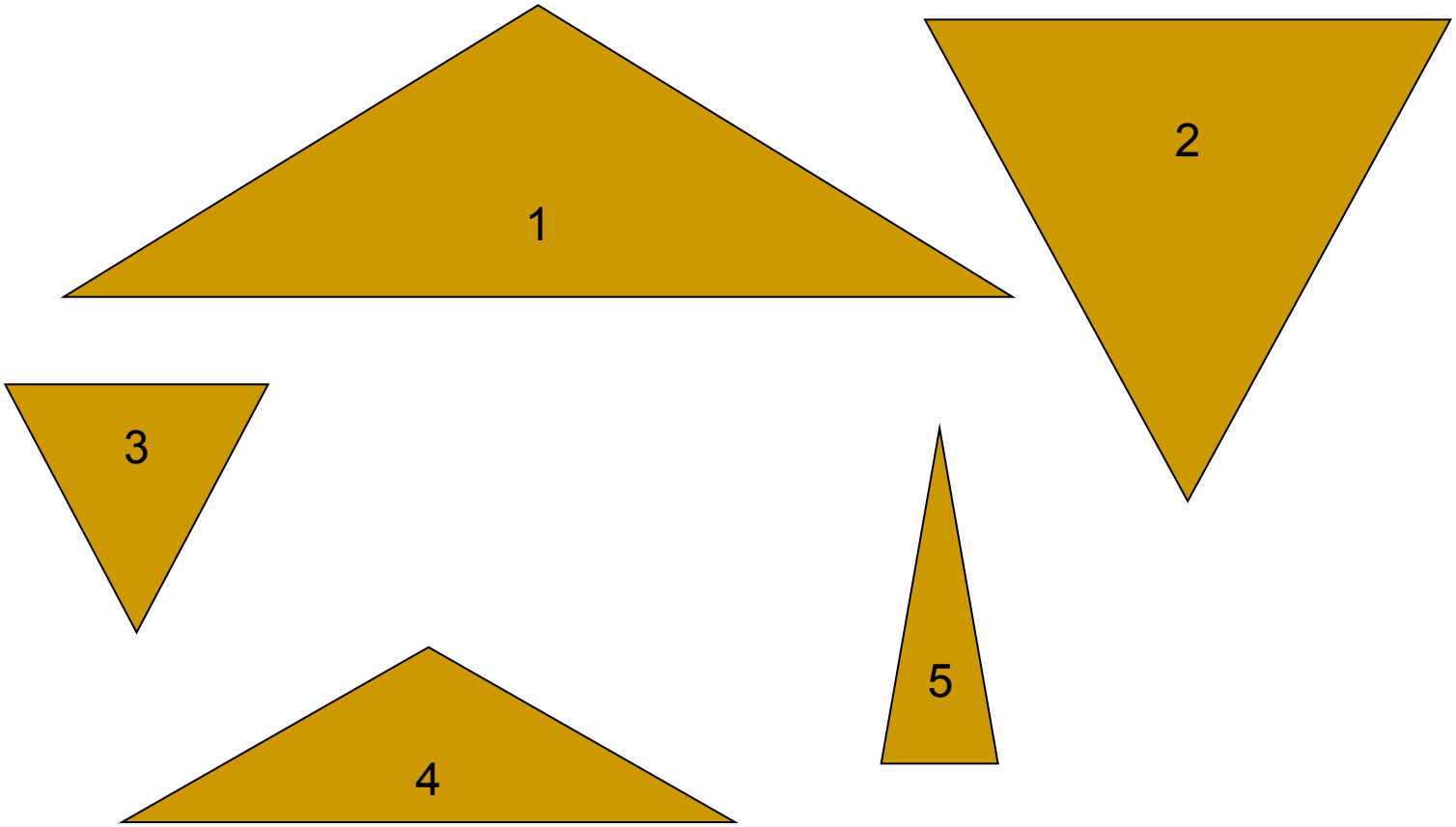

- Окружности- всегда подобны

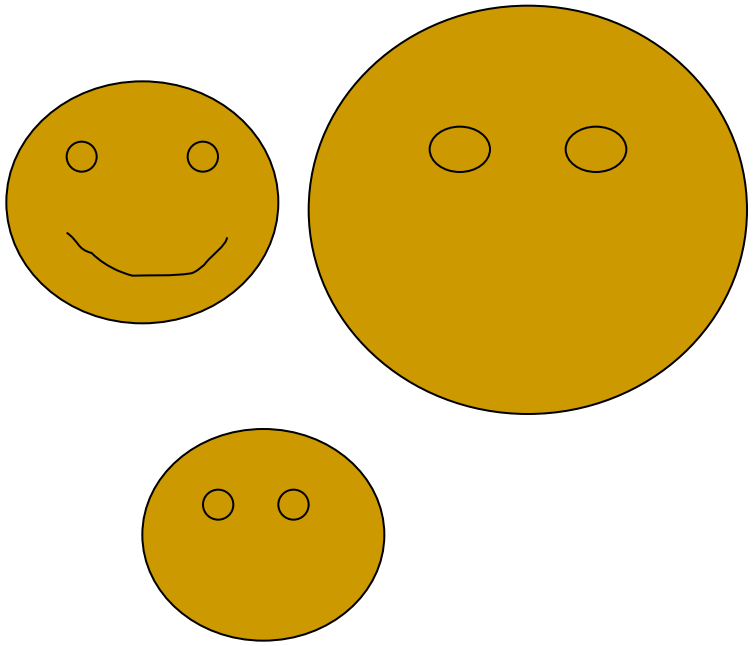

- Квадраты- всегда подобны

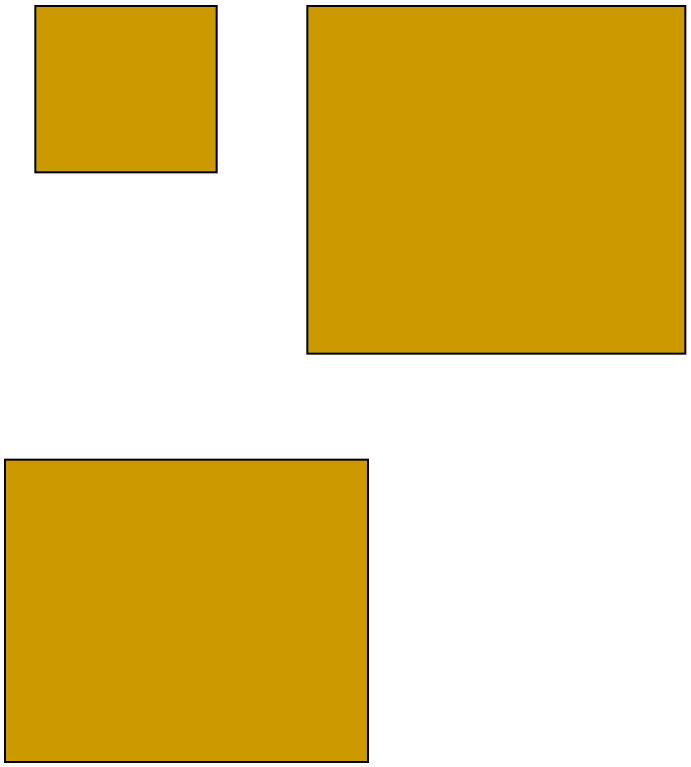

Очень интересно

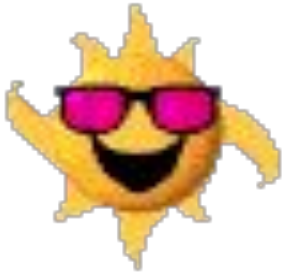

- **По легенде Фалес измерил высоту одной из Египетских пирамид,**
- **используя метод подобия треугольников**

Высота шеста - 4 локтя
Длина тени шеста - 6 локтей
Длина тени пирамиды - 200 локтей

[приблизительно 133,3 локтя (133 1/3)]

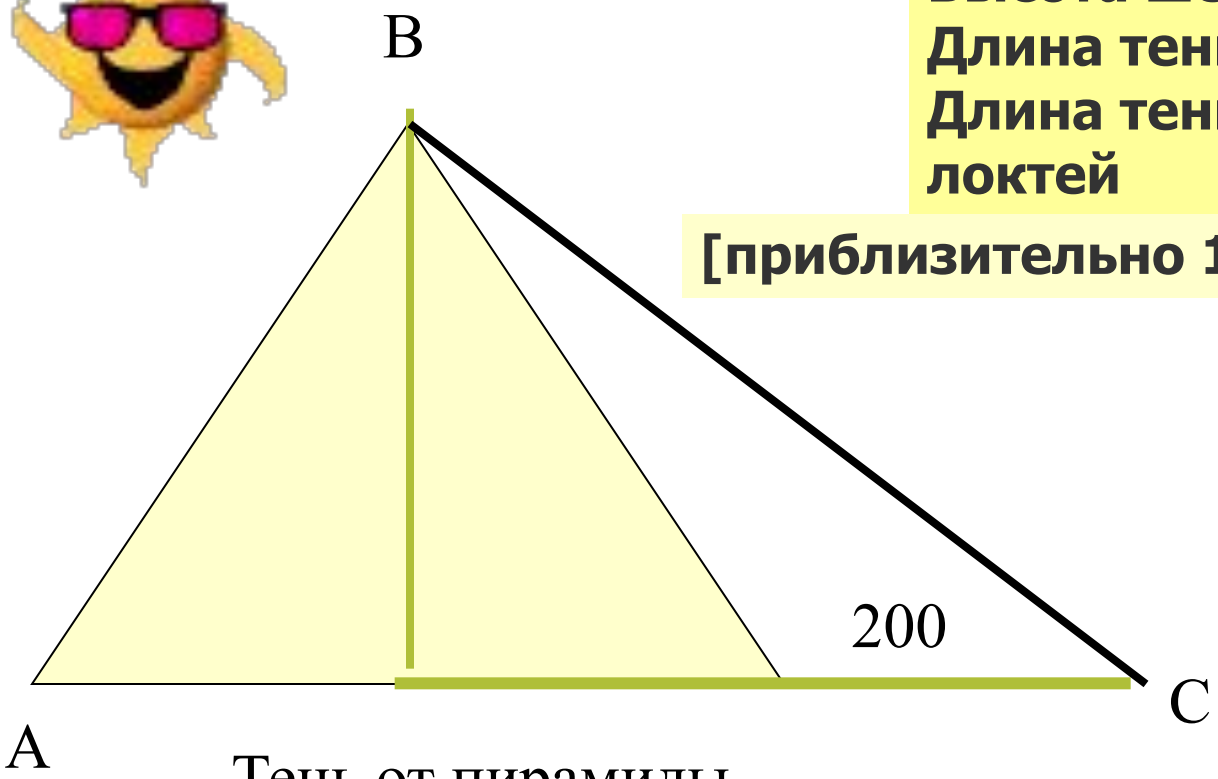

Тень от пирамиды

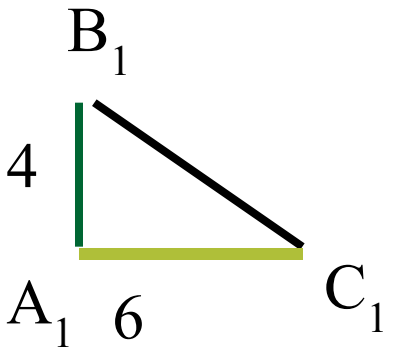

Тень от палки

- Еще немного о треугольниках.

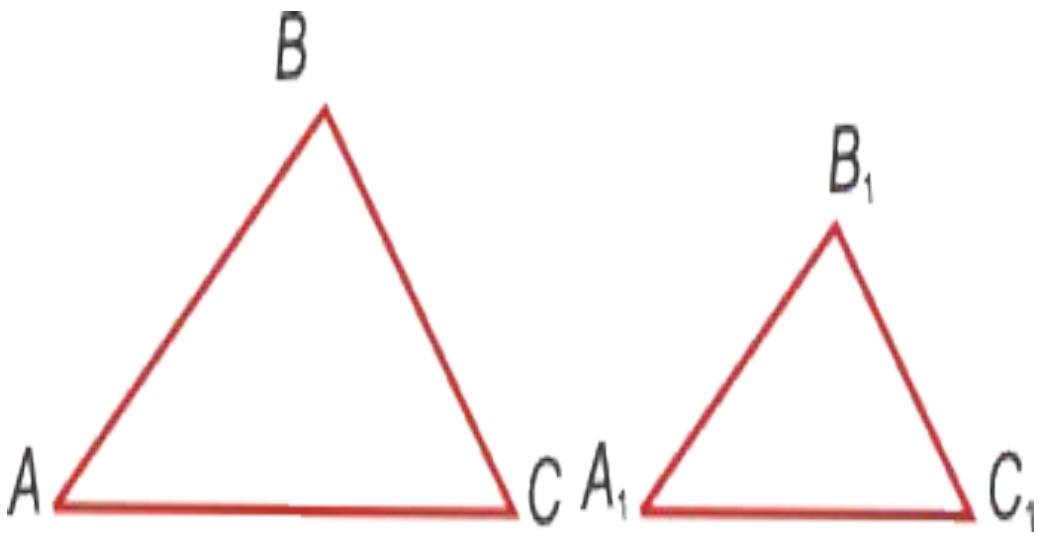

Пропорциональные отрезки в треугольнике

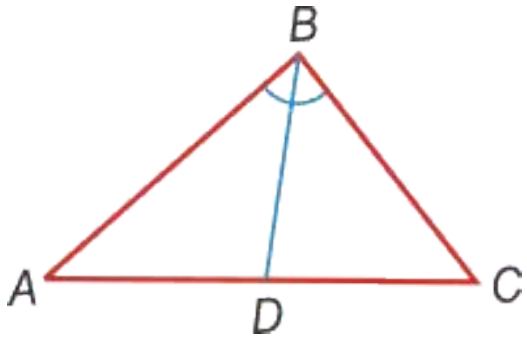

Биссектриса любого внутреннего угла треугольника делит противоположную сторону на части, пропорциональные сторонам треугольника:

$$\frac{AD}{DC} = \frac{AB}{BC}$$

Высота треугольника

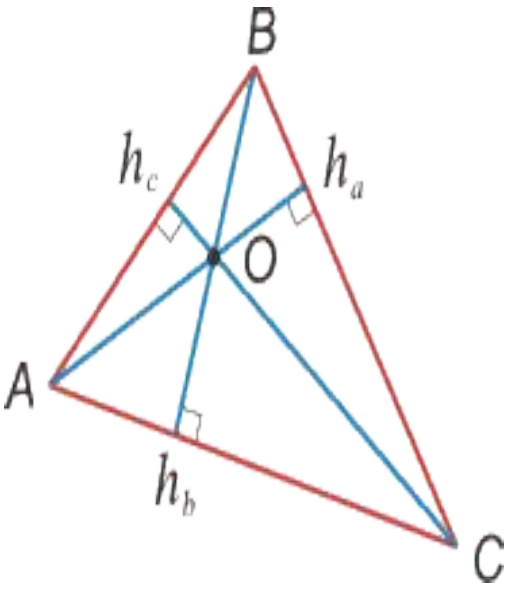

- **Высотой треугольника** называется перпендикуляр, опущенный из любой вершины треугольника на противолежащую сторону или на ее продолжение. Высоты треугольника пересекаются в одной точке О, **называемой ортоцентром**.
- В **тупоугольном треугольнике** ортоцентр лежит вне треугольника. В **прямоугольном он совпадает** с вершиной прямого угла.

Медиана треугольника

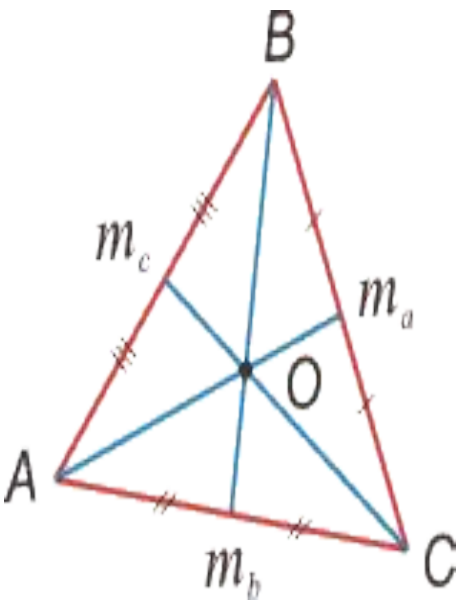

- **Медианой треугольника** называется отрезок, соединяющий любую вершину треугольника с серединой противоположной стороны.

  Медианы треугольника пересекаются в одной точке О, являющейся **центром тяжести треугольника**.

  Точкой О медианы делятся на отрезки в отношении 2: 1 (считая от вершины).

Биссектриса

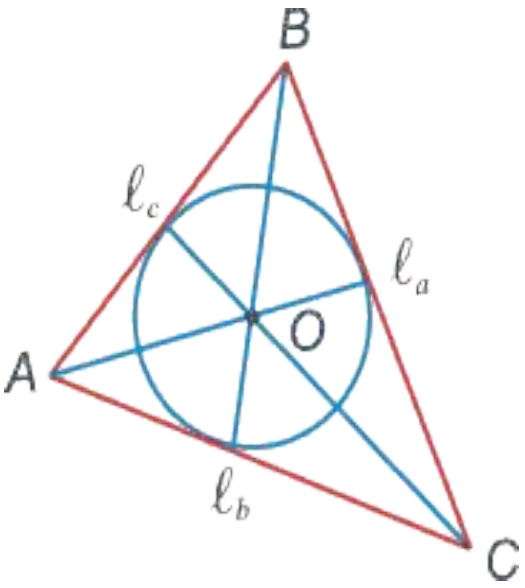

- **Биссектрисой треугольника** называется отрезок биссектрисы любого угла от вершины до пересечения с противоположной стороной.
- **Биссектрисой угла** называется луч, делящий угол пополам.
- **Биссектрисы треугольника** пересекаются в одной точке, являющейся центром вписанной окружности.

- Проект подготовила
- Ученица 8 Б класса
- Мертвищева Екатерина

- СПАСИБО ЗА ВНИМАНИЕ!!!