Знакомство с новой учебной книгой

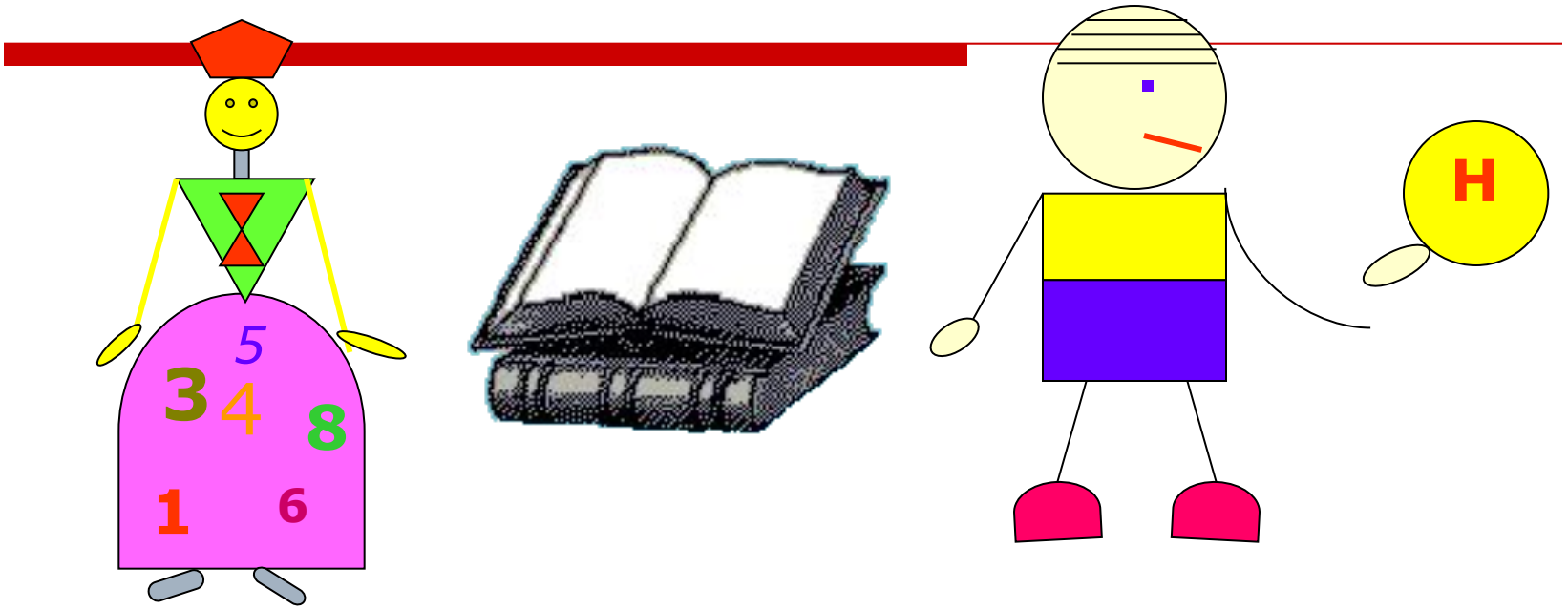

математика 2 класс

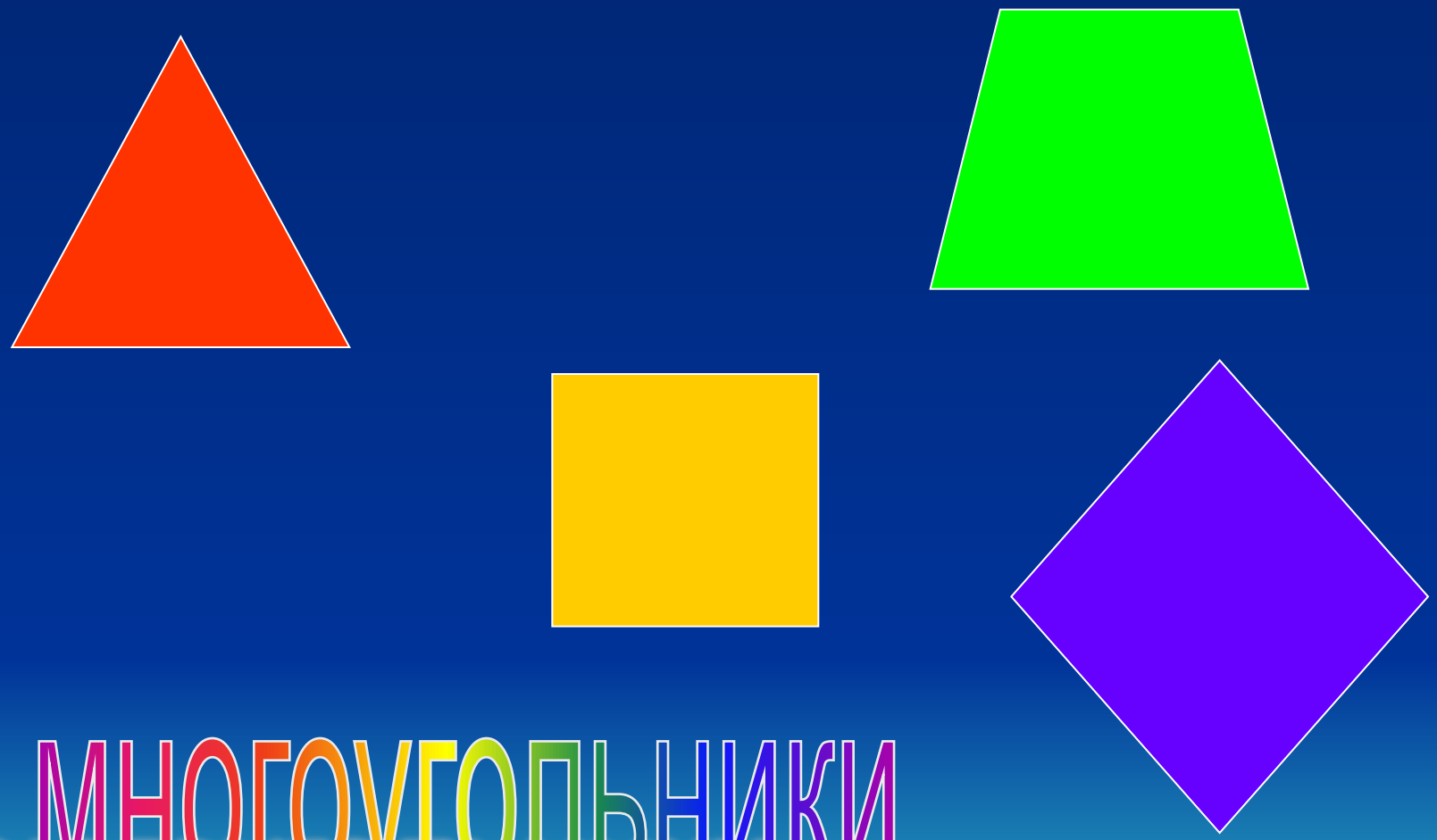

Как можно назвать эти фигуры одним словом?

Какая из фигур лишняя и почему?

многоугольники

Запишите числовой ряд от 1 до 20

1, 2, 3, 4, 5, 6, 7, 8, 9, 10, 11,12, 13, 14,15, 16, 17, 18, 19, 20

Какое число самое маленькое? **1**

Какое число самое большое? **20**

Какое число стоит между числами 15 и 17? **16**

Назовите соседей числа 13 **12** **14**

Прогулка в "Математический лес"

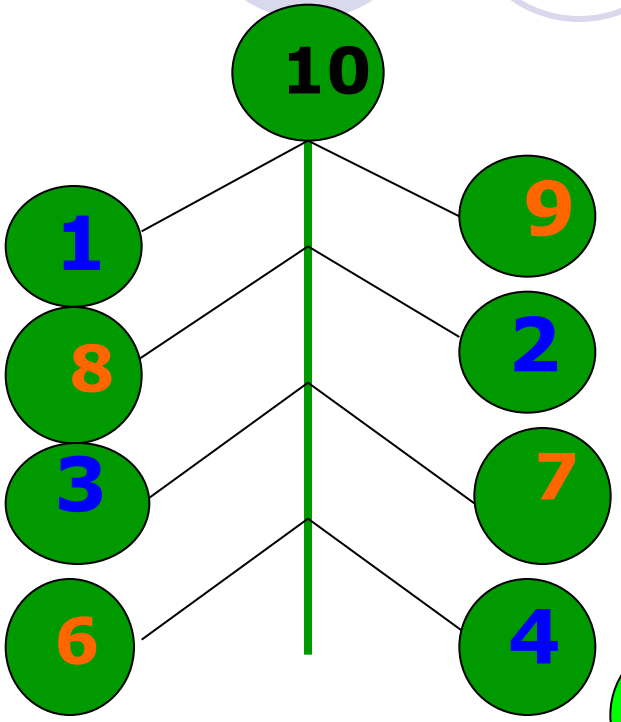

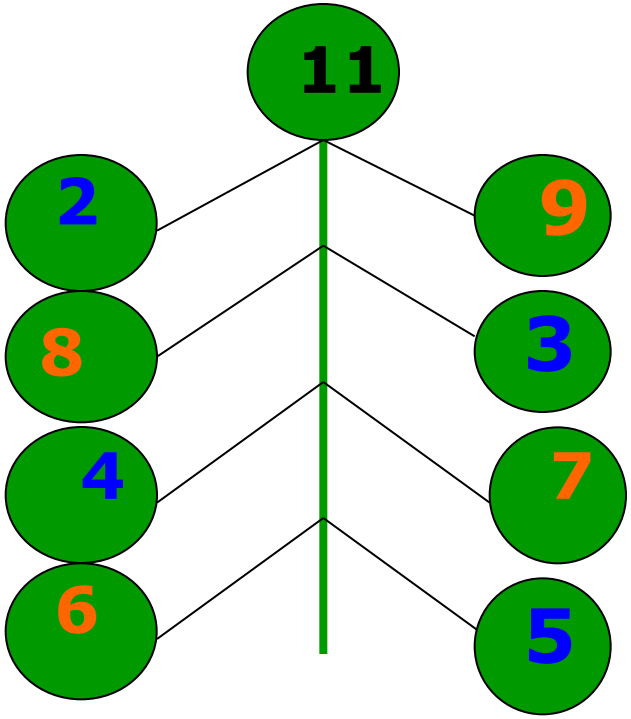

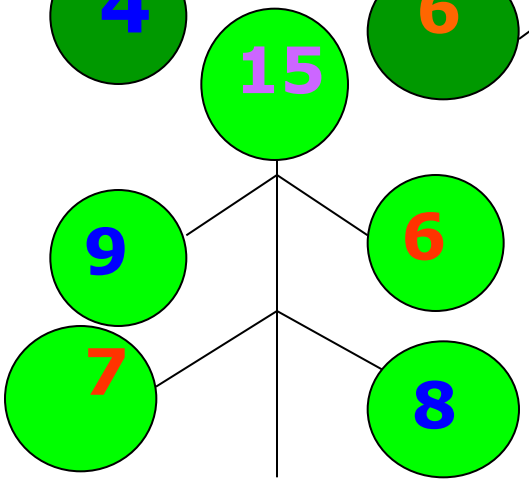

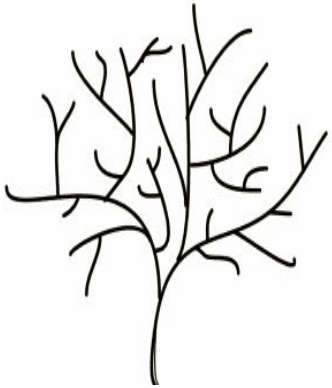

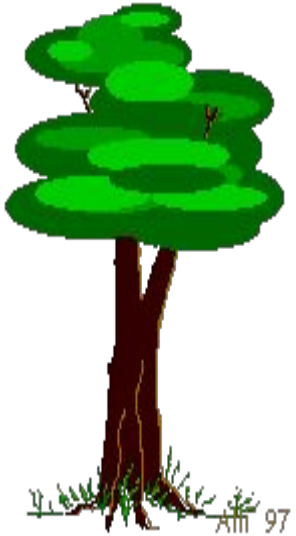

Решение задачи

(с.5 №7)

1 ряд ---- 8 мест

2 ряд ---- ? На 2 места больше

?

1) 8 + 2 = 10 *(мест) – во втором ряду*

2) 10 + 8 = 18 *(мест) – в двух рядах*

Ответ: *18 мест в двух рядах*