Добро пожаловать на урок математики!

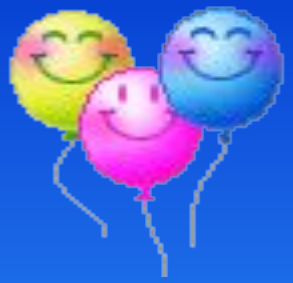

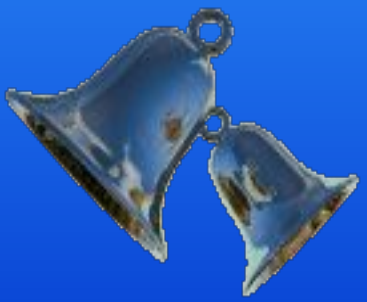

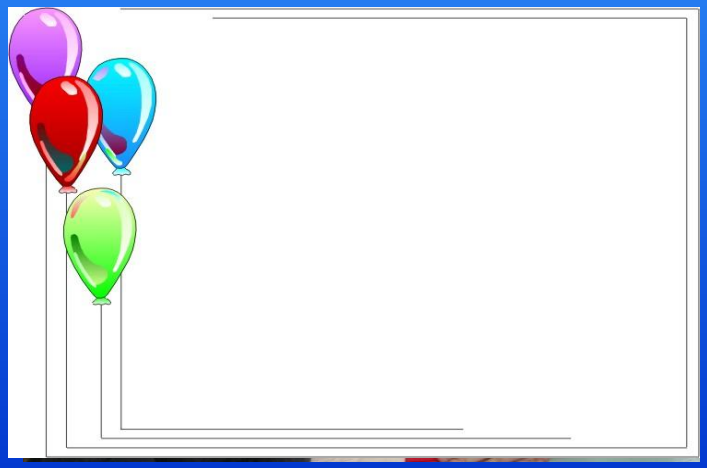

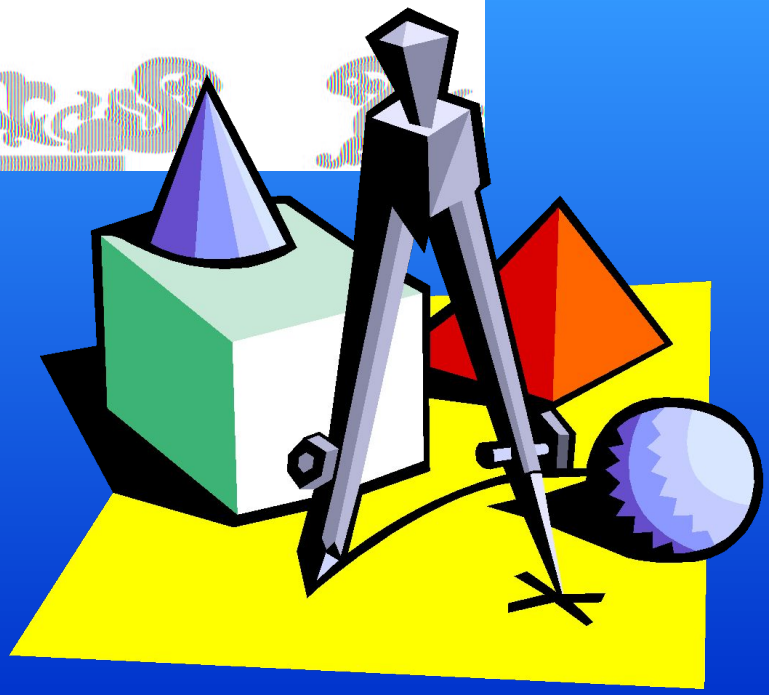

По волнам Тихого океана.

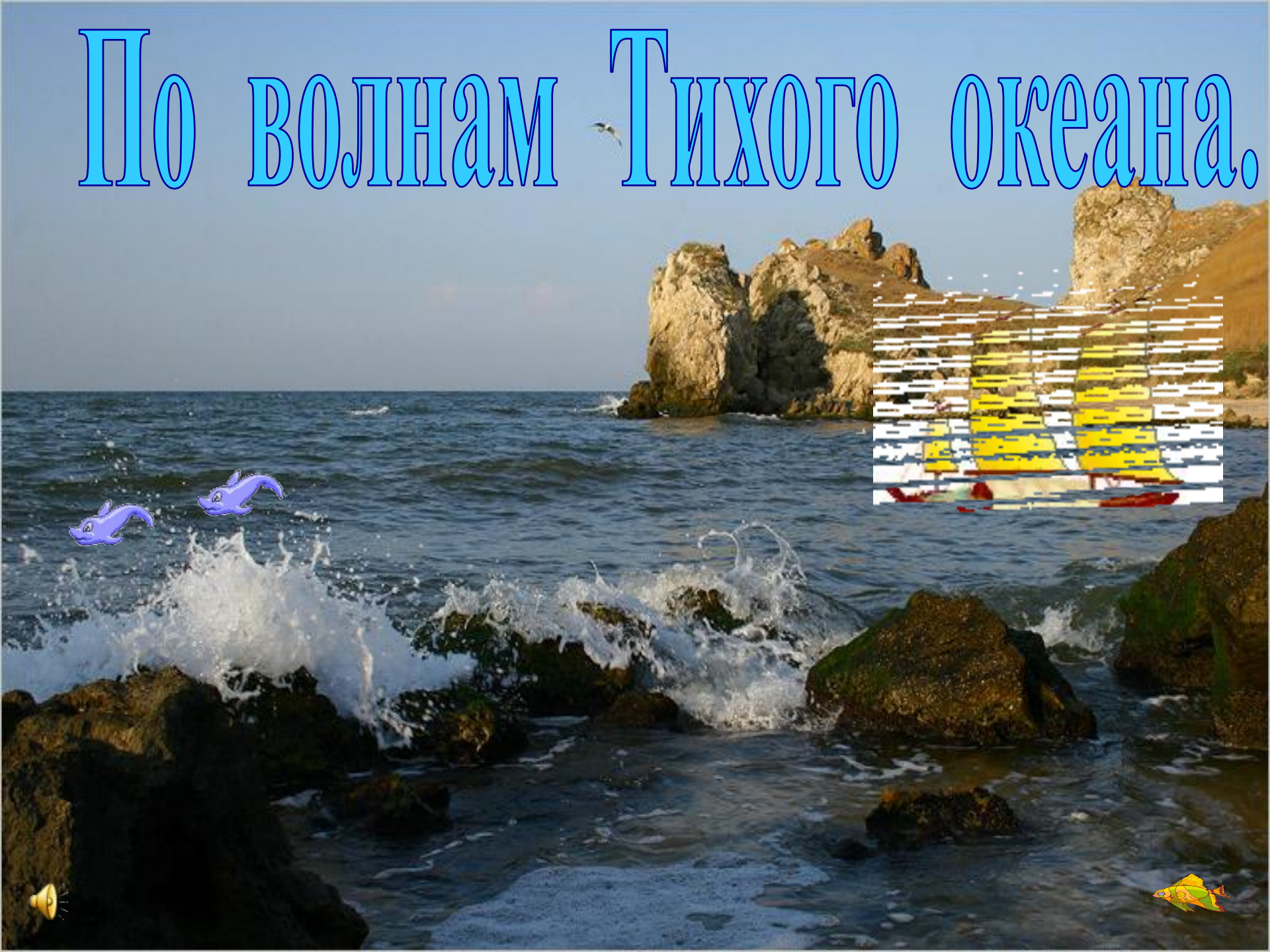

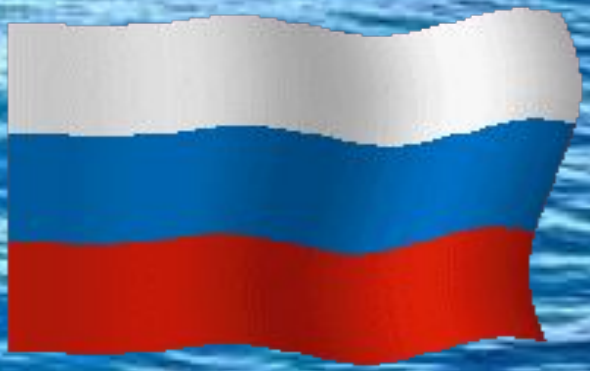

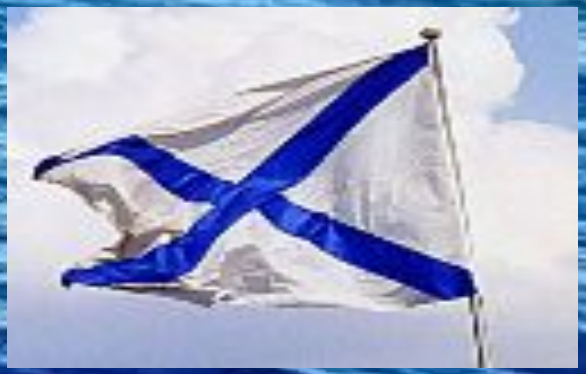

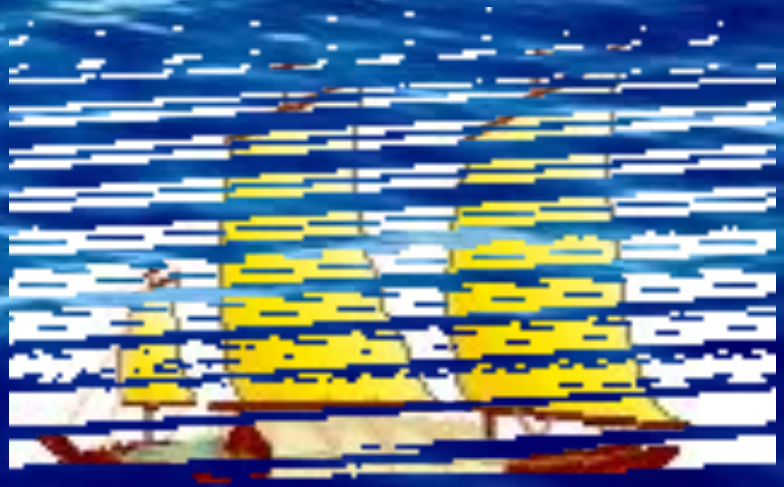

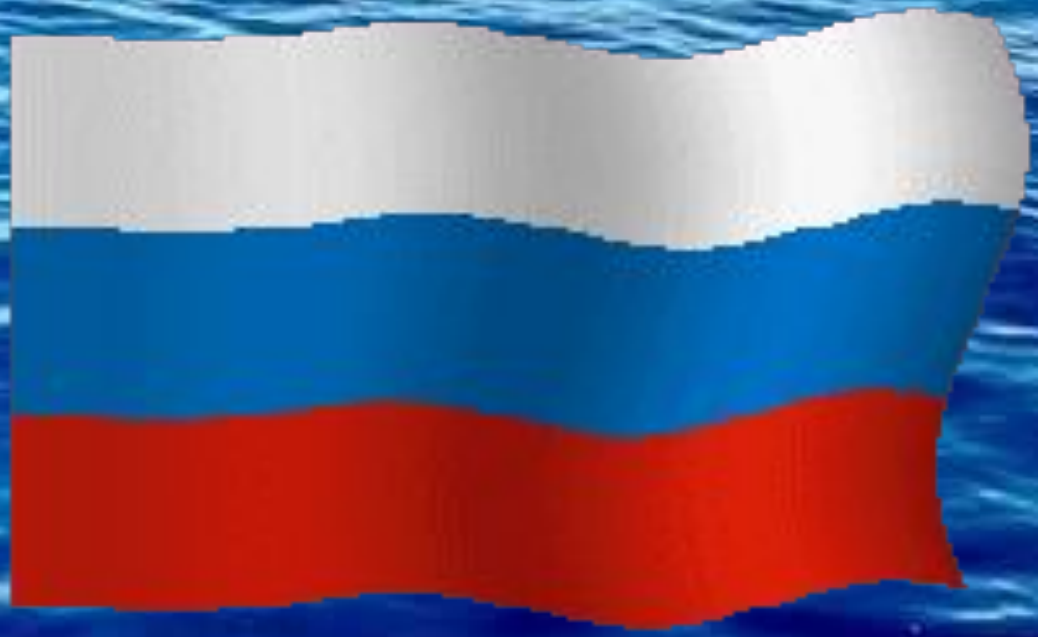

9 дм

6 дм

S = a x b

По волнам Тихого океана.

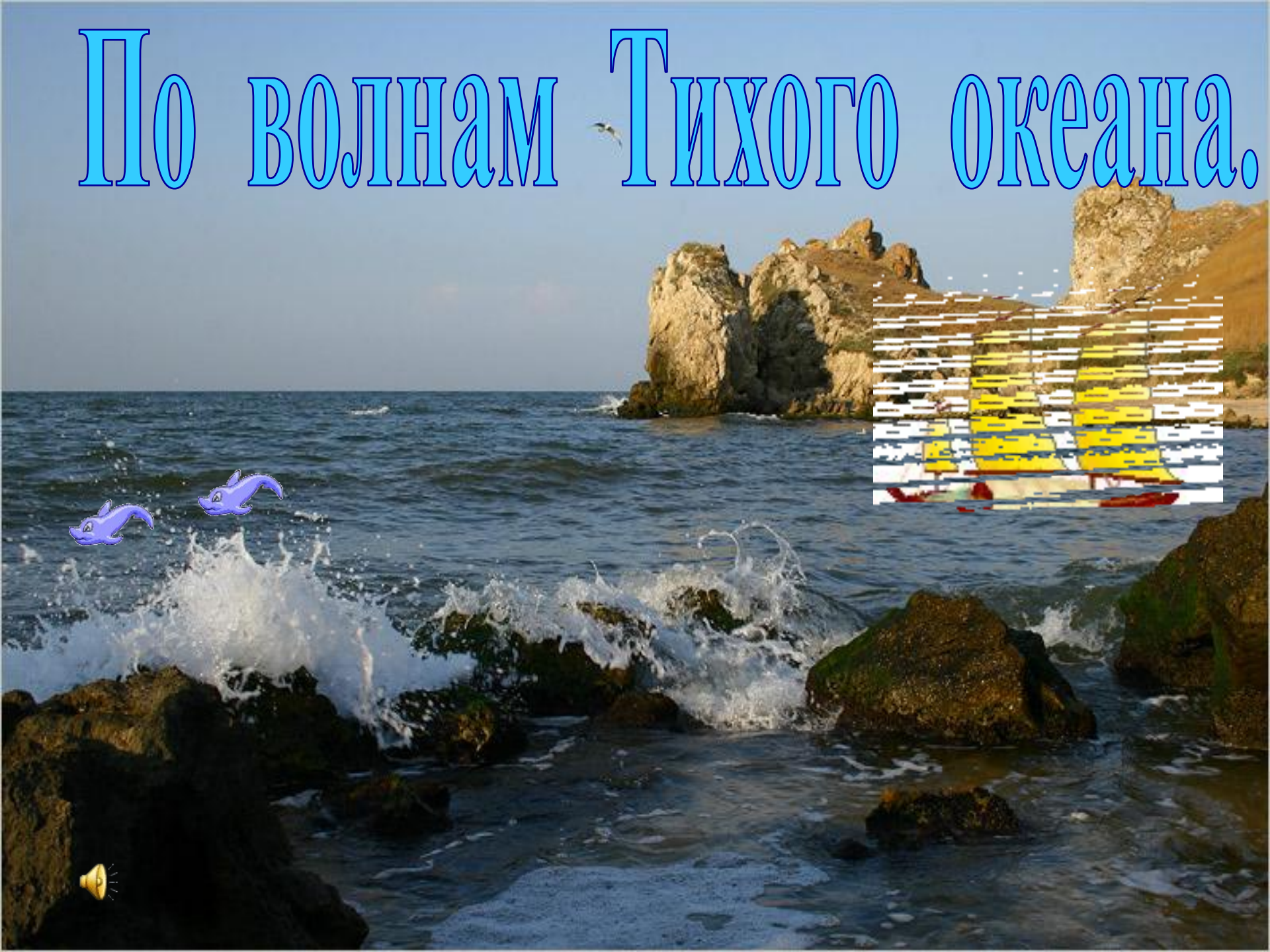

Бухта «Копилка Знаний»

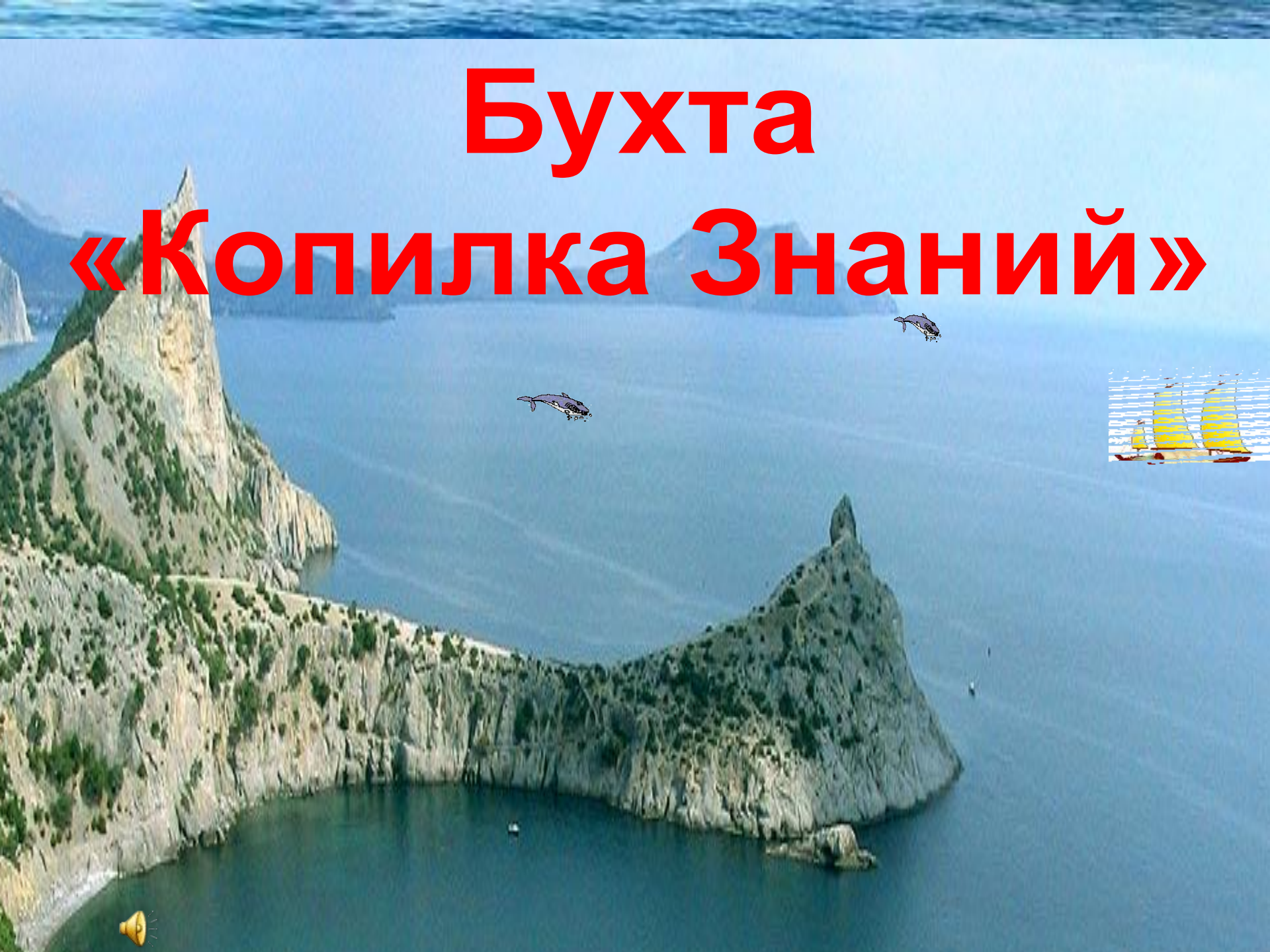

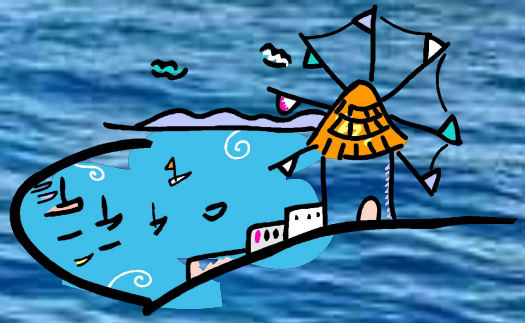

6 2 12 8 4 10

14,16,18,20

Порт «Вопрос-Ответ»

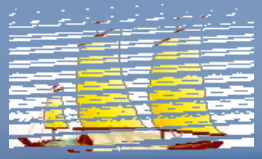

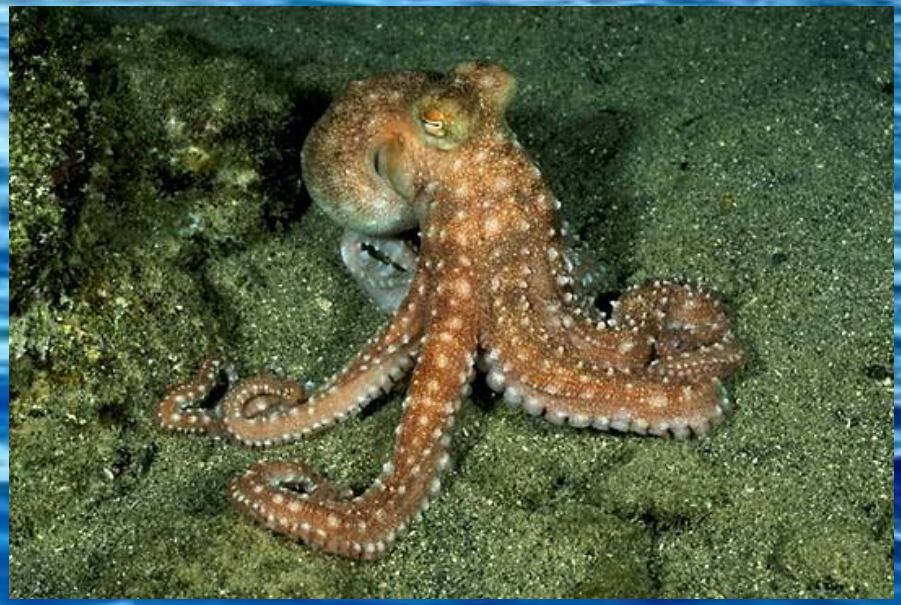

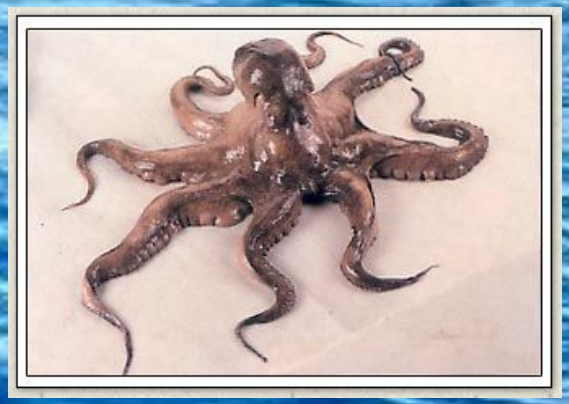

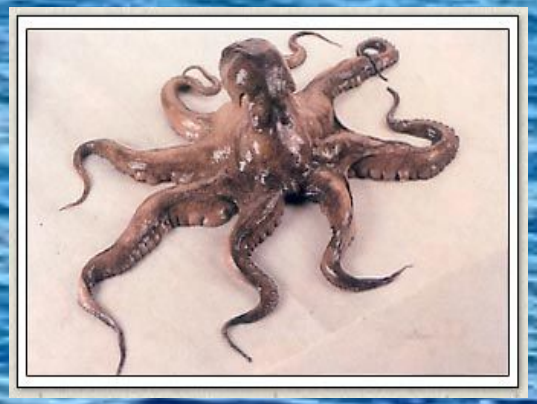

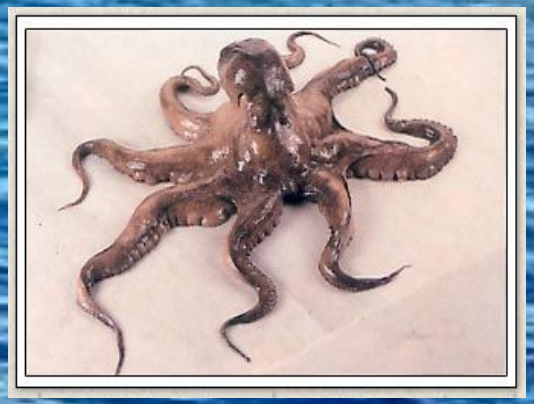

Мантия – 11 см

Щупальца – 34 см

- на ? см >

34 - 11 = 23(см)

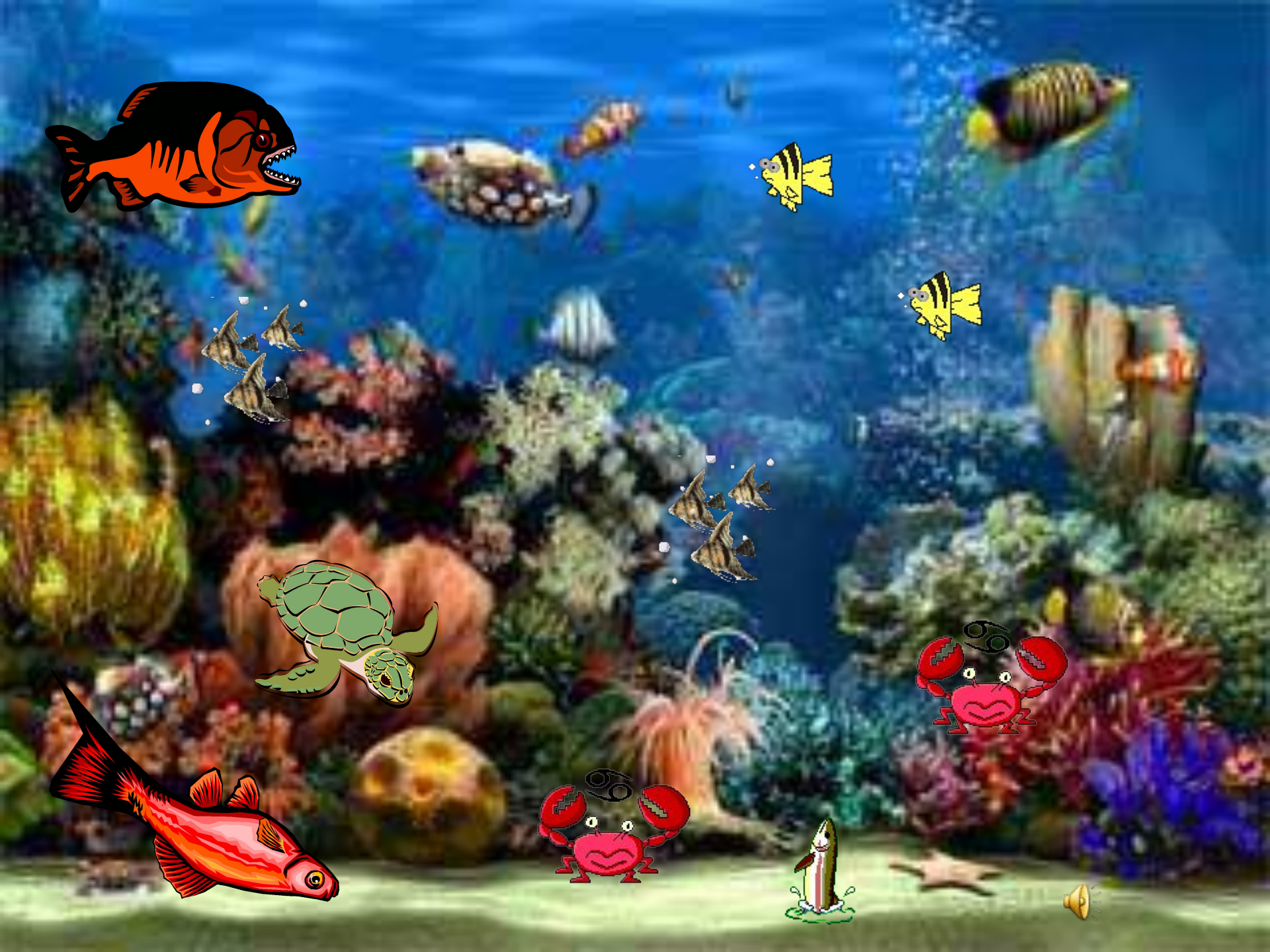

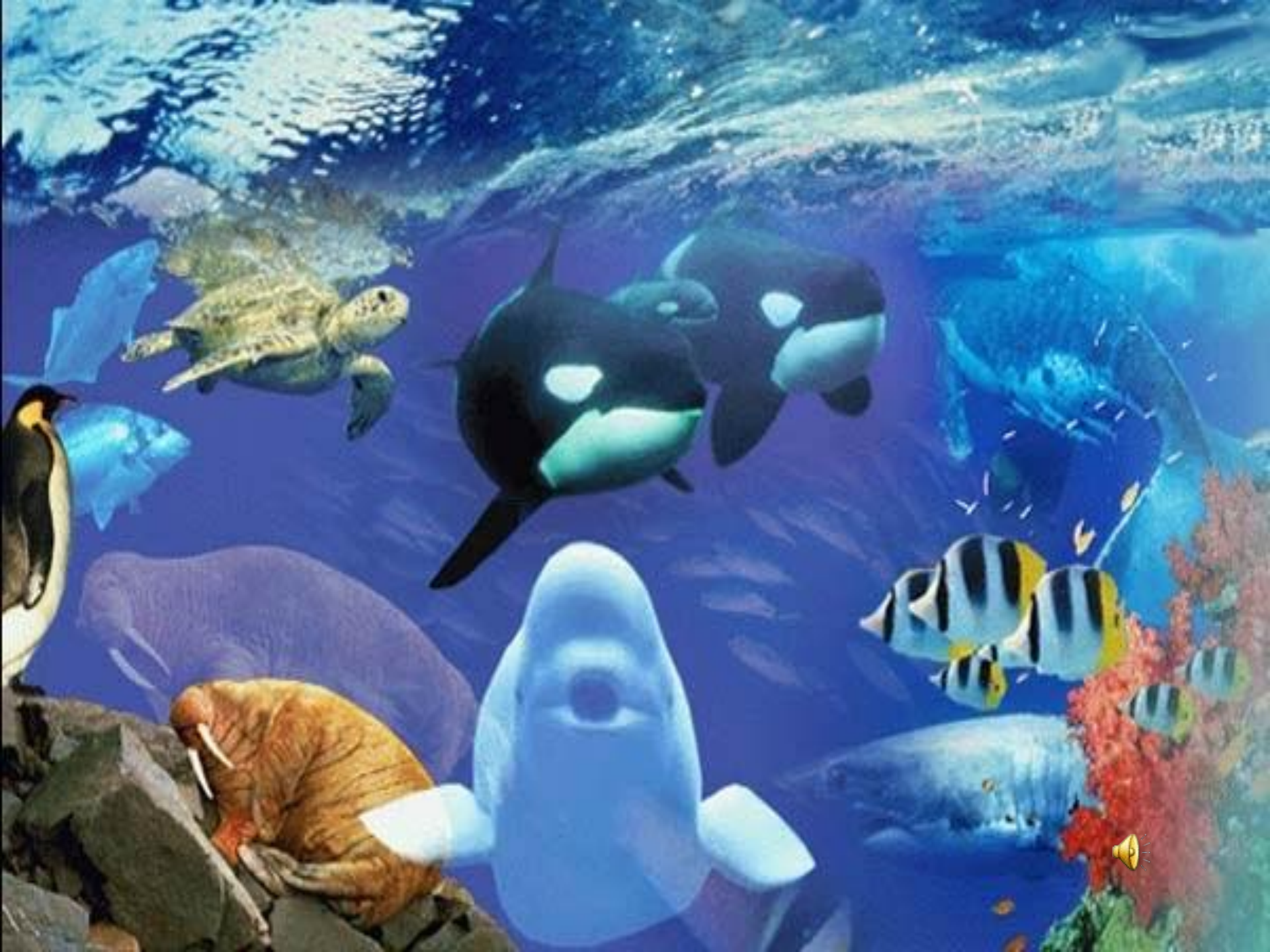

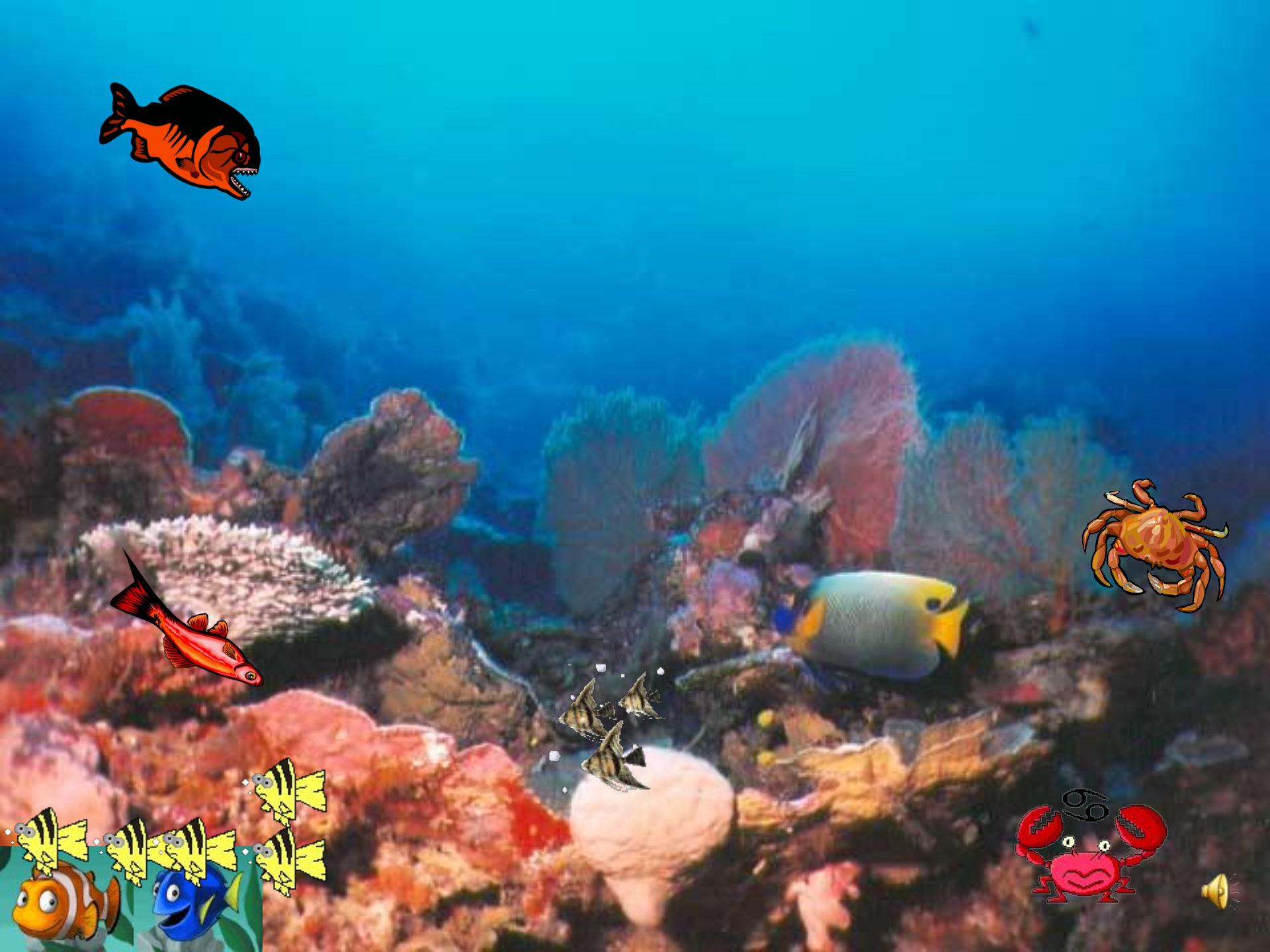

8

щупалец

8 х 4 = 32 (щ.)

Медуза.

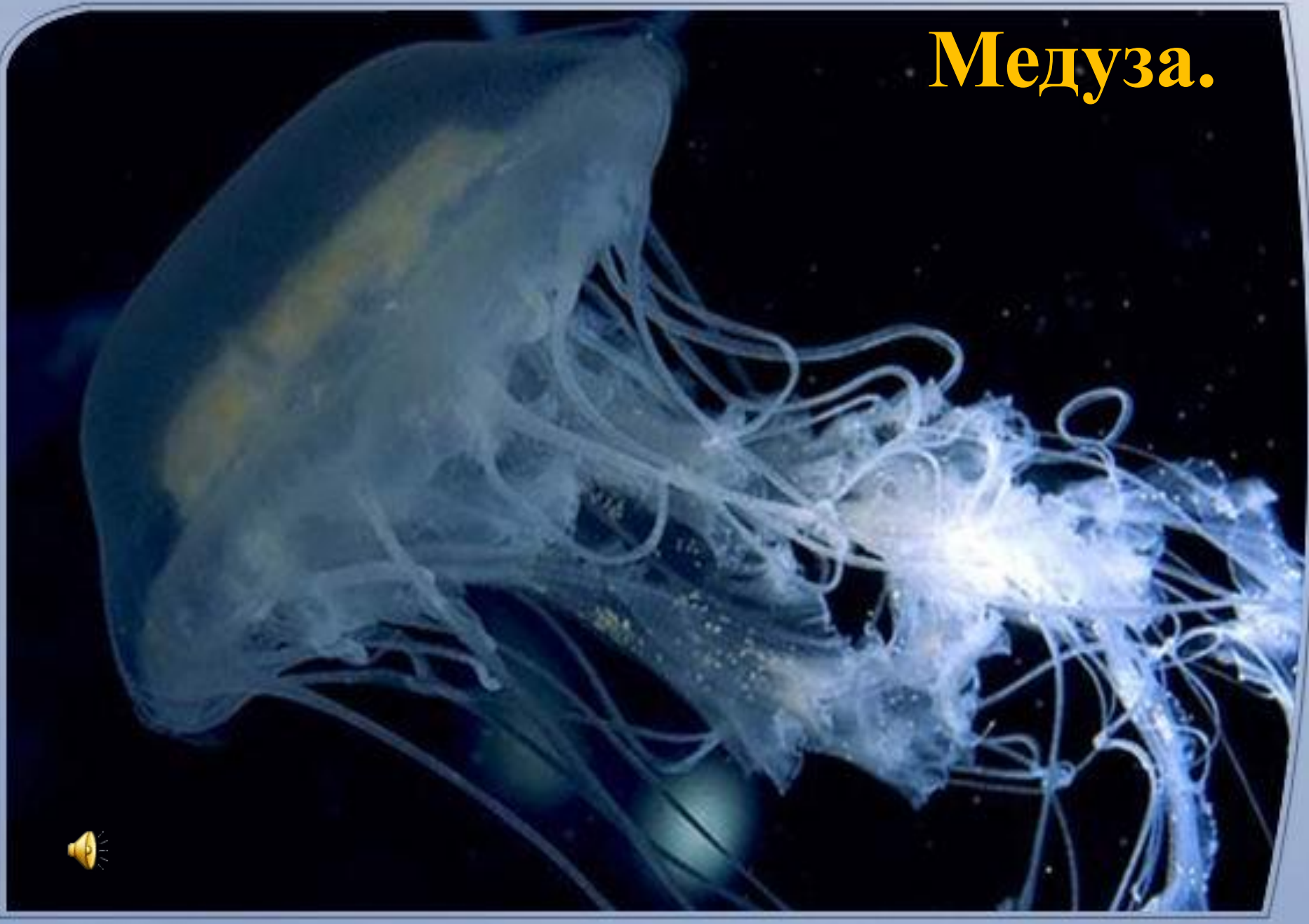

Рыба-утюг.

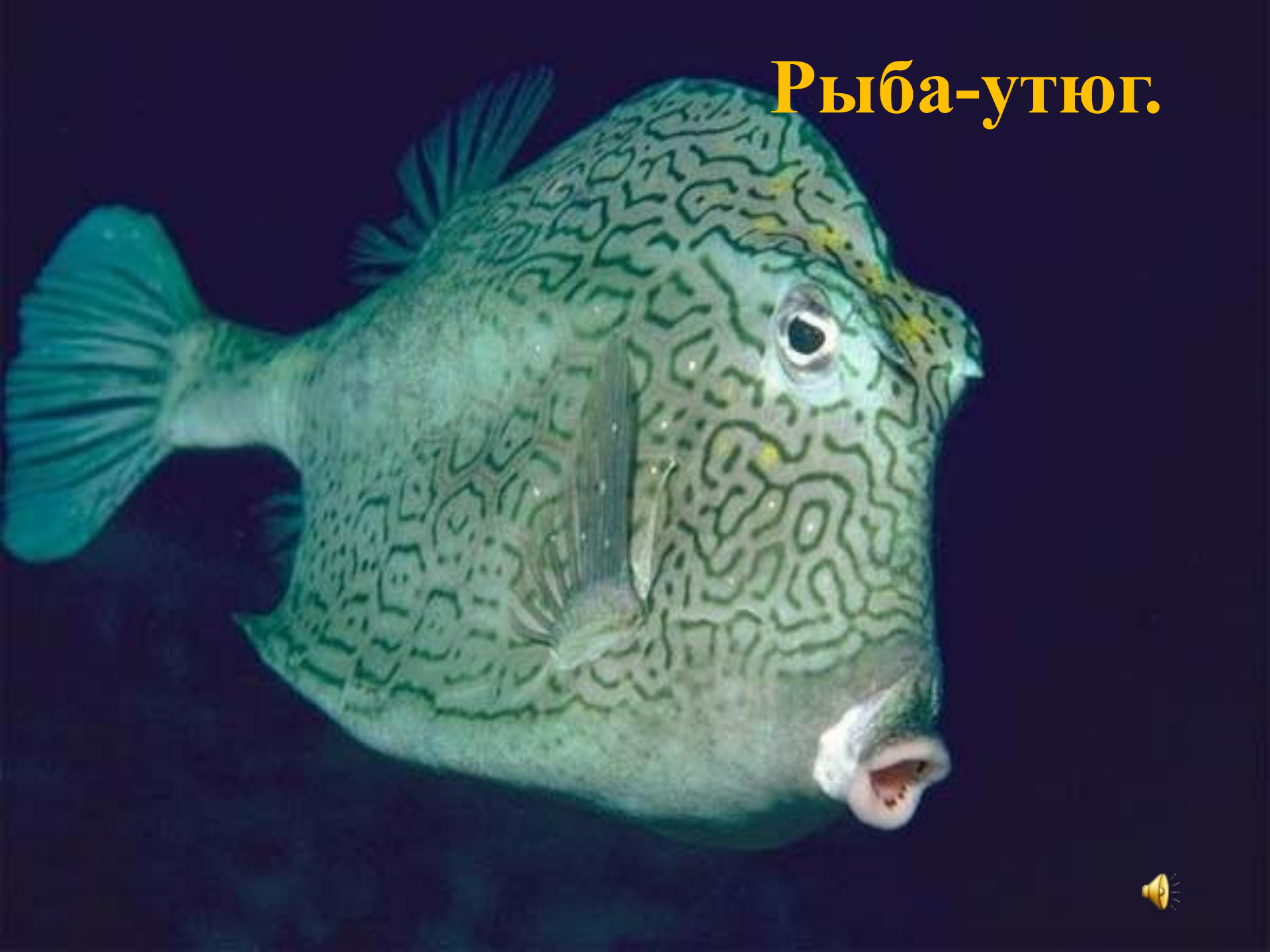

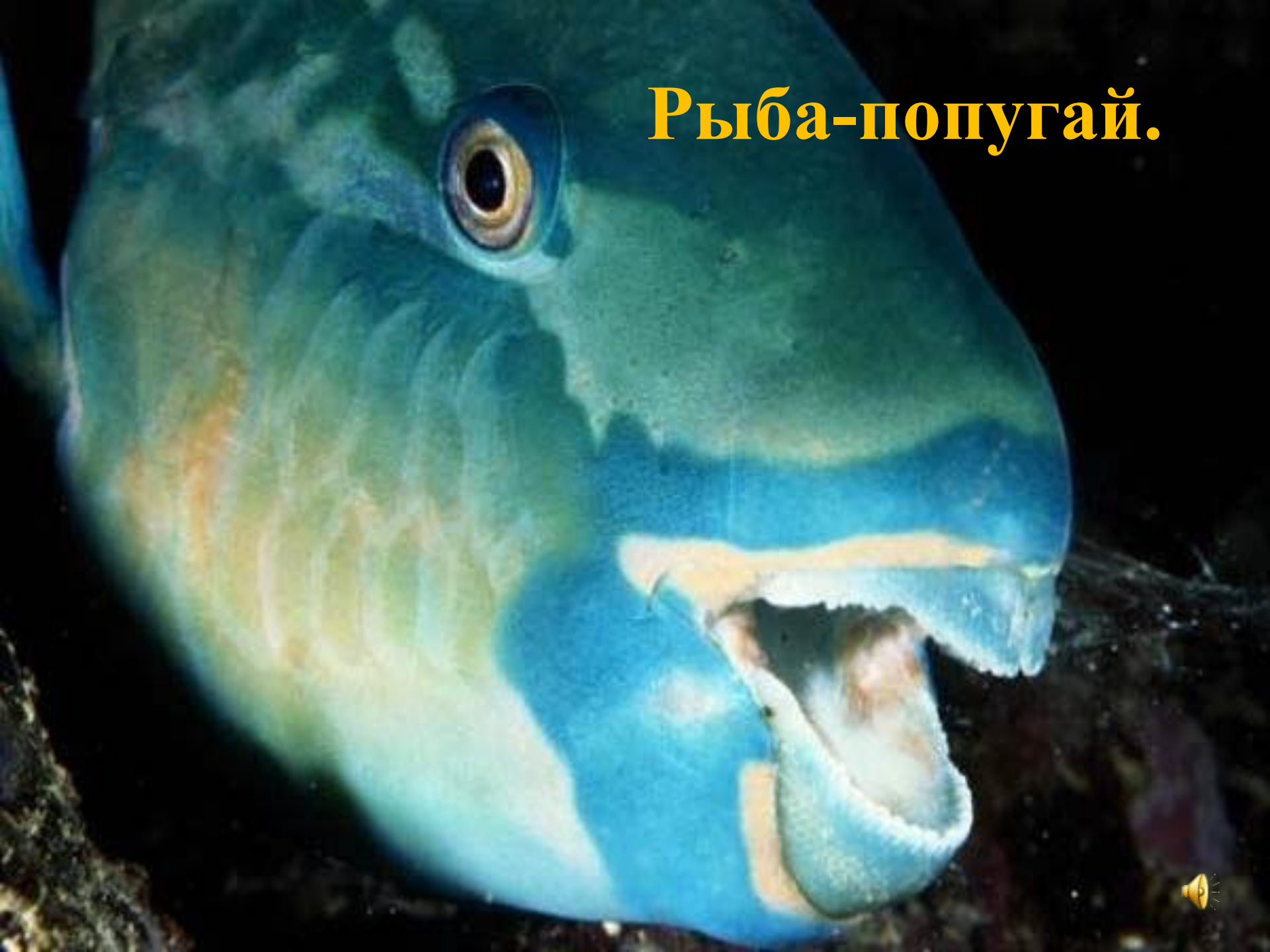
Рыба-попугай.

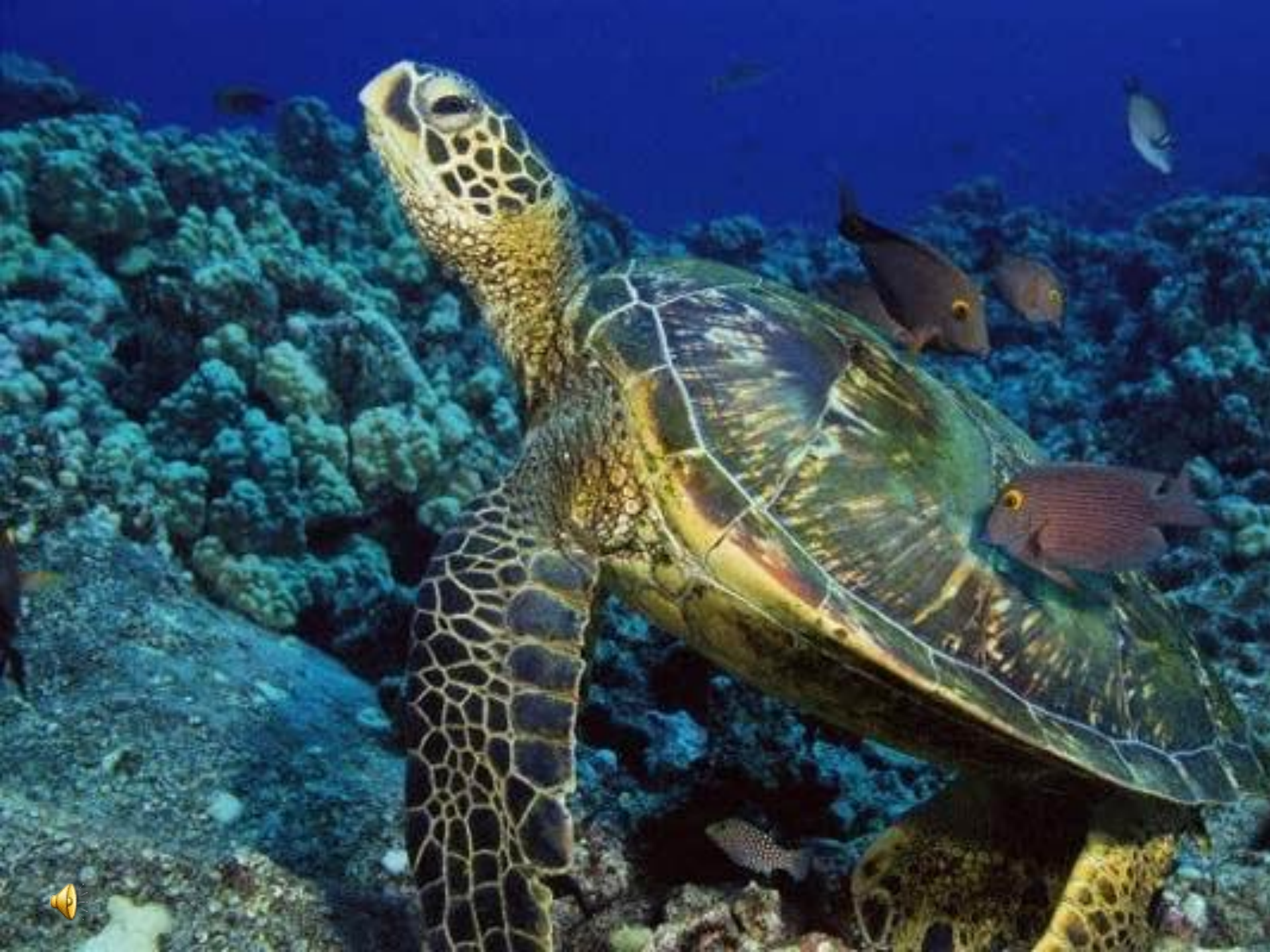

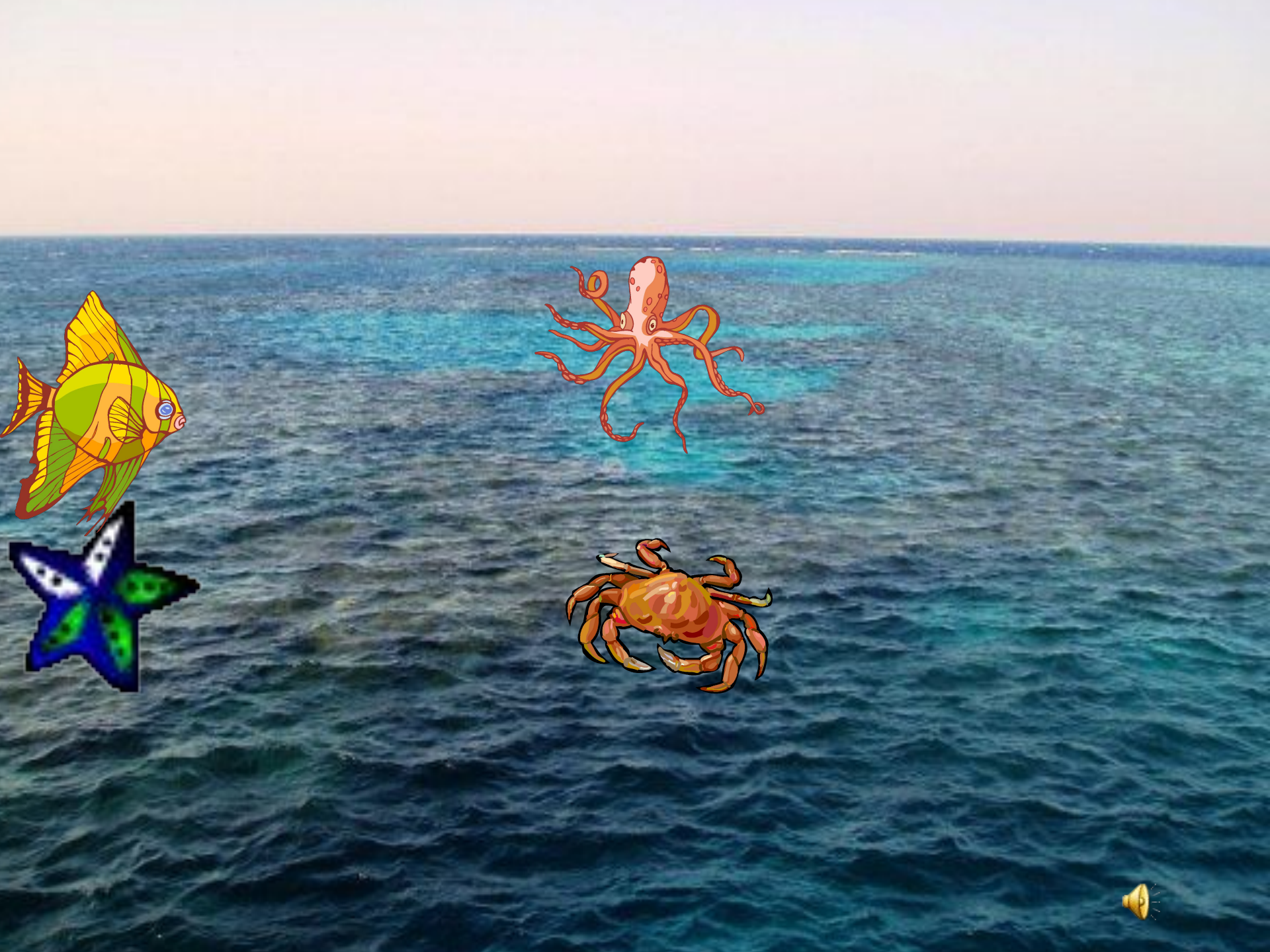

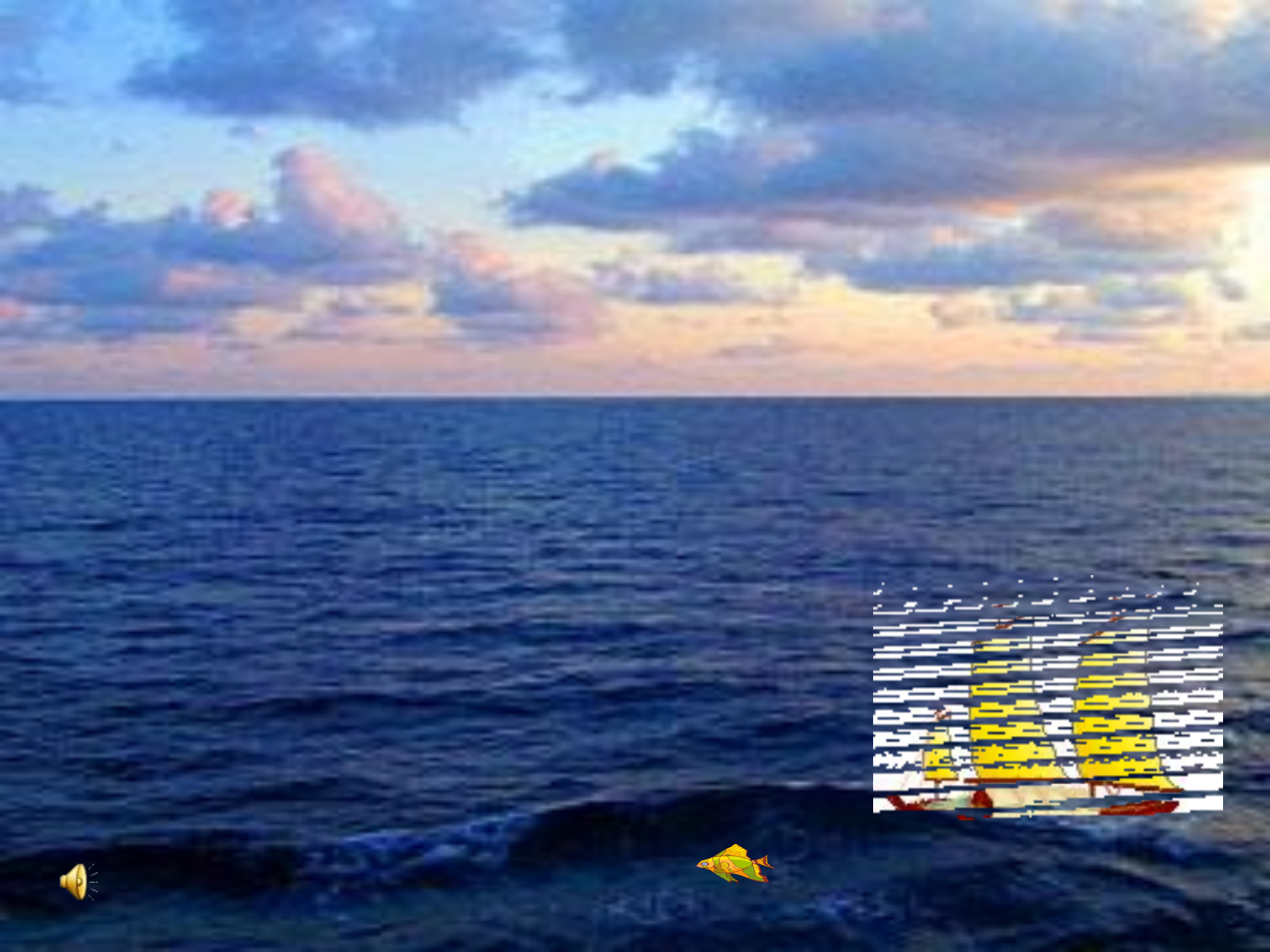

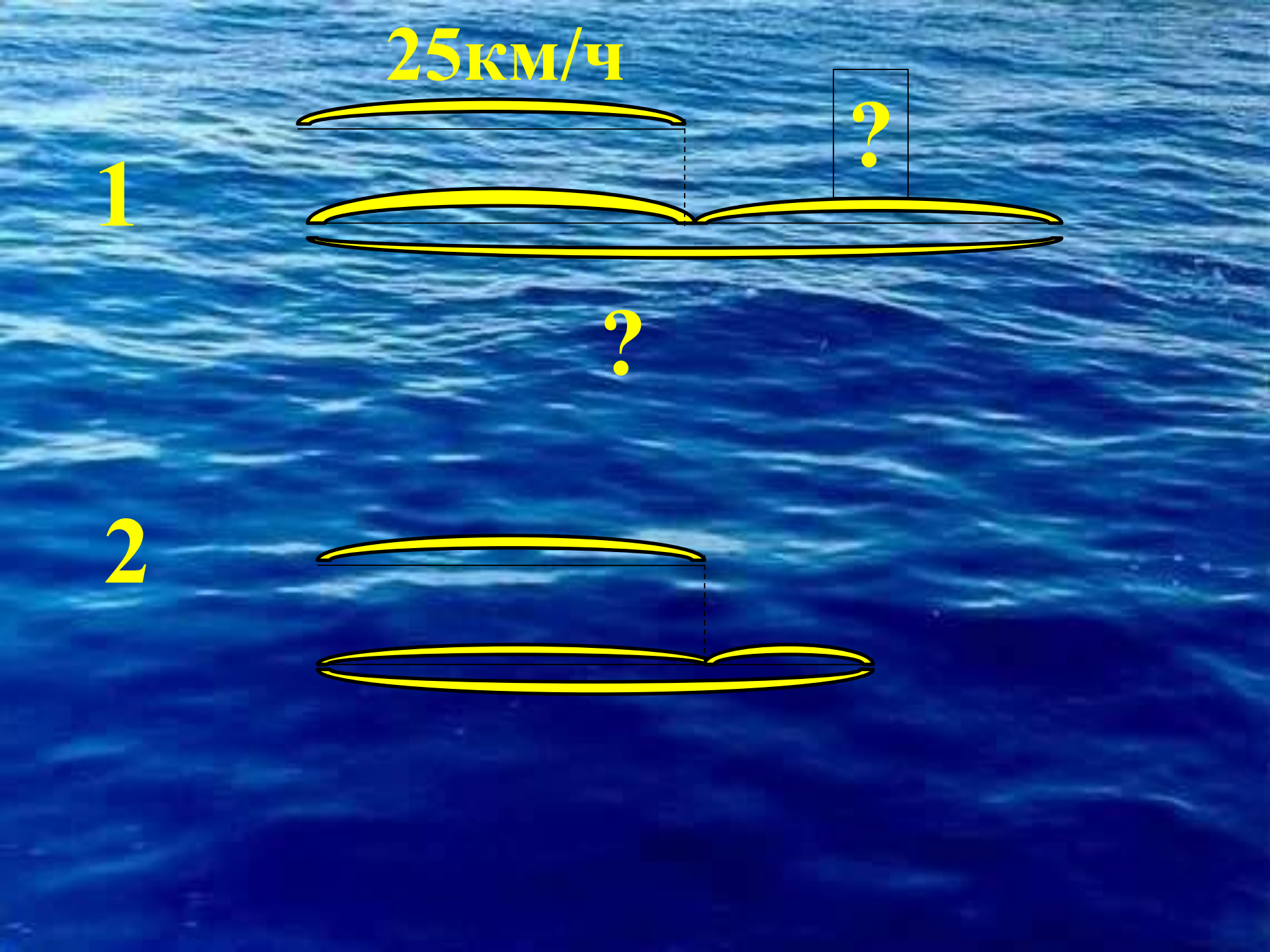

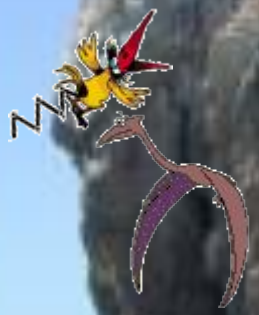

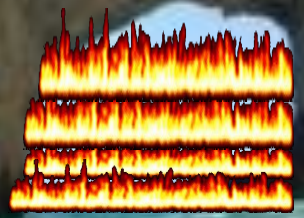

Скорость акулы 25 км/ч, скорость дельфина в 2раза больше скорости акулы. На сколько км/ч скорость дельфина больше скорости акулы?

25км/ч
?
1
?
2

8x7

Пролив «Проверь Себя»

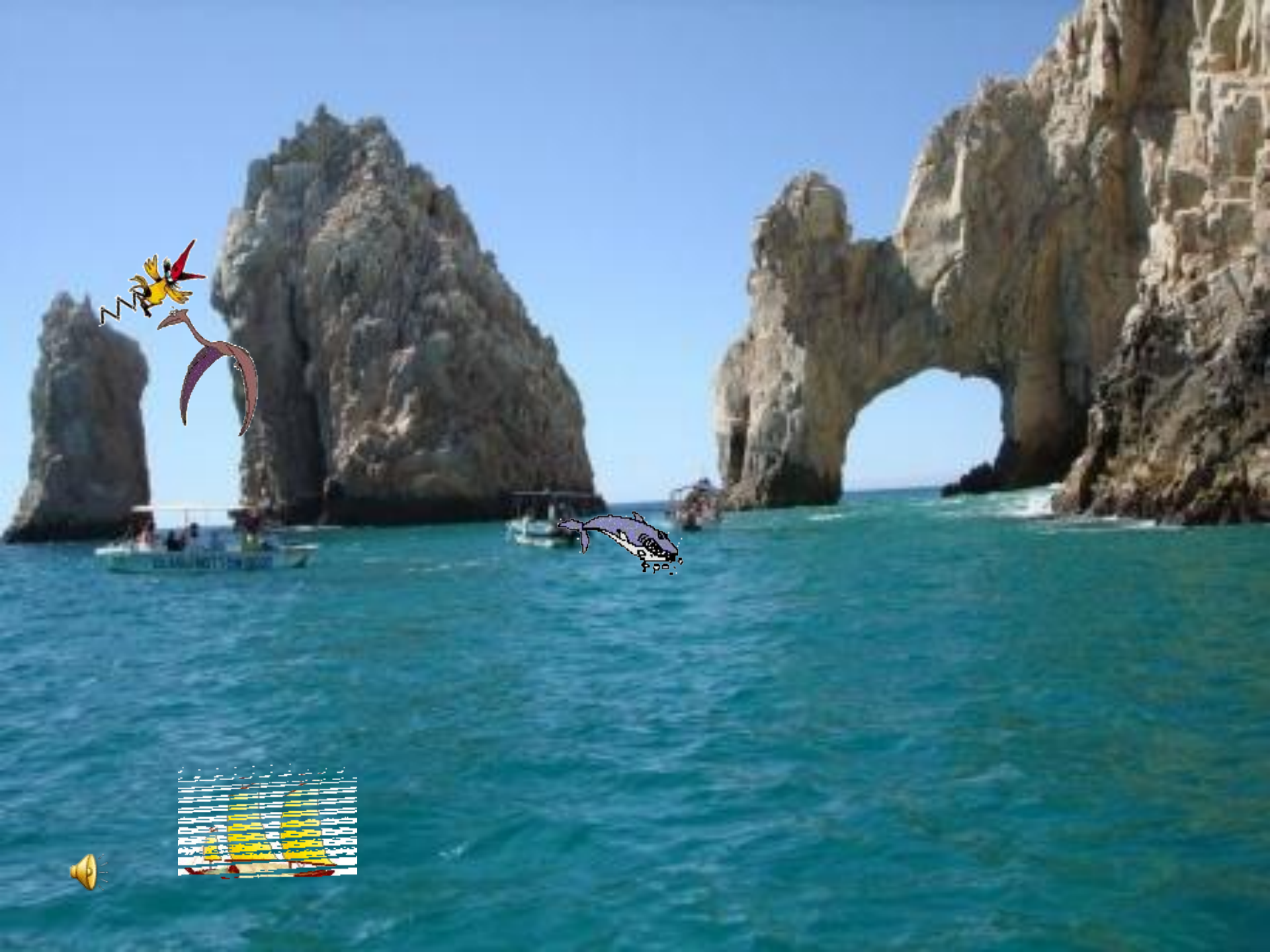

Остров Сокровищ

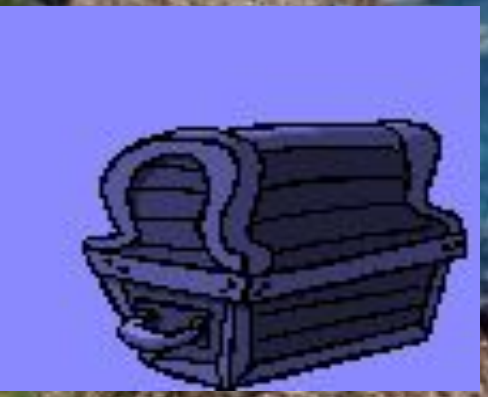

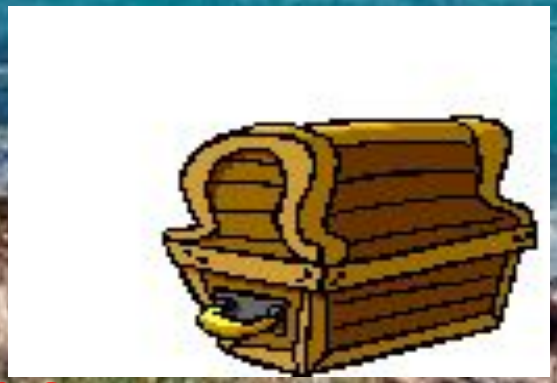

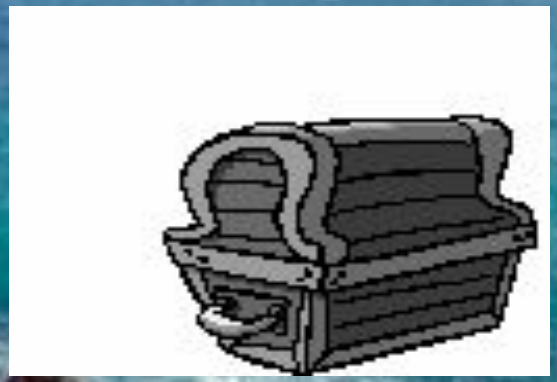

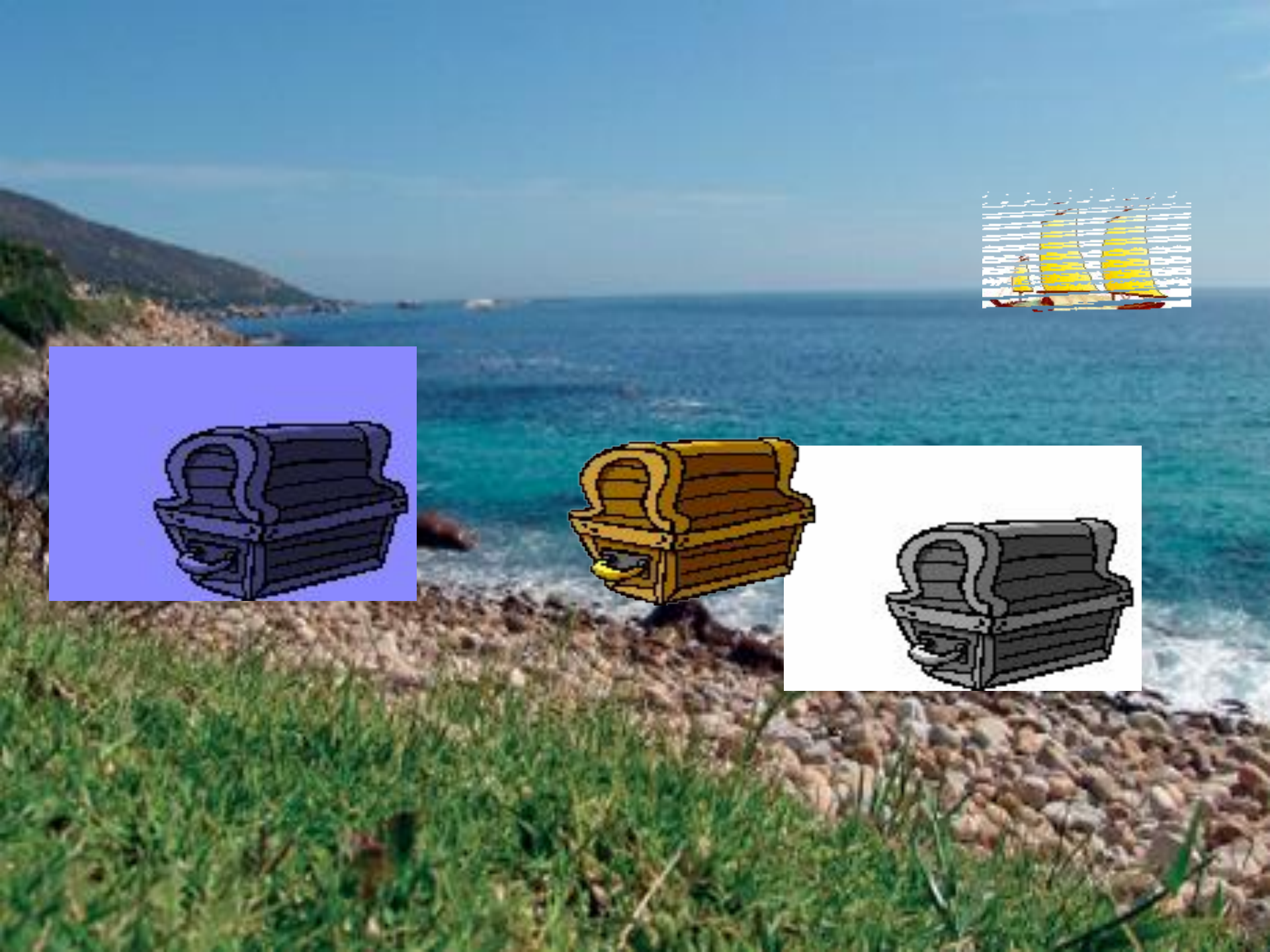

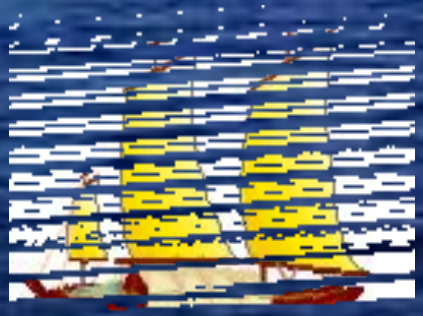

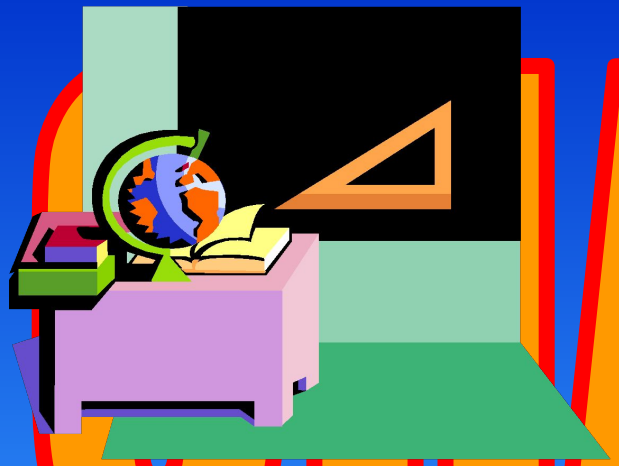

Золото здесь

Третий сундук не пустой

Карта здесь

СПАСИБО

ЗА УРОК

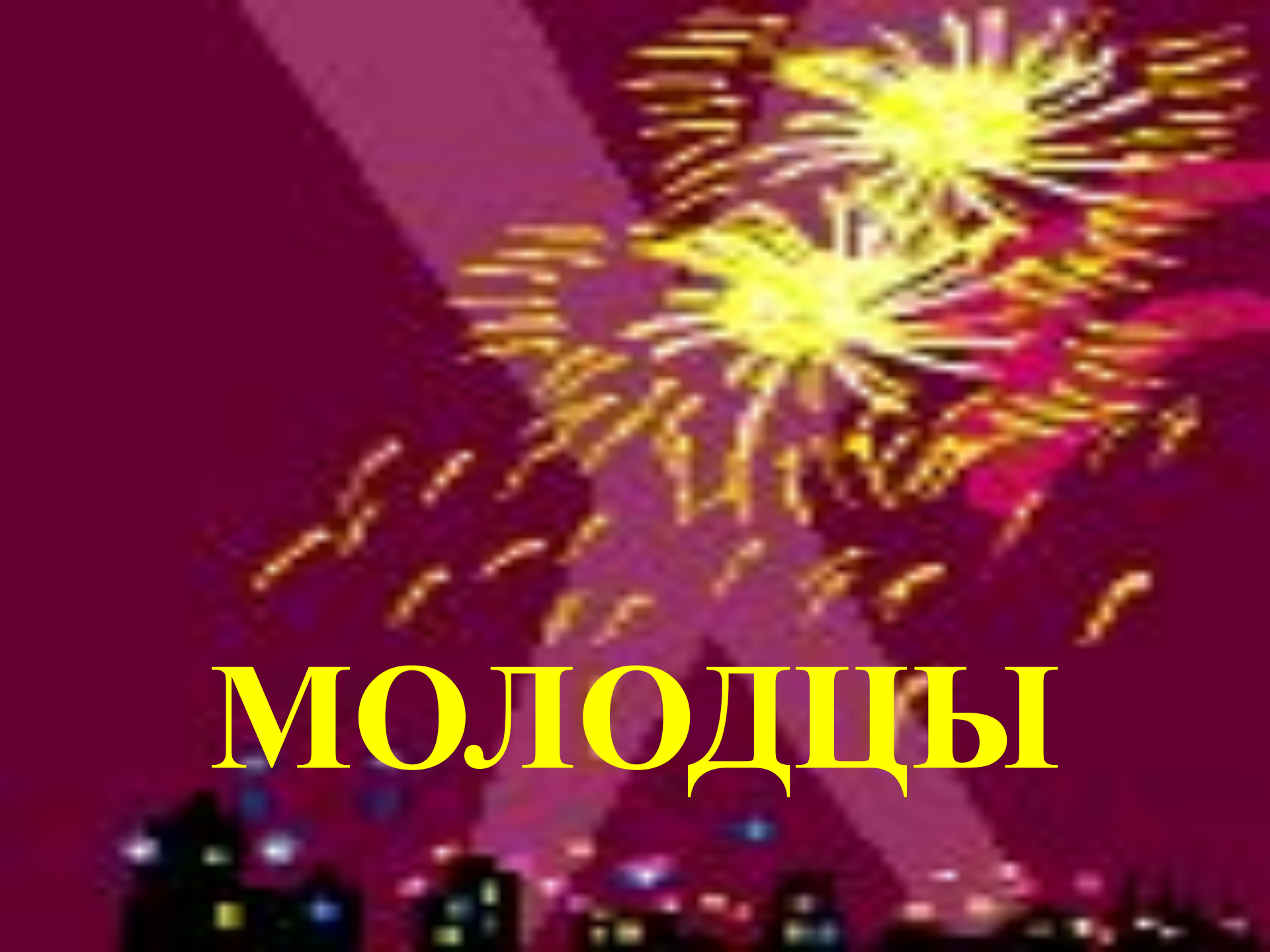
МОЛОДЦЫ

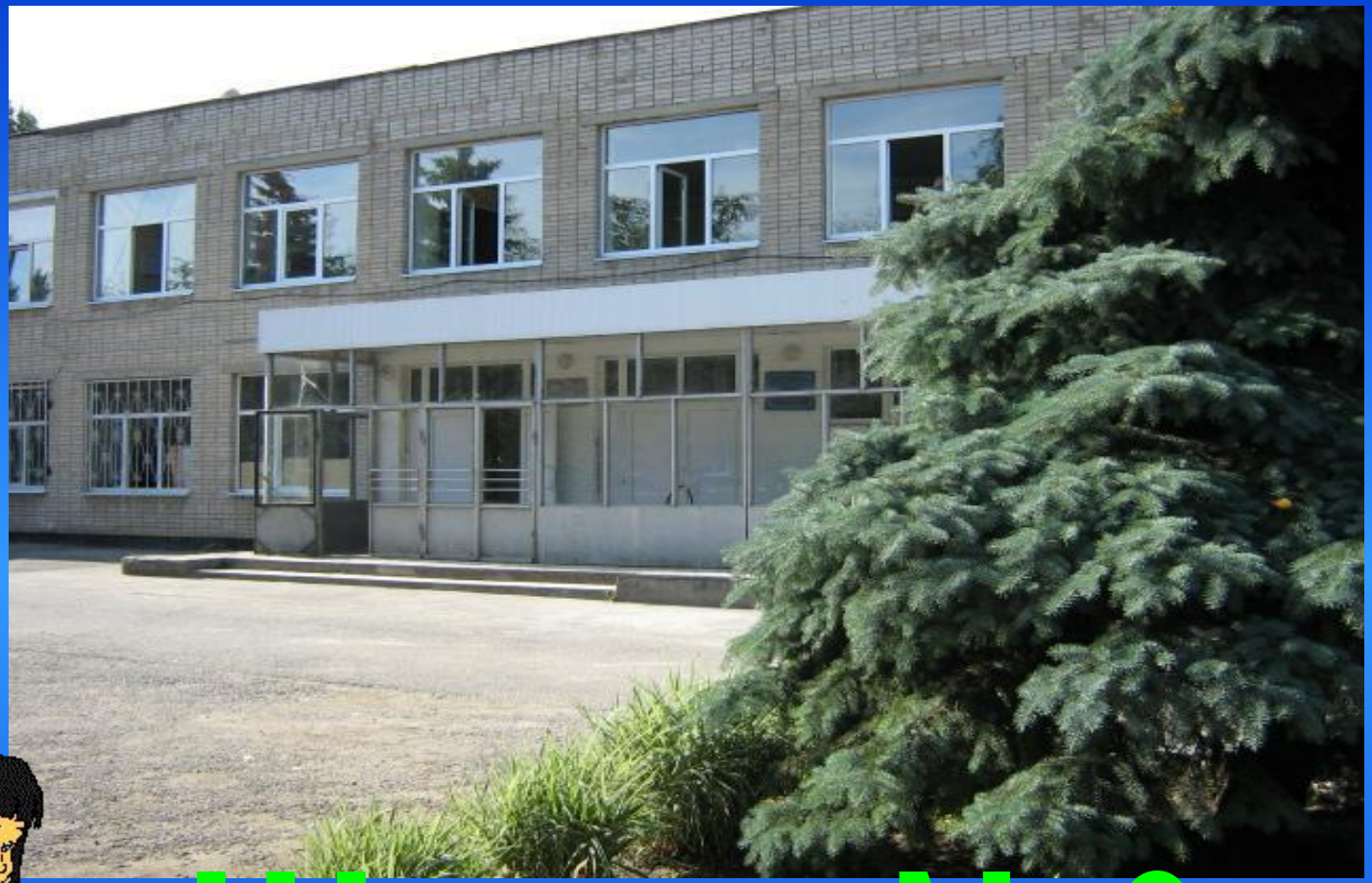

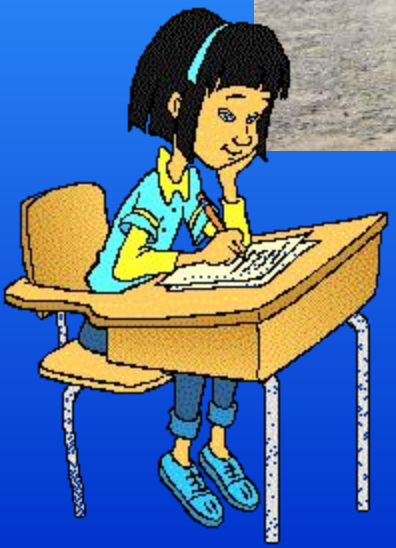

Школа №3

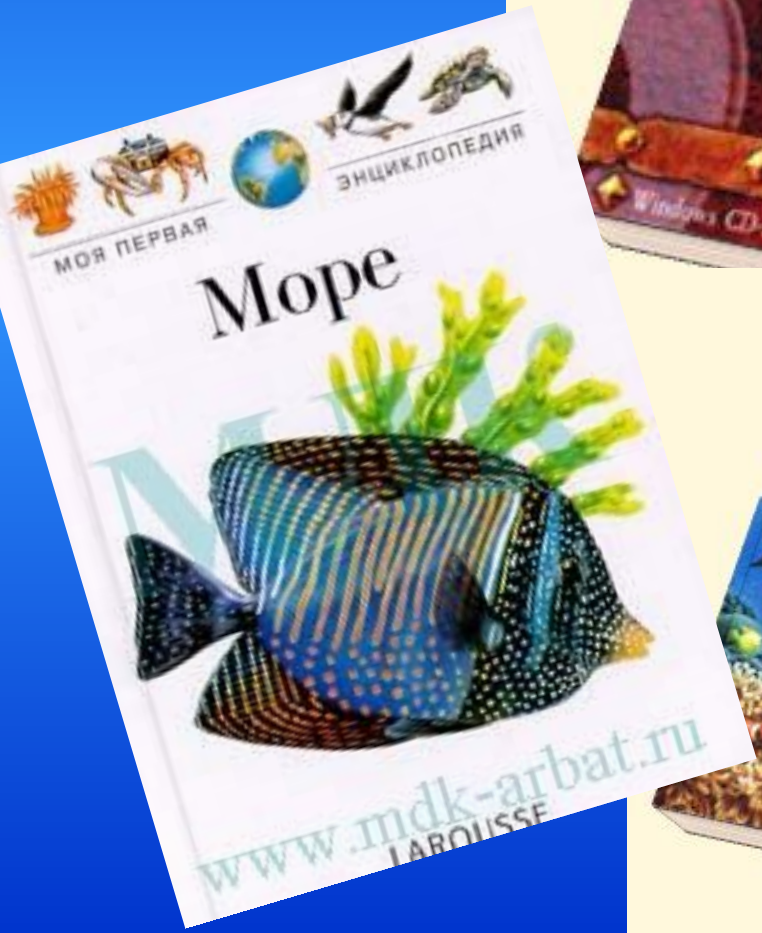
МОЯ ПЕРВАЯ
ЭНЦИКЛОПЕДИЯ
Море
LAROUSSE
www.mdk-arbat.ru

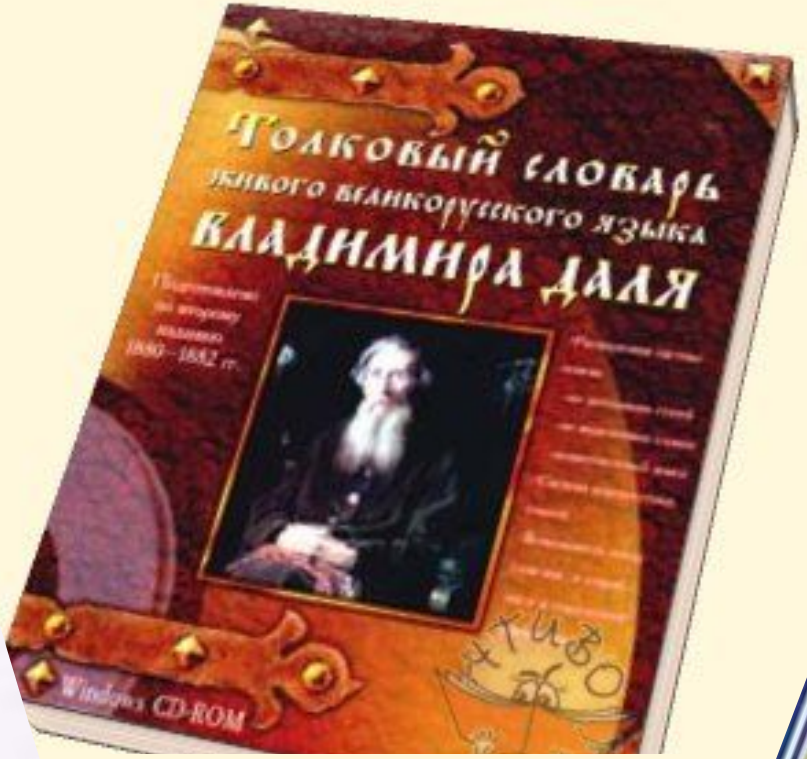
Толковый словарь
живого великорусского языка
Владимира Даля
Windows CD-ROM

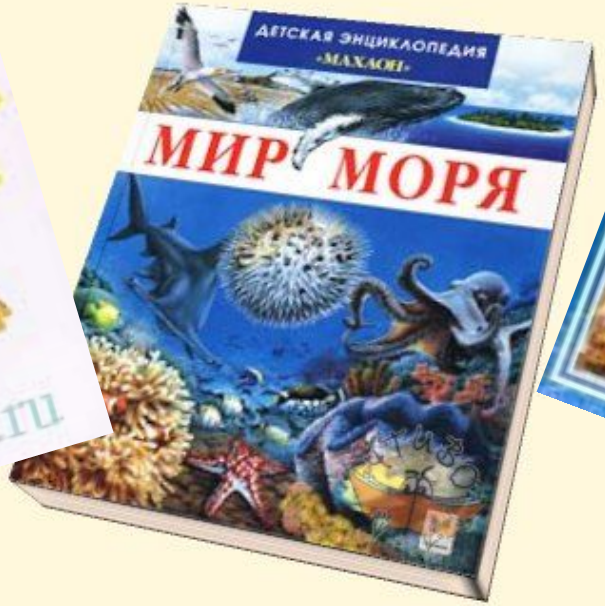
ДЕТСКАЯ ЭНЦИКЛОПЕДИЯ
«МАХАОН»
МИР МОРЯ

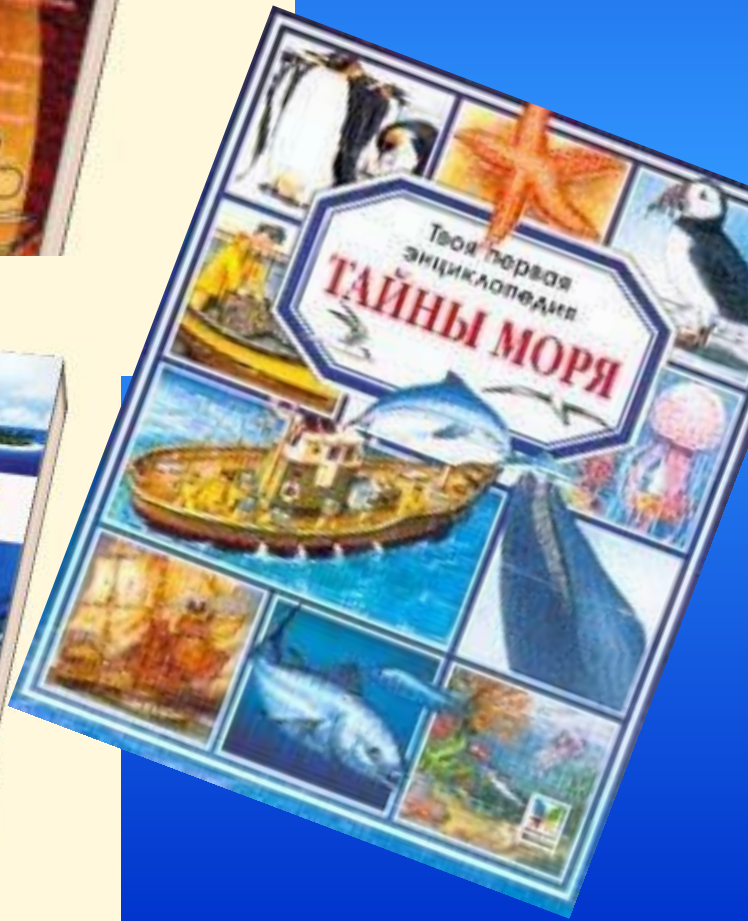
Твоя первая
энциклопедия
ТАЙНЫ МОРЯ